Презентация к уроку математики « Группы предметов» 1 класс.

Учитель начальных классов МБОУ Школы № 47
г. Самары Любаева Ю.И.

5

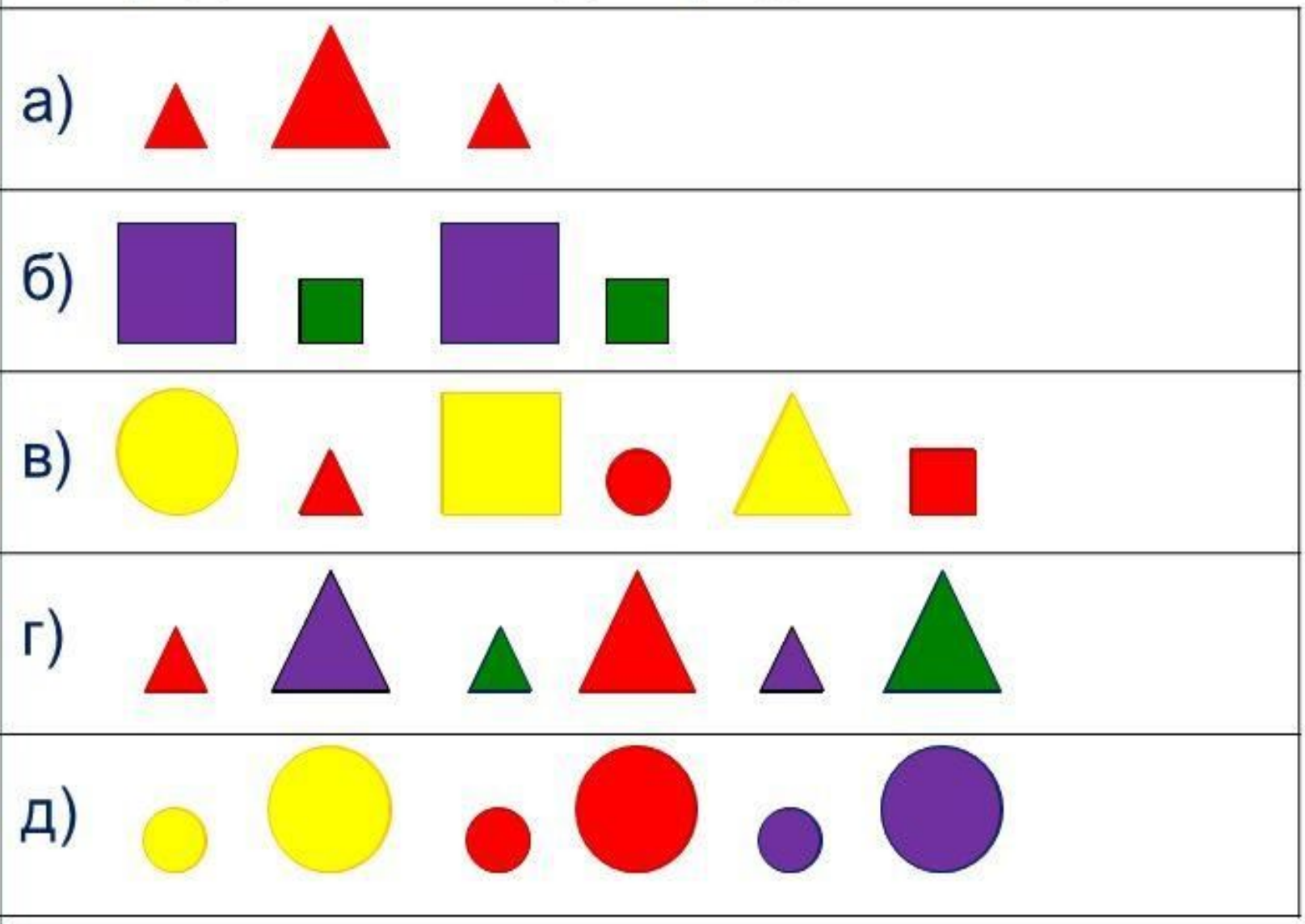

• Найдите закономерности. На какие две фигуры продолжить каждый ряд

ПРОВ

Нажми на предмет

3.

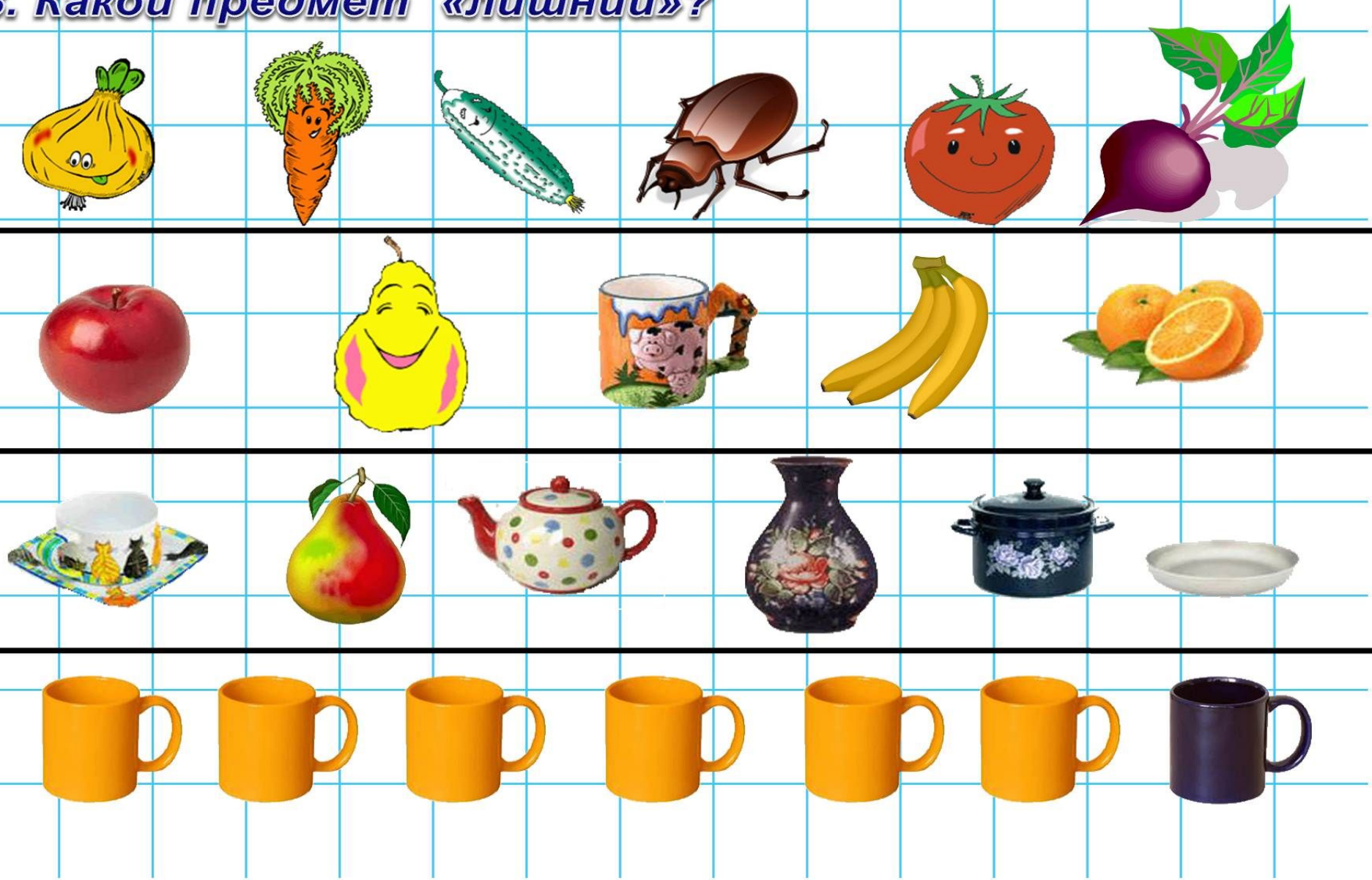

Какой предмет «лишний»?

Назови каждую группу предметов одним словом

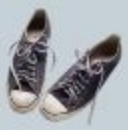

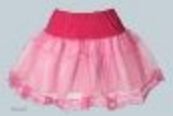

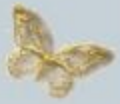

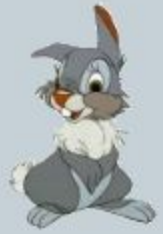

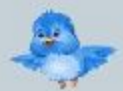

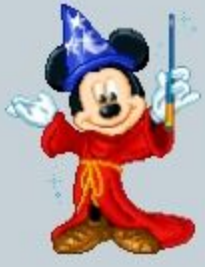

Раздели предметы на группы.

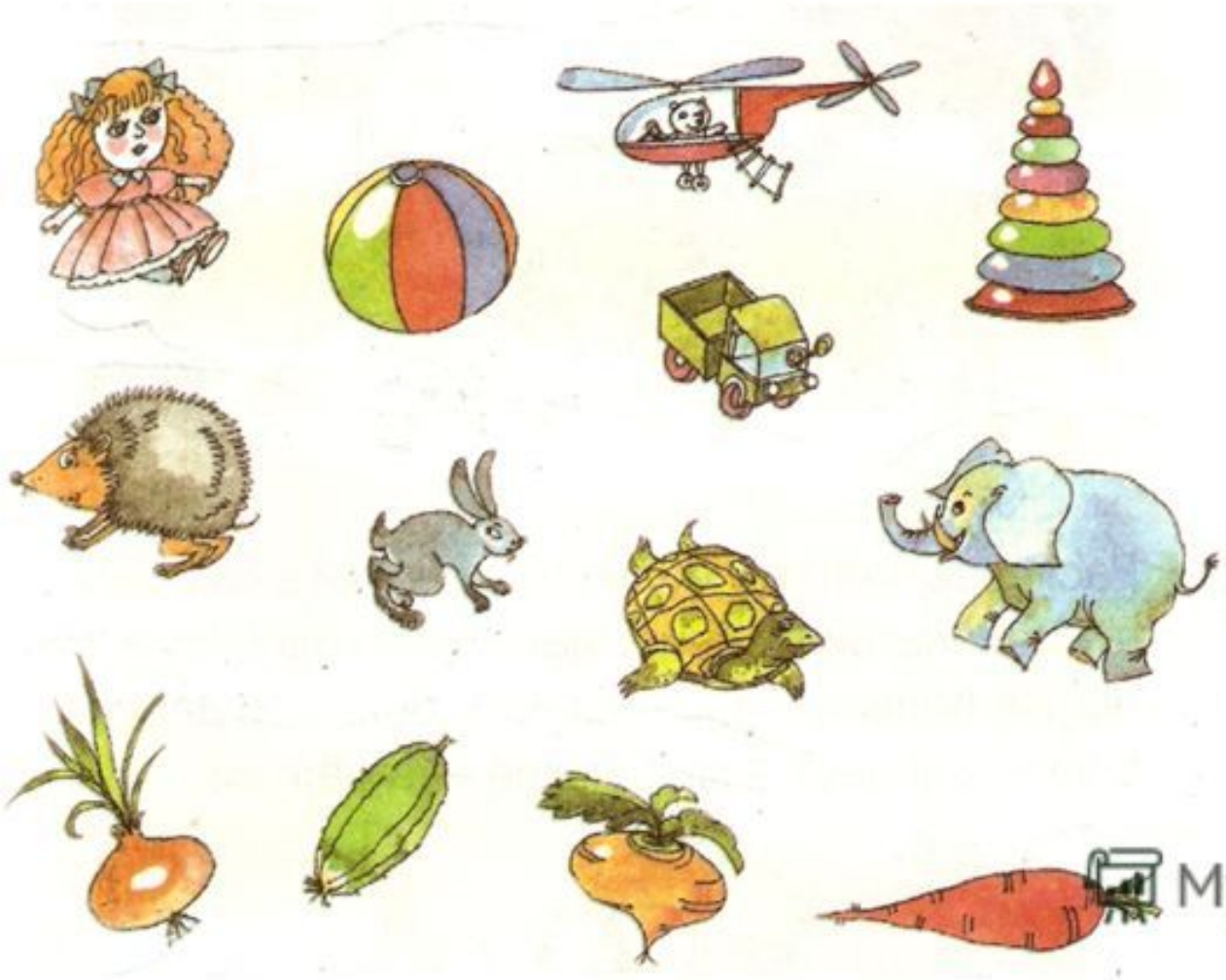

MyShared