НАХОЖДЕНИЕ НЕСКОЛЬКИХ ДОЛЕЙ ЧИСЛА. НАБЛЮДЕНИЕ

Урок математики во 2 классе по программе «Школа XXI века»

Подготовила: учитель начальных классов Марченко Ольга Ивановна

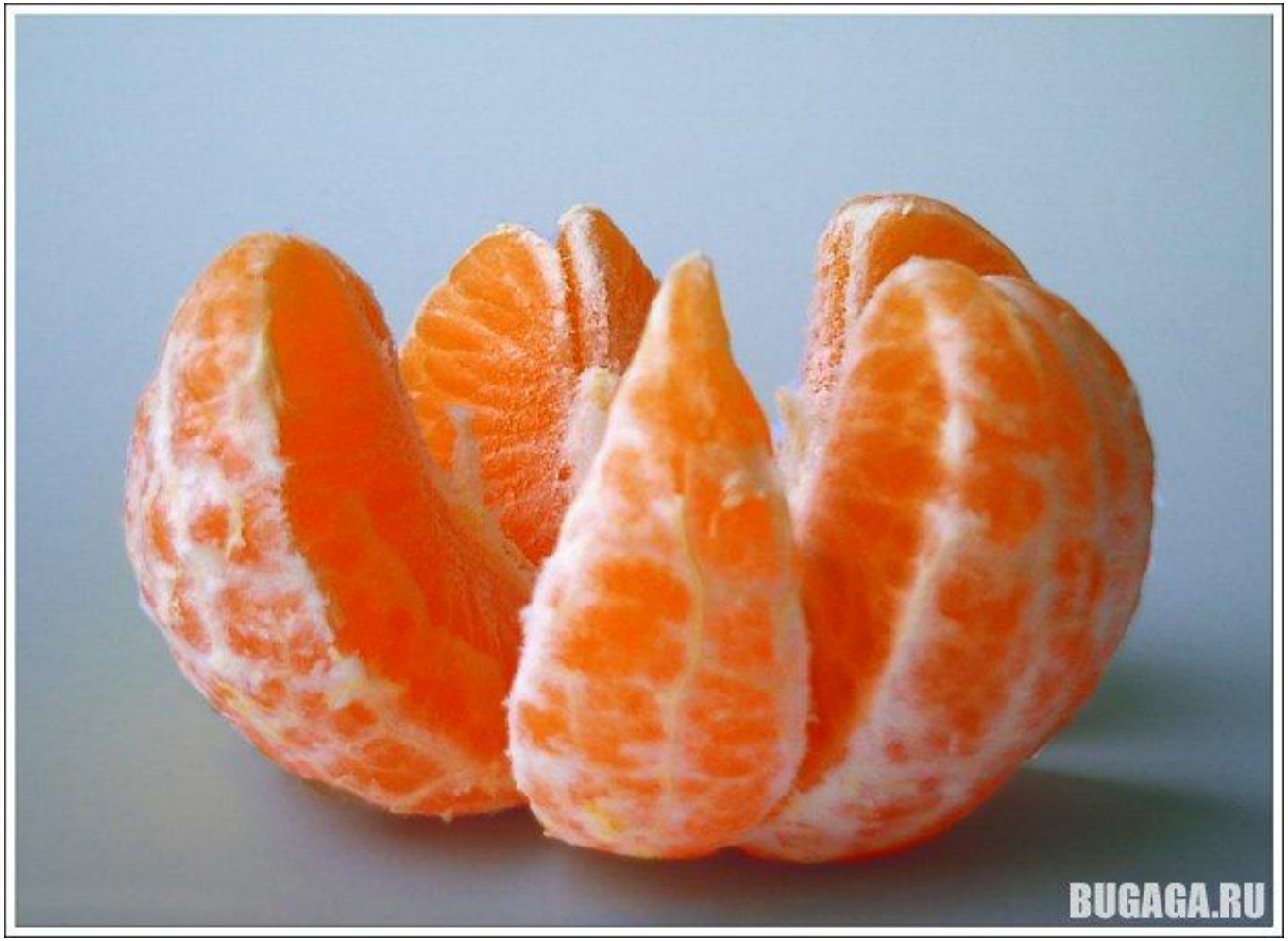
BUGAGA.RU

10 30 50 70 90

Чистописание

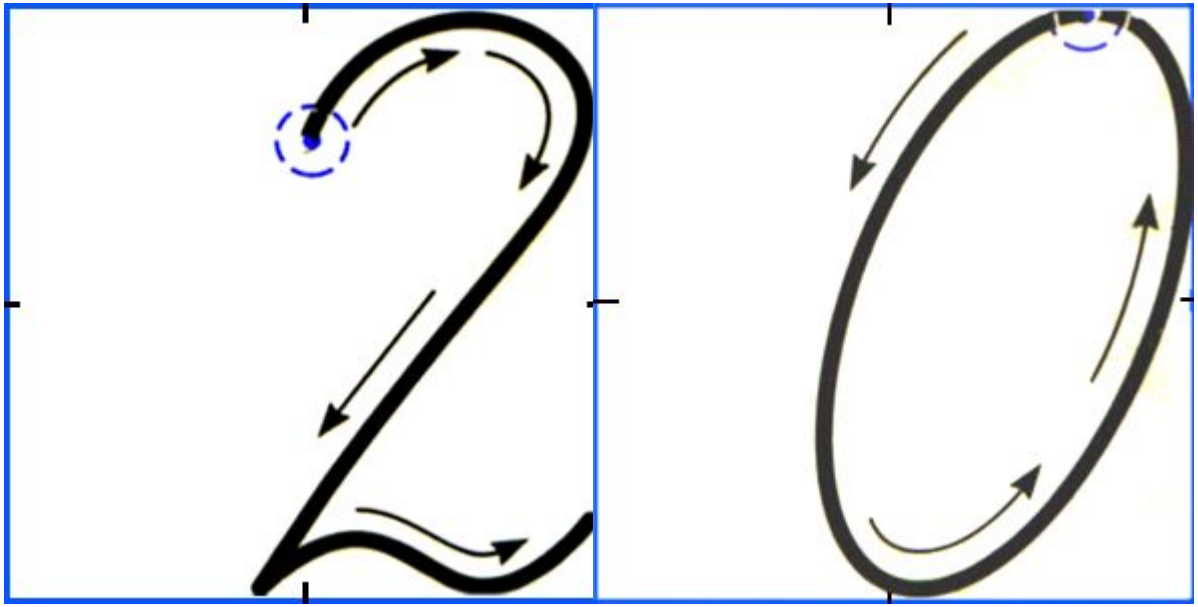

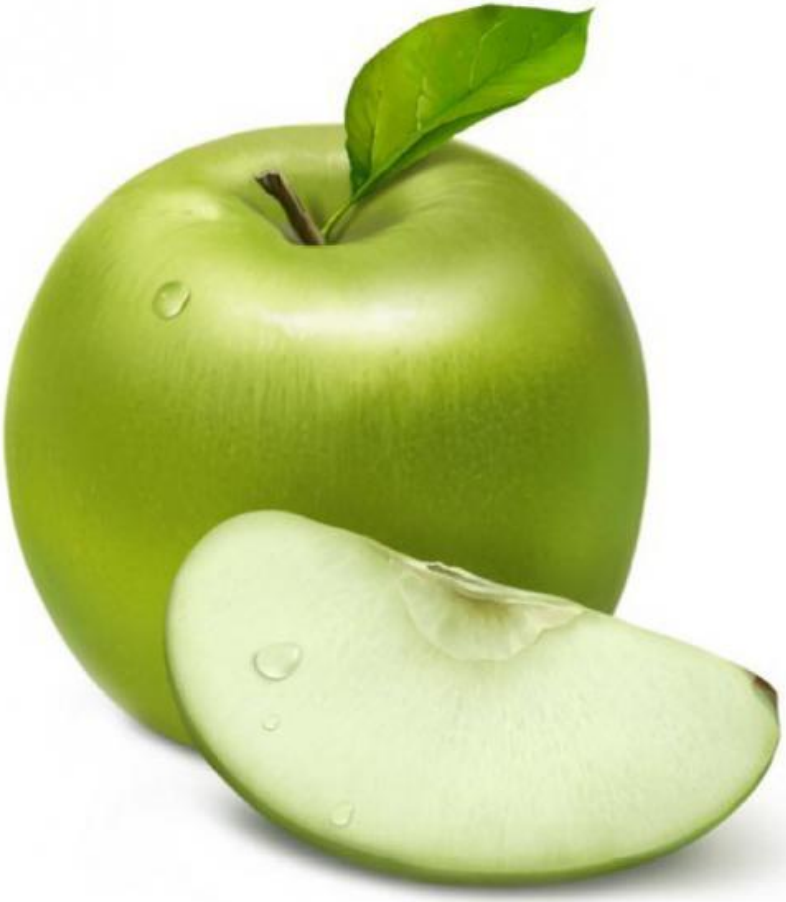

Проверь

$8 \cdot 4 = 32$

$6 \cdot 8 = 48$

$8 \cdot 1 = 8$

$16:4 = 4$

$56:8 = 7$

$12:2 = 6$

$3:3 = 1$

$63:7 = 9$

$42:7 = 6$

$27:9 = 3$

$35:5 = 7$

$36:6 = 6$

$15:5 = 3$

$36:4 = 9$

Разбей на группы

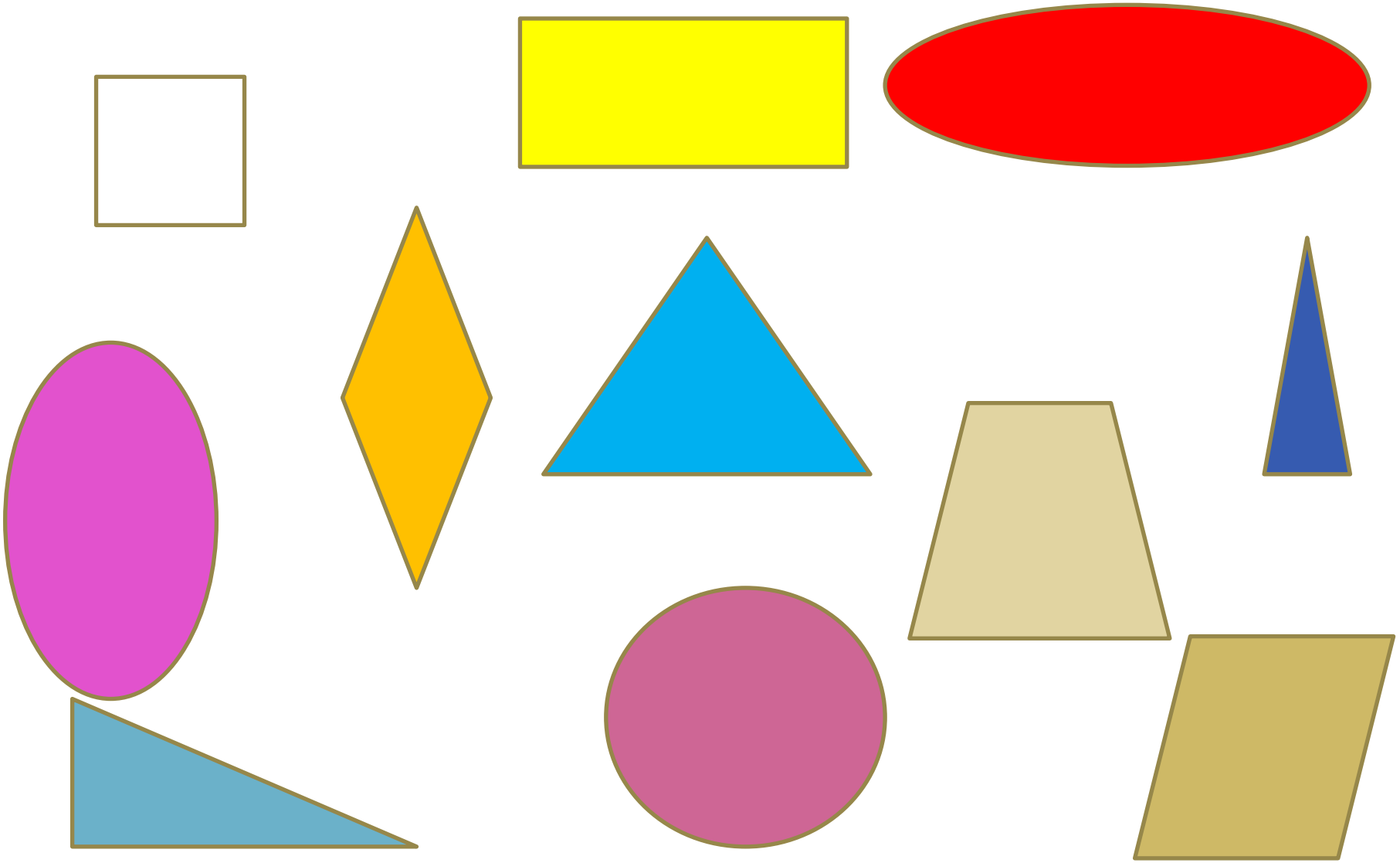

Проверь

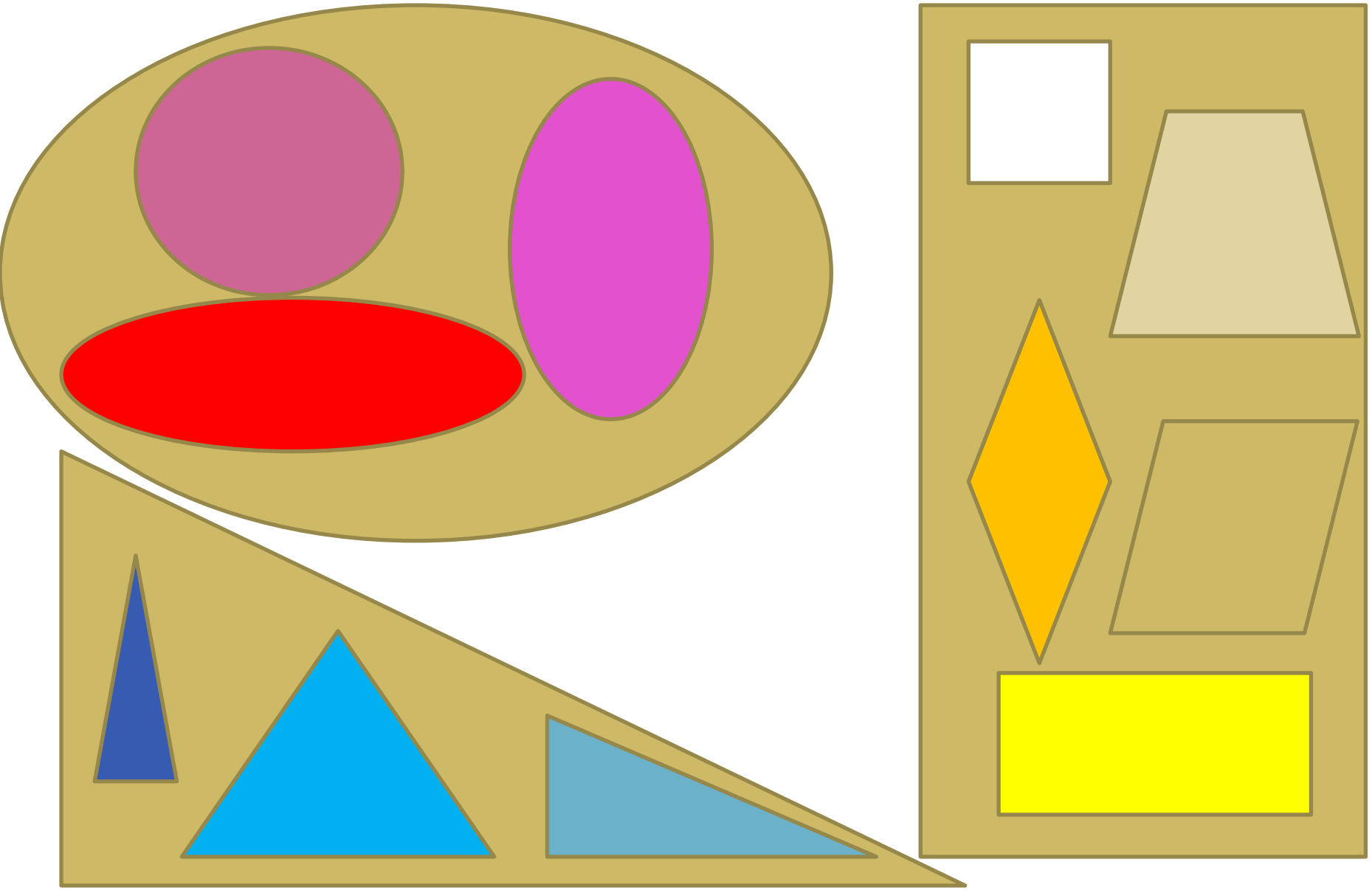

Какая часть фигуры закрашена?

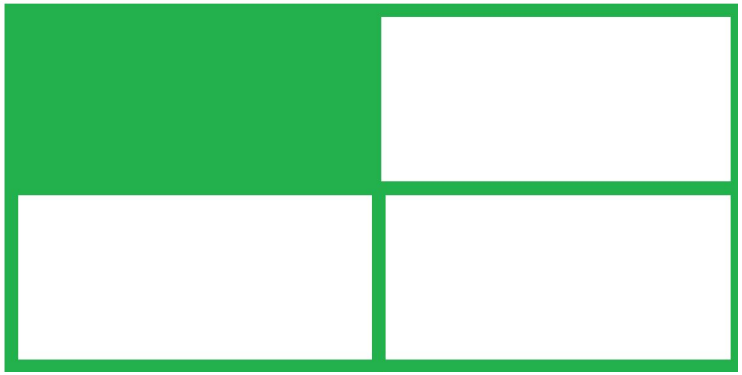

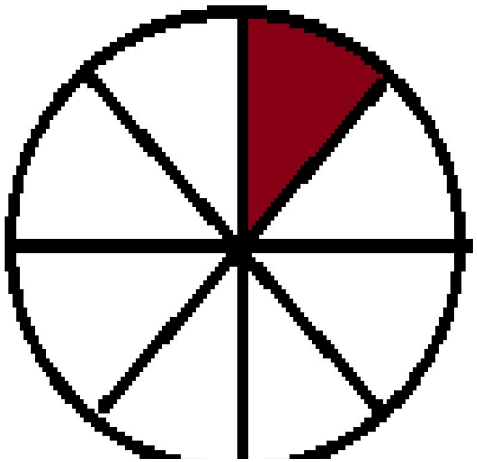

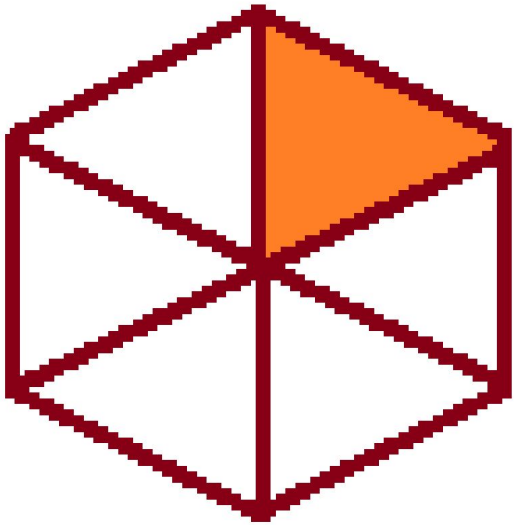

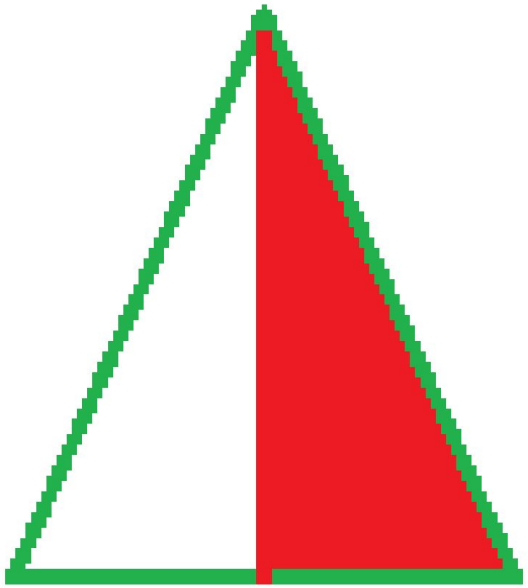

Найди 9 часть числа

45 18 36 81

72

5 2 4 9 8

Найди 7 часть числа

14 21 63 42

56

2 3 9 6 8

Реши

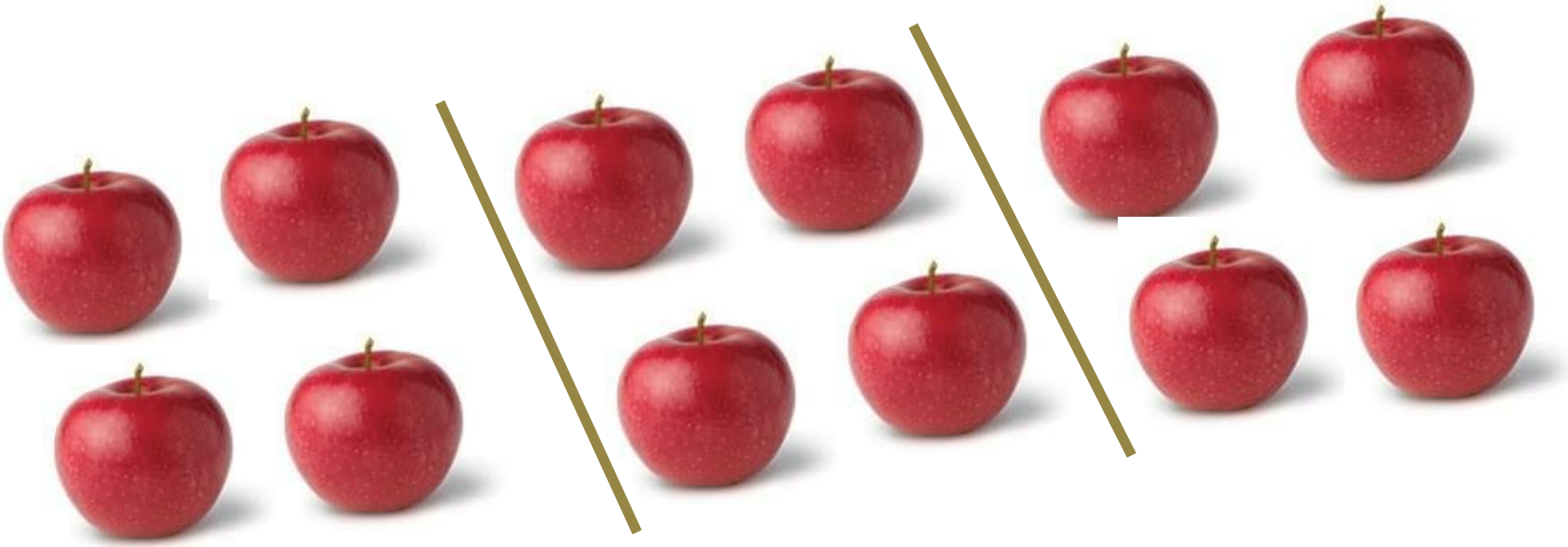

У Тани было 12 яблок. Треть этих яблок она отдала своей подруге Ане. Сколько яблок у Ани?

Реши

У Тани было 12 яблок. Две трети всех яблок она отдала своей подруге Ане. Сколько яблок у Ани?

Сравни

- У Тани было 12 яблок. Треть этих яблок она отдала своей подруге Ане. Сколько яблок у Ани?
- У Тани было 12 яблок. Две трети этих яблок она отдала своей подруге Ане. Сколько яблок у Ани?

Нахождение нескольких долей числа

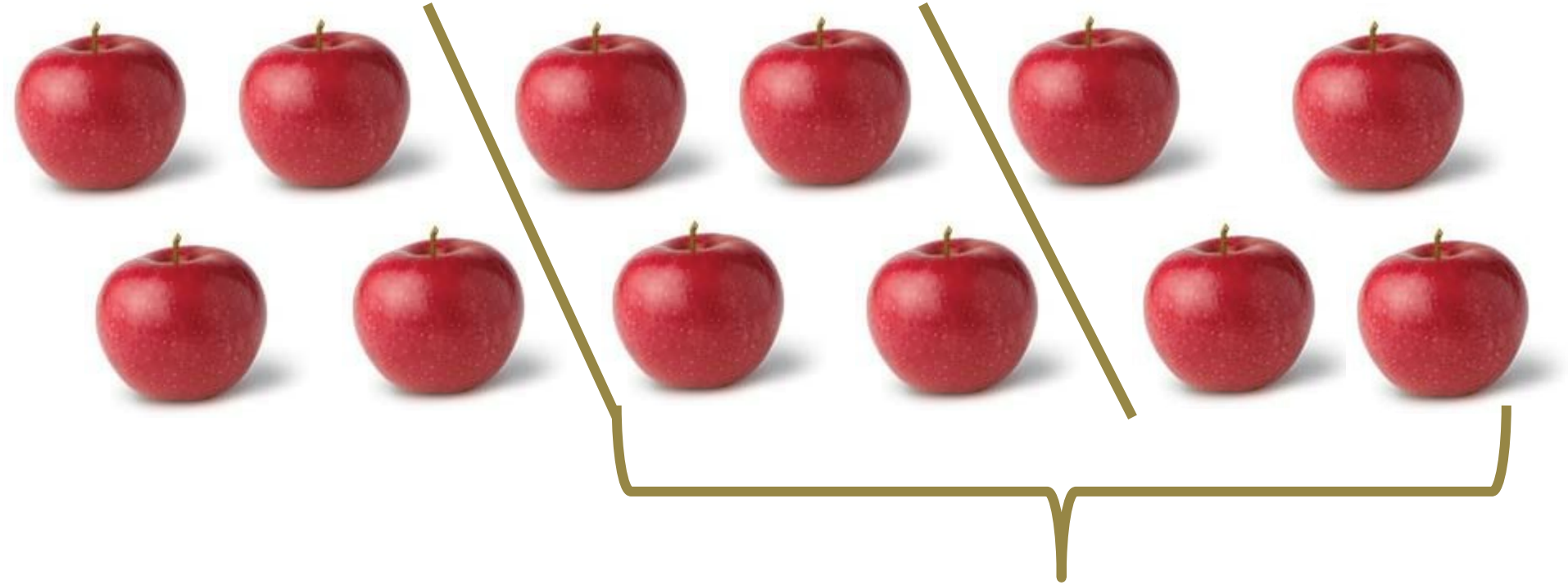

1) 12 : 3 = 4(яб.) – одна треть

2) 4 2 = 8(яб.) – две трети

Ответ: 8 яблок у Ани.

План

1. Найти одну долю, выполнив деление.
2. Выполняя умножение, найти указанные доли.

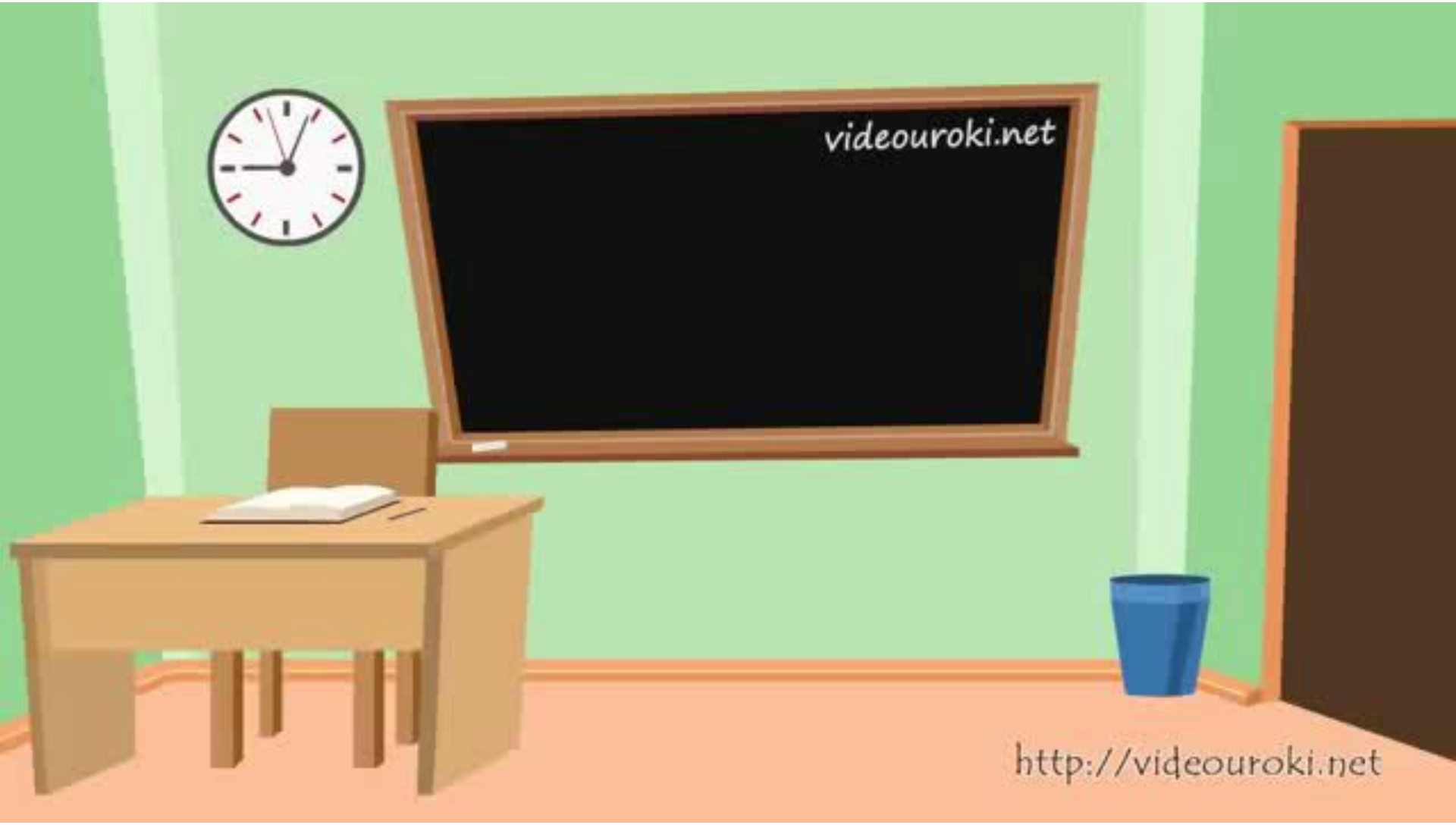
videouroki.net
http://videouroki.net

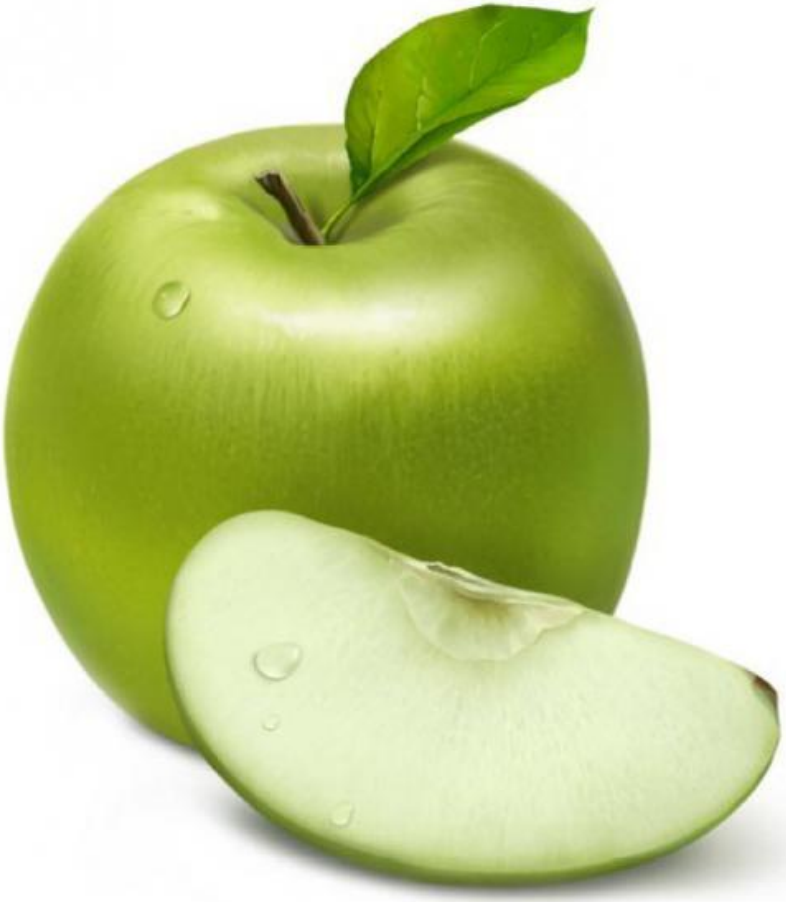

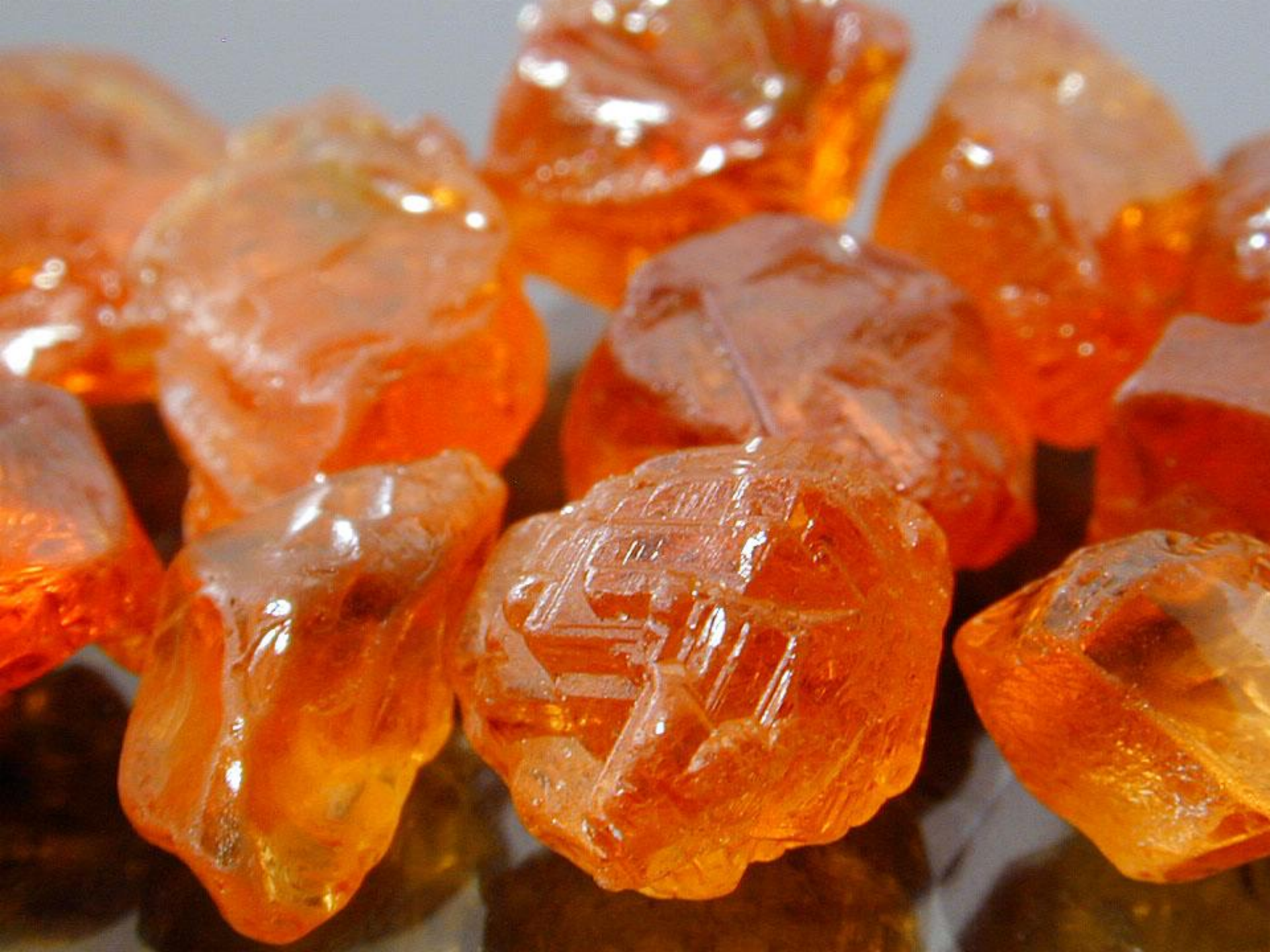

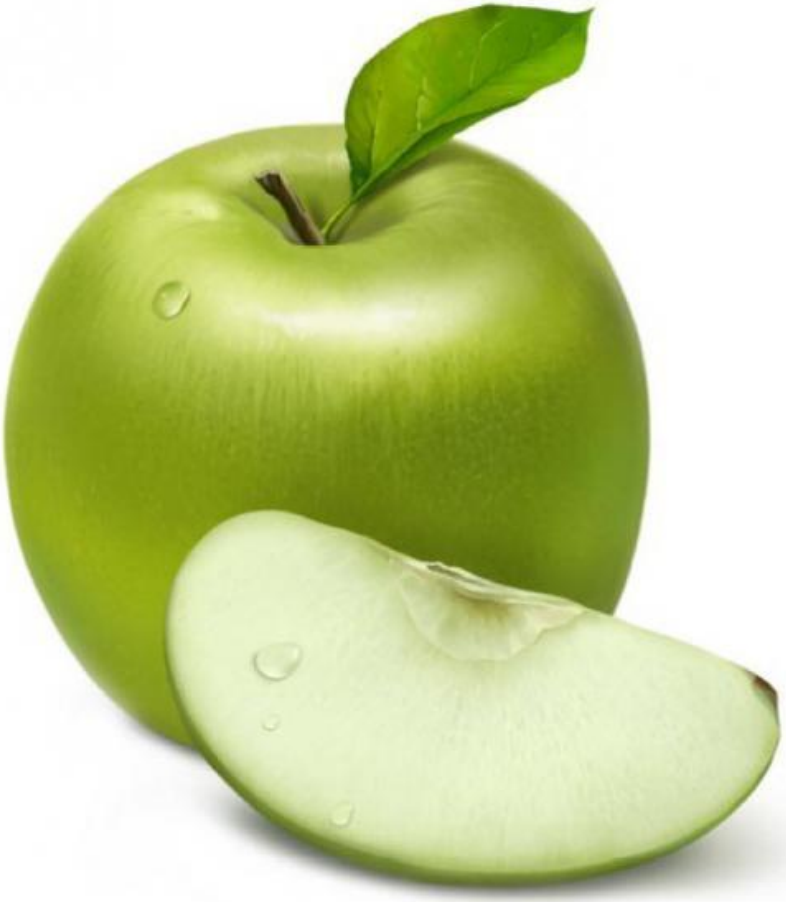

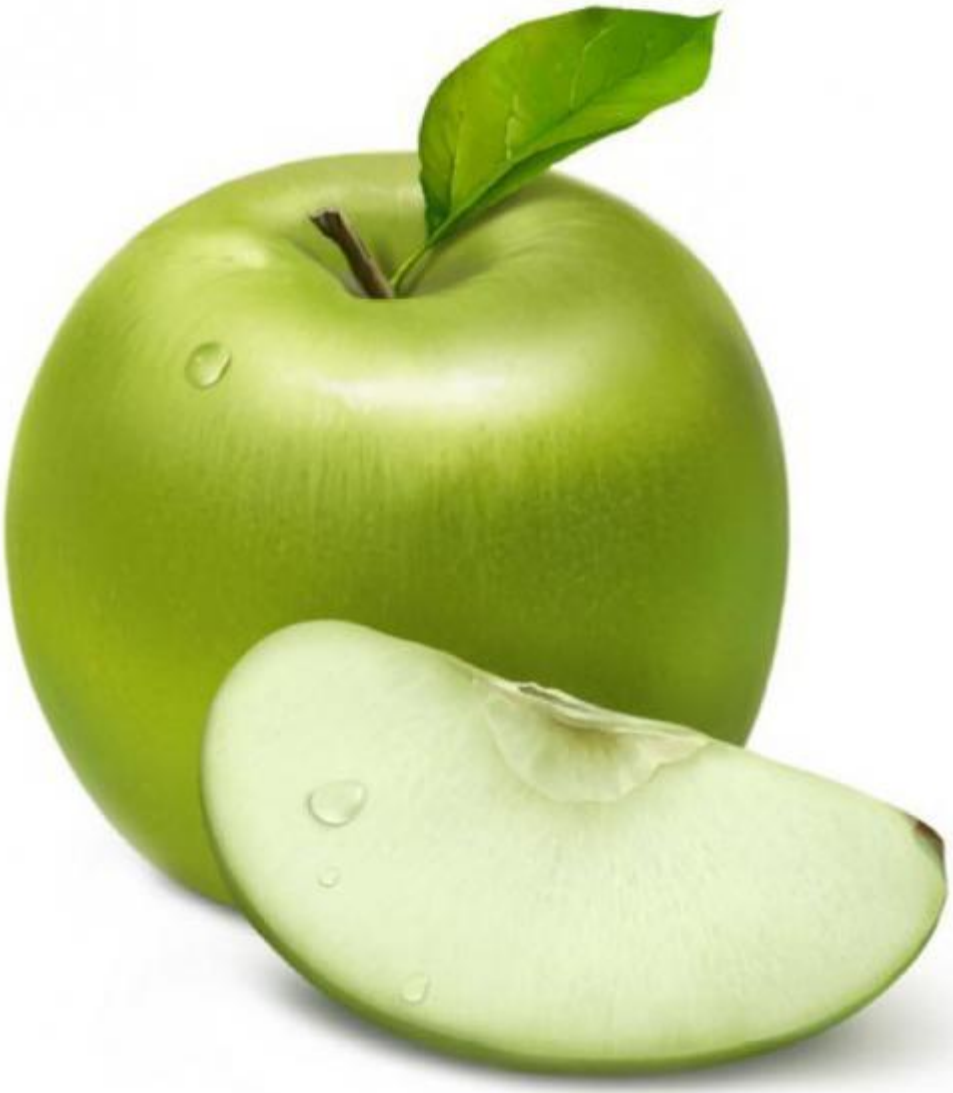

Чему равна длина одной части тесьмы?

27:3=9(см)

Чему равна длина двух частей тесьмы?

$9 \cdot 2=18$(см)

План

1. Найти одну долю, выполнив деление.
2. Выполняя умножение, найти указанные доли.

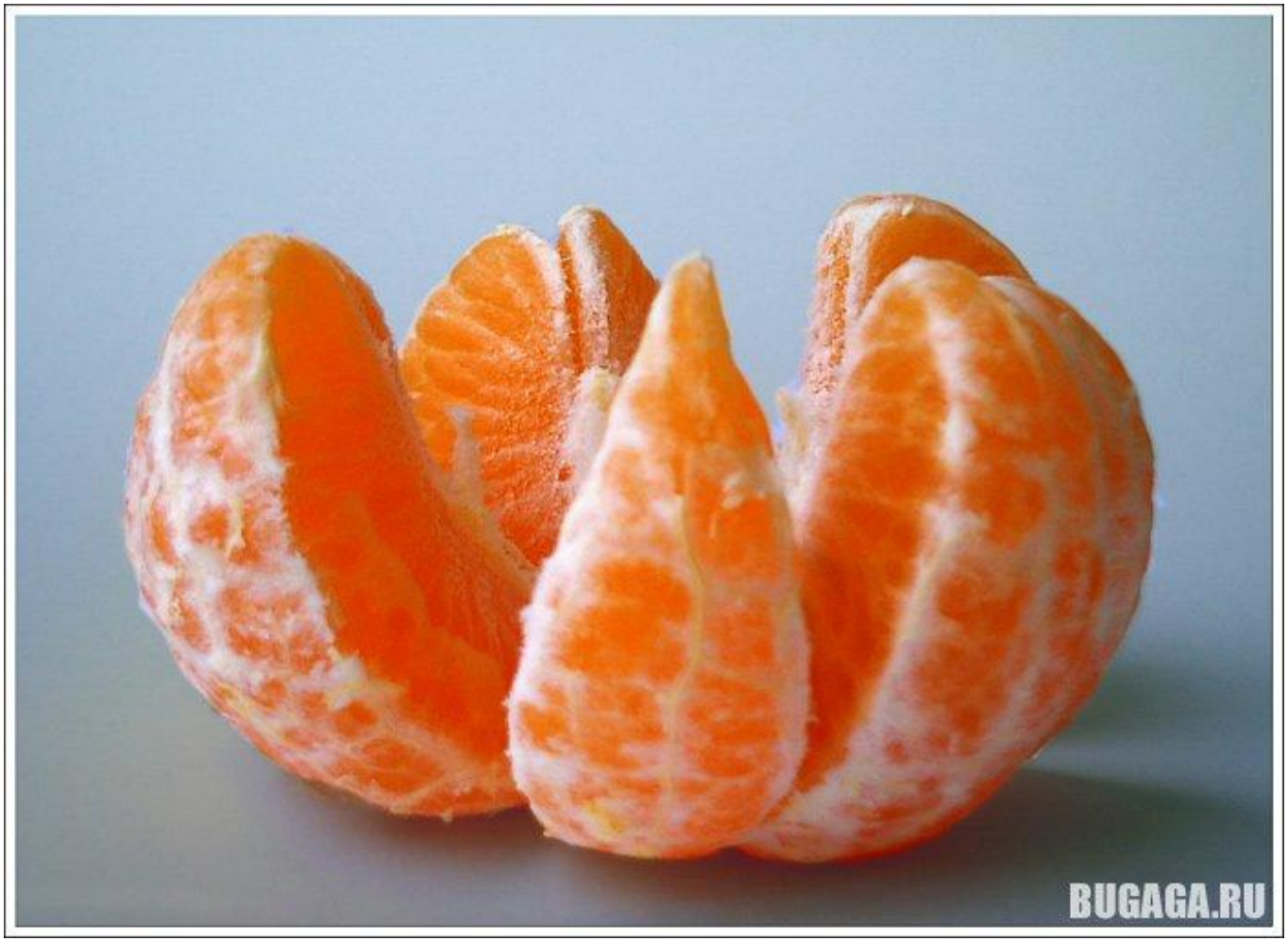
BUGAGA.RU

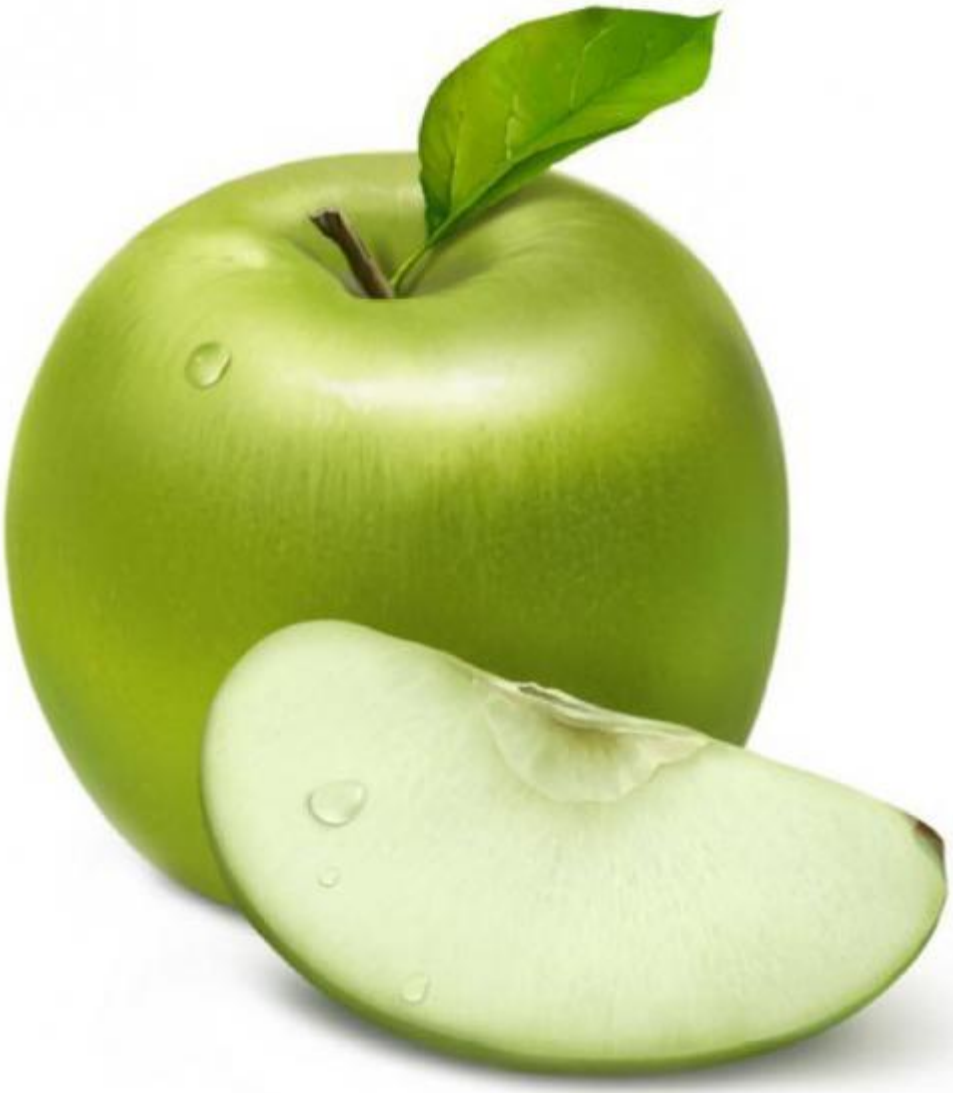