18 октября
Классная работа

Со двора **16** веток

Принесла коза для деток.

Положила на пол их

Как делить на четверых.

4

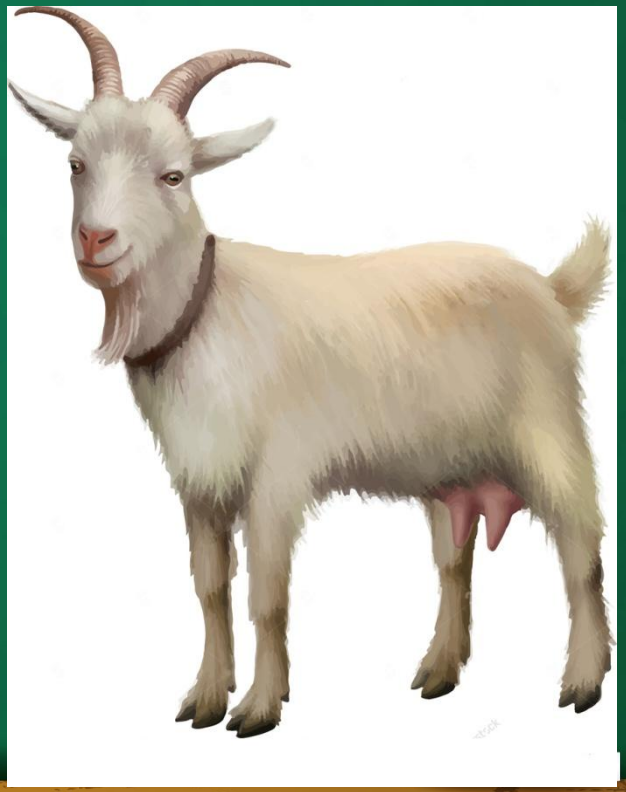

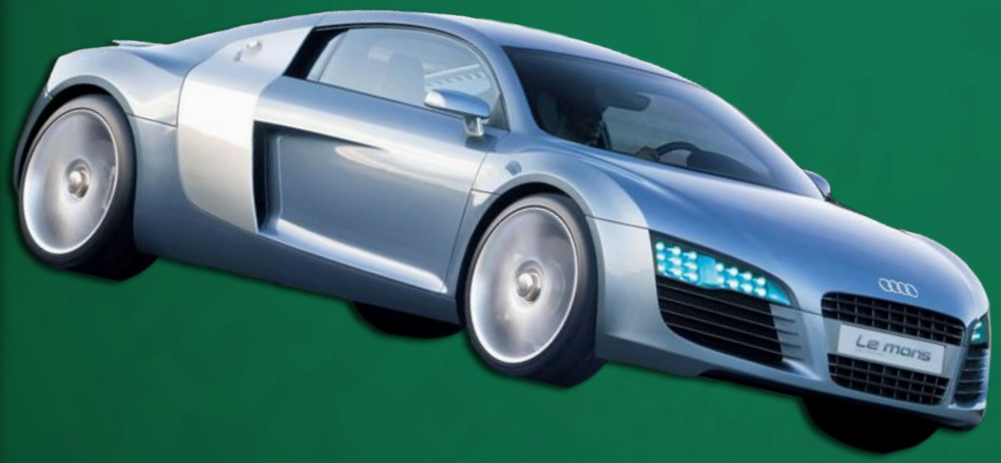

У одной автомашины

Есть **4** автошины

Сколько будет автошин

У **8** автомашин**?**

32

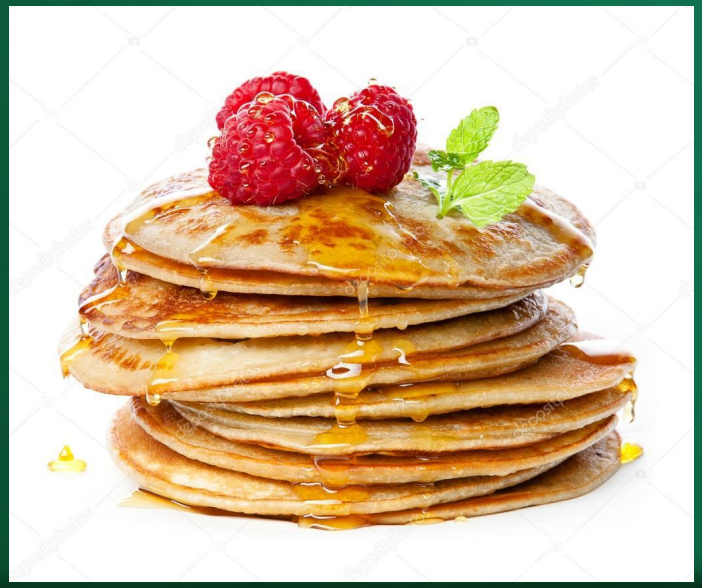

Испекла нам бабушка
Вкусные оладушки
Всего оладей **27,**
По три нам хватило всем.
Кто ответит из ребят
Сколько было же внучат**?**

9

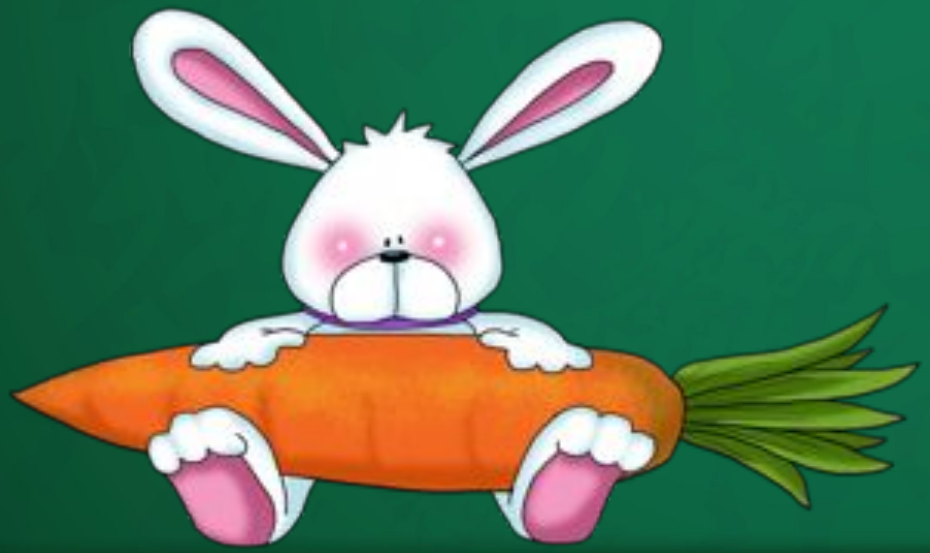

К двум зайчатам в час обеда
Прискакало **2** соседа.
В огороде зайцы сели
И по семь морковок съели
Кто считать, ребята, ловок
Сколько съедено морковок?

28

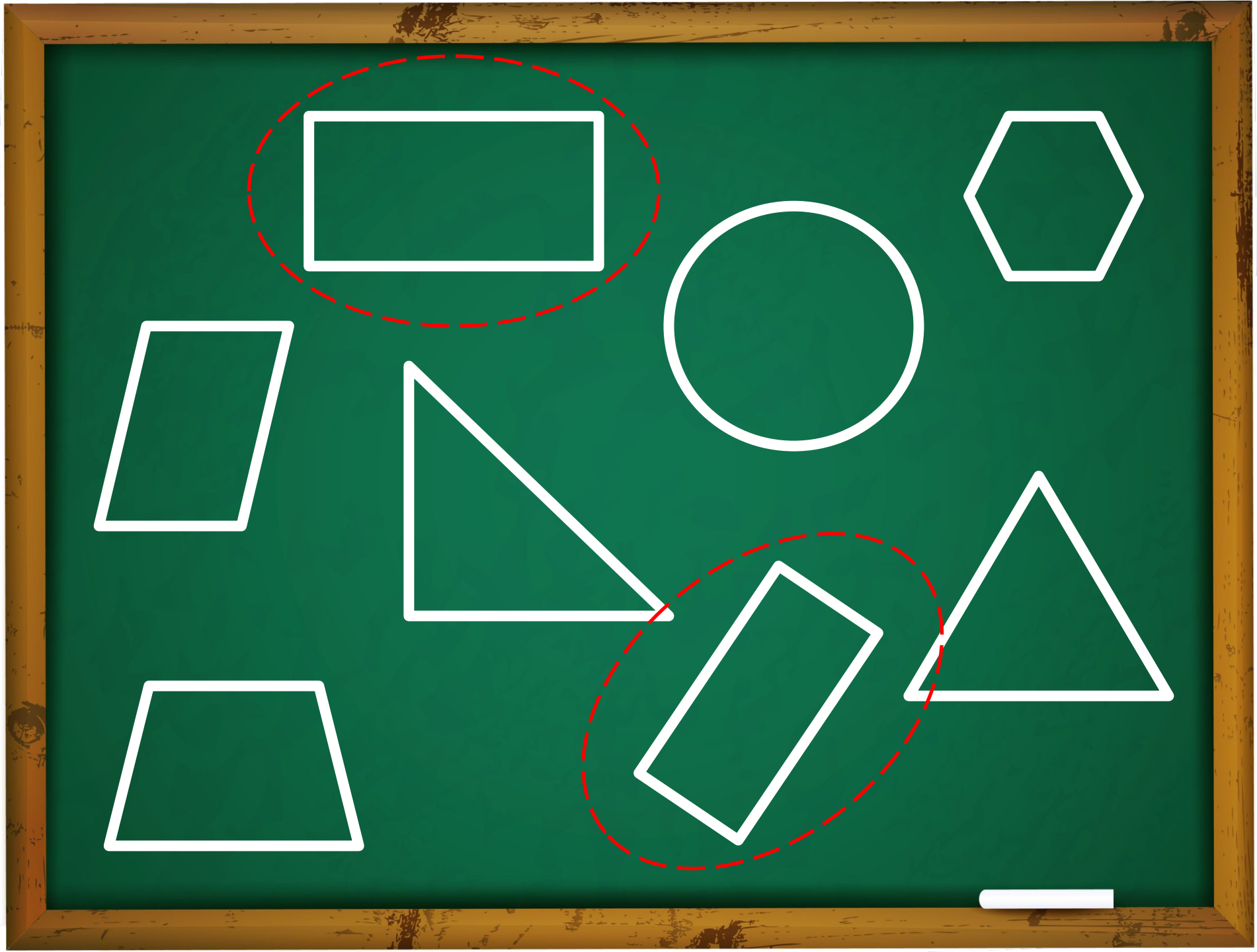

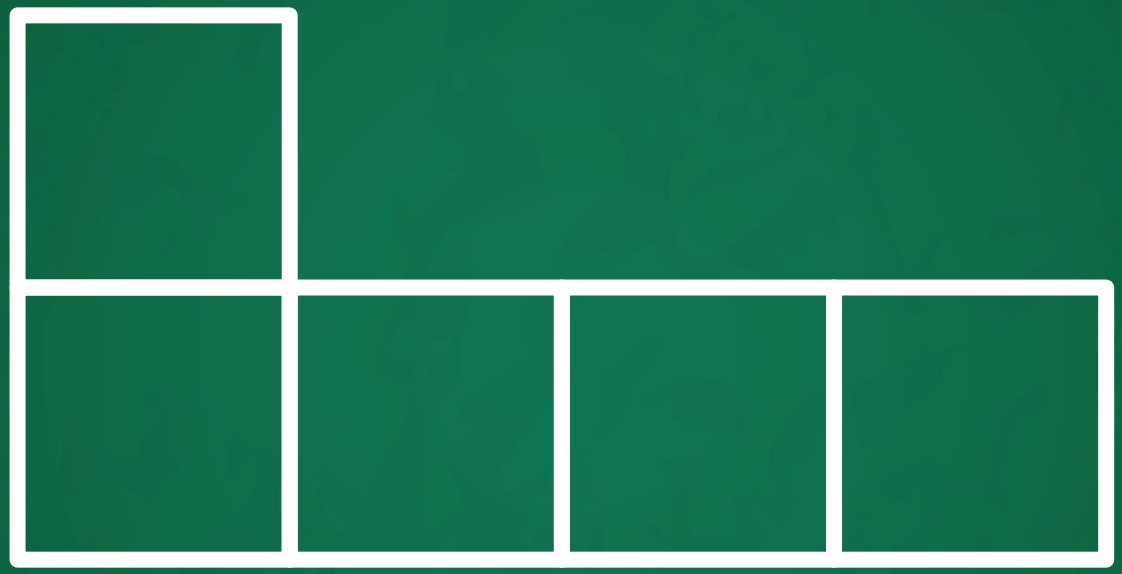

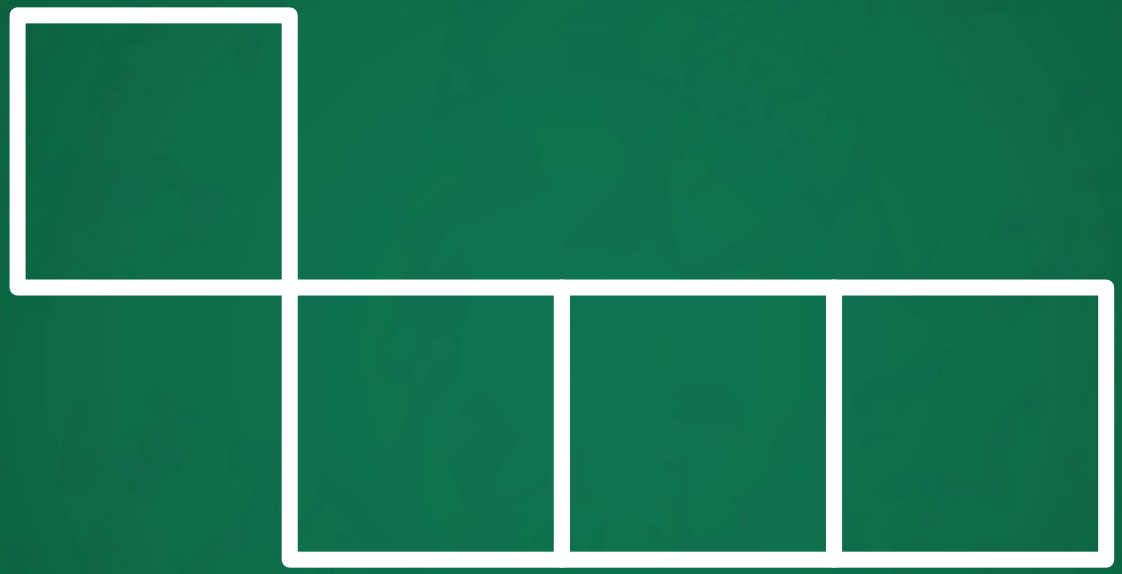

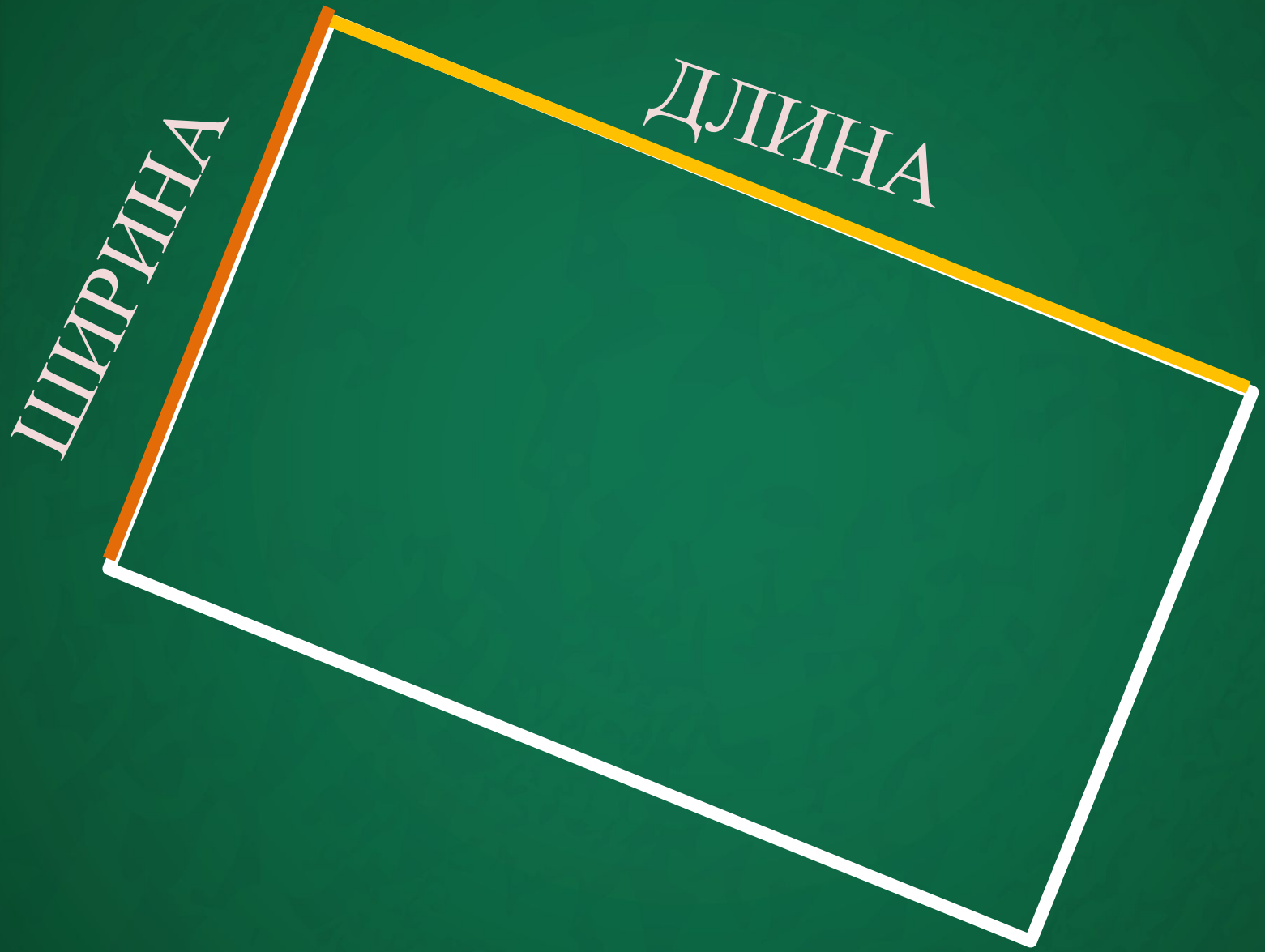

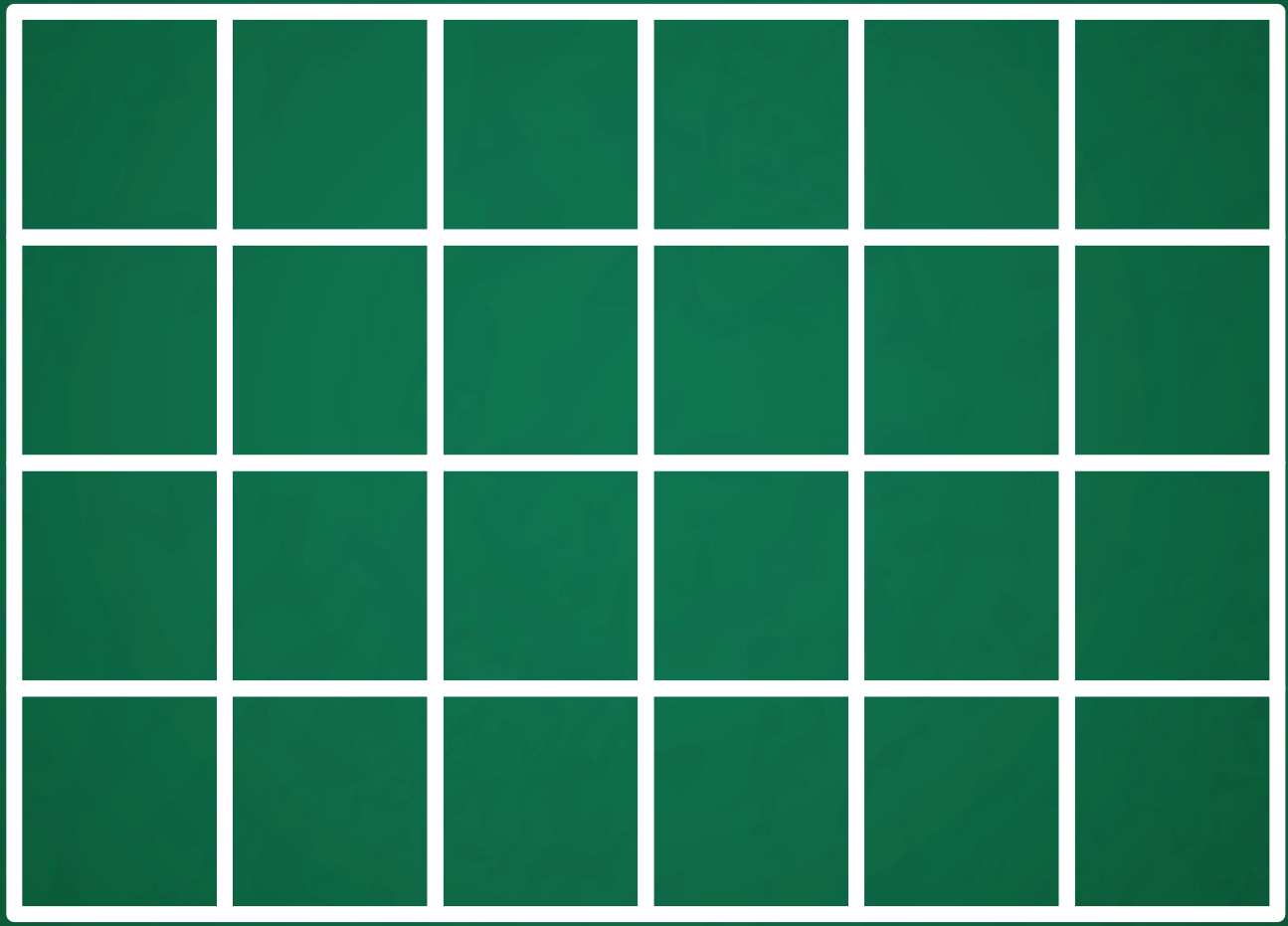

ДЛИНА
ШИРИНА

6 см

4 см

$S_{пр.} = a \cdot b$

b - ширина

a – длина

$$S_{кв.} = a \cdot a$$