Урок математики в 1 классе

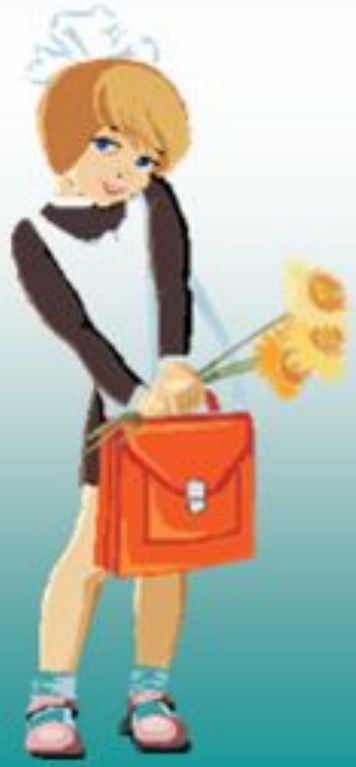

Учитель МОУ «Средняя школа №3 г. Козьмодемьянска» Республики Марий Эл Григорьева Любовь Константиновна.

Повторенье – мать ученья!

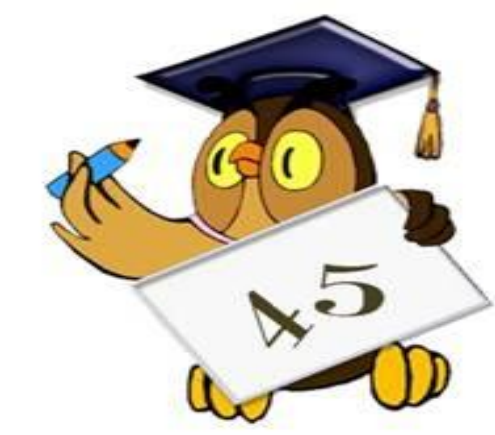

Числовой ряд

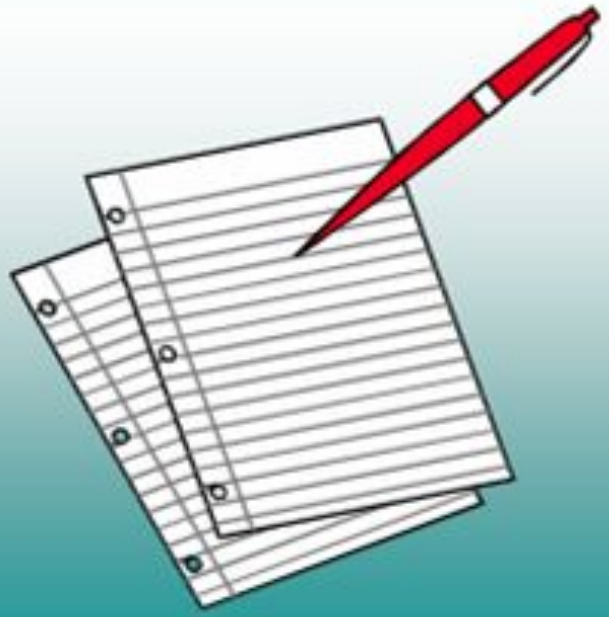

2 4 8 10 14 16

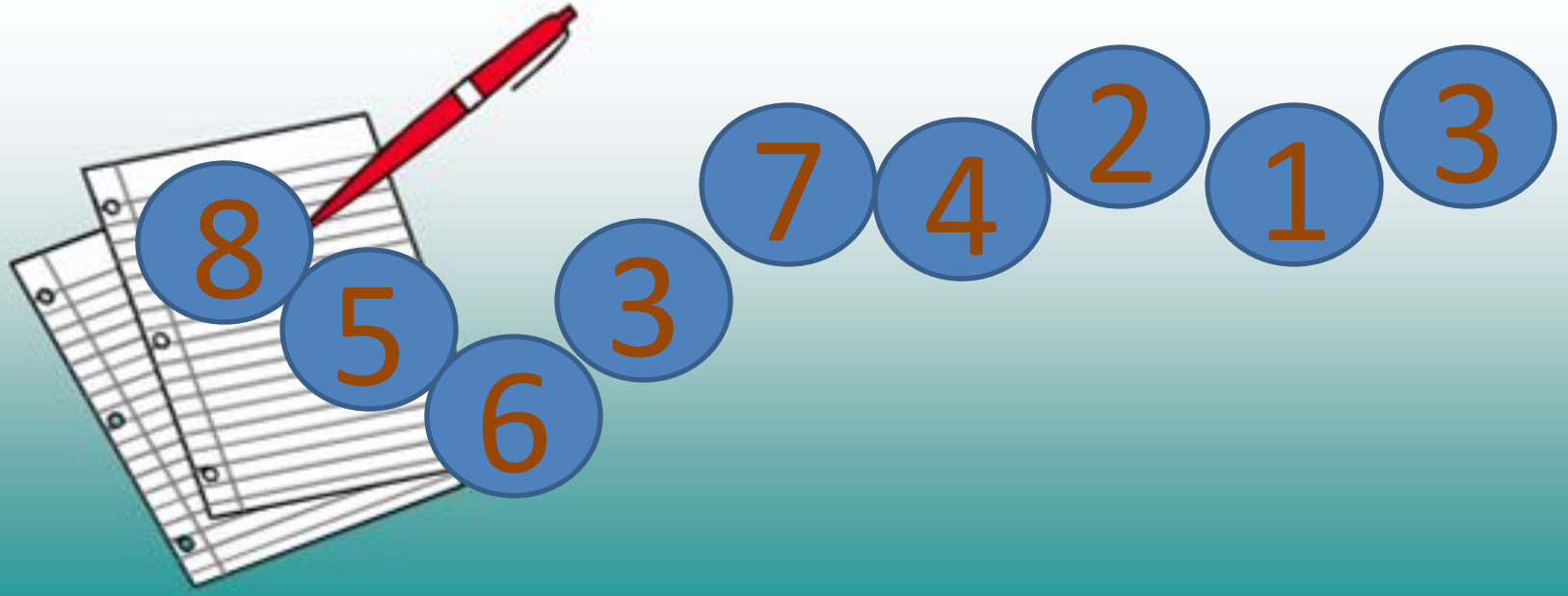

Сколько здесь чисел, которые меньше 6,но больше 2?

Сколько здесь треугольников?

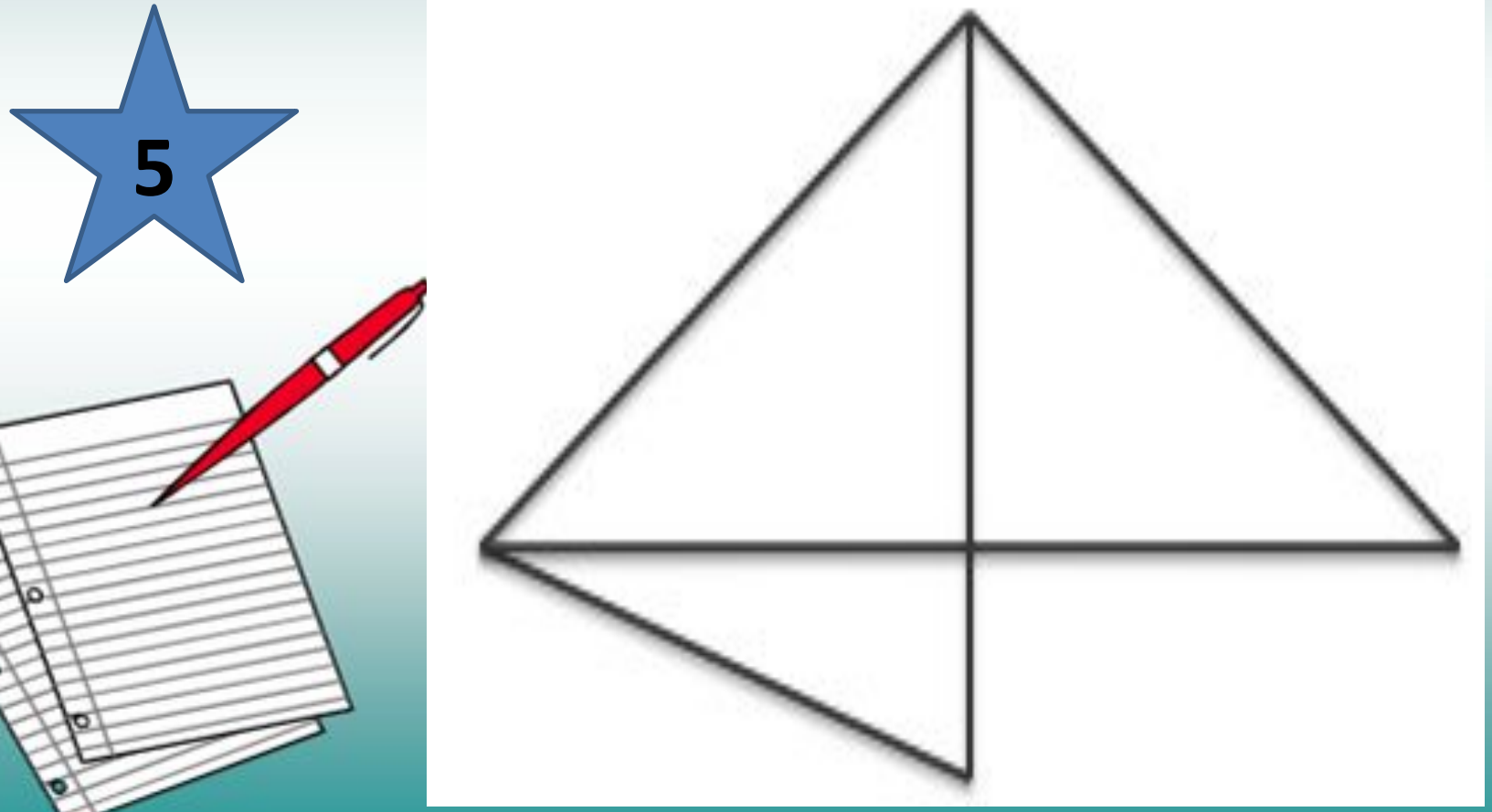

Реши задачу

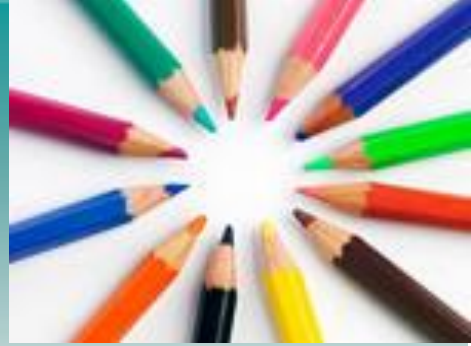

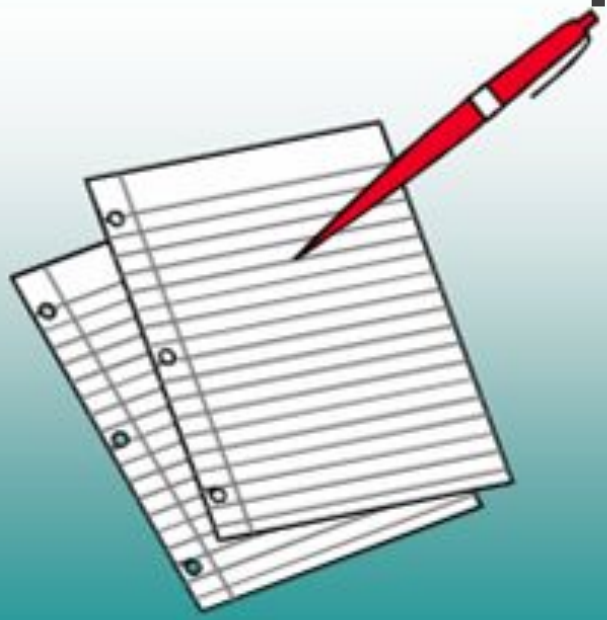

В коробке 2 синих карандаша, по столько же красных и зелёных.
Сколько карандашей в коробке?

6

Разгадай ритм и продолжи

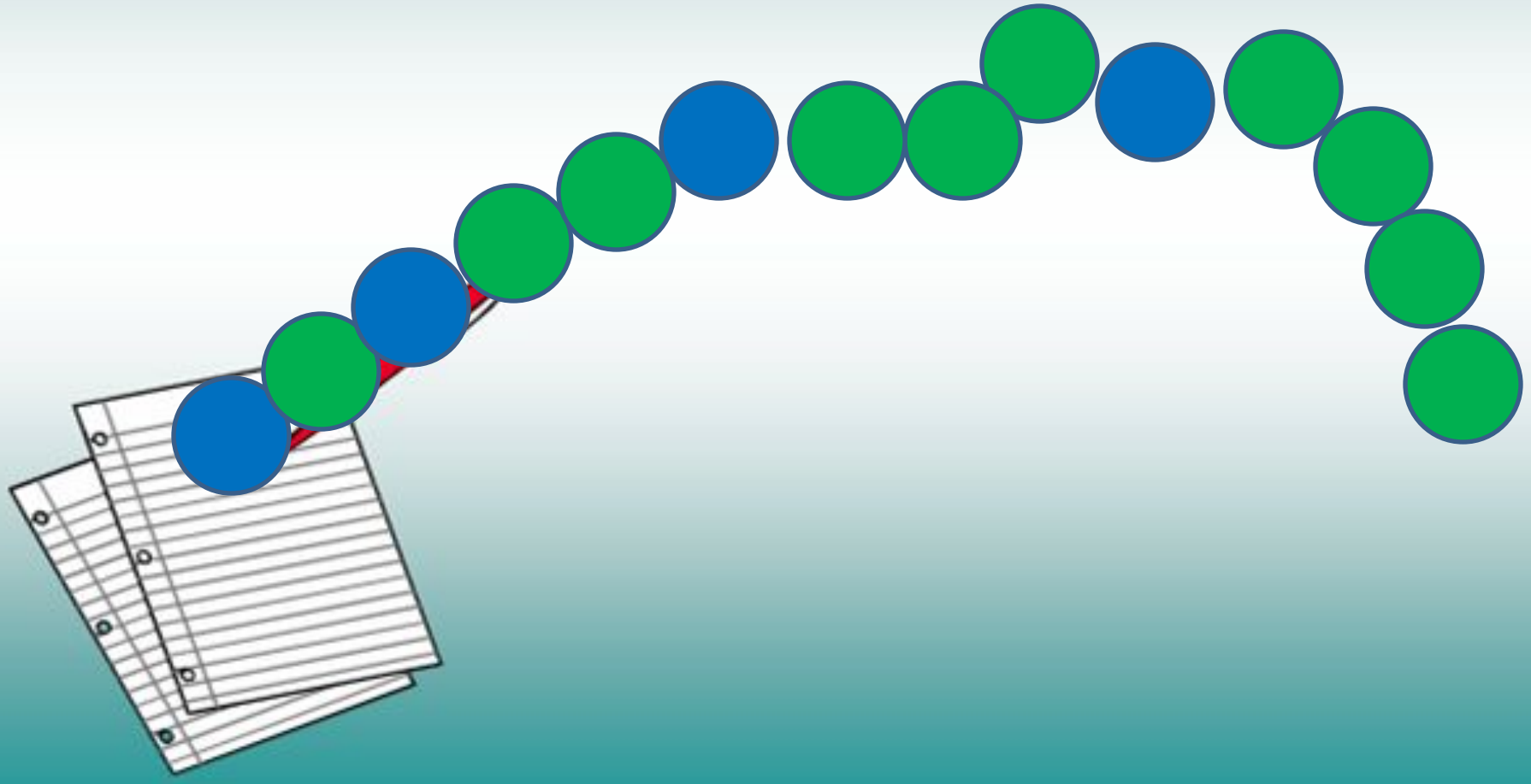

Действия с единицами длины

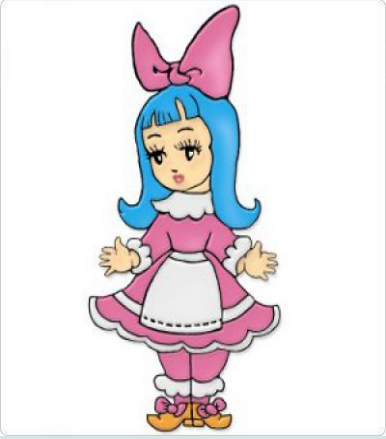

- 4 см +3 см +1см = 8см
- 8см -3см -4см = 1см

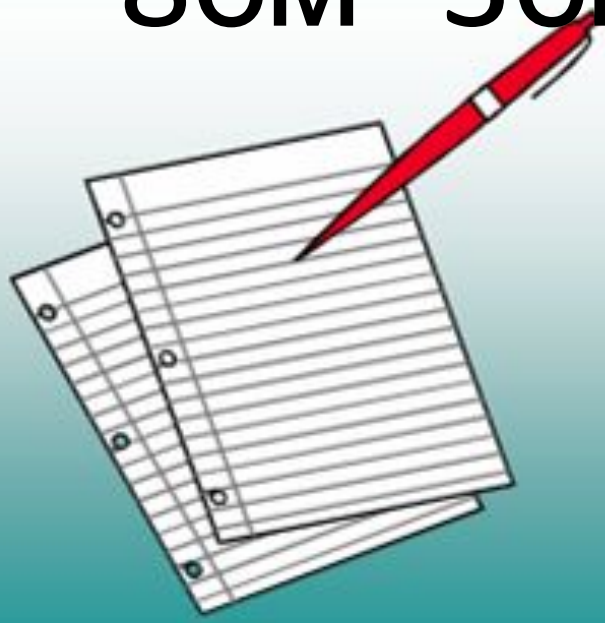

- **<u>Сантиметр</u>** – это ***мерка.***

- **<u>Величина</u>** – это ***свойство*** предметов.

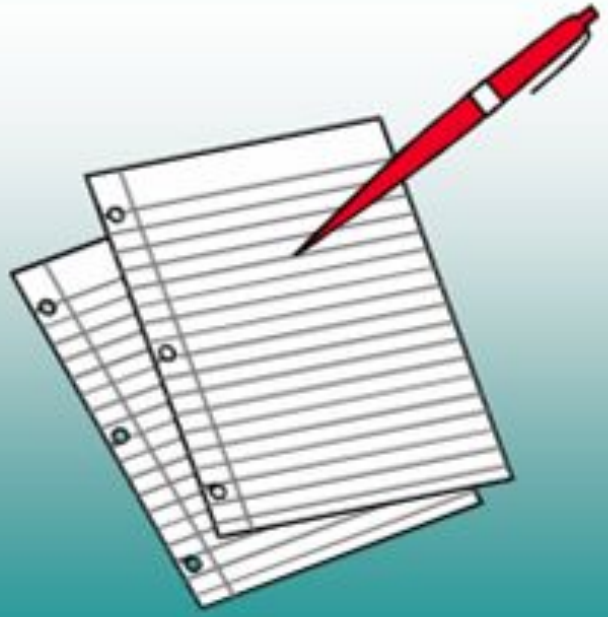

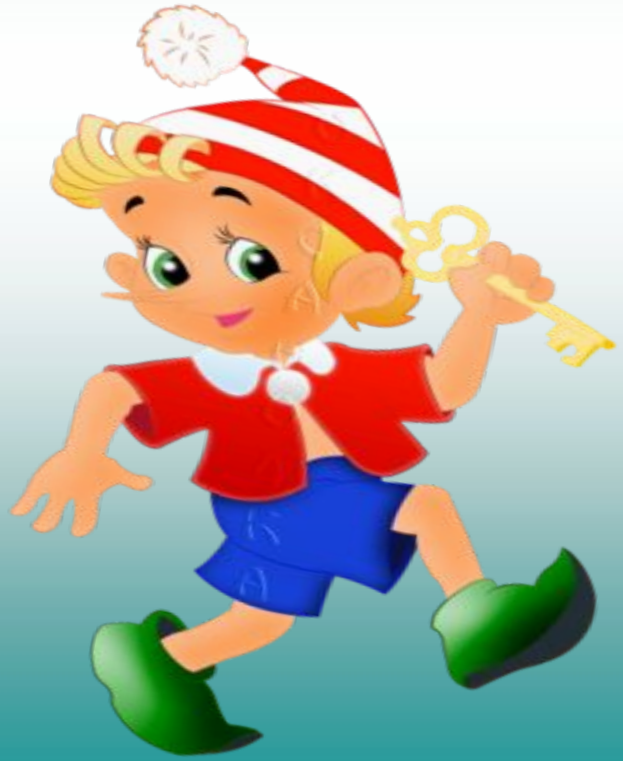

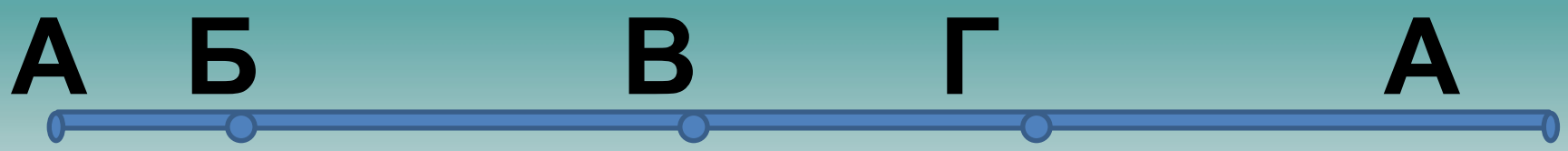

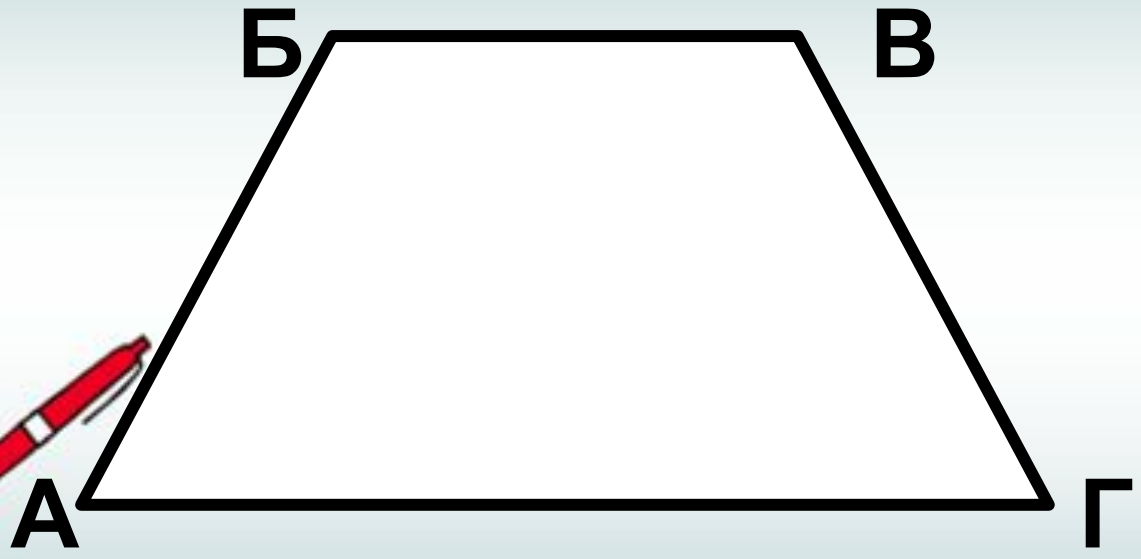

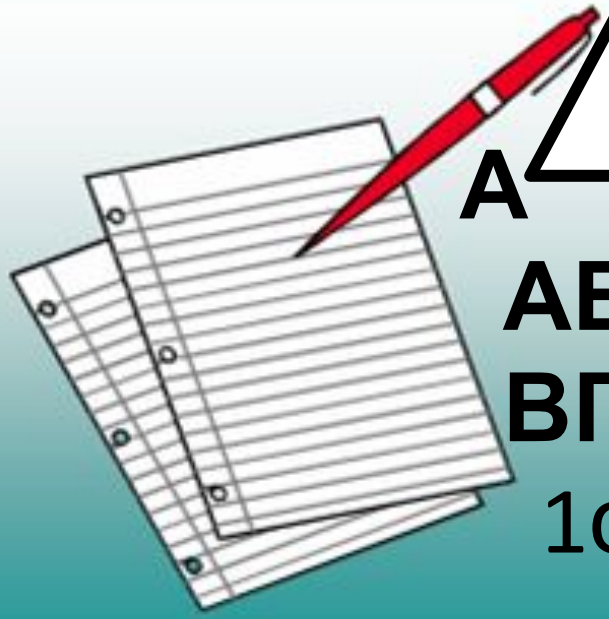

АБ= 1см **БВ**= 5см

ВГ= 3см **АГ**= 4см

1см+5см+3см+4см=13см

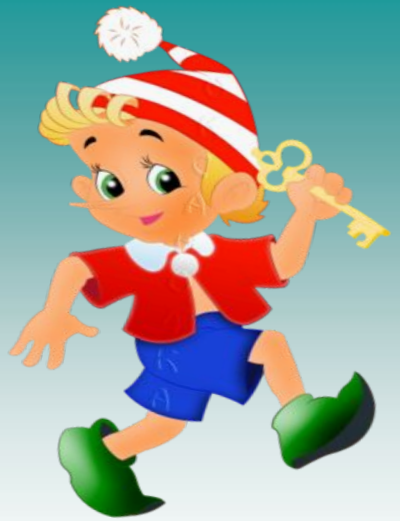

- **Периметр** – *сумма длин сторон прямоугольника.*

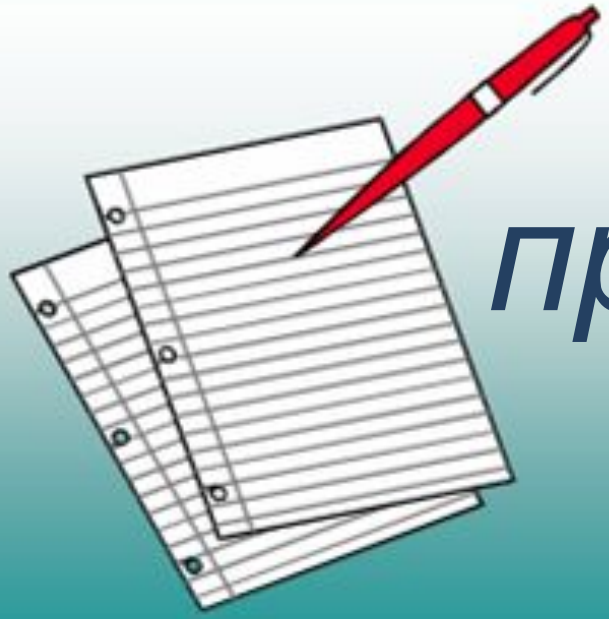

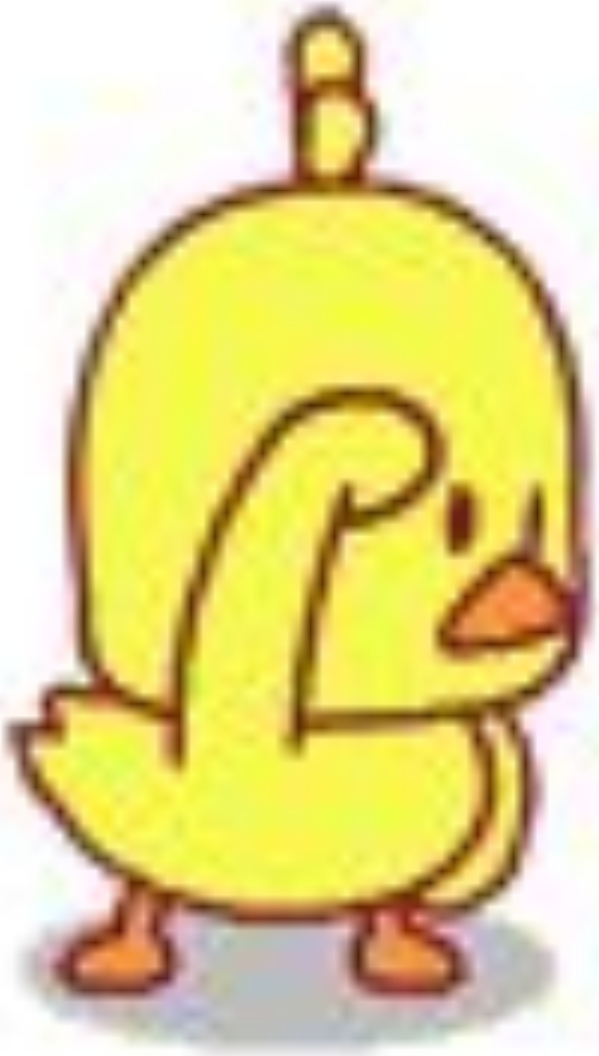

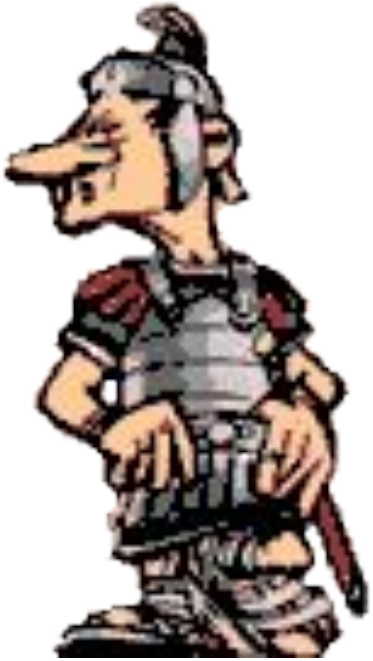

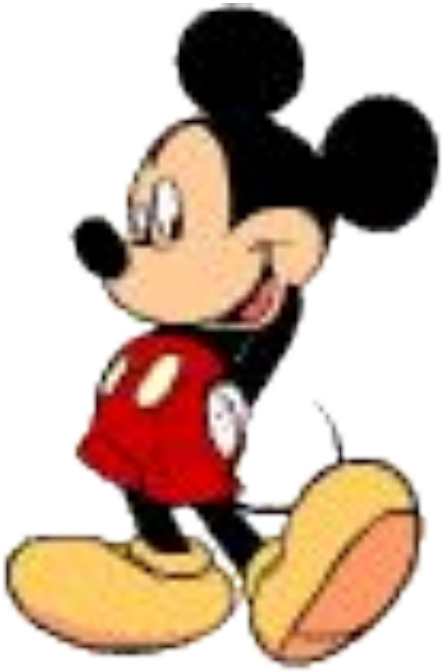

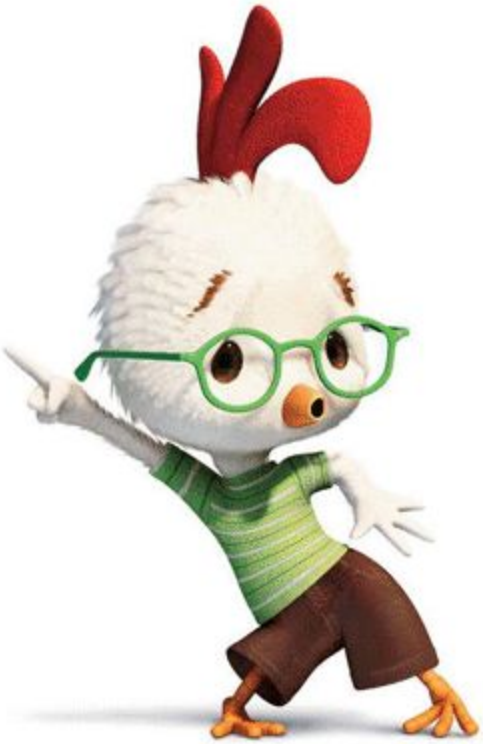

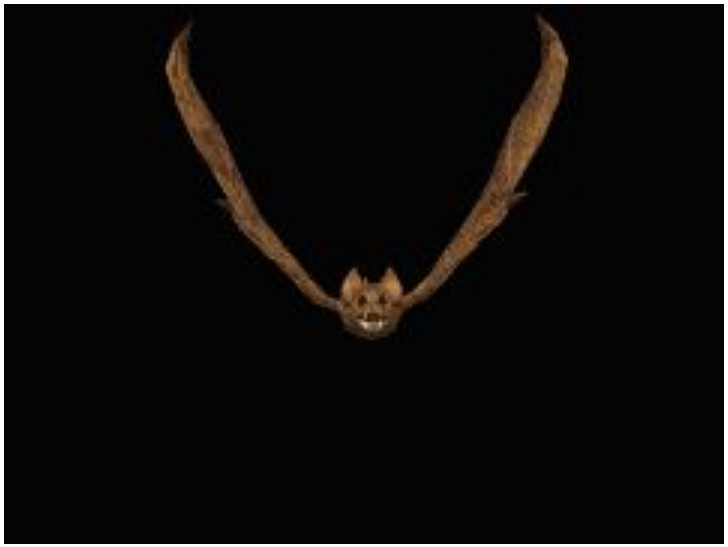

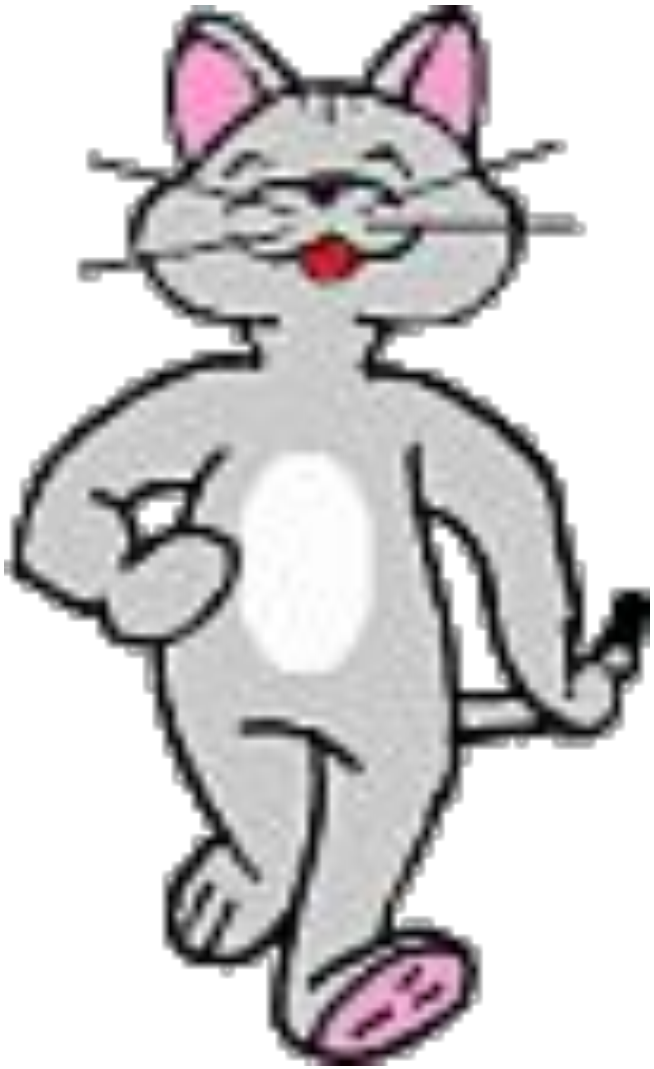

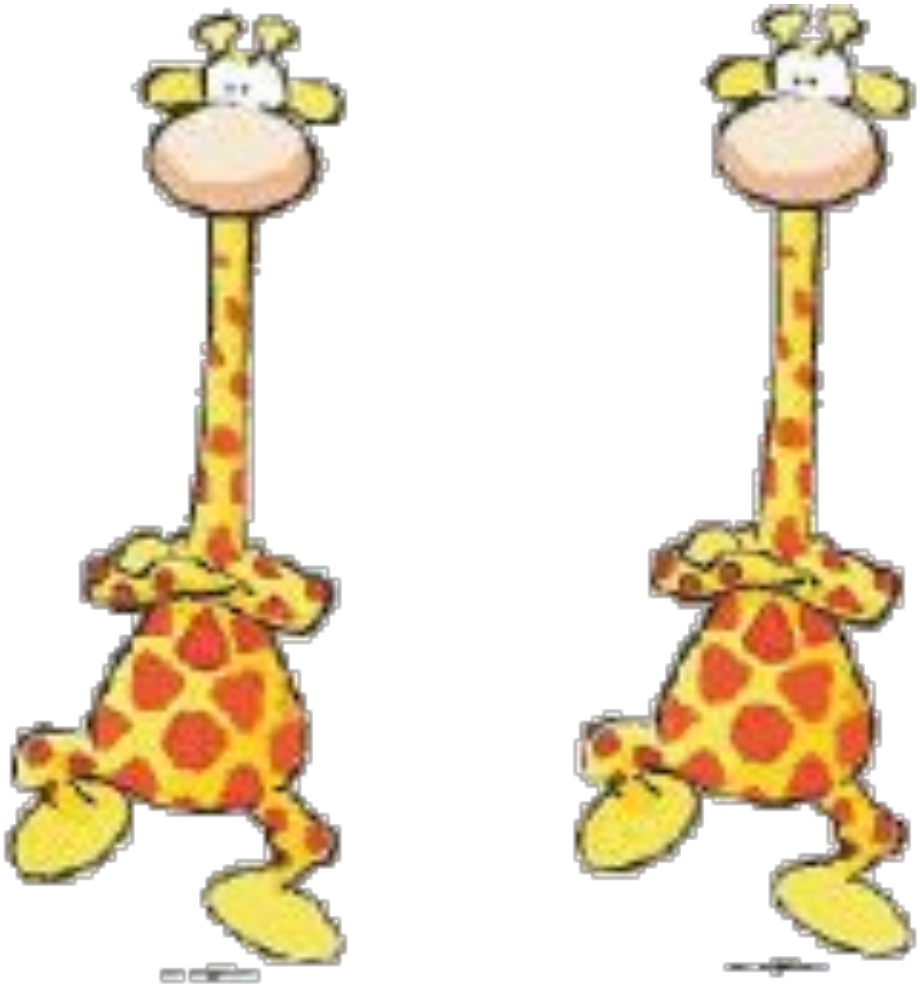

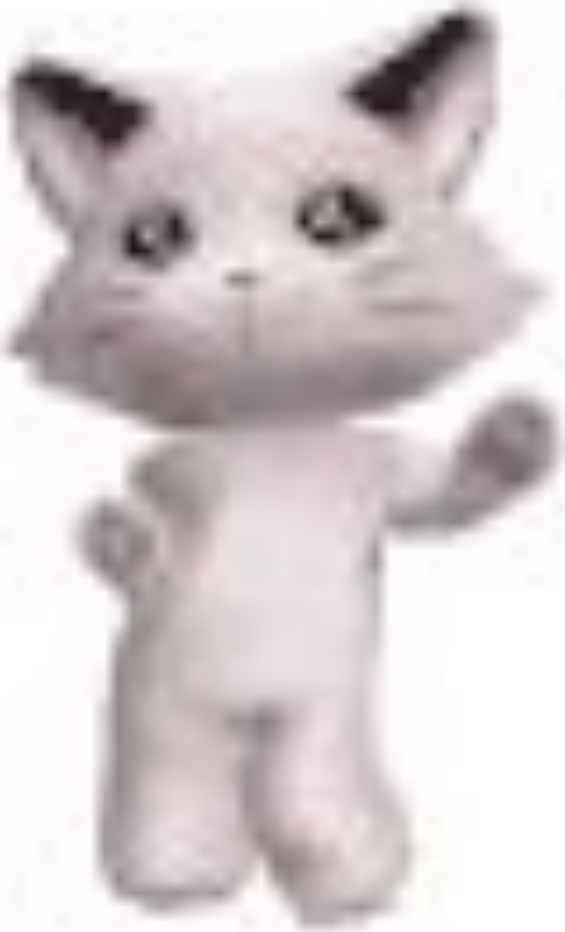

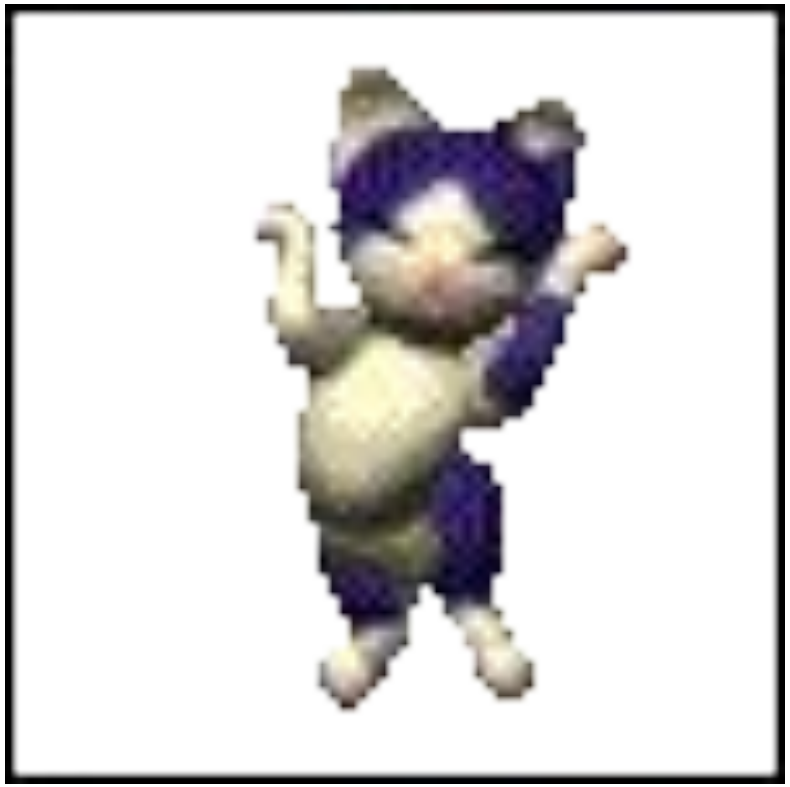

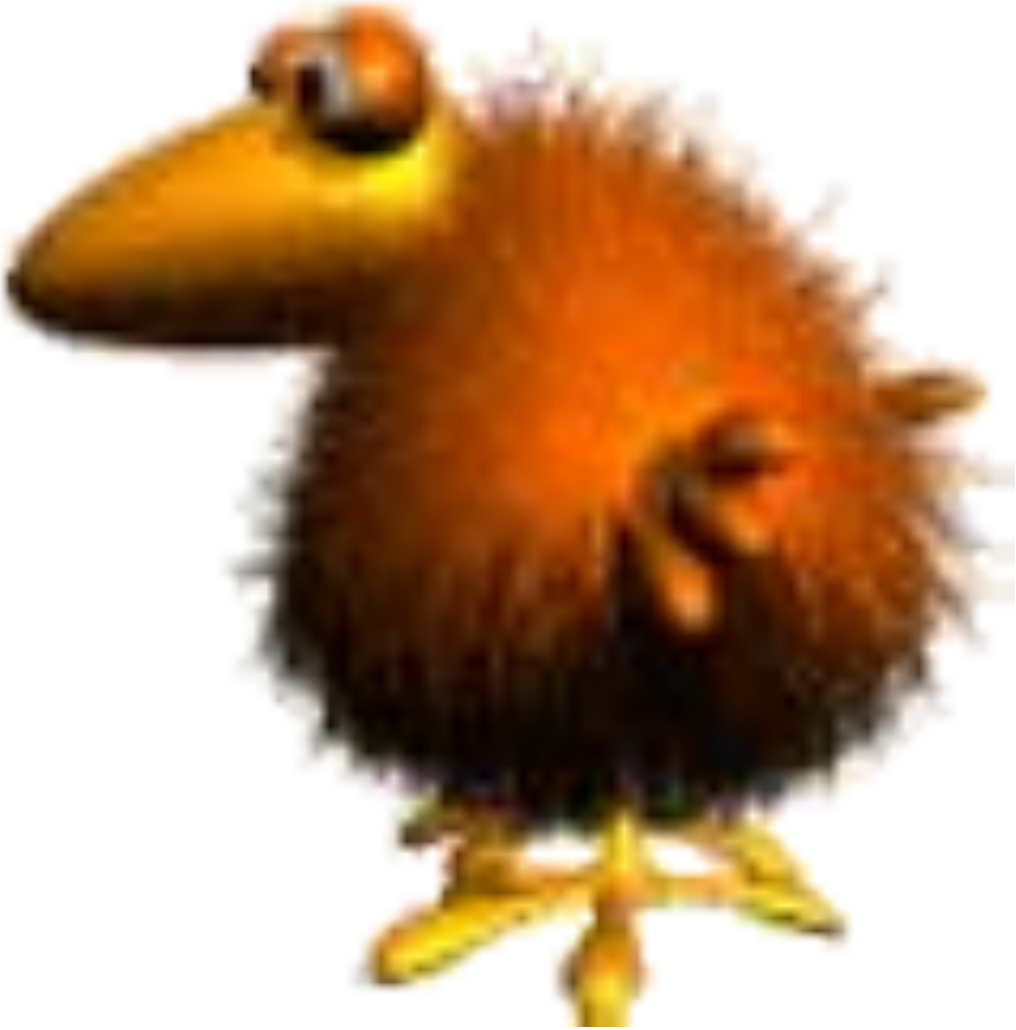

Работа по учебнику с. 5
Самостоятельная работа №6.

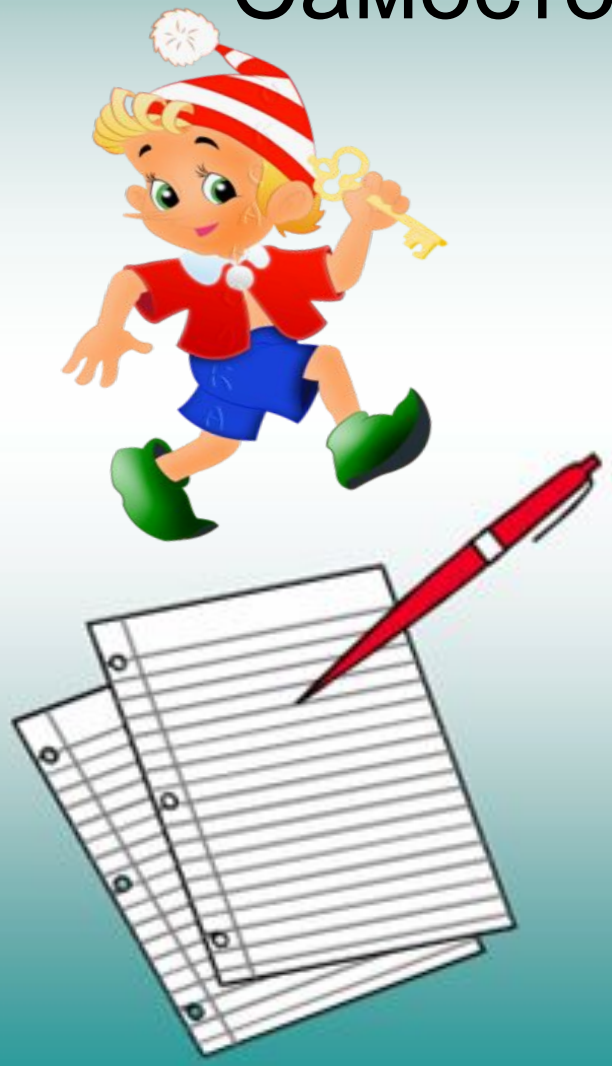

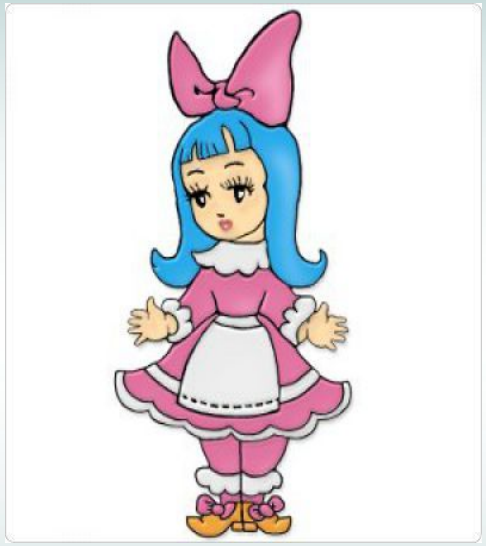

Я отлично работал, все понял, могу объяснить другим.

Я хорошо работал и все понял.

Мне нужна помощь.

Молодцы!

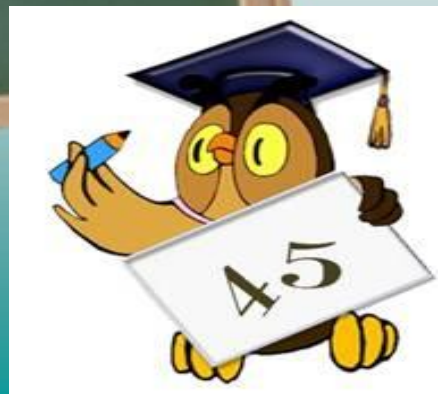