УСТНЫЙ СЧЕТ

к учебнику «Математика» часть 1.
Автор учебника Л.Г. Петерсон

1 класс

Урок № 2

«Свойства предметов. Сравнение предметов по форме, размеру, цвету, материалу».

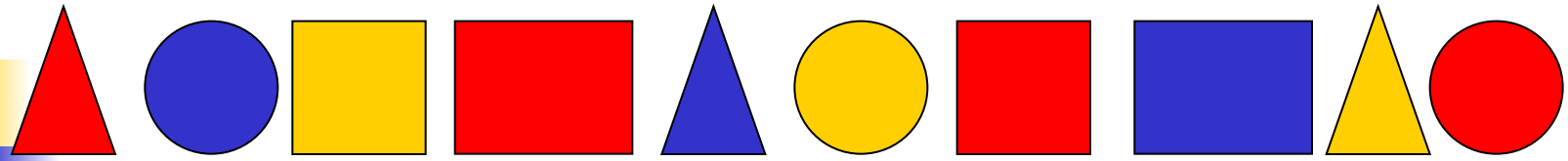

- Посчитай фигуры.
- Сколько квадратов? Кругов? Треугольников? Прямоугольников?
- Какой по счету синий круг? Красный квадрат? Не красный прямоугольник?
- Какая фигура стоит после желтого треугольника? Справа от красного прямоугольника?
- Какая фигура стоит перед синим кругом? Слева от красного квадрата?
- Чего больше кругов или квадратов?
- Чего меньше прямоугольников или квадратов?
- Какая фигура продолжит этот ряд?

Что изменилось в ряду фигур?

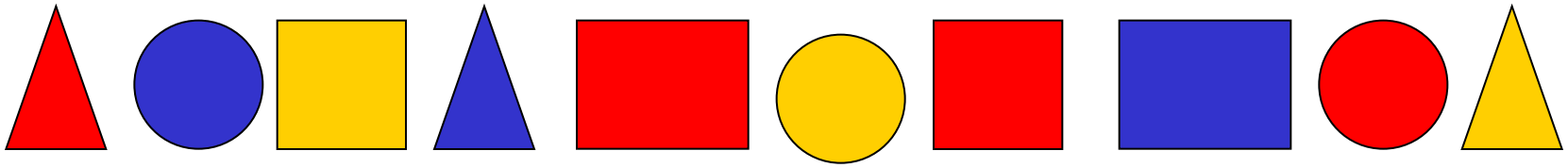

Раздели предметы на группы.

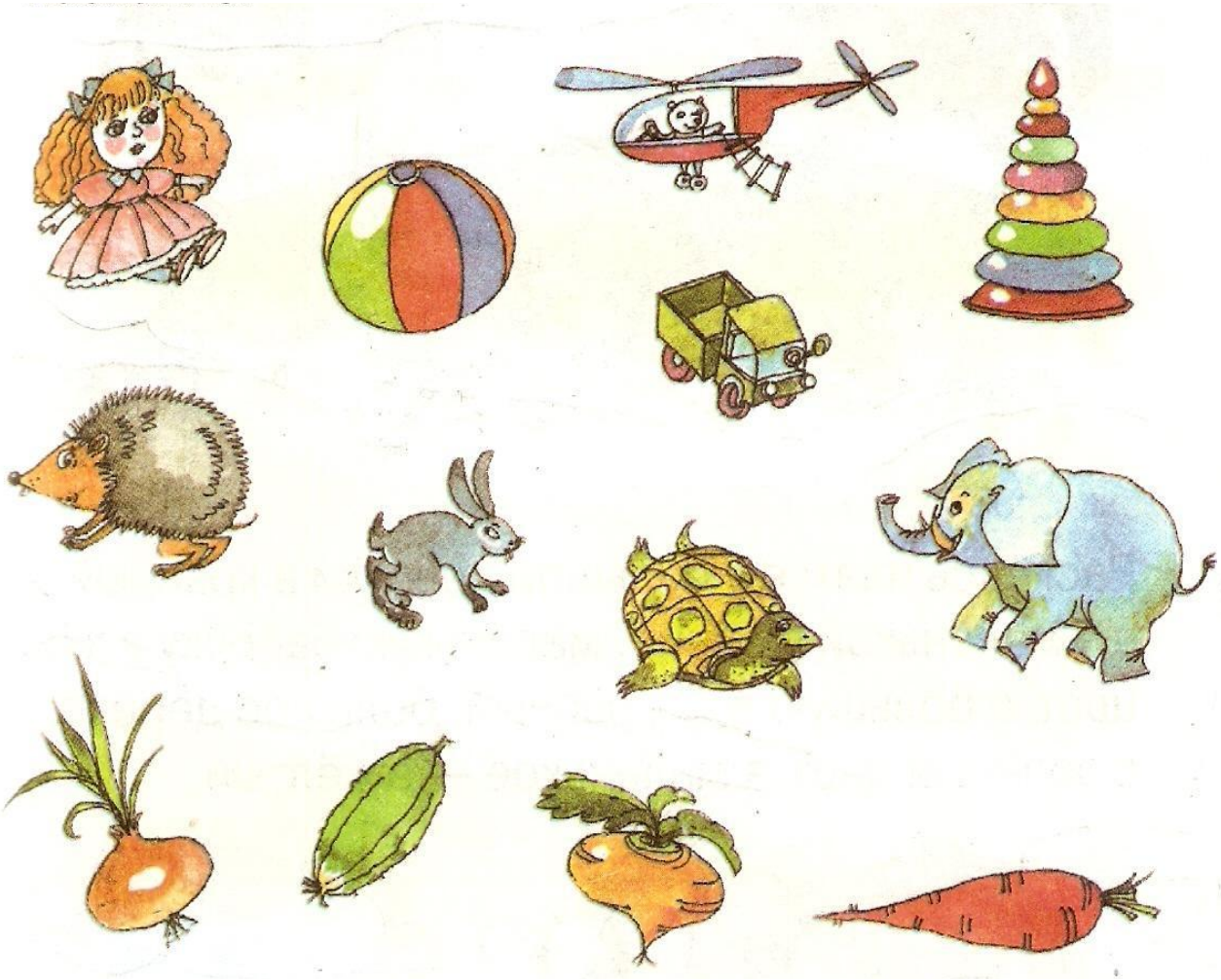

Что изменилось?

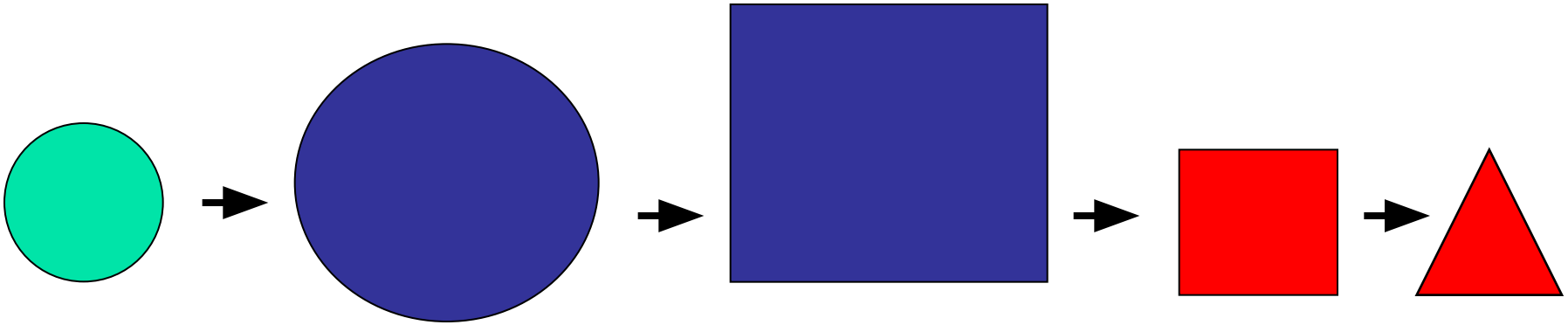

Продолжи ряд, используя закономерность.

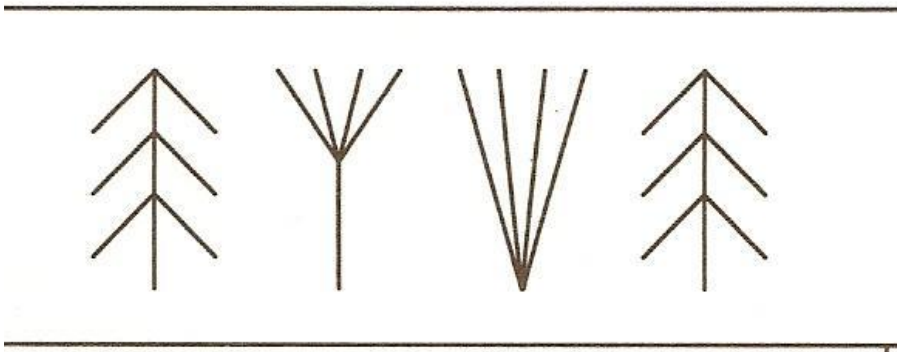

Дорисуй недостающие фигуры.

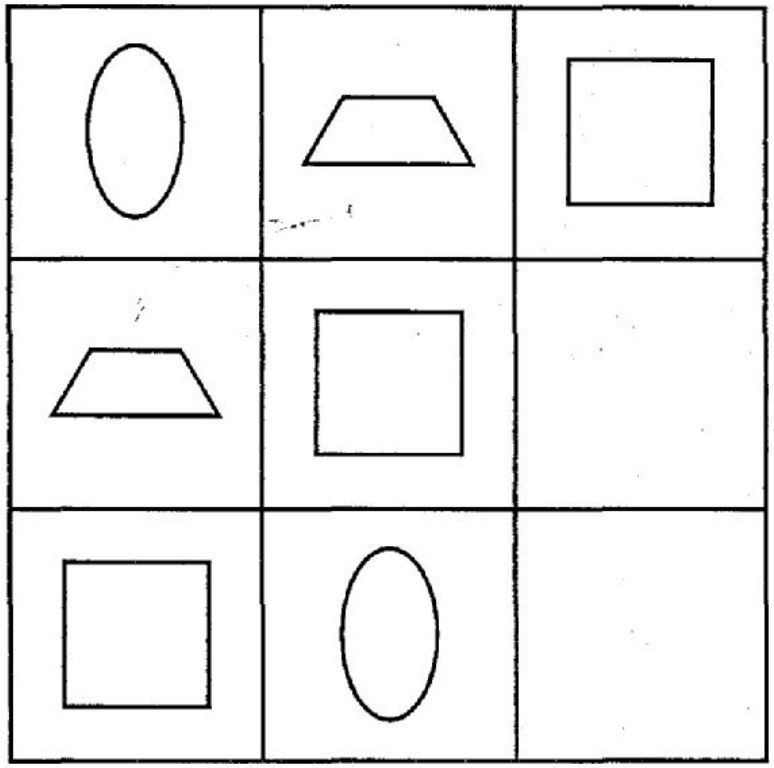

Назови и посчитай геометрические фигуры.

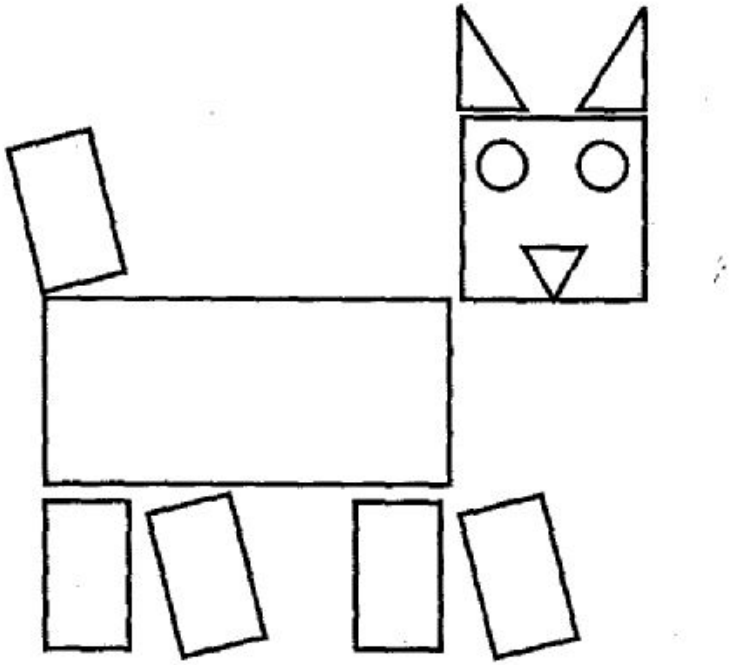

Определи предмет, который выберет зайчик, если это не цветок и не рыба.

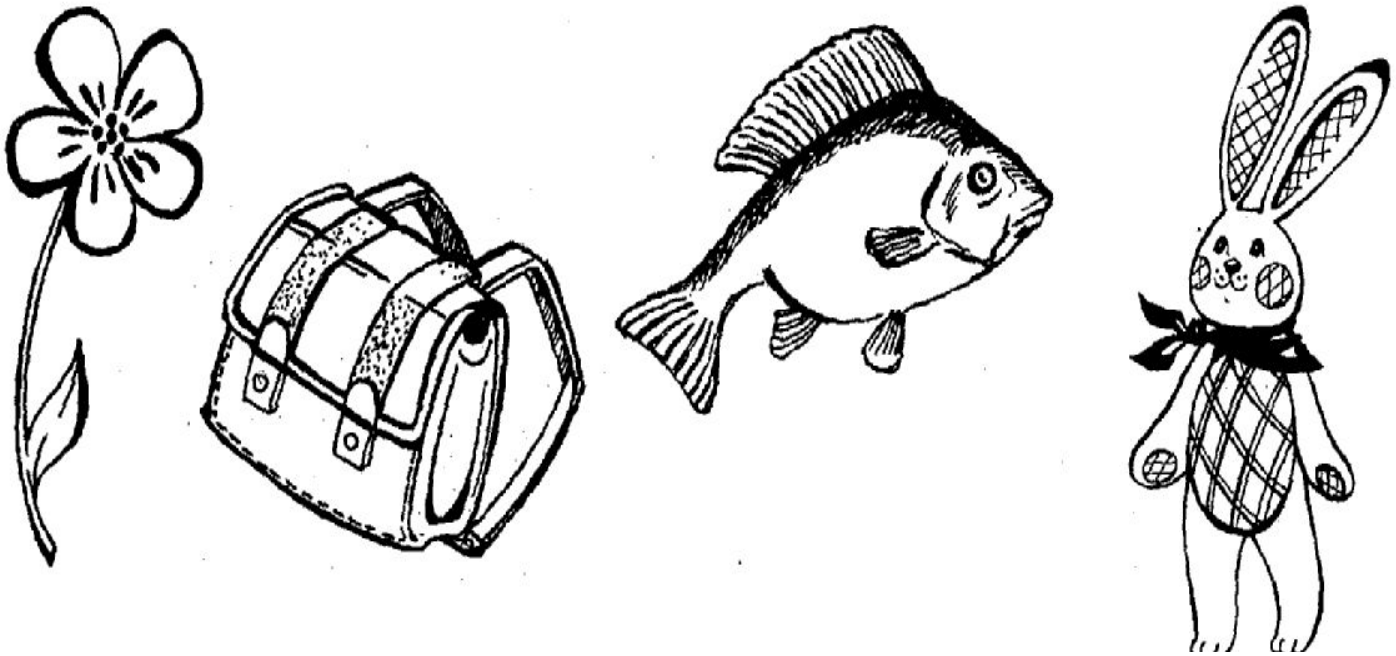

Реши задачу.

Под кустами у реки
Жили майские жуки:
Дочка, сын, отец и мать.
Кто их сможет сосчитать?

Найди отличия.

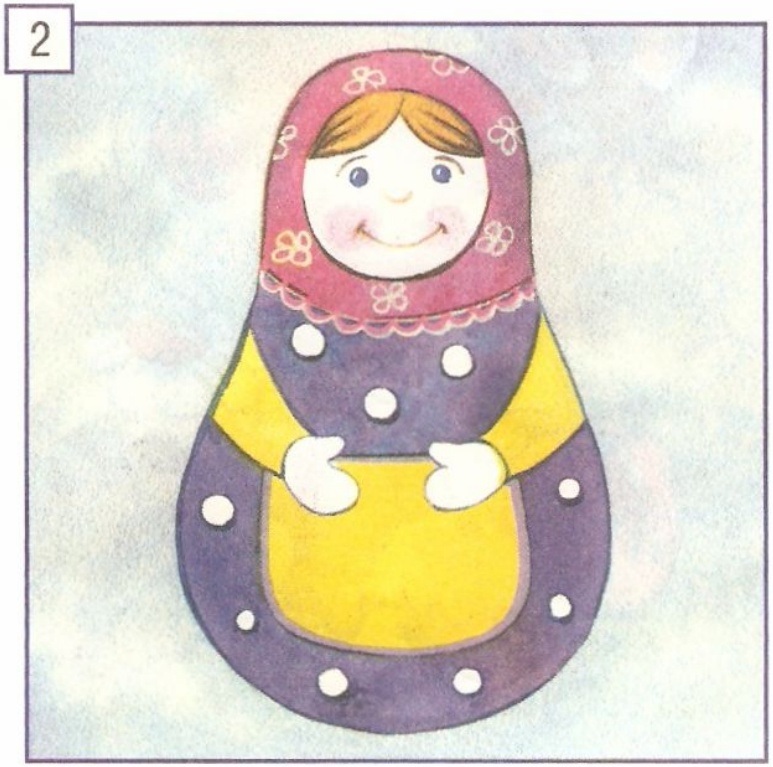

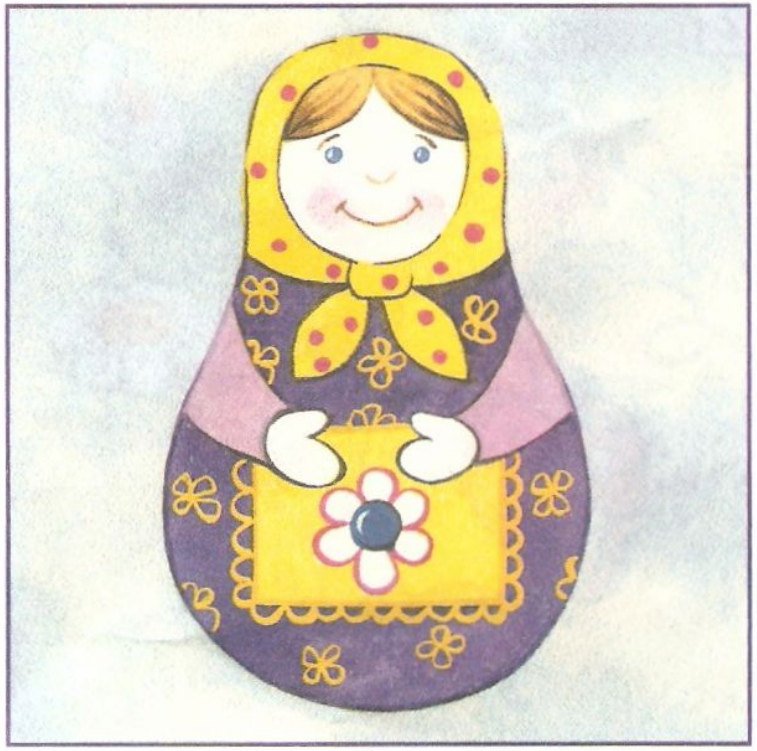