1

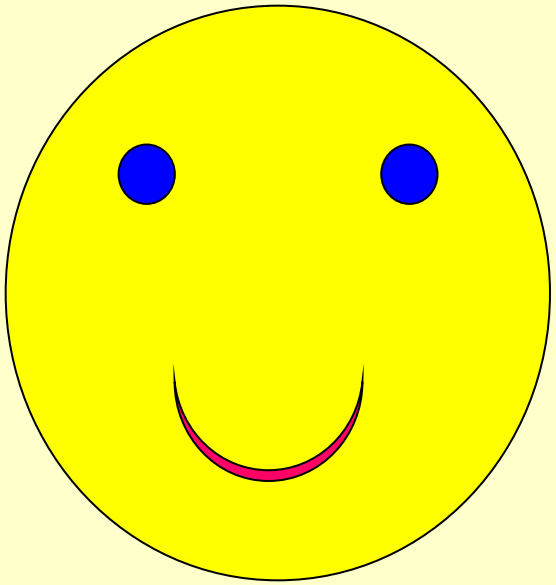

2

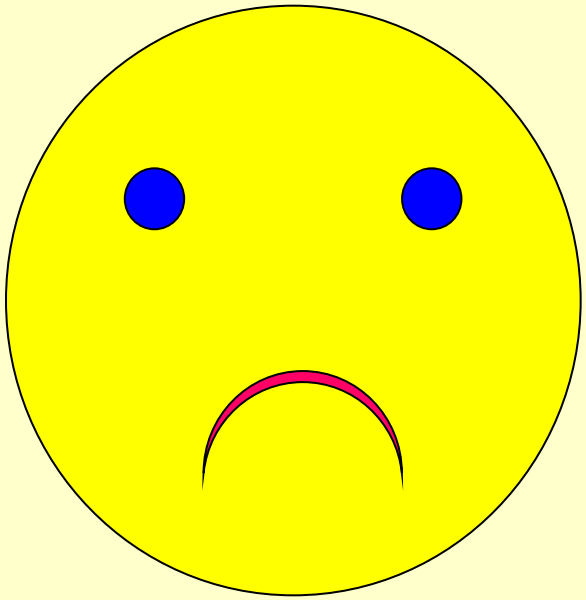

3

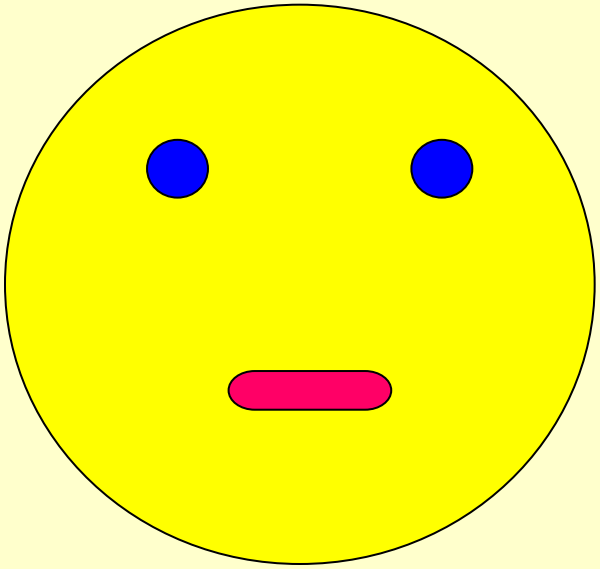

“Математику уже затем учить надо , что она ум в порядок приводит”

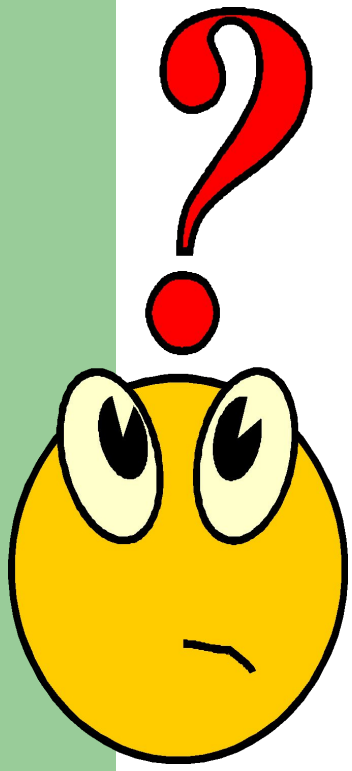

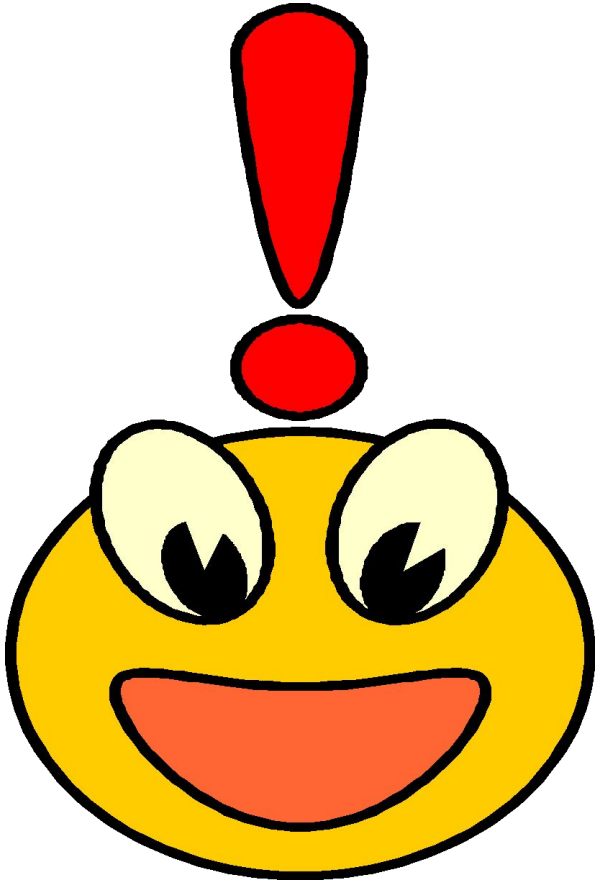

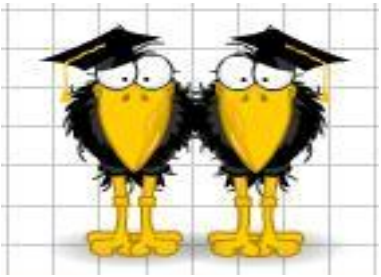

? : 125 + 64 : 36 x 50 : 4 = 25

265	Г. Галилей
1000	М.И. Калинин
104	Д.И.Менделеев
980	Пифагор

“Математику уже затем учить надо , что она ум в порядок приводит”

М.И.Калинин.

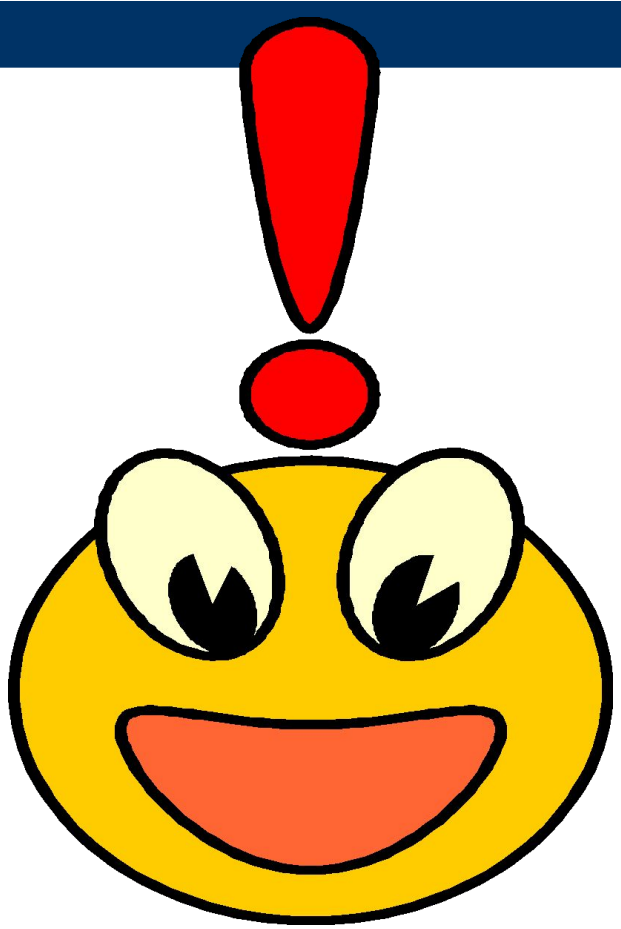

Я смогу выполнить все задания

У меня все получится

Желаю успехов себе и друзьям

БЛИЦ - ТУРНИР

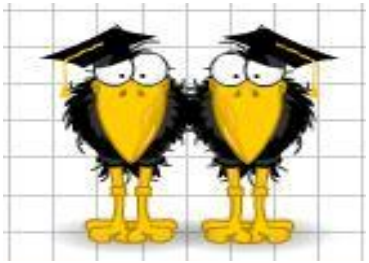

$$70 \xrightarrow{-21} 49 \xrightarrow{:7} 7 \xrightarrow{\times 14} 98 \xrightarrow{+2} 100 \xrightarrow{-10} 90$$

$$\frac{15}{36} \xrightarrow{\times 36} 15 \xrightarrow{\times 6} 90 \xrightarrow{:5} 18 \xrightarrow{\times 4} 72 \xrightarrow{+18} 90$$

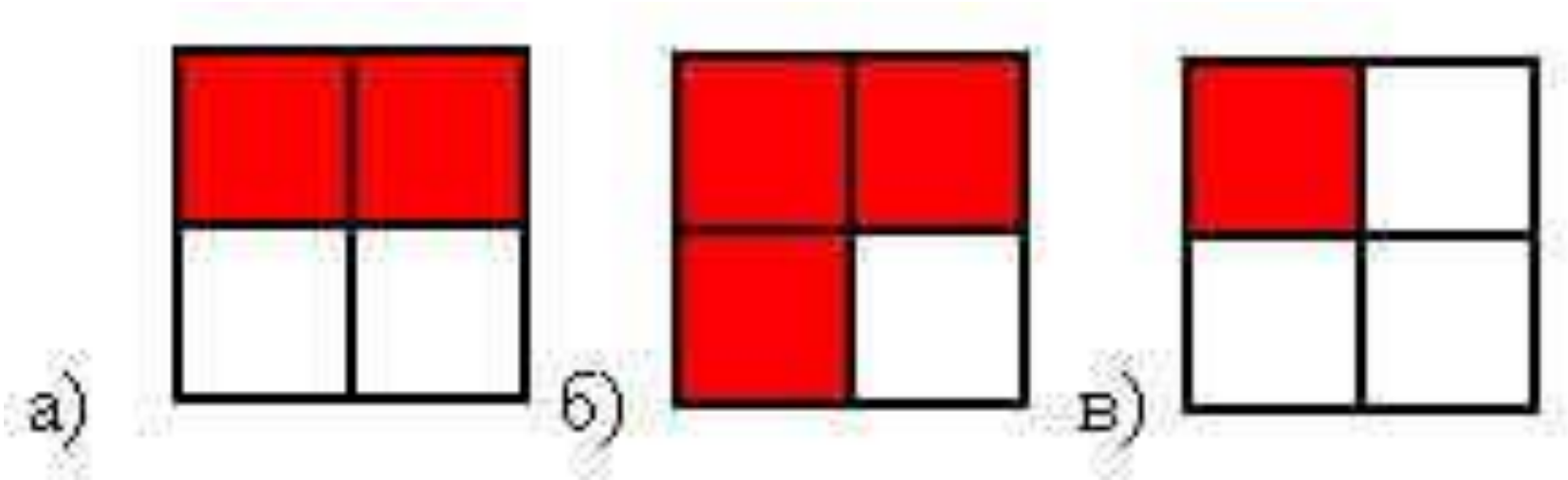

- Какая часть квадрата закрашена на рисунках?

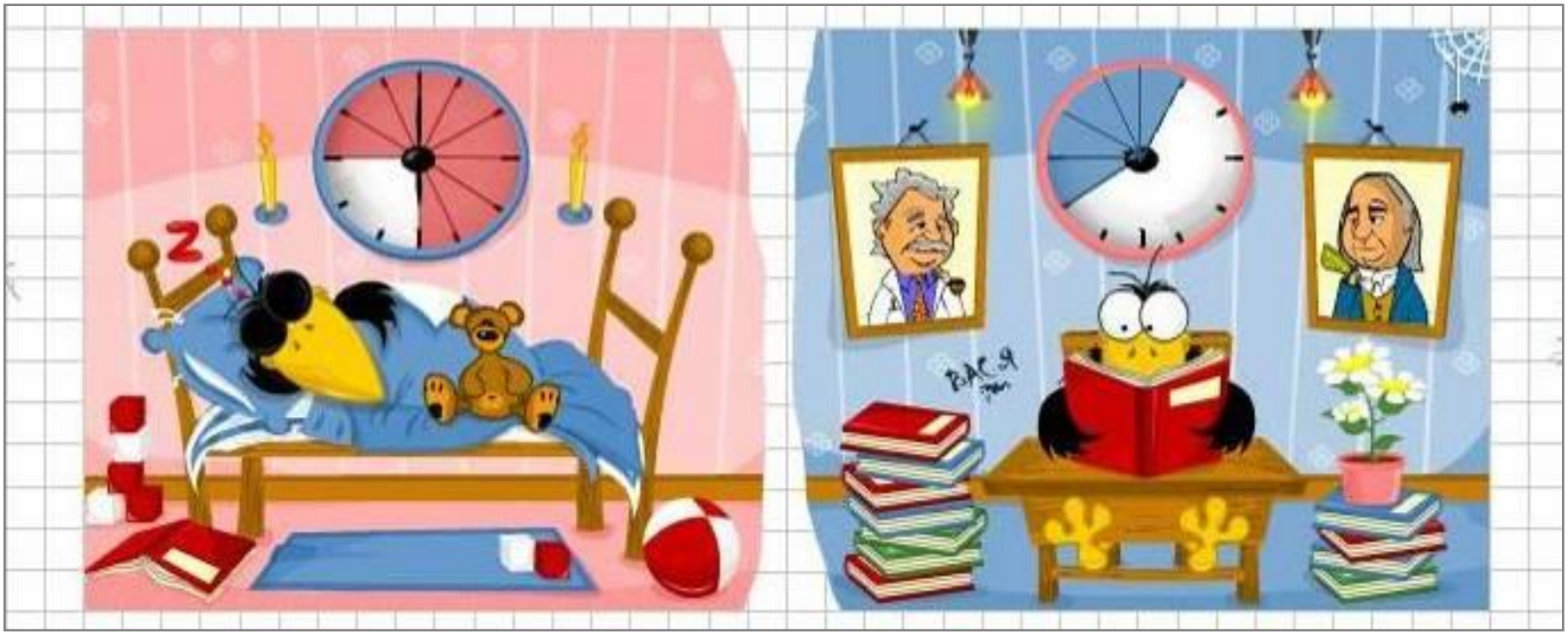

Воронёнок спит **9** часов в сутки, а учится **5** часов.

Какую часть суток он спит, а какую – учится?

Ответ: $\frac{9}{24}$ часть суток он спит, $\frac{5}{24}$ - учится.

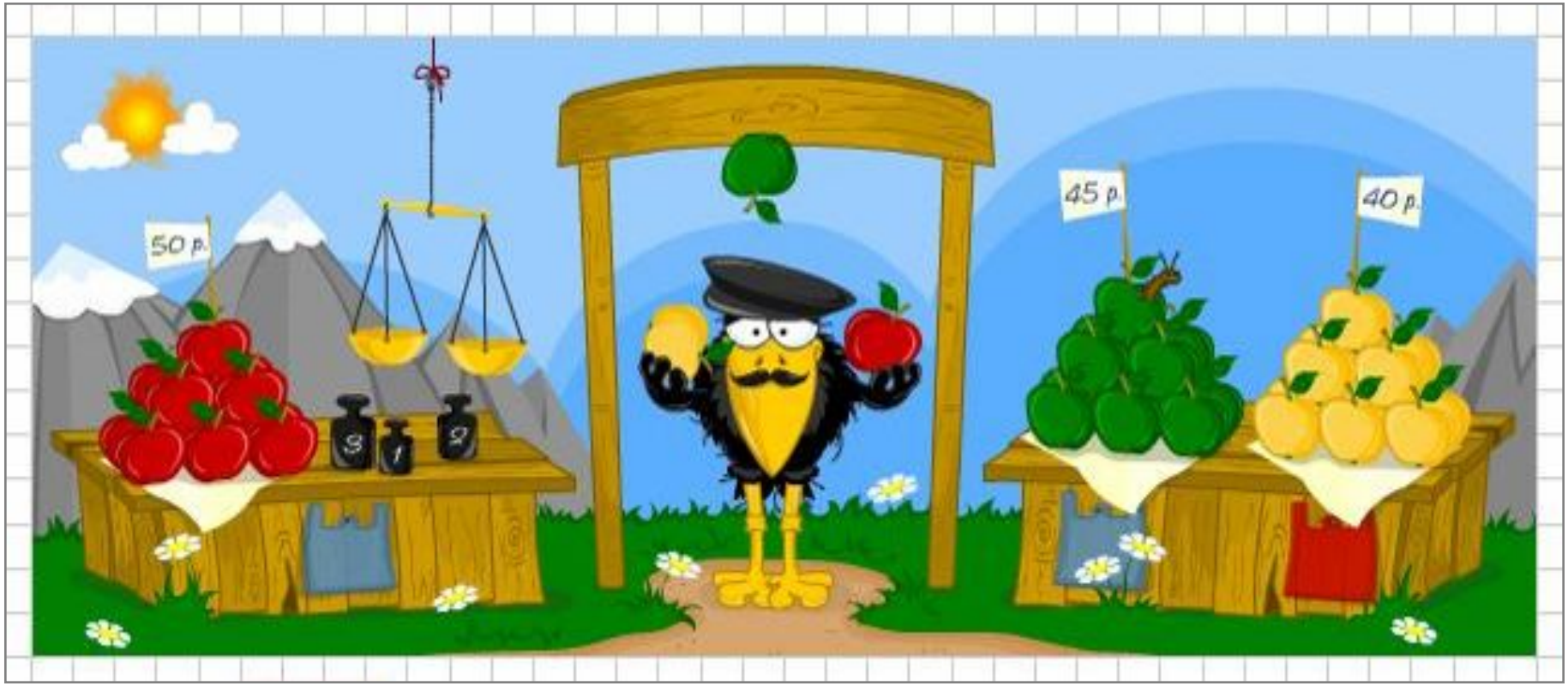

Вес одного яблока 200 граммов.

Какую часть килограмма весит это яблоко?

Ответ: $\frac{200}{1000}$ килограмма весит одно яблоко.

СРАВНЕНИЕ ВЕЛИЧИН

ФИЗ. МИНУТКА

Решение задач на движение

?

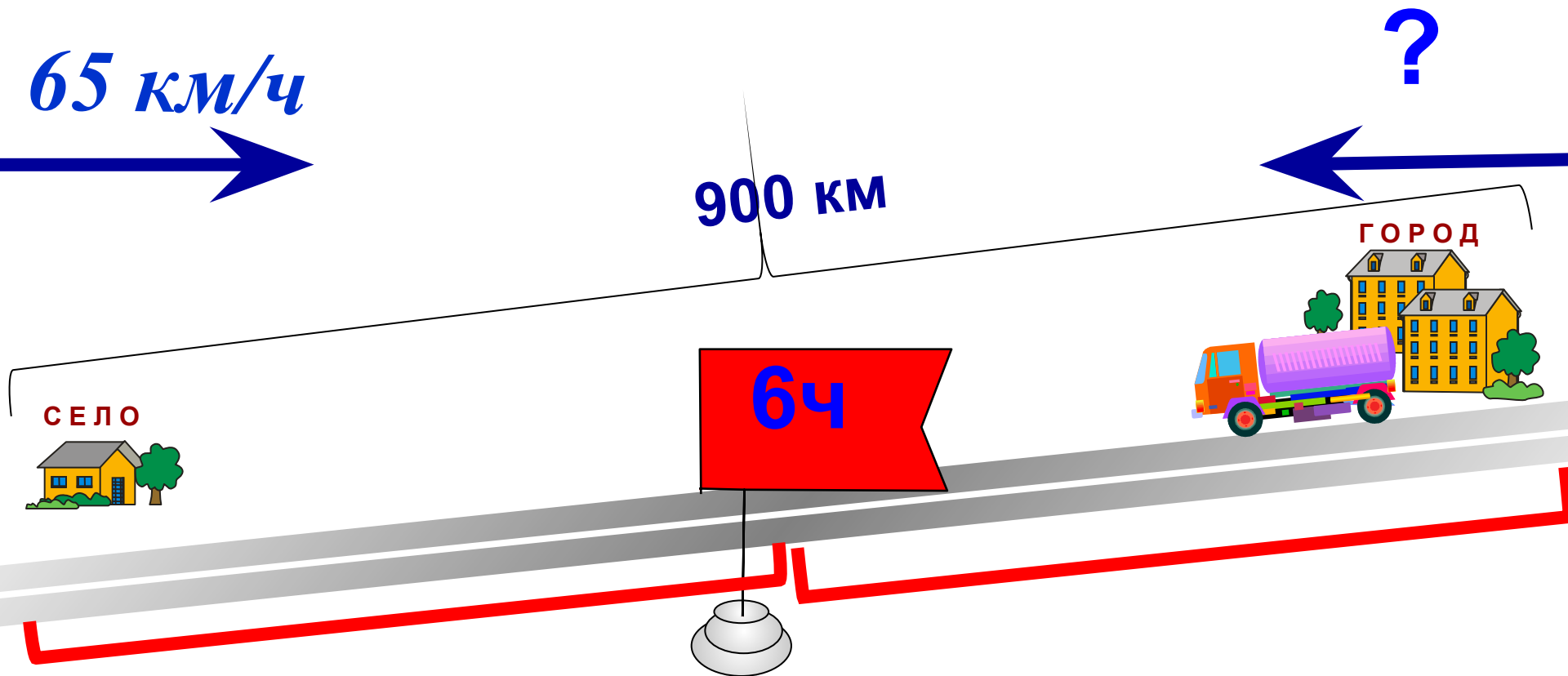

Из села в город, к которому ведет дорога длиной 900 км, выехала легковая автомашина. Навстречу из города в село выехал грузовик и встретился с легковой автомашиной через 6 часов. Найдите скорость грузовика, если скорость легковой автомашины 65 км/ч.

ФИЗ. МИНУТКА

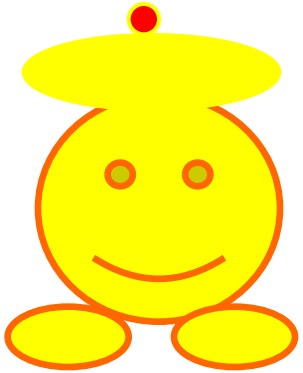

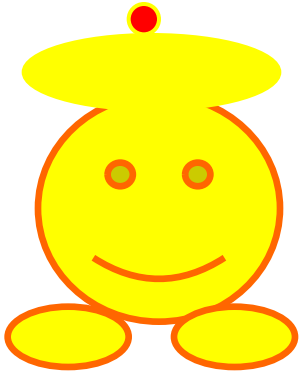

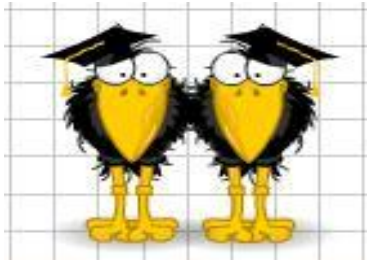

ЗАДАЧА

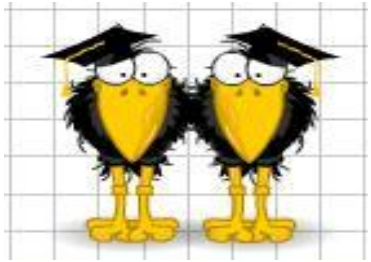

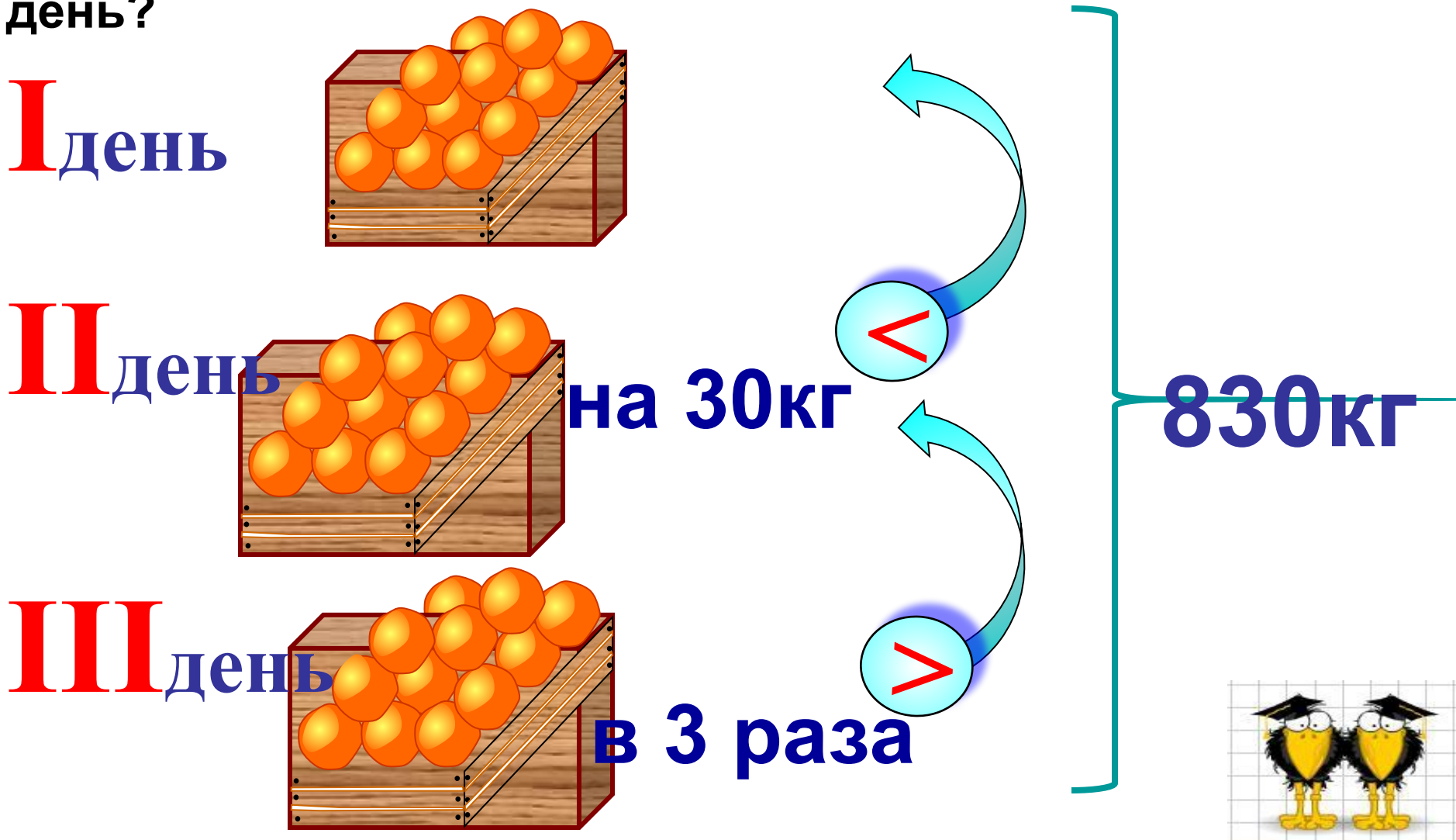

За три дня было продано 830 кг апельсинов. Во второй день продали на 30 кг меньше, чем в первый, а в третий – в 3 раза больше, чем во второй. Сколько килограммов апельсинов было продано в первый день?

ОЦЕНИ СВОЮ РАБОТУ

Домашнее задание:

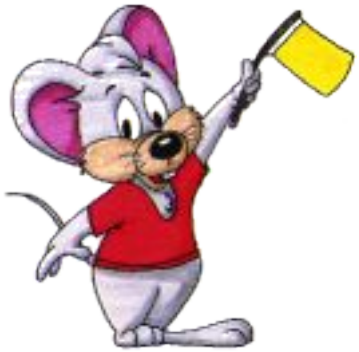

Составь и реши задачу на движение.

Решение по выбору :

А). арифметическим способом

Б). алгебраическим способом

Спасибо за урок!

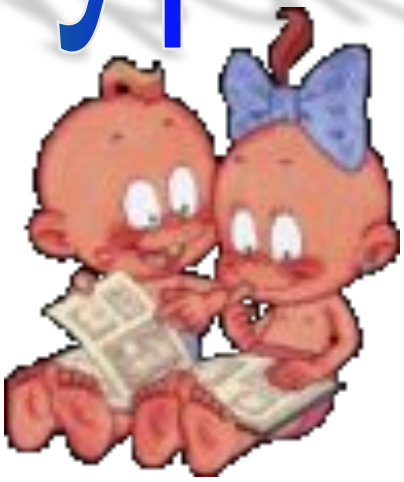