ПУТЕШСТВИЕ В СТРАНУ ГЕОМЕТРИЯ

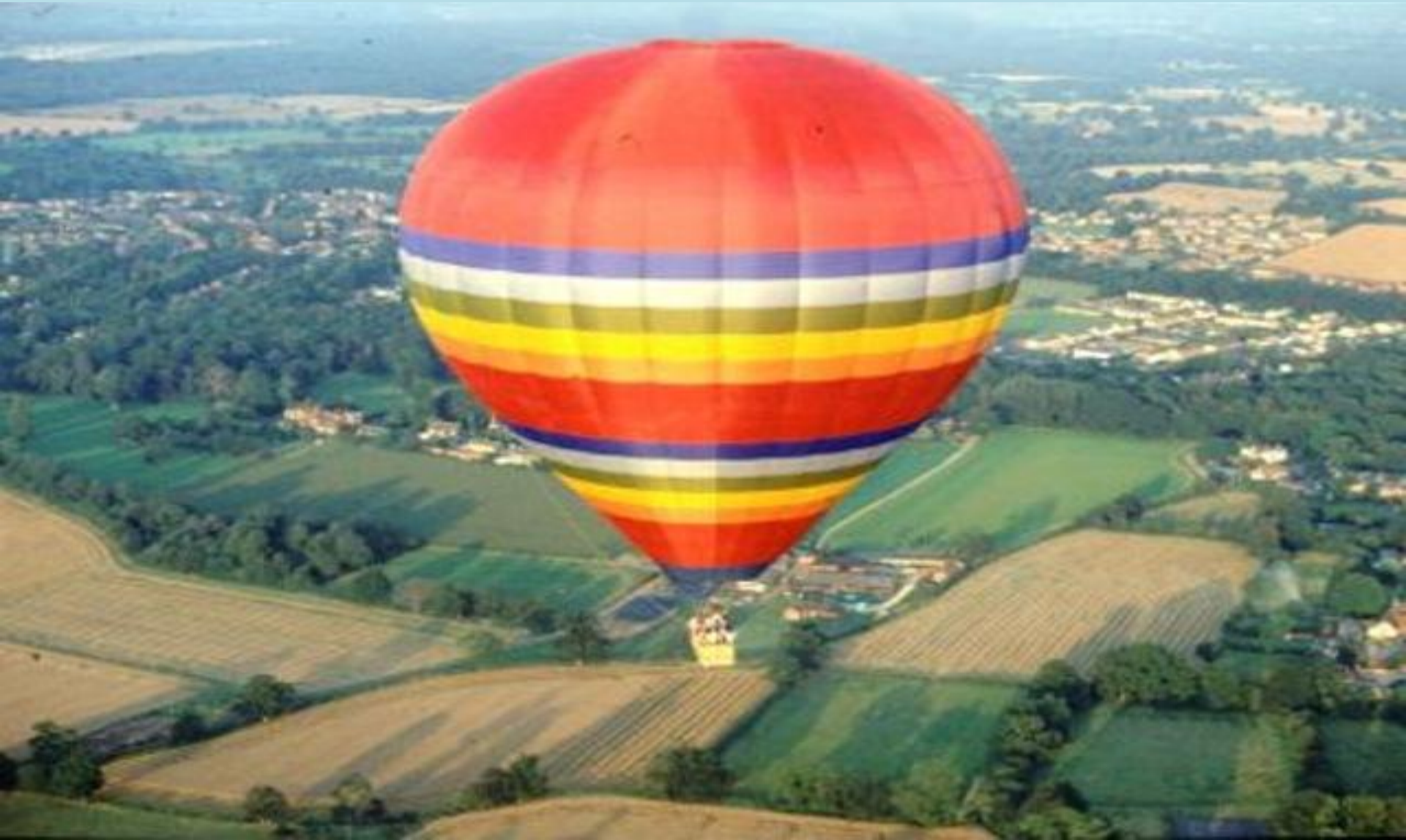

Графический диктант

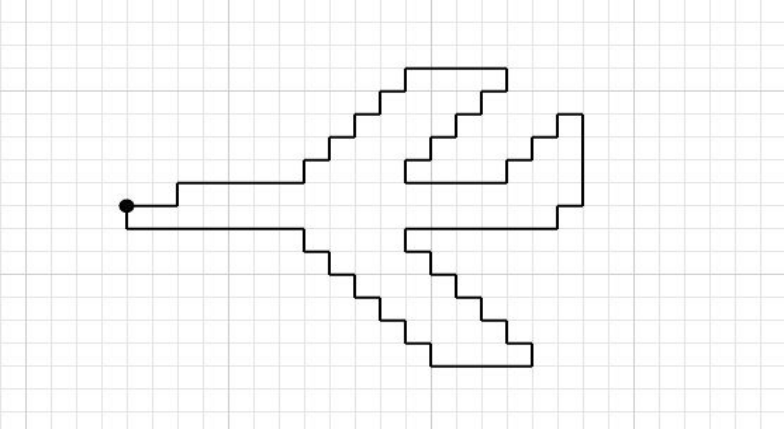

2	→				1	↓				1	↑			1	↓
1	↑				1	←				1	→			4	←
5	→				1	↓				4	↓			1	↑
1	↑				1	←				1	←			1	←
1	→				1	↓				1	↓			1	↑
1	↑				1	←				6	←			1	←
1	→				1	↓				1	↓			1	↑
1	↑				1	←				1	→			1	←
1	→				1	↓				1	↓			1	↑
1	↑				4	→				1	→			1	←
1	→				1	↑				1	↓			1	↑
1	↑				1	→				1	→			7	←
4	→				1	↑				1	↓			1	↑
					1	→				1	→				

ЗАПУСТИ ТОЛЬКО ТРЕУГОЛЬНЫХ ЗМЕЕВ

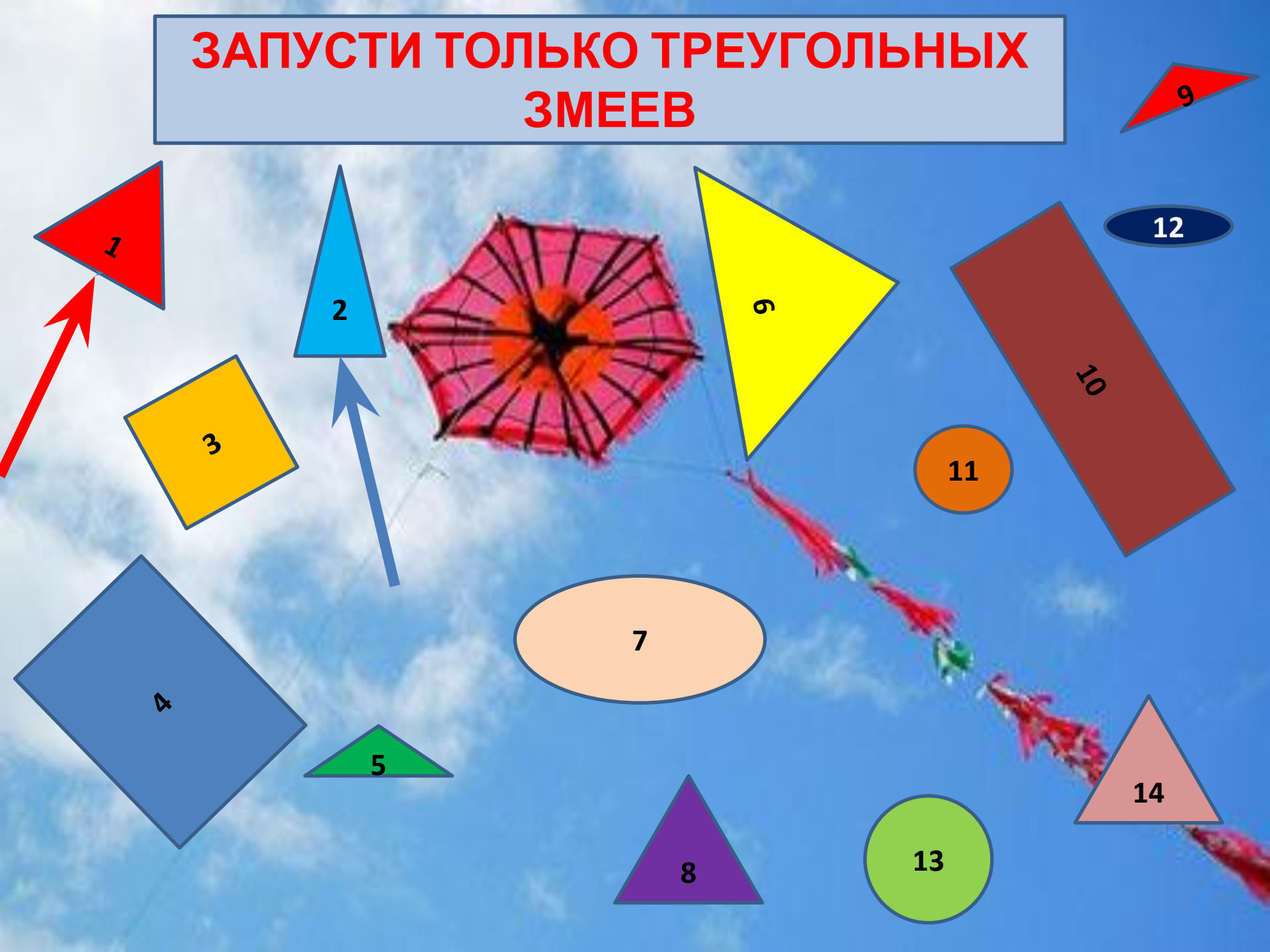

ПОСТРОЙ ШАЛАШ

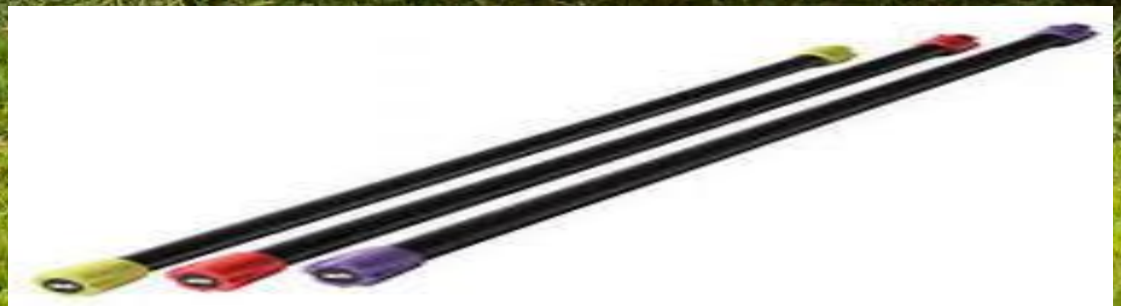

ГДЕ ПОСЕЛИЛСЯ ТРЕУГОЛЬНИК?

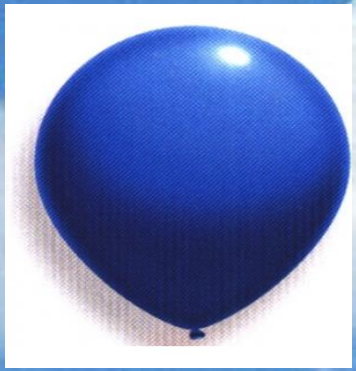

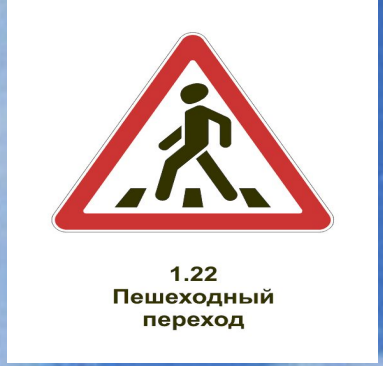

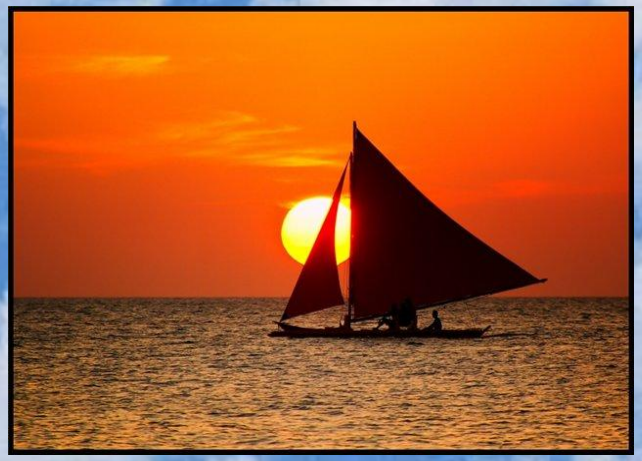

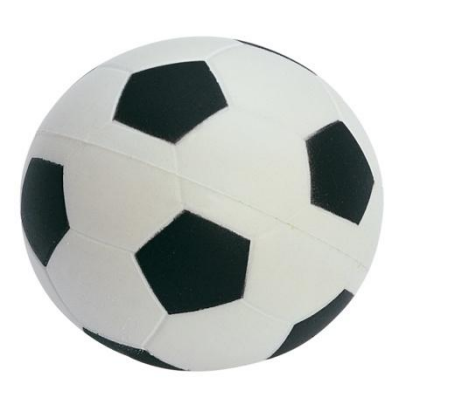

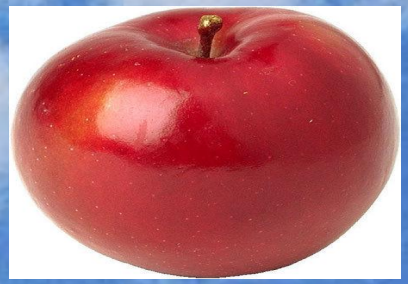

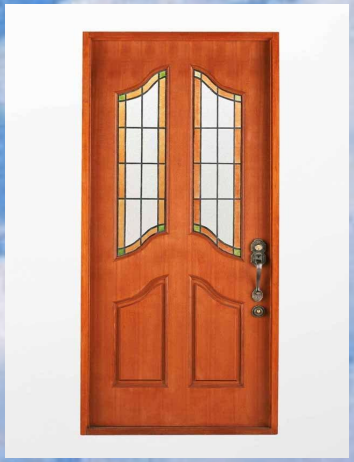

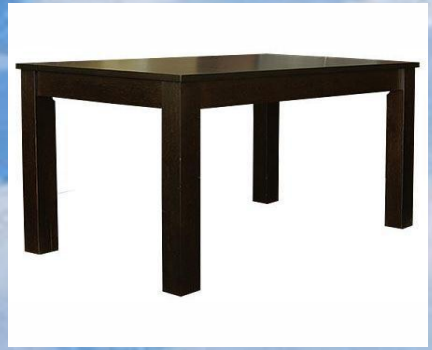

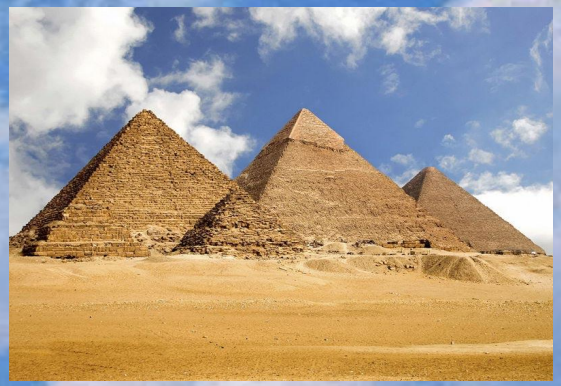

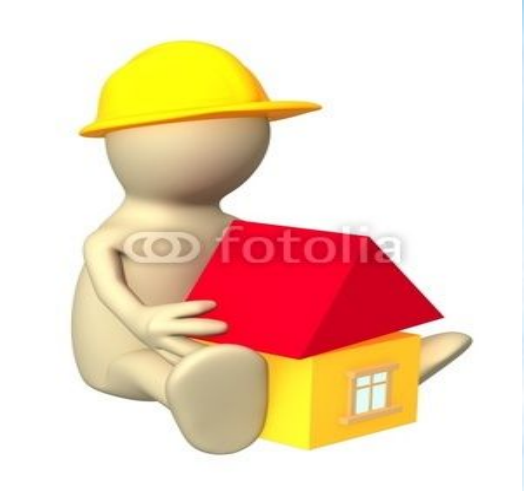

ПОСТРОЙ ДОМИК

СКОЛЬКО ТРЕУГОЛЬНИКОВ НА КАЖДОМ ЧЕРТЕЖЕ?

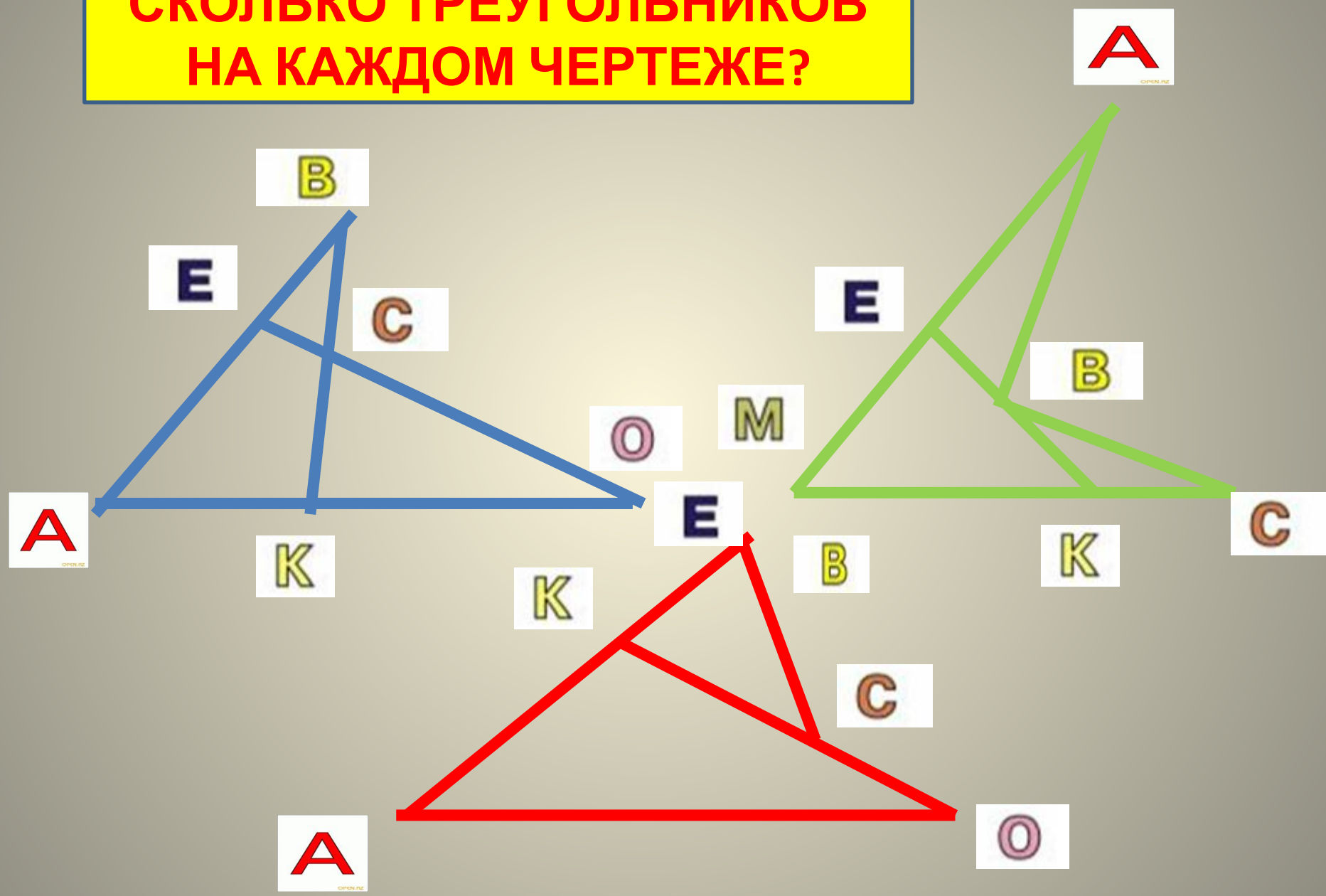

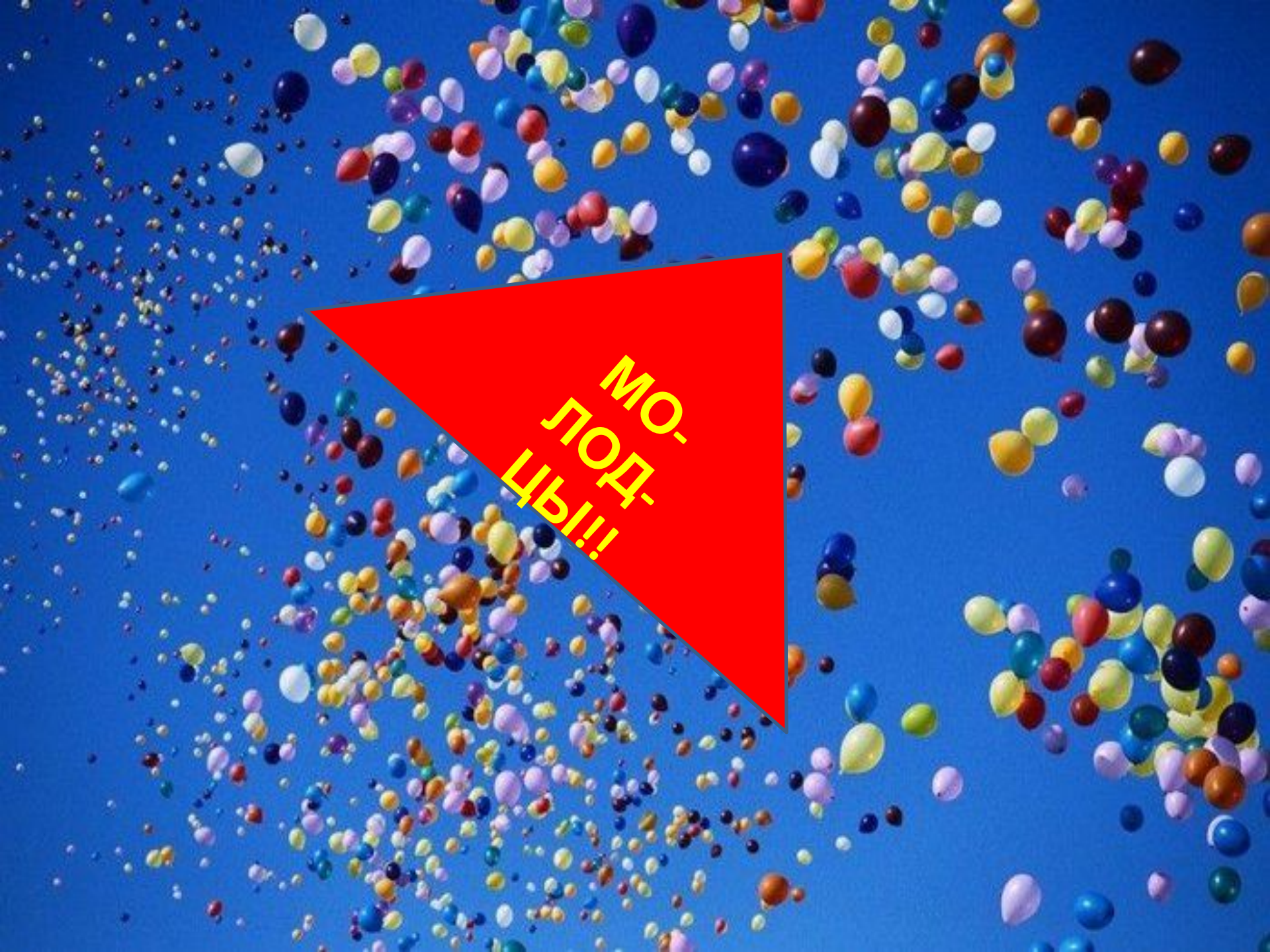
МО-
ЛОД-
ЦЫ!!!