Повторение и закрепление (состав чисел)

1 класс

Отгадайте загадку

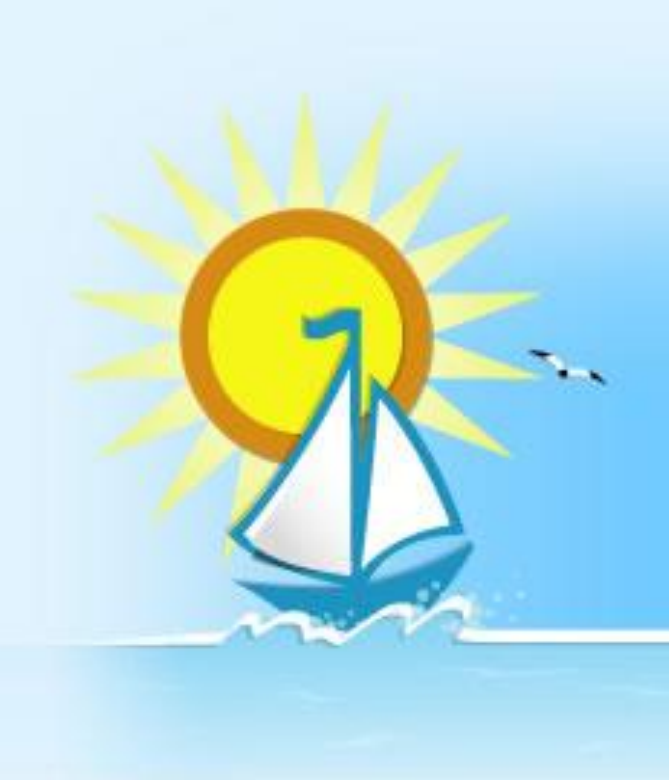

Это что за чудеса:
Дует ветер в паруса?
Ни паром, ни дирижабл
По волнам плывет...

Составь кораблик

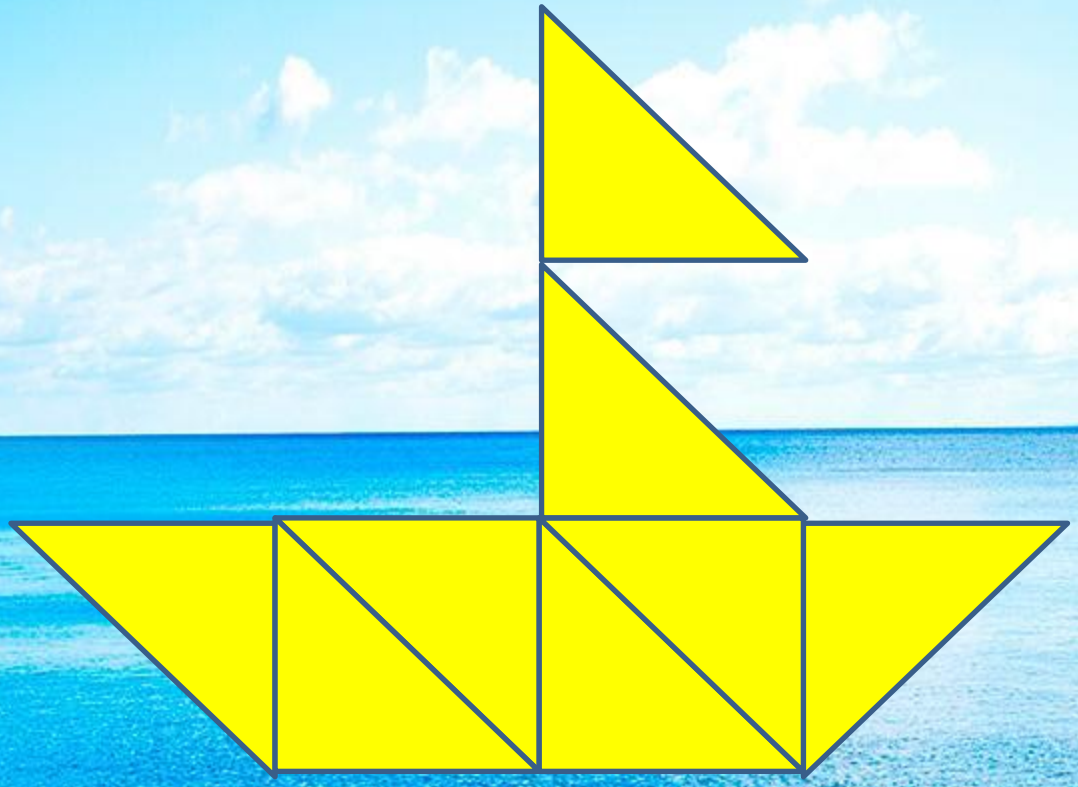

Определи путь кораблика

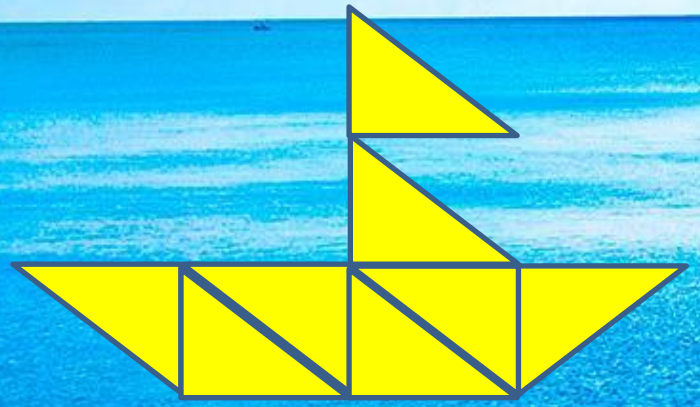

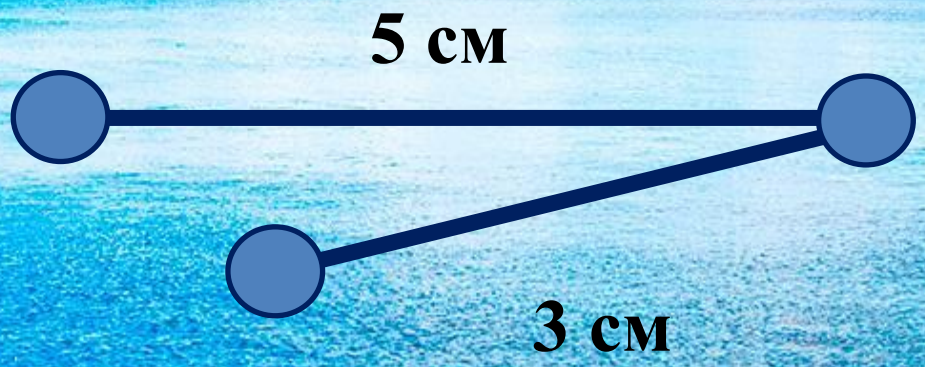

Определи путь кораблика

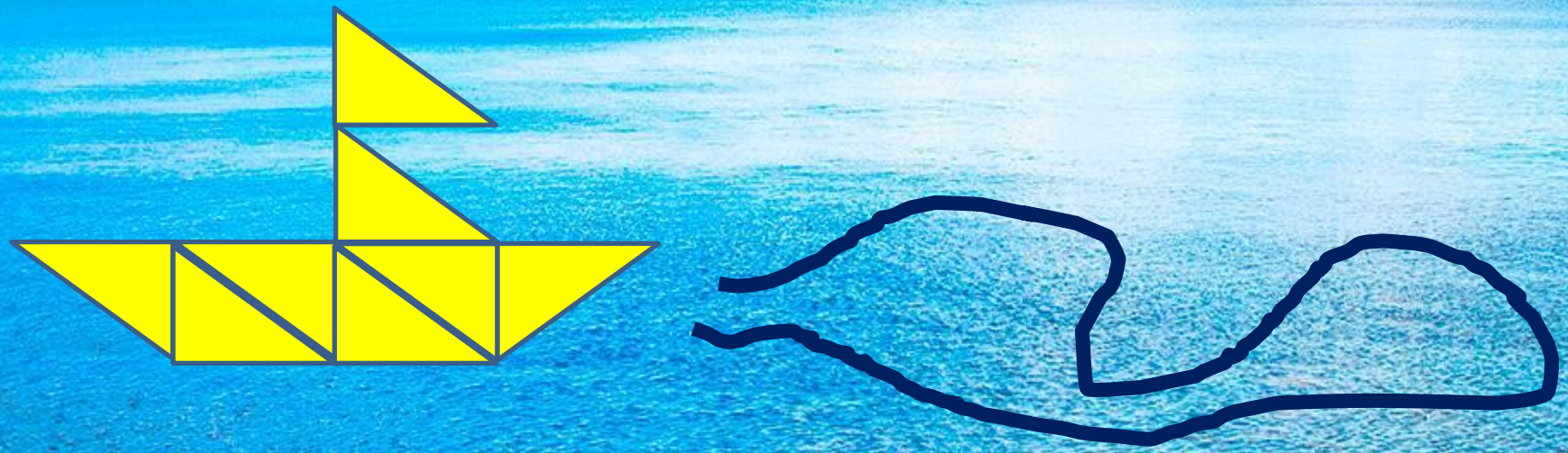

Определи путь кораблика

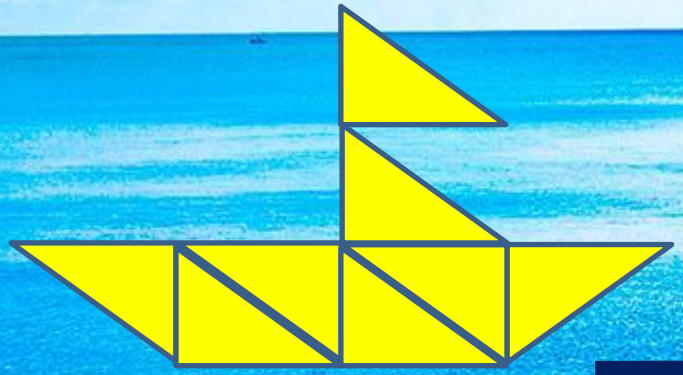

Собери команду

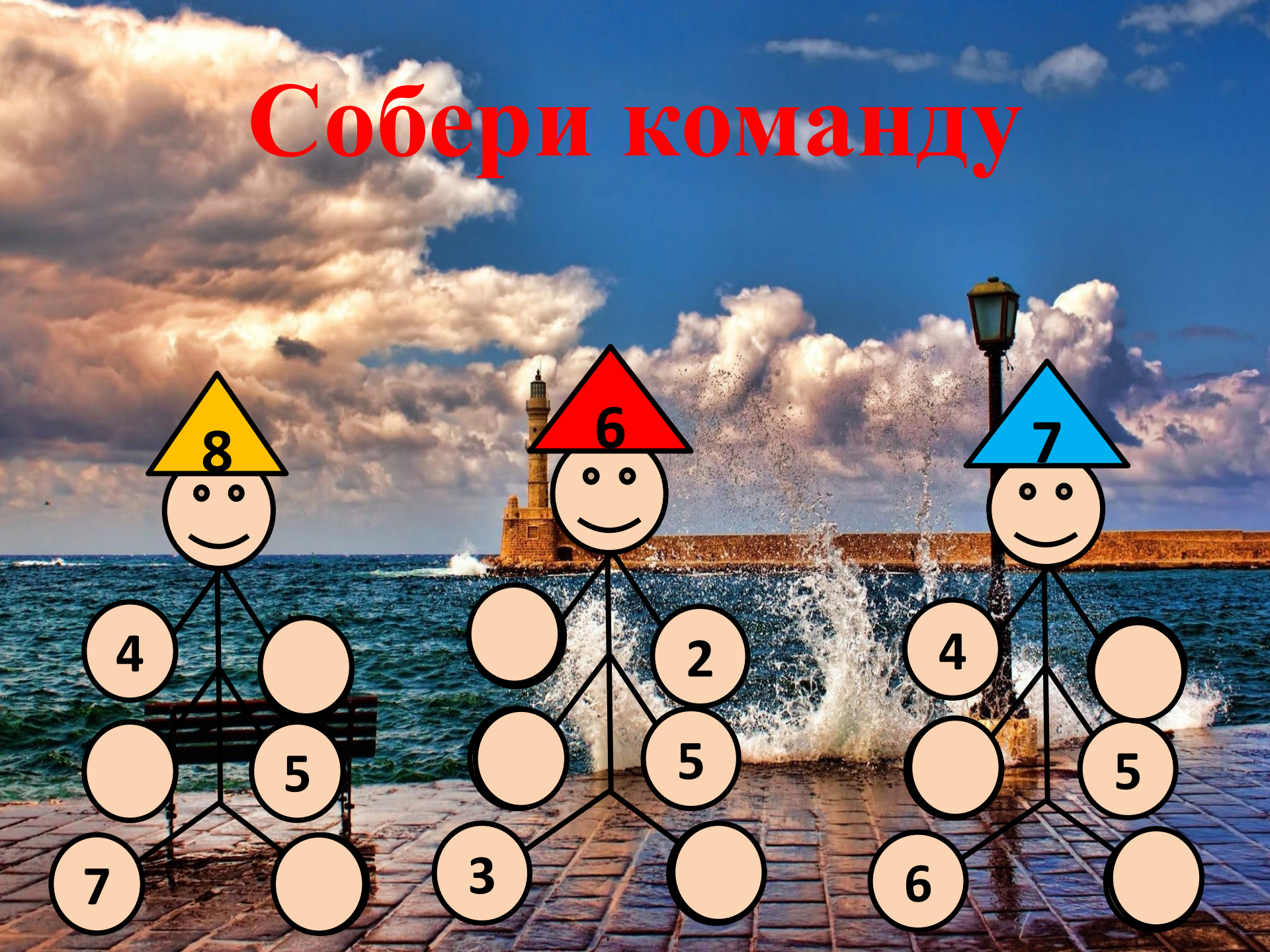

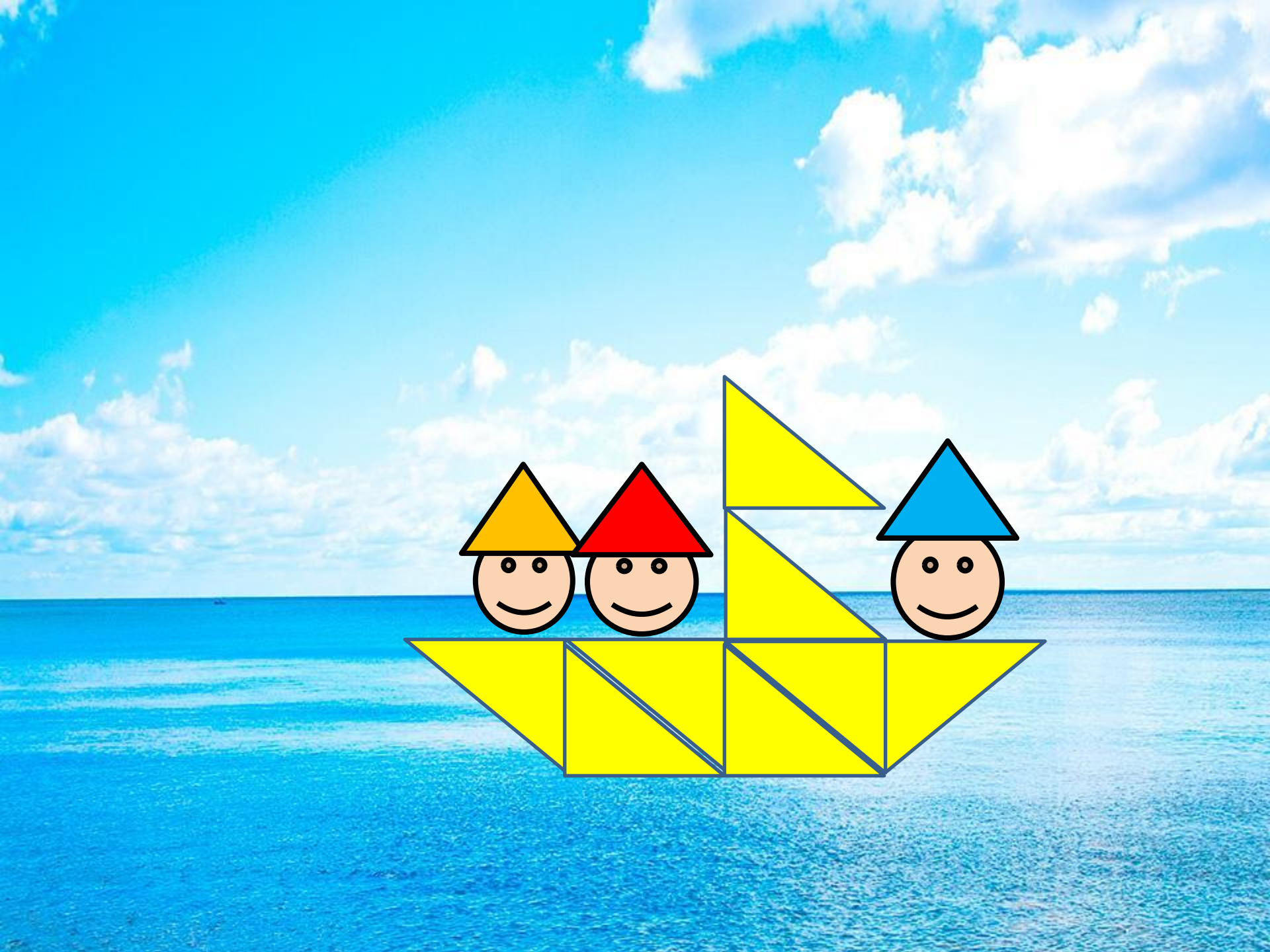

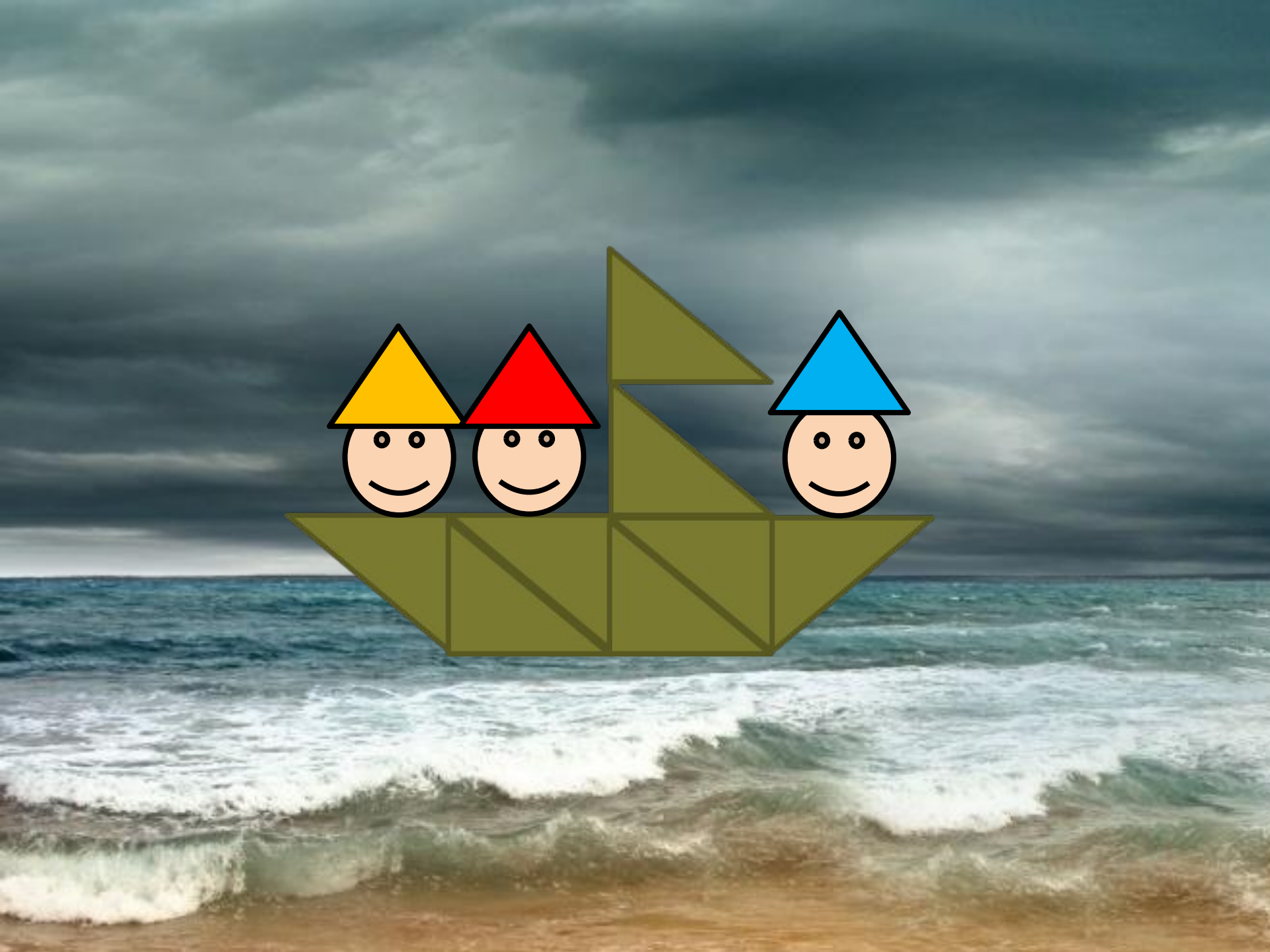

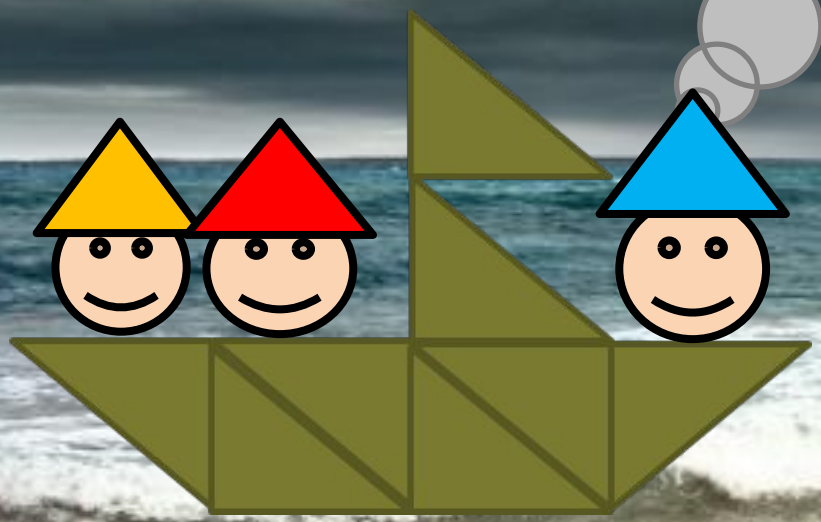

Ветер дунул, лист сорвал.
И ещё один упал.
А потом упало 5.
Кто их сможет сосчитать?

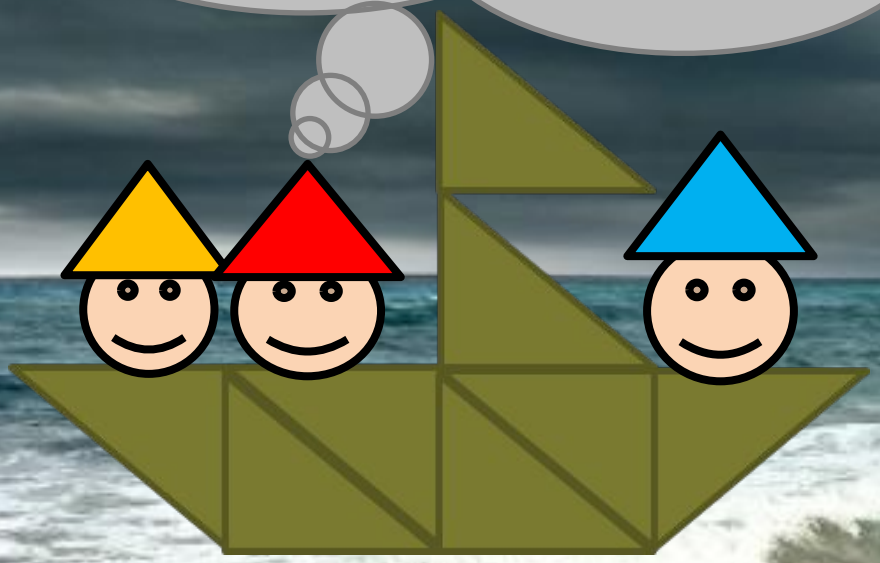

Группа малышей- утят
Плавать и нырять хотят.
6 – уплыли далеко,
2 – нырнули глубоко.
Сколько же утят в пруду?
Сосчитать я не могу.

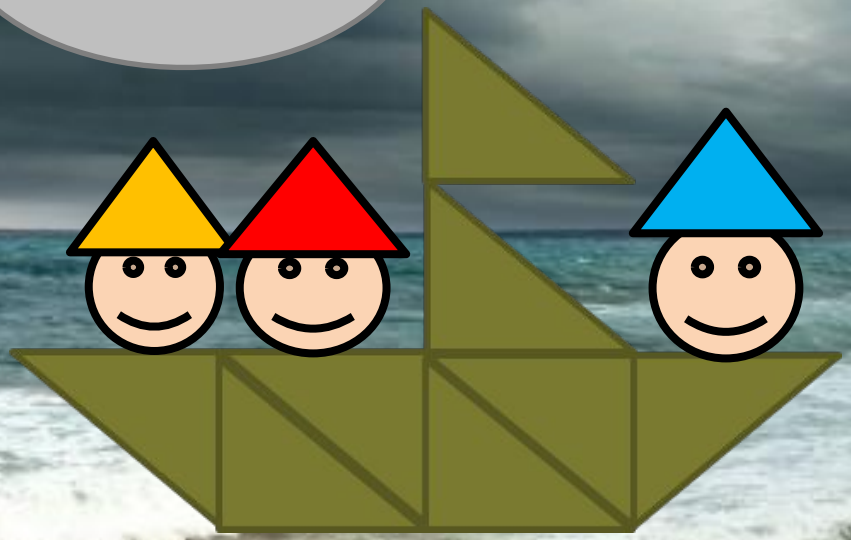

В тихой заводи реки
Жили-были окуньки.
Двух поймали рыбаки,
А семь в реке осталось.
Сколько окуньков сначала
В заводи плескалось?

Шесть гусей в пруду
купалось,
Двое во дворе осталось.
Сколько было всех гусей?
Сосчитайте поскорей!

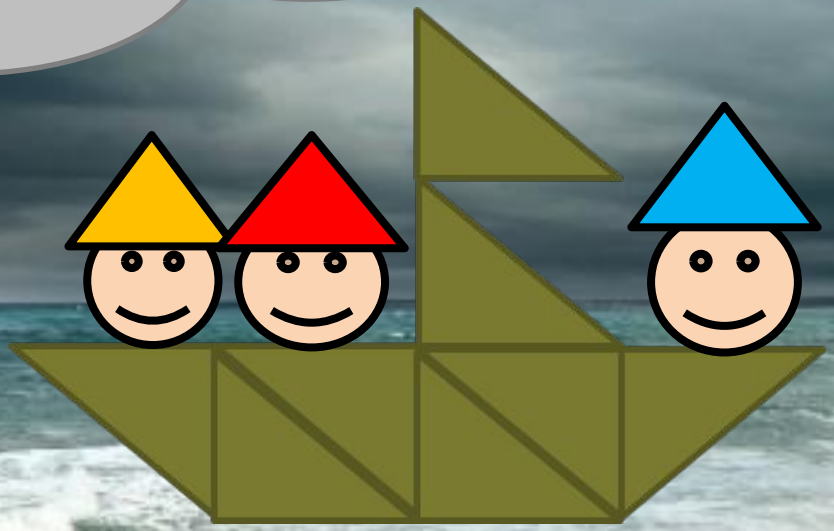

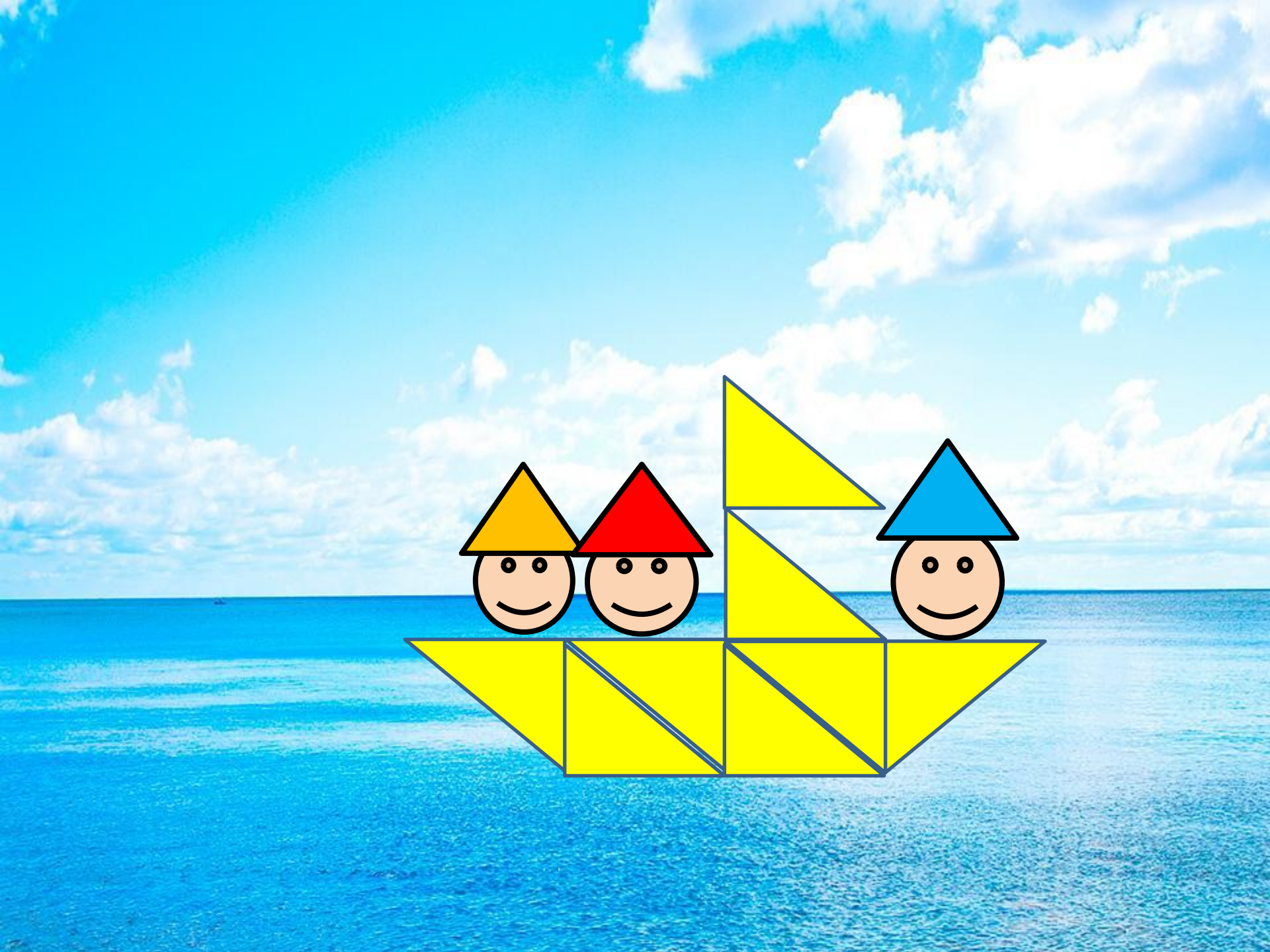

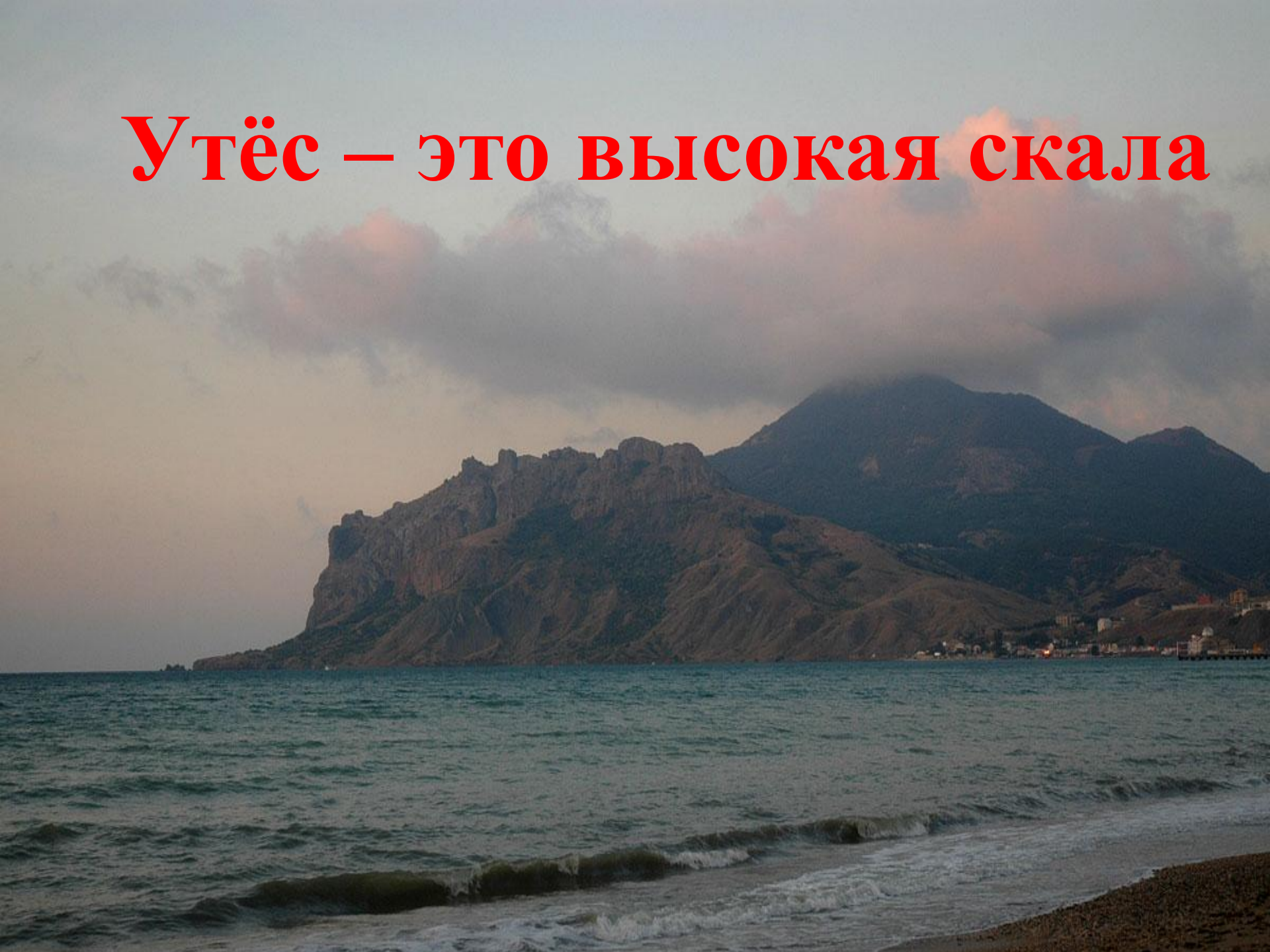
Утёс – это высокая скала

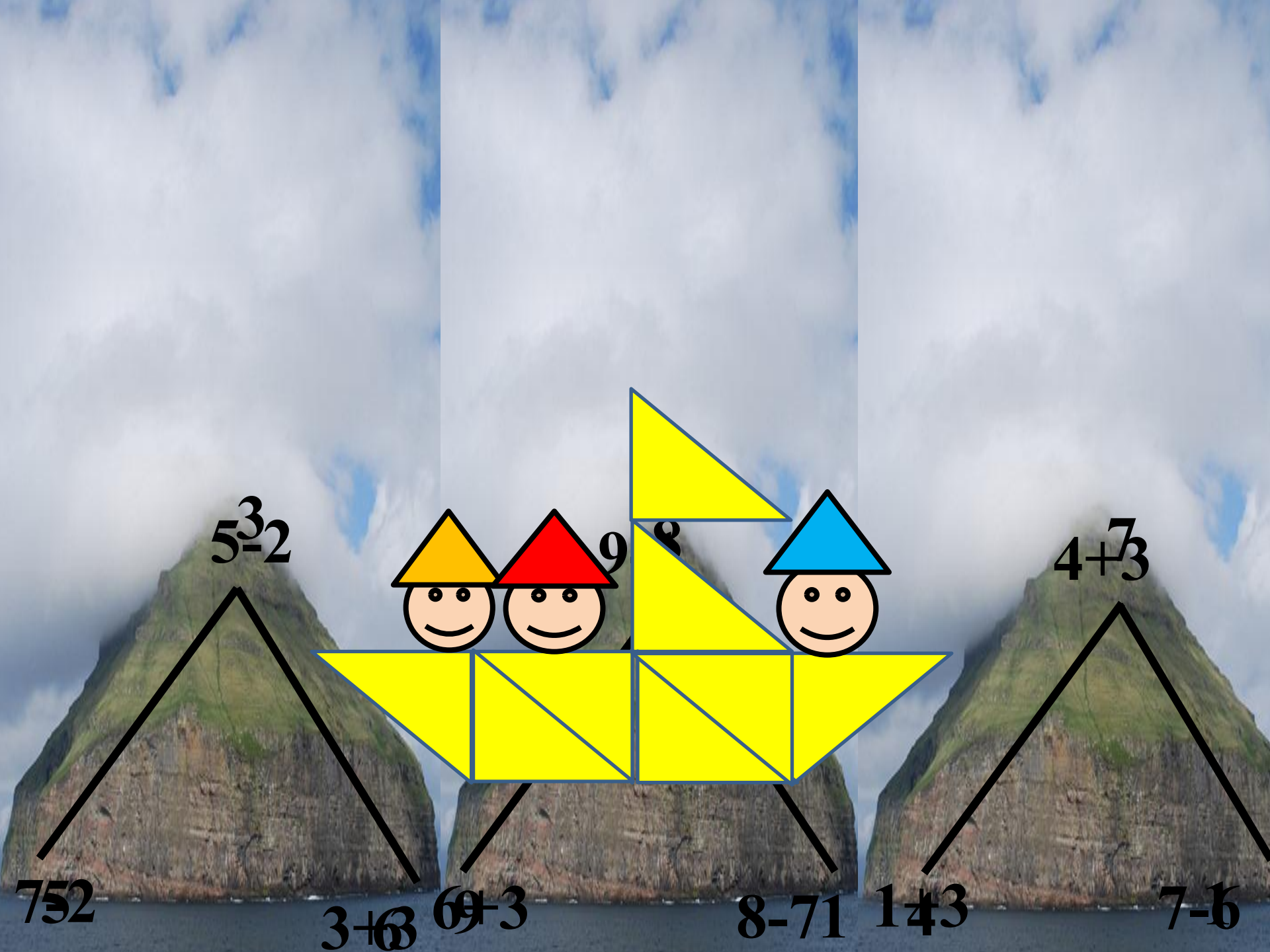
5-2
3
9
8
4+3
7
7-2
5
3+6
3
6+3
9
8-7
1
1+4
3
7-6
1

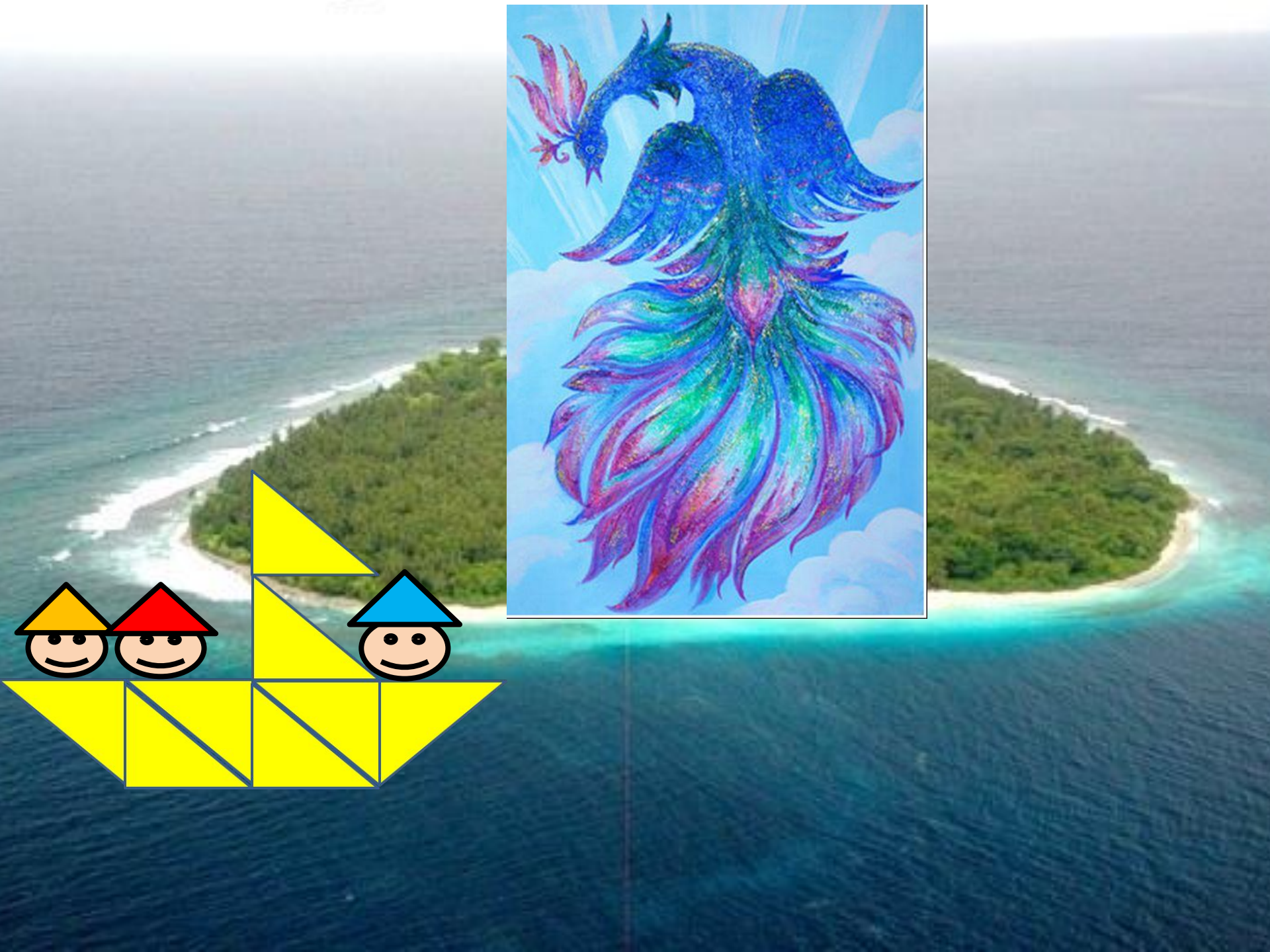

1. Сколько мячиков? 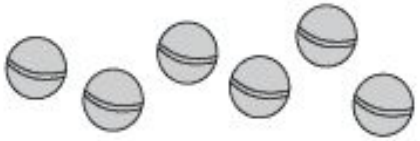 ☐

2. На сколько кружков больше, чем палочек?

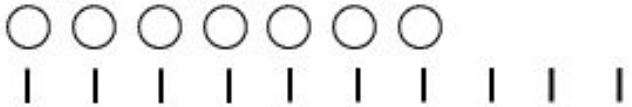 ☐

3. Нарисуй 5 вишенок.

4.

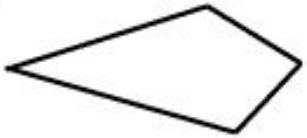

Сколько углов у многоугольника? Отметь знаком ✓ верный ответ.

3 ☐ 4 ☐

5 ☐ 6 ☐

5.

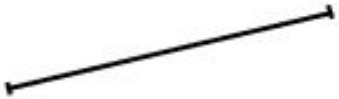

Отметь знаком ✓ длину отрезка.

3 см ☐ 5 см ☐ 4 см ☐ 6 см ☐

6. Впиши в окошко нужное число. 8 + ☐ = 8

7. Отметь знаком ✓ верную запись.

7 > 9 ☐ 6 < 10 ☐

8. Подчеркни самое маленькое число: 3 6 9 2 5 8 .

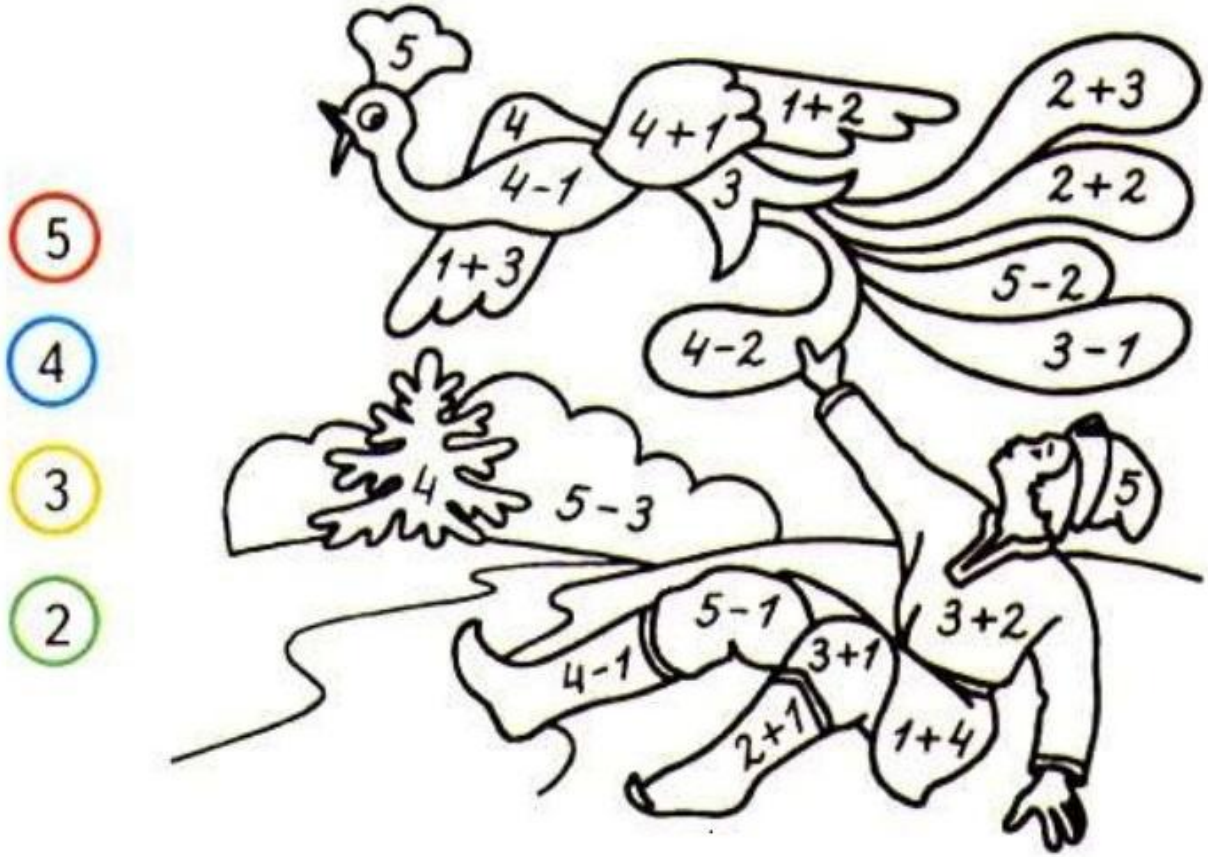

Примеры с одинаковыми ответами раскрась, как указано.

5

4

3

2