# Урок математики в *1* «А» классе

Учитель первой квалификационной категории:
Пирогова Ольга Ивановна
МОУ СОШ №28 п. Богородское
Сергиево-Посадского района
Московской области

*24.01.2012*г

# Составь примеры, используя числа

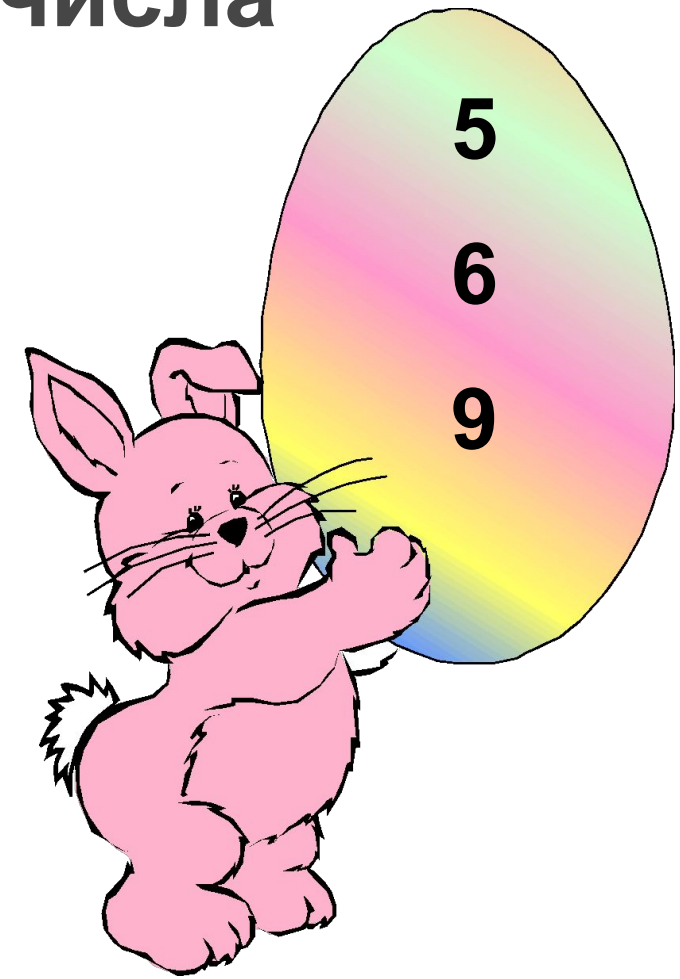


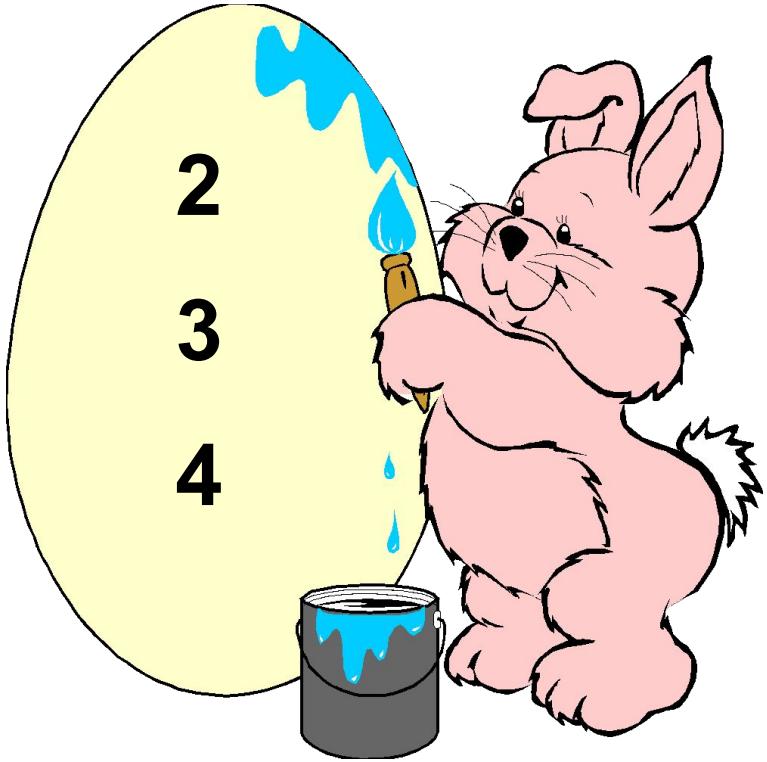

# Назови геометрические фигуры

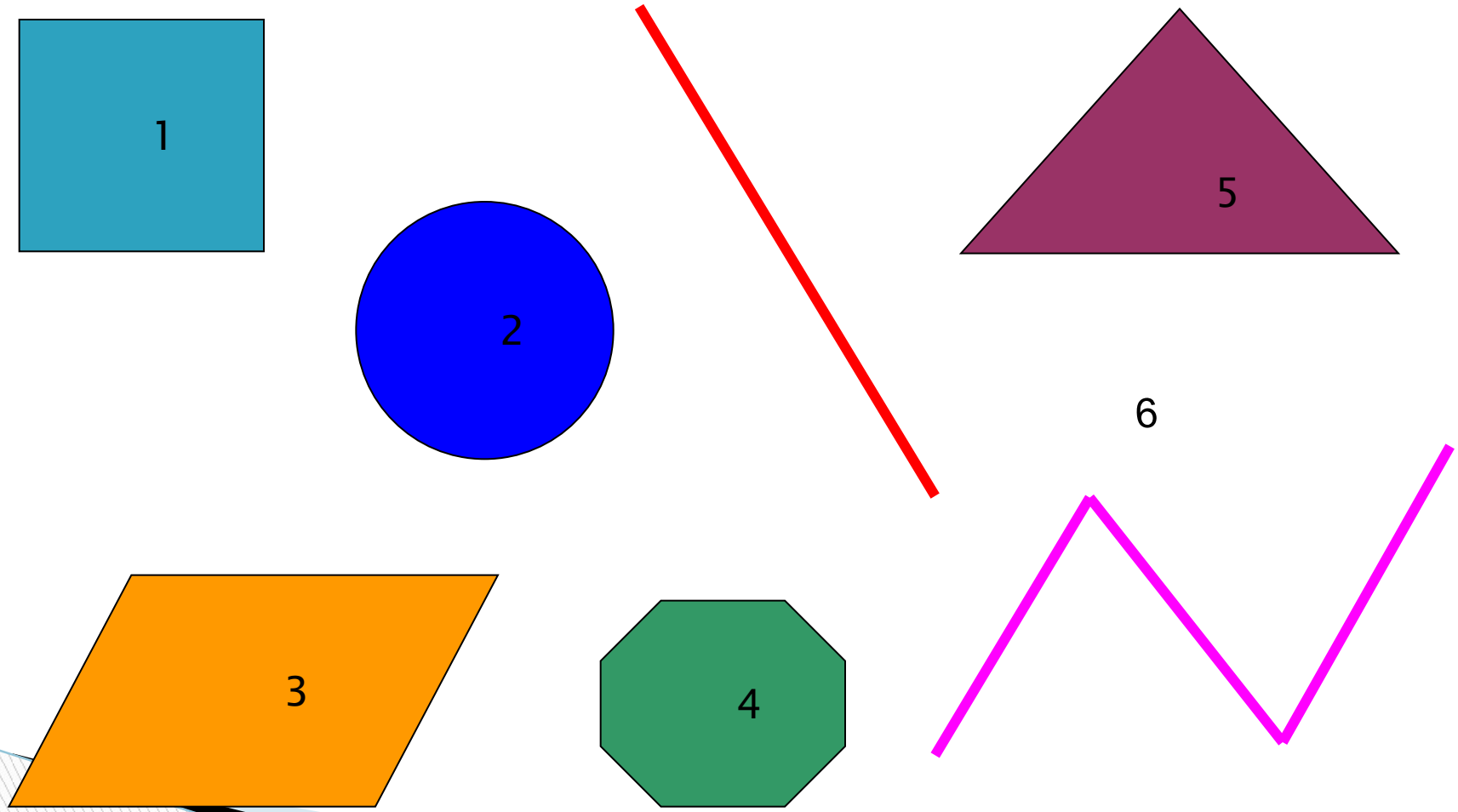

# Заполни пропуски.

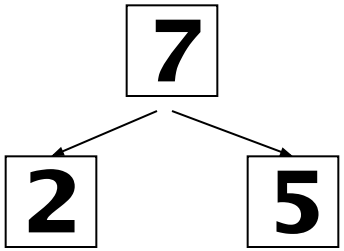


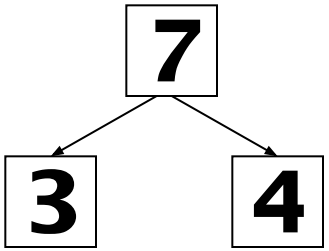


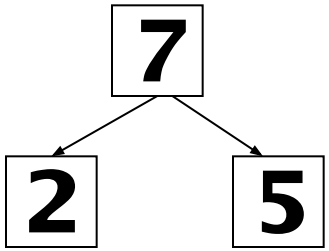


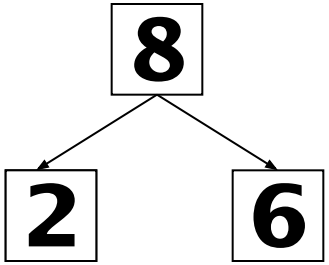


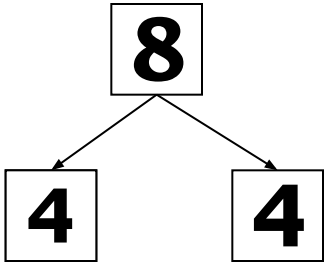


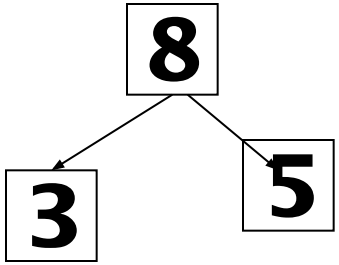


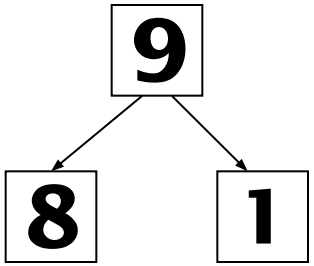


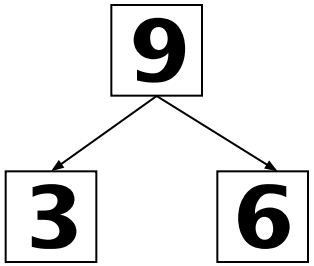


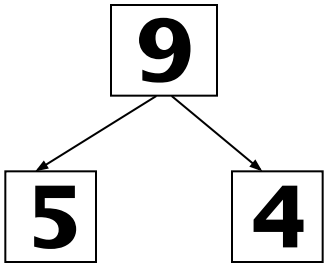

# Перестановка слагаемых

## План работы.

1. Составьте два примера на сложение, используя данные фигуры. Запишите их.
2. Сравните результаты.
3. Сделайте вывод.

От перестановки слагаемых сумма не изменяется

# Проверь !

| | |
|---|---|
| 5 + 4 | 3 + 4 |
| 4 + 3 | 2 + 6 |
| 6 + 2 | 4 + 5 |

## Задача

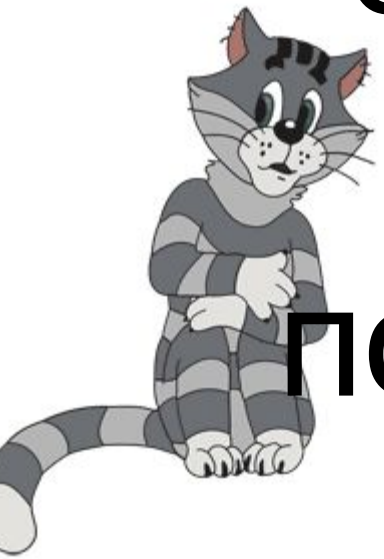

Матроскин поймал 4 рыбки, а Леопольд на 6 рыбок больше. Сколько рыбок поймал Леопольд?

# Проверь !

4 + 6 = 10(р.)

Ответ: 10 рыбок.

# Я –МОЛОДЕЦ! СПРАВИЛСЯ САМ!

Я – МОЛОДЕЦ! МНЕ СЕГОДНЯ БЫЛО ТРУДНО, НО Я СПРАВИЛСЯ.

Я, ВООБЩЕ-ТО, МОЛОДЕЦ, НО СЕГОДНЯ У МЕНЯ ПЛОХОЕ НАСТРОЕНИЕ, Я РАСТЕРЯЛСЯ. СЛЕДУЮЩИЙ РАЗ У МЕНЯ ПОЛУЧИТСЯ ЛУЧШЕ.

# МОЛОДЦЫ!