РЕШАЕМ , СЧИТАЕМ, ДУМАЕМ

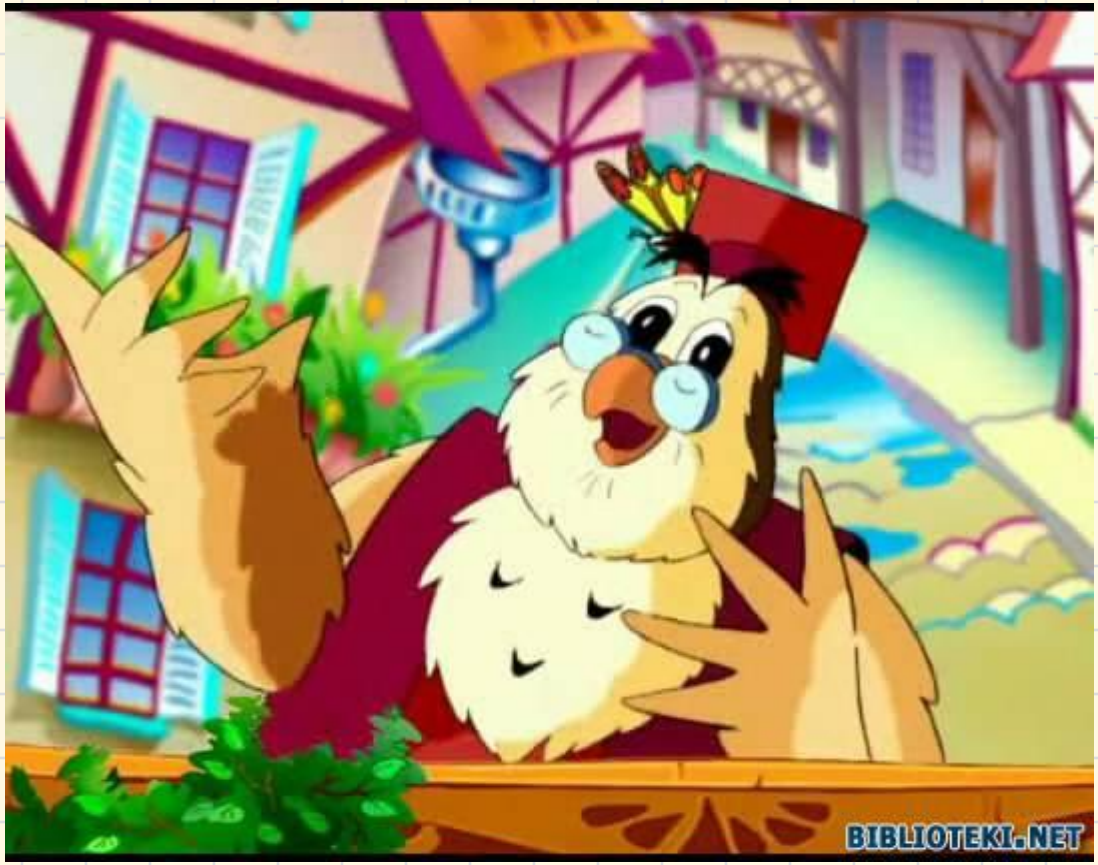

- Составь равенства и неравенства :
- 1.

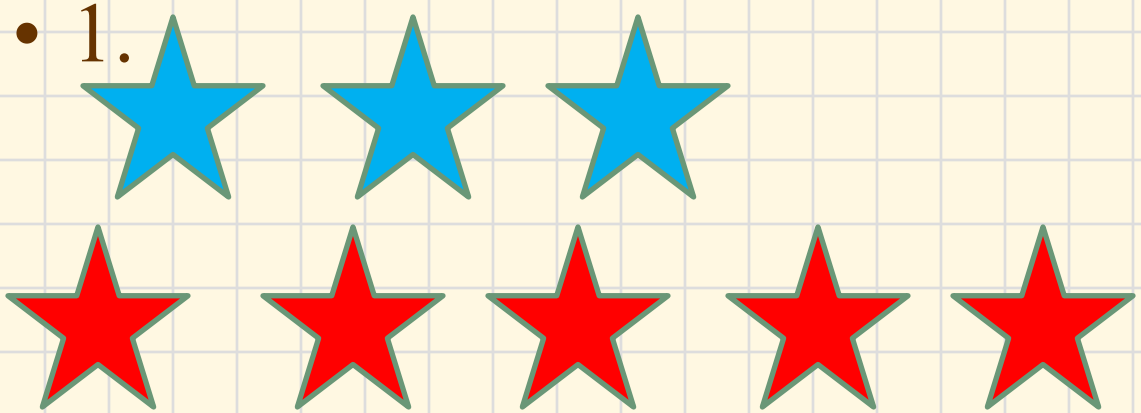

- 2.

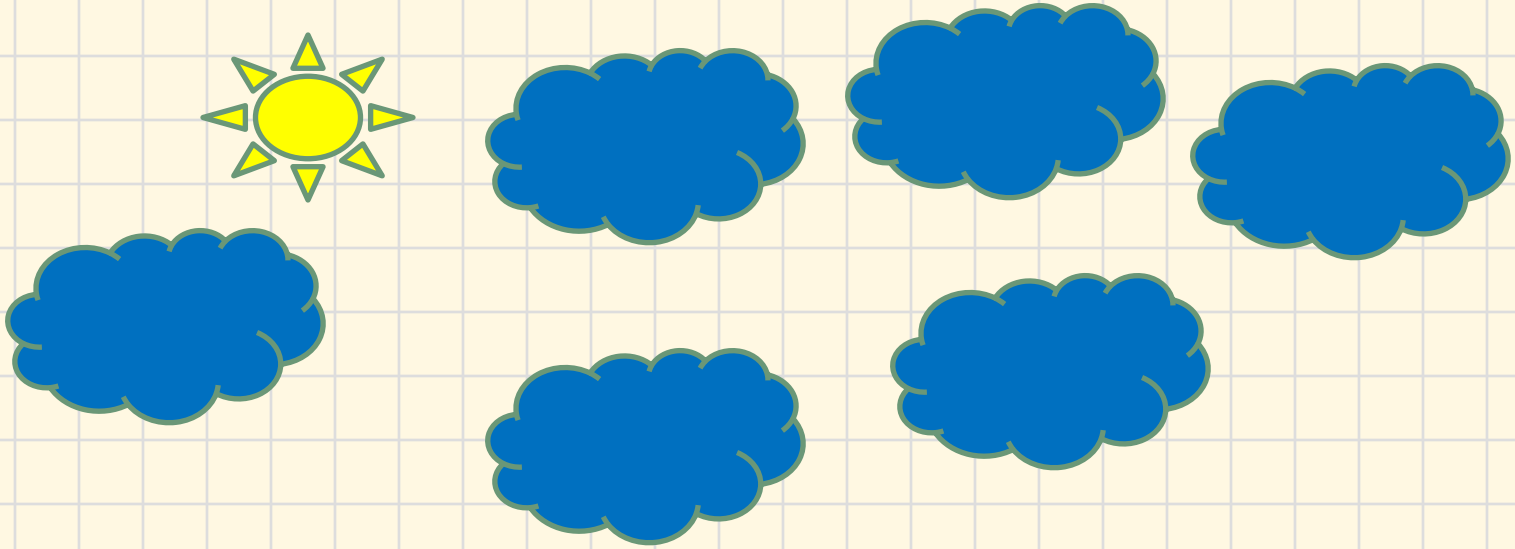

- Засели квартиры в домиках

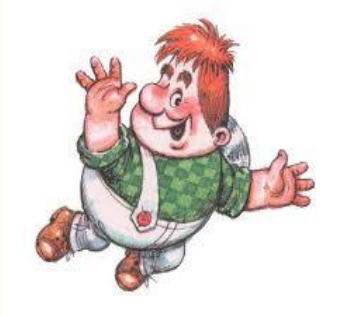

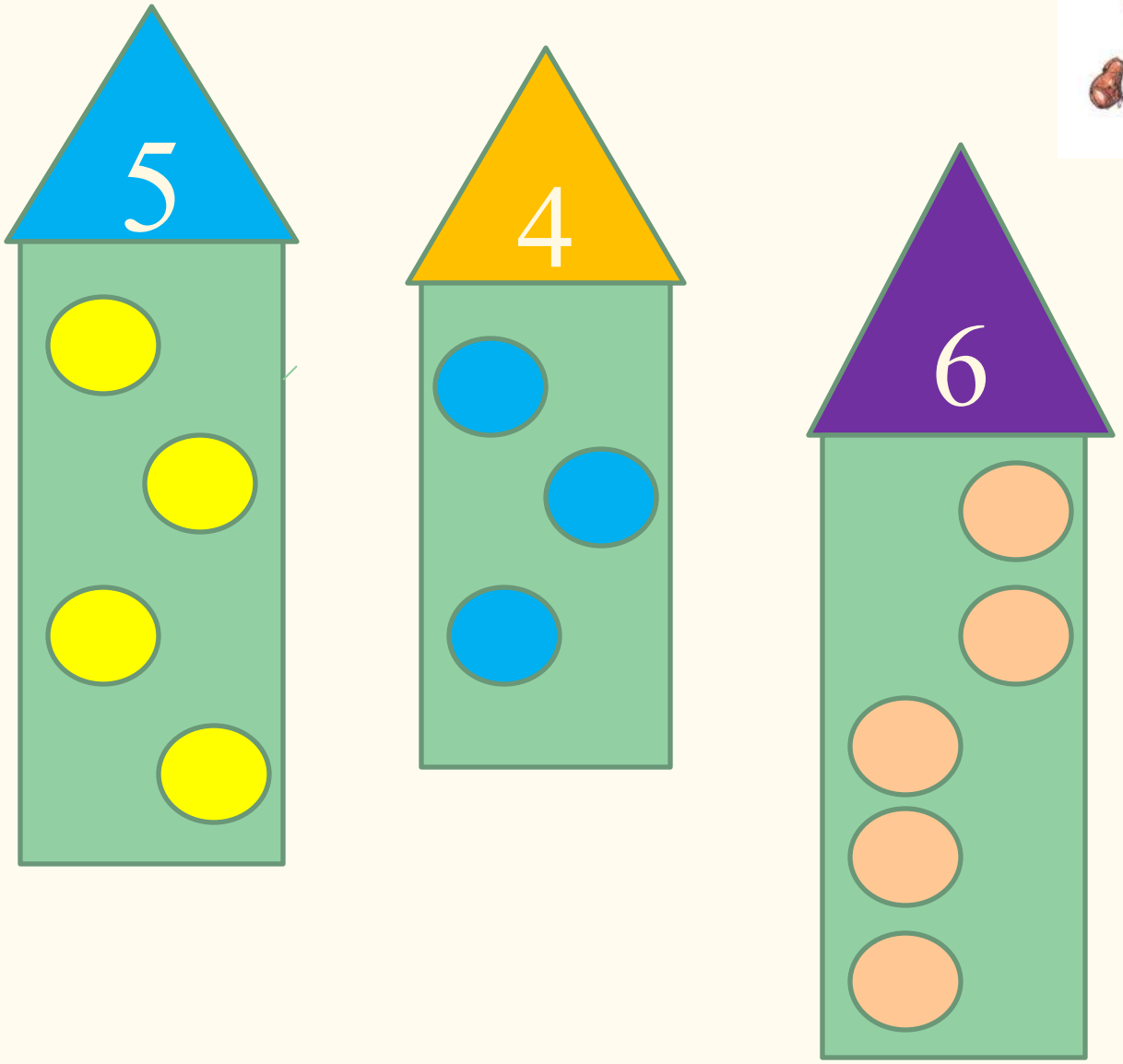

4 + … = 5	4 - … = 2	5 … …= 6
… + 1 = 3	… + 3 = 6	4 … …= 6
5 - … = 4	3 + … = 4	3 … … = 5

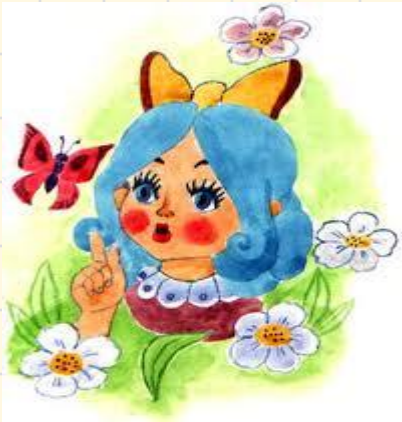

Реши цепочку:

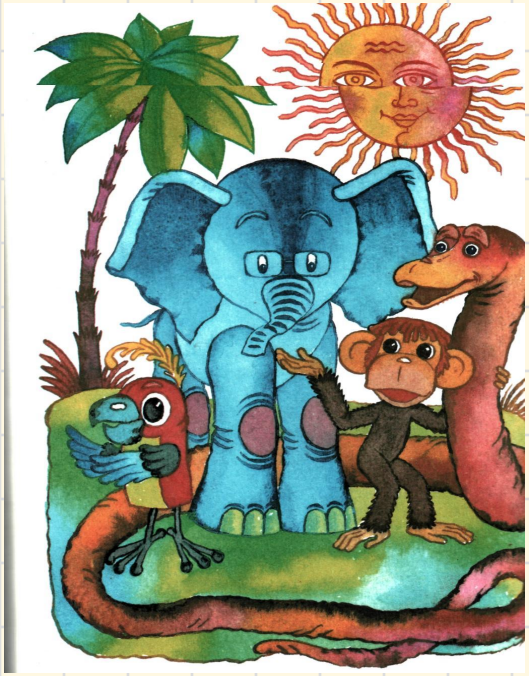

6 – 1 - 2 + 3 - 2 – 2 + 3 = ?

НАЙДИ ЛИШНЕЕ:

1.клён, берёза, ель.

2.

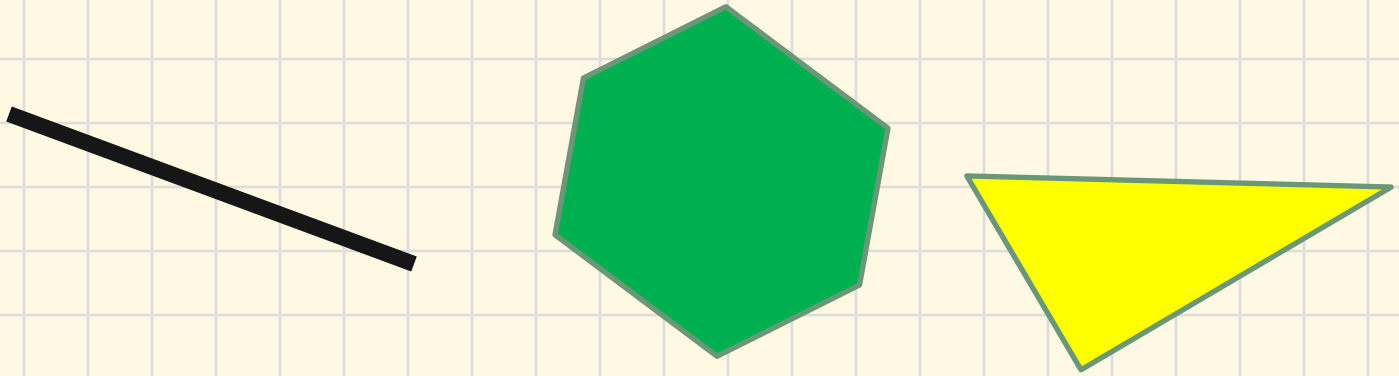

3. лев, белка, зебра.

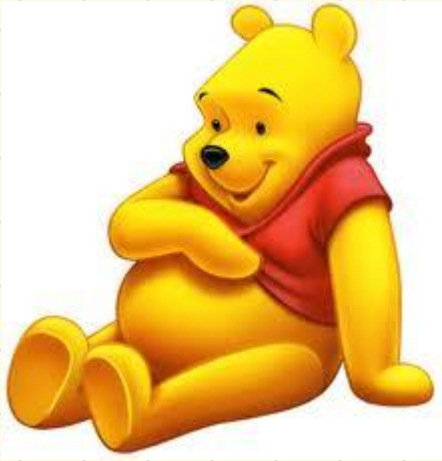

- Засели квартиры в домиках

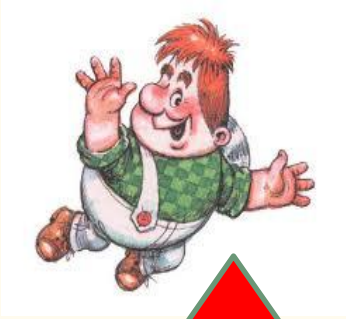

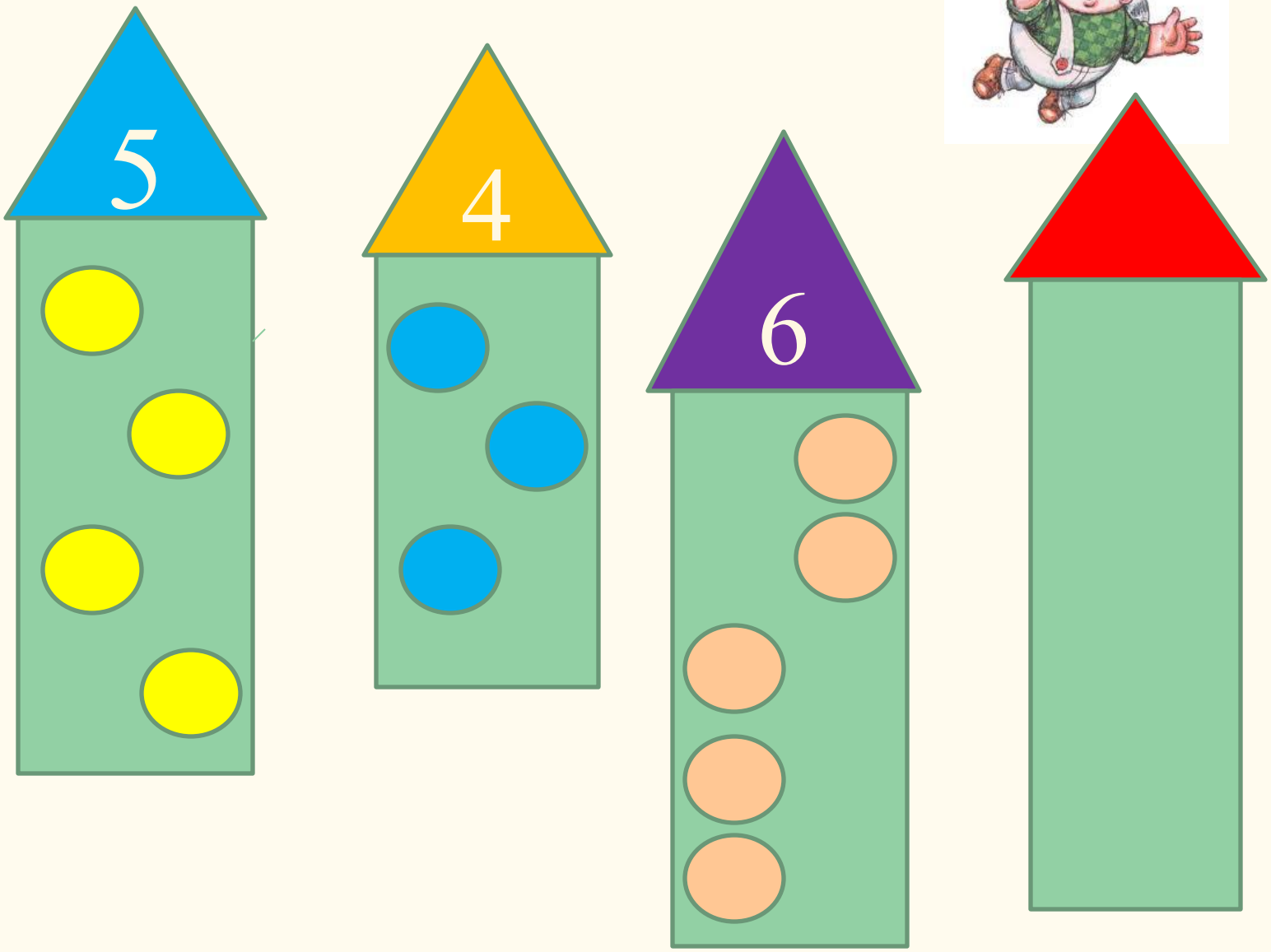