Математика

Периметр многоугольников

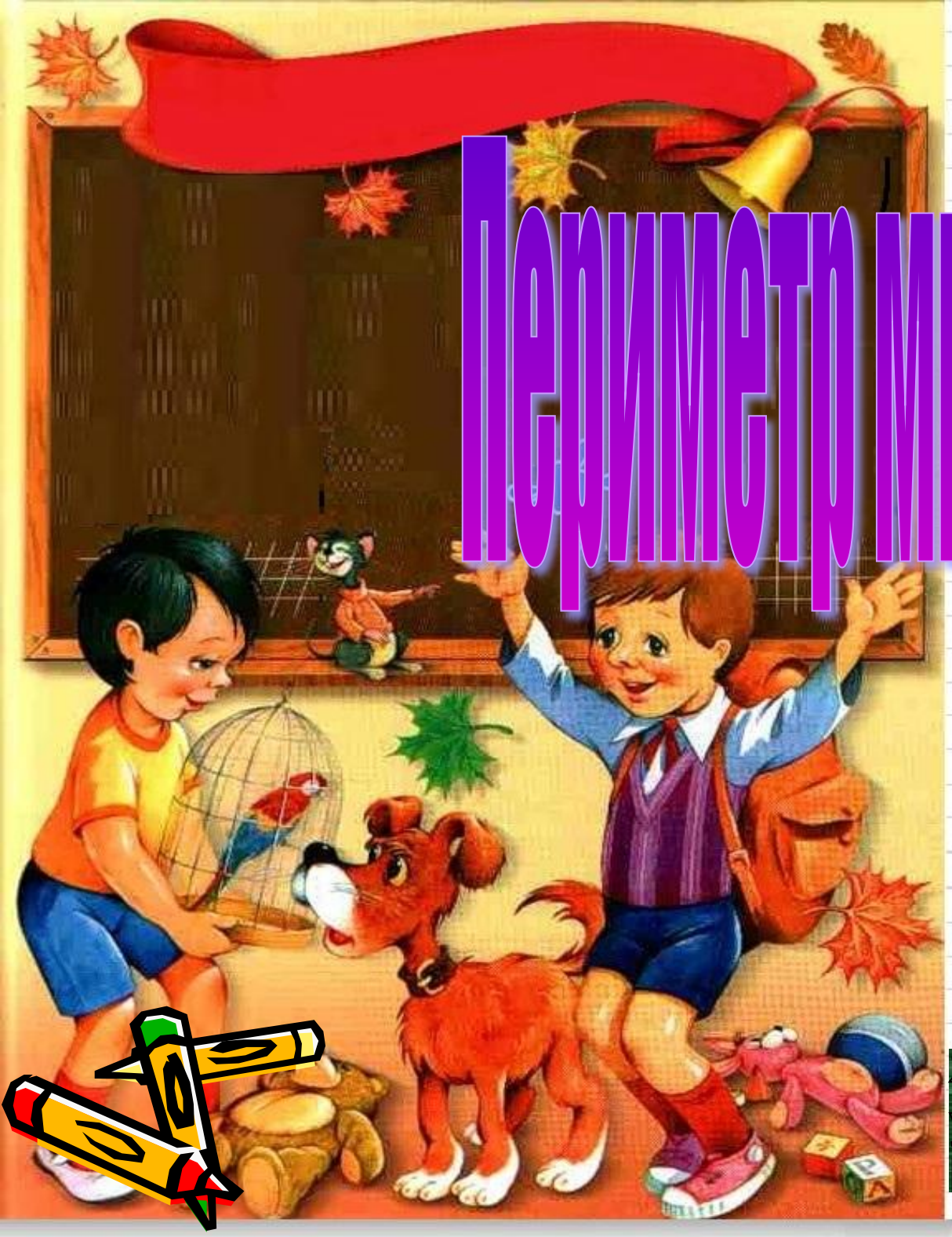

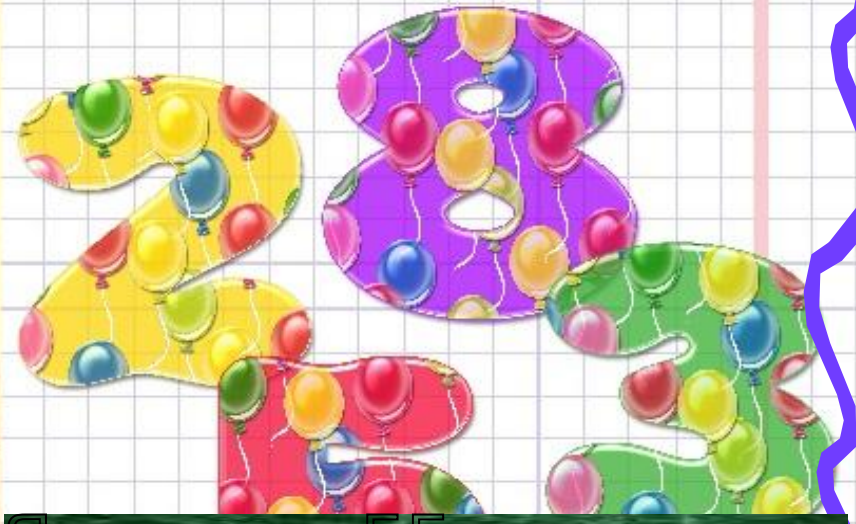

Ярмоленко Г.Г.
учитель начальных классов
МБОУ СОШ №30

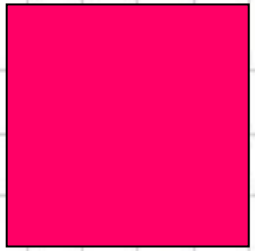

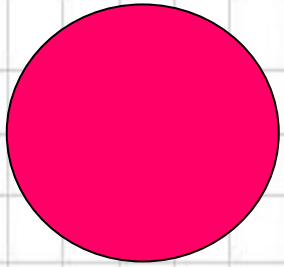

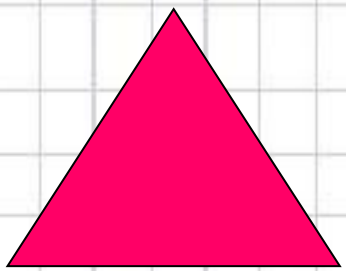

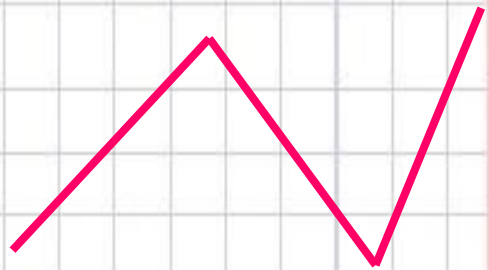

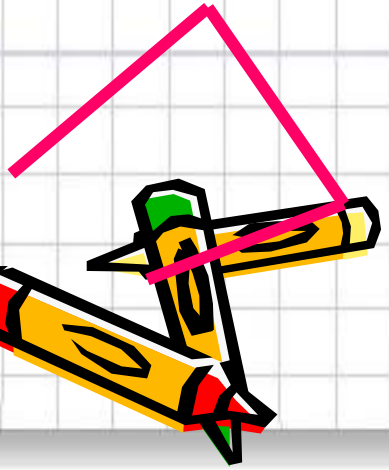

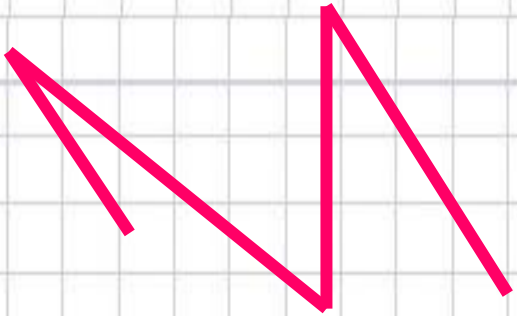

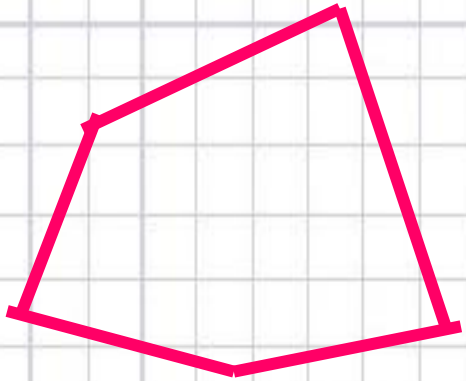

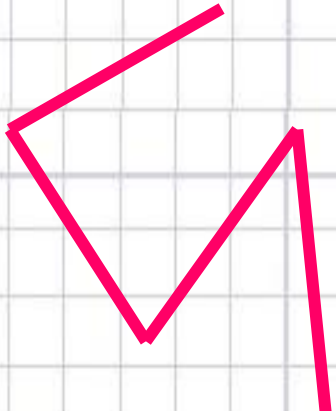

УГОЛ КОНУС ОТРЕЗОК КРУГ

ЗАМКНУТЫЕ ЛОМАНЫЕ

МНОГОУГОЛЬНИКИ

НЕЗАМКНУТЫЕ ЛОМАНЫЕ

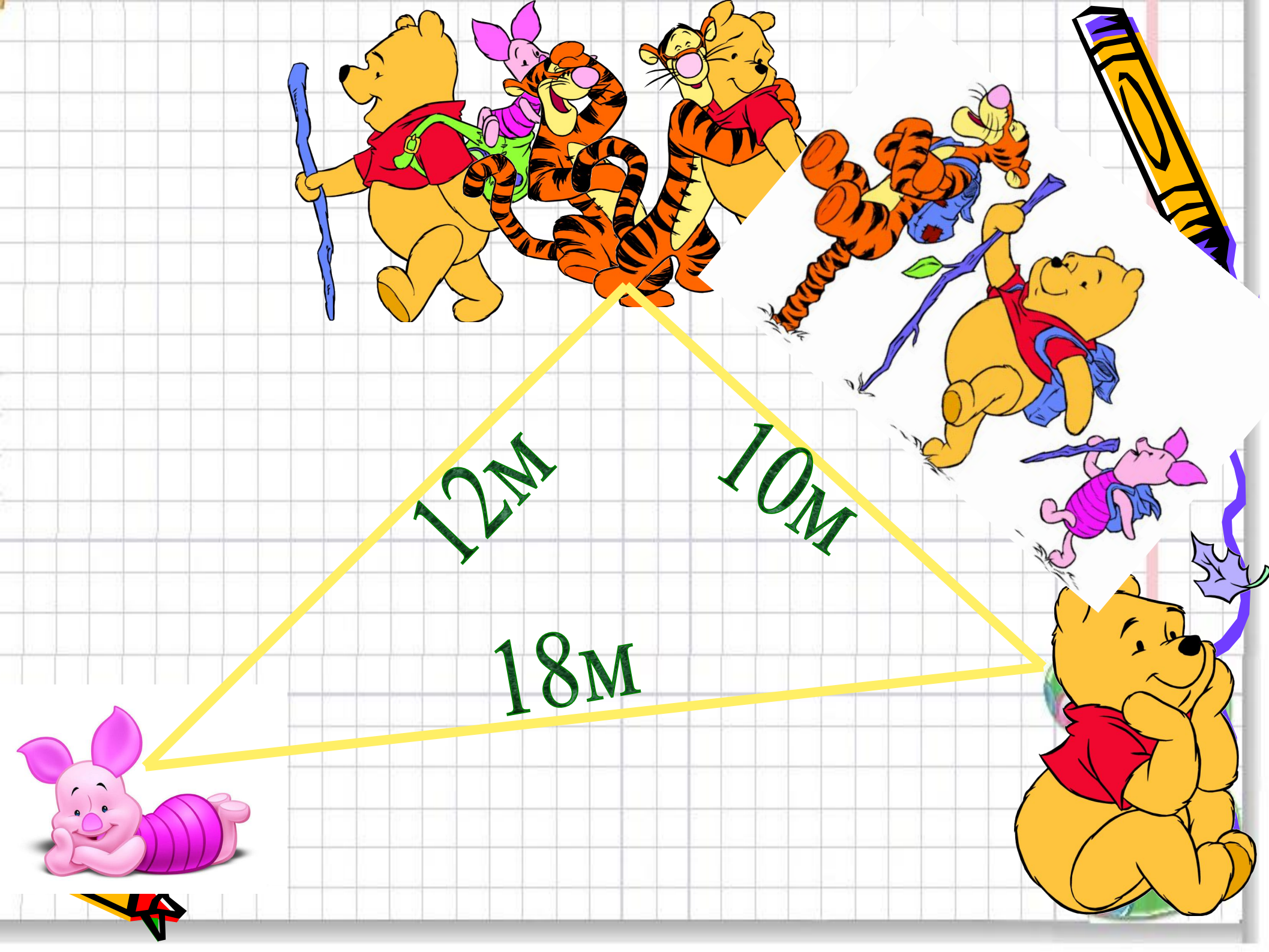
12M
10M
18M

$$10м+12м+18м=40м$$

Сумма длин сторон треугольника

РАБОТА ПО РЯДАМ

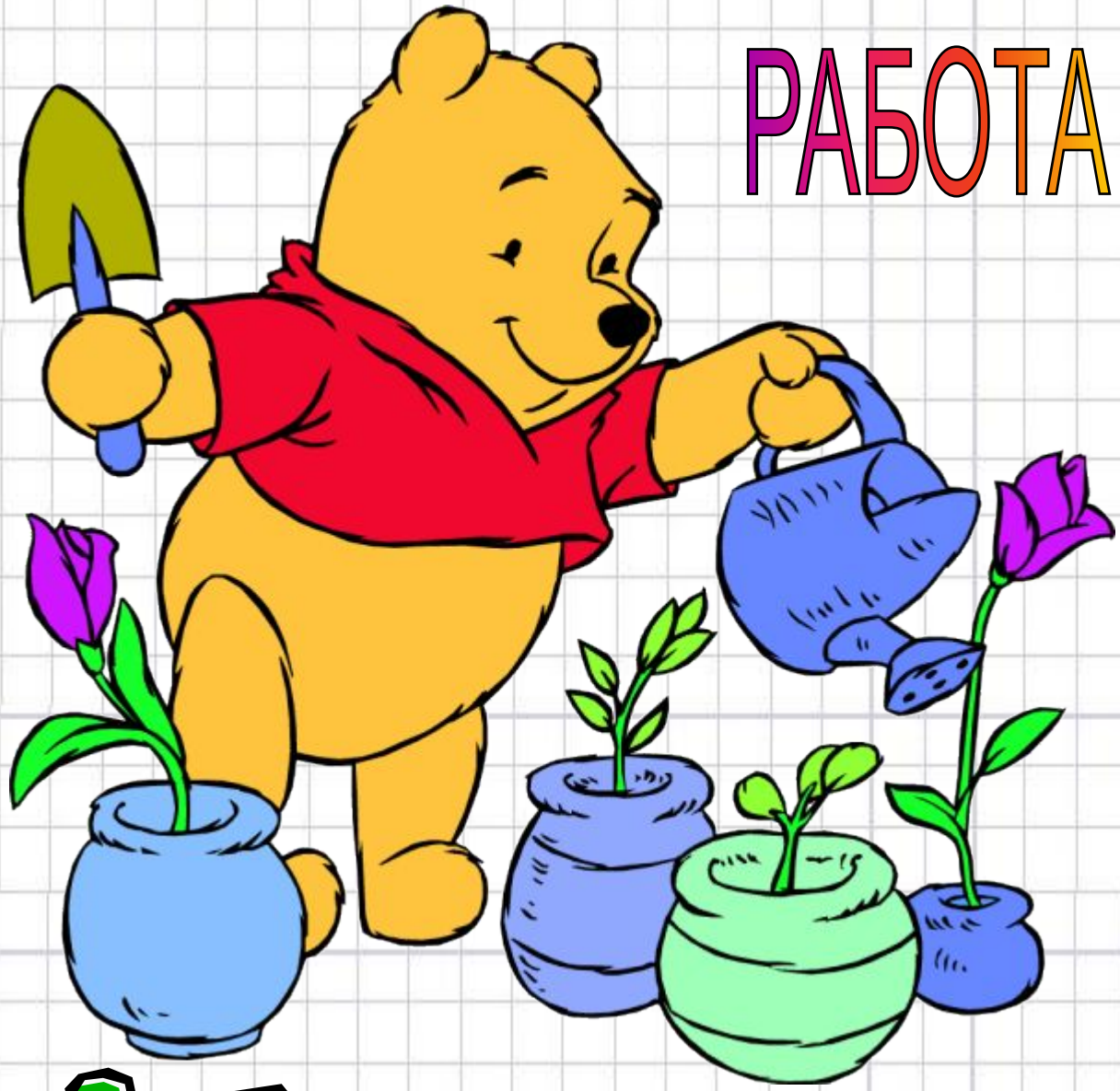

1 РЯД

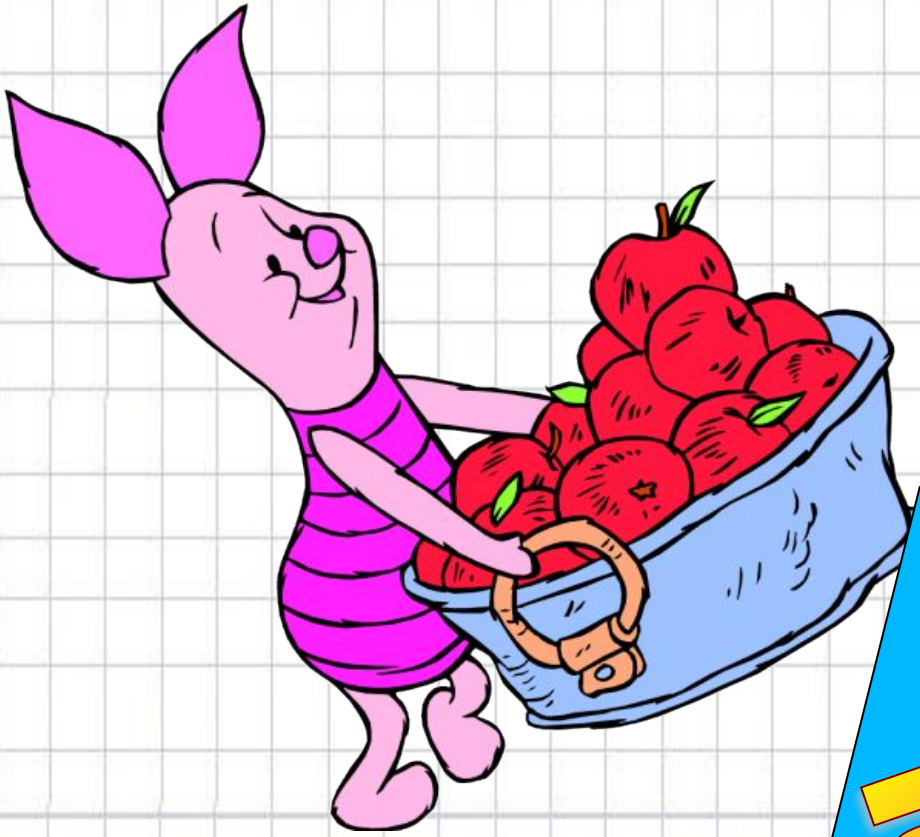

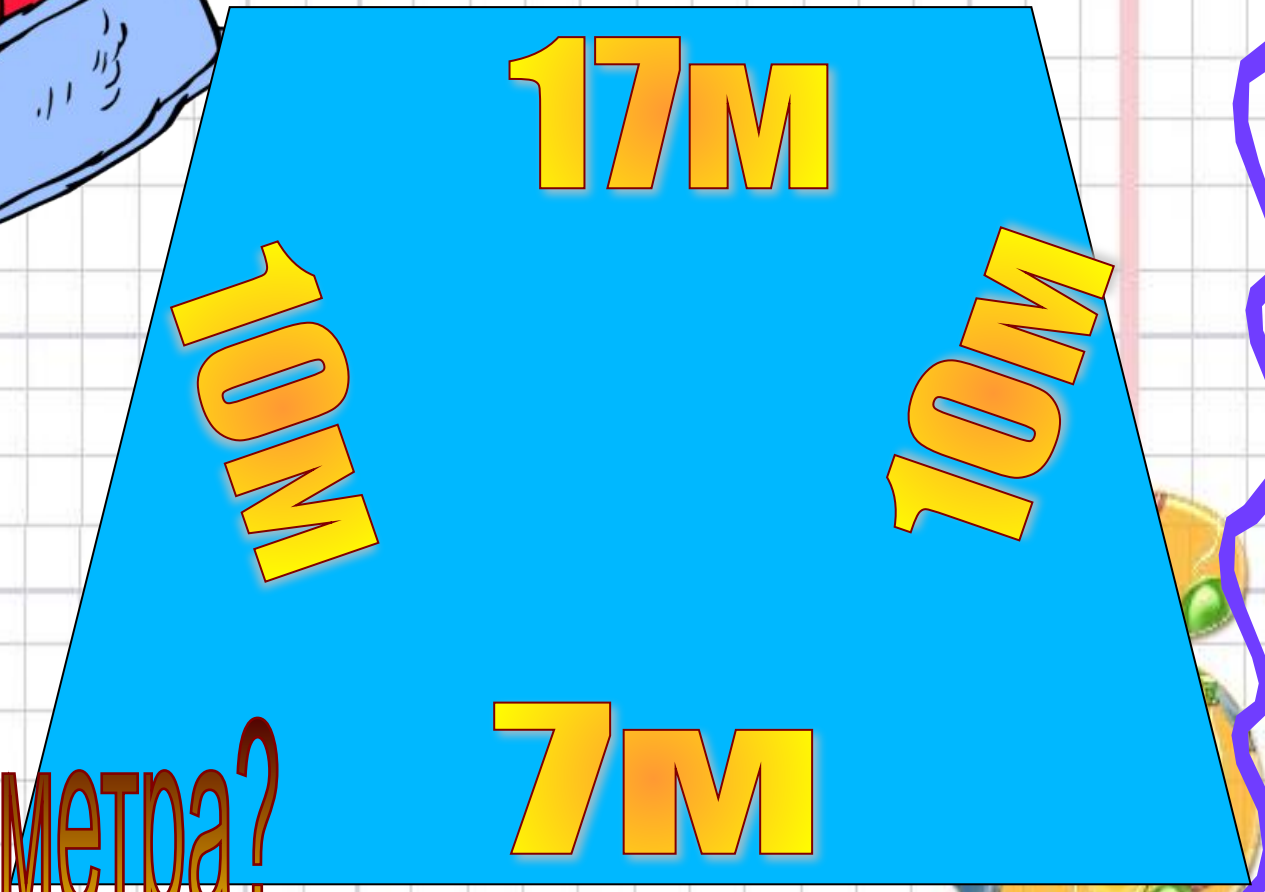

Хватит ли мне 23 метра?

2 ряд

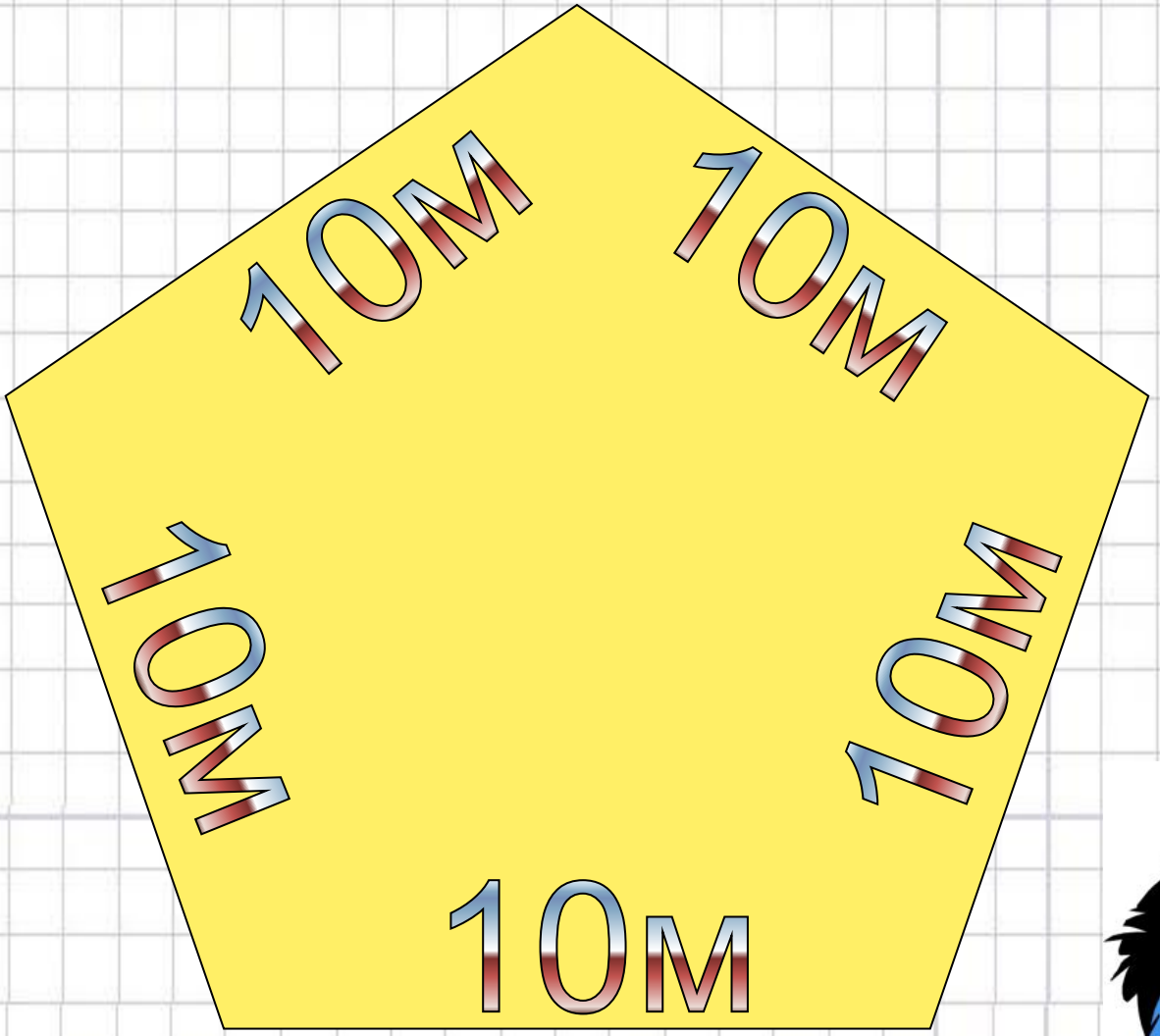

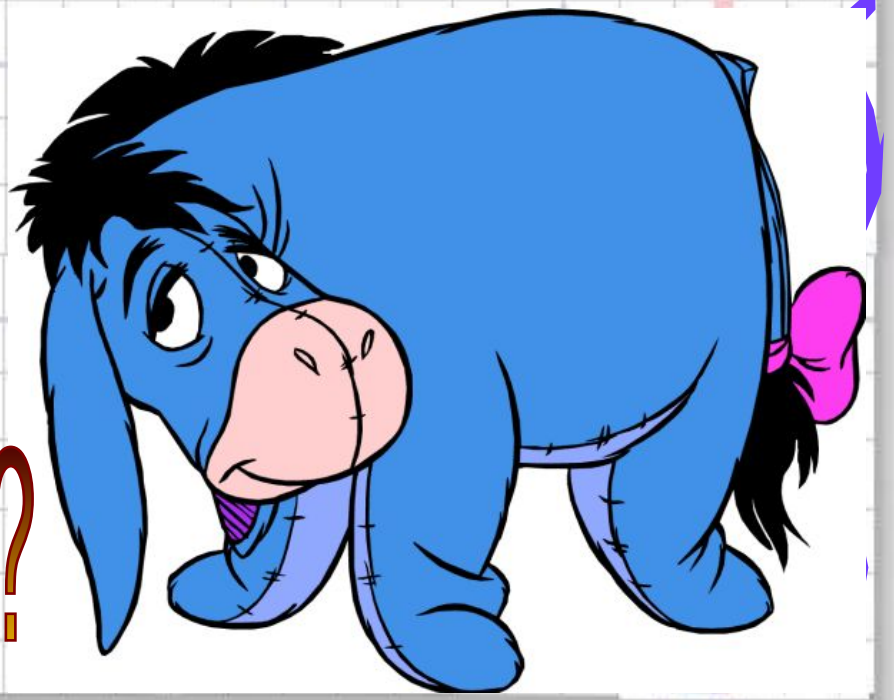

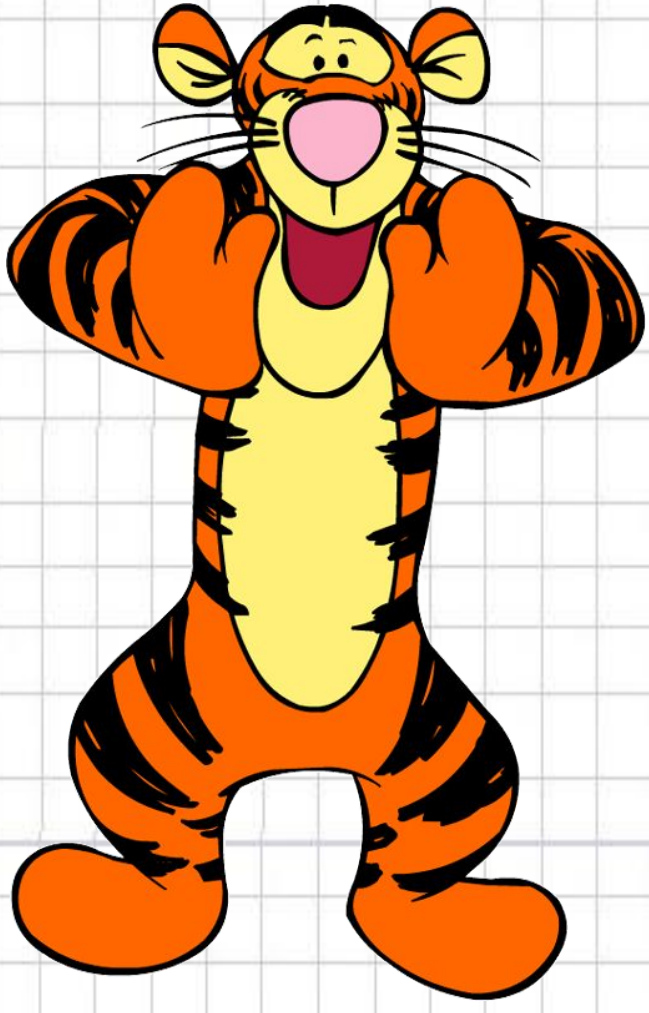

Хватит ли мне 60 метров?

3 ряд

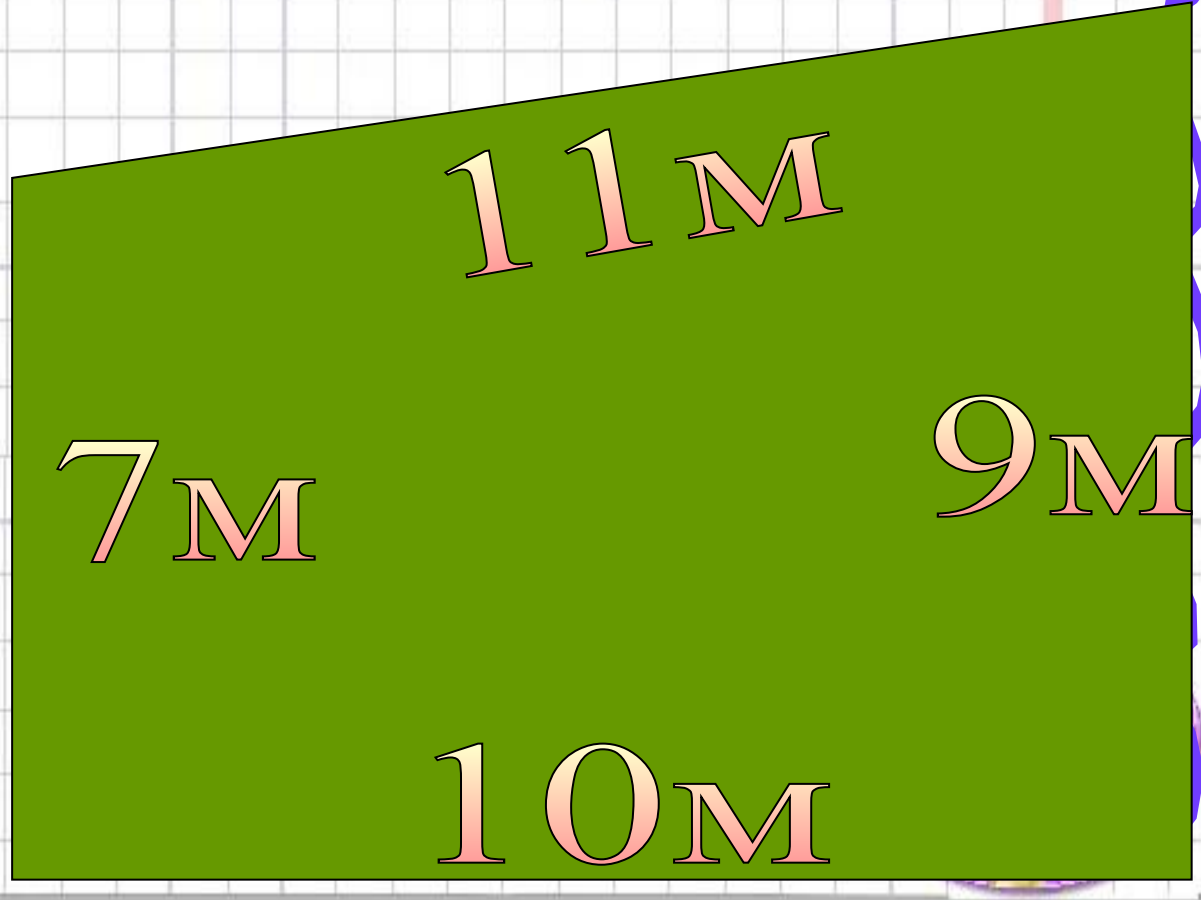

Хватит ли мне 40 метров?

1 ряд

10м+40м+23м+7м+1м=24м

2 ряд

10м+60м+10м+10м=100м

60м-50м=10м

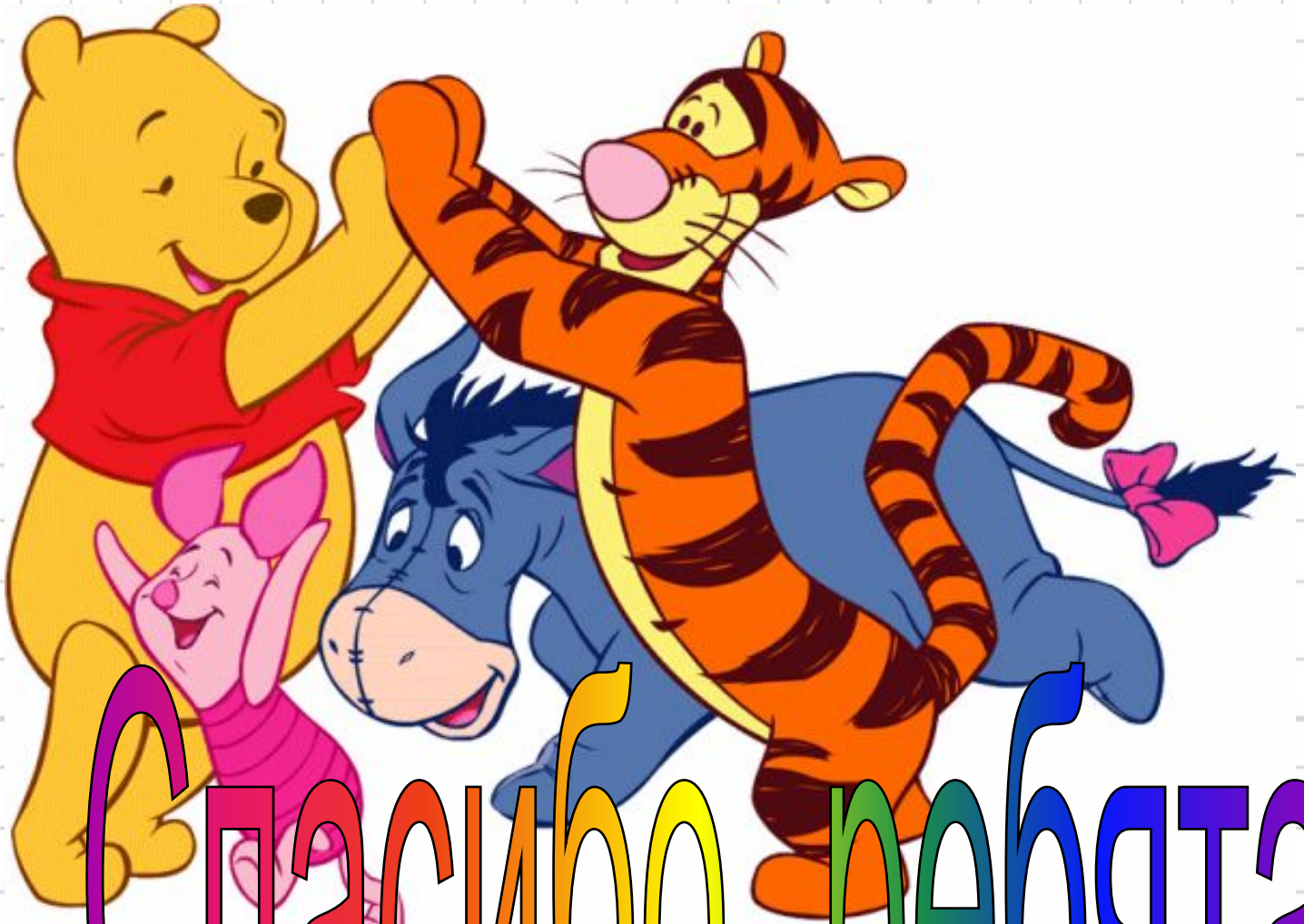

3 ряд

11м+9м+7м+10м=37м

40м-37м=3м

Спасибо, ребята!