Математика

Периметр многоугольников

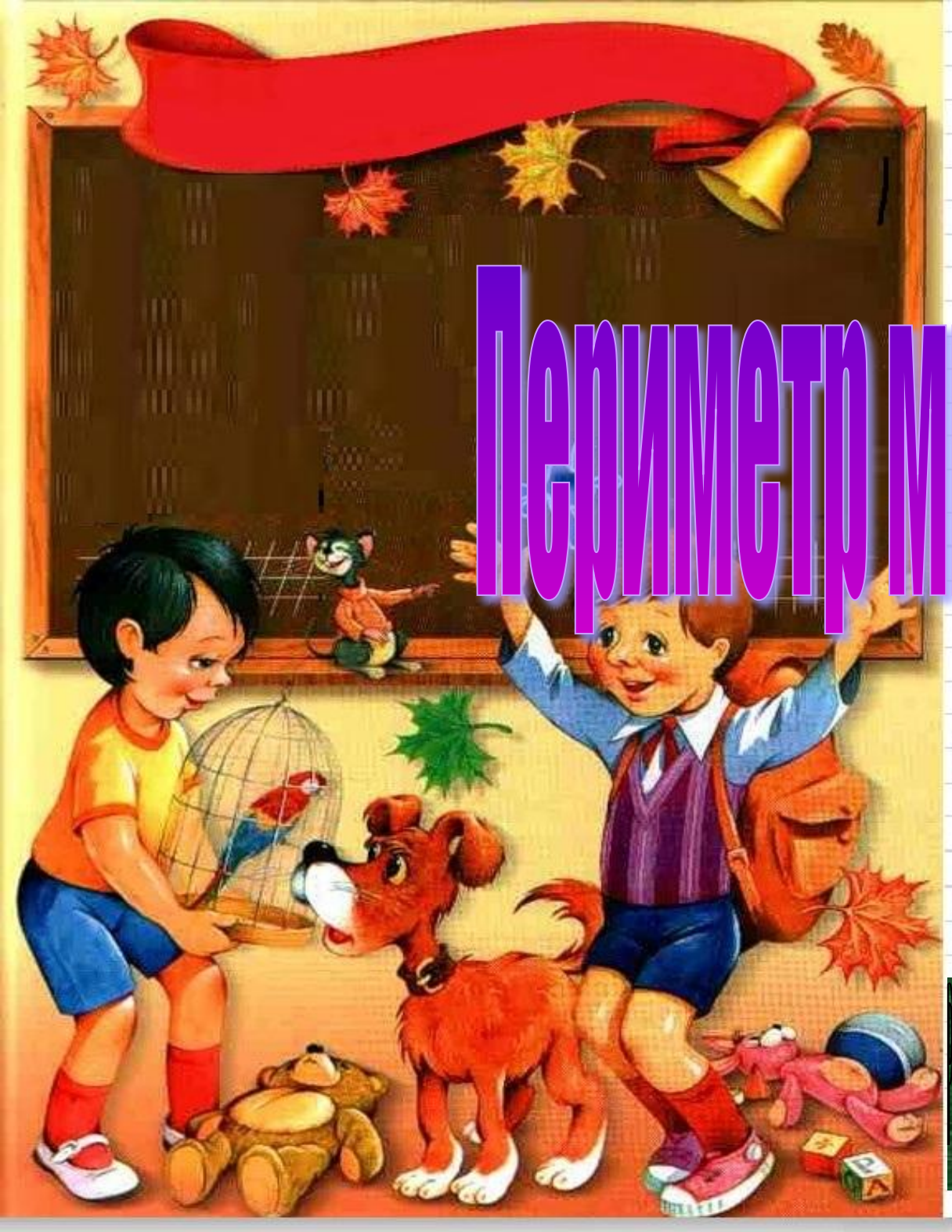

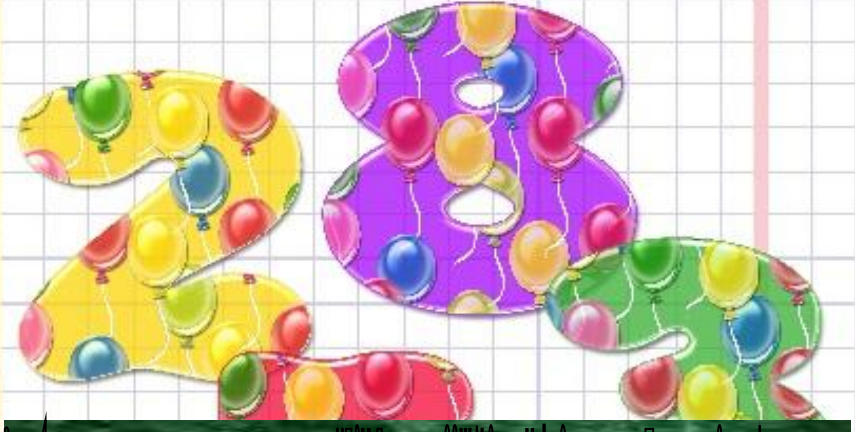

Разработка учителя начальных классов МБОУ Лицея № 28 г. Ставрополя Ставропольского края Ткачевой Ольги Анатольевны

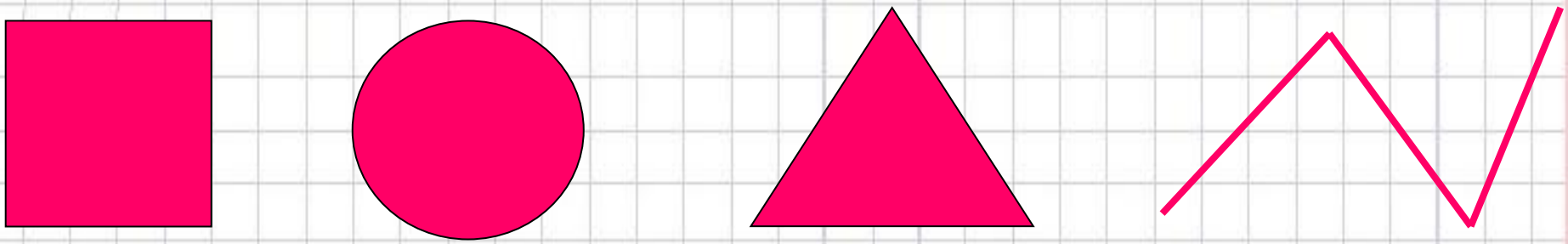

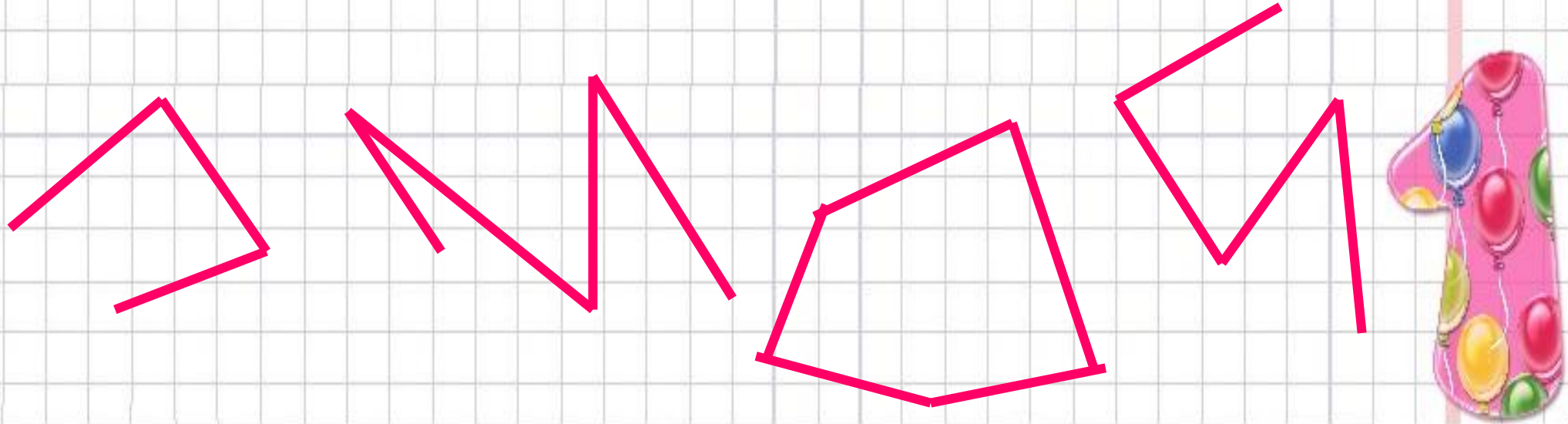

УГОЛ КОНУС ОТРЕЗОК КРУГ

ЗАМКНУТЫЕ ЛОМАНЫЕ

МНОГОУГОЛЬНИКИ

НЕЗАМКНУТЫЕ ЛОМАНЫЕ

Расшифруй запись

6	5	30	10	16	7	1	11

П	13 - * = 7	40 - * = 39	Т
Е	20 + * = 25	* + 60 = 90	Р
И	* + 5 = 15	* - 6 = 10	М
Р	* - 3 = 8	7 + * = 14	Е

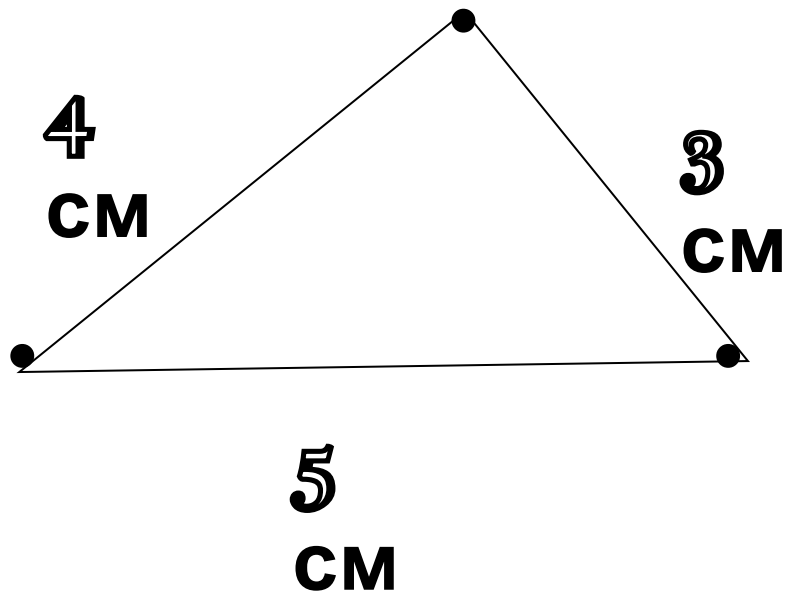

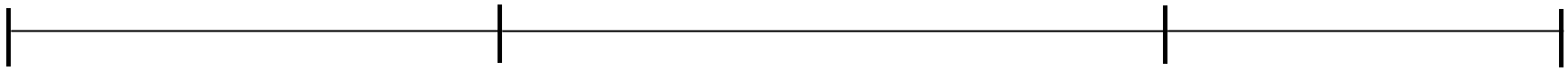

Как представить длину пройденного пути, если ученик побывал везде?

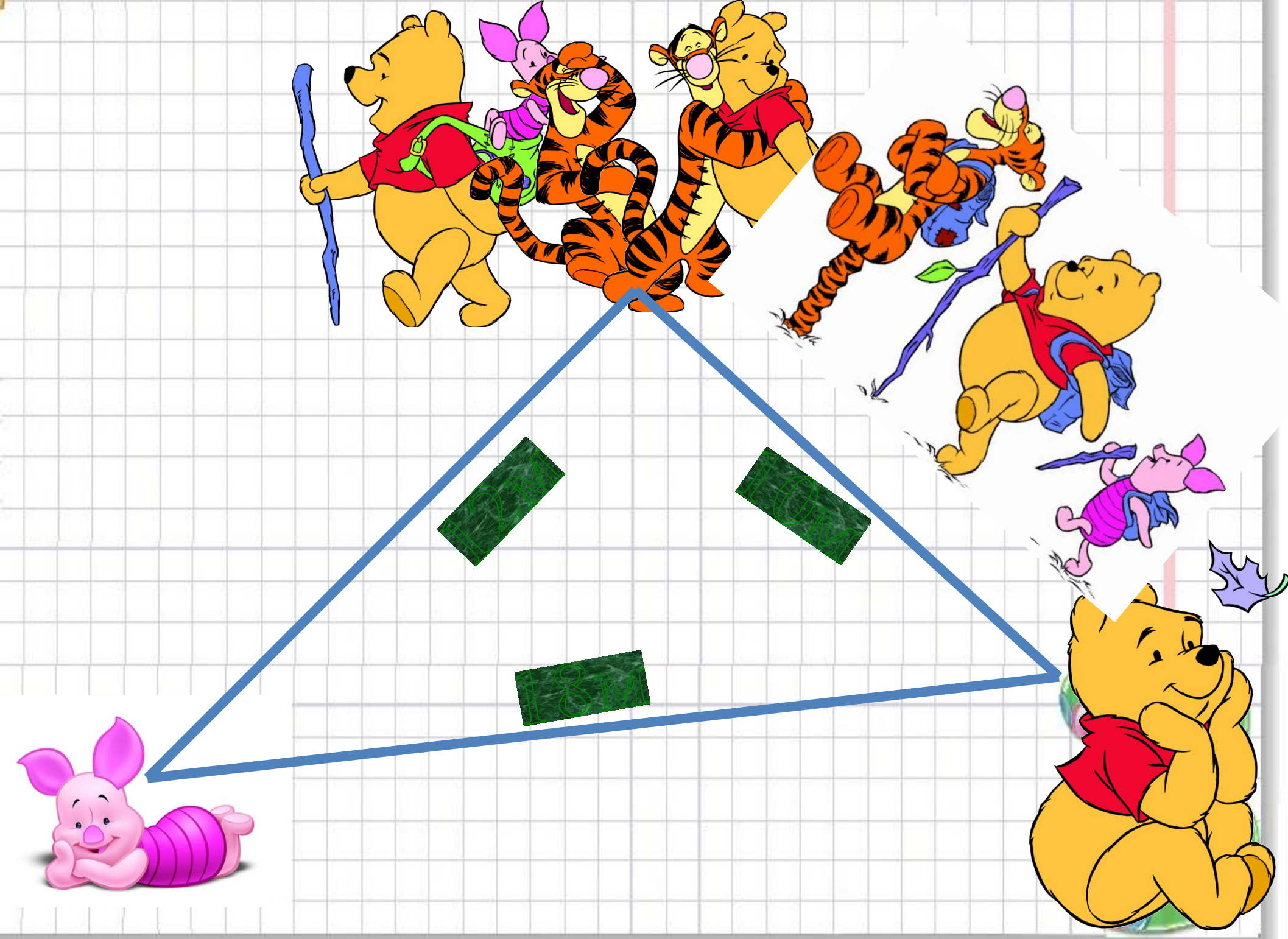

4 см + 5 см + 3 см = 12 см –

такова длина пройденного пути

12M
10M
18M

10м+12м+18м= 40м

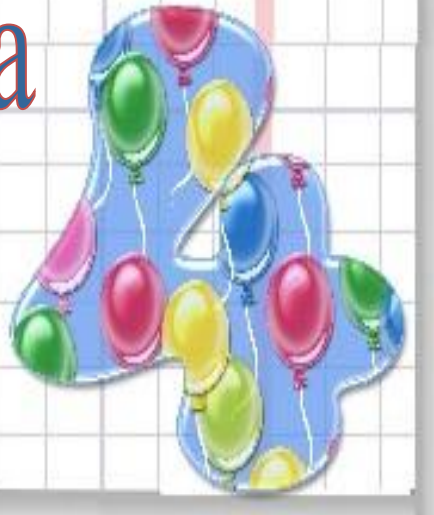

Сумма длин сторон треугольника

Периметр-

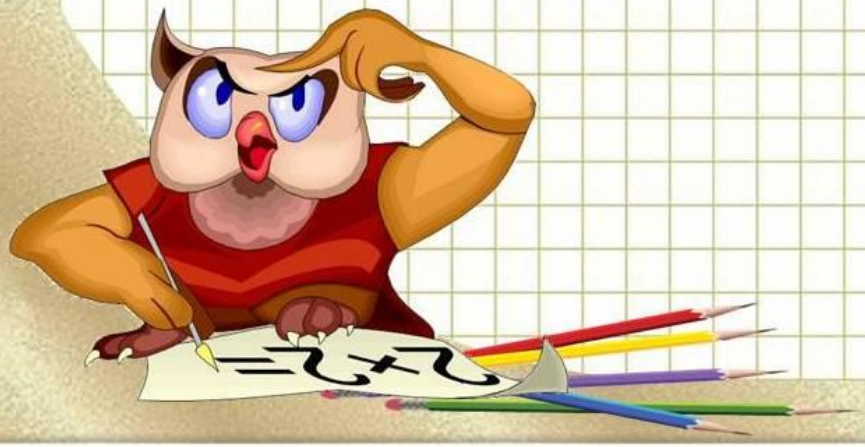

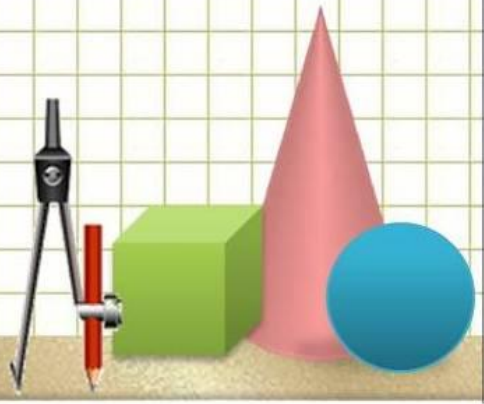

сумма длин всех сторон

РАБОТА ПО РЯДАМ

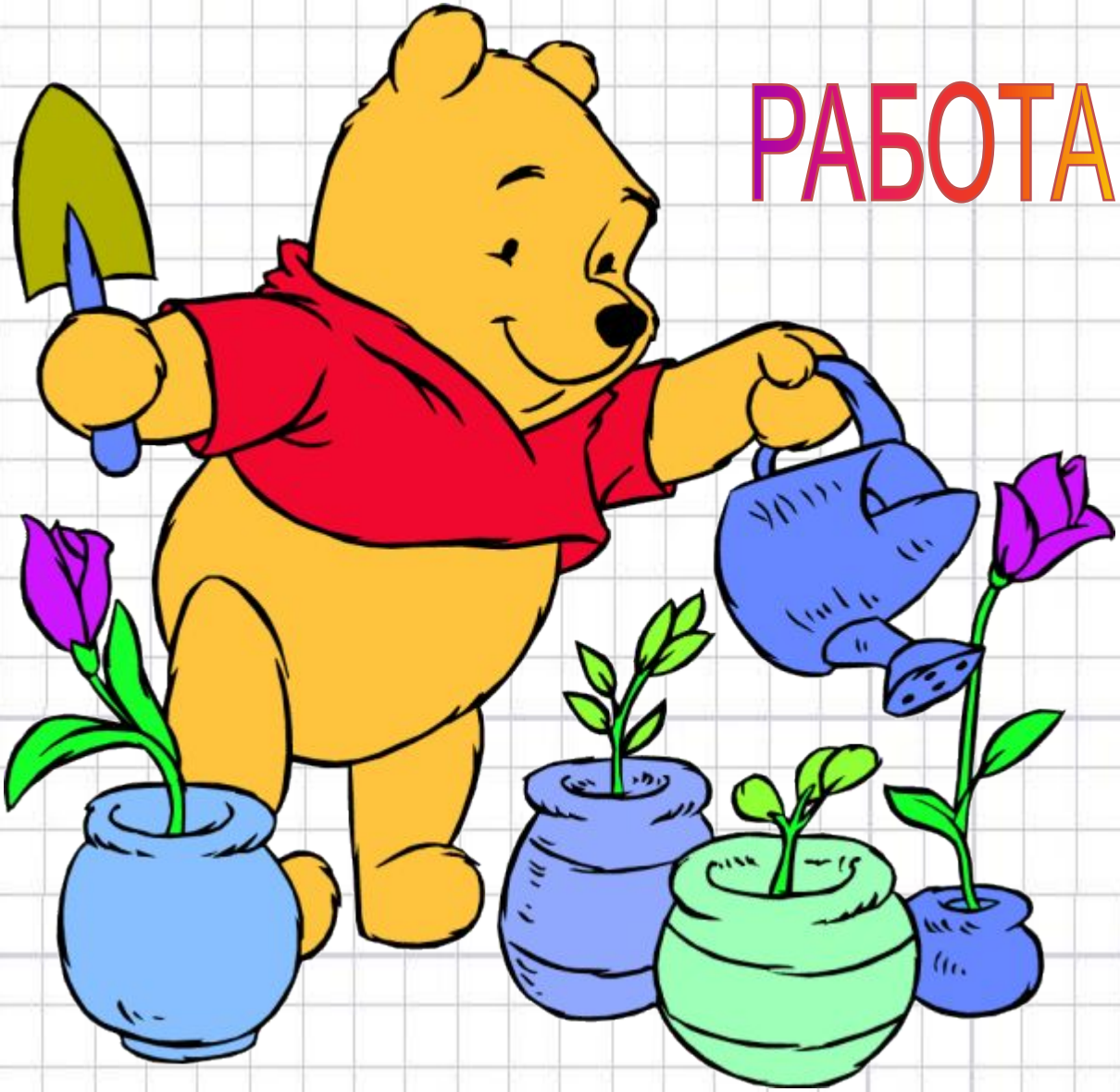

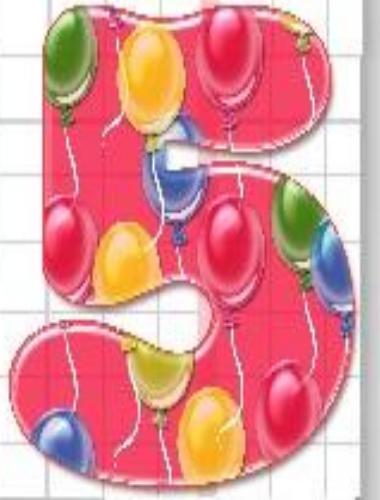

1 РЯД

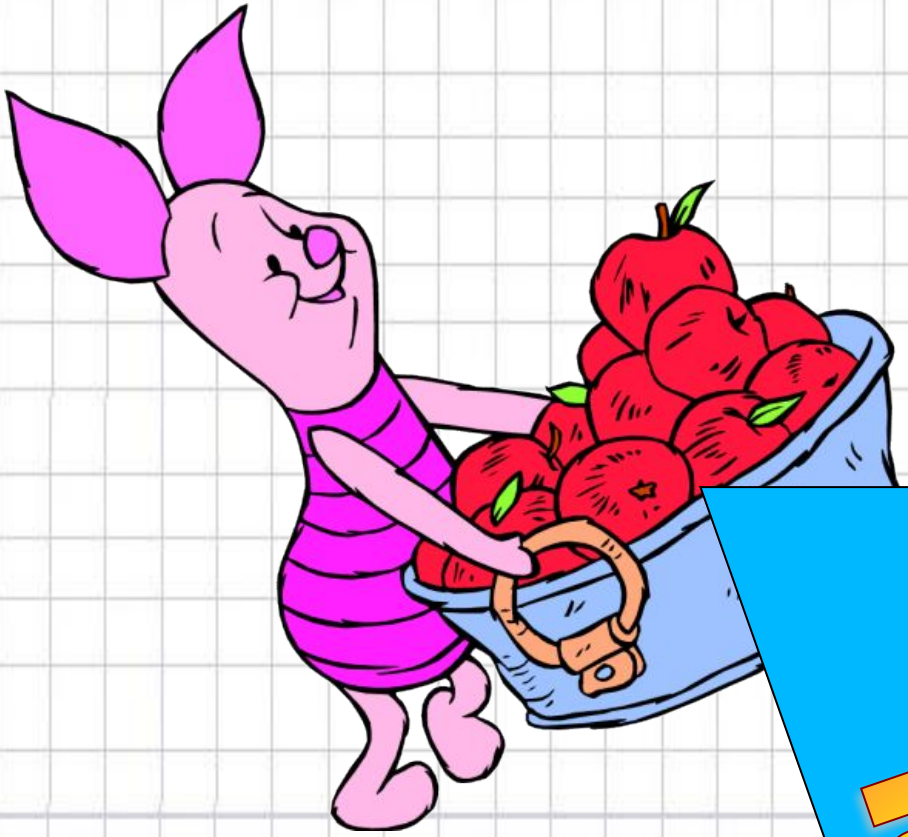

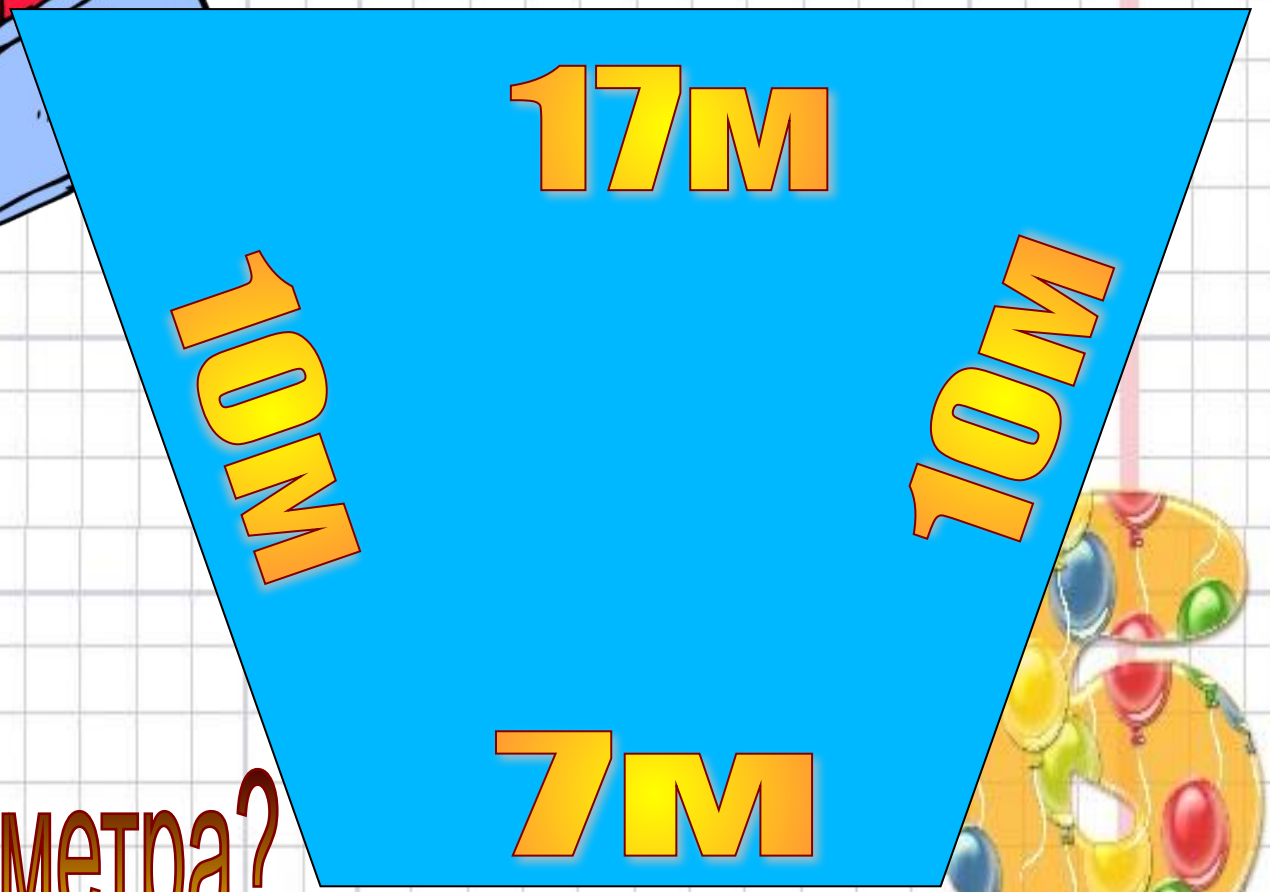

Хватит ли мне 23 метра?

2 ряд

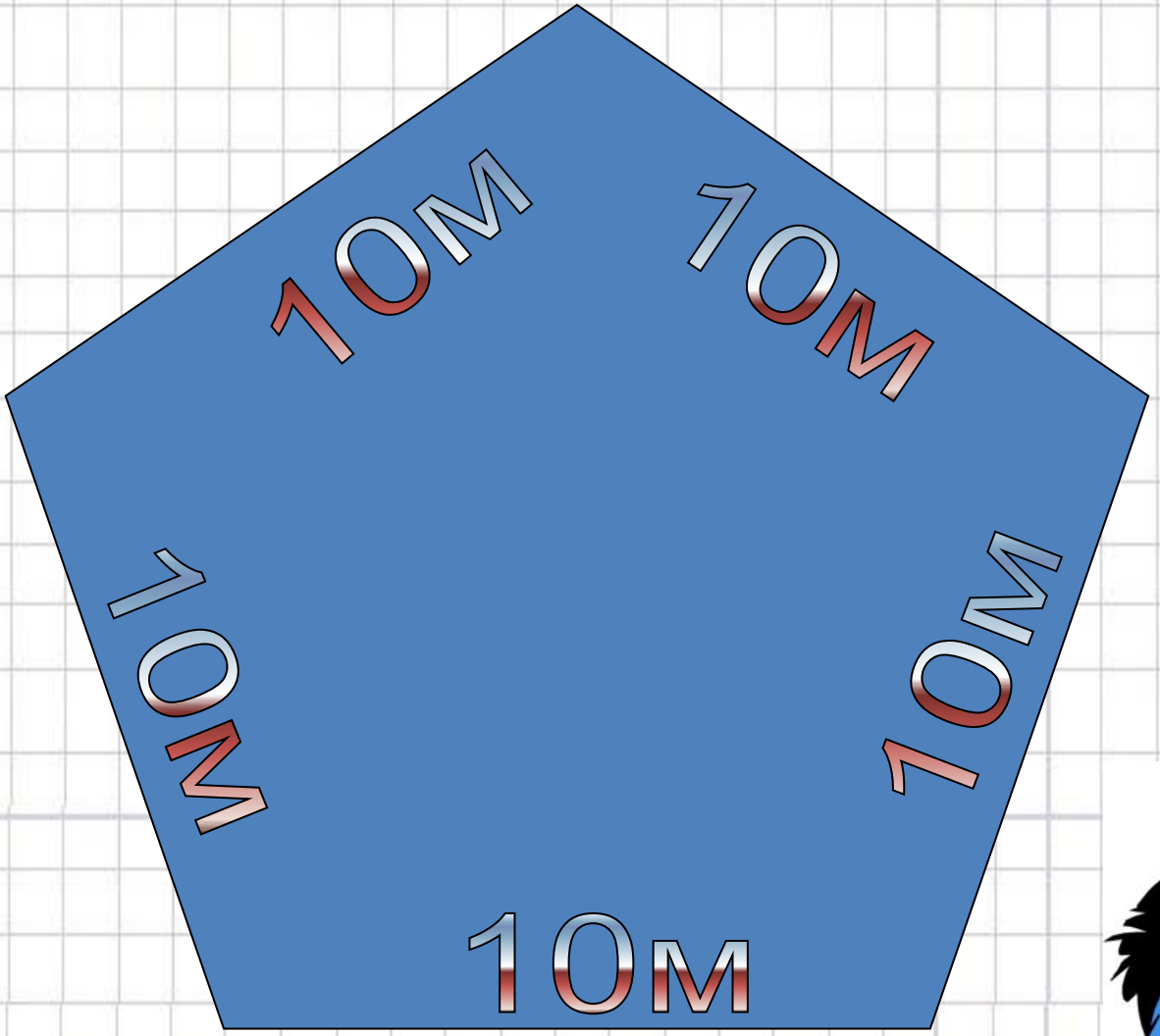

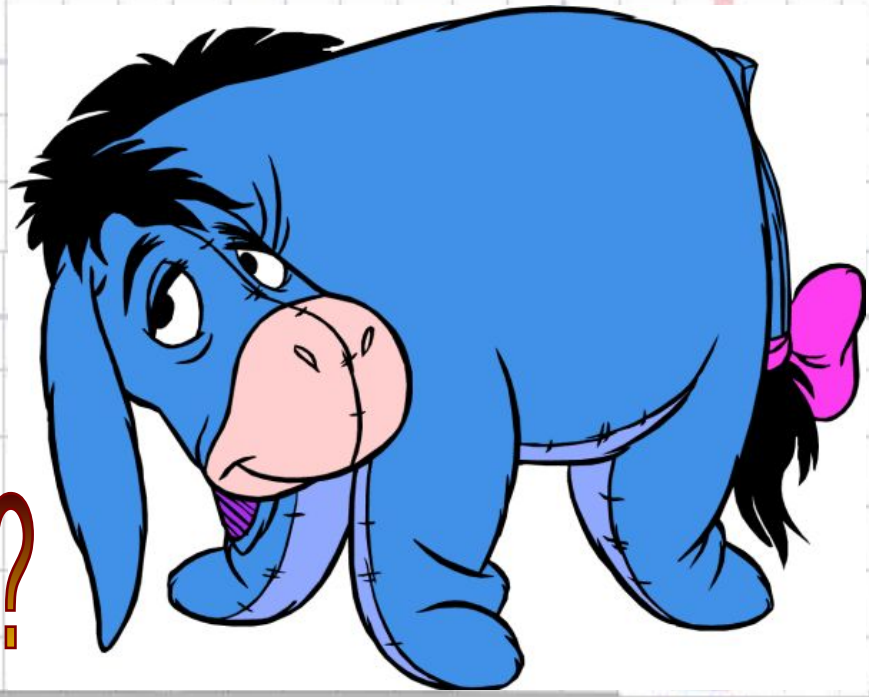

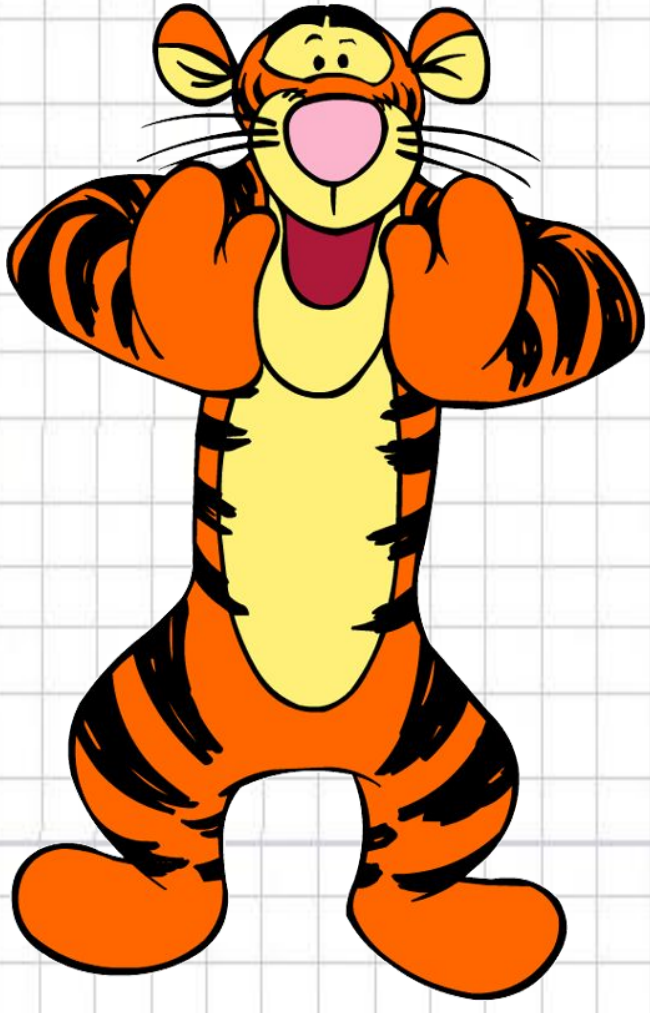

Хватит ли мне 60 метров?

3 ряд

Хватит ли мне 40 метров?

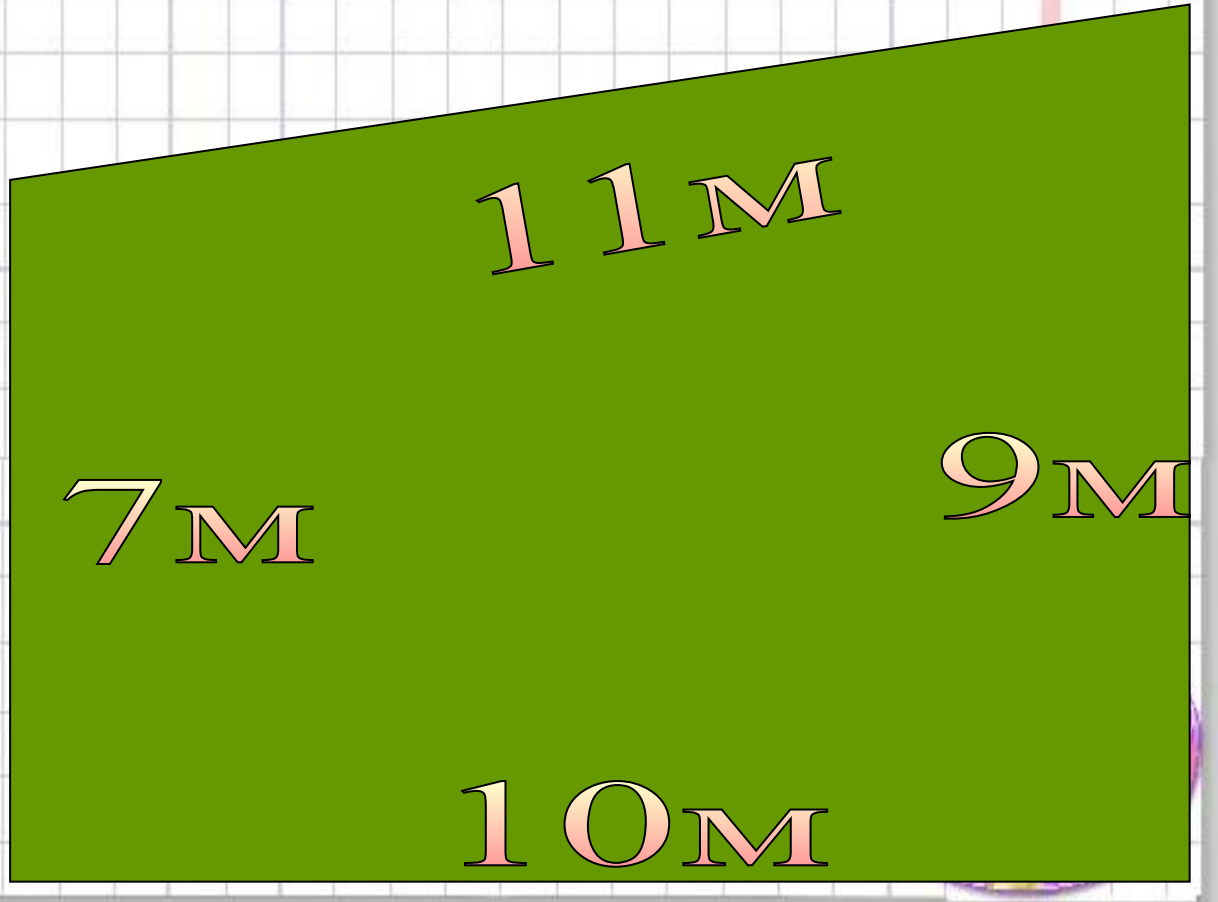

1 ряд

10м+2 40м+23м-7м-1м=24м

2 ряд

10м+160м+10м-50м-10м=100м =50м

3 ряд

11м+9м+7м+10м=37м

40м-37м=3м

- *Я узнал…*
- *Я удивился…*
- *Я запомнил…*
- *Я пока не умею…*
- *Мне надо научиться…*
- *У меня пока не получается…*
- *У меня получилось…*

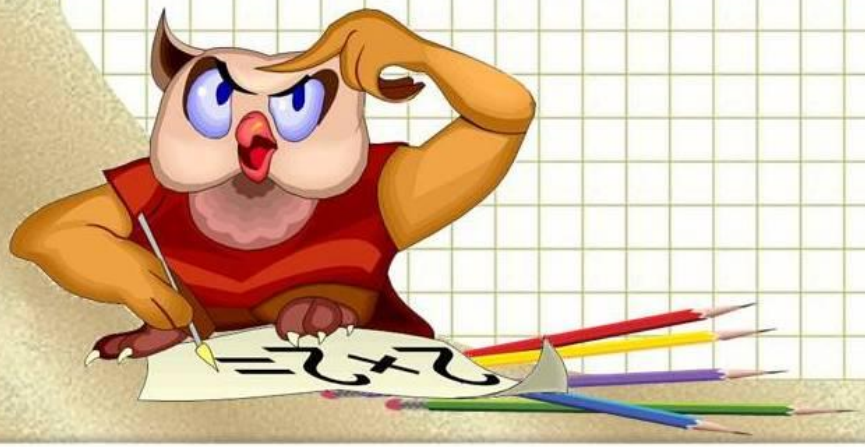

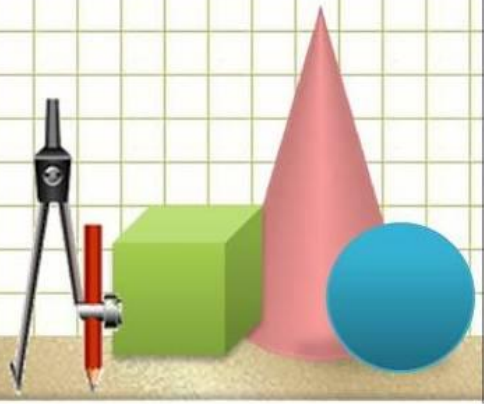

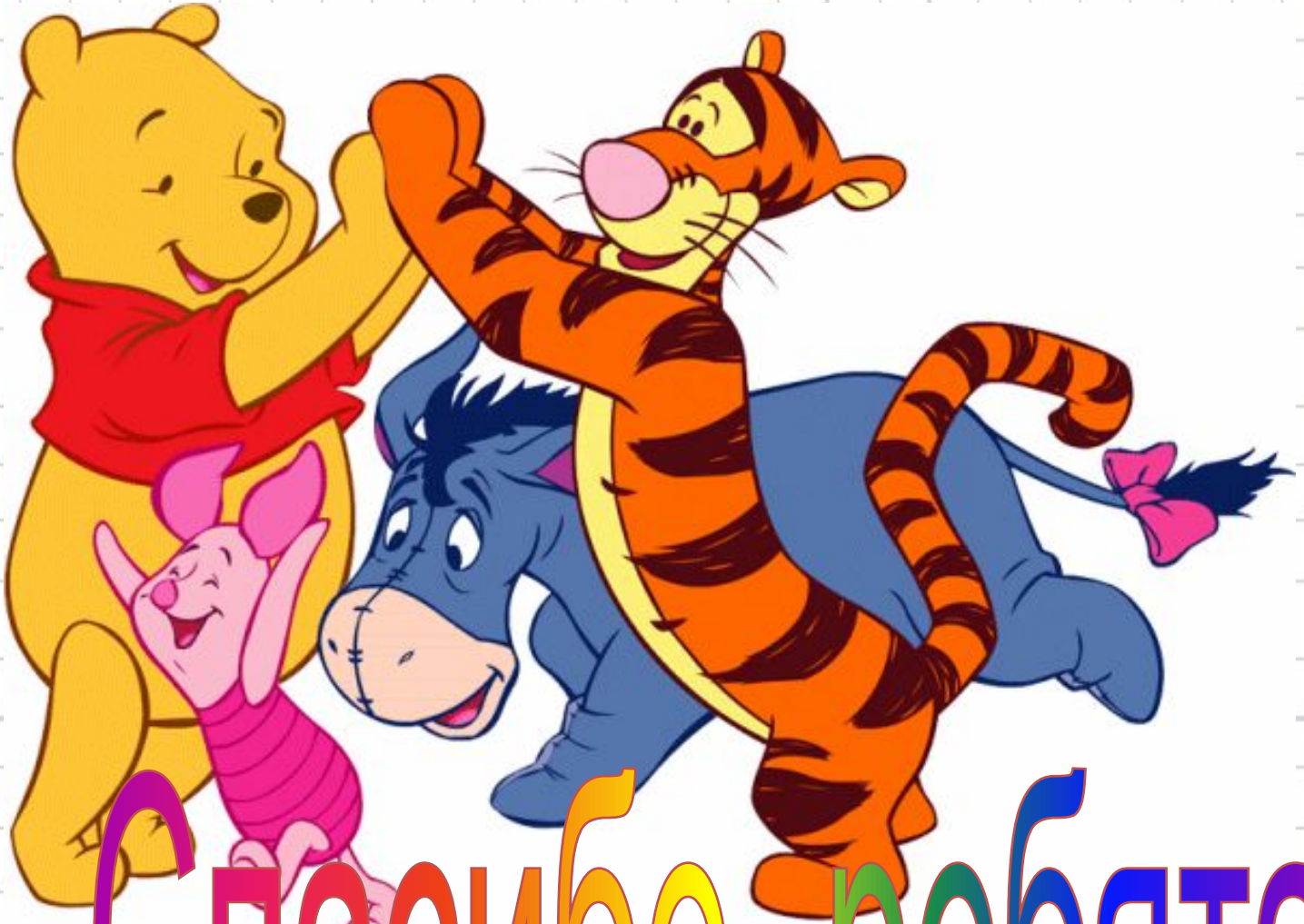

Спасибо, ребята!