Устный счёт

Вычисли.
Проверь себя, нажав на звёздочку.

220x3+340= 1000

3000+(6400:8)= 3800

6000-(2000-60x3)= 4180

1000-(200+210:3)= 730

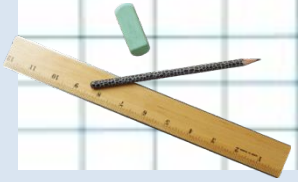

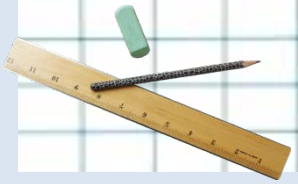

В нижнем левом углу экрана
выбери фломастер.
Запиши
нужную цифру в синих квадратах.

7 3 21 7 x 28 20 + 48 8 + 6 4 : 24 22 x 46 20 + 66 10 + 56 8 - 7 :

Проверь себя, щёлкнув по слайду.

Вычисли:

96:4

а)24

б)92

г) 26

в) 34

Вычисли:

72:4

а) 68

б)28

в)18

г)16

Верный ответ -

Если утверждение верно, поставь в синем овале фломастером +, если неверно -

Если с=54, то с:6=9 +

Если С=6, то 5хС=35 -

Если с=9, то 18: с=2 +

Если с=12, то с+10=22 +

Если с=15, то 18-с=2 -

Если А=15, С=3, то АхС=48 -

Если а=19,с=31, то а+с=50 +

Если а=65,с=26, то а-с=39 +

Если а=72,с=8, то а:с=9 +

Если а=54,с=28, то а-с=20 -

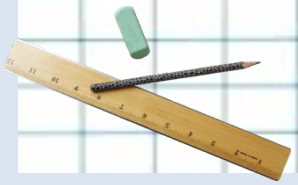

Какое из этих чисел наименьшее?

а)12345
6

б)102345

в)123450

Щёлкни по цифре, верный ответ -

Масса свёклы в каждом ящике 18 кг, а масса каждого ящика 2 кг. Чему равна масса 5 ящиков со свёклой?

1)90кг

2)10кг

3)100кг

4)96кг

Ребята смотрели спектакль в школьном зале. В трёх рядах сидели по 15 человек и ещё в одном ряду 12 человек. Сколько ребят смотрело спектакль?

1) 45человек

2) 27 человек

3)60 человек

4)57 человек

Разминка

- Самолет пролетает расстояние от города А до города В за 1 ч. 20 мин. Однако обратный перелет занимает 80 мин. Как вы это объясните?
- «Мерседес» проехал 20км. Сколько километров проехало каждое их его четырех колес?
- Шел человек в город и по дороге догнал трех своих знакомых. Сколько человек шло в город?
- Три человека ждали поезда 3 часа. Сколько времени ждал каждый?

Расстояние – S (км, м, дм, см)

Время - t

(сут., ч, мин, с)

Скорость – U

(км/ч, км/мин, м/с)

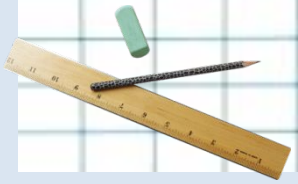

	Средняя скорость	Время	Расстояние
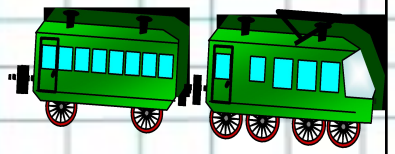	60 км/ч	2 ч	120 км

Расстояние = Скорость · Время

$$S = v \cdot t$$

Скорость = Расстояние : время

$$v = S : t$$

Время = Расстояние : Скорость

$$t = S : v$$

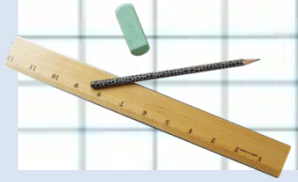

Аист может лететь со средней скоростью 40 м/с. Какое расстояние он может пролететь за 4 с?

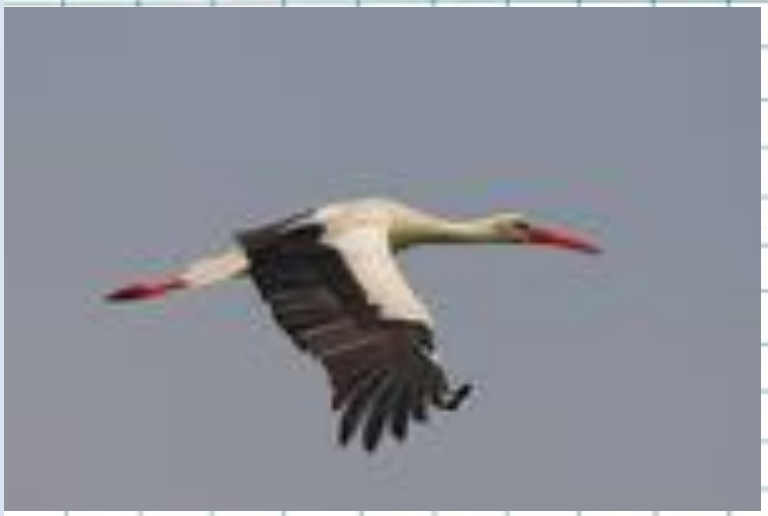

$40 \cdot 4 = 160$ (м)- расстояние

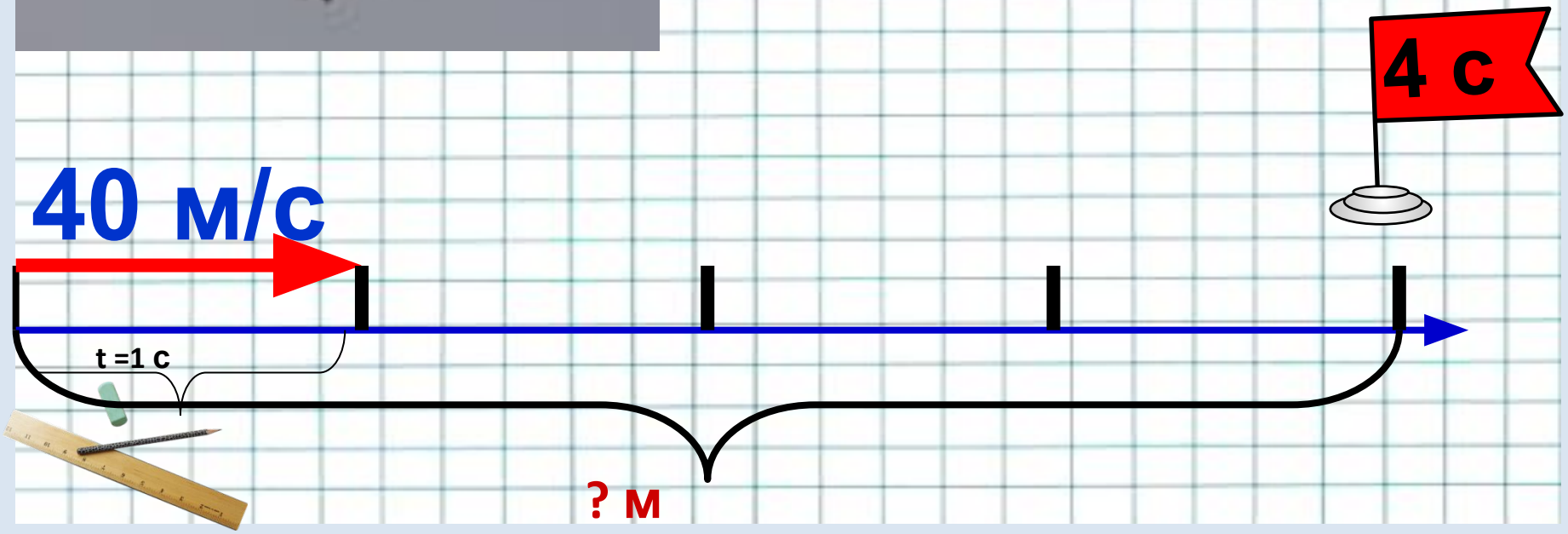

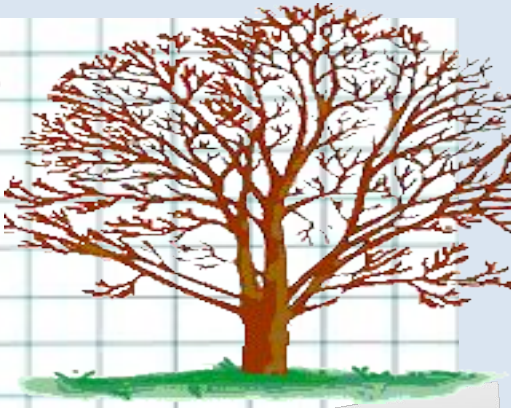

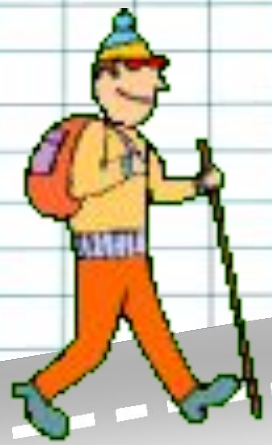

За какое время можно пройти 30 км с постоянной скоростью 5 км/ч?

30 : 5 = 6 (ч)

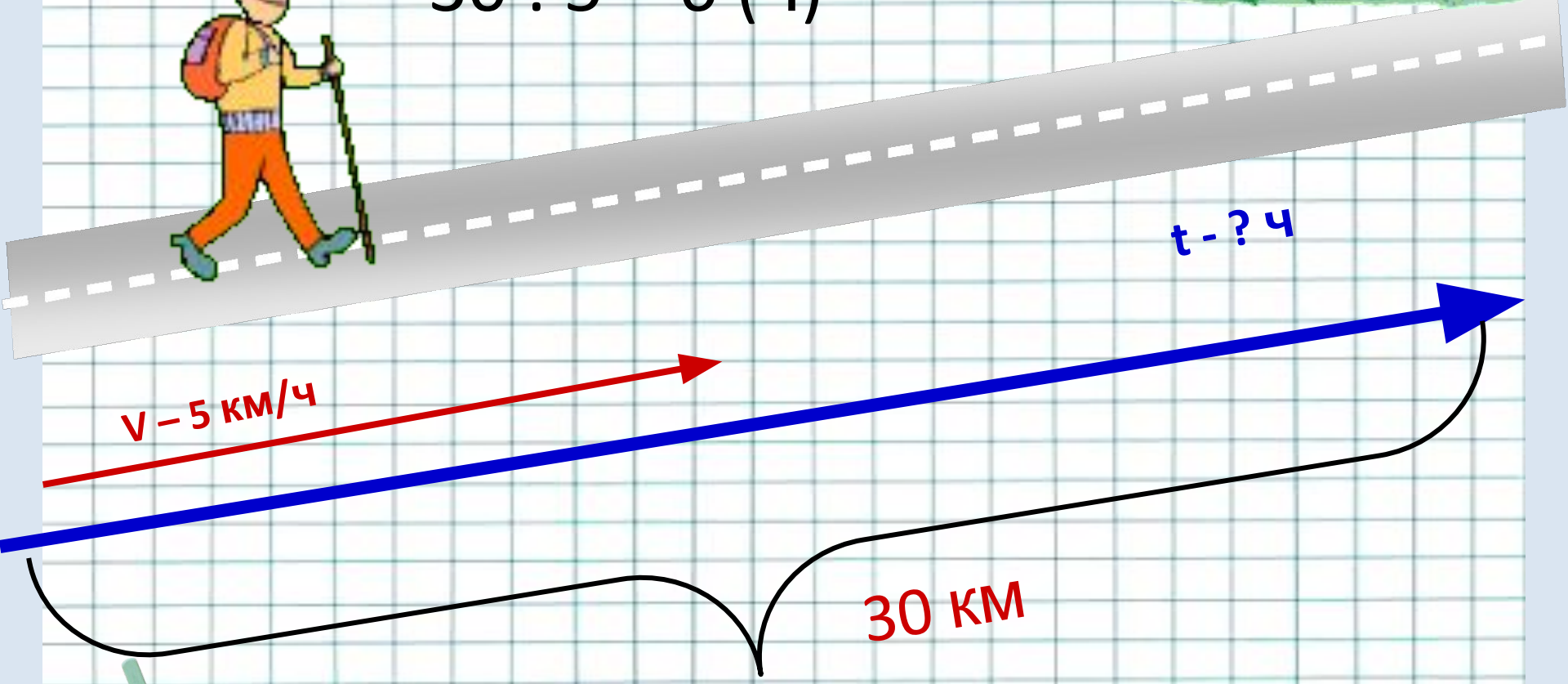

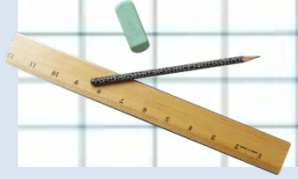

Таня пробежала 30 м за 6 с. С какой средней скоростью она бежала?

30 : 6 = 5 (м/с)-ср. скорость

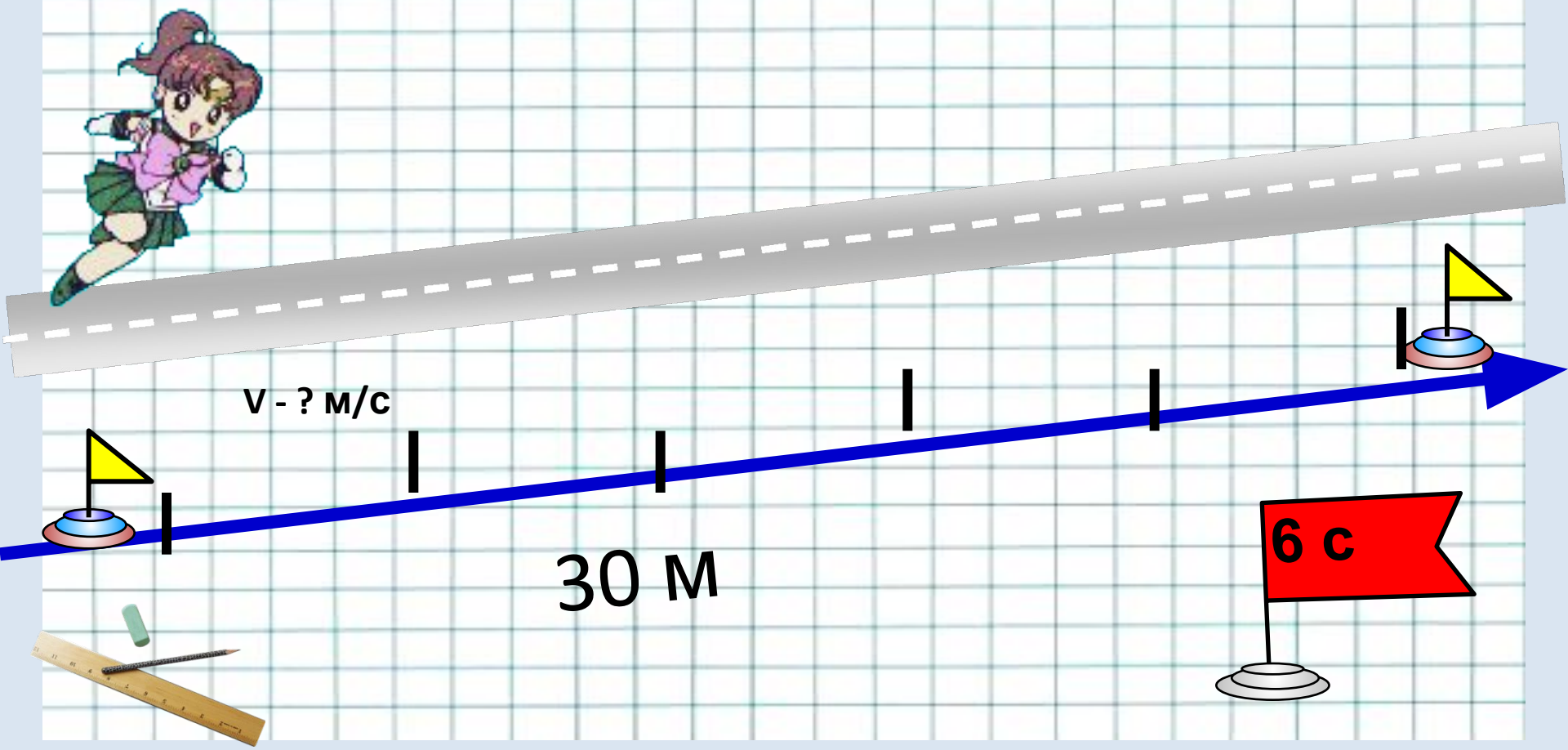

Пассажирский поезд прошёл 75 км за первый час, 60 км за второй час и 75 км за третий час. С какой средней скоростью он двигался?

(75 + 60 + 75) : 3 =

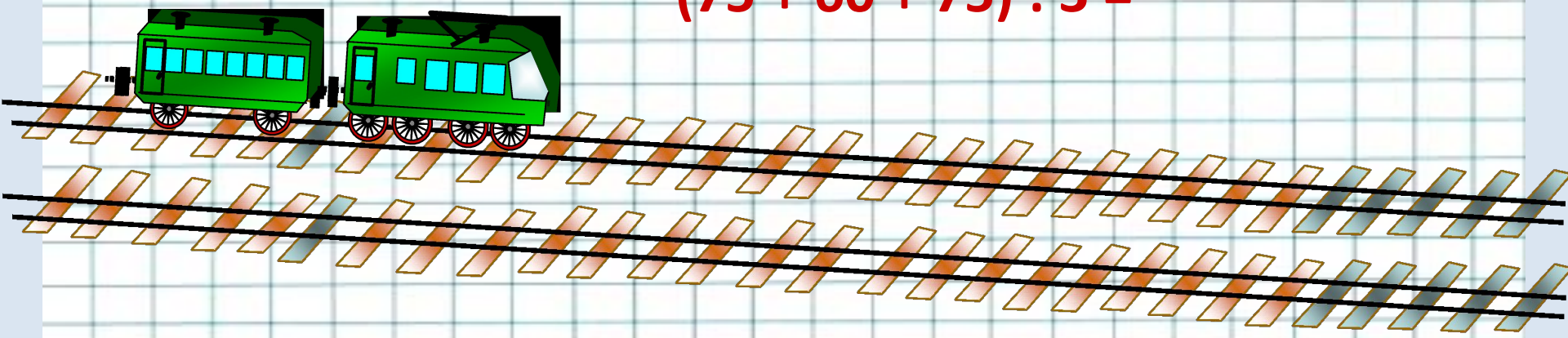

3 ч

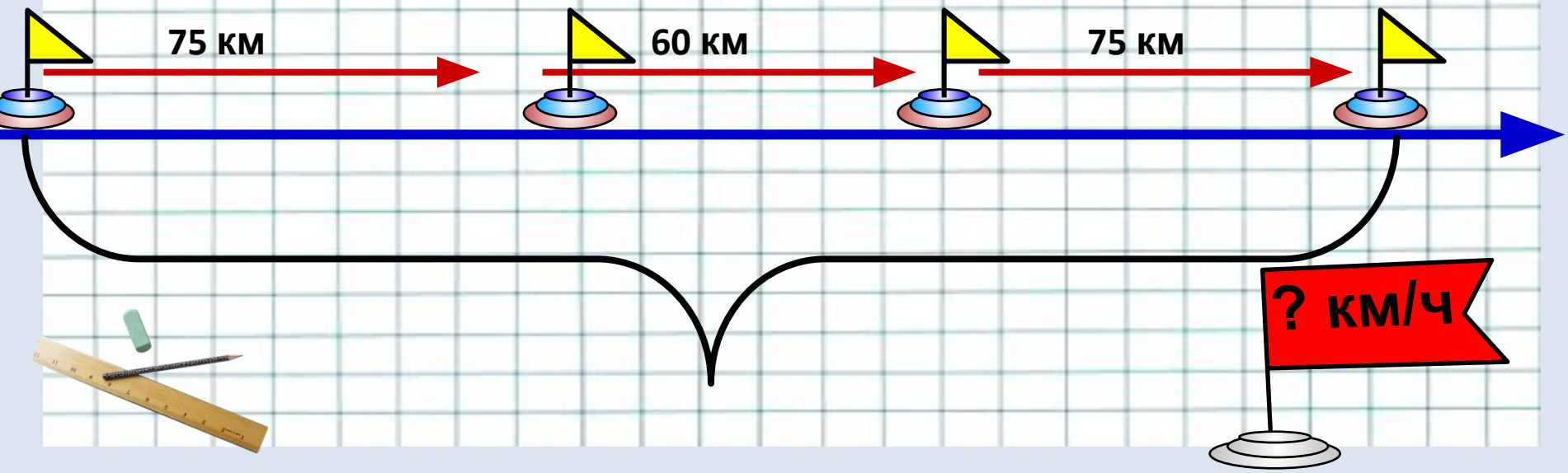

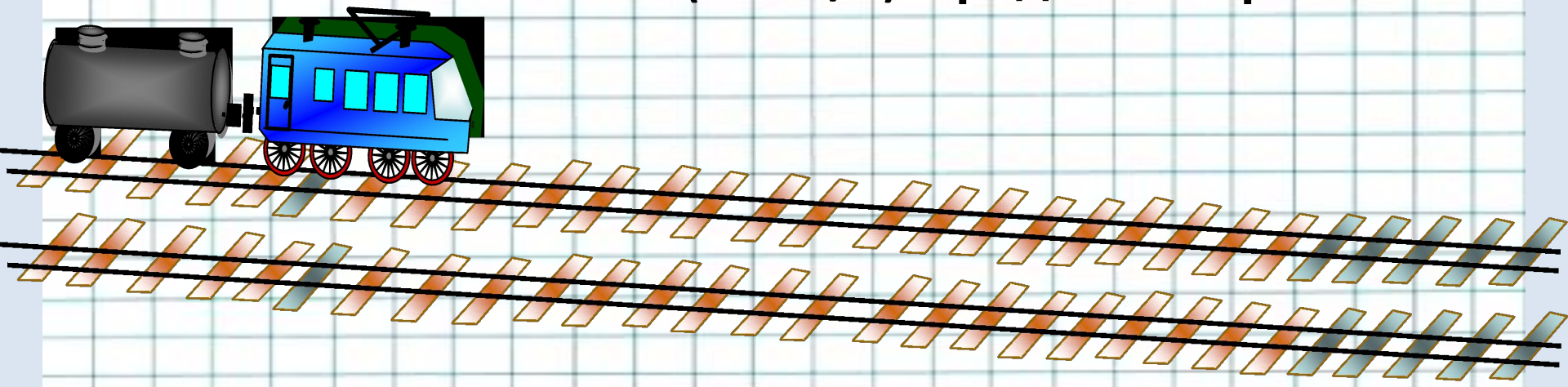

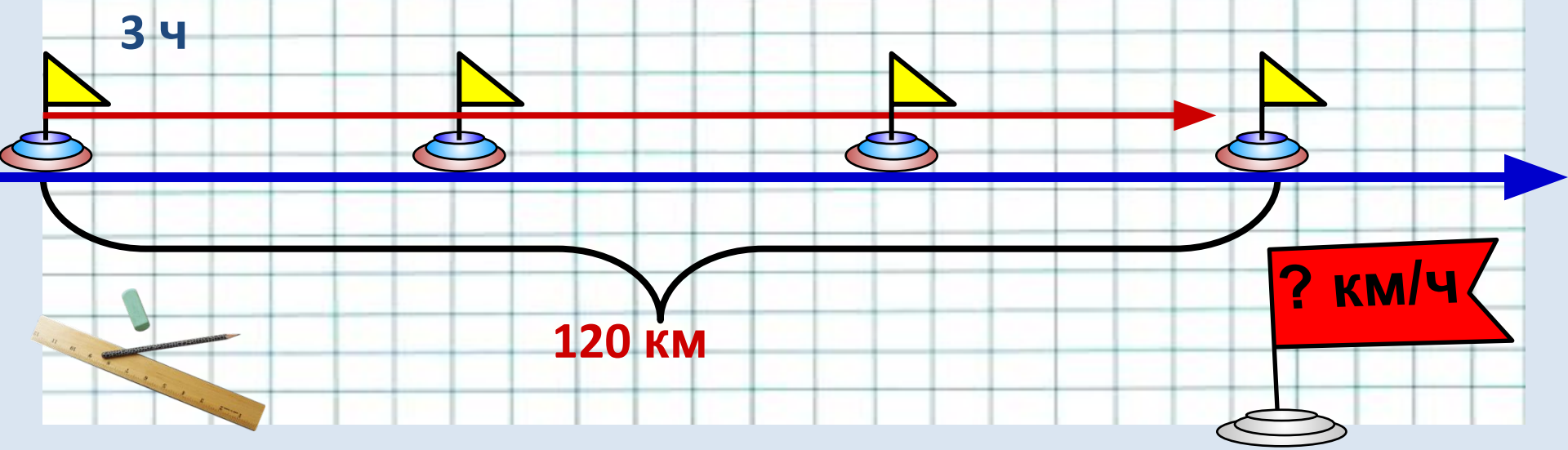

Товарный поезд прошёл 120 км за 3 ч, проходя за каждый час одинаковое расстояние. С какой средней скоростью он двигался?

120 : 3 = (40 км/ч)- средняя скорость

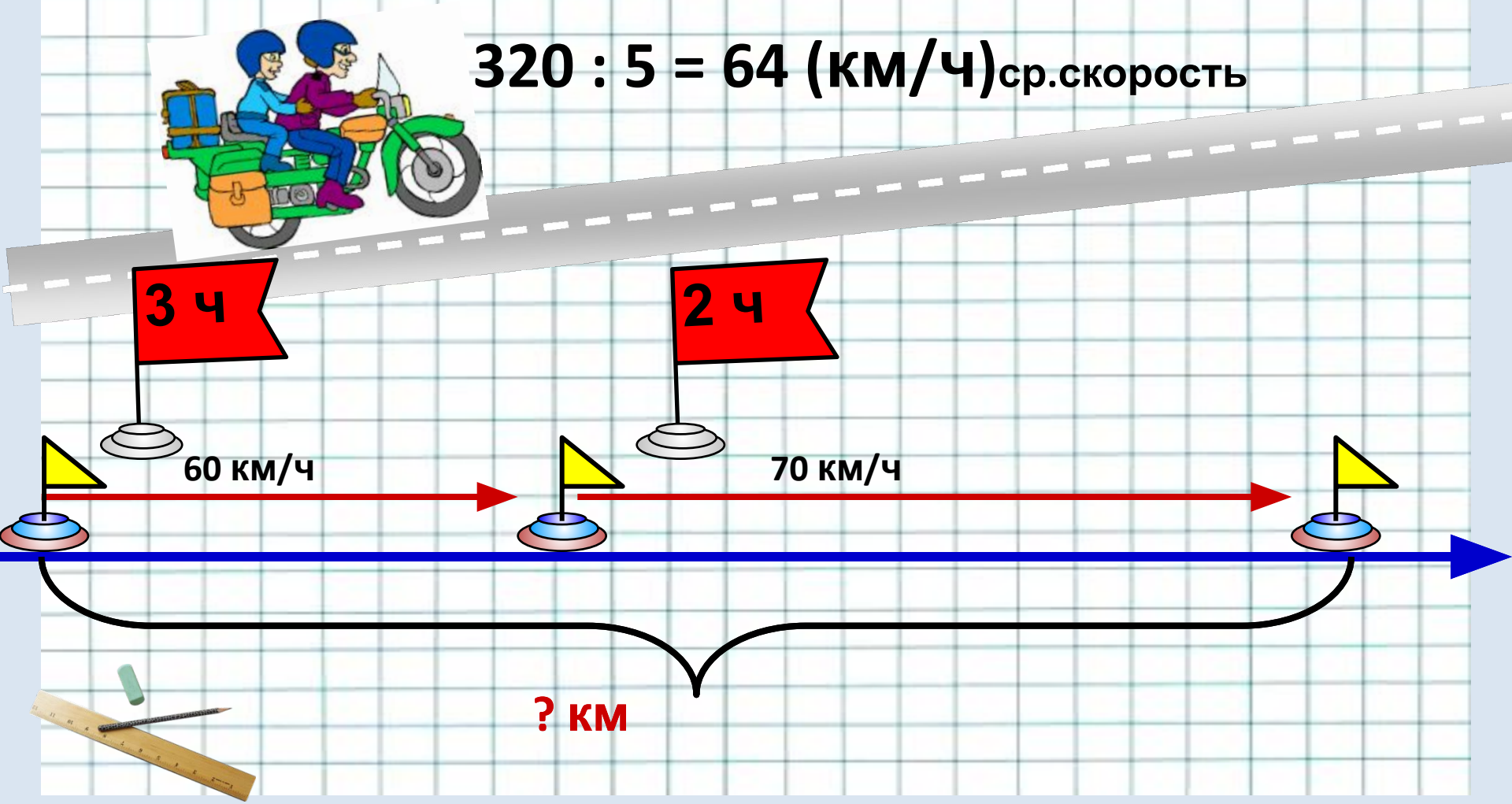

Мотоциклист ехал 3 ч со средней скоростью 60 км/ч и 2 ч со средней скоростью 70 км/ч. Какое расстояние он проехал за всё это время? Узнай среднюю скорость его движения.

60 · 3 + 70 · 2 = 320 (км)

320 : 5 = 64 (км/ч)ср.скорость

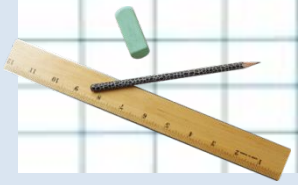

Расстояние = Скорость · Время

$$S = v \cdot t$$

Скорость = Расстояние : время

$$v = S : t$$

Время = Расстояние : Скорость

$$t = S : v$$