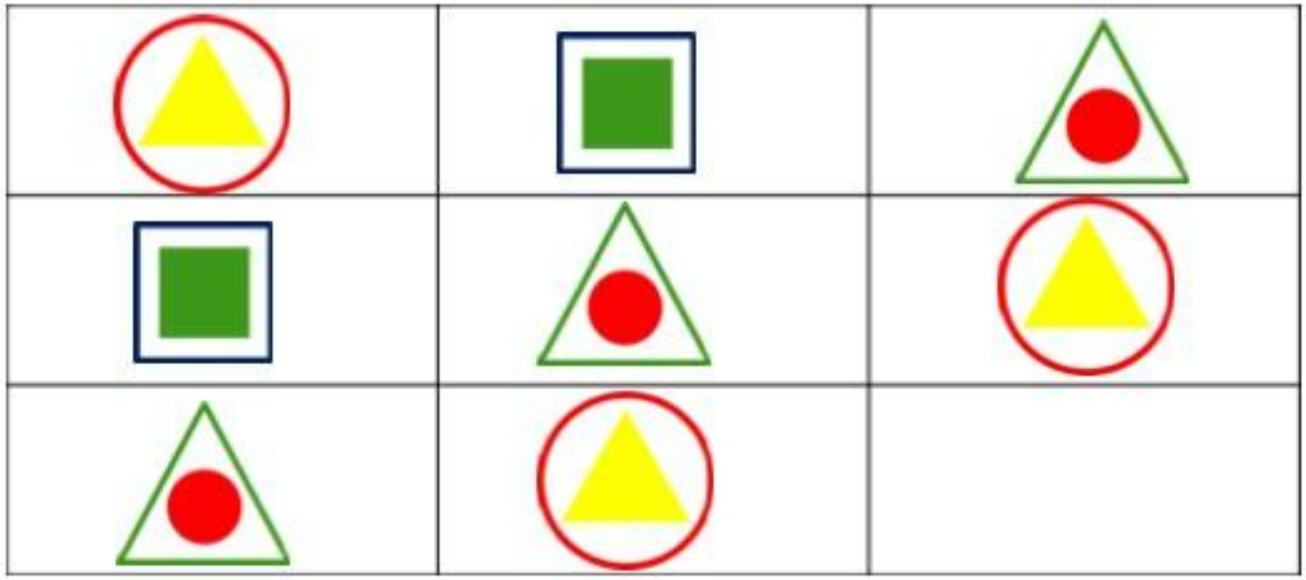

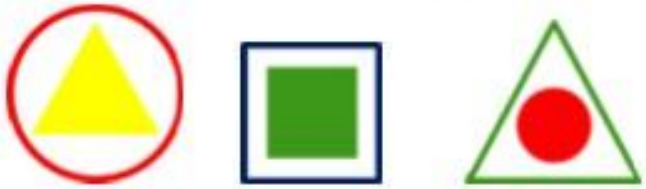

Назови недостающую фигуру.

Найди неверные равенства и неравенства. Измени записи так, чтобы они стали верными.

1 = 1	1 = 1	2 > 1	2 = 2	1 < 2

= > <

Нарисуй в тетради и запиши

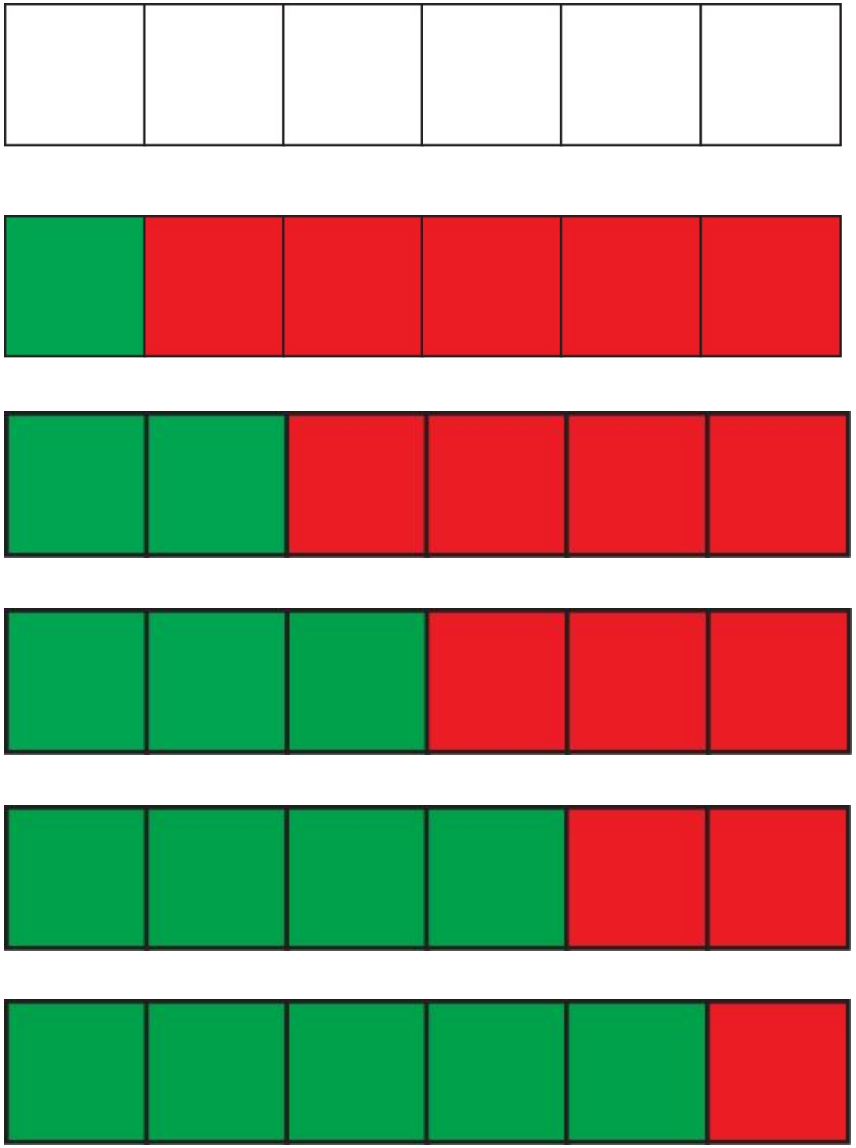

1+5=6

2+4=6

3+3=6

4+2=6

5+1=6

Состав числа 6

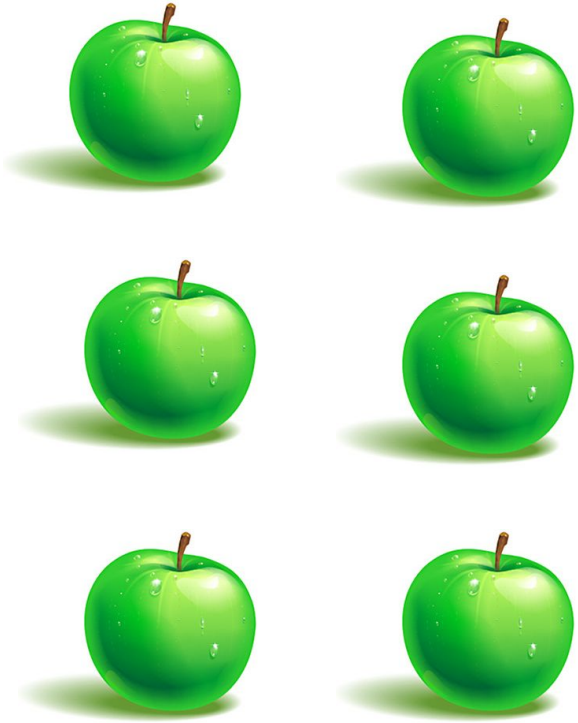

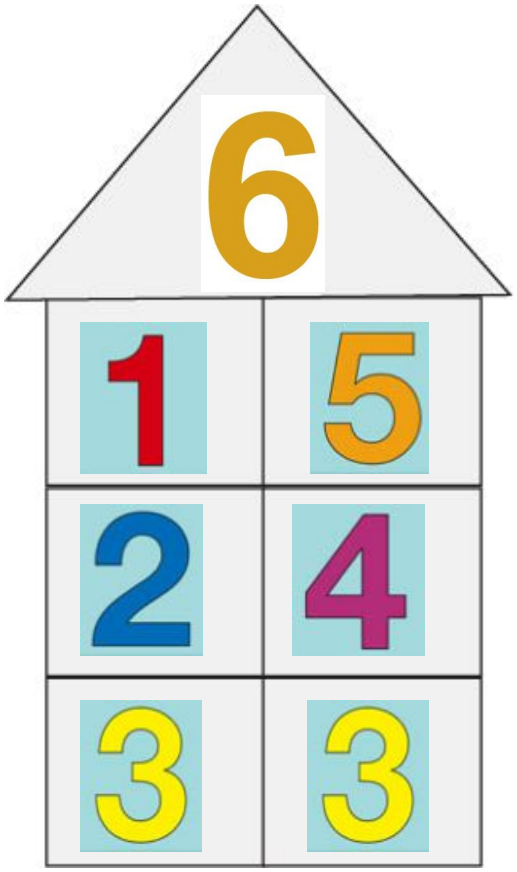

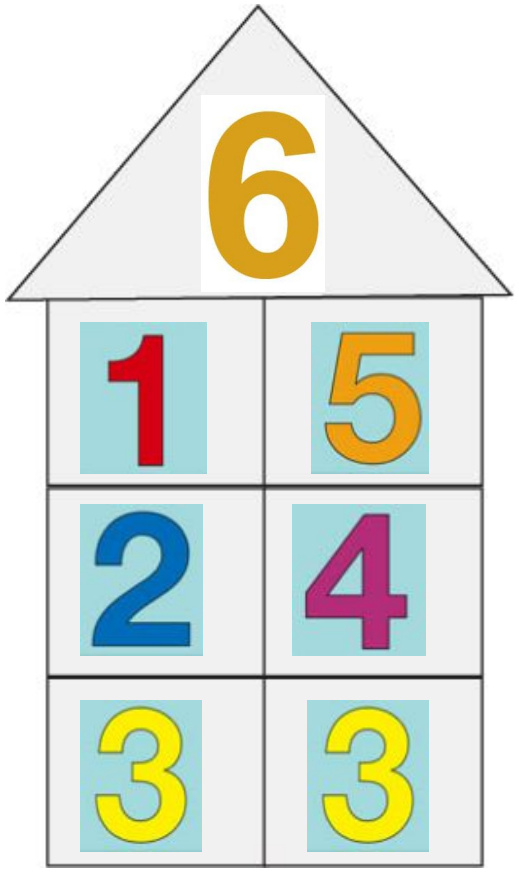

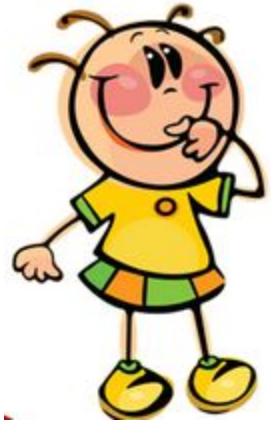

Какими монетами можно заплатить 6 рублей, если у тебя такие монеты?

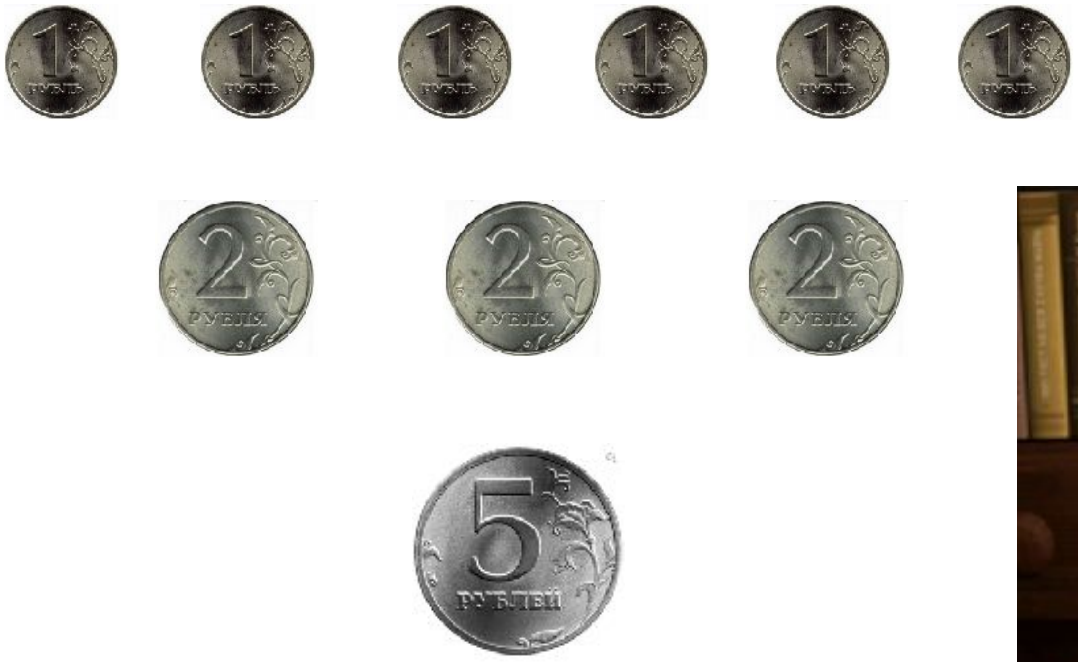

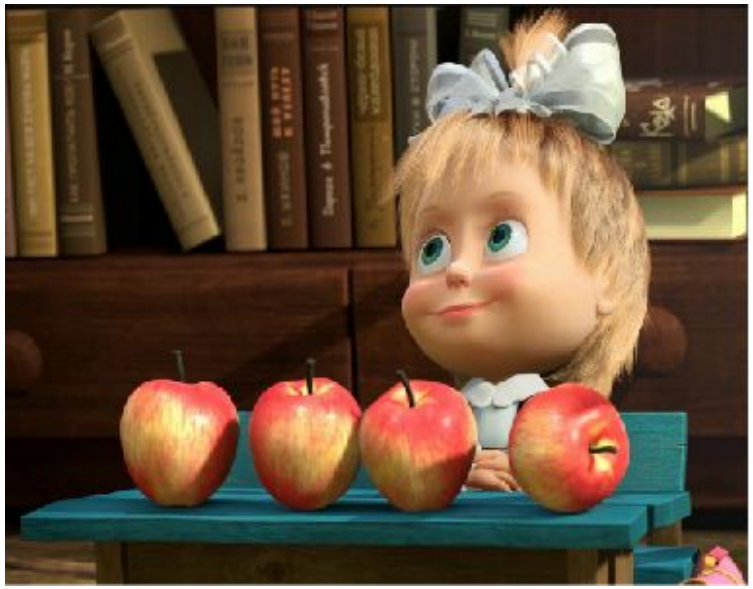

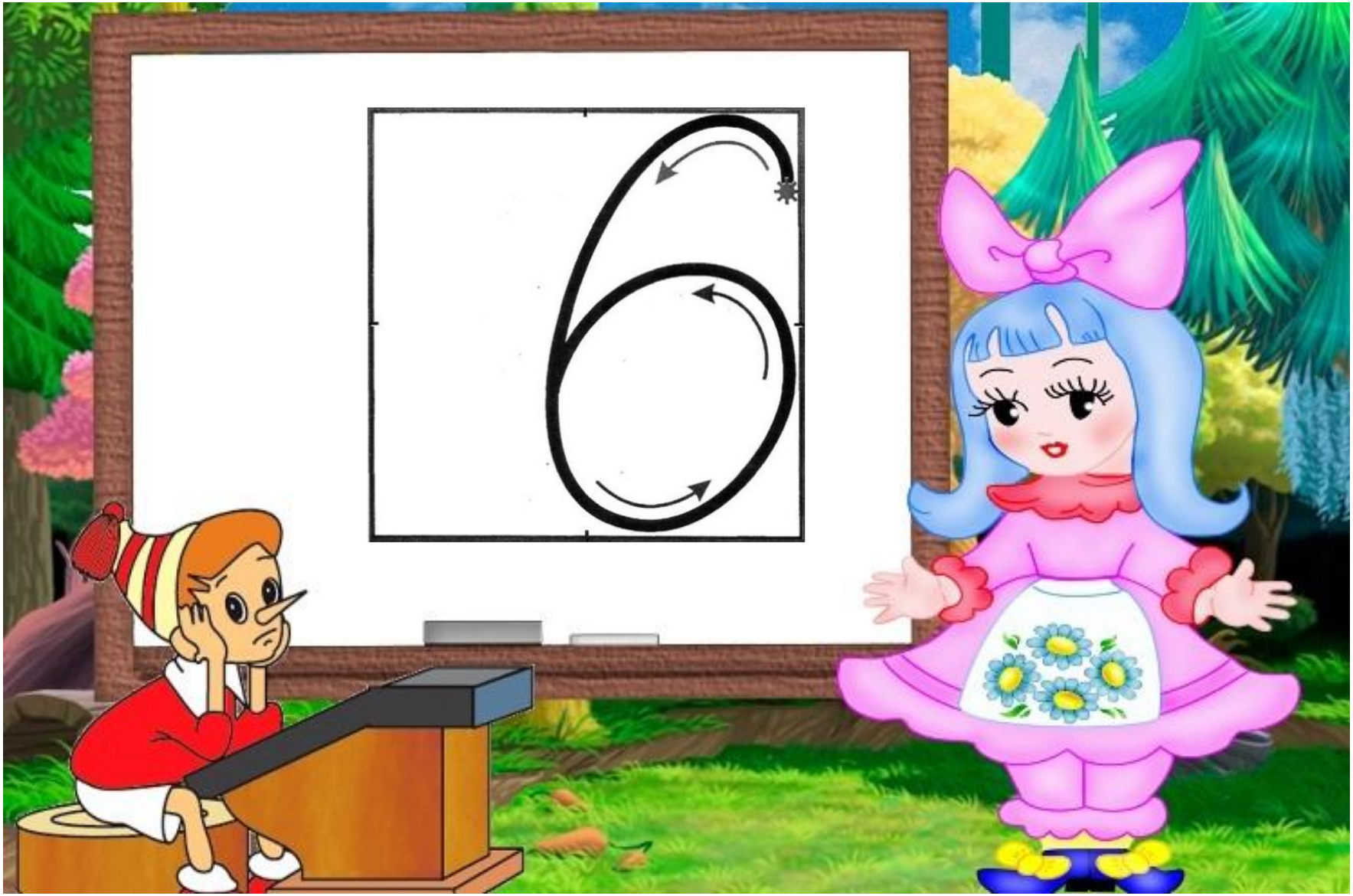
6