Урок математики
3 класс

Подготовил учитель начальных классов Апанович О.В.

Взаимопроверка.

Номер задания	Правильный ответ
1	7
2	5
3	24
4	10
5	3

Найди лишнее число

- 2,4,6,8,9,10.
- 1,7,9,5,8,3,2,6.
- 3,6,9,12,15,18,21,24,27,40
- 6,12,18,24,30,36,42,48,54,60

Какие ошибки допустил мальчик Вова из 2 класса?

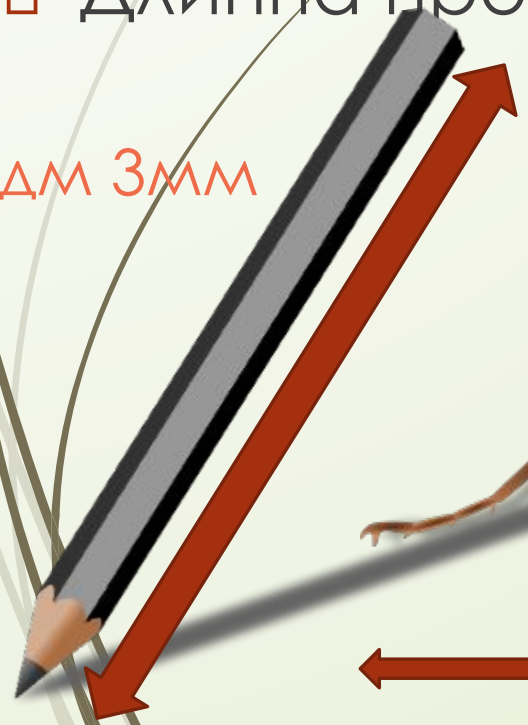

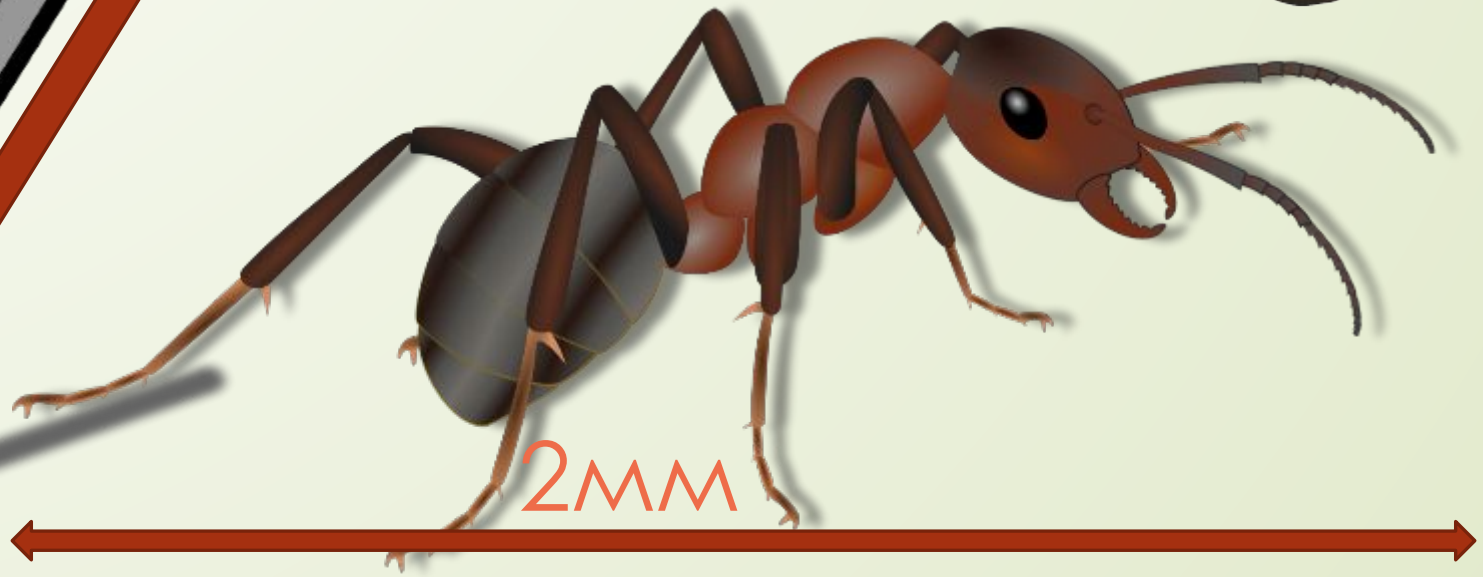

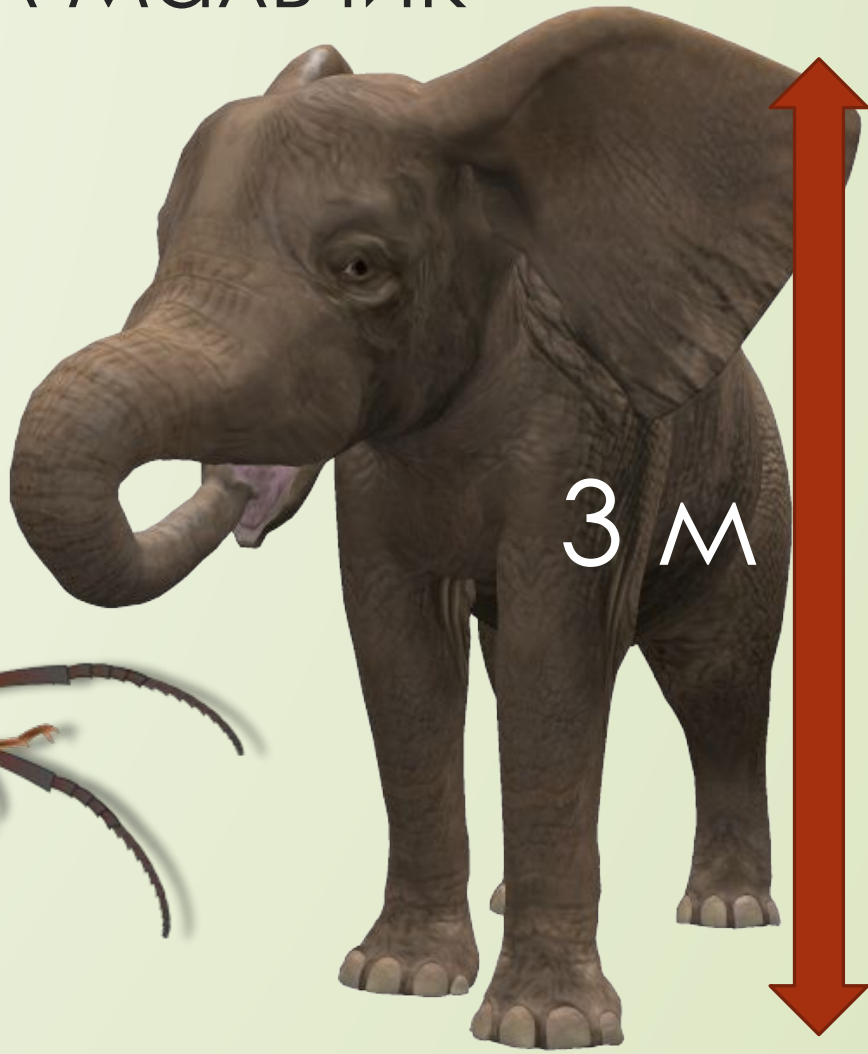

- Высота слона 3дм
- Длинна муравья 2 см
- Длинна простого карандаша 1м 3 дм

Найди плоские фигуры

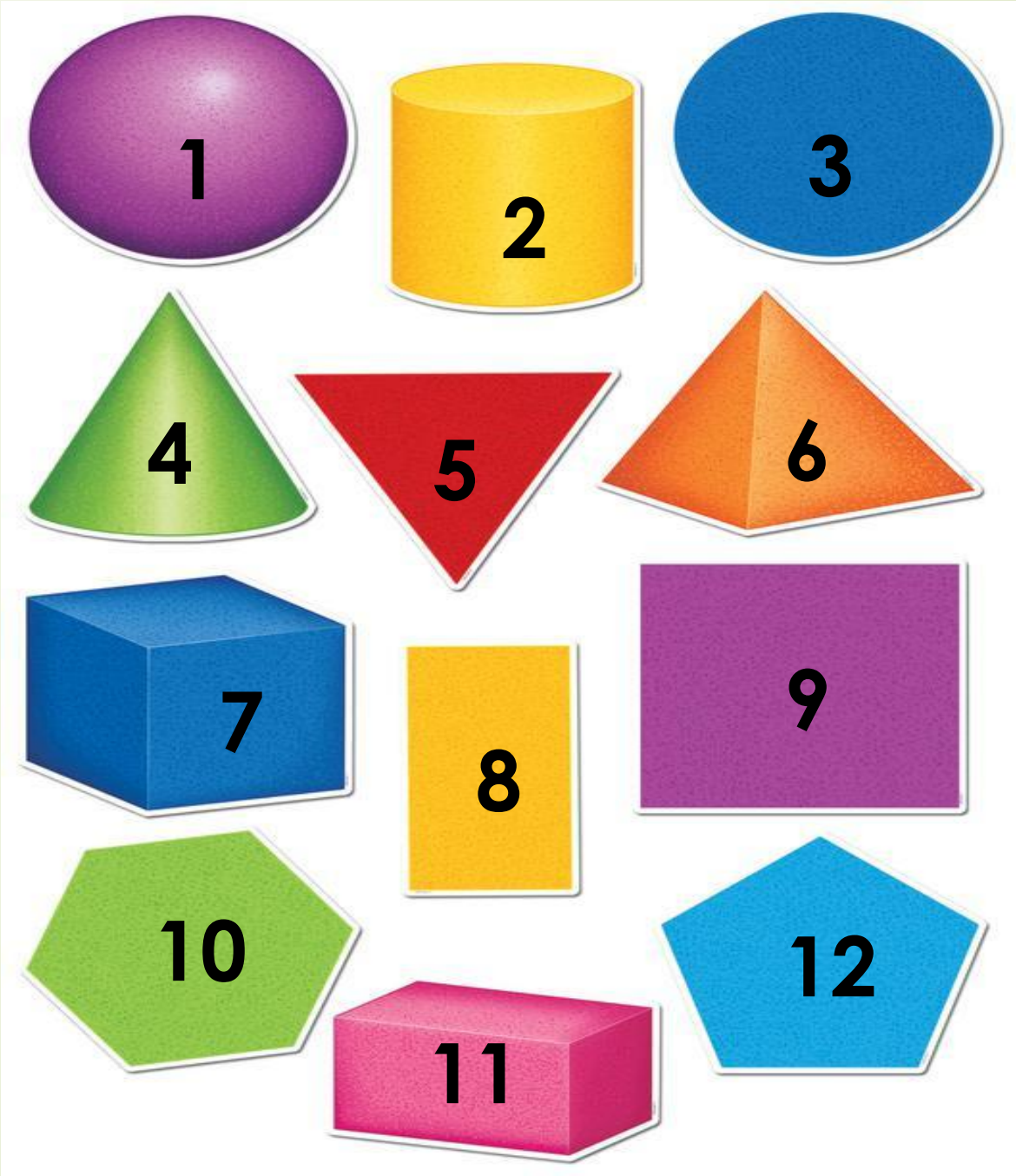

Ответ: 3, 5, 8, 9, 10, 12

Работа в группах

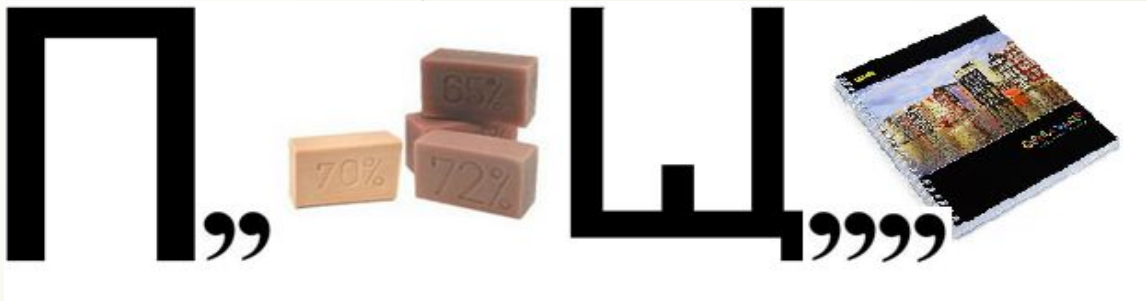

Площадь

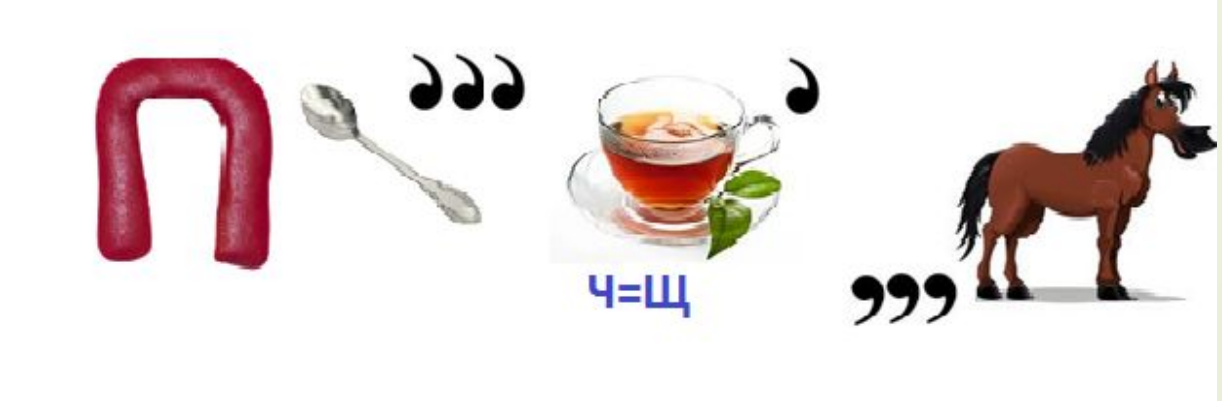

Площадь

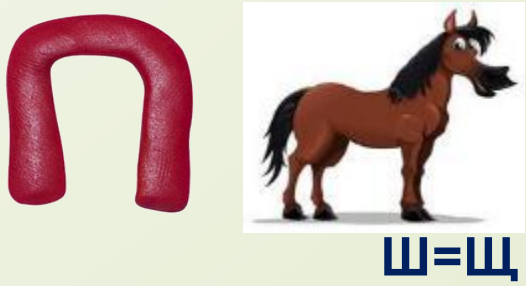

Площадь

Значения слова «площадь»

- Площадь – это незастроенное большое ровное место в городе, селе от которого расходятся в разные стороны улицы.

Главная площадь нашей страны.

- Пространство, помещение предназначенное для какой-нибудь цели.

Жилая площадь.

- Площадь – это часть плоскости, ограниченная замкнутой ломаной или кривой линией.
- Площадь фигуры.

Красная площадь

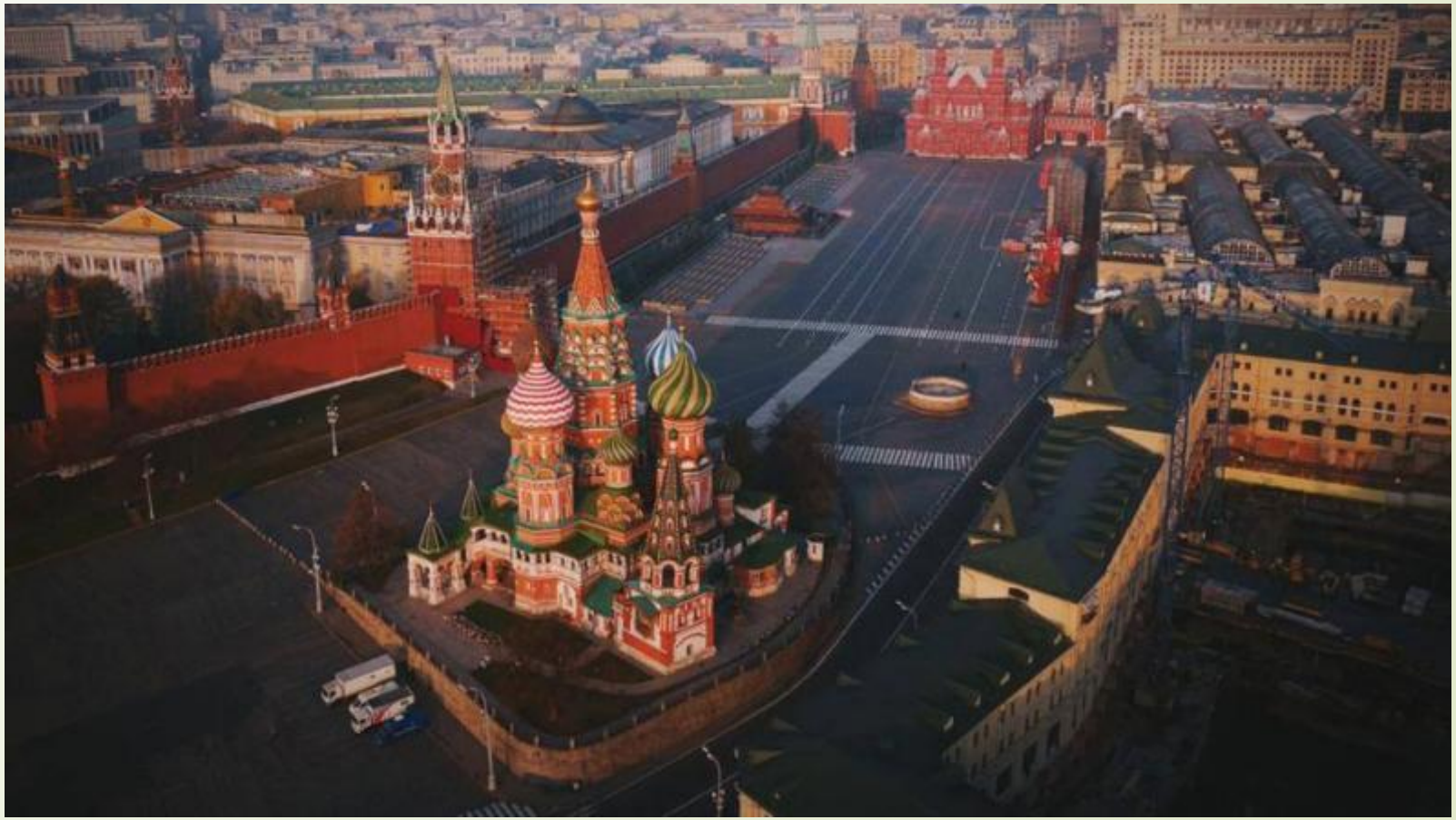

Назад.

Жилая площадь

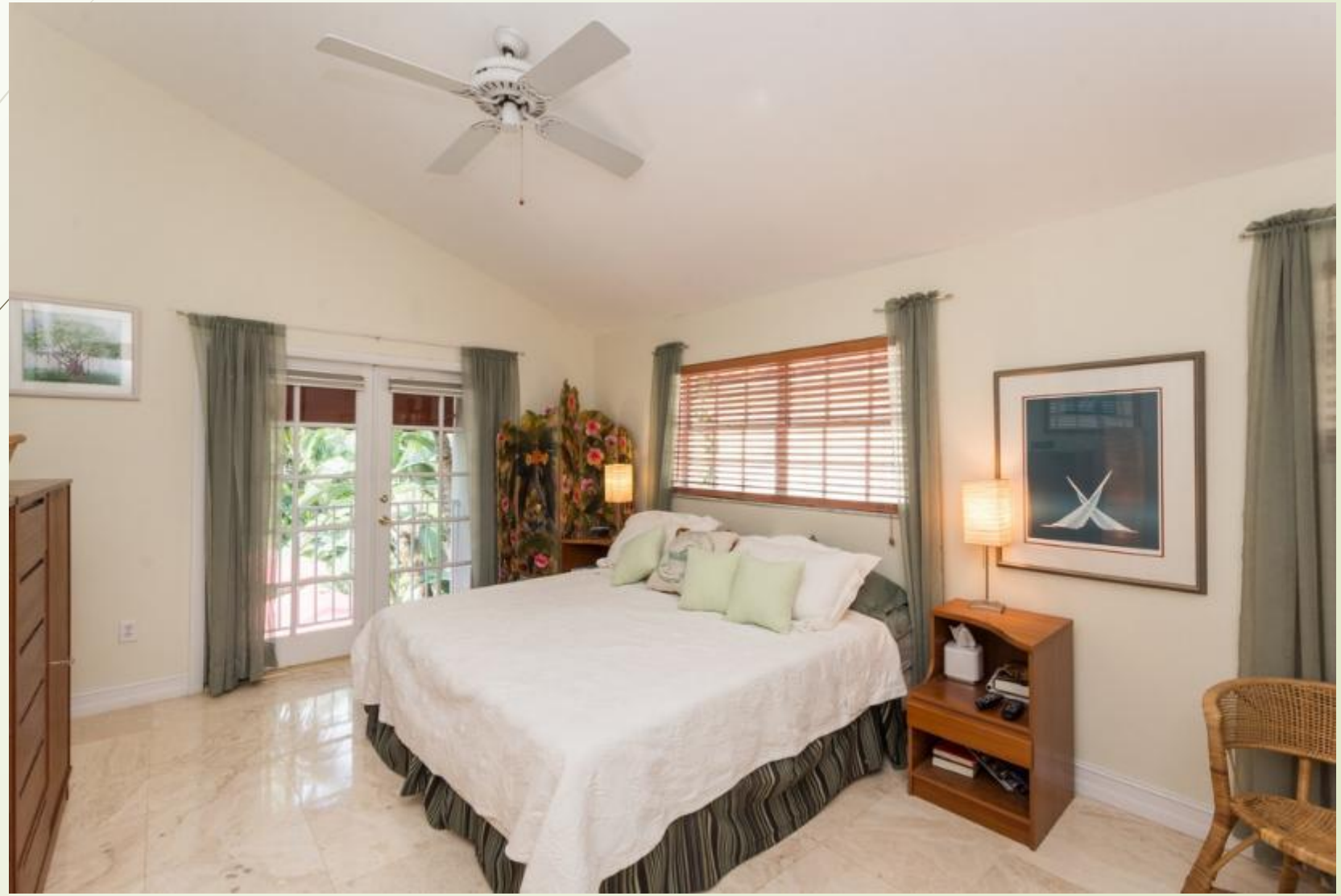

Назад.

Площадь фигуры

Тема: Площадь. Сравнение площадей фигур.

- Познакомимся…
- Научимся…
- Применим…

Сравните площади двух фигур.

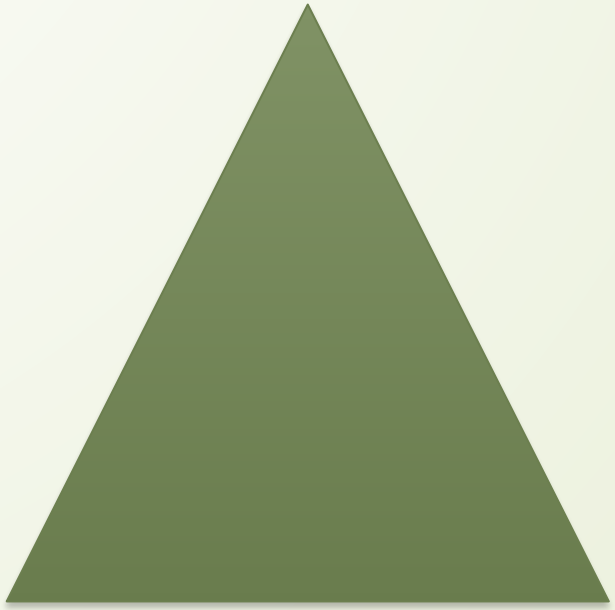

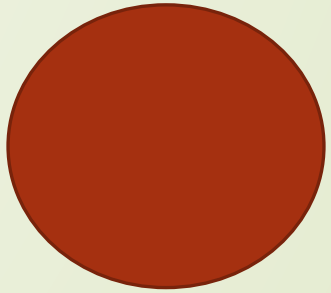

Запишите номера фигур в порядке увеличения их площади.

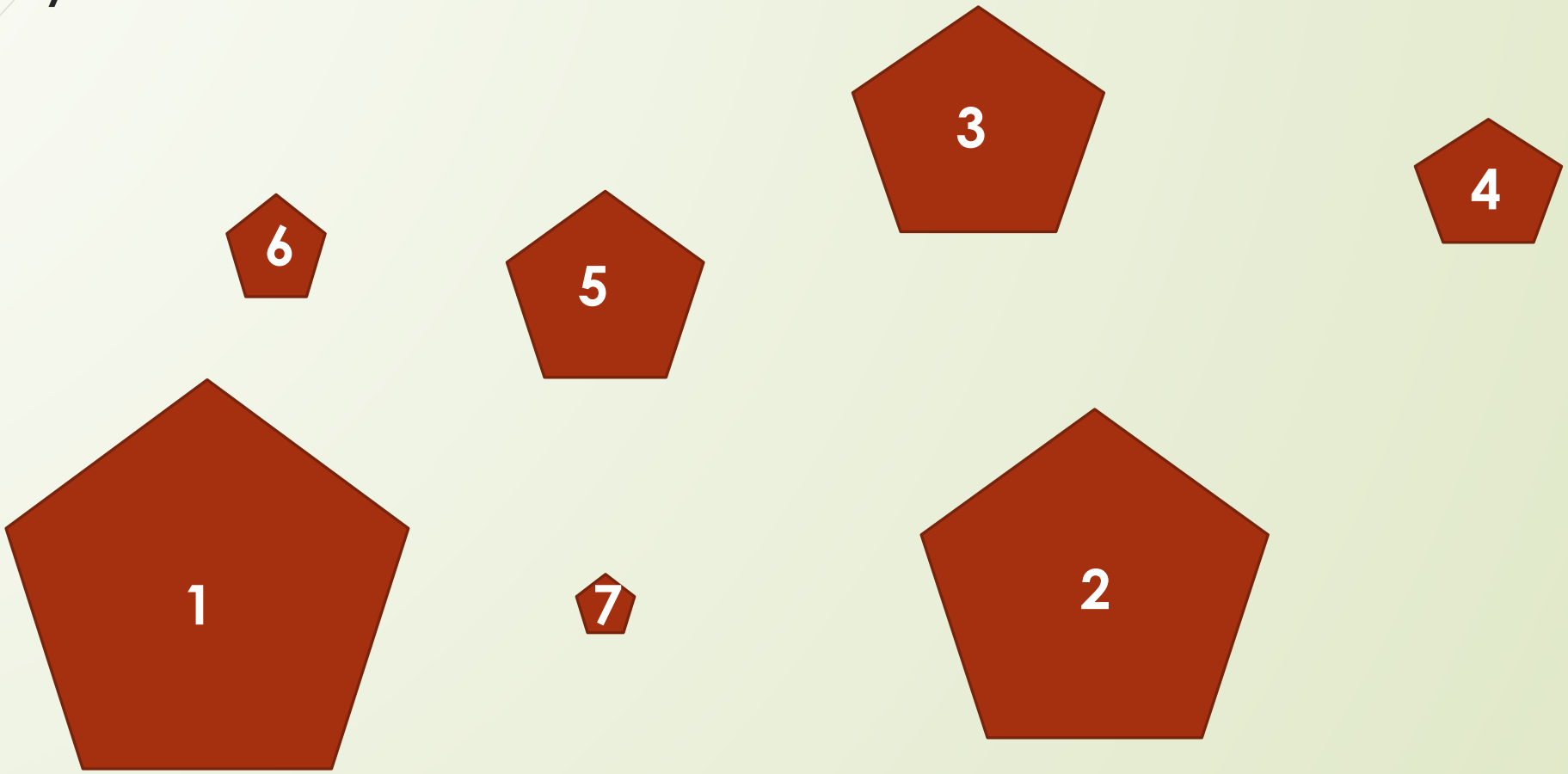

Проверим!

Самостоятельная проверка.

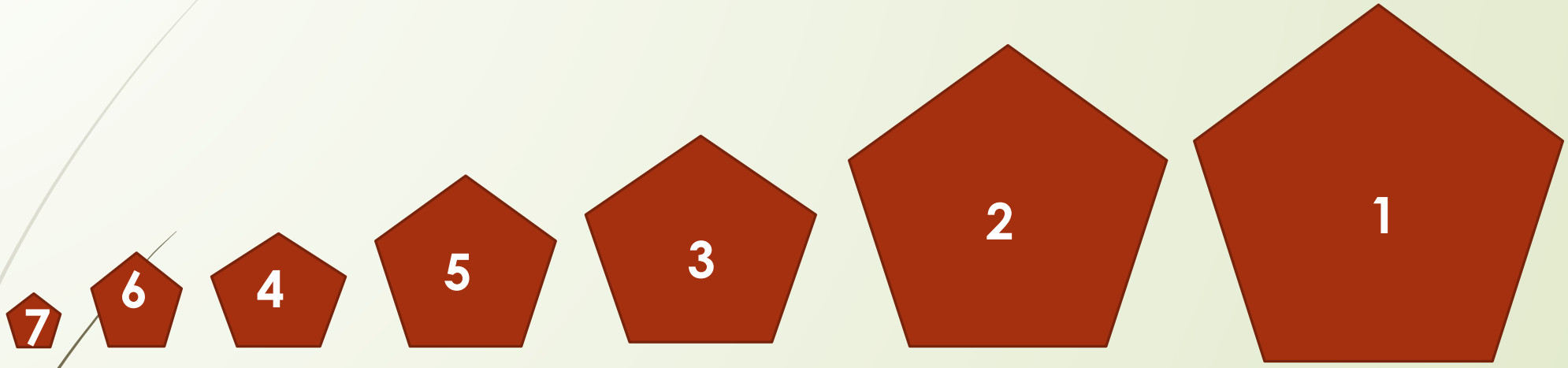

Сравните площади фигур

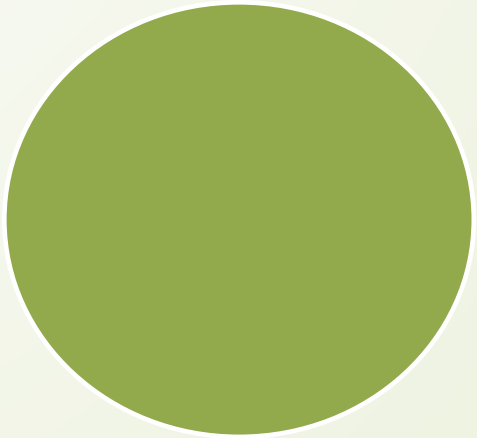

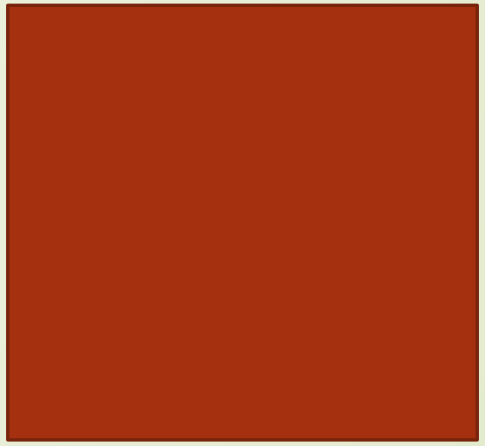

Сравнение площадей фигур с помощью мерки.

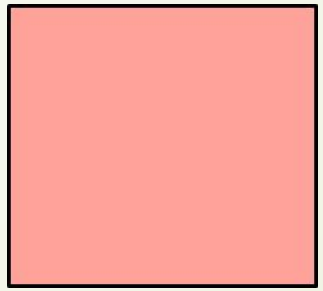

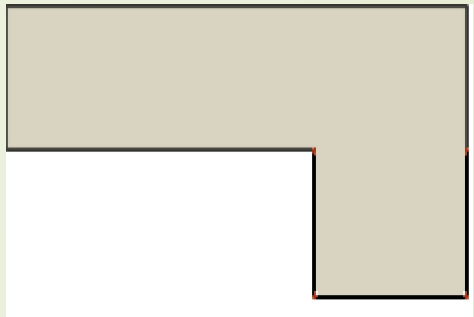

За мерку взяли

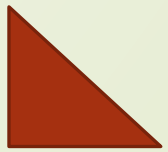

Сравните площади фигур используя мерку.

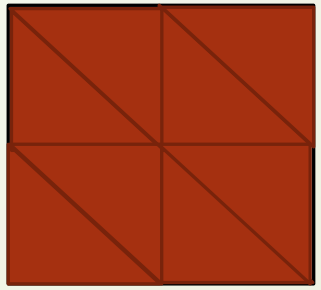

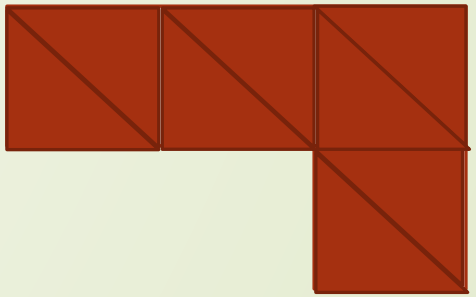

8 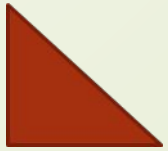 = 8 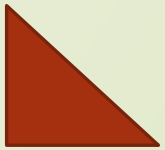

Сравним с помощью мерки еще 2 фигуры.

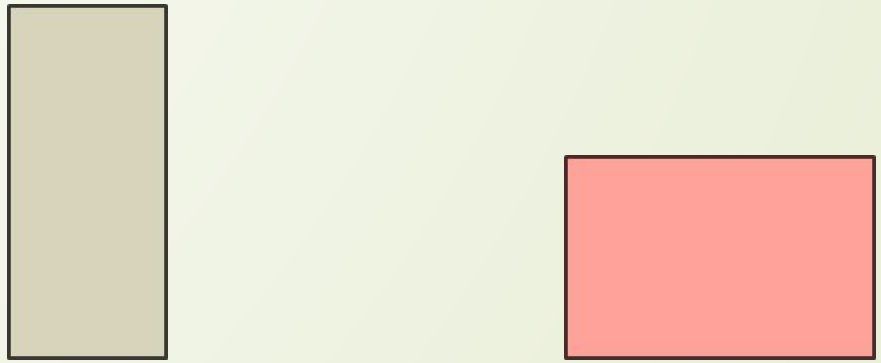

За мерку возьмем

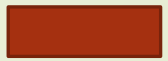

Сравним с помощью мерки еще 2 фигуры.

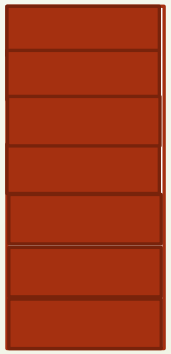

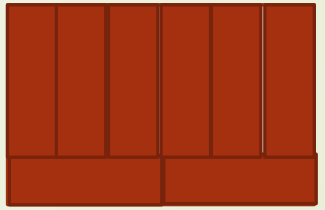

7 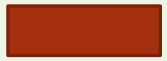 < 8 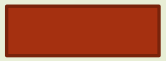

Физминутка
«Мы чертёжники»

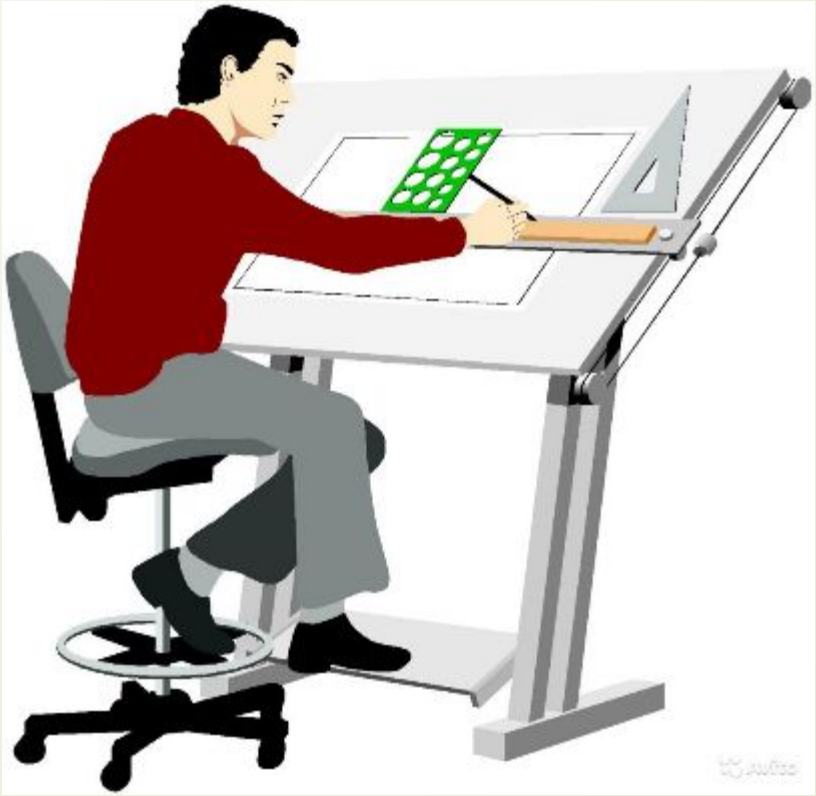

Работа с учебником

- Стр. 57 №1

1.

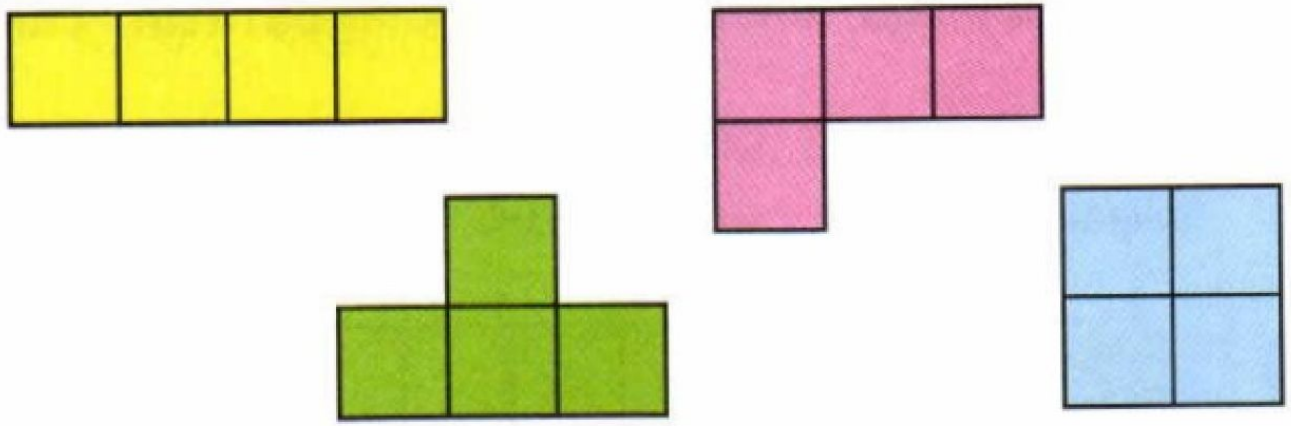

На рисунке изображены фигуры, которые при наложении не совпадут. Докажи, что их площади равны.

Среди фигур найдите равные по площади фигуры

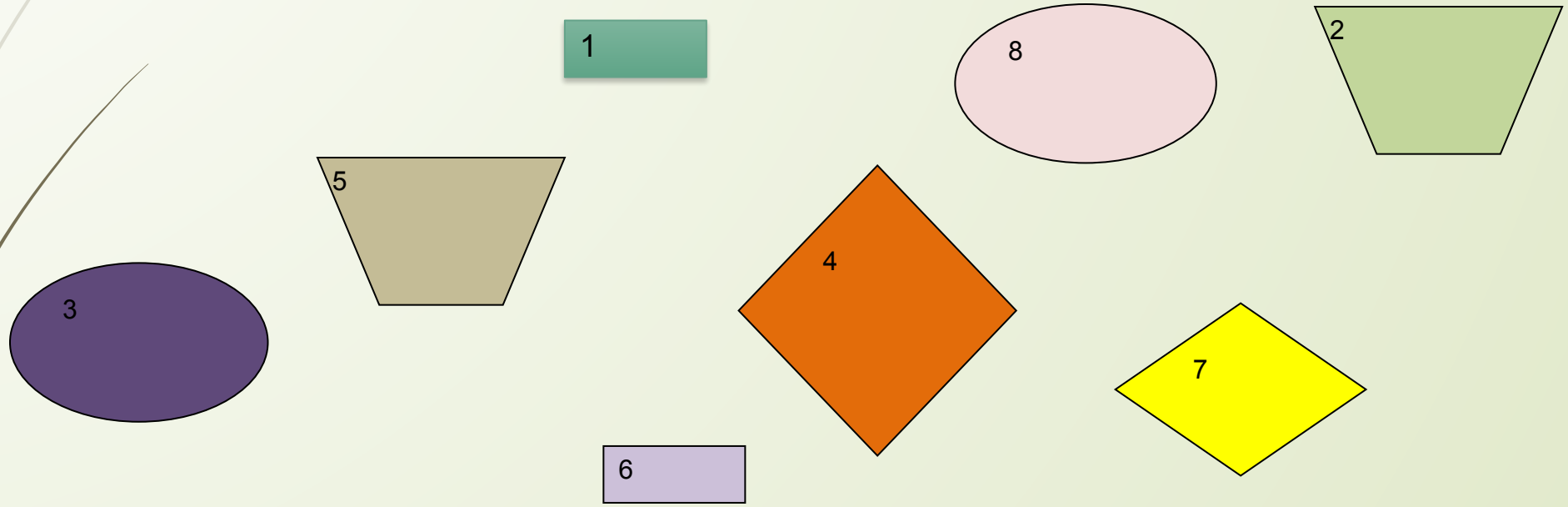

Выберите, что больше?

- Площадь стены или классной доски?
- Площадь тетради или учебника?
- Площадь окна или стены?
- Площадь тетради или дневника?

Какие фигуры равные по форме? По площади?

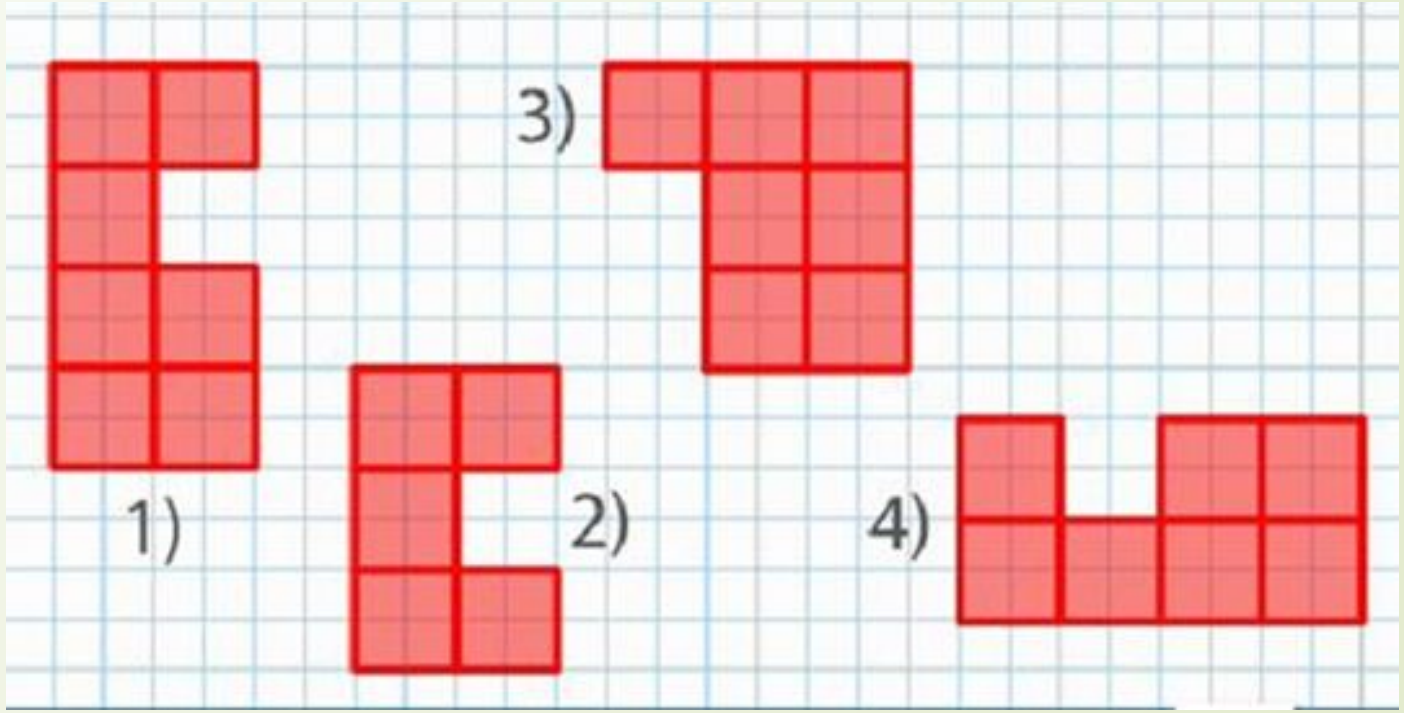

Придумайте и начертите в тетрадь 2 фигуры отличные по форме, но равные по площади фигуре №2.

Сегодня на уроке

- Я узнал (а)…
- Я научился(лась)…
- Чему еще буду учиться?…

Оценка за урок.

- 10- 9 баллов - Молодец, 5!
- 8-7 баллов Будь внимателен, 4!
- 6-5 баллов – В следующий раз у тебя все получится, 3!
- Менее 5 – Не расстраивайся, дома повтори новую тему еще раз.

Домашнее задание

С. 57 № 2, 4.

Спасибо за урок!