Развивающее занятие для учащихся 1 класса
(внеурочная деятельность по математике)

«Весёлая математика»

Часть 1

ALLDAY.RU

Разминка

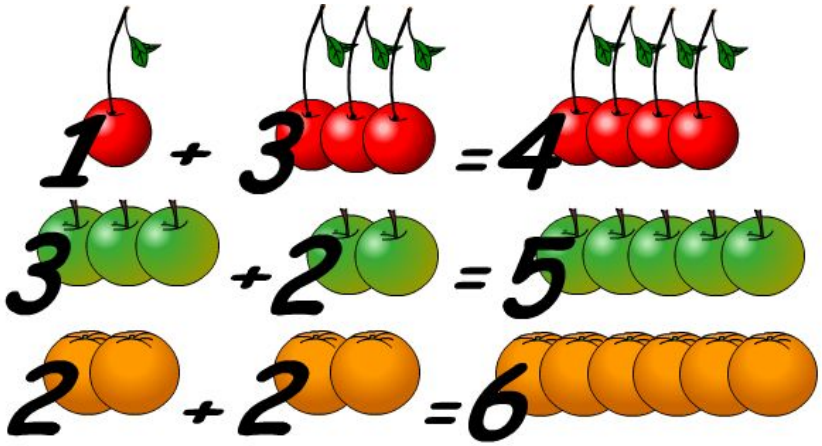

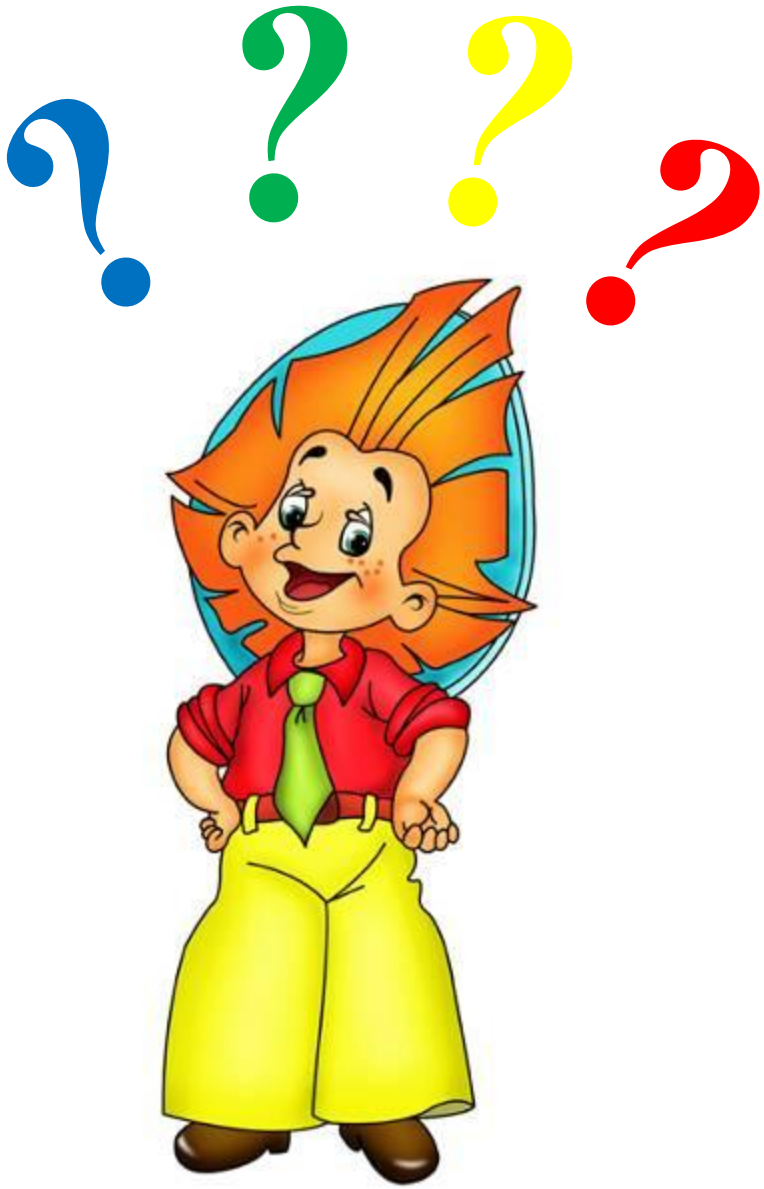

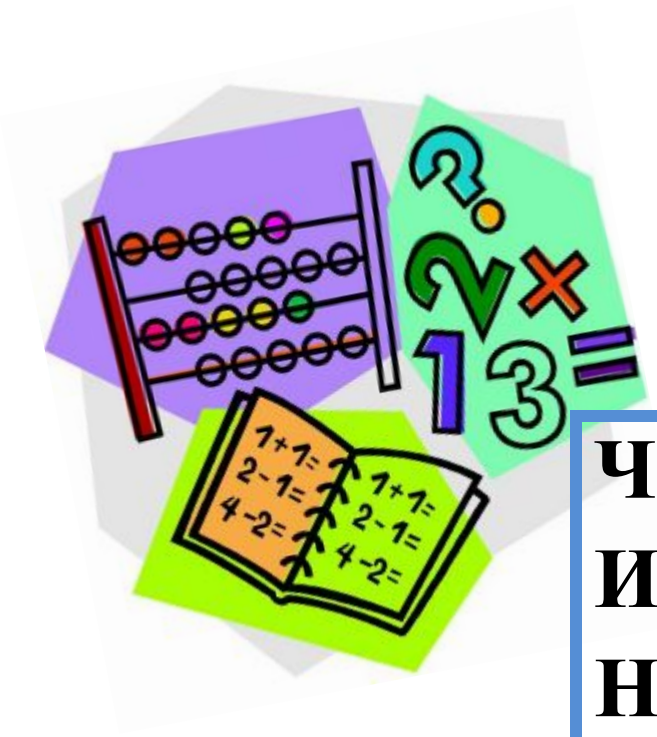

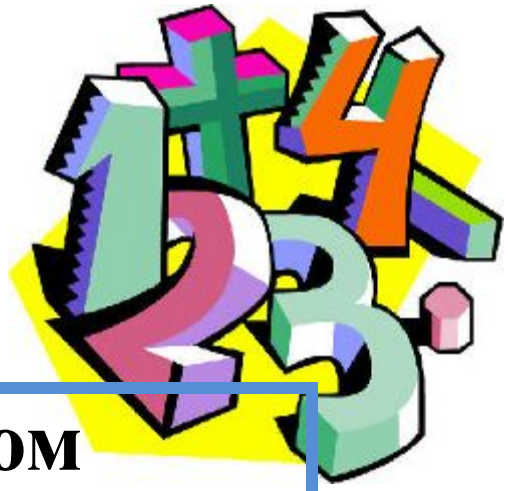

Чтоб врачом, моряком
Или лётчиком стать,
Надо, прежде всего,
МАТЕМАТИКУ знать.
И на свете нет профессии,
Вы заметьте-ка, друзья,
Где бы нам не пригодилась
МА-ТЕ-МА-ТИ-КА!

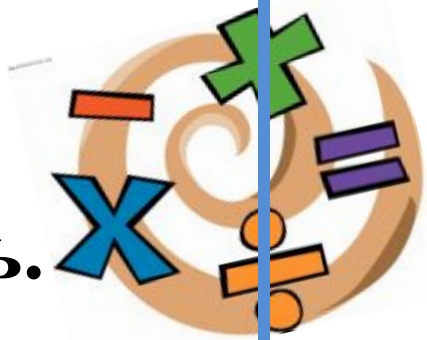

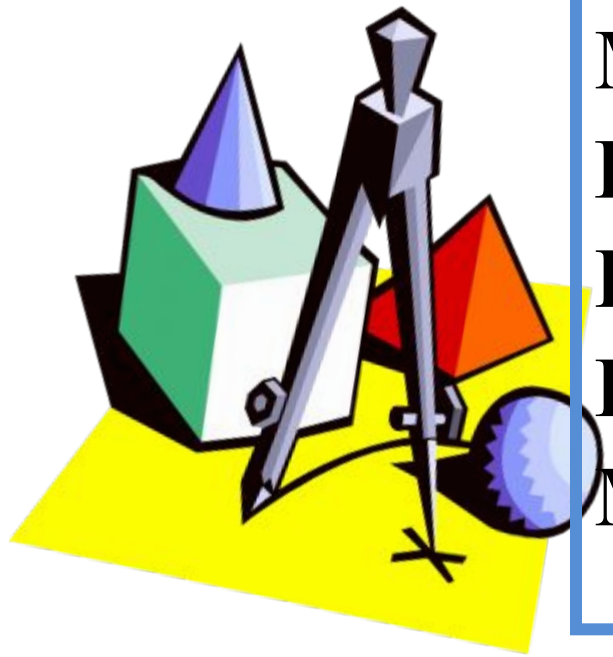

«Математику уже затем следует учить, [illegible] в порядок приводит»

(М.В. [illegible]сов)

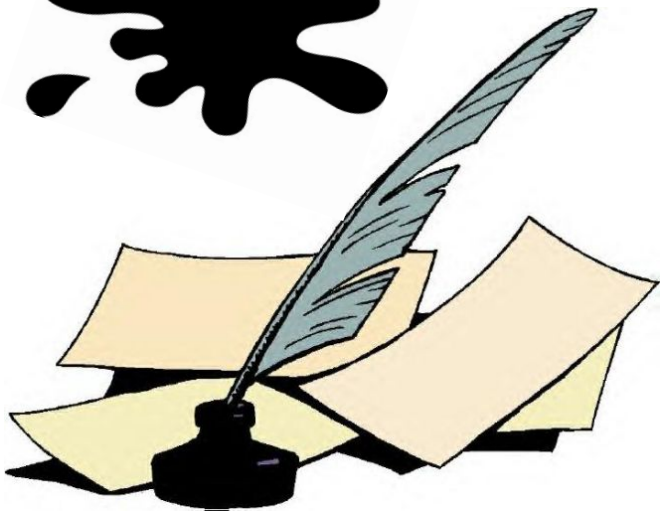

План выполнения заданий:

1. Решение выражений.
2. Задания на развитие внимания.
3. Группировка фигур.
4. Счет фигур.
5. Найди и раскрась.
6. Реши задачу.
7. Учись рассуждать.

Поиграем в игру «ФУТБОЛ»

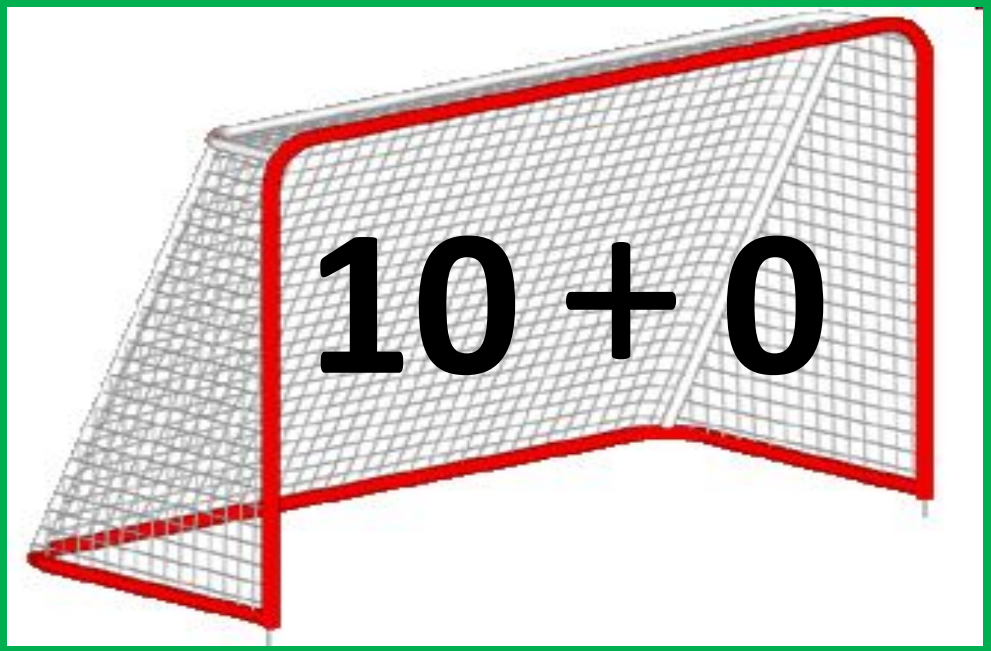

MAMO!

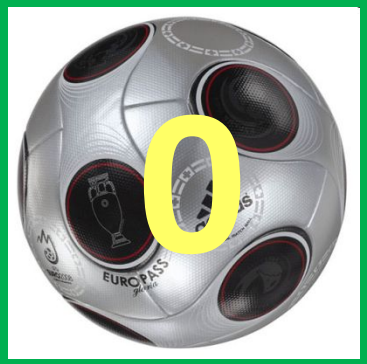

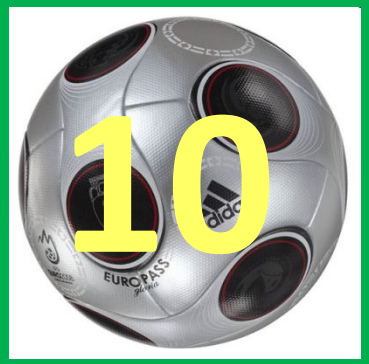

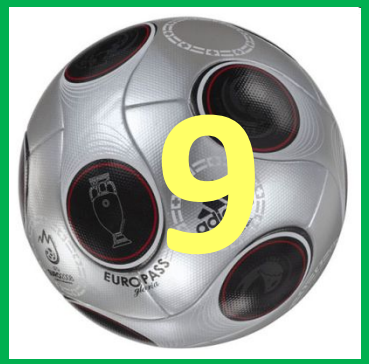

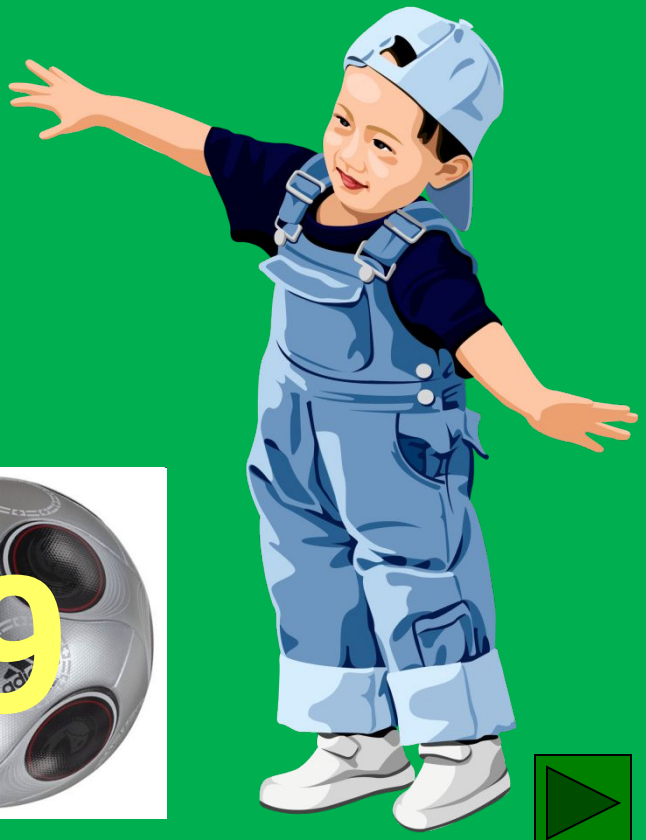

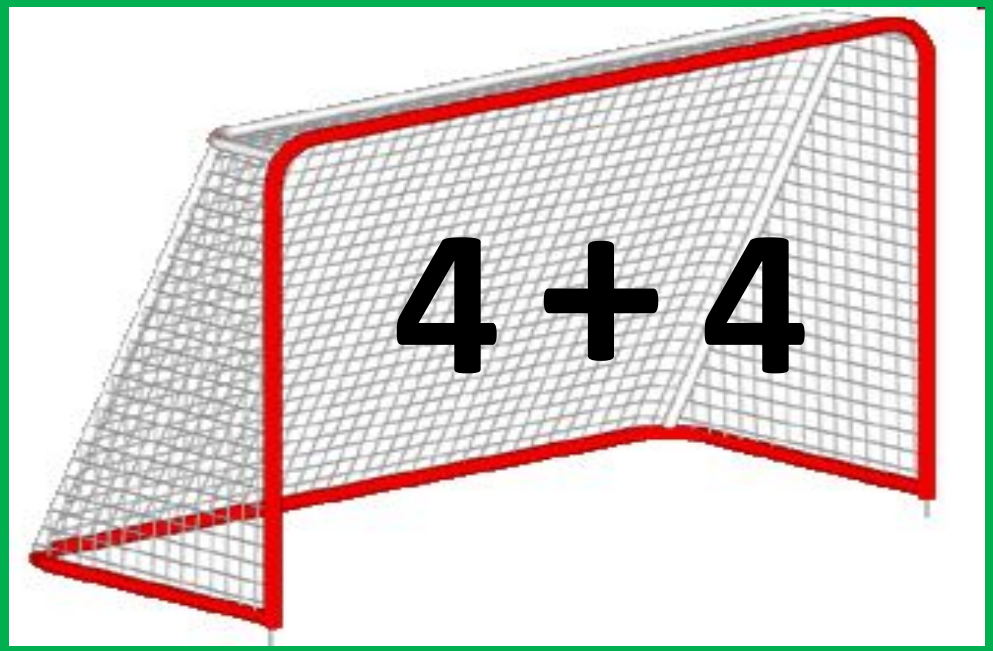

MAMO!

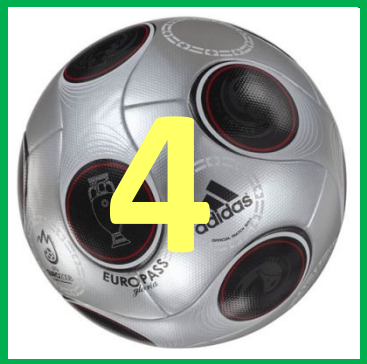

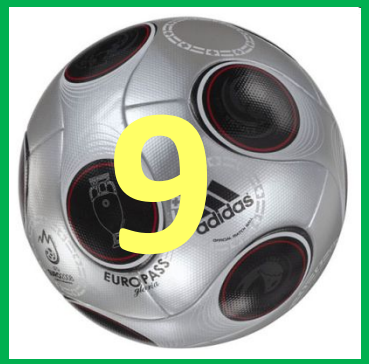

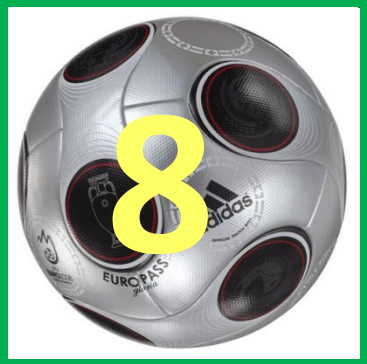

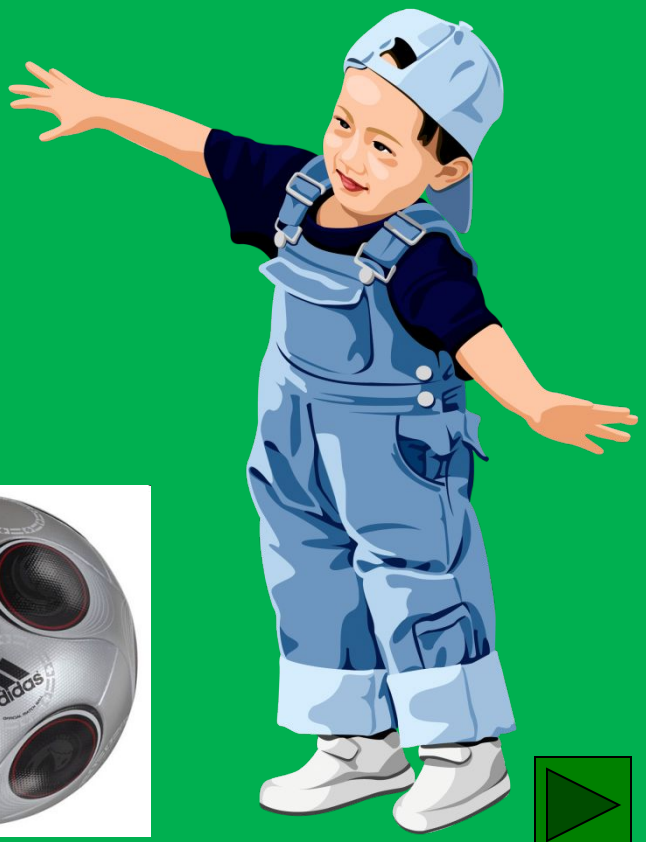

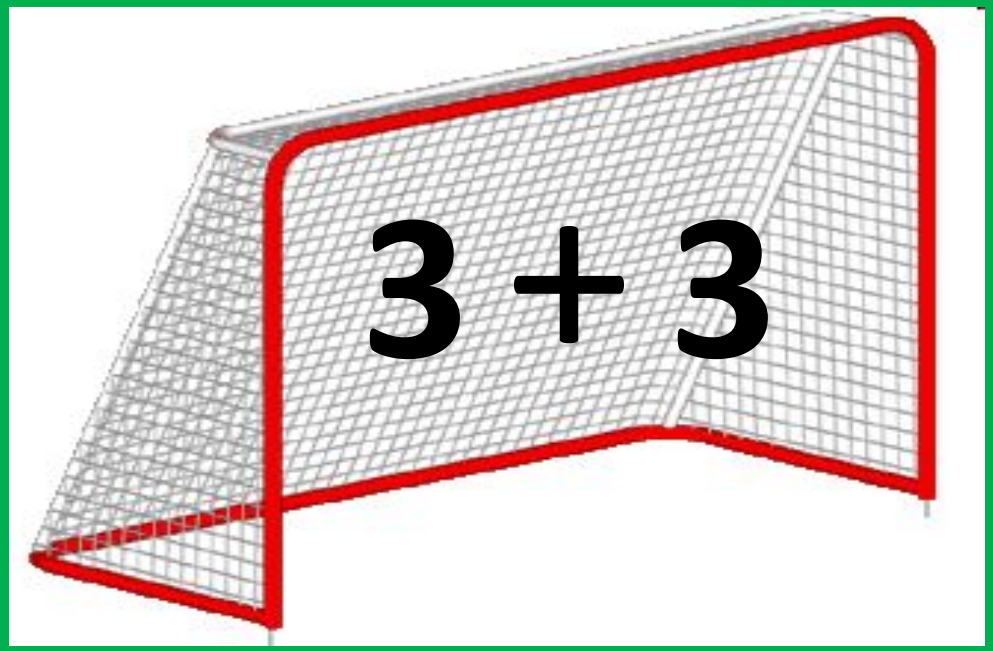

MAMO!

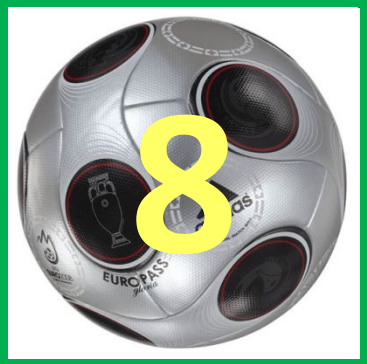

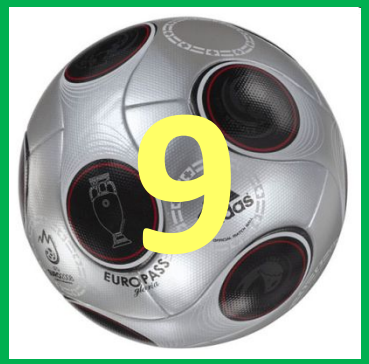

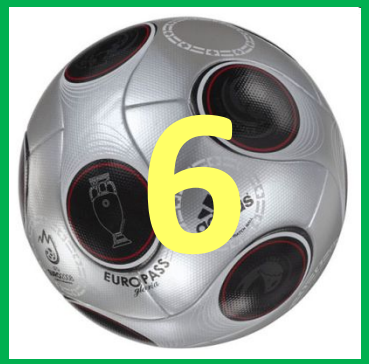

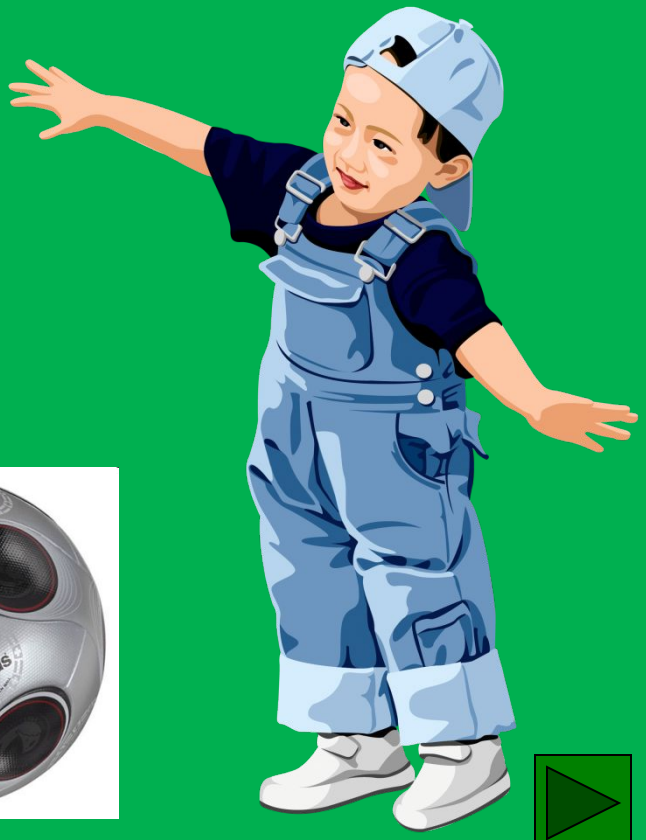

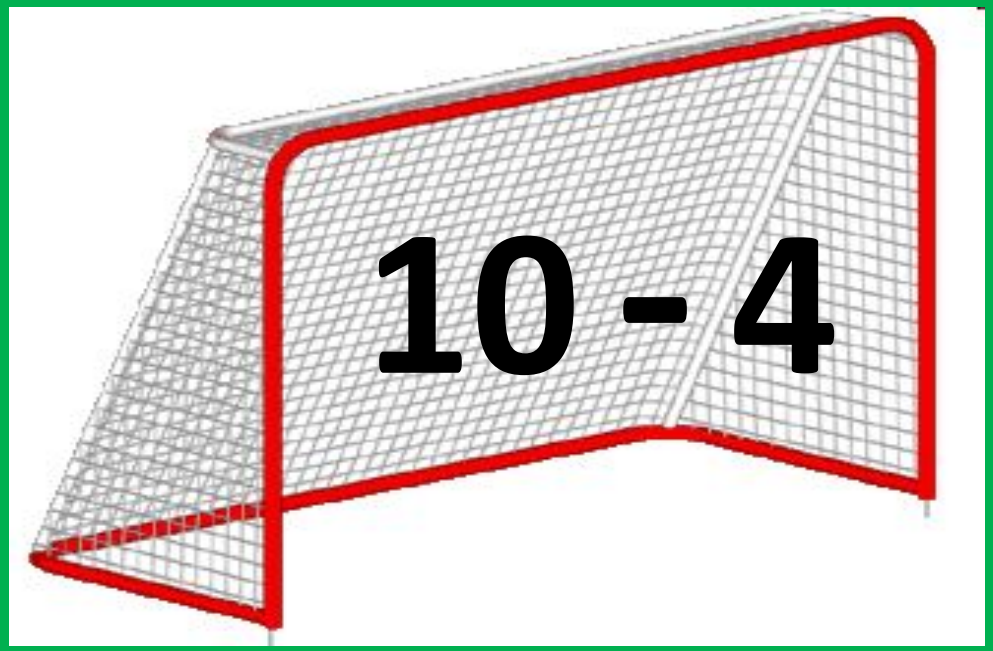

Mamb!

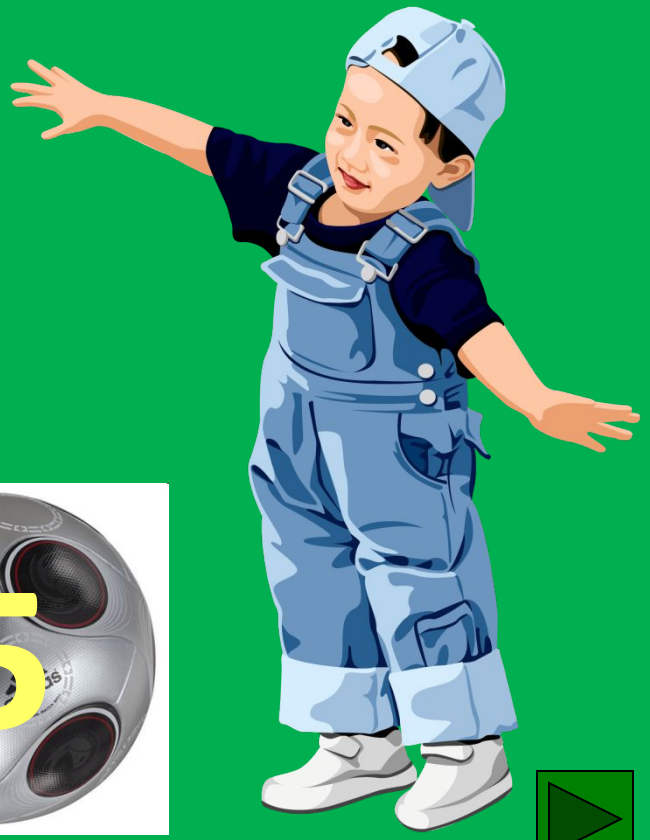

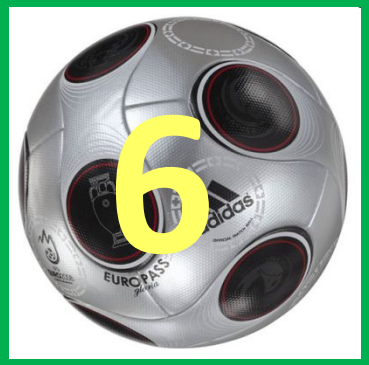

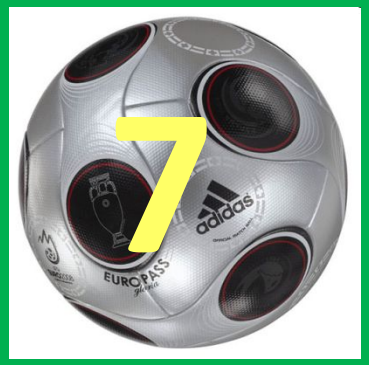

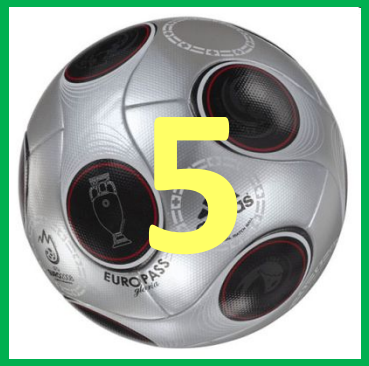

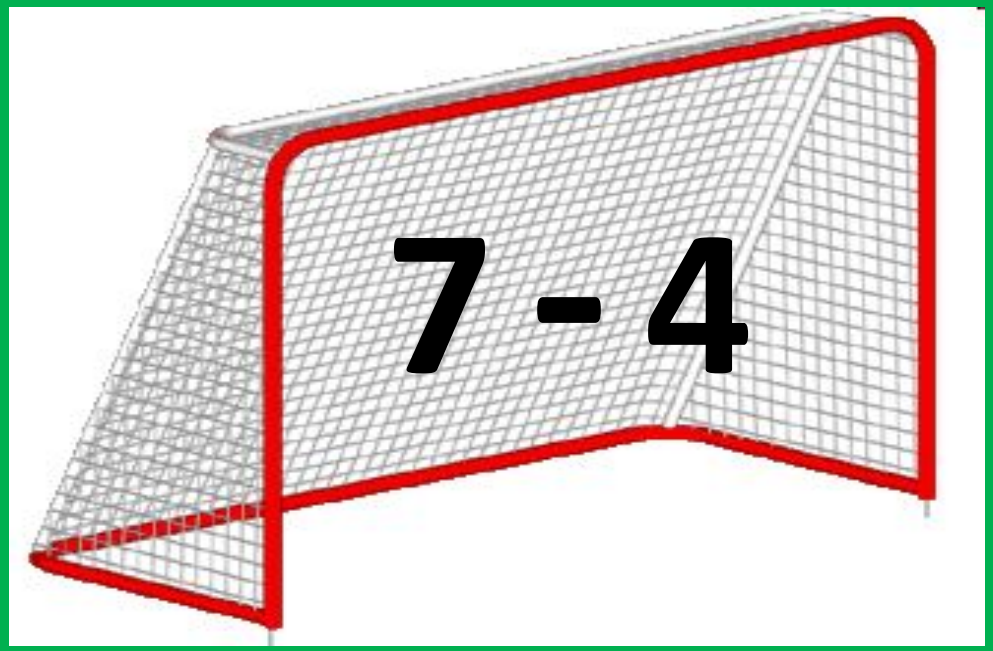

MAMO!

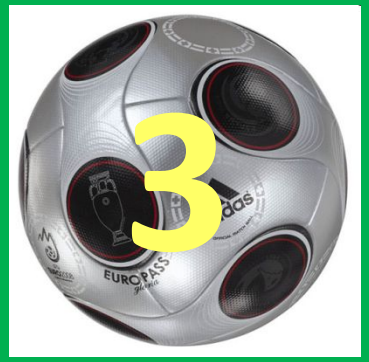

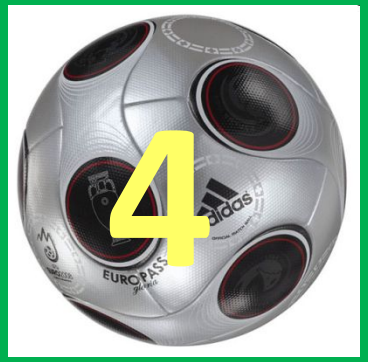

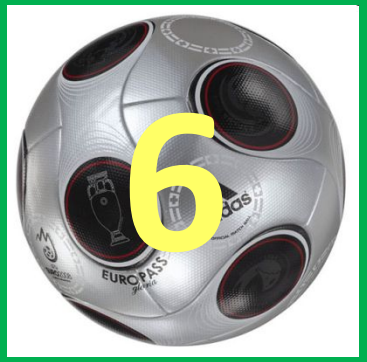

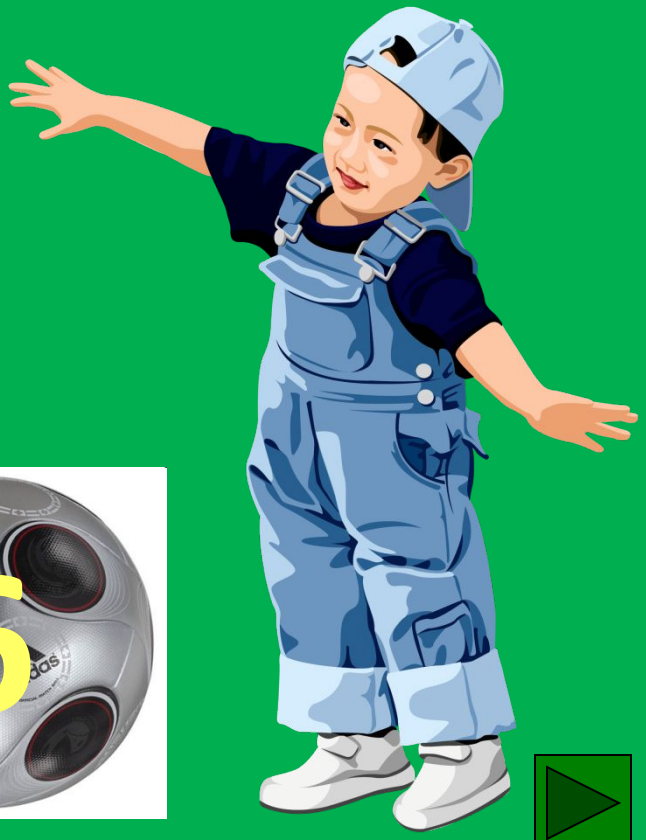

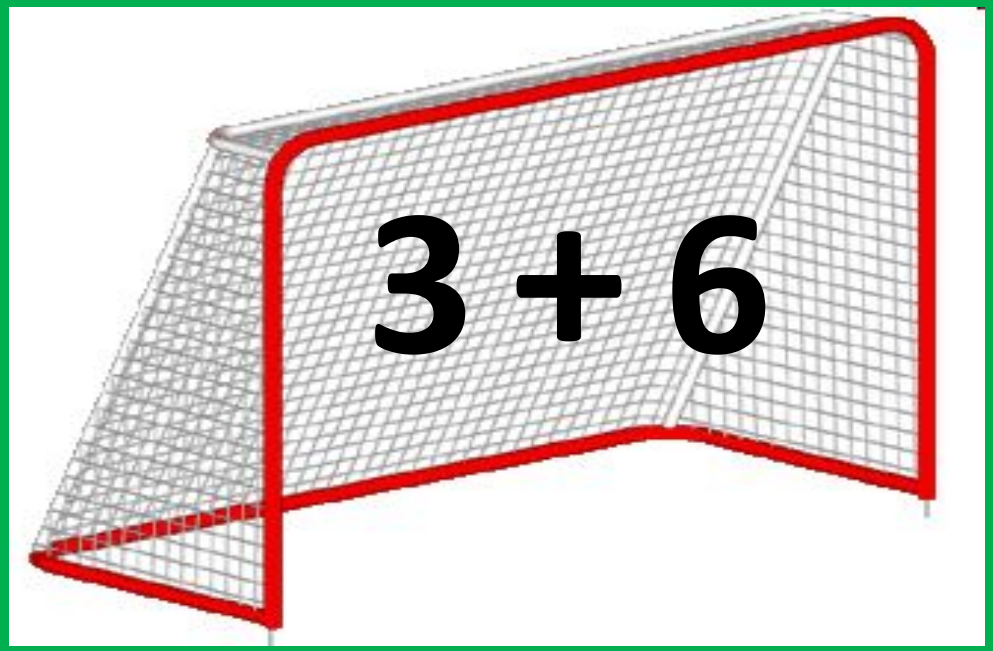

MAMO!

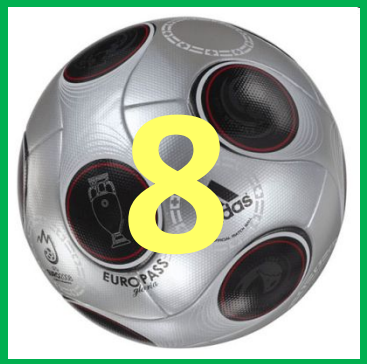

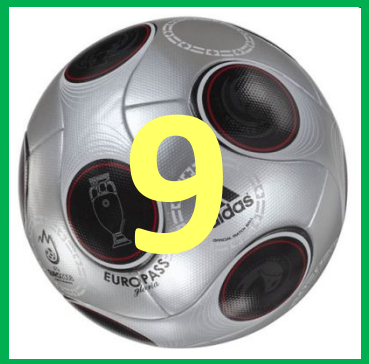

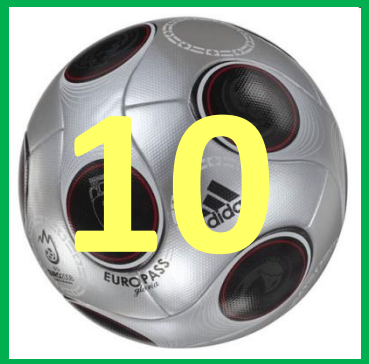

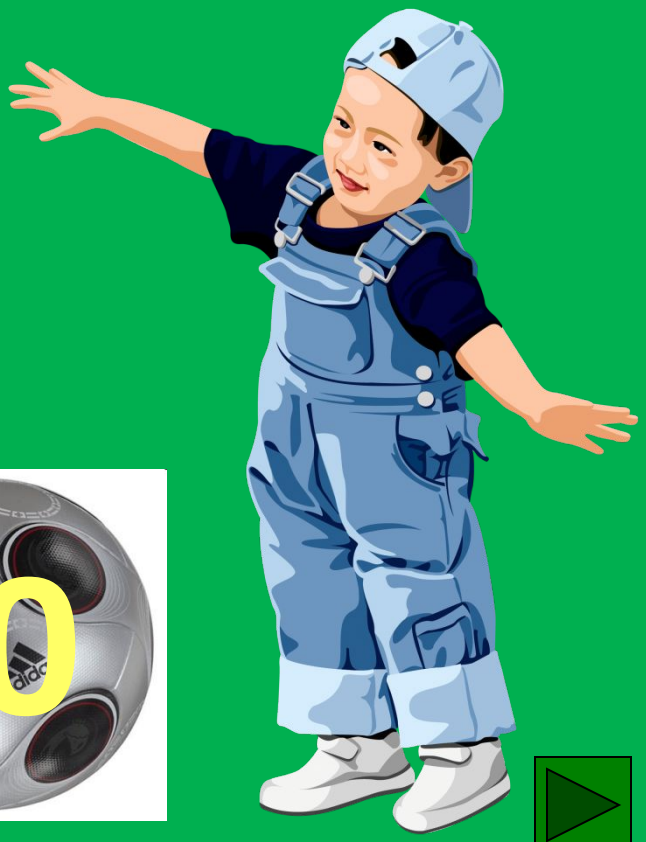

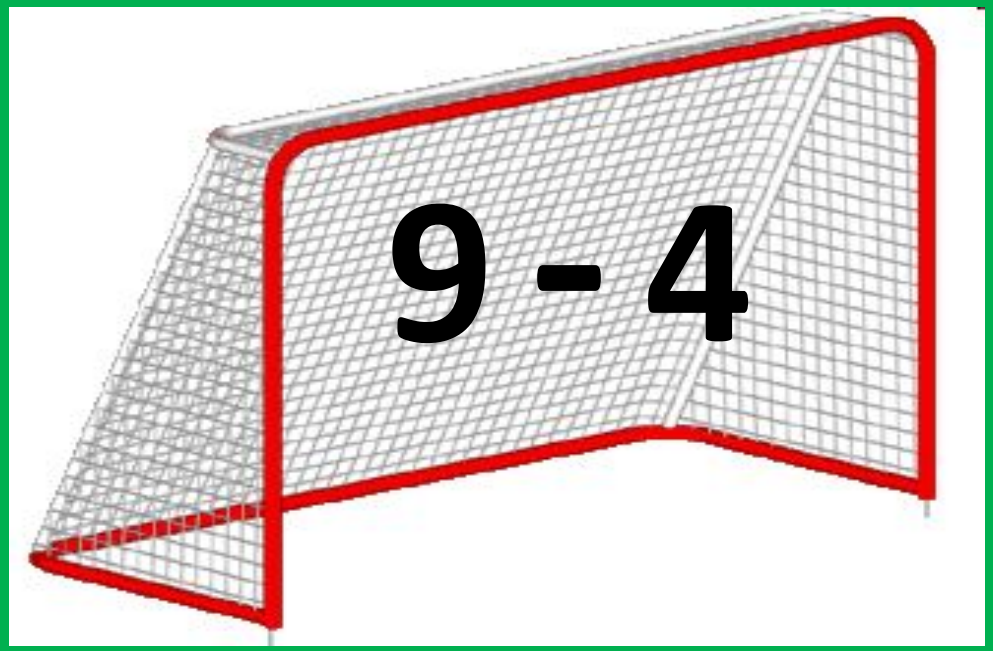

MAMO!

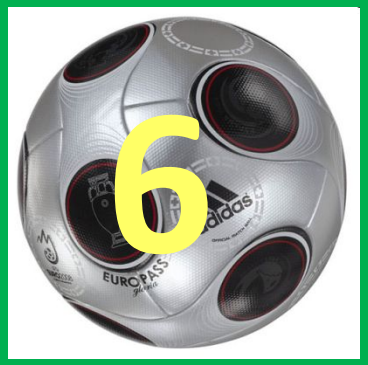

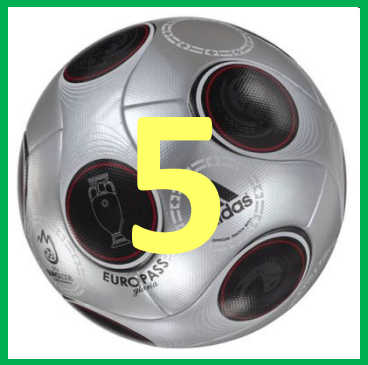

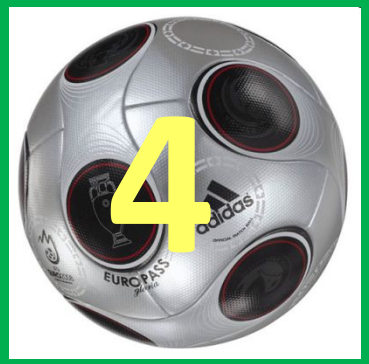

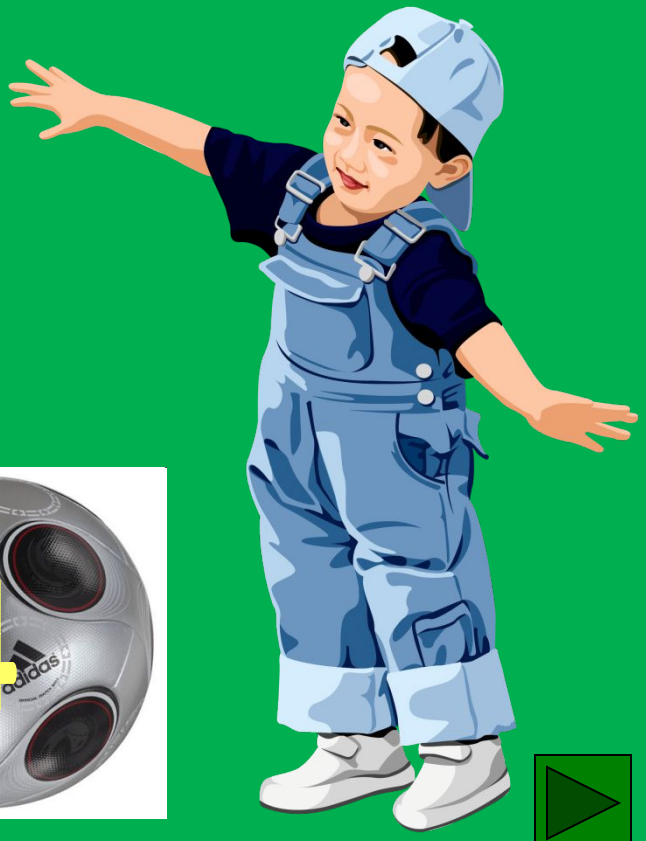

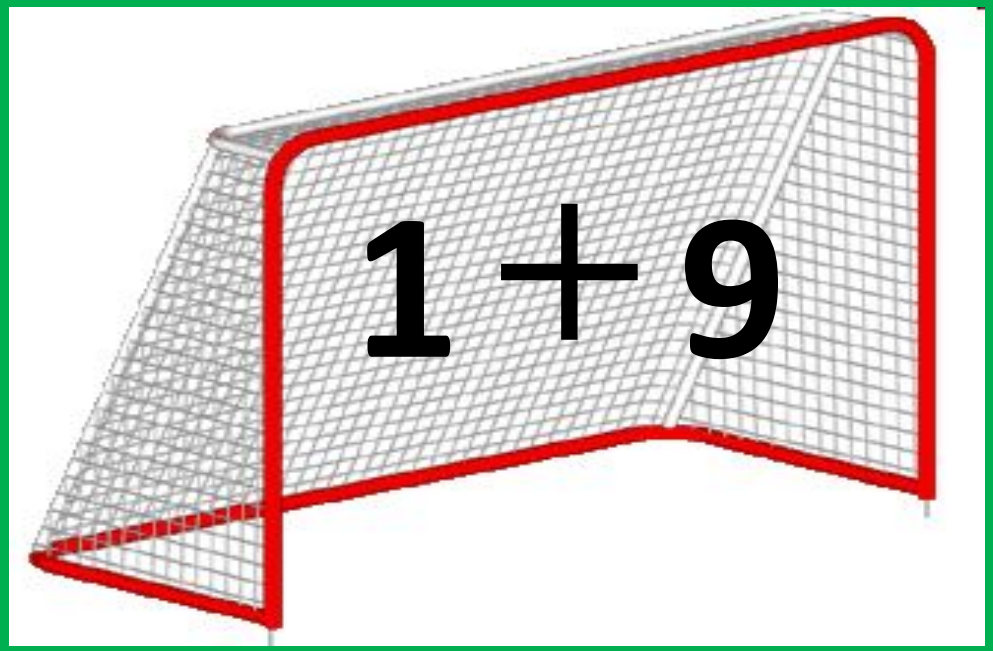

MAMO!

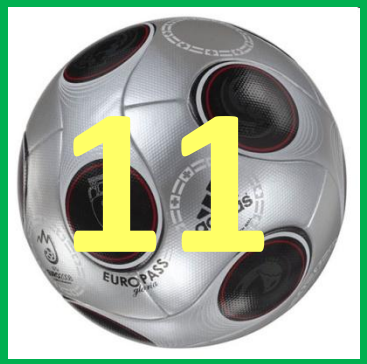

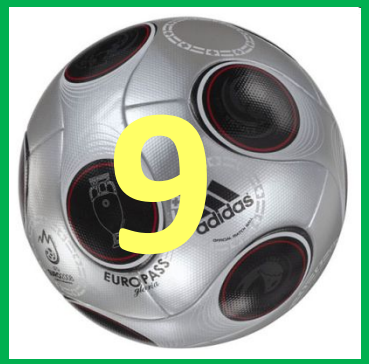

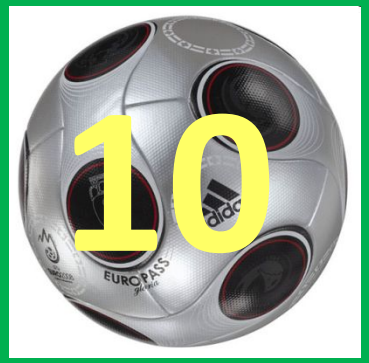

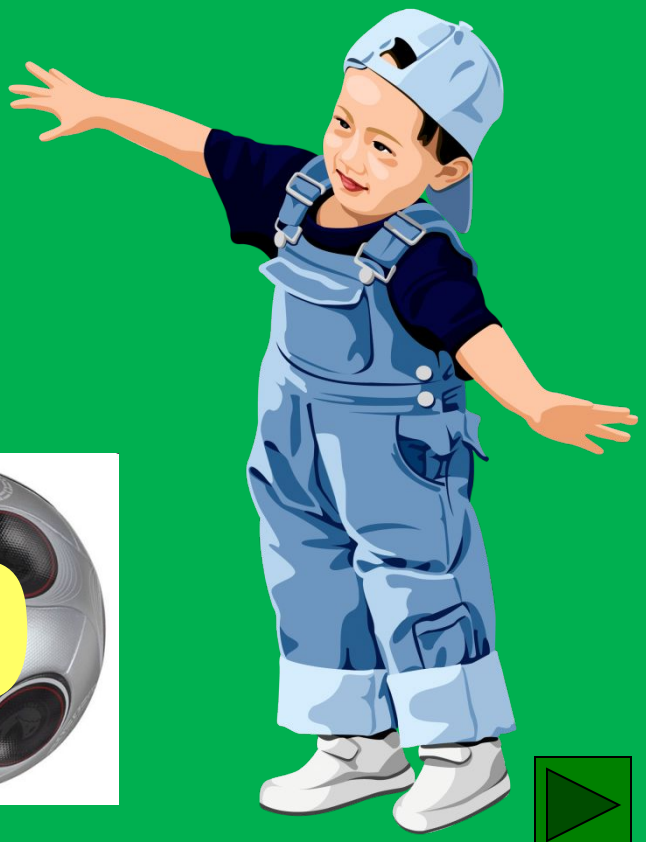

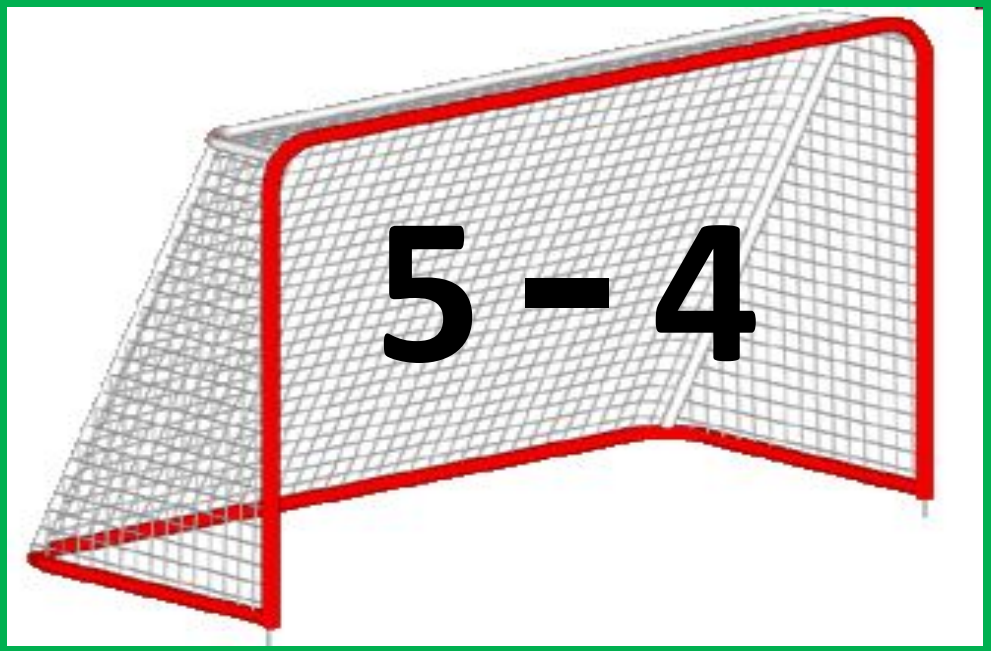

MAMO!

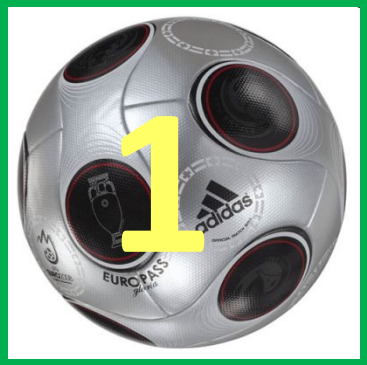

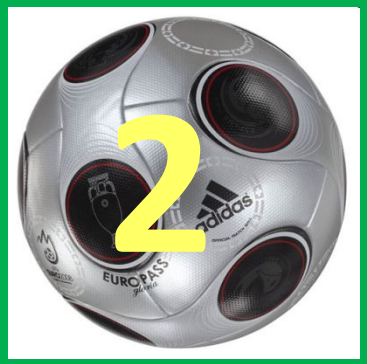

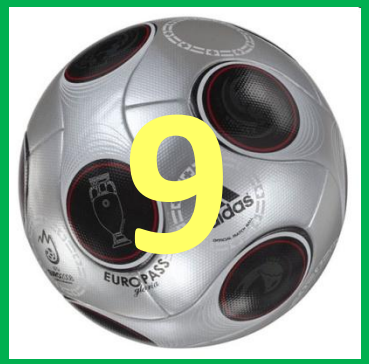

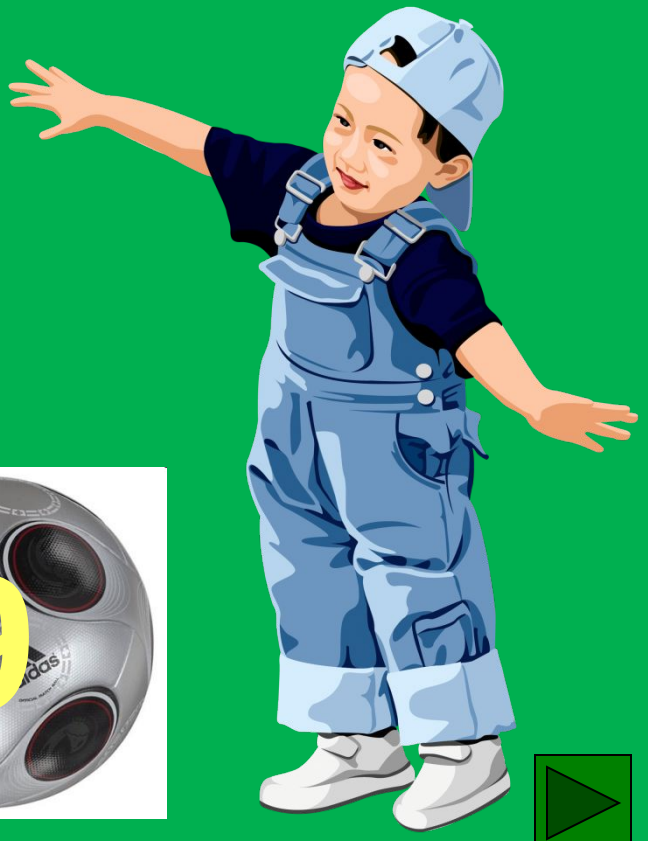

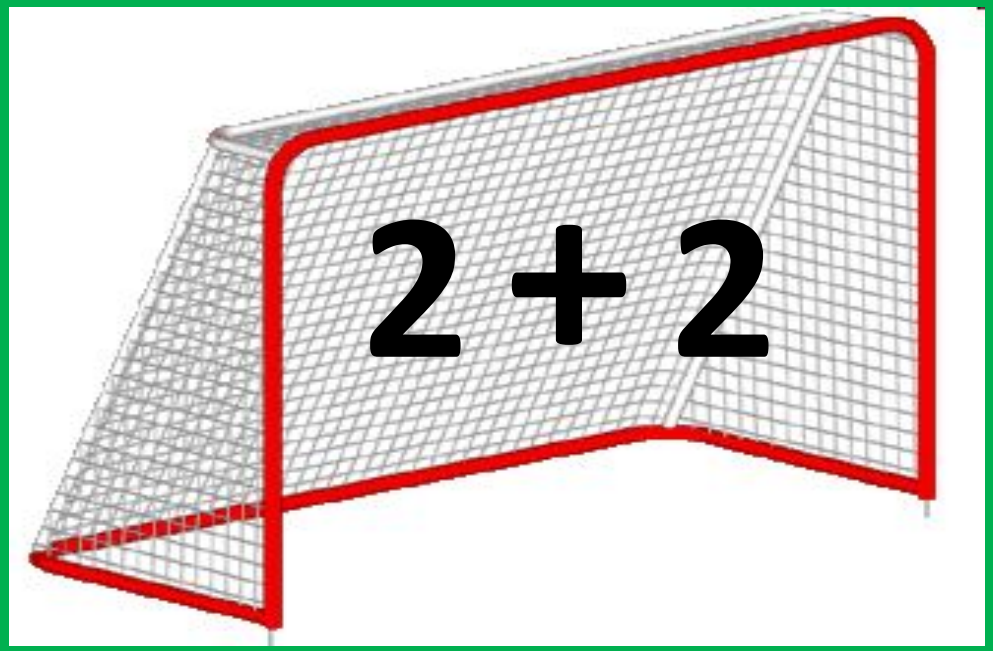

MAMO!

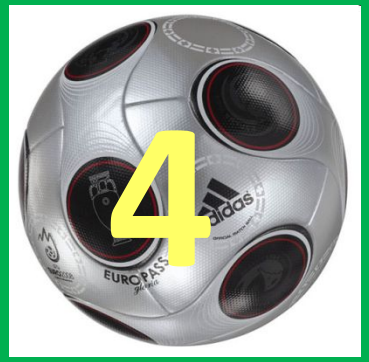

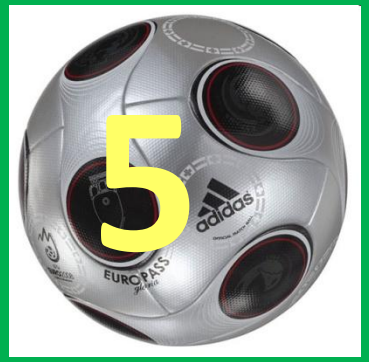

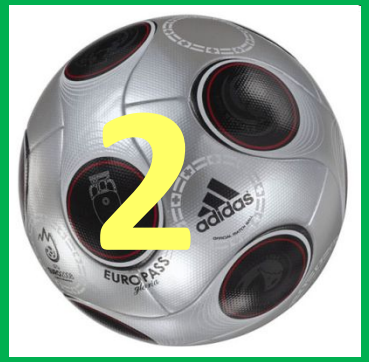

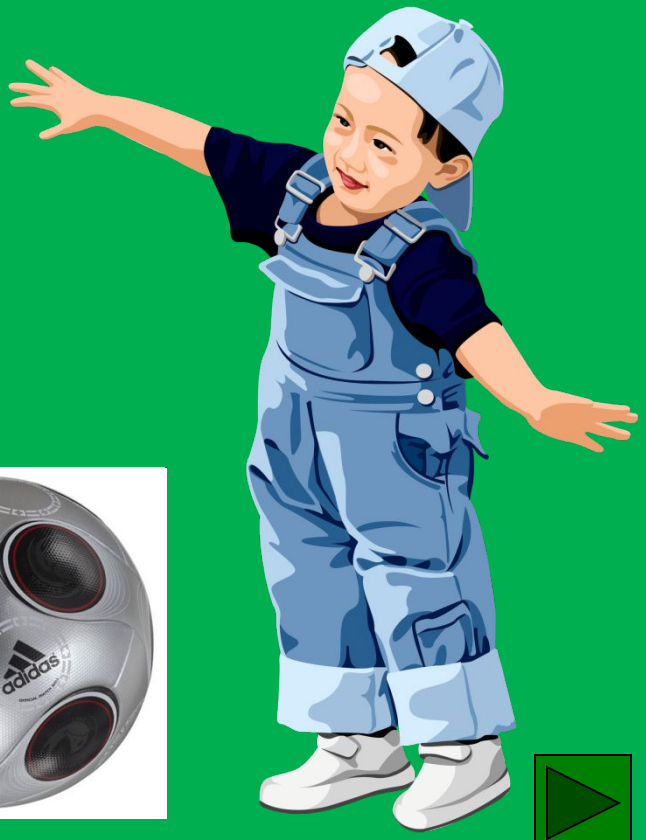

***«Математику уже затем следует учить, ЧТО [illegible] [illegible] [illegible]

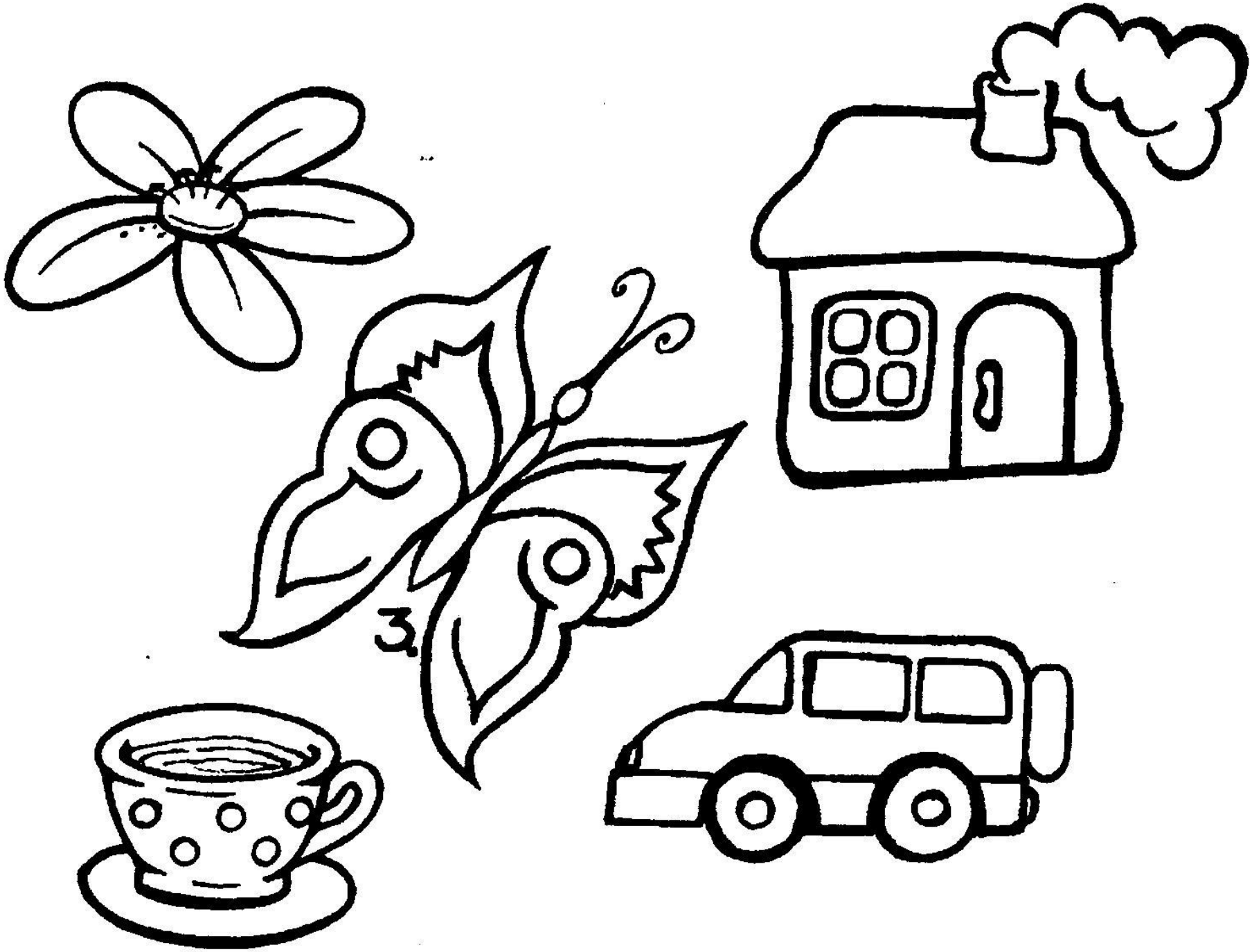

Посмотрите на рисунок 15 секунд. Постарайтесь запомнить все, что изображено на рисунке.

3

Постарайтесь ответить на следующие вопросы:

1.

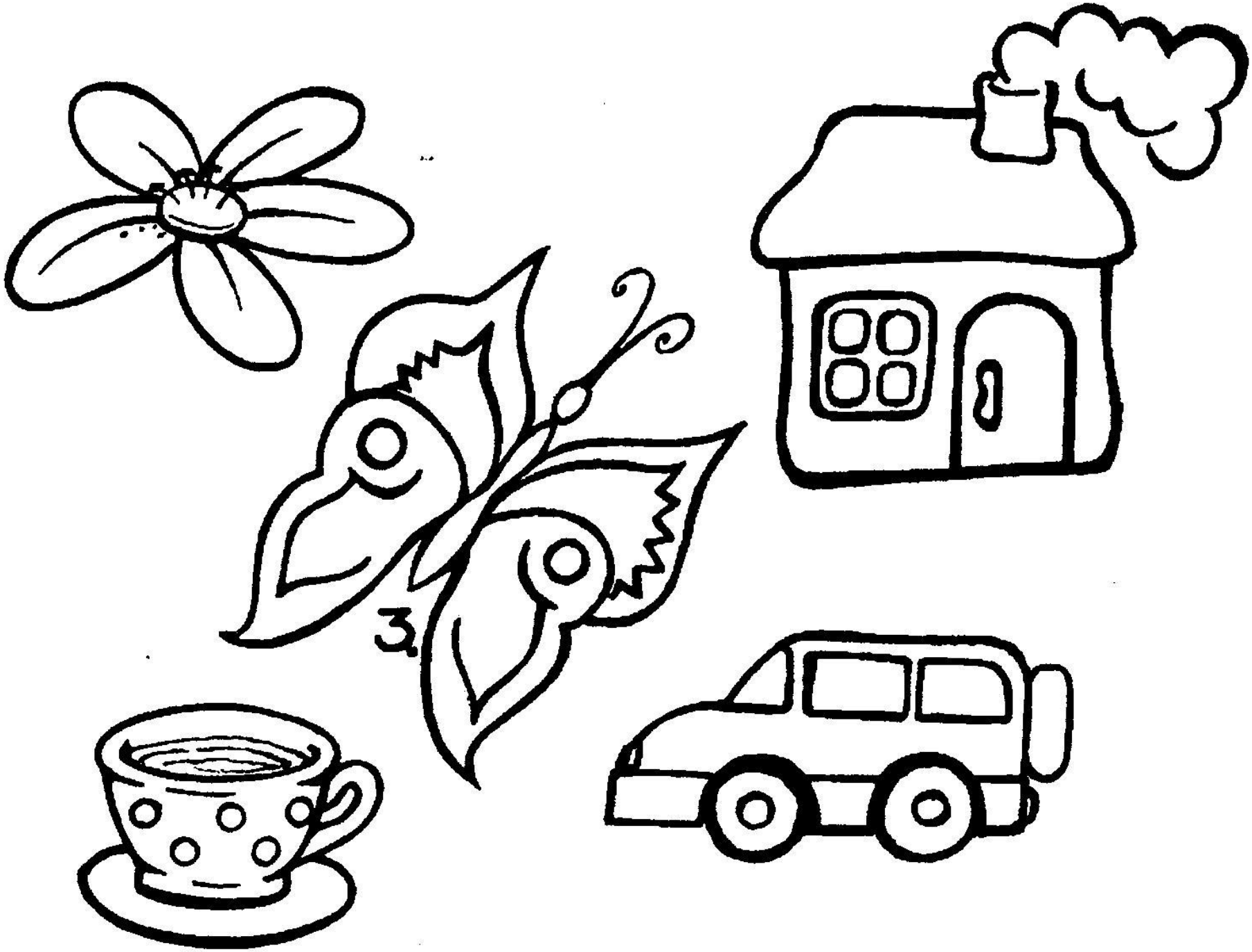

Сколько лепестков у цветка?

3

Постарайтесь ответить на следующие вопросы:

2.

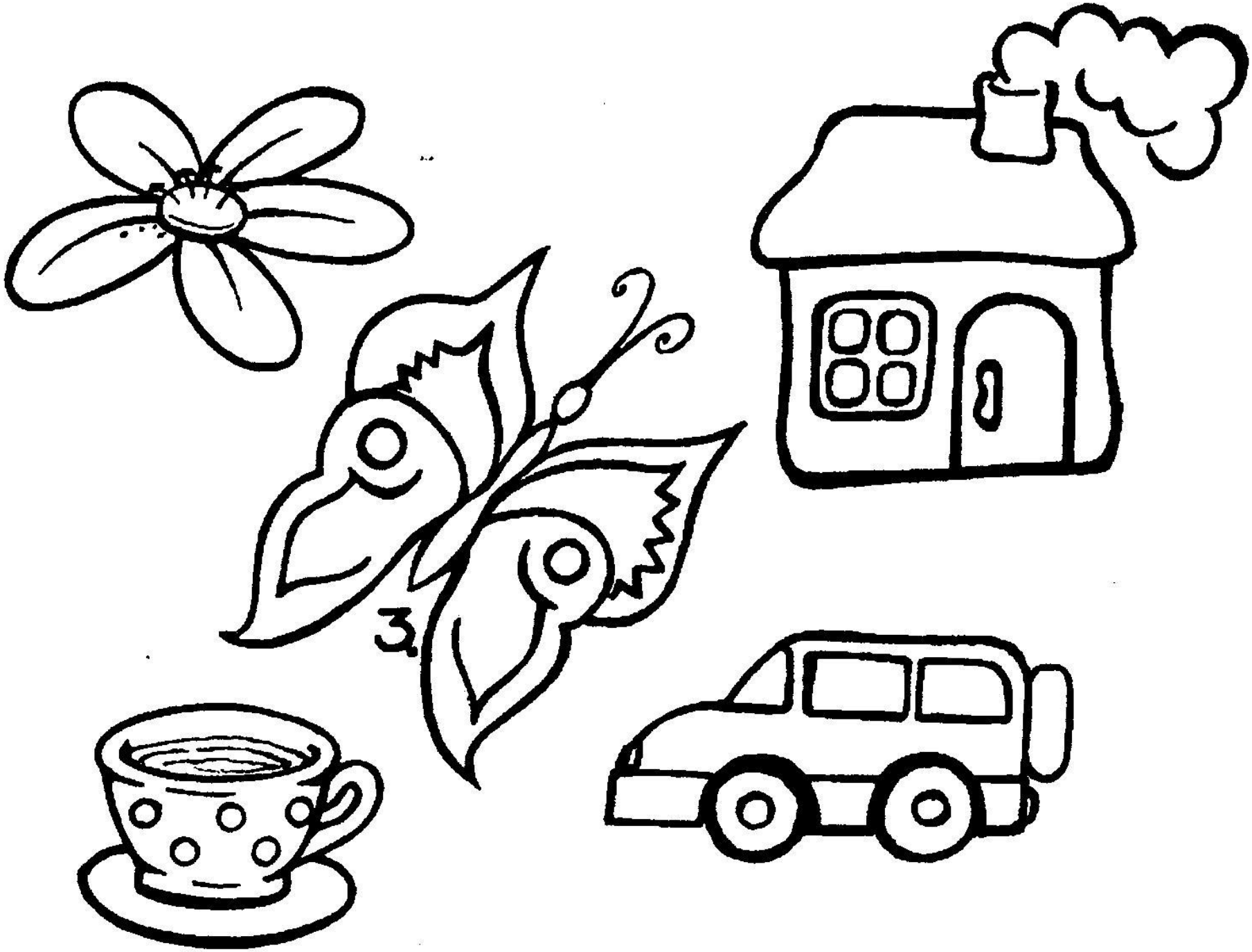

Какой предмет изображен под номером 3?

3

Постарайтесь ответить на следующие вопросы:

3.

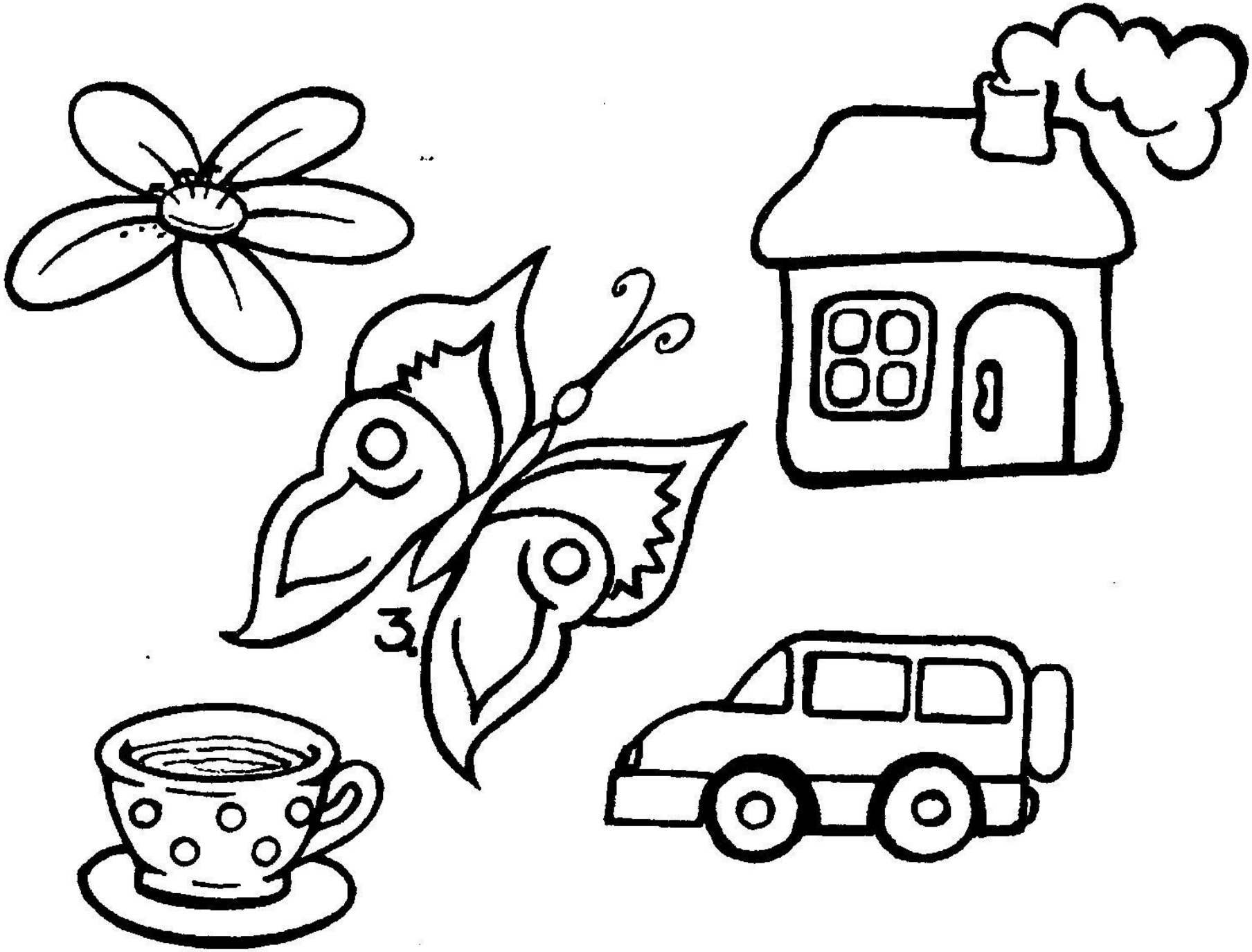

Есть ли ручка на двери дома?

3

Постарайтесь ответить на следующие вопросы:

4.

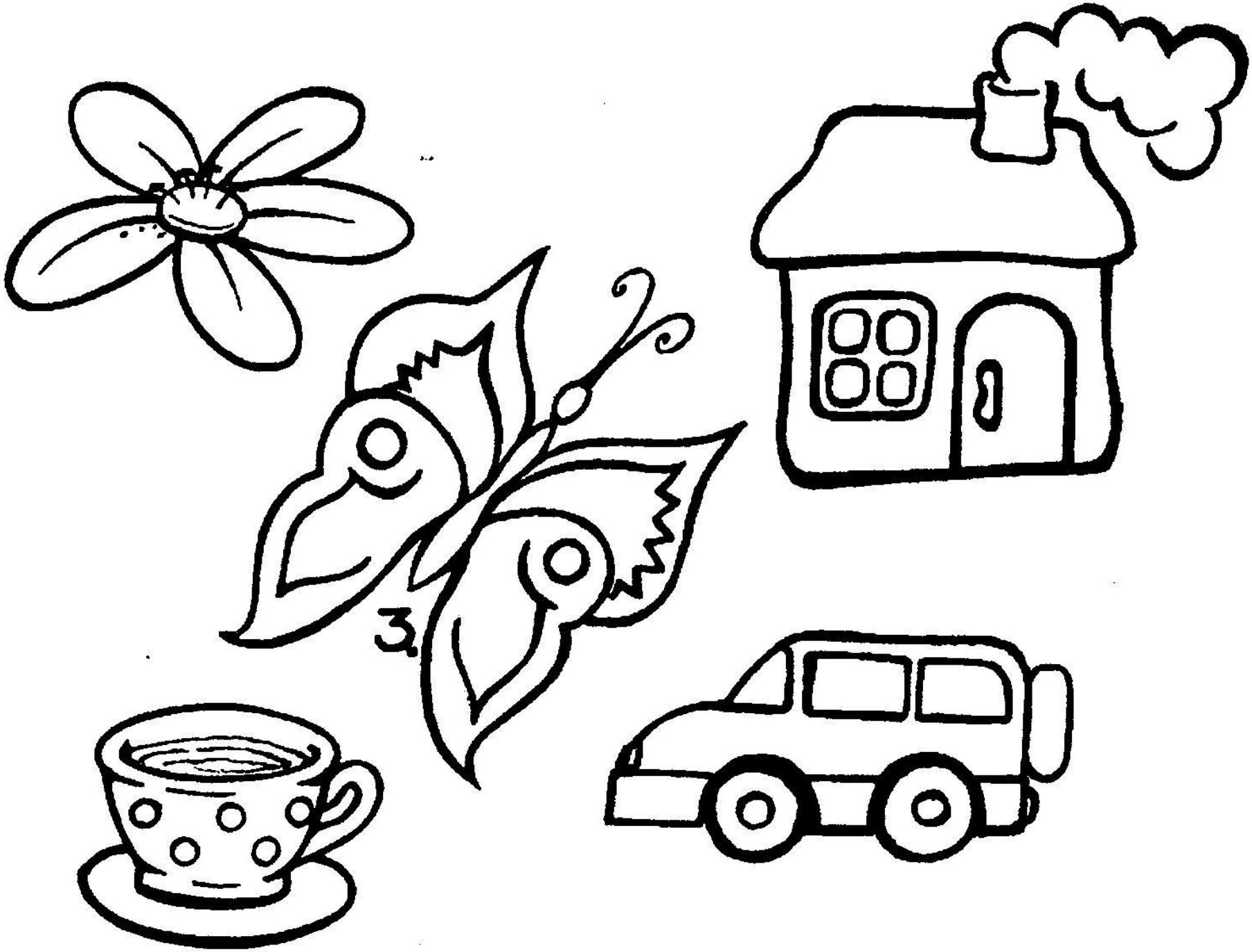

В какую сторону едет машина?

3

Постарайтесь ответить на следующие вопросы:

5.

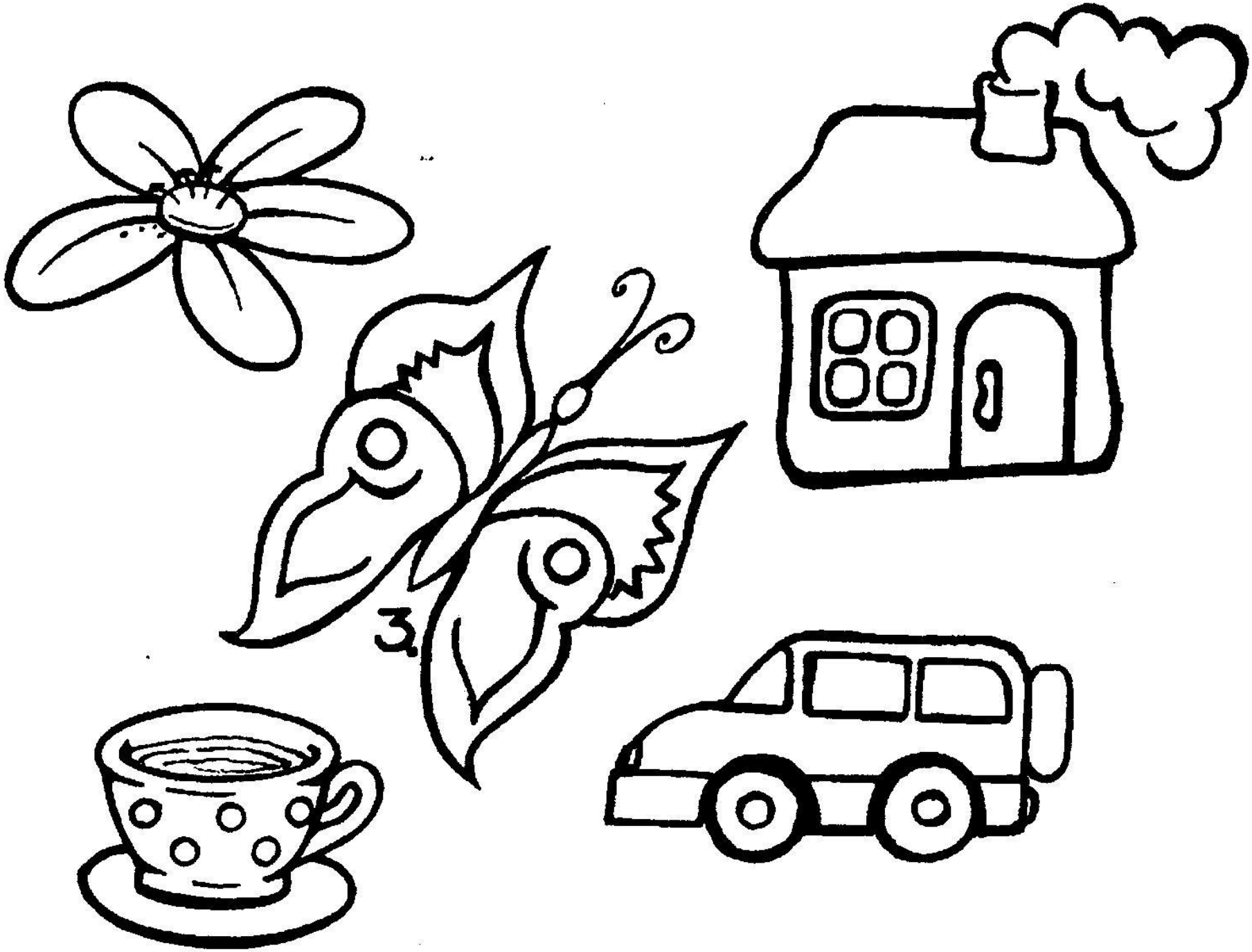

Есть ли в чашке вода?

3

Постарайтесь ответить на следующие вопросы:

6.

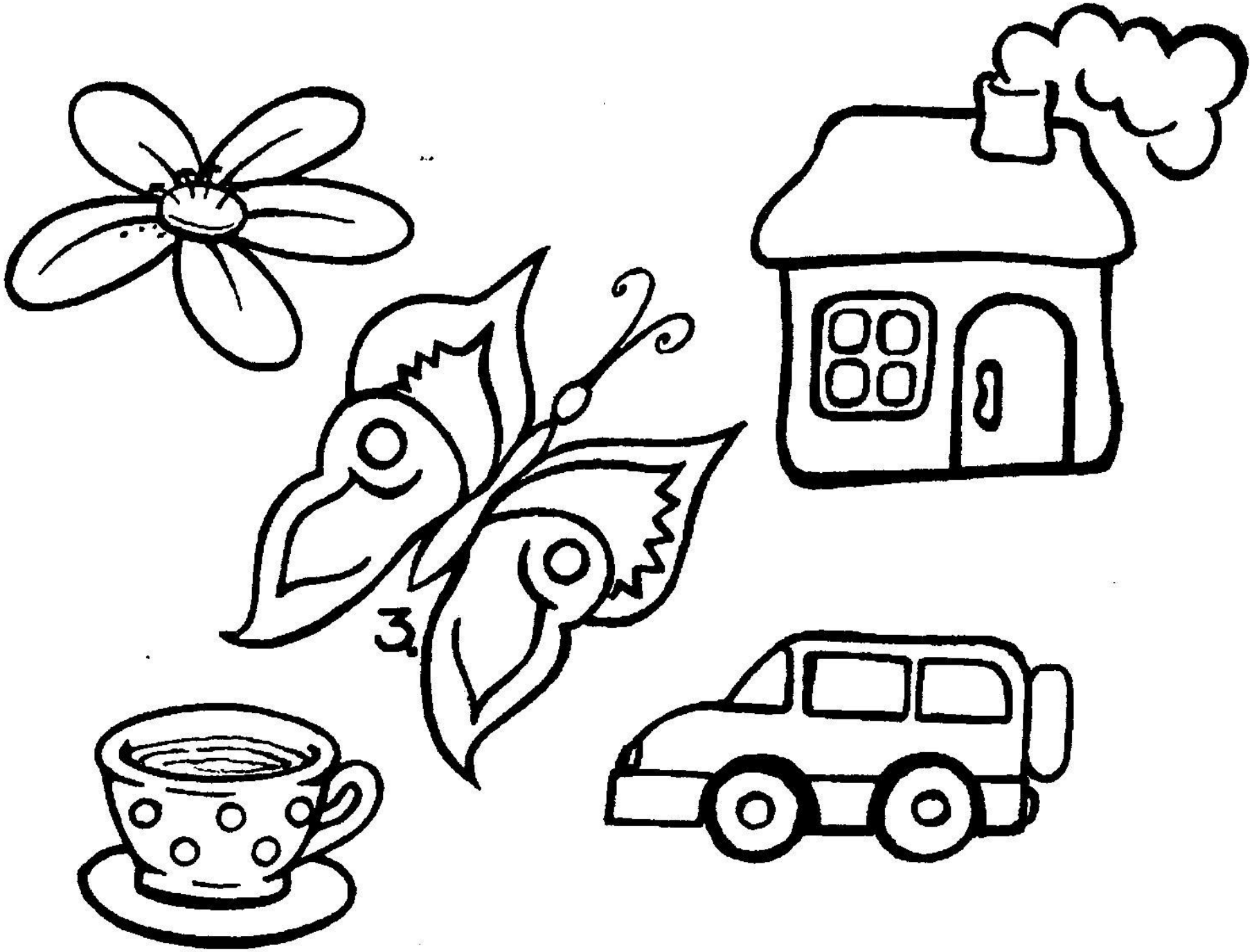

Сколько предметов изображено на рисунке?

3

«Математику уже затем следует учить, что ОНА [illegible] в порядок приводит»

(М.В. [illegible]сов)

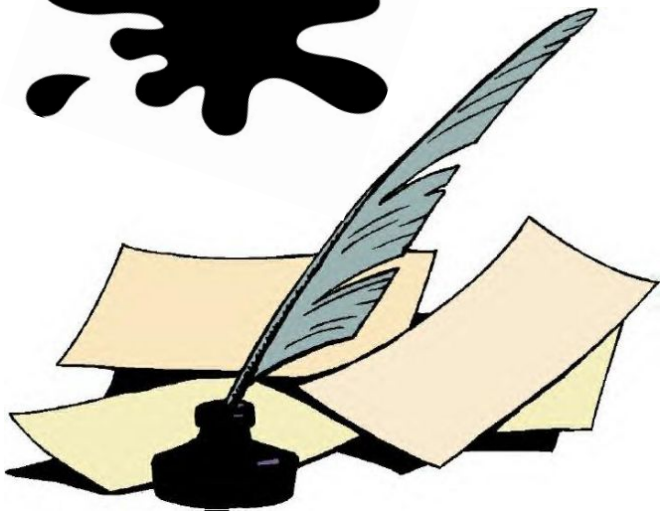