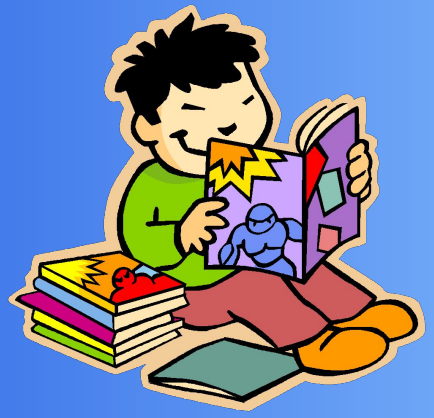

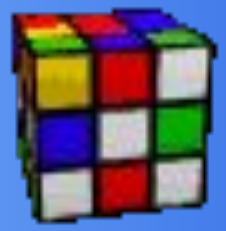

МАТЕМАТИКА

1 клас с

ПОДБЕРИ К КАЖДОМУ РИСУНКУ ПОДХОДЯЩЕЕ ЧИСЛО

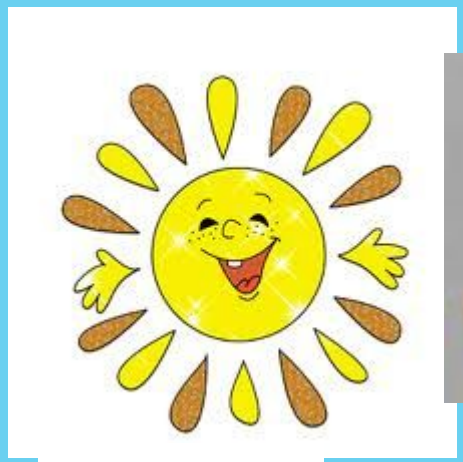

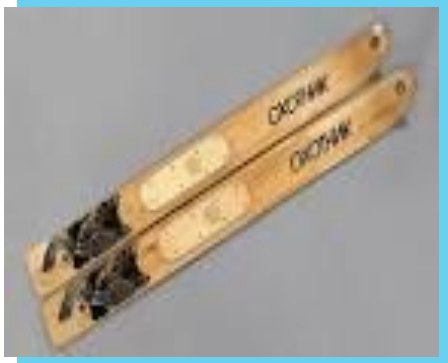

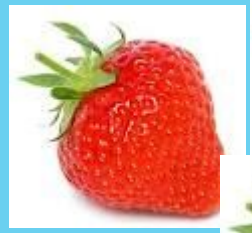

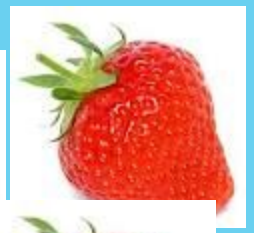

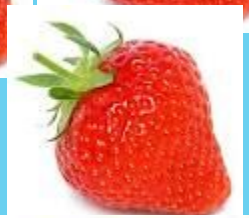

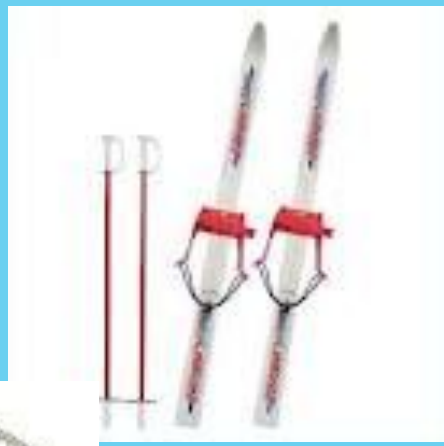

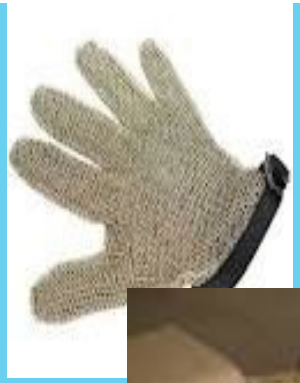

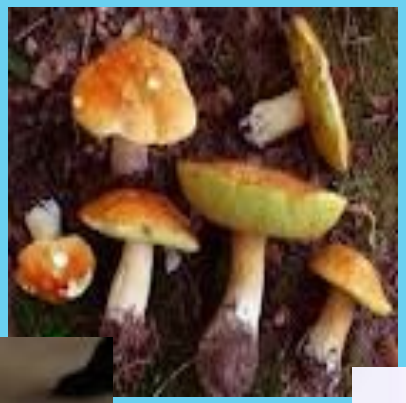

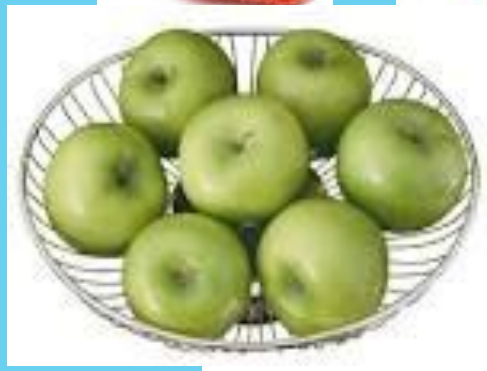

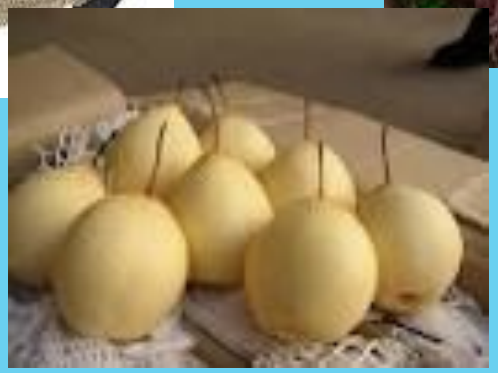

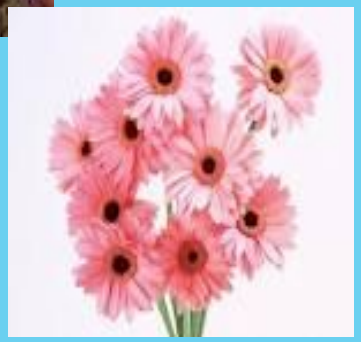

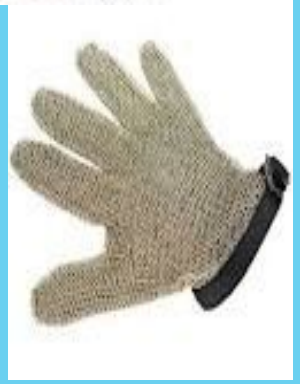

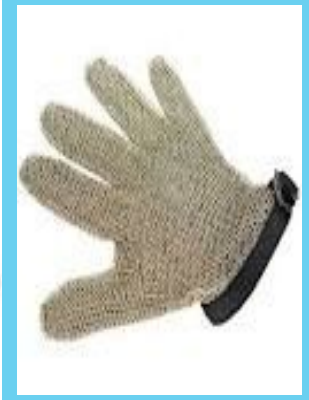

Сколько предметов на рисунке, составь из них пары

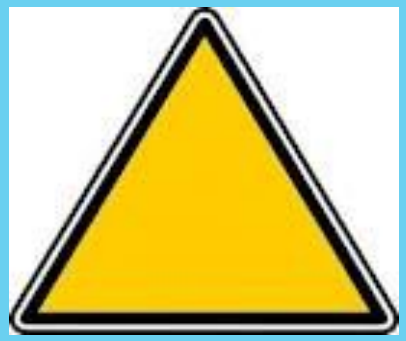

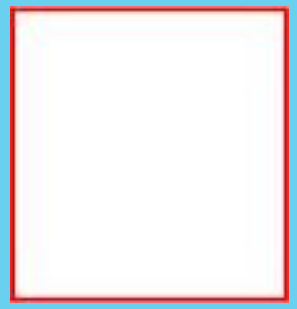

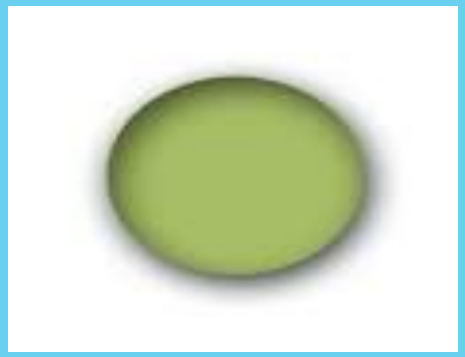

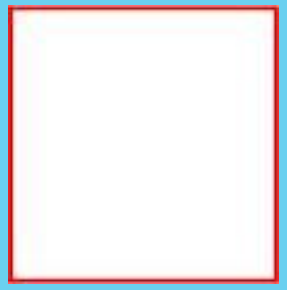

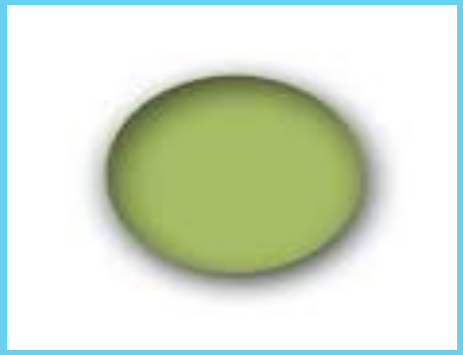

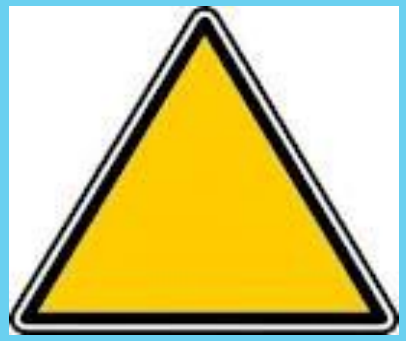

Составь из предметов пары

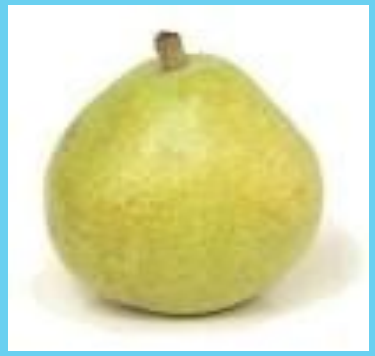

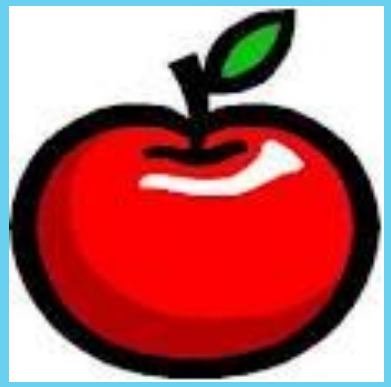

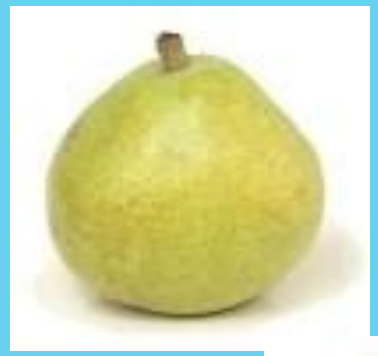

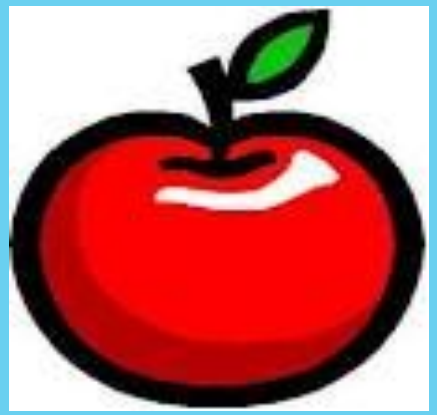

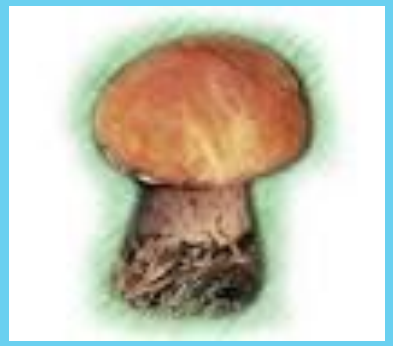

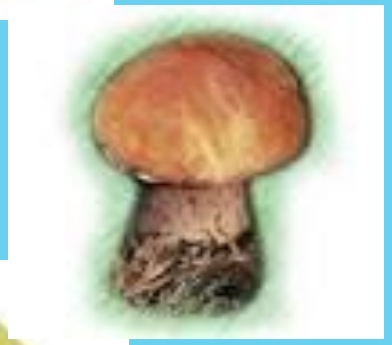

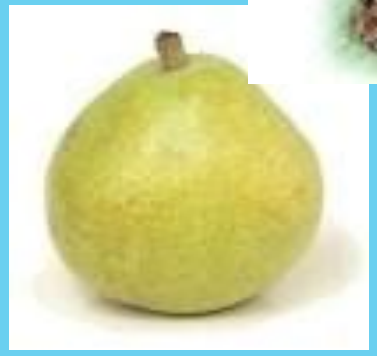

Сколько грибов собрал гномик

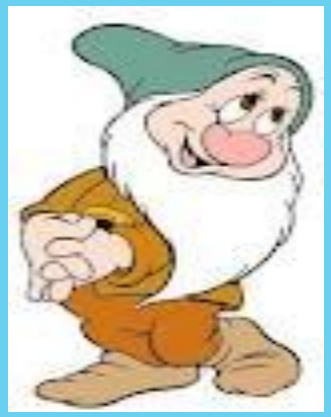

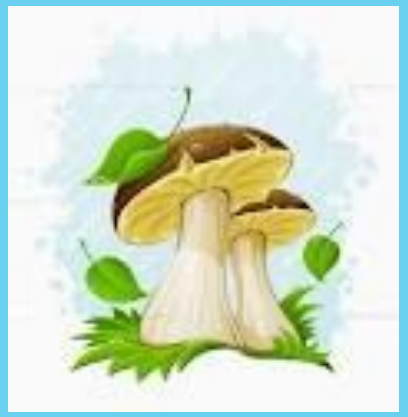

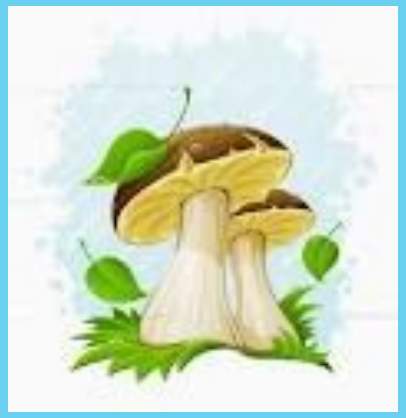

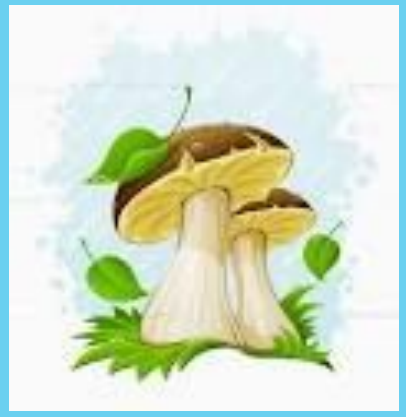

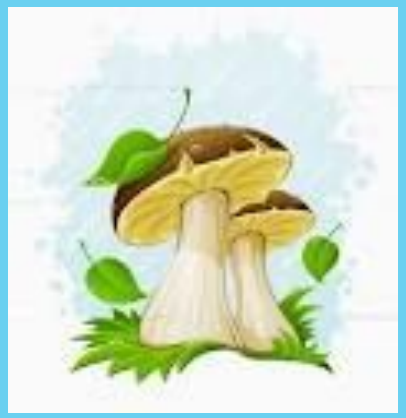

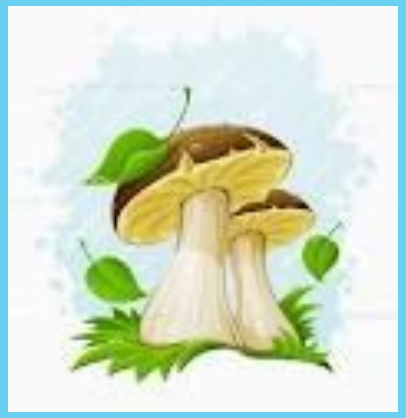

Правильно ли сосчитал цветы Незнайка

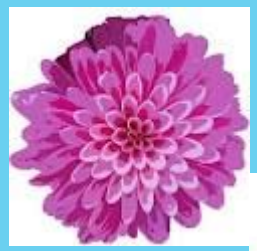

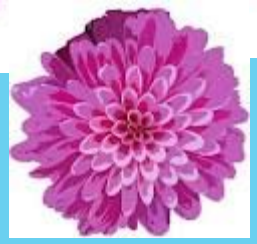

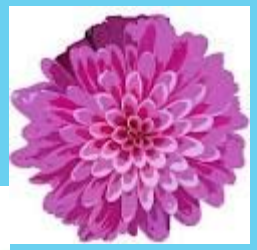

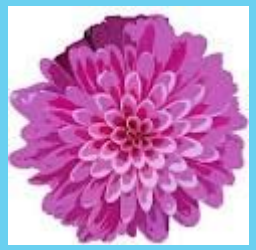

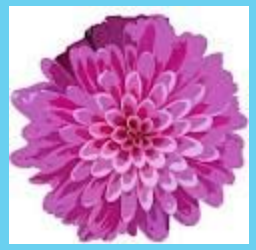

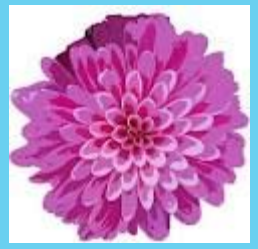

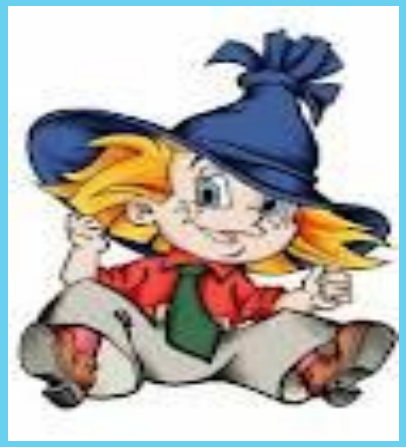

- 1 2 4 5 6 7

Сколько друзей у Незнайки

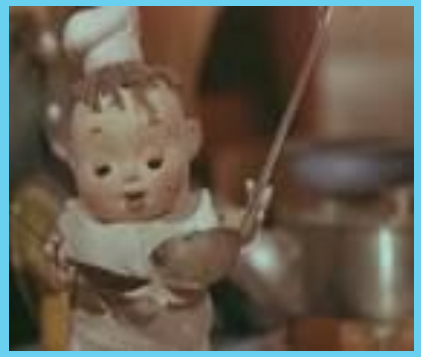

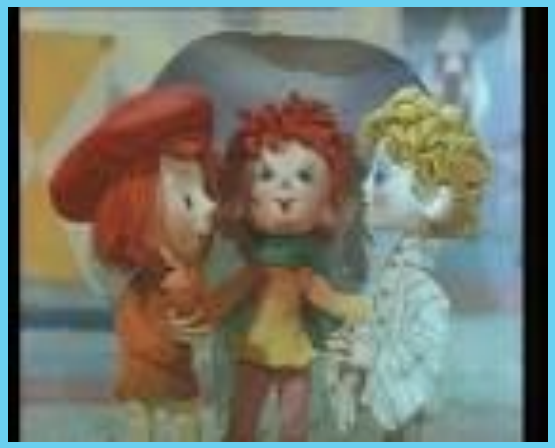

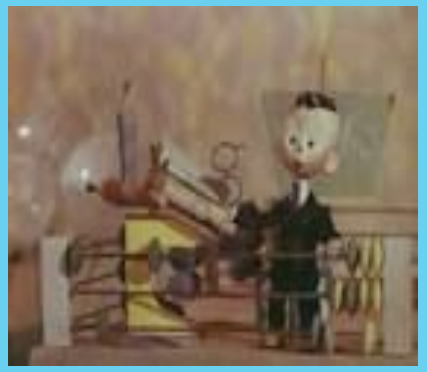

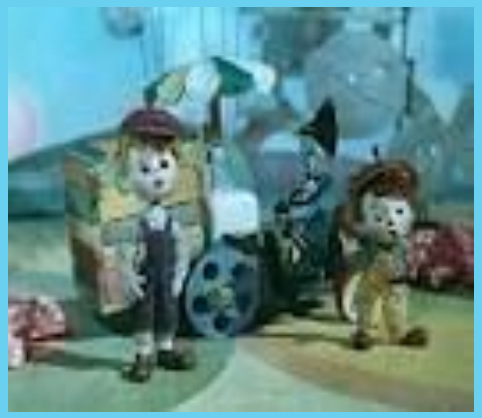

Сколько зайчиков держат морковки

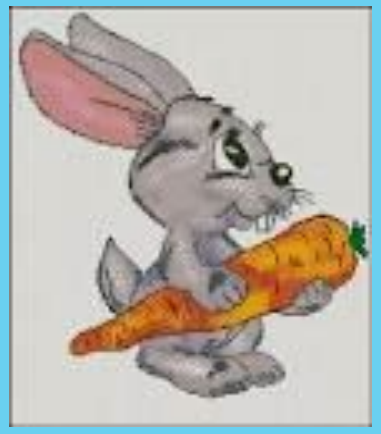
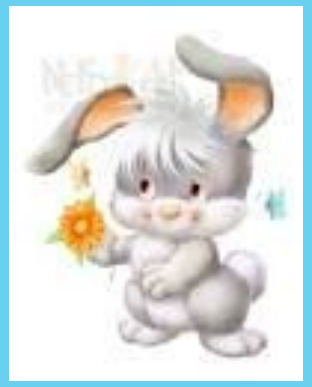
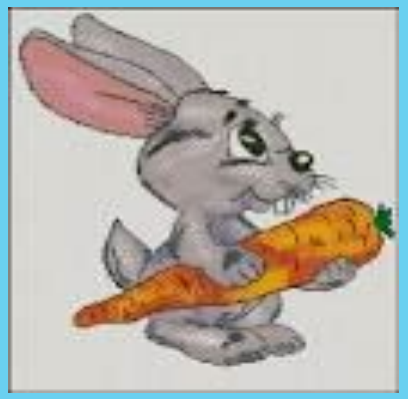
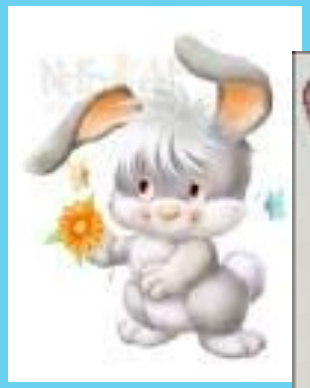
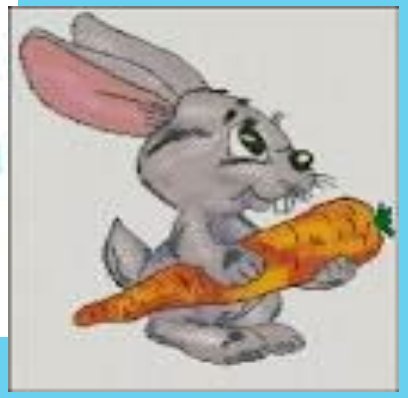
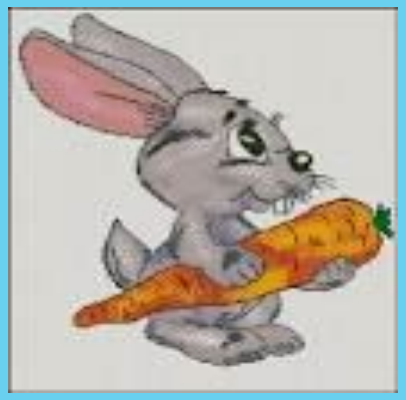
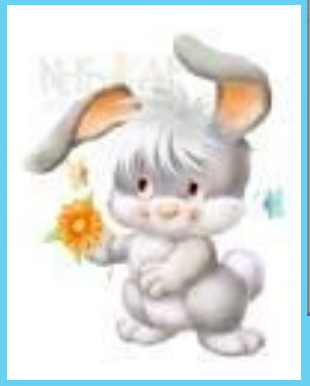
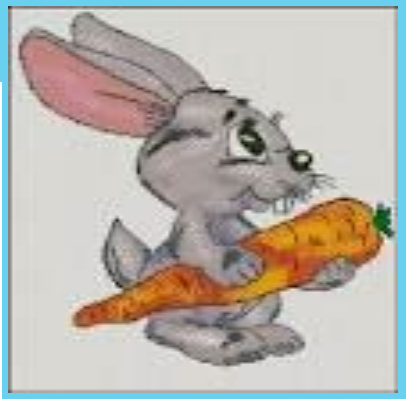
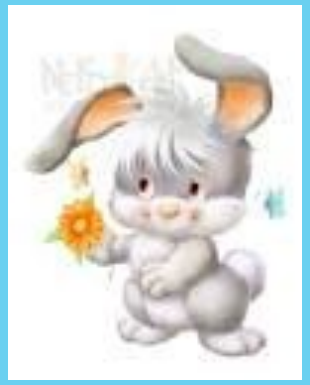

СРАВНИ

Покажи знаки: < > =

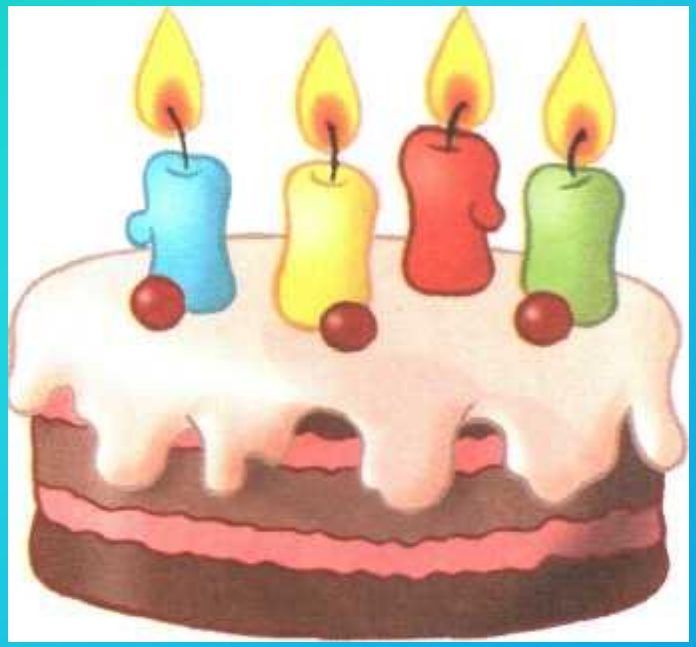

<

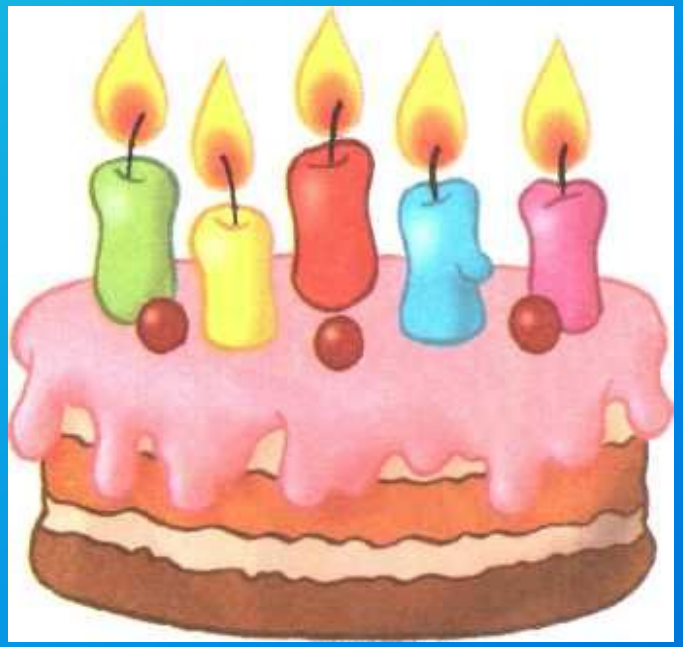

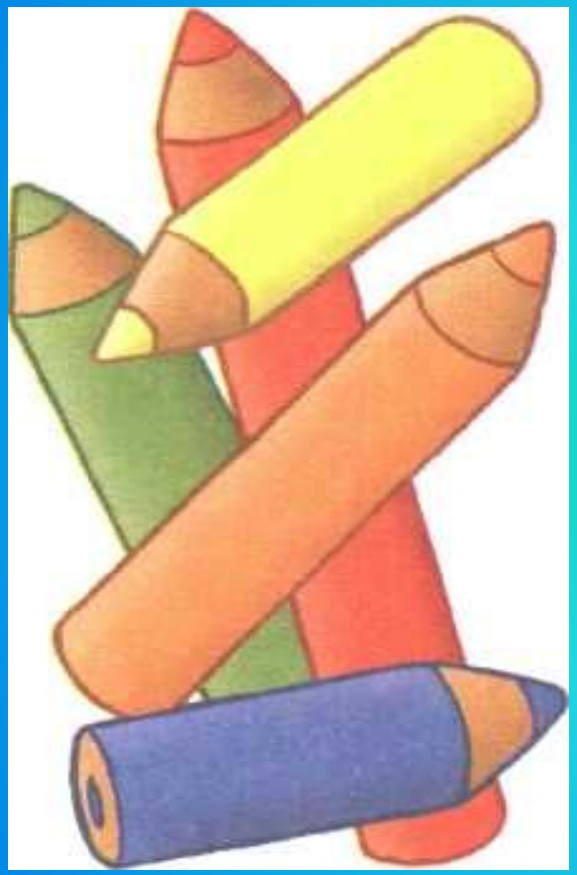

=

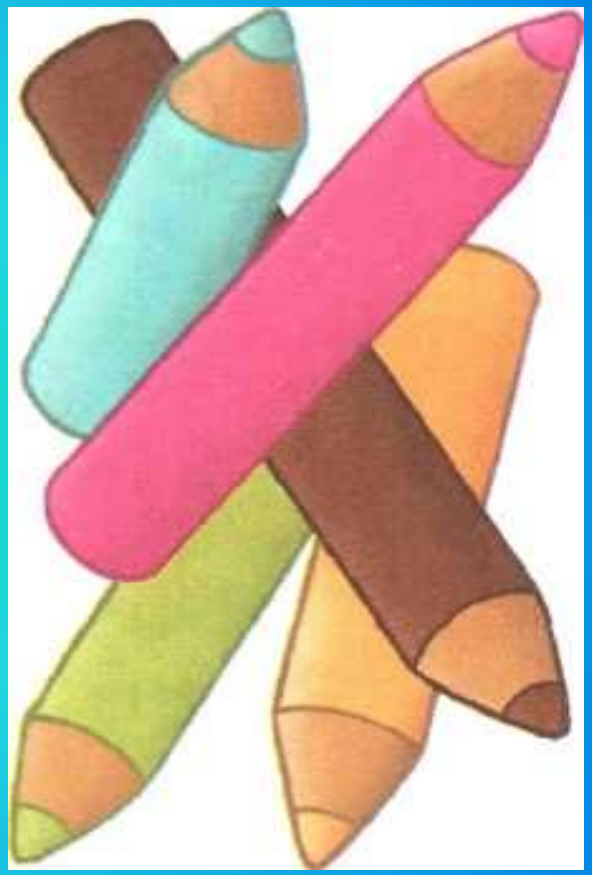

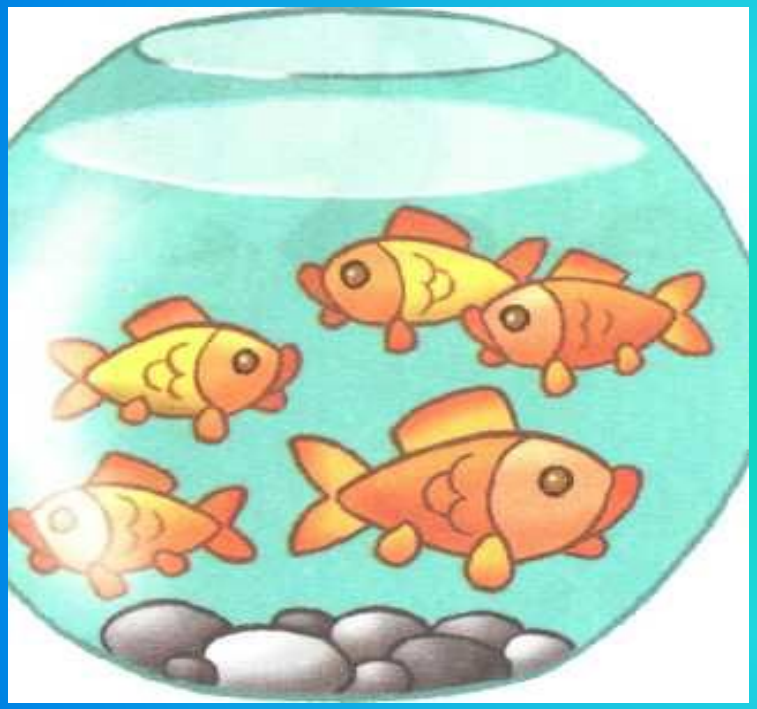

>

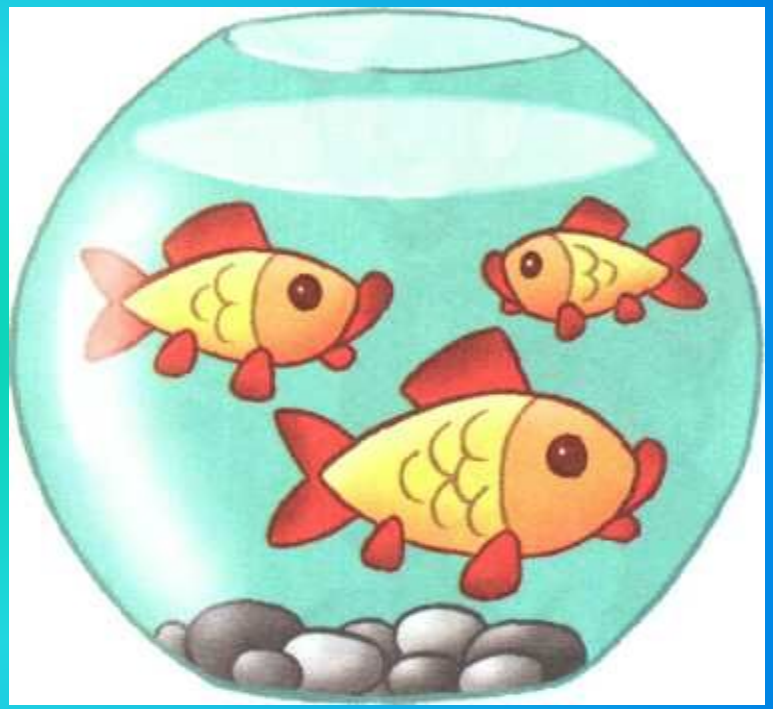

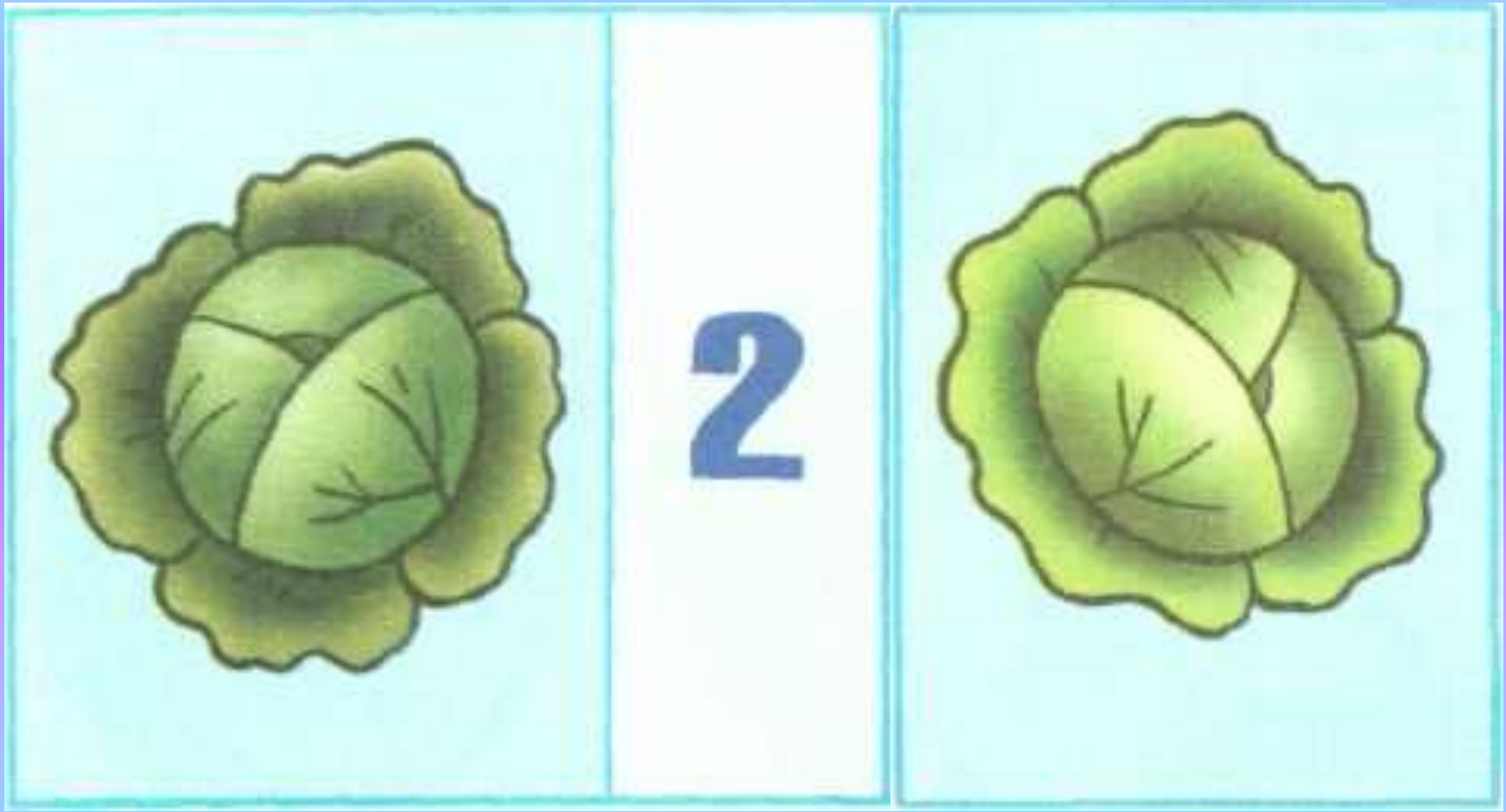
2

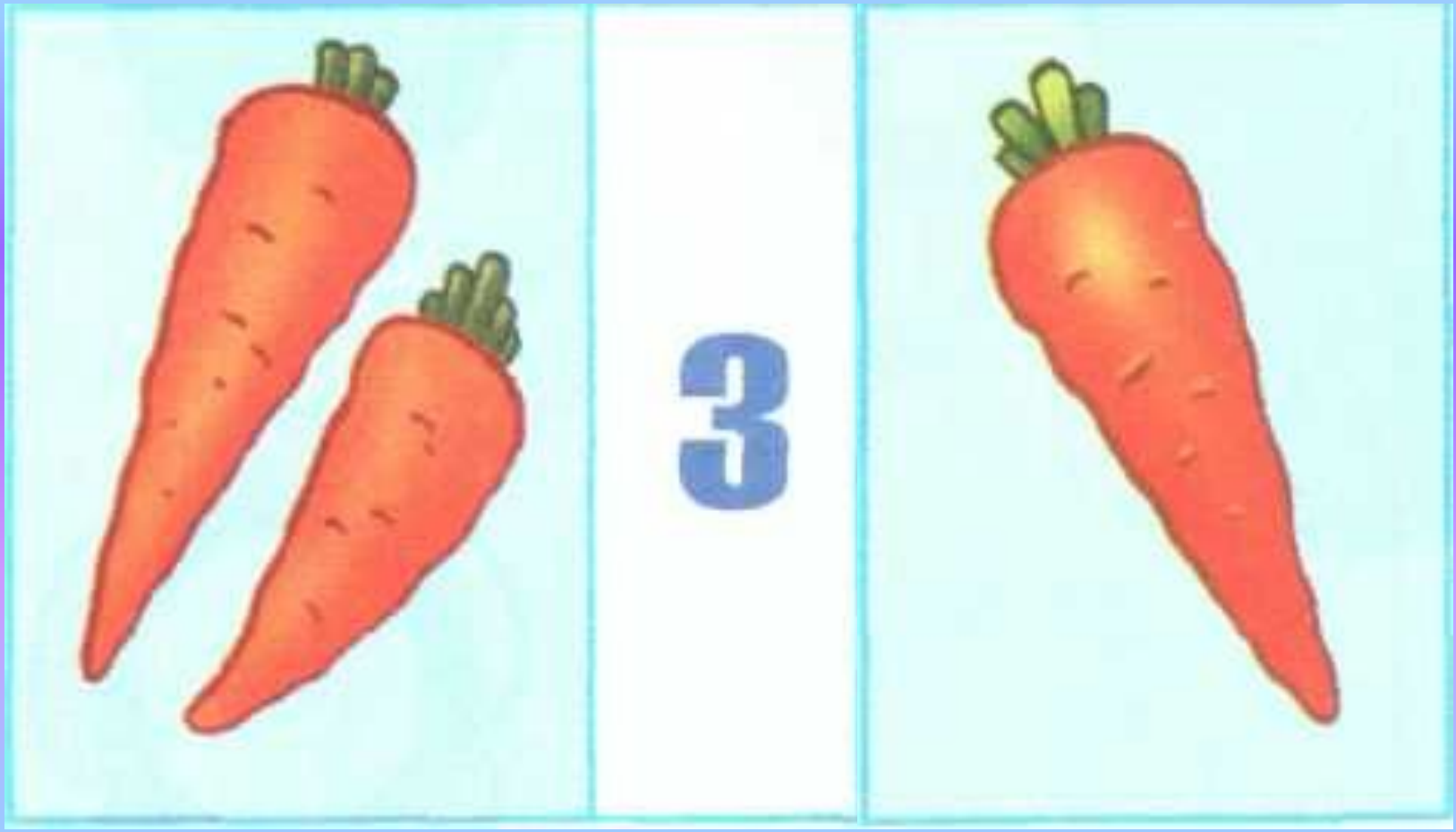
3

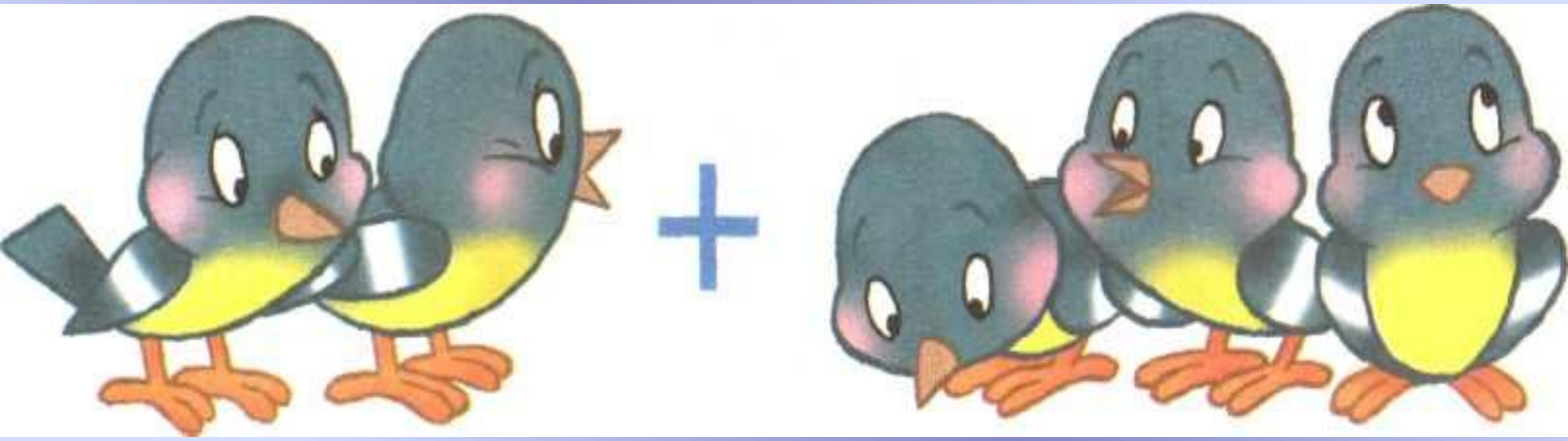

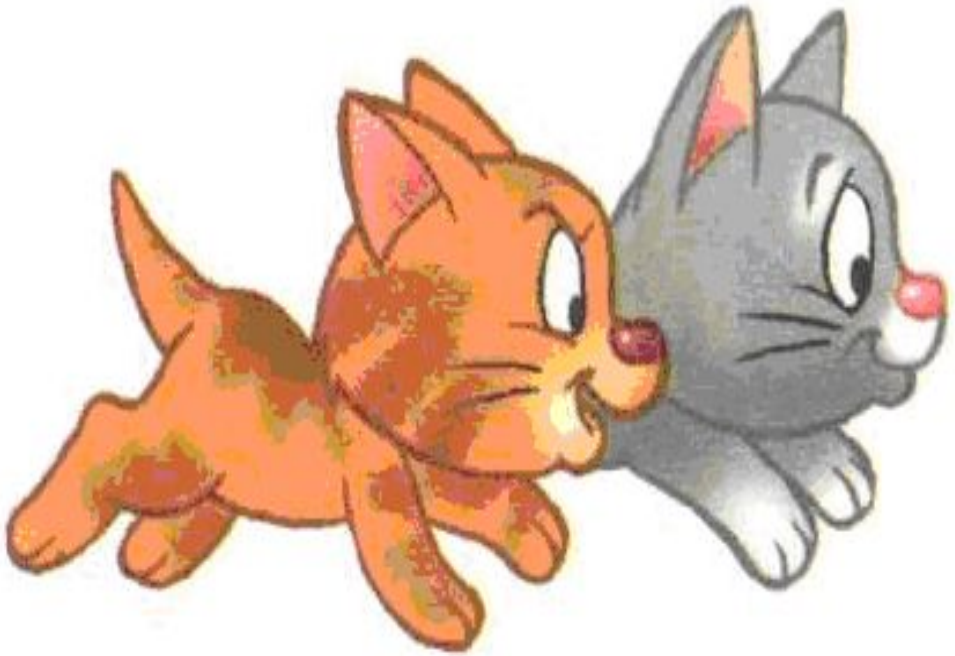

+

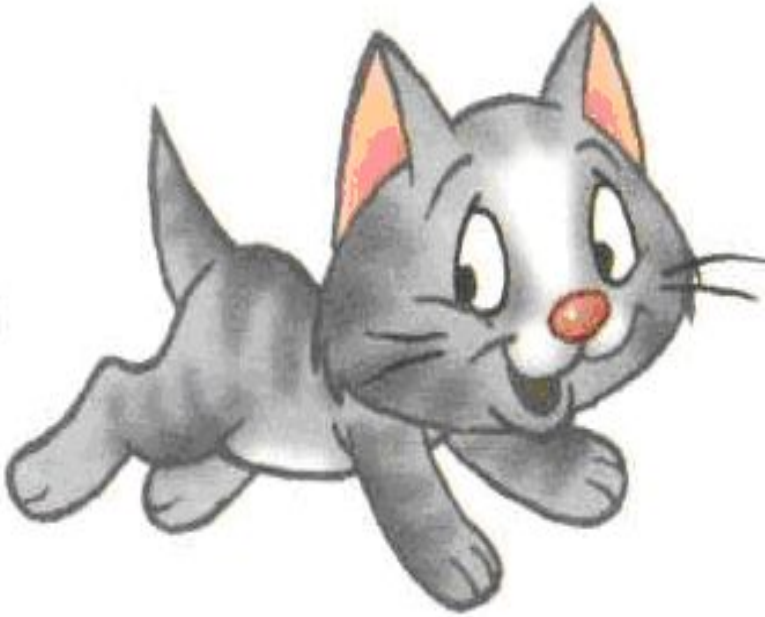

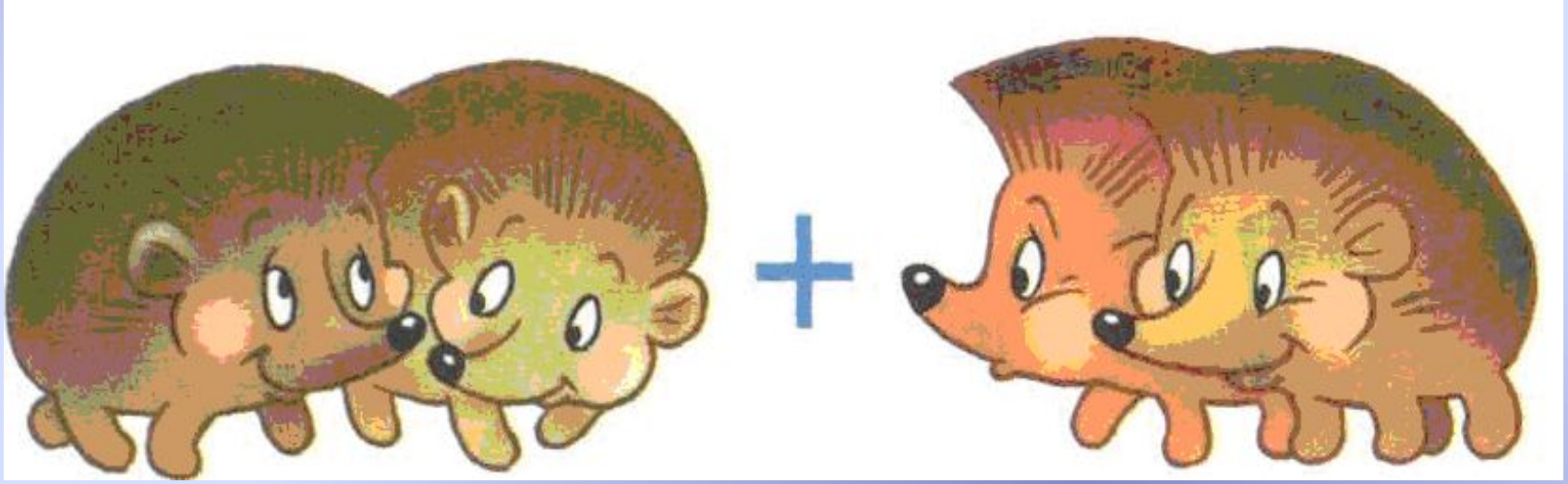

КТО ЕСТЬ КТО?

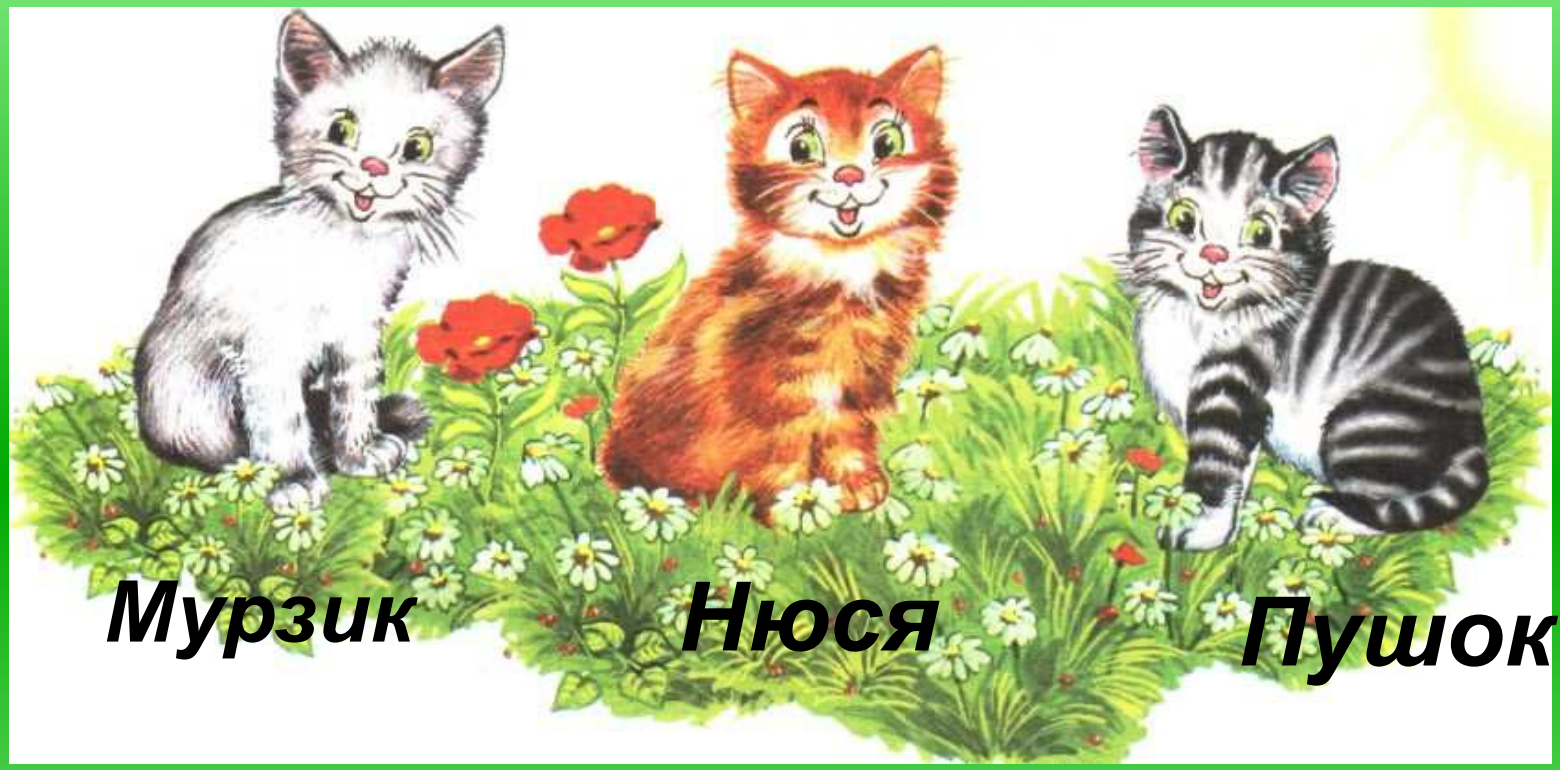

Это Нюся, Пушок и Мурзик.
Нюся и Мурзик не полосатые.
Справа от Нюси сидит Пушок.

КТО ЕСТЬ КТО?

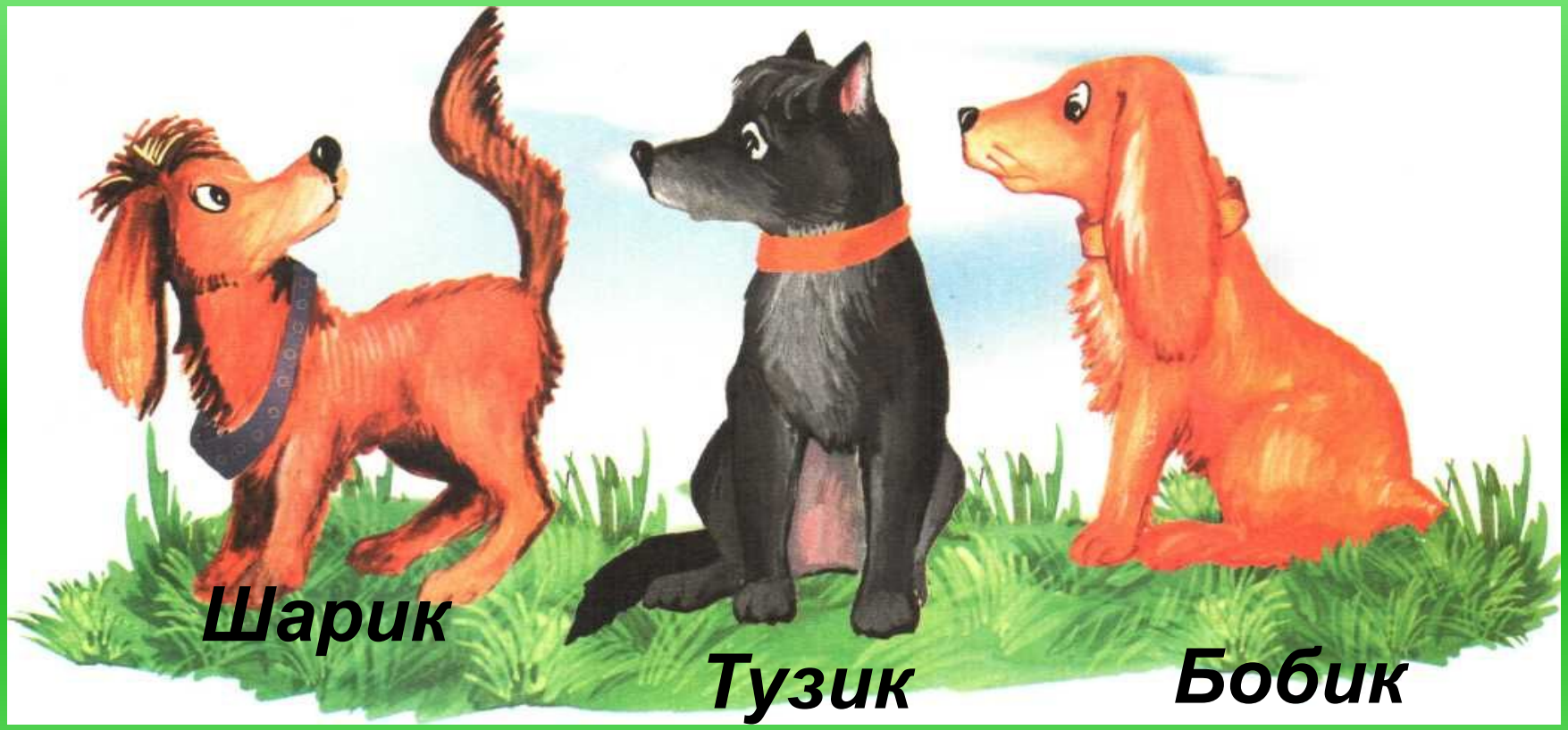

Трёх щенков назвали Бобик, Шарик и Тузик.
У Бобика длинные уши. У Шарика длинный хвост.
А Тузик сидит в середине.

КТО ЕСТЬ КТО?

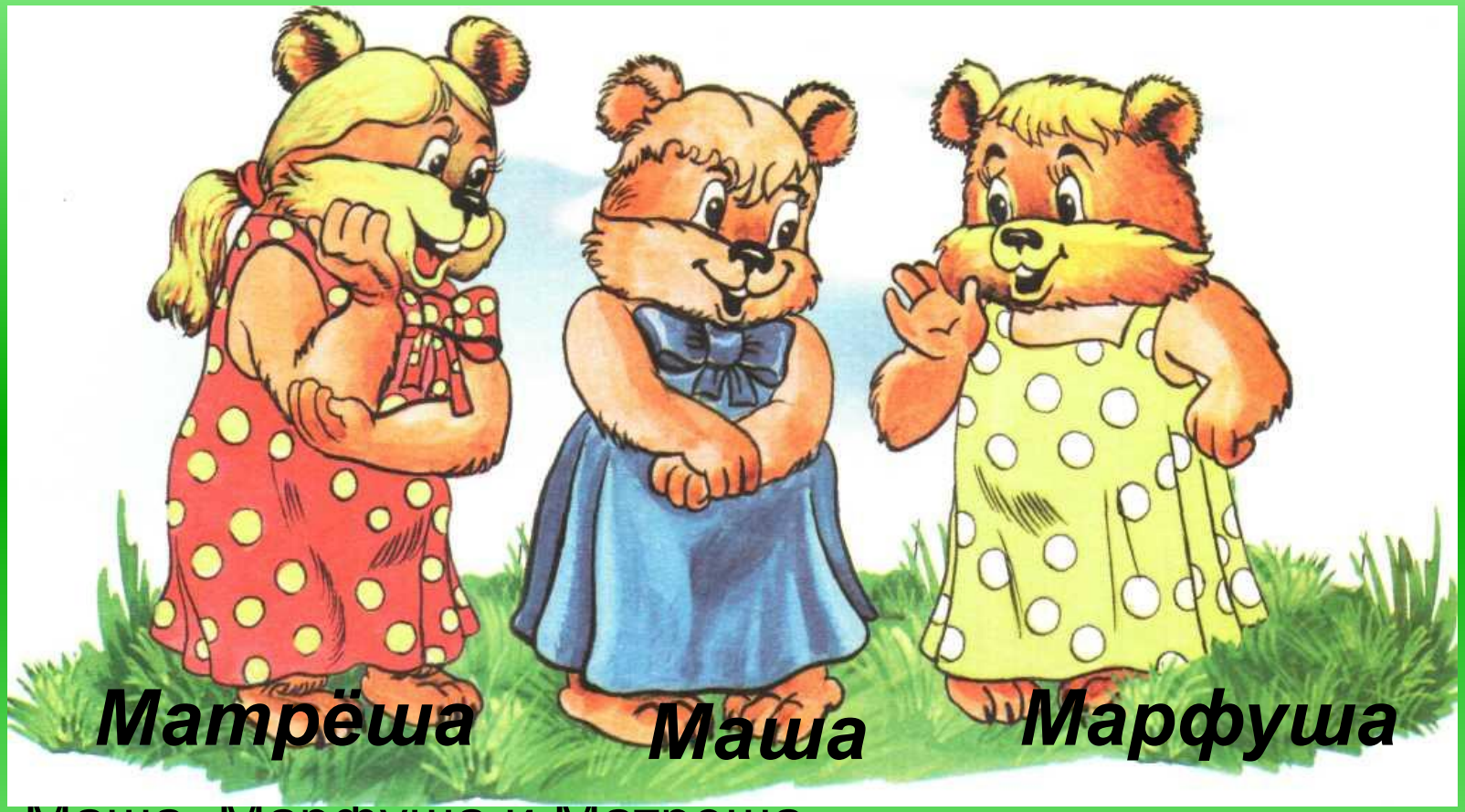

Это Маша, Марфуша и Матреша.
Маша с бантиком.
У Матрёши платье в горошек.
А слева от Марфуши стоит Маша.

Составьте запись по рисунку.

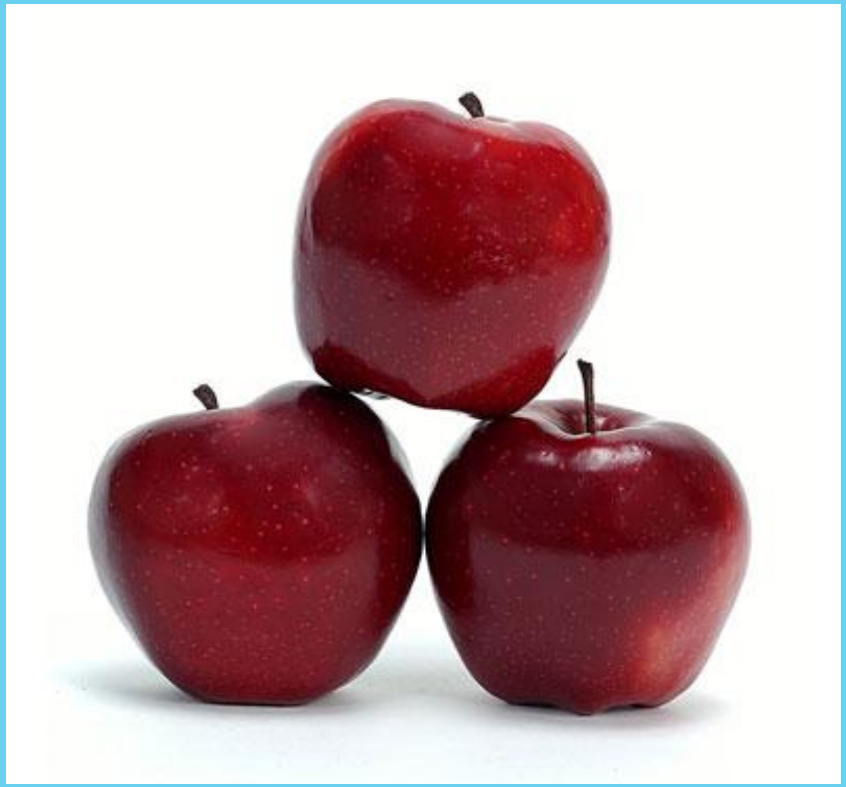

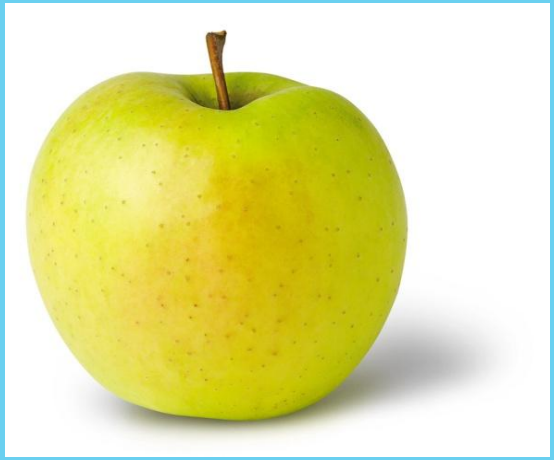

3+1=4

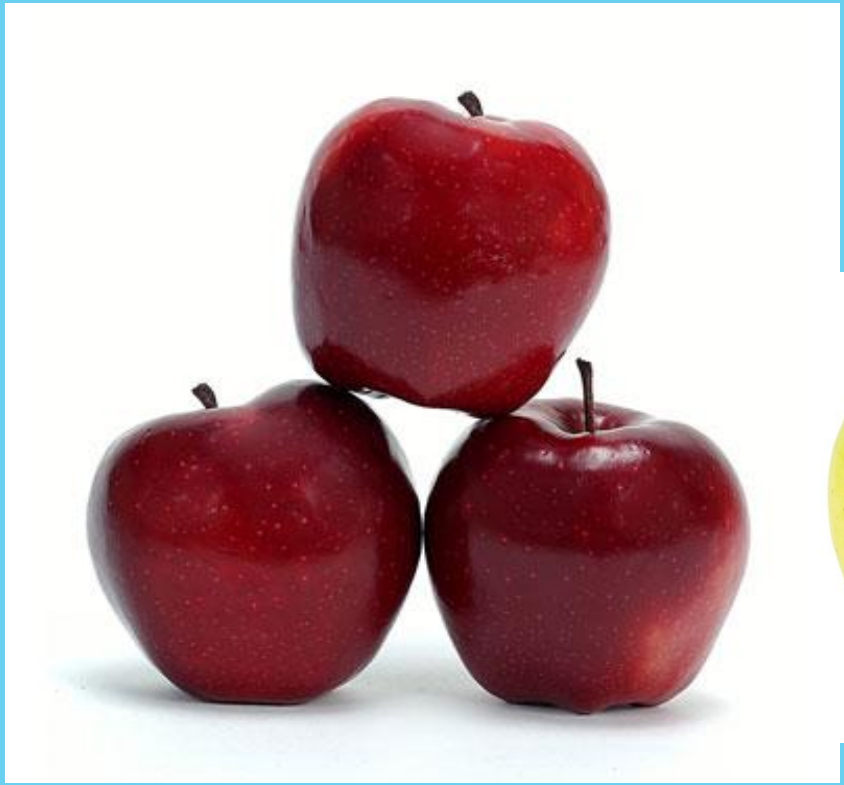

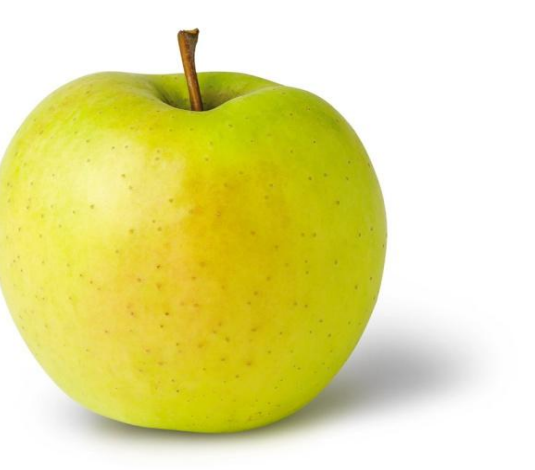

Составьте запись по рисунку.

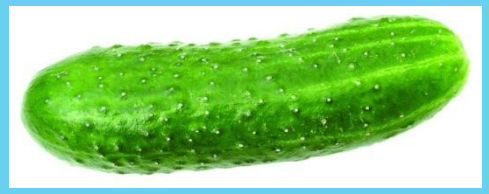

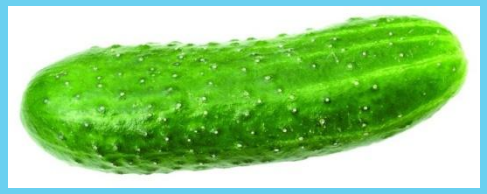

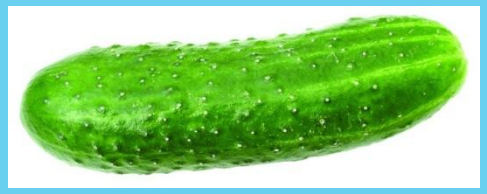

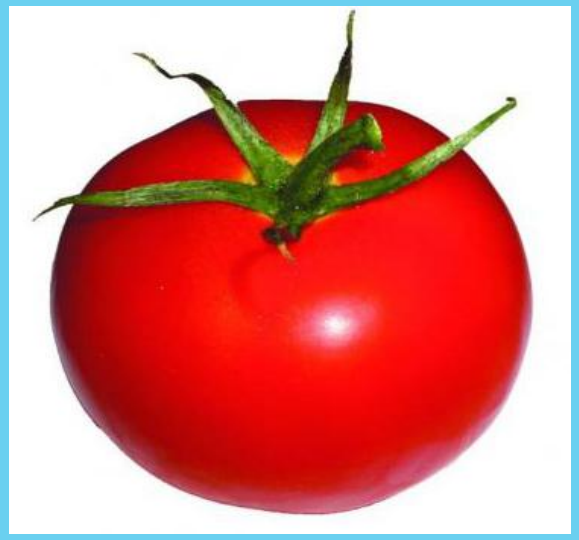

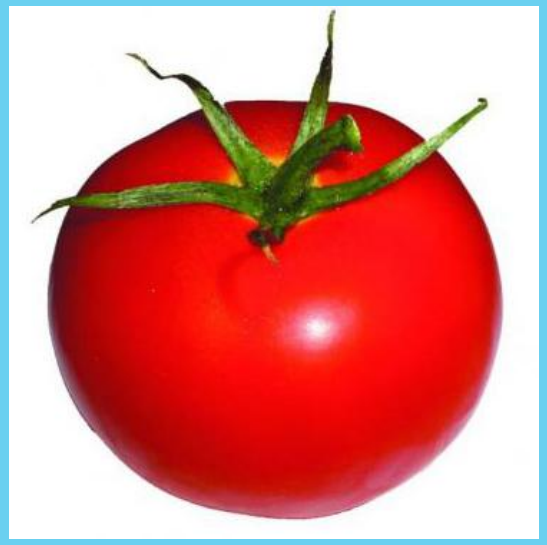

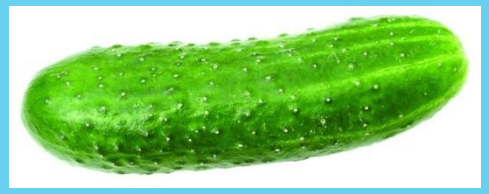

1+4=5

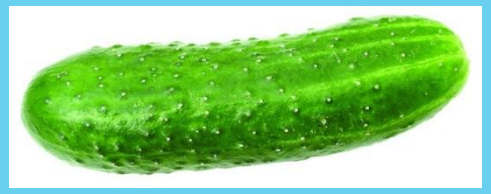

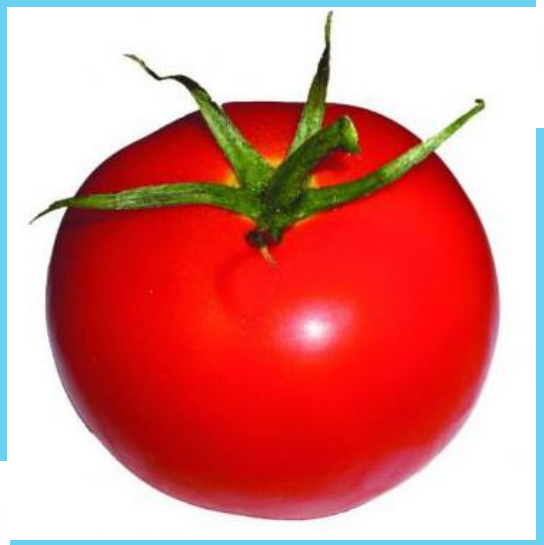

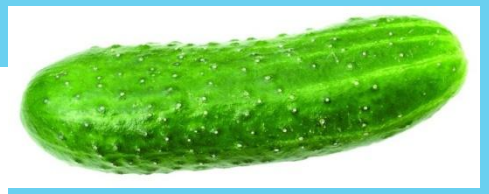

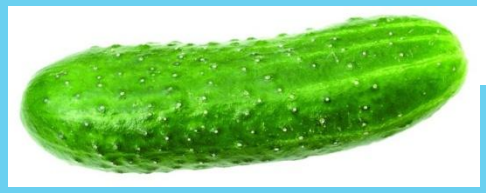

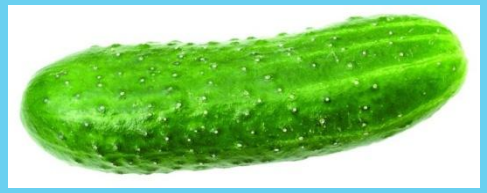

Компоненты сложения.

1+4=5

1 - **слагаемое**

4 - **слагаемое**

1+4 – **сумма**

5 – **результат сложения, сумма.**

Сумма чисел 1 и 4 равна 5.

Назовите компоненты сложения.

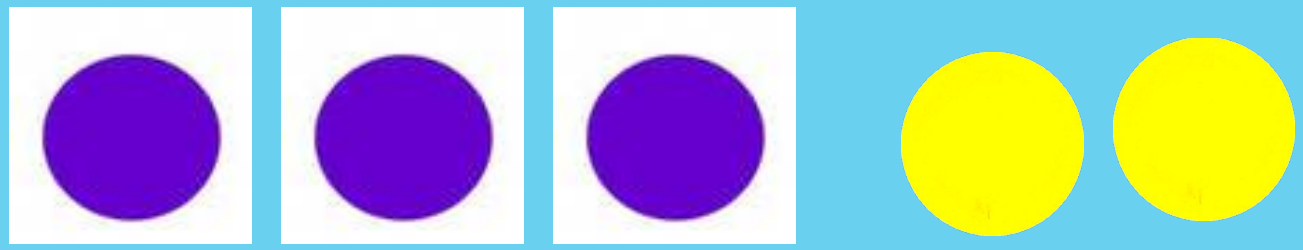

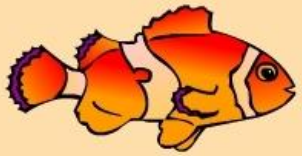

Сумма

$$3 + 2 = 5$$

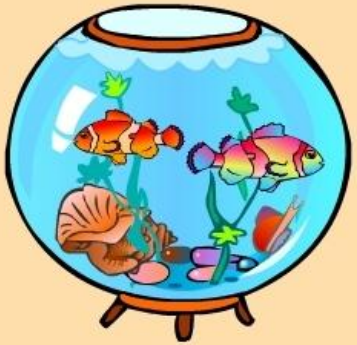

Слагаемое Слагаемое Сумма

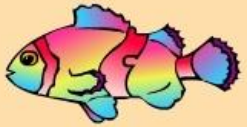

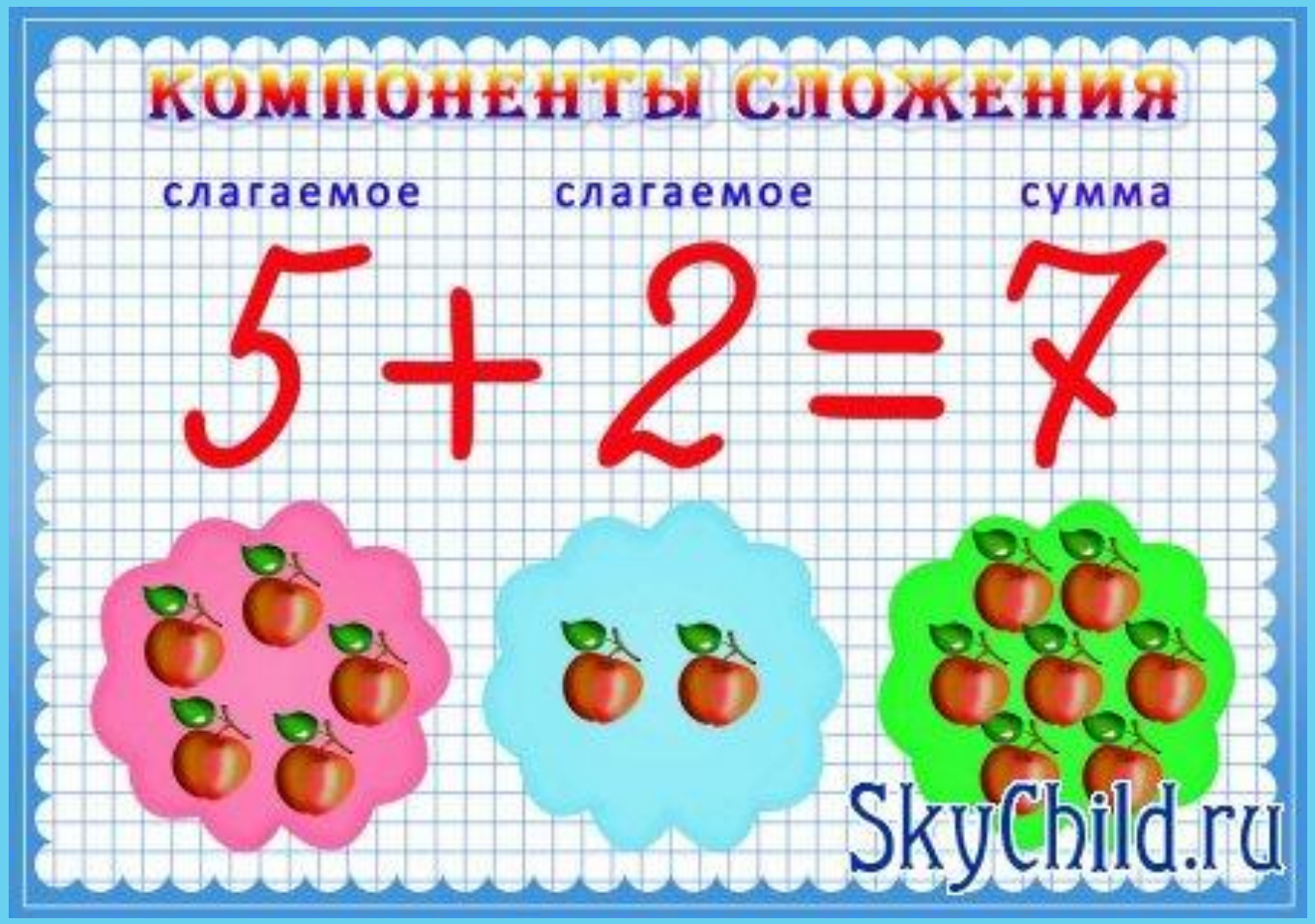
КОМПОНЕНТЫ СЛОЖЕНИЯ
слагаемое
слагаемое
сумма
5 + 2 = 7
SkyChild.ru

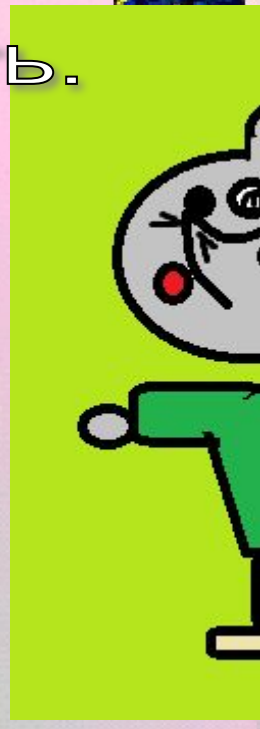

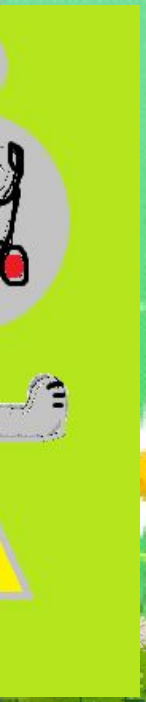

В тёплом маленьком домишке
Жили серенькие мышки:
Мышка - сын и мышка - мать.
Их нетрудно сосчитать.

1+ 1= 2

FedotovA

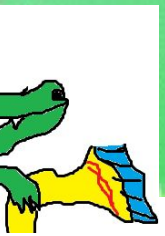

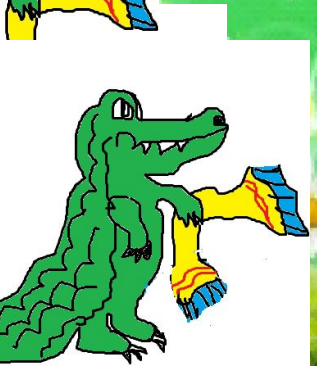

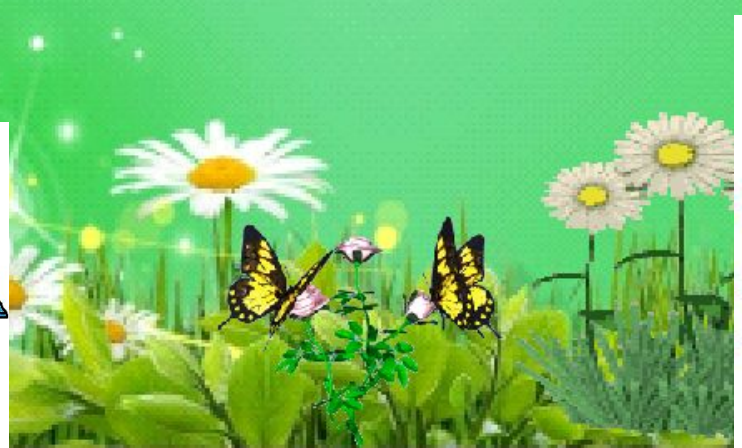

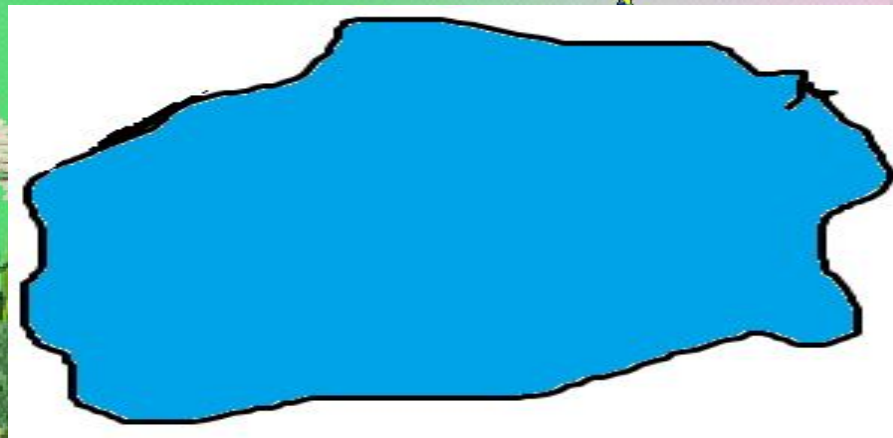

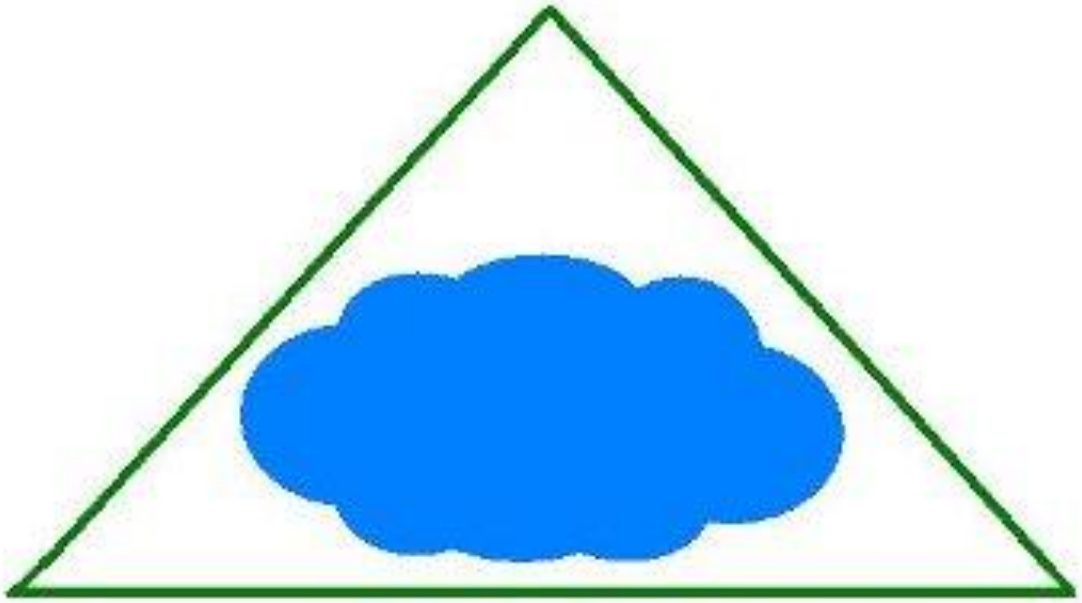

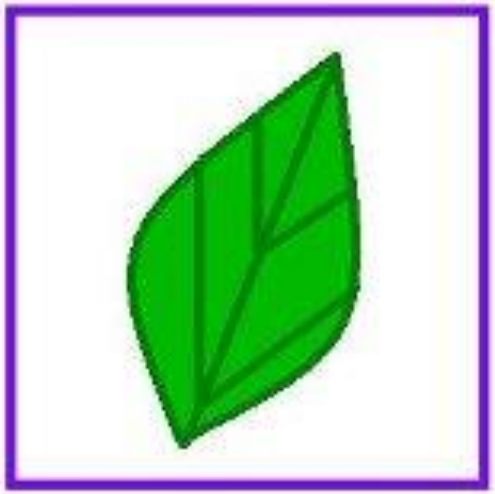

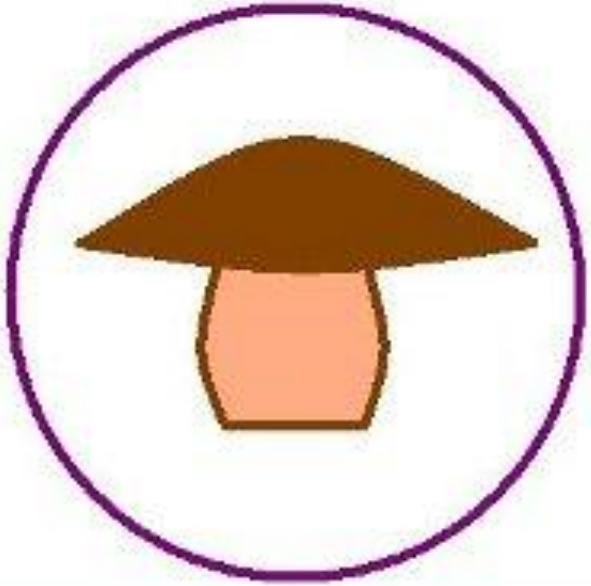

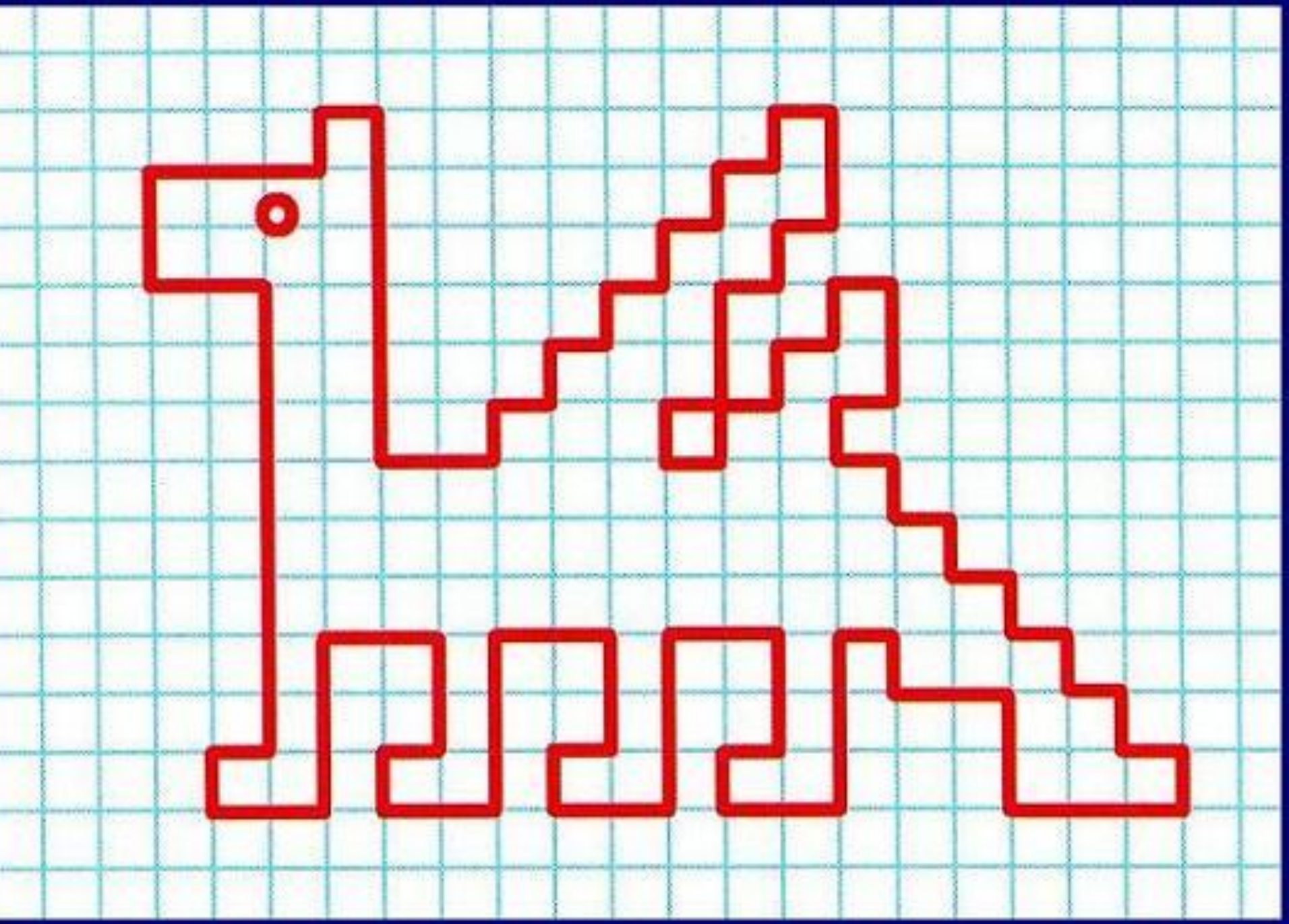

Один крокодильчик пошёл искупаться,
Потом ещё два поспешили за братцем.
Пока они вместе все будут нырять,
Давайте попробуем их сосчитать

1+2=3