Урок - сказка

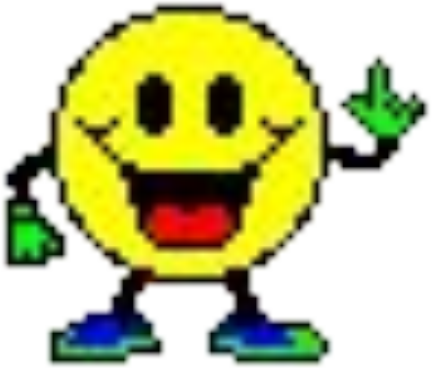

Считай, смекай, решай, В беде друзей не оставляй!

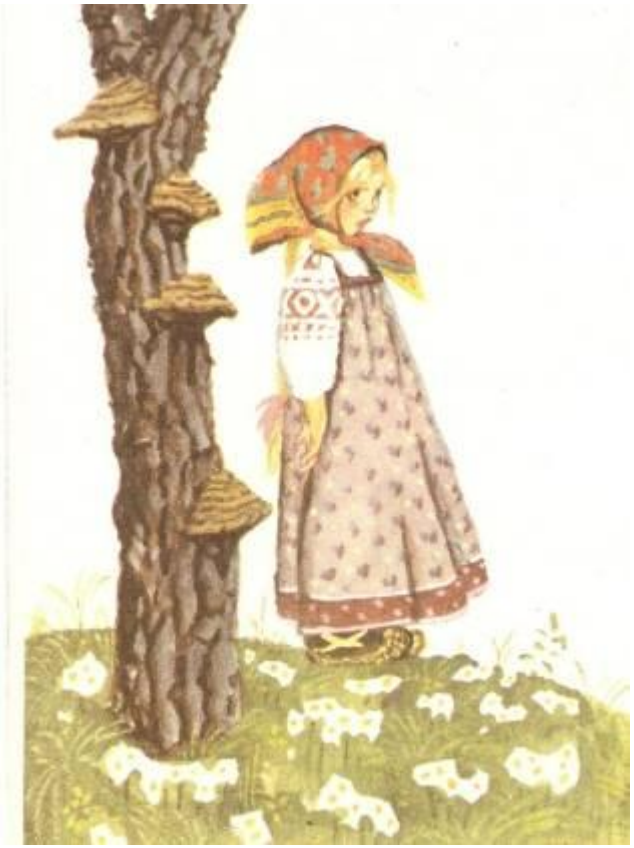

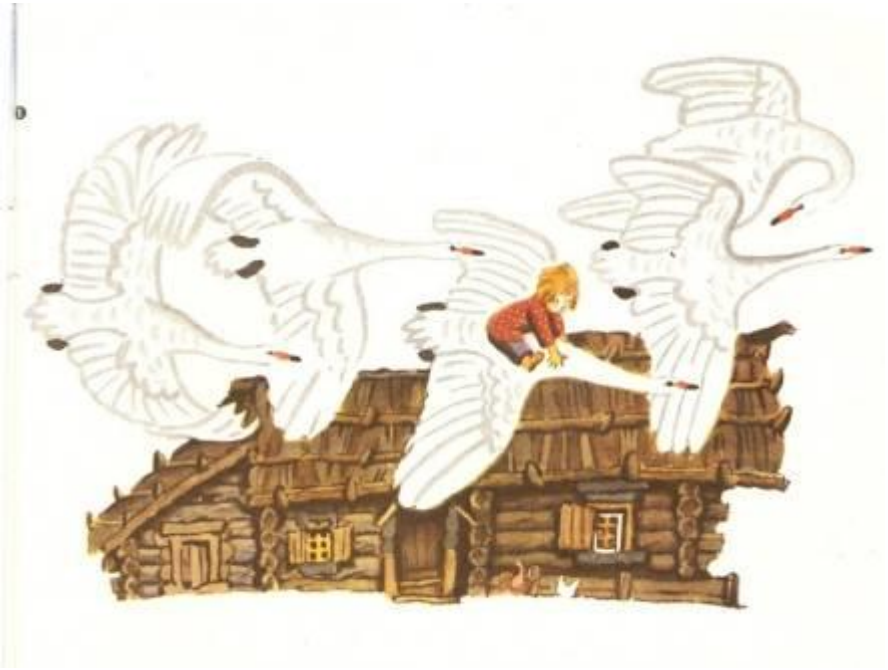

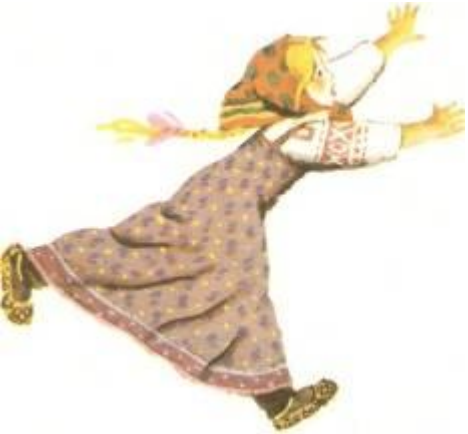

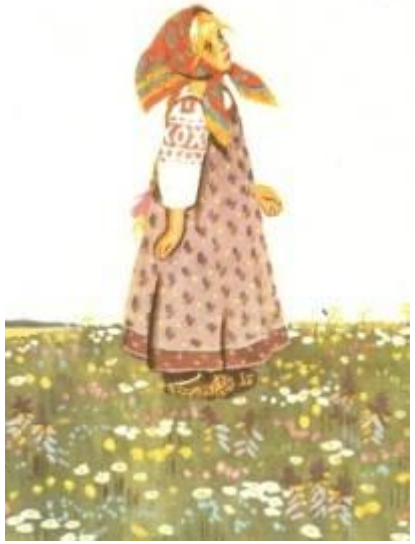

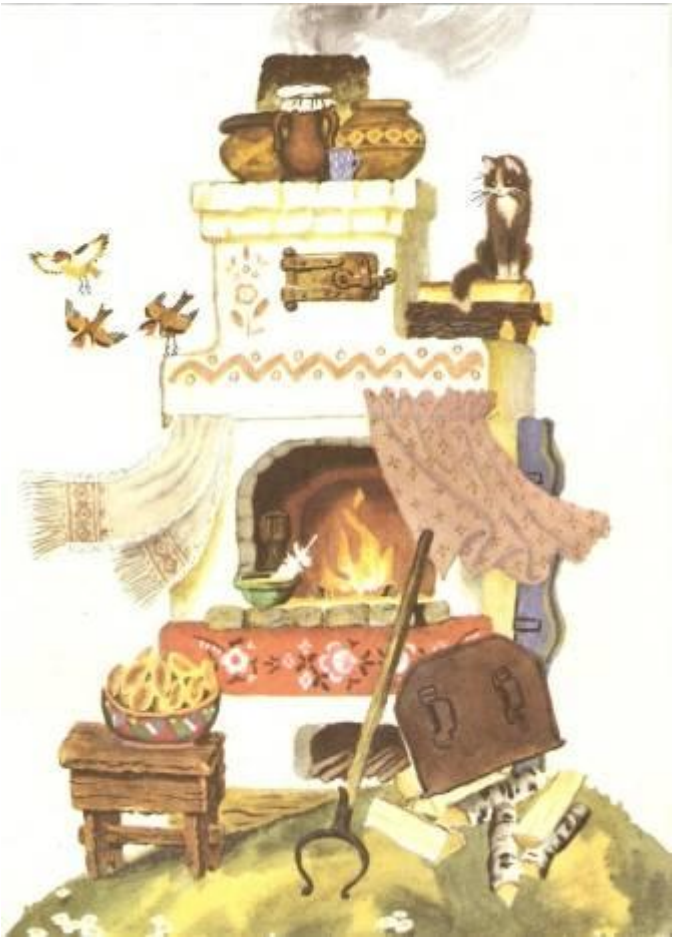

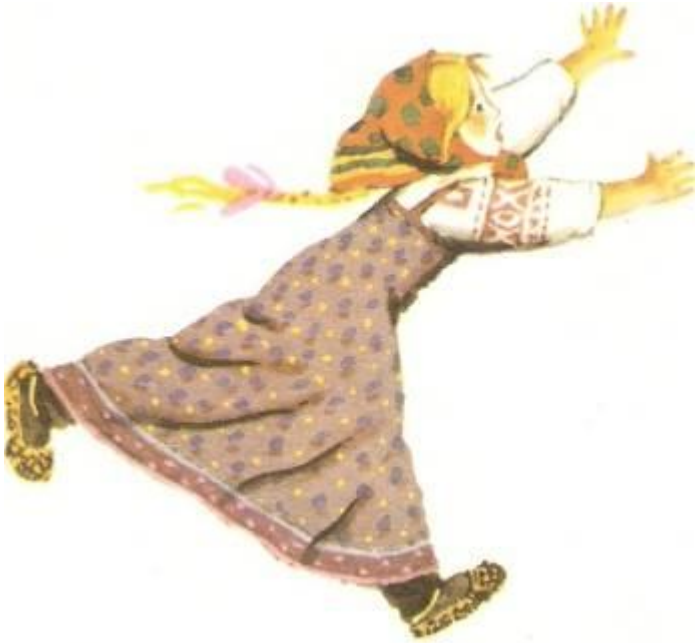

Испекла я 18 ржаных пирожков, а пшеничных в 3 раза больше. Сколько всего пирожков я испекла?

38:2=

30x3=

13x0=

48:3=

100:10=

12x6=

84:2=

85:5=

99:33=

14x3=

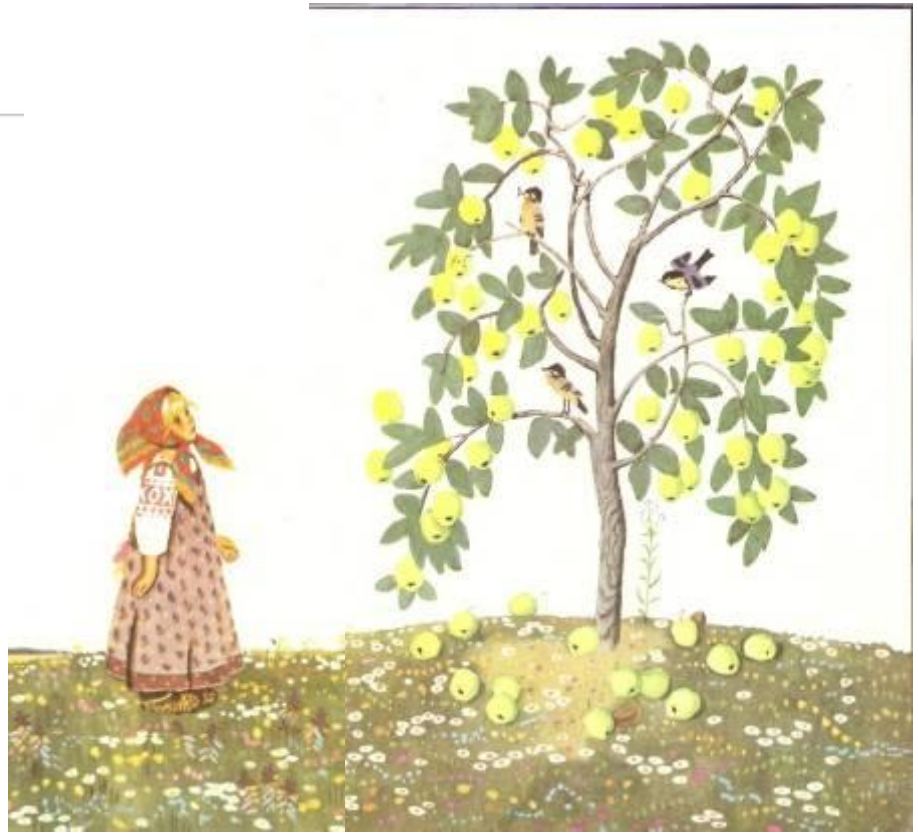

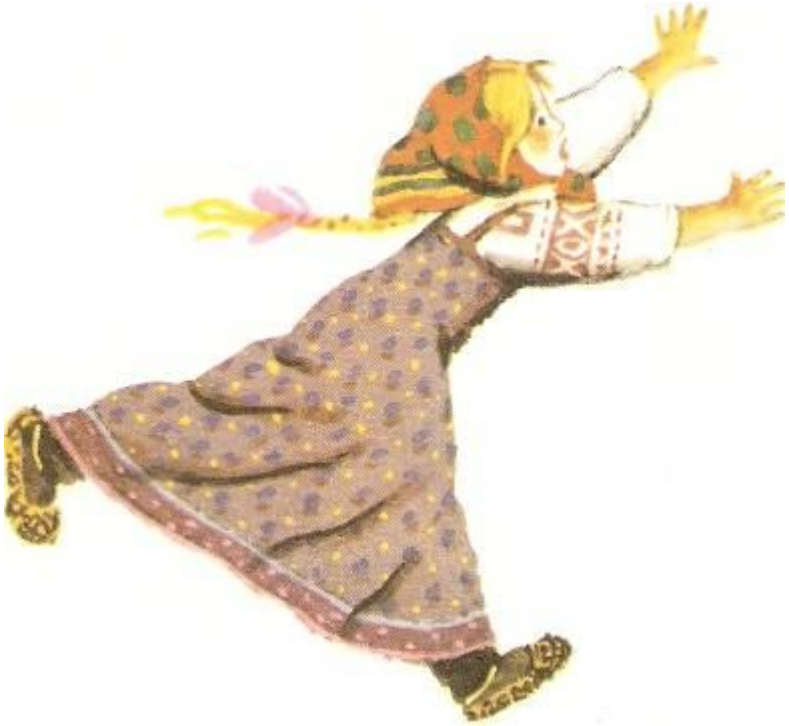

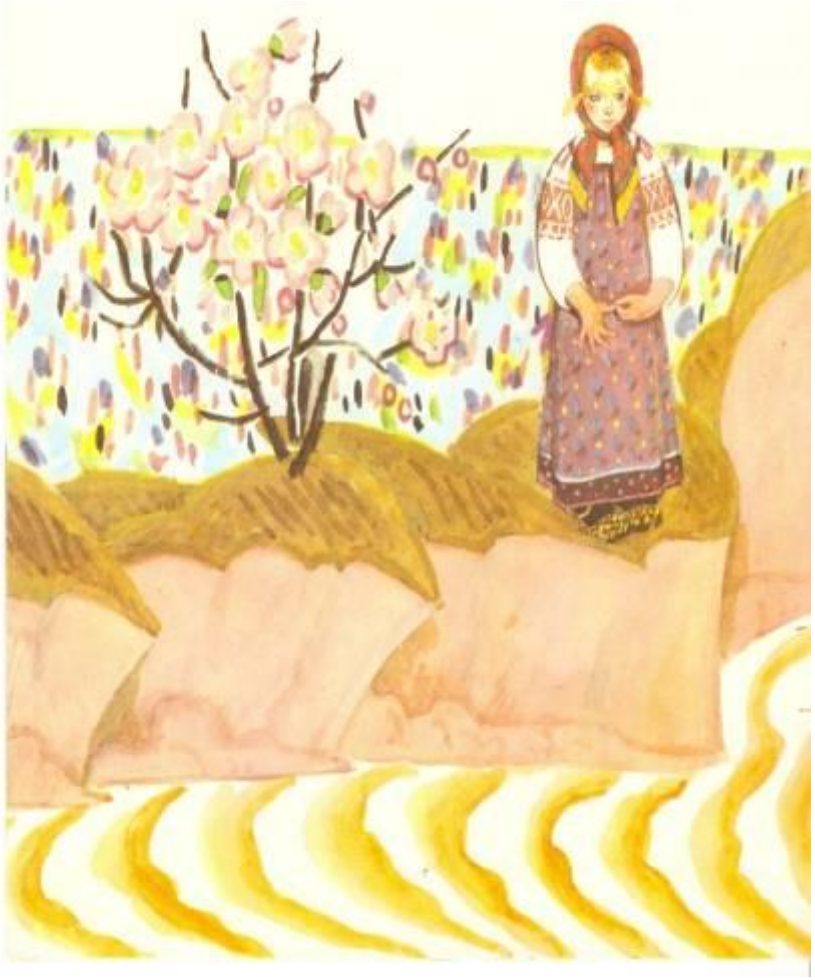

Дети в столовой за завтраком выпили 81 стакан молока, а киселя в 3 раза меньше. Сколько всего стаканов молока и киселя выпили дети?

Выберите правильное решение

(81 – 3) + 81=

(81 : 3) + 81=

81 : 3 =

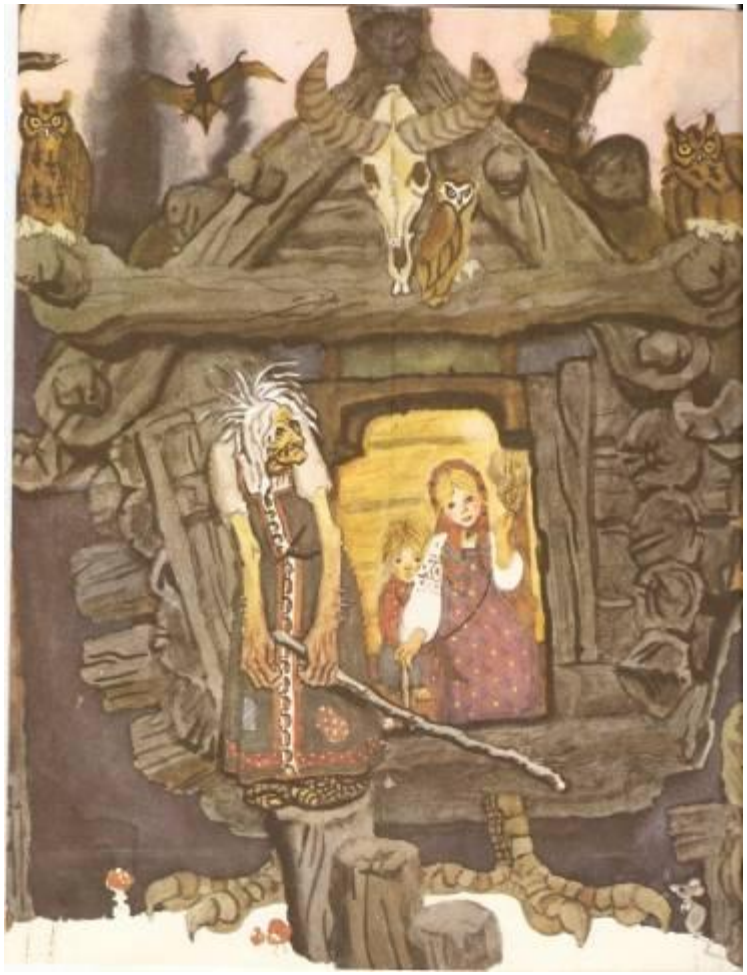

Спряди нить длиною 960 сантиметров

А сколько это будет метров и дециметров?

Физминутка

Вышла мышка как-то раз

За Машу пряжу прясть.

Куделька уменьшается,

Нитка прибавляется.

Вот раздался в двери стук,

Убежала мышка вдруг.

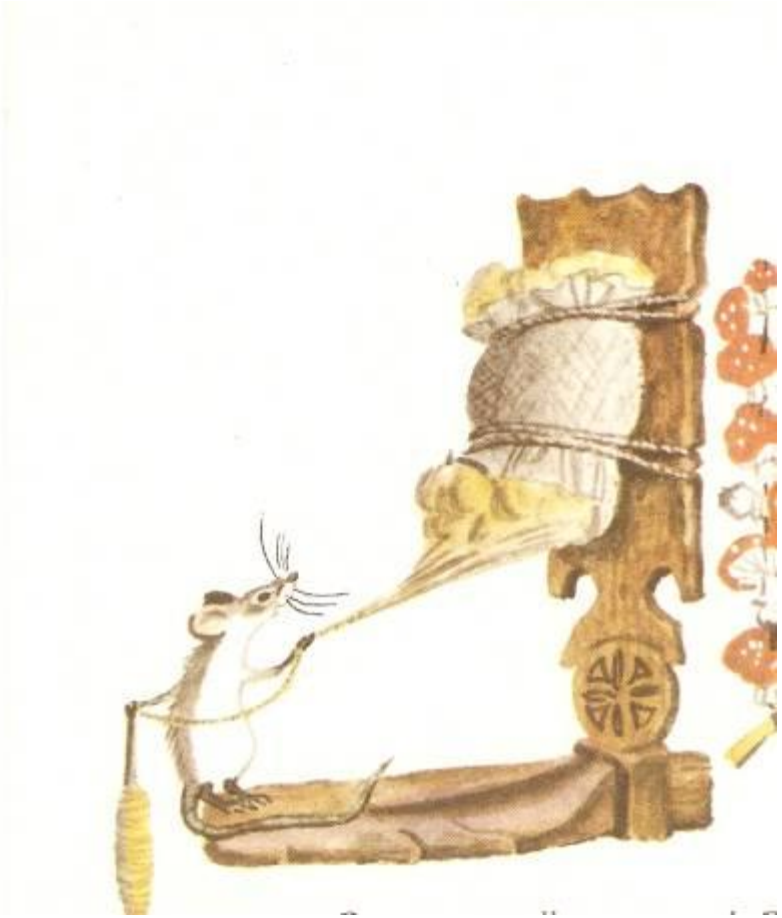

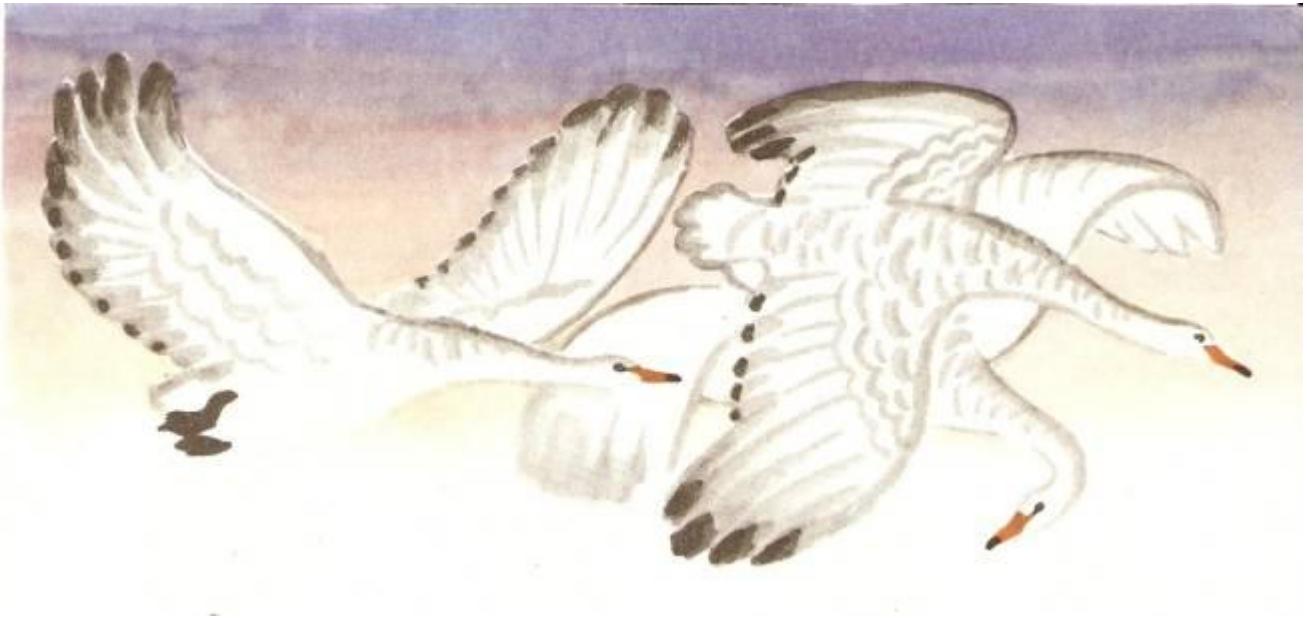

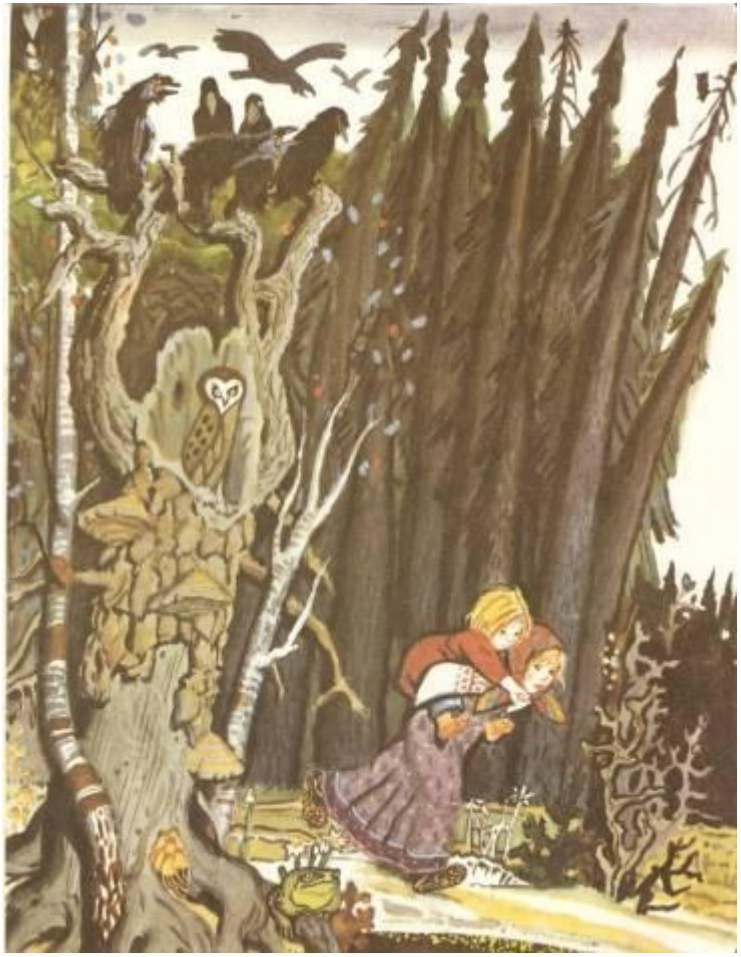

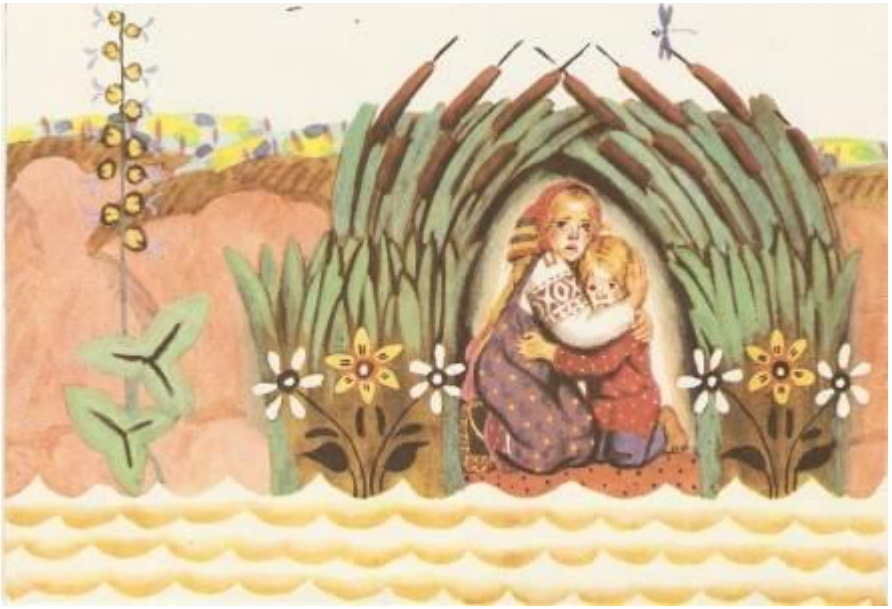

В двухлитровой банке помещается 10 стаканов киселя. Сколько стаканов поместится в пятилитровой банке?

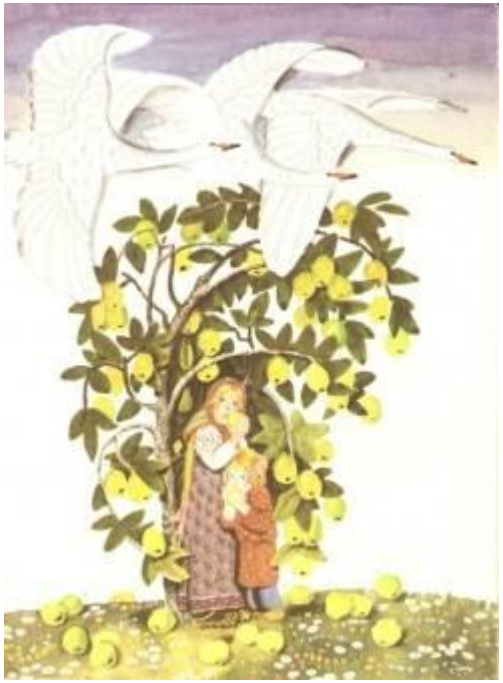

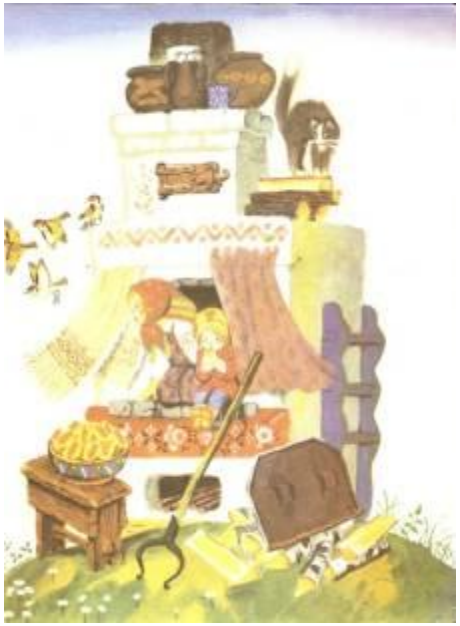

X : 12 = 7

Если на один противень входит 17 пирожков, то сколько пирожков войдет на 5 таких противней?

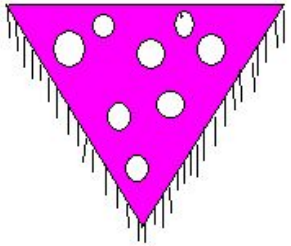

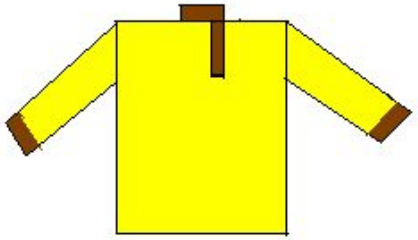

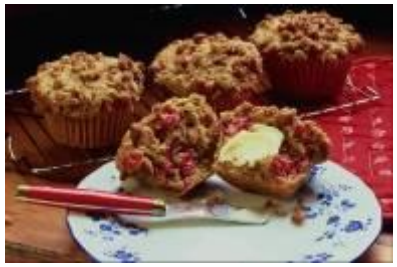

«Машеньке купили платочек за 13 рублей, Ванюшке рубашку – в 4 раза дороже платка и сладостей на 34 рубля. Сколько денег заплатили родители за всю покупку?»

Дружба и добро побеждают зло

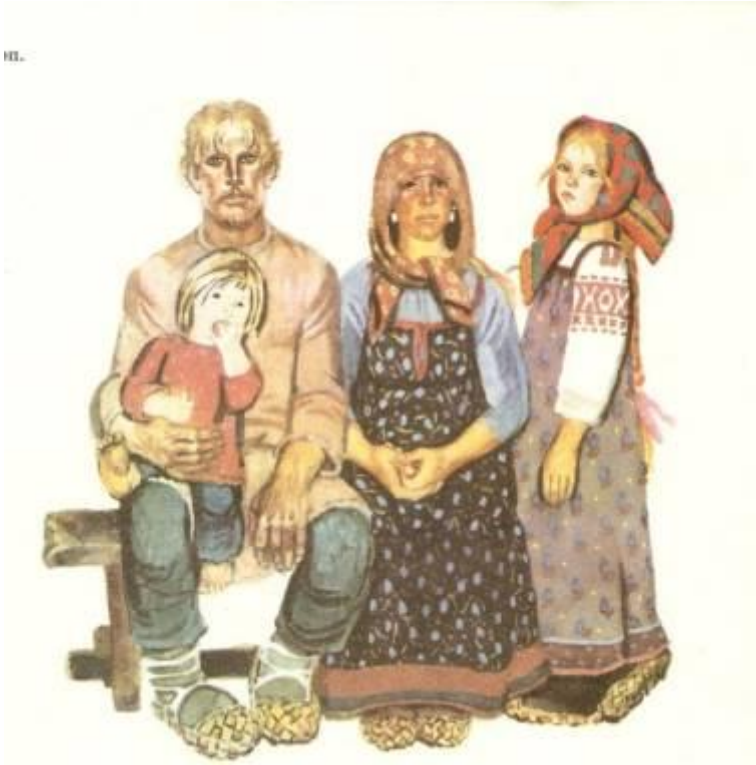