Встало солнышко давно,
Заглянуло к нам в окно,
На урок торопит нас –
Математика сейчас.

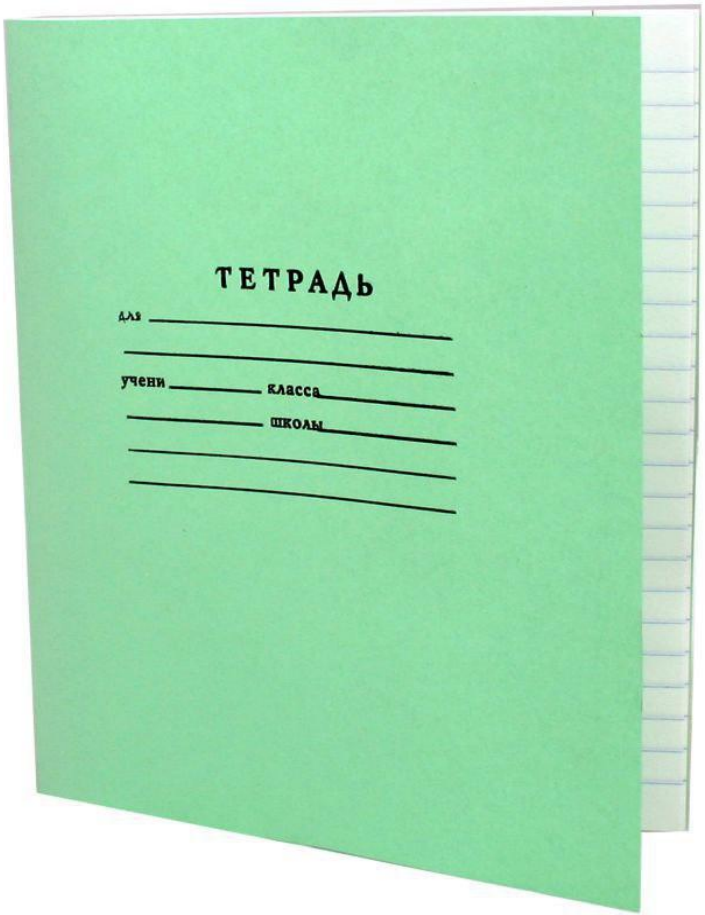
ТЕТРАДЬ
для
учени класса
школы

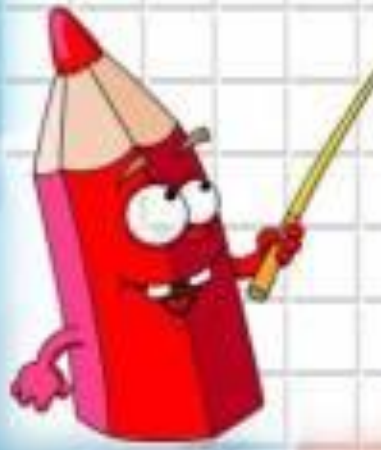

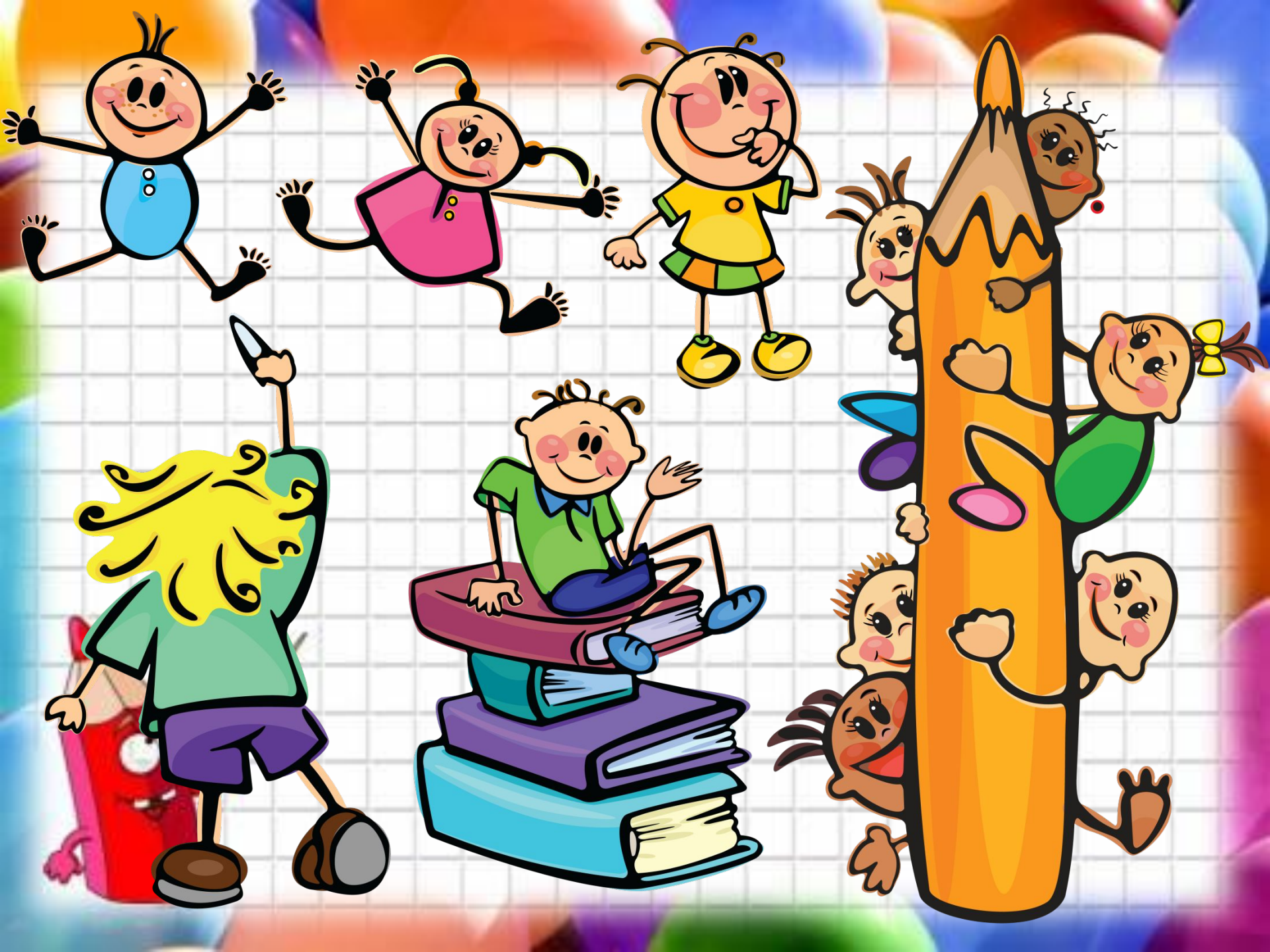

УСТНЫЙ СЧЕТ

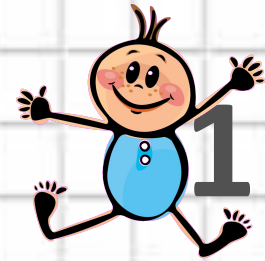

1.

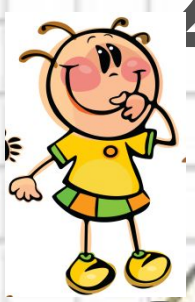

Посчитайка
2.

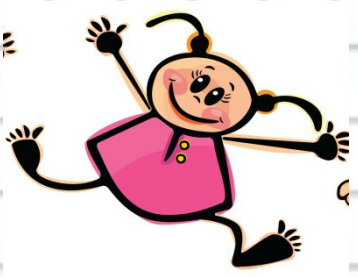

Измеряйка
3.

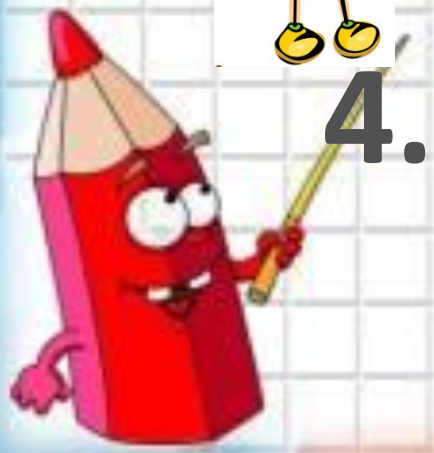

Угадайка
4.

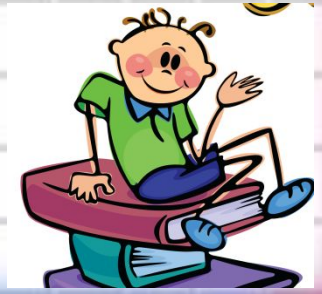

Размышляйка

ПОСЧИТАЕМ ОТ 1 ДО 20

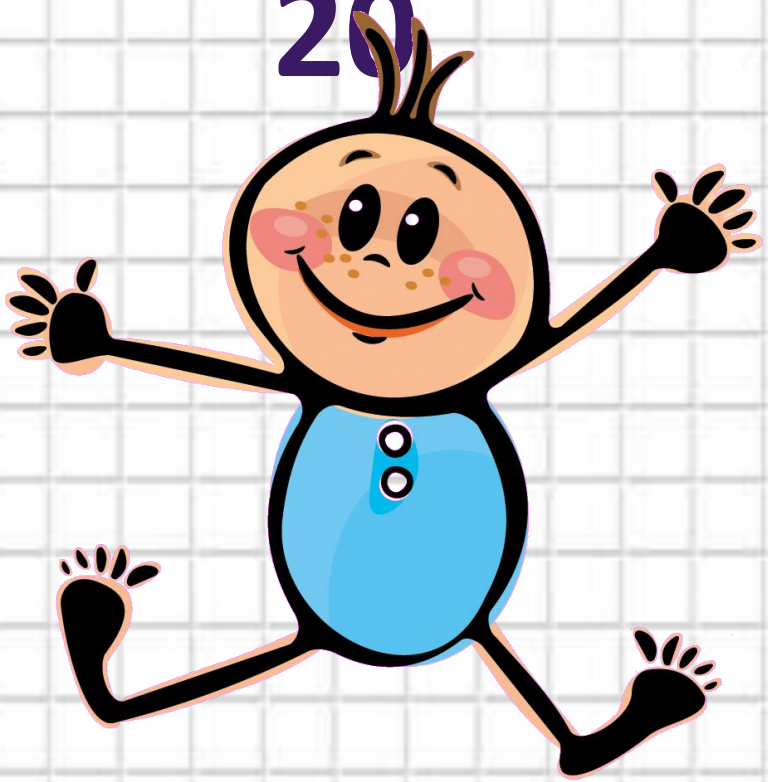

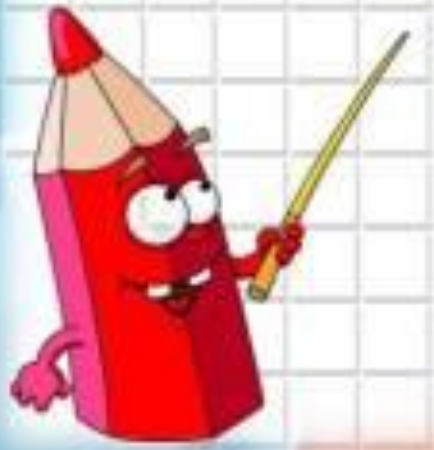

ИЗМЕРЯЕМ

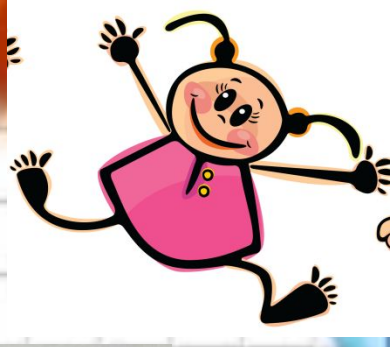

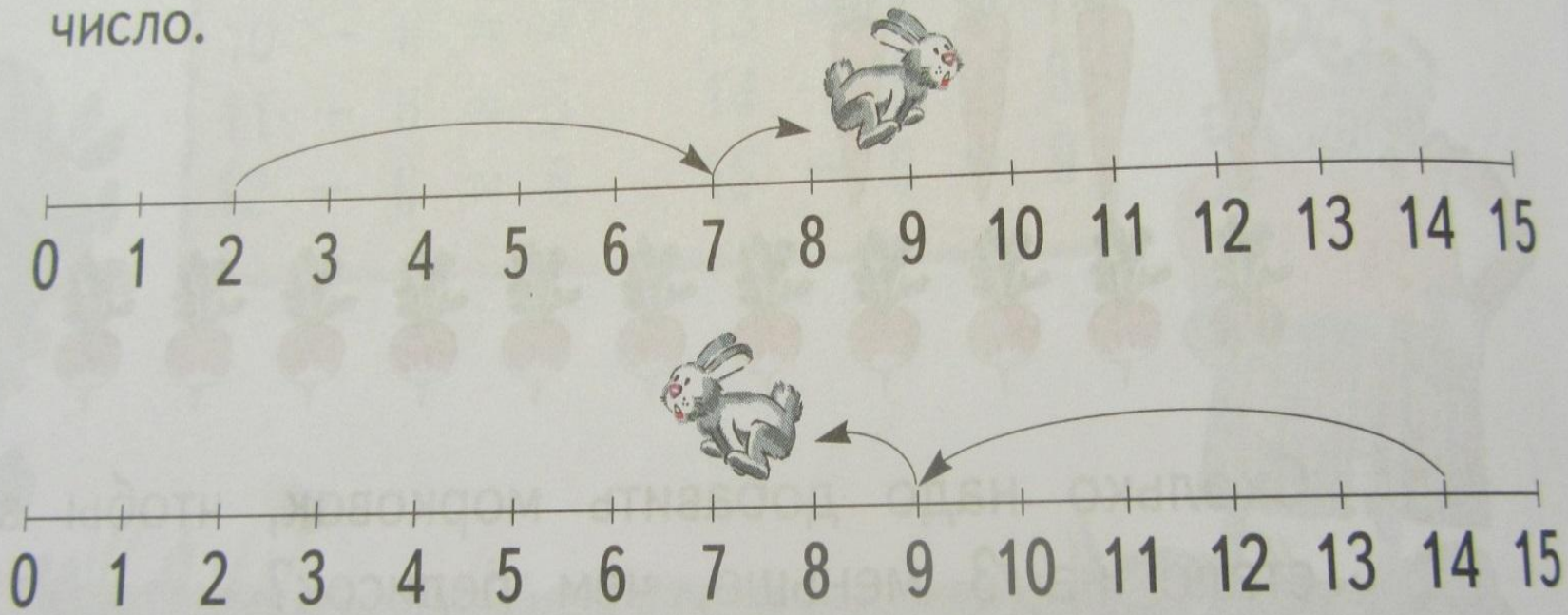

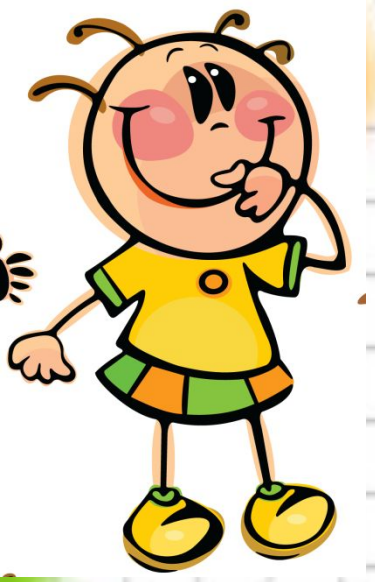

На рисунке показана длина прыжка Зайца. Где приземлится Заяц, сделав второй прыжок? Назови число.

УГАДАЕ

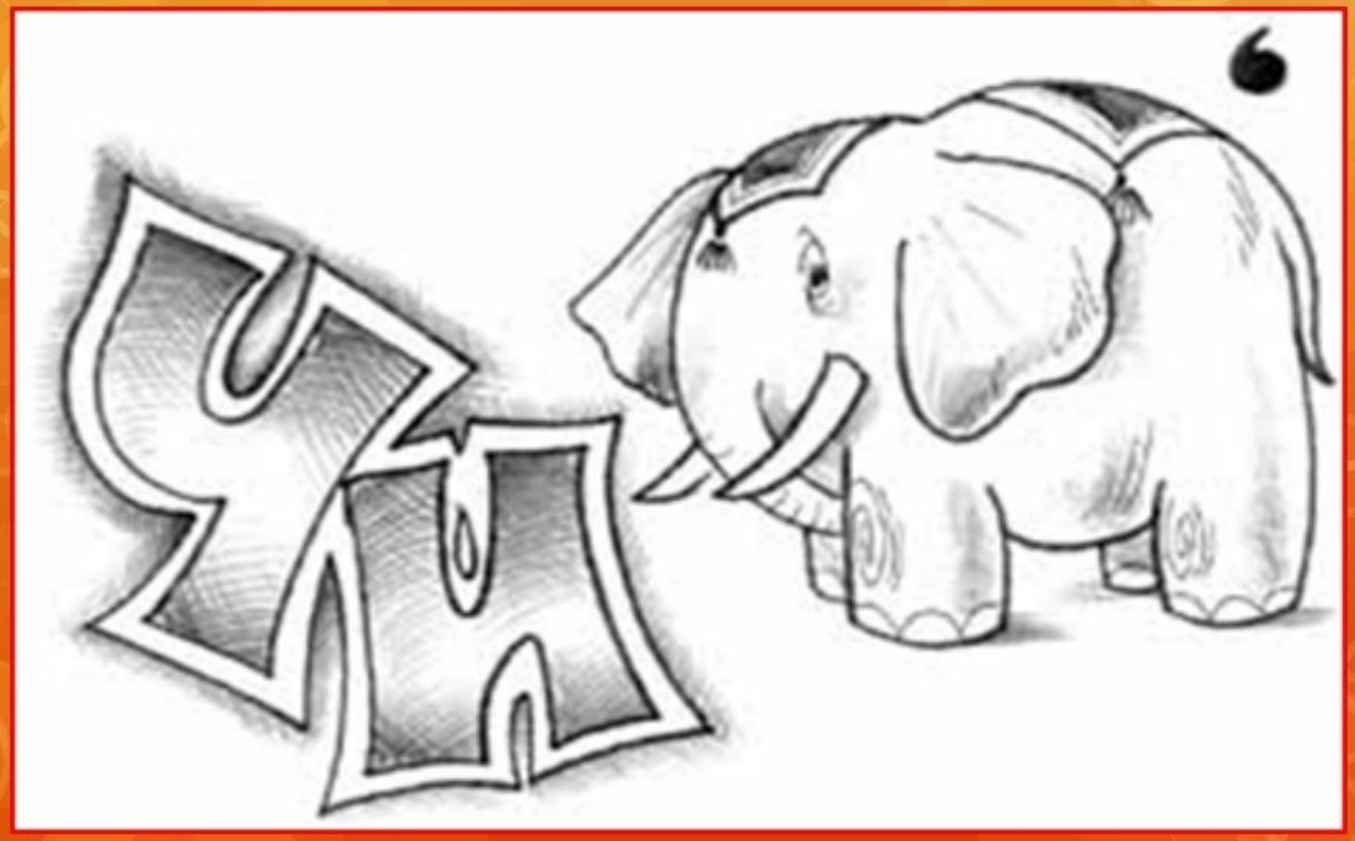

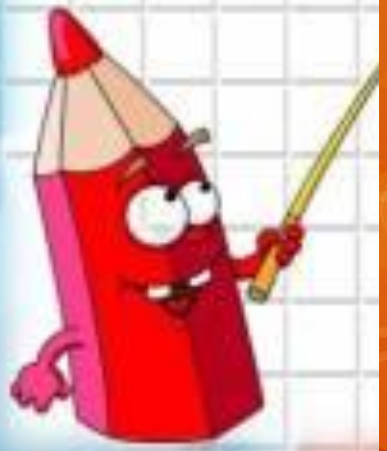

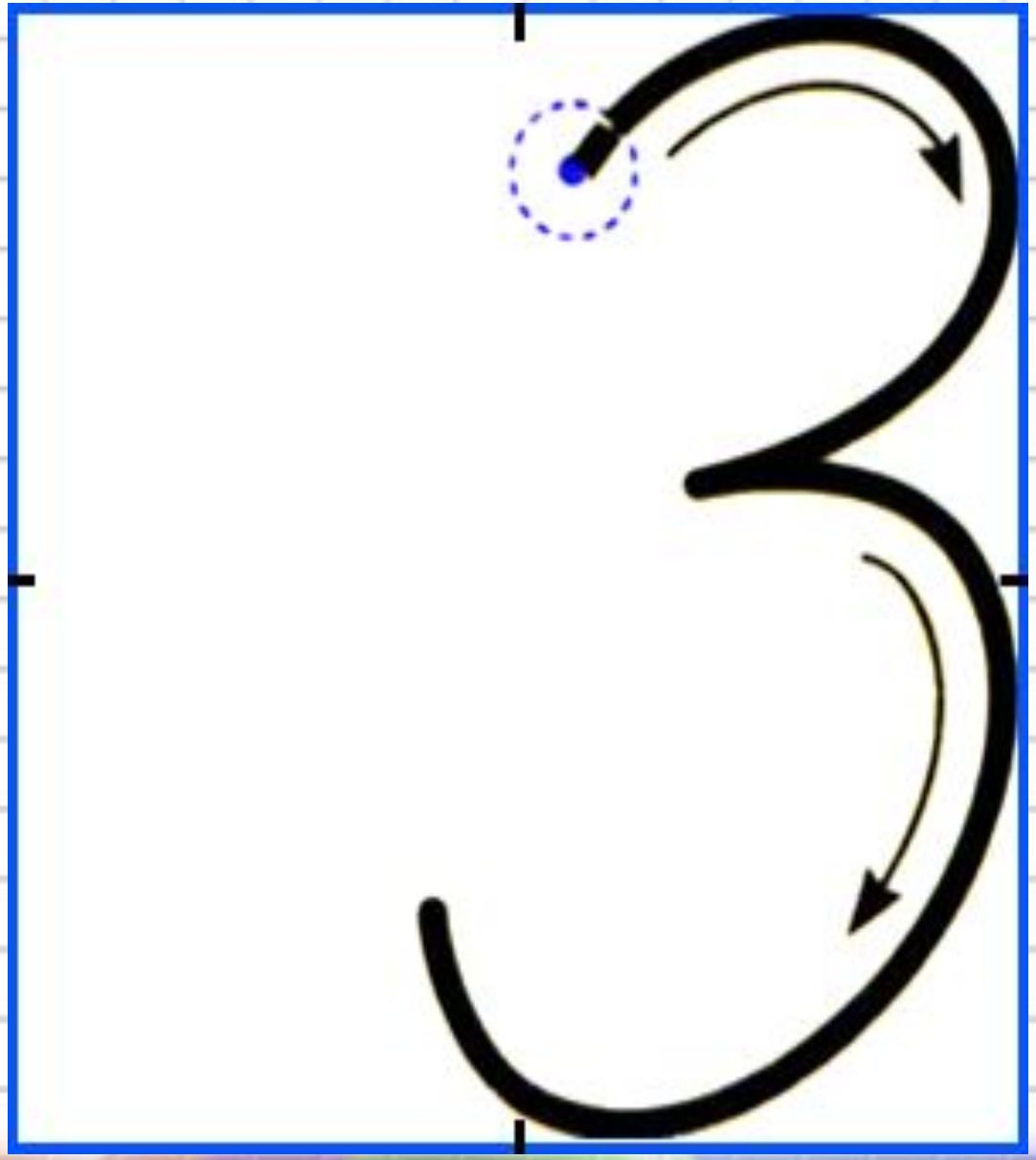

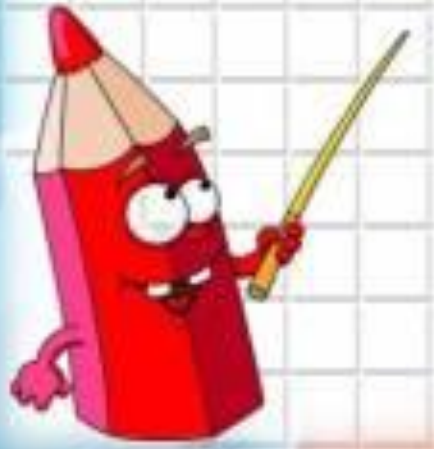

РАЗМЫШЛЯЕМ

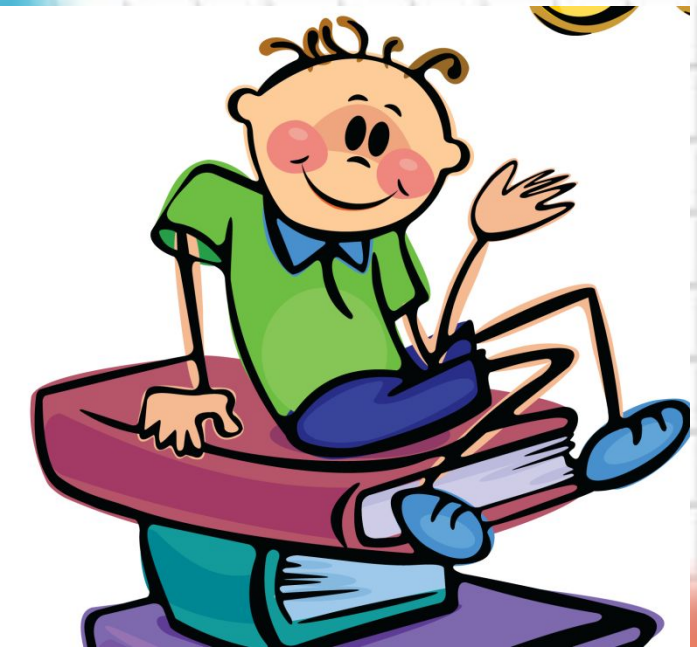

5 □ 9

10 □ 4

15 □ 5

1 □ 11

6 □ 2

7 □ 3

ТЕМА. *СРАВНЕНИЕ ЧИСЕЛ*

Цель.

Задачи.

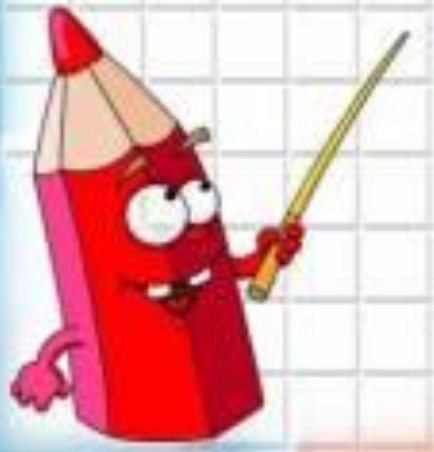

Учебник

с. 84-85

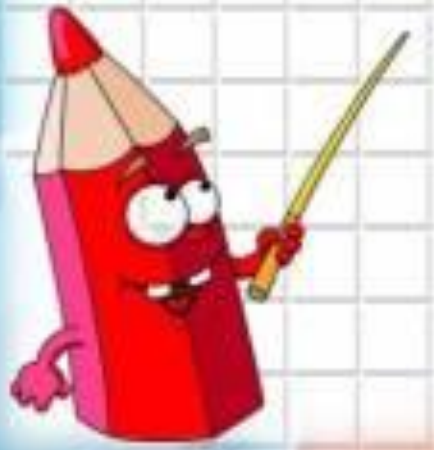

Сравнение чисел

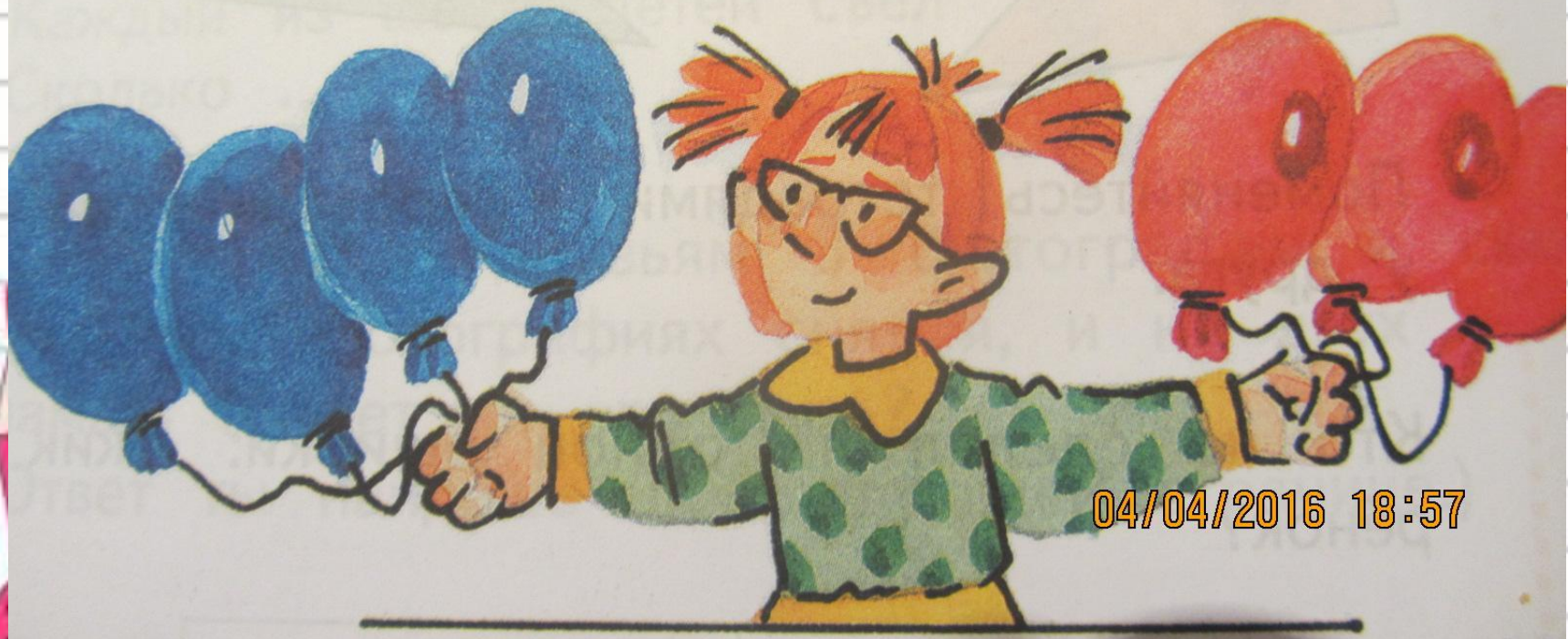

Пересчитай красные шары. Сколько их?
Пересчитай синие шары. Сколько их?

04/04/2016 18:57

Учебник

с. 84-85

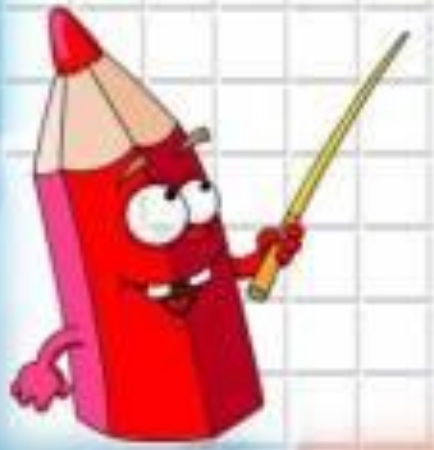

леве
меньш
е
е

1 2 3 4 5 6 7 8 9 10 11

больш
е
праве
е

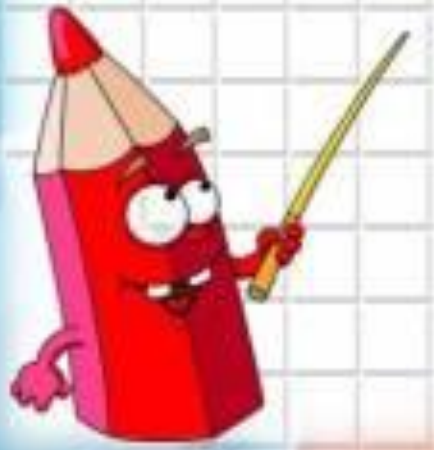

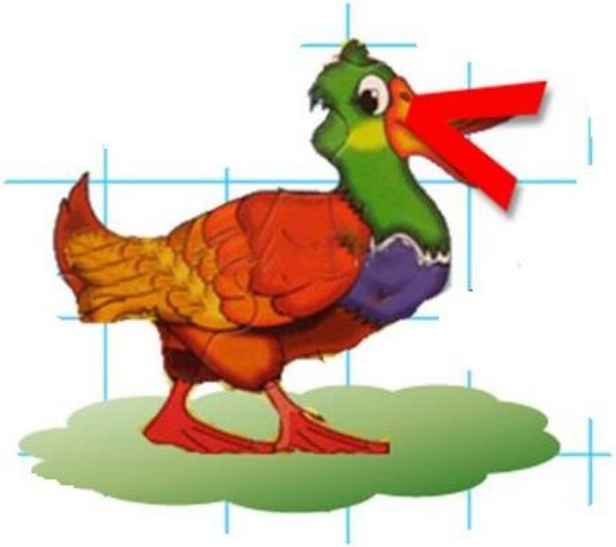

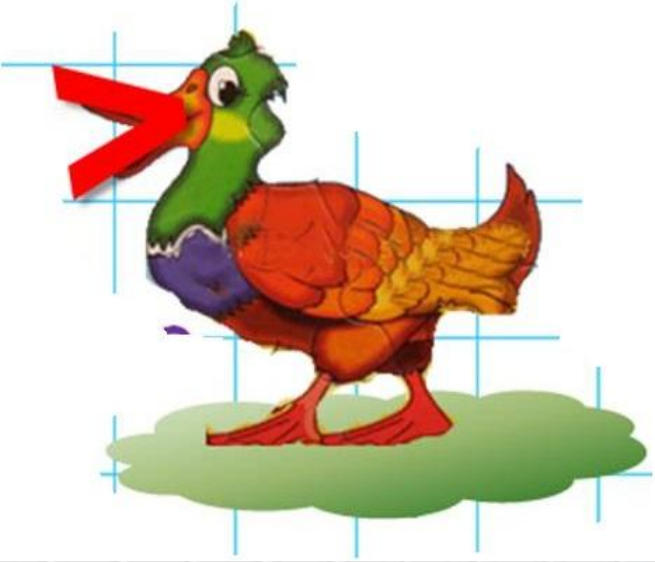

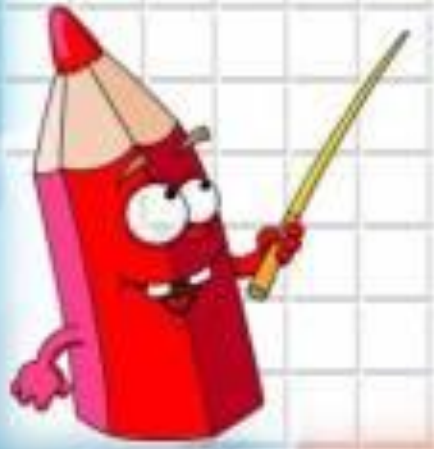

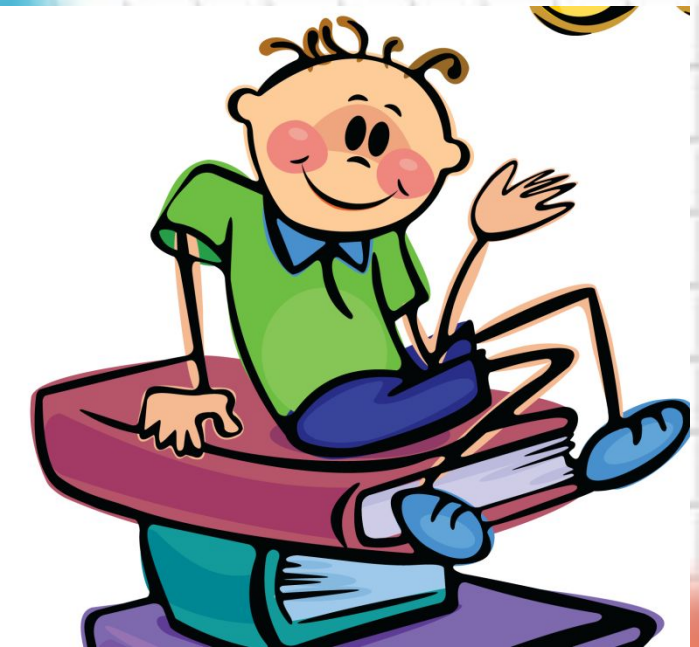

5 ☐ 9

10 ☐ 4

15 ☐ 5

1☐ 11

6 ☐ 2

7 ☐ 3

СЕГОДНЯ НА УРОКЕ У МЕНЯ

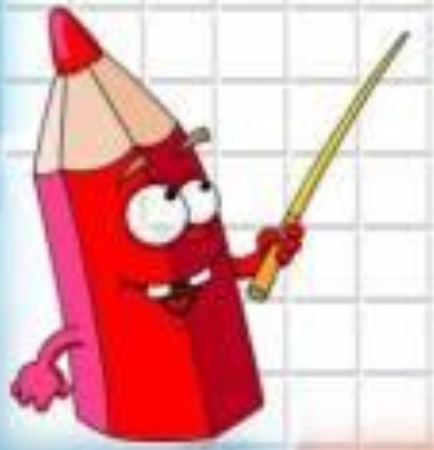

БОЛЬШЕ……
МЕНЬШЕ……