Игра – упражнение «Цени минуту»

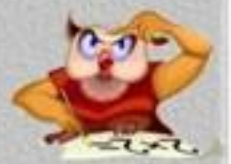

1 группа - 320

2 группа - 230

3 группа - 120

4 группа - 630

5 группа - 350

6 группа - 410

Поверяем задания блиц -турнира

a+b, 60-7, b+c, ____,

X + 20 – 9 = 11

X = 11 +9 – 20

X = 0

Как мы можем назвать данные объекты?

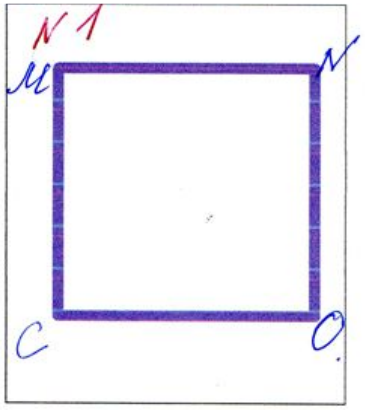

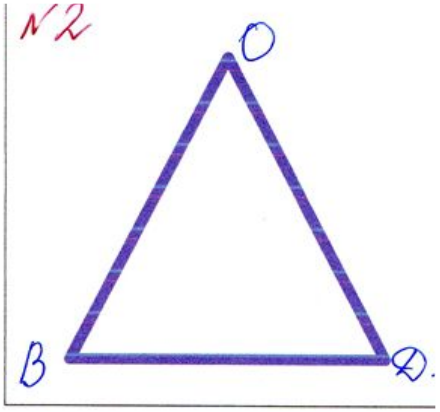

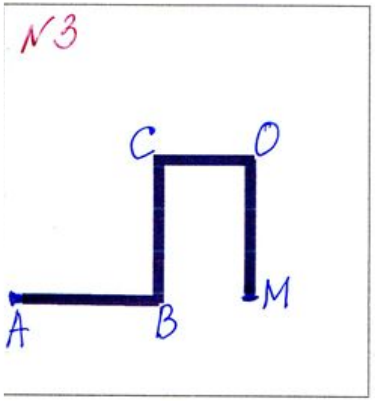

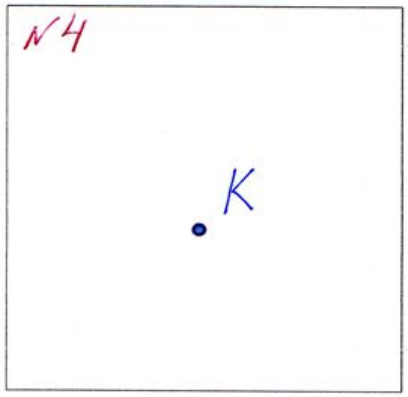

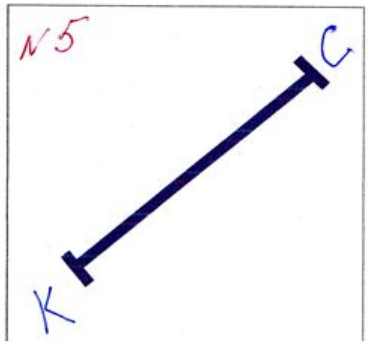

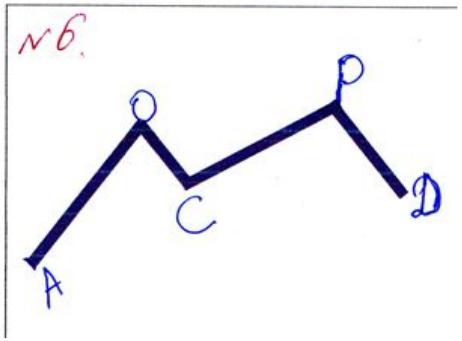

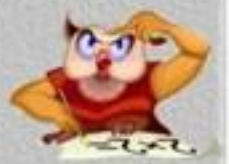

Вывод:

Чтобы измерить длину ломаной линии надо:

1. Измерить длину каждого звена.

2. Найти сумму длин звеньев.

Тема: Длина ломаной. Периметр.

Историческая справка.

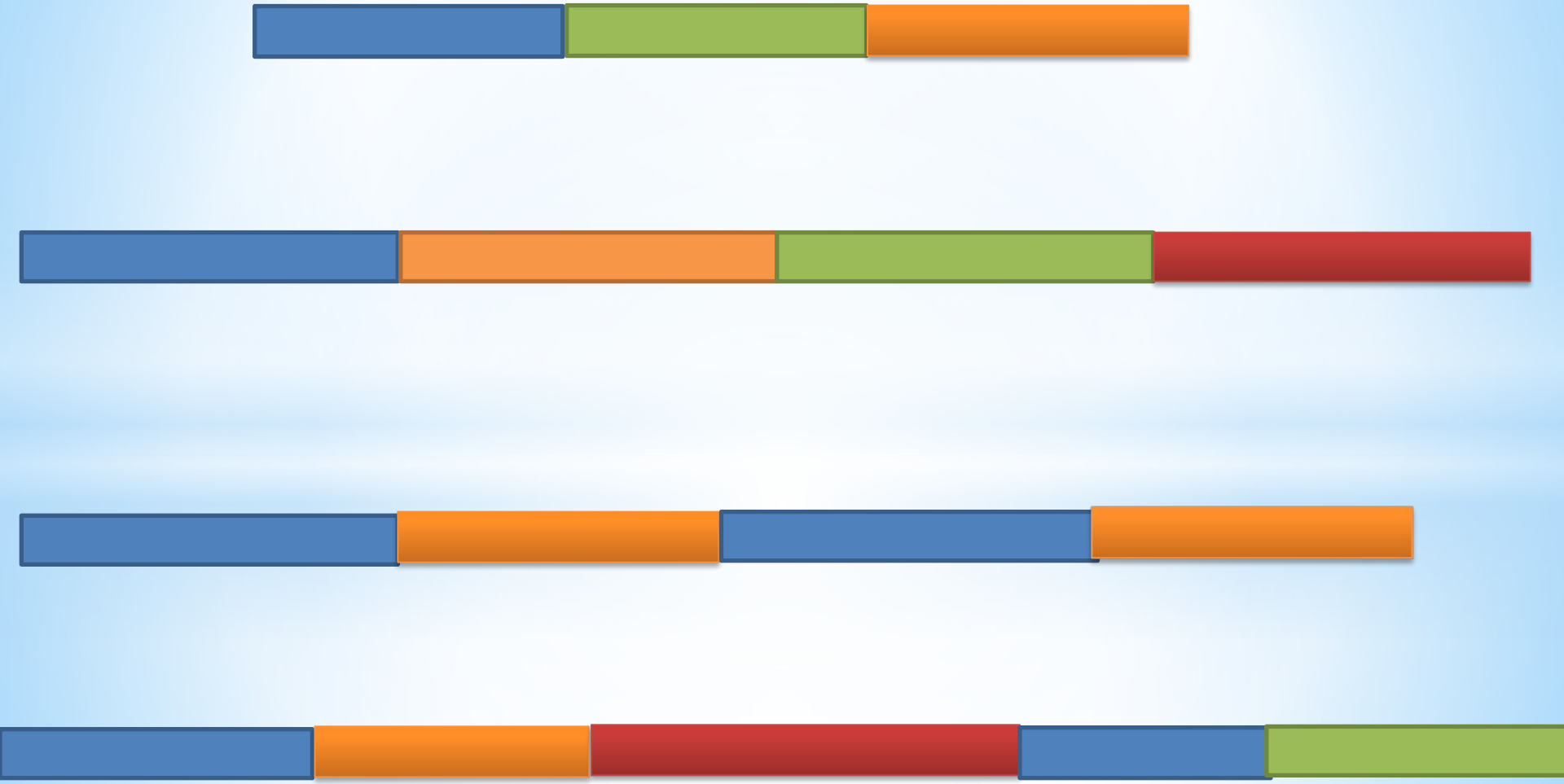

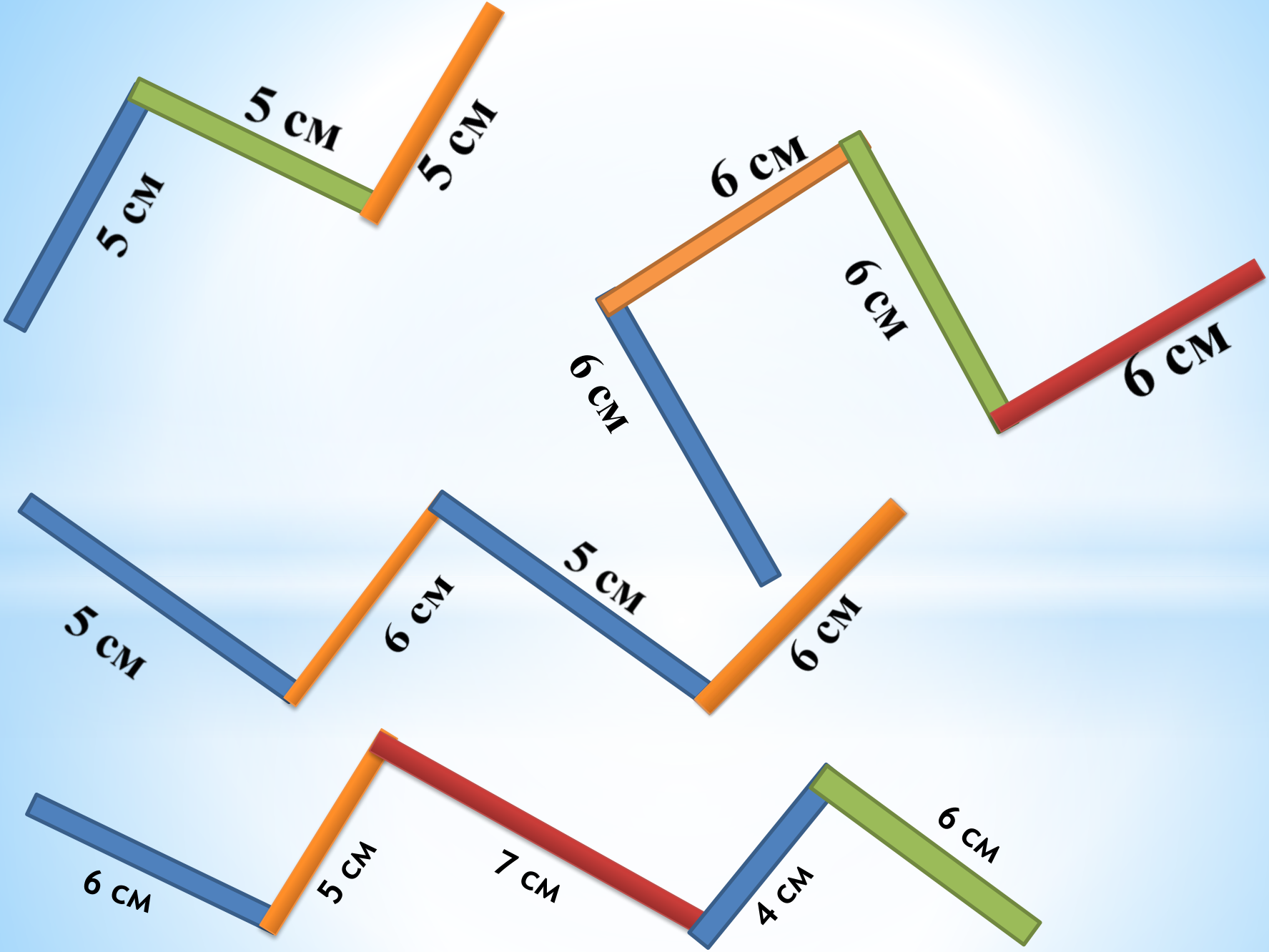

В древнем Египте границы земельных участков измеряли ходьбой. Египтяне шли по границе своего участка и измеряли его. Здесь и появилось слово периметр.

ПИРЕ – ходить, МЕТРОС – измерять

5 см
5 см
5 см
6 см
6 см
6 см
6 см
5 см
6 см
5 см
6 см
6 см
5 см
7 см
4 см
6 см

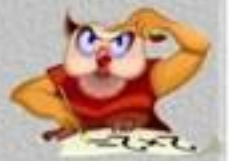

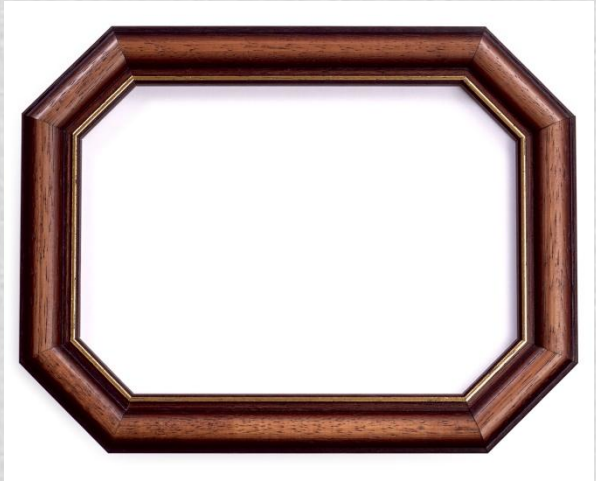

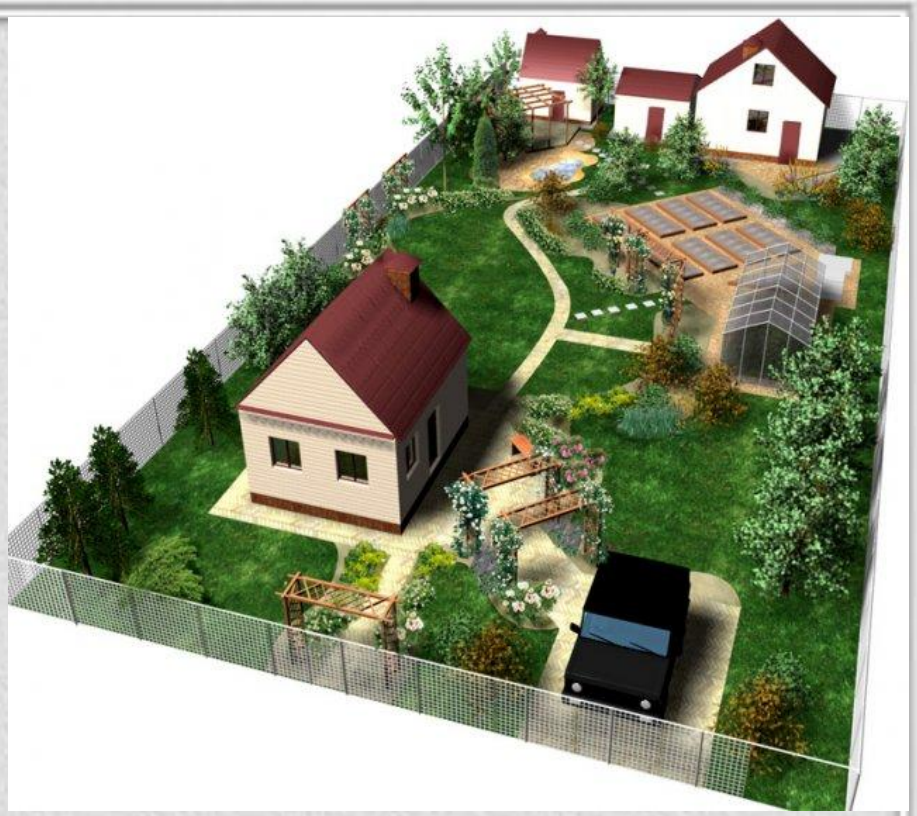

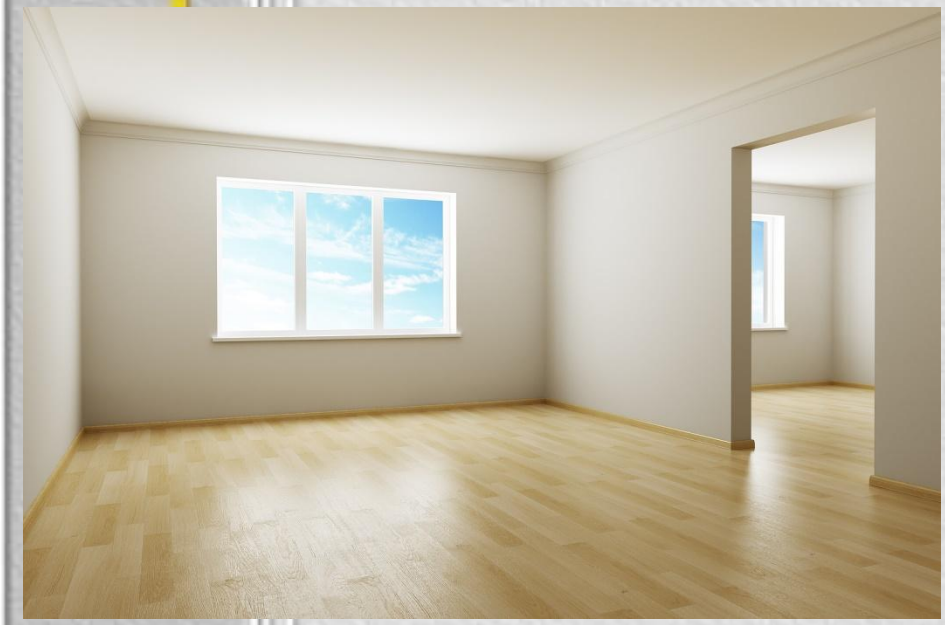

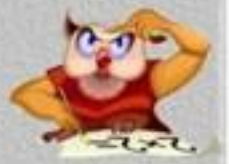

Спасибо за урок, желаю успехов!