Минутка чистописания

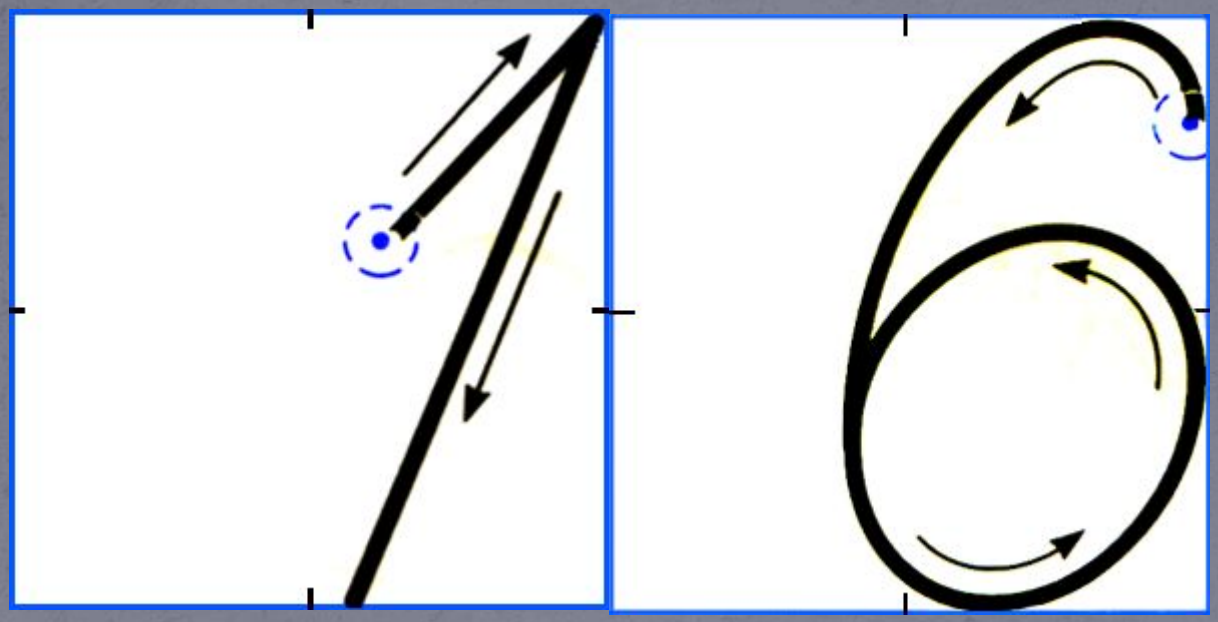

Число 16

- двузначное, т.к. в записи используют два знака (две цифры);
- нечётное;
- в числе 16 один десяток и 6 единицы;
- соседи числа 15 и 17

Разбей на группы:

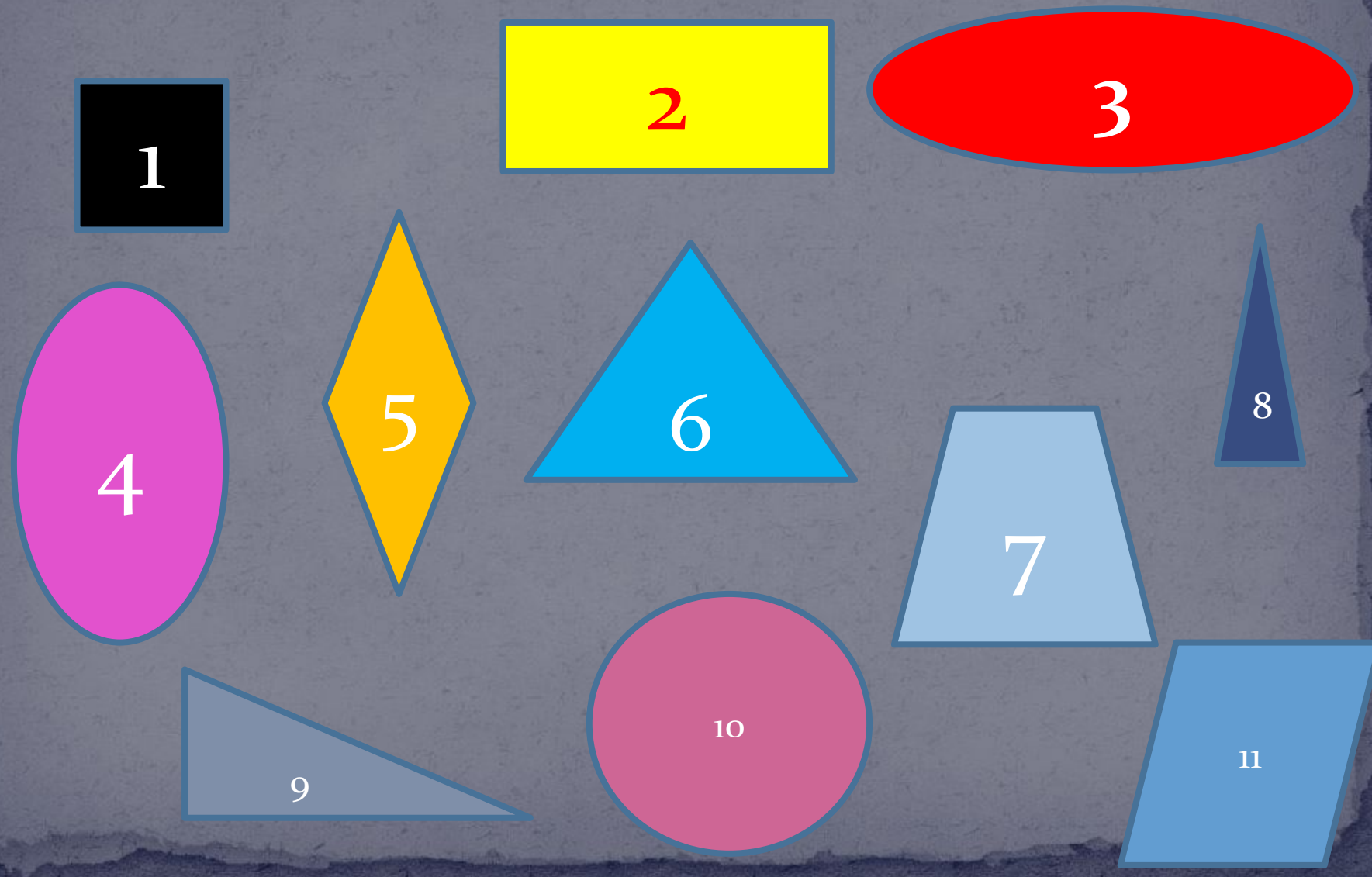

Проверь:

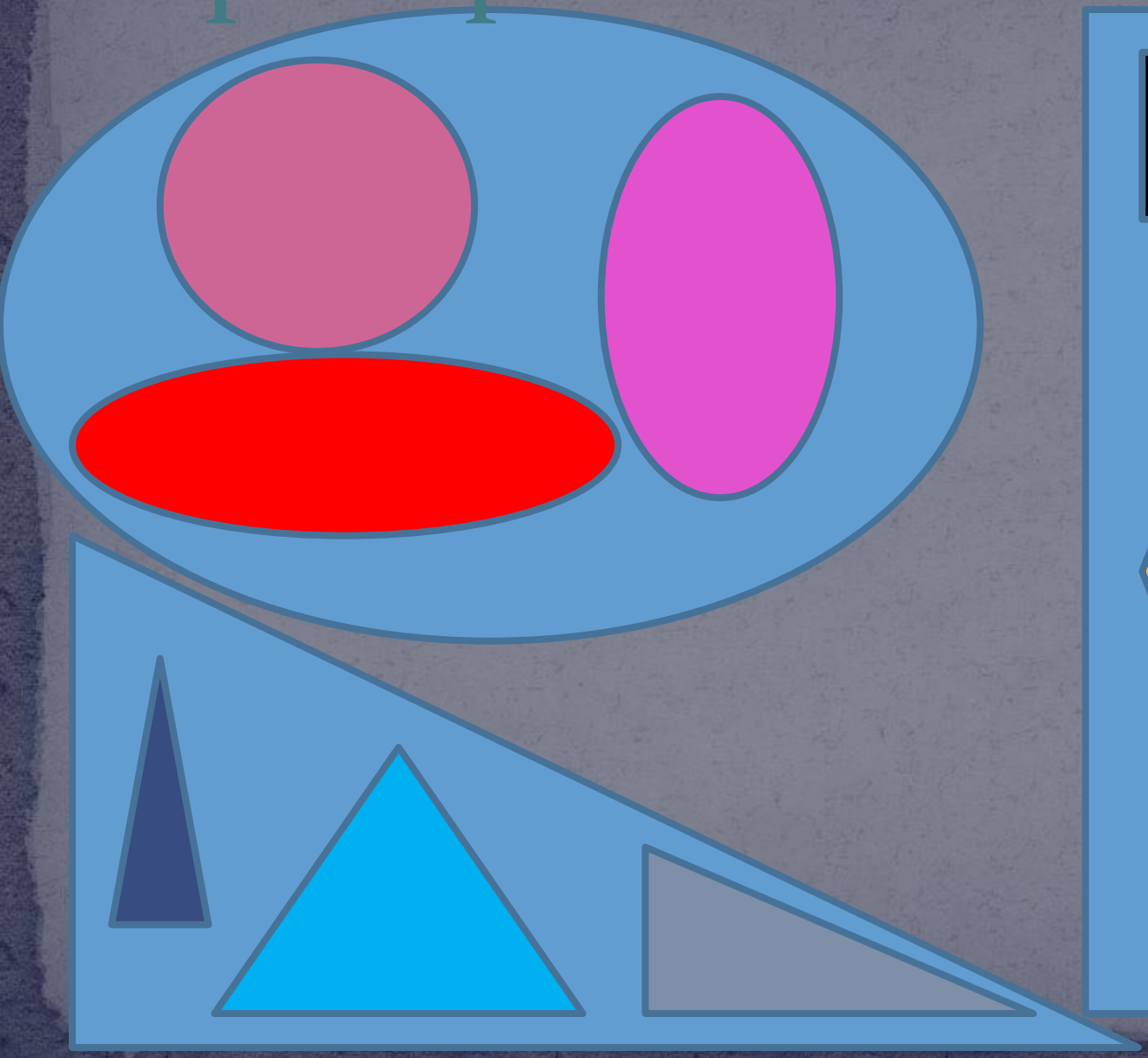

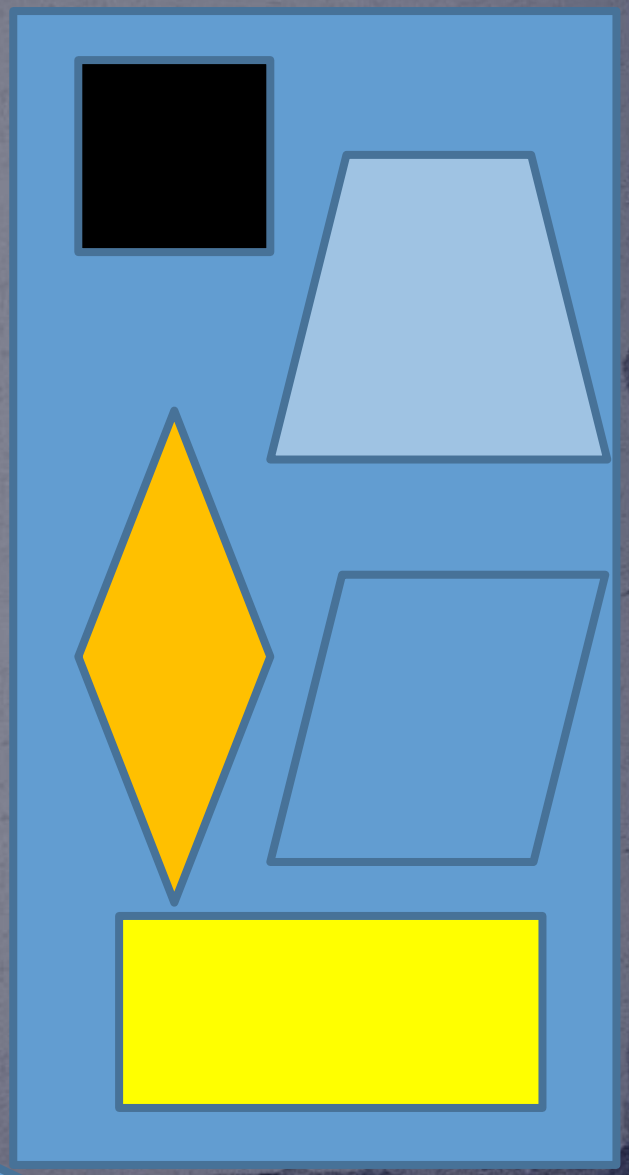

Какая часть фигуры закрашена?

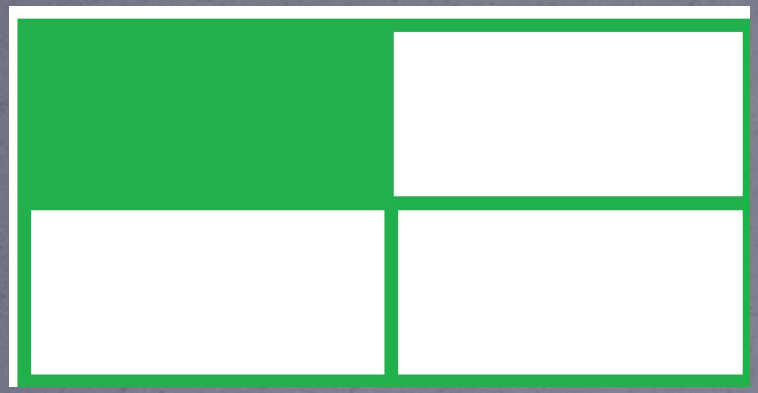

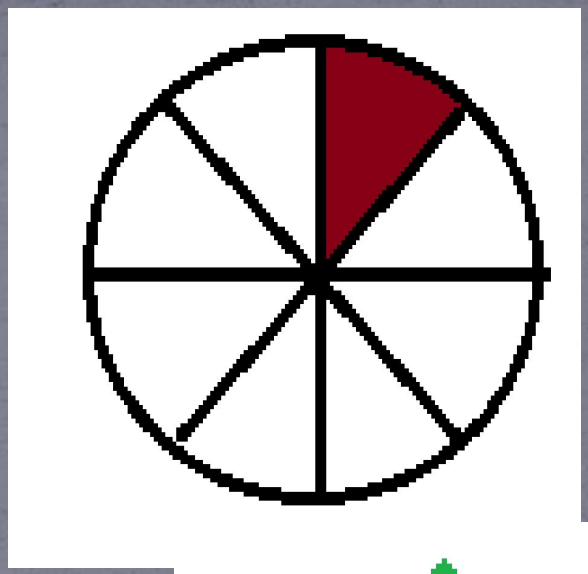

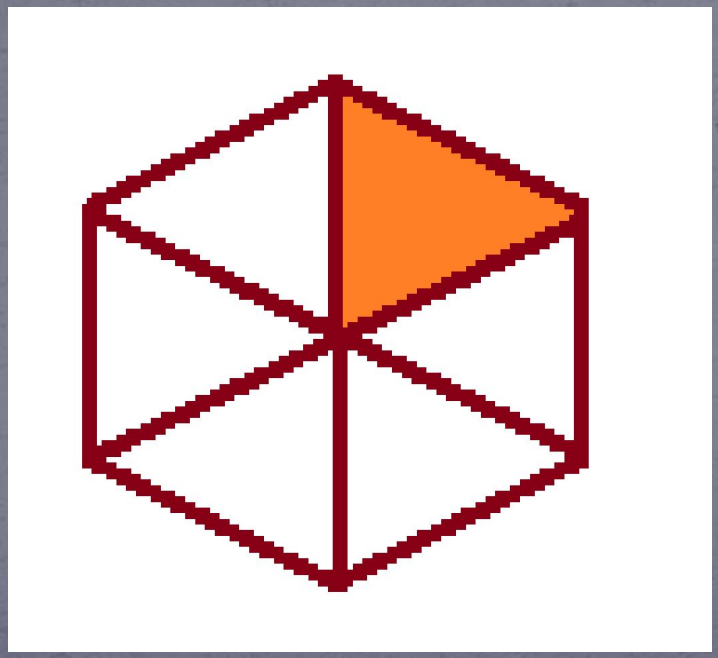

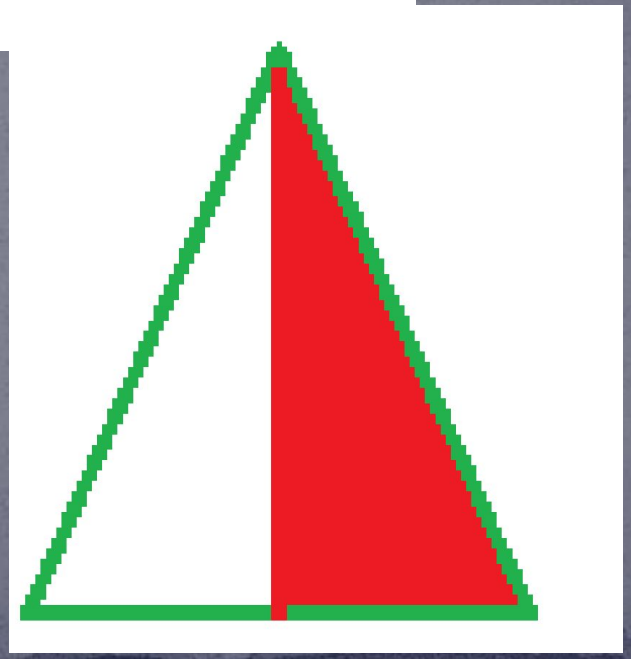

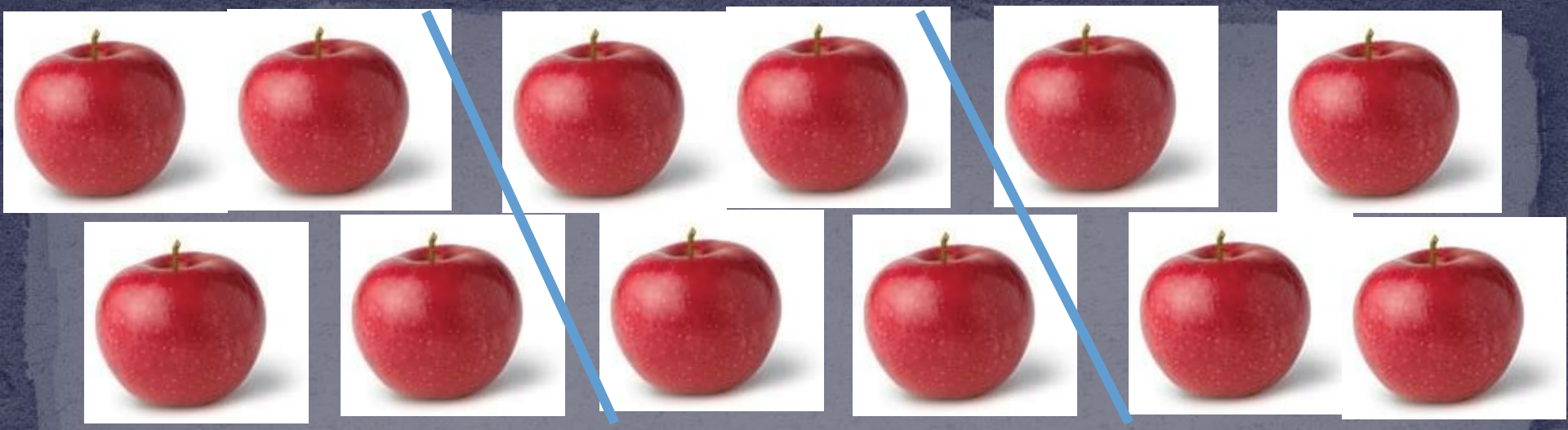

Реши задачу:
У Тани было 12 яблок. Треть их она отдала своей подруге Ане. Сколько яблок у Ани?

12 : 3 = 4(ябл.)

Реши задачу:

У Тани было 12 яблок. Две трети их она отдала своей подруге. Сколько яблок осталось у Тани?

Было – 12 ябл.

Отдала – ? ябл., $\frac{2}{3}$

Осталось - ? ябл.

1) 12 : 3 ▪ 2 = 8 (яблока)

2) 12 – 8 = 4 (яблока).

Осталось 4 яблока у Тани.

Бидон	18 л
Кувшин	? л, в 6 раз м.

Составьте, пожалуйста, задачу по краткой записи.