Урок математики в 3 классе: «Площадь прямоугольника»

Учитель: Толасова Инна Леонидовна

УМК «Школа России»

Среди данных фигур найдите прямоугольники.

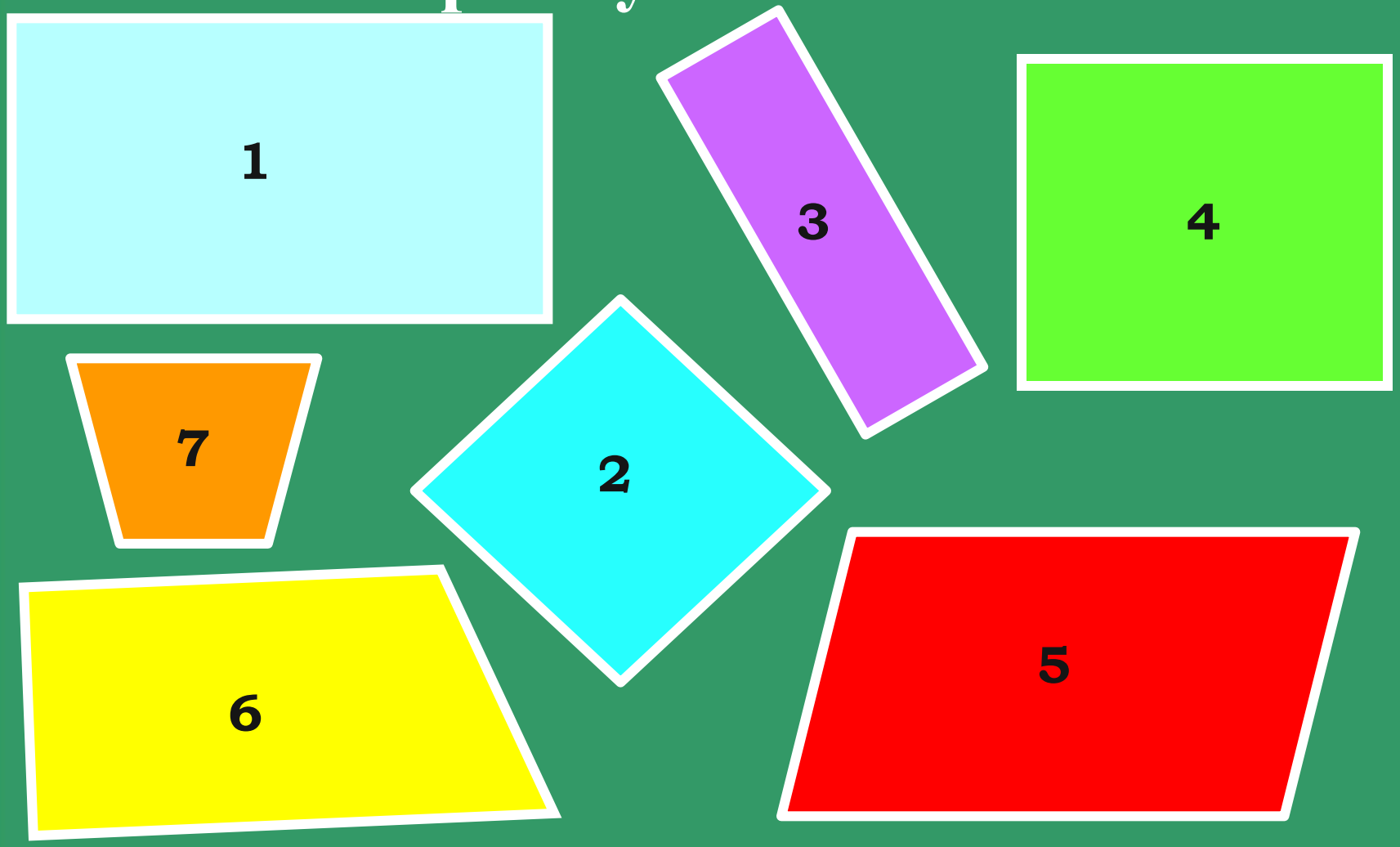

Начертите прямоугольник со сторонами 6см и 4 см. Найдите его периметр.

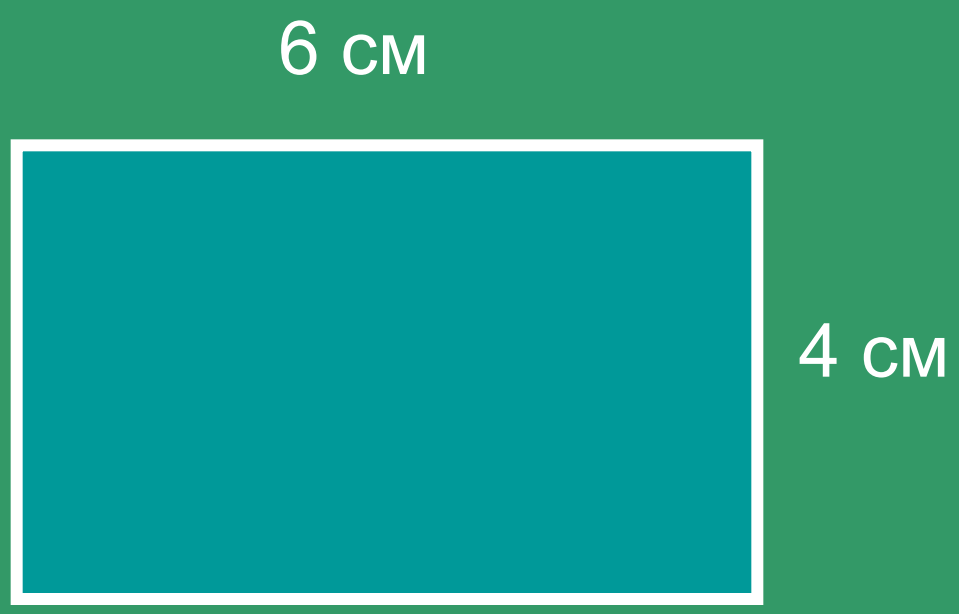

Периметр

Формула периметра?

- P= (a+в)x2
- P= (6+4)x2 = 20 (см)

Найдите площадь прямоугольника

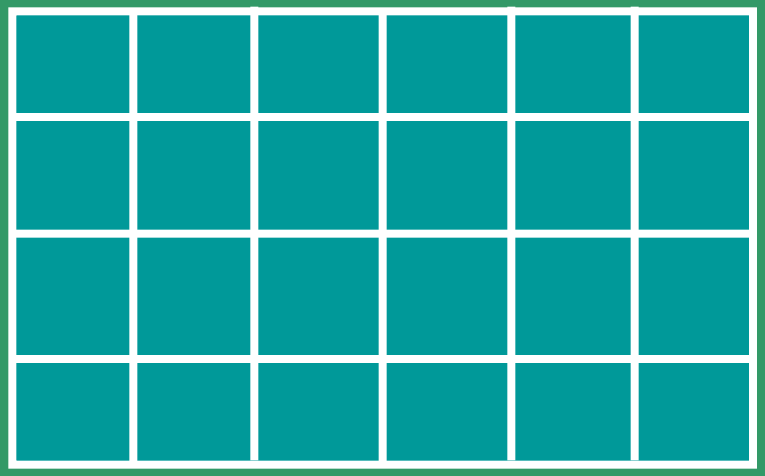

6 см

4 см

$$S=a \cdot b$$

a-длина, b-ширина

Найдите площадь прямоугольника, если его длина 6 см, а ширина в 2 раза больше.

6 см

S = ?см2

?см, в 2 раза м.

$$S=a \cdot b$$

- Решение:

1) 6 : 2 = 3 (см) - ширина.

2) 6 х 3 = 18 (см2) – площадь.

- Ответ: S=18 см2.

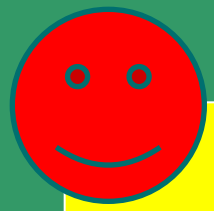

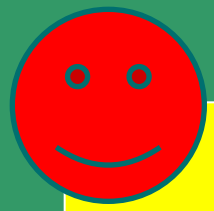

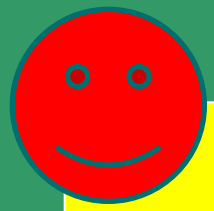

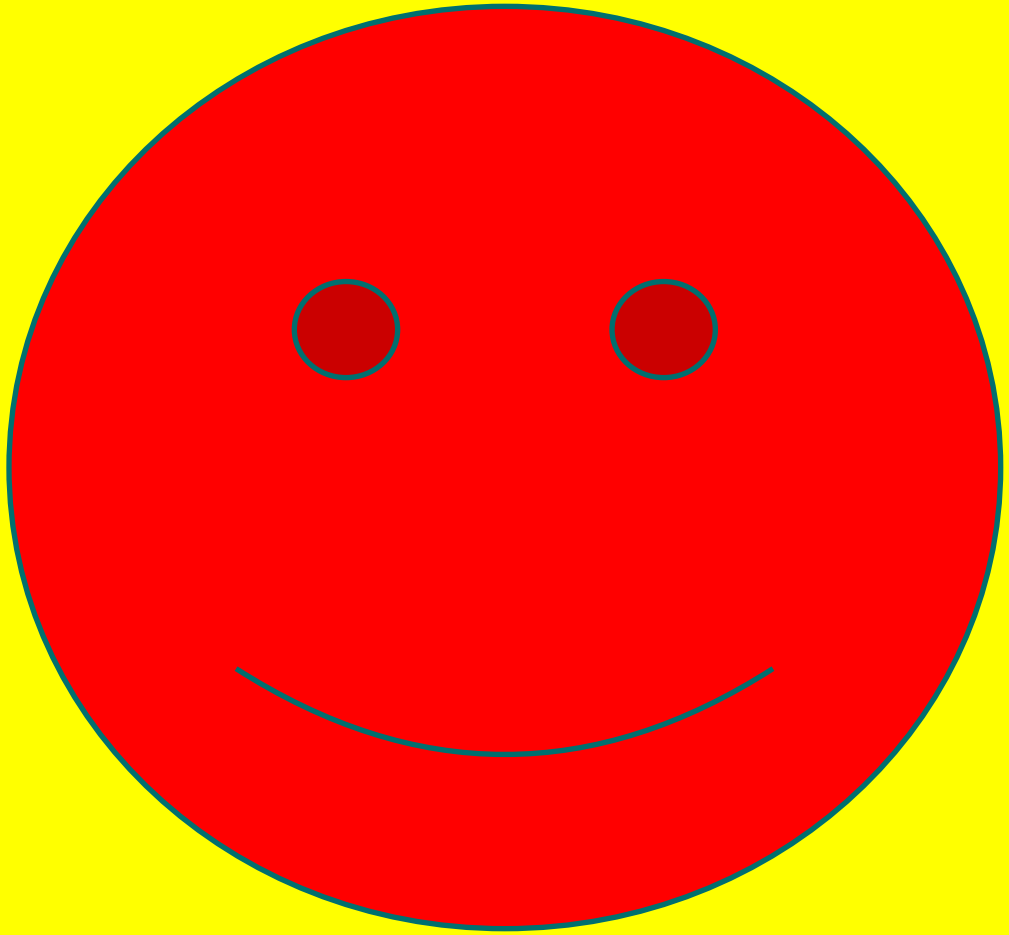

Задача

Ширина прямоугольника равна 4см, его длина в 2 раза больше ширины. Чему равна площадь прямоугольника?

Проблема: как найти ширину по площади и длине?

8 см

S = 32 см 2

?см

Устный счёт

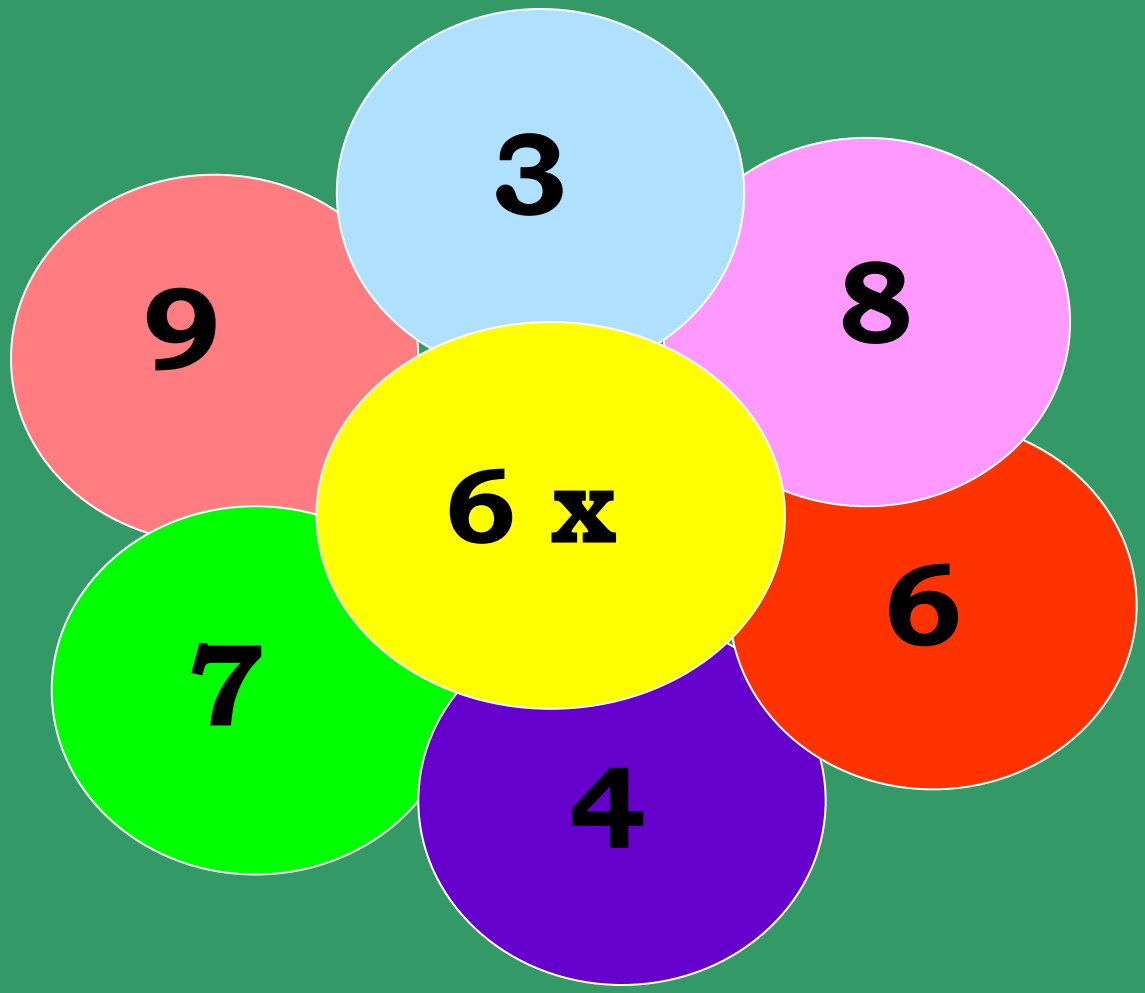

18, 48, 36, 24, 42, 54.

Устный счёт

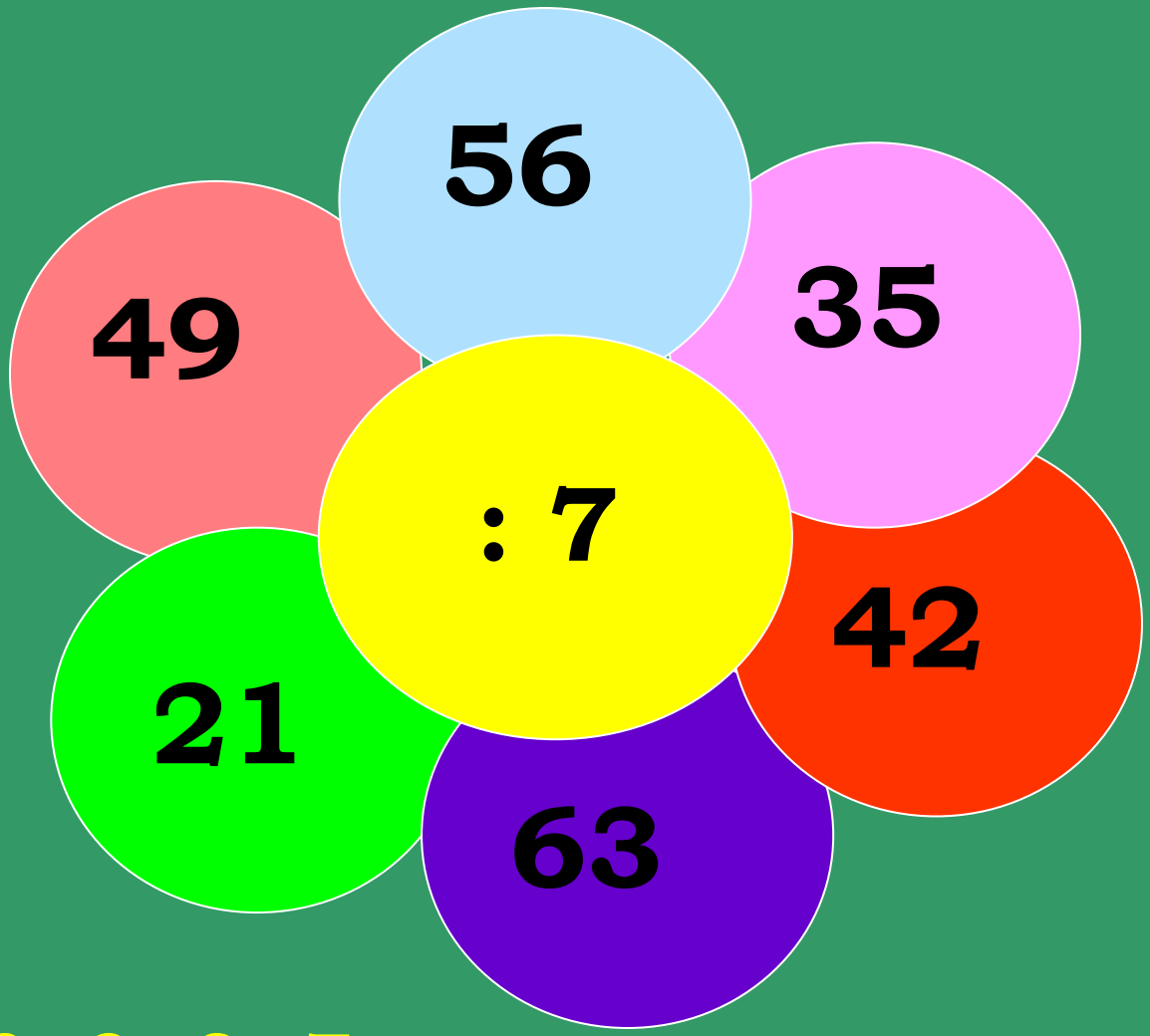

8, 5, 6, 9, 3, 7.