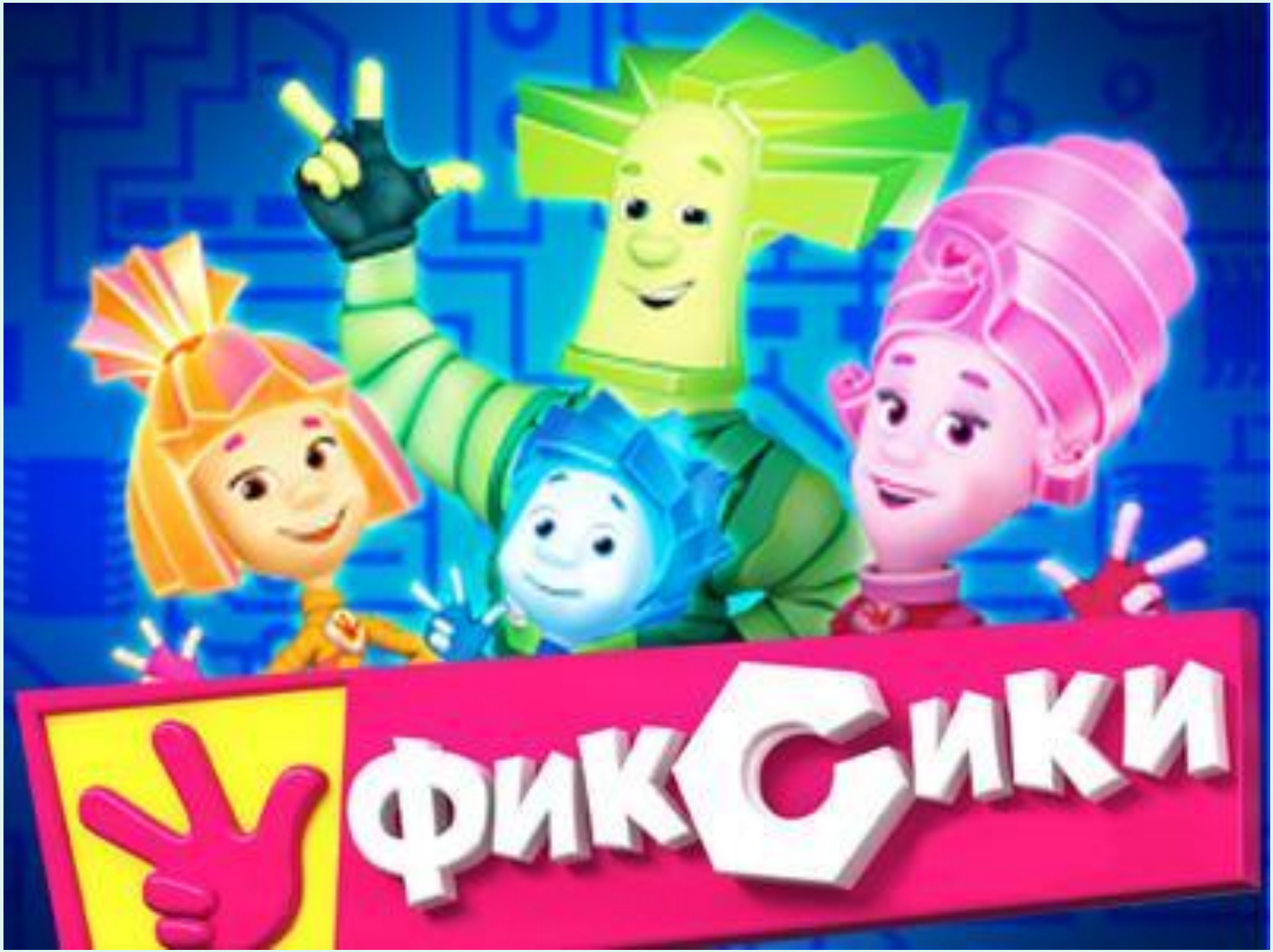
ФИКСИКИ

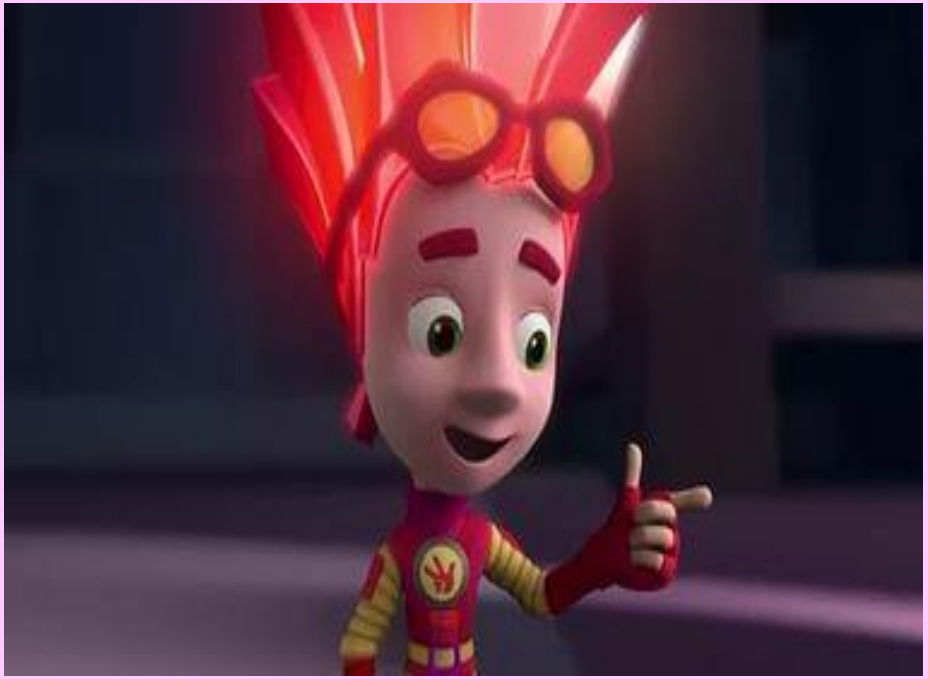

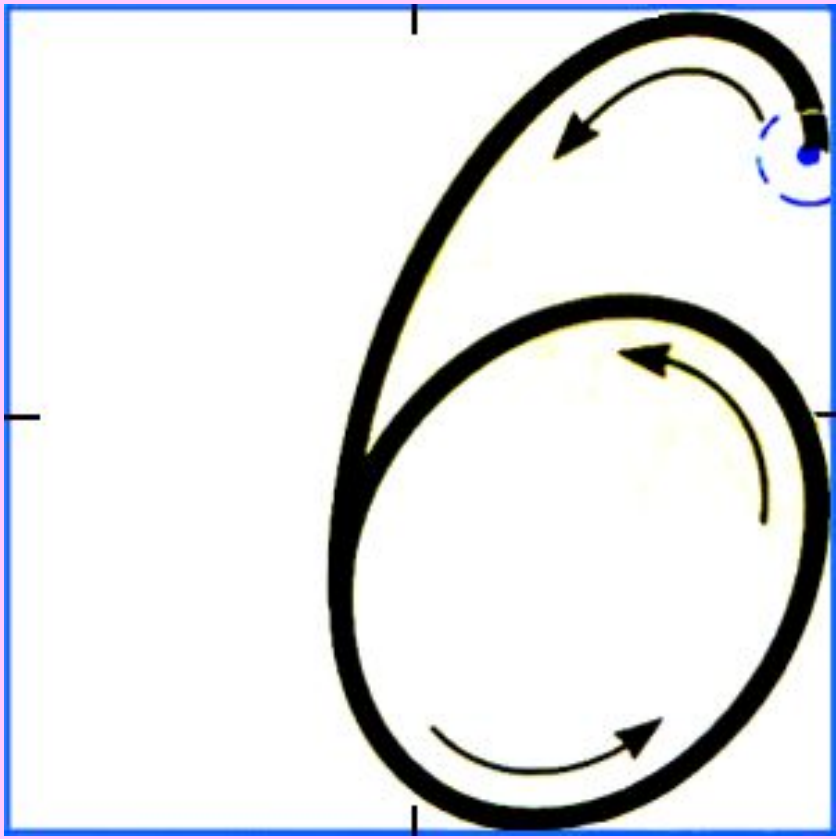

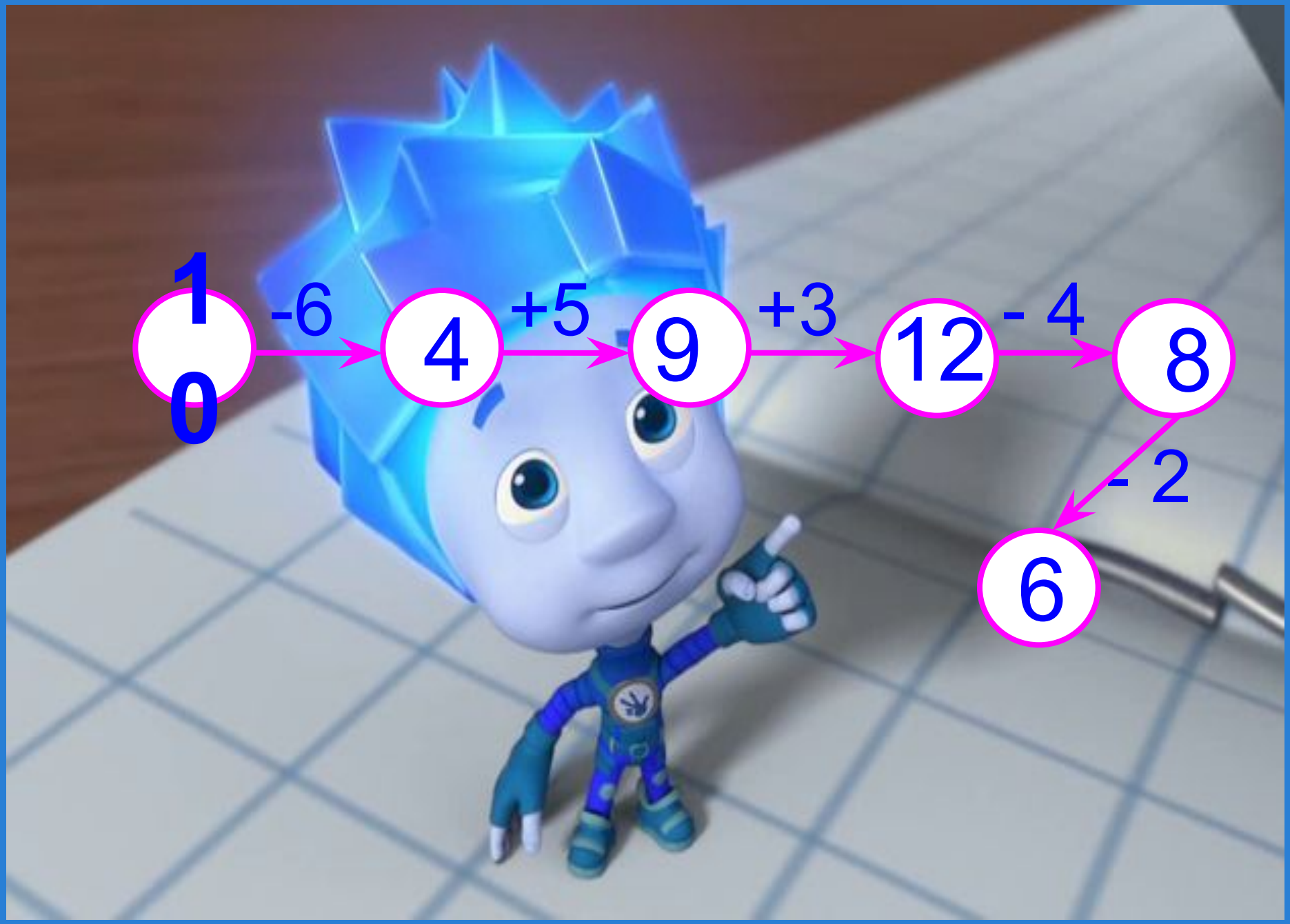

Начинают писать полуовал немного ниже верхнего правого угла клетки, закругляют, касаясь верхней стороны клетки, и ведут руку вниз. Закругляют линию, касаясь нижней стороны клетки и ведут руку вверх. Затем закругляют линию влево немного выше центра клетки.

10
-6
4
+5
9
+3
12
- 4
8
- 2
6

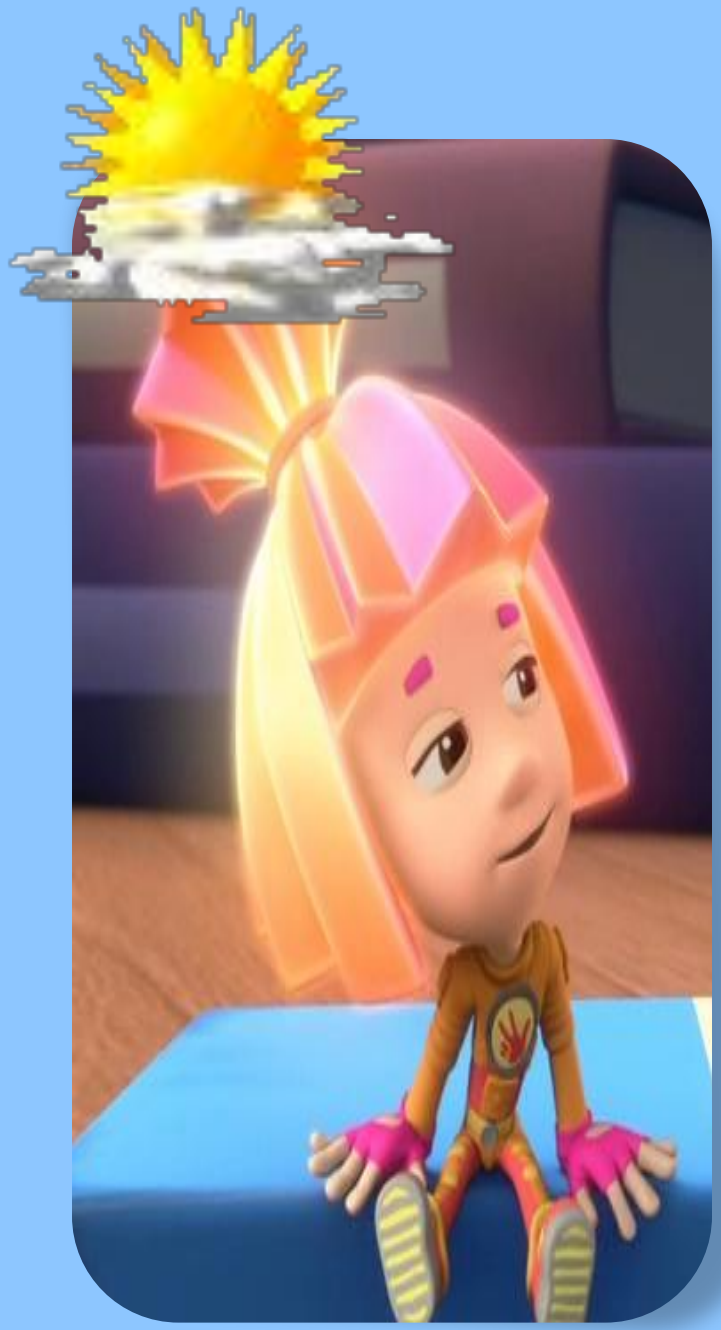

6

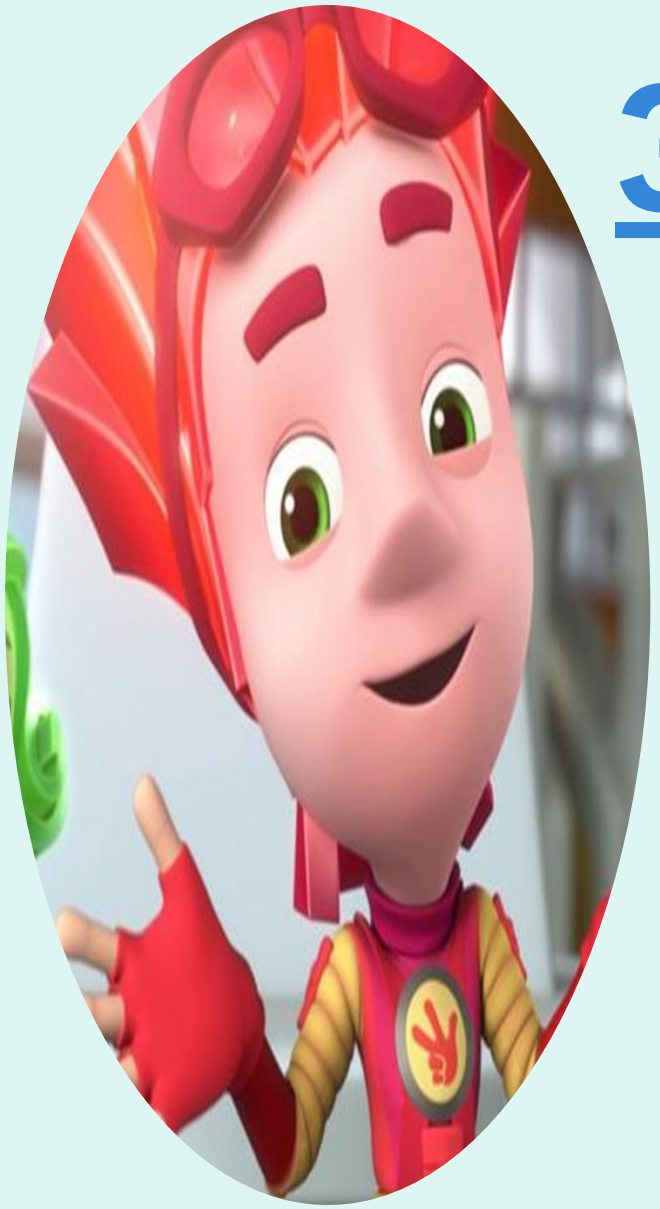

3	3
4	2
5	1
2	4
1	5

Задачи:

Узнать :

Выполнять:

Быть:

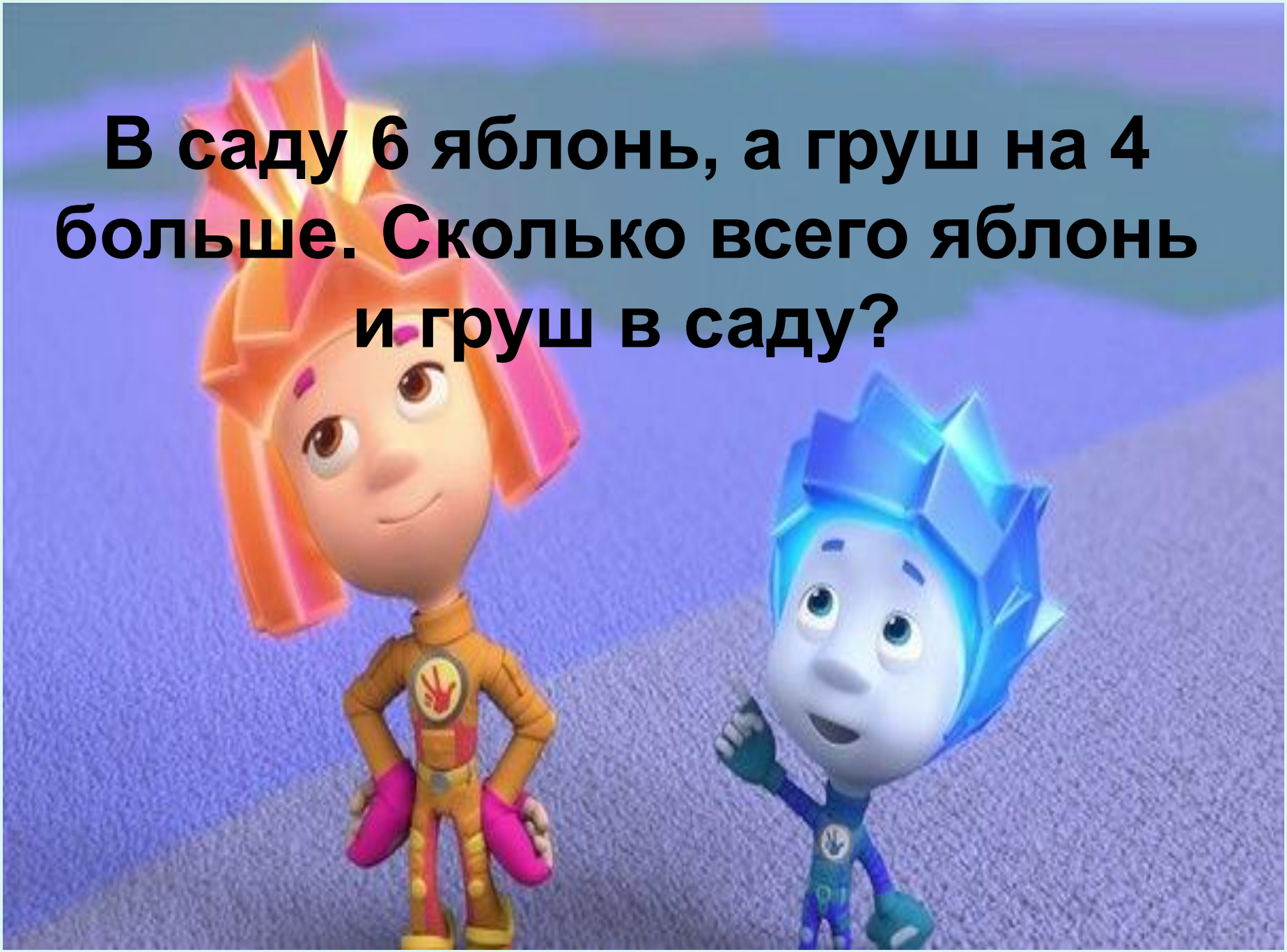
В саду 6 яблонь, а груш на 4 больше. Сколько всего яблонь и груш в саду?

- **14-4+2=12 8+2+6=16 10-6+2= 6**
- **17-7+6=16 6+4+5=15 10-8-1=1**