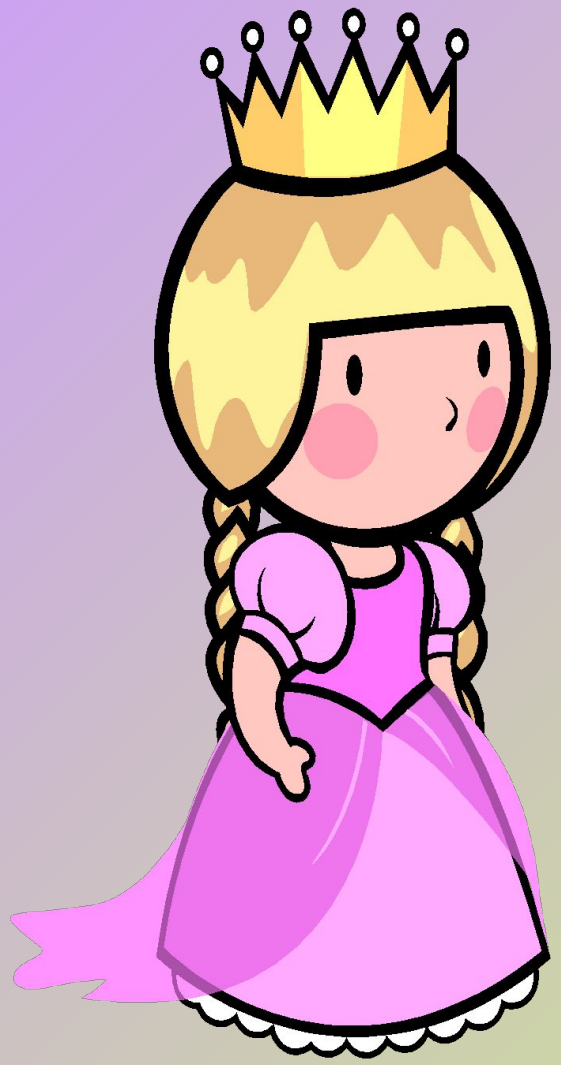

А справитесь ли вы с моими заданиями?

Заполни пустые клеточки

$3 + \boxed{5} = 8$

$8 - \boxed{4} = 4$

$\boxed{7} + 3 = 10$

$2 + 8 = \boxed{10}$

$\boxed{9} - 3 = 6$

$6 - 4 = \boxed{2}$

10

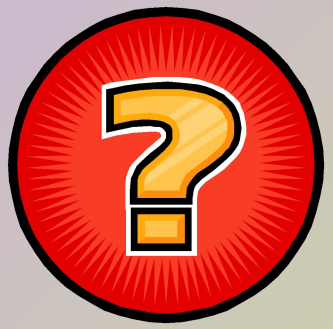

20

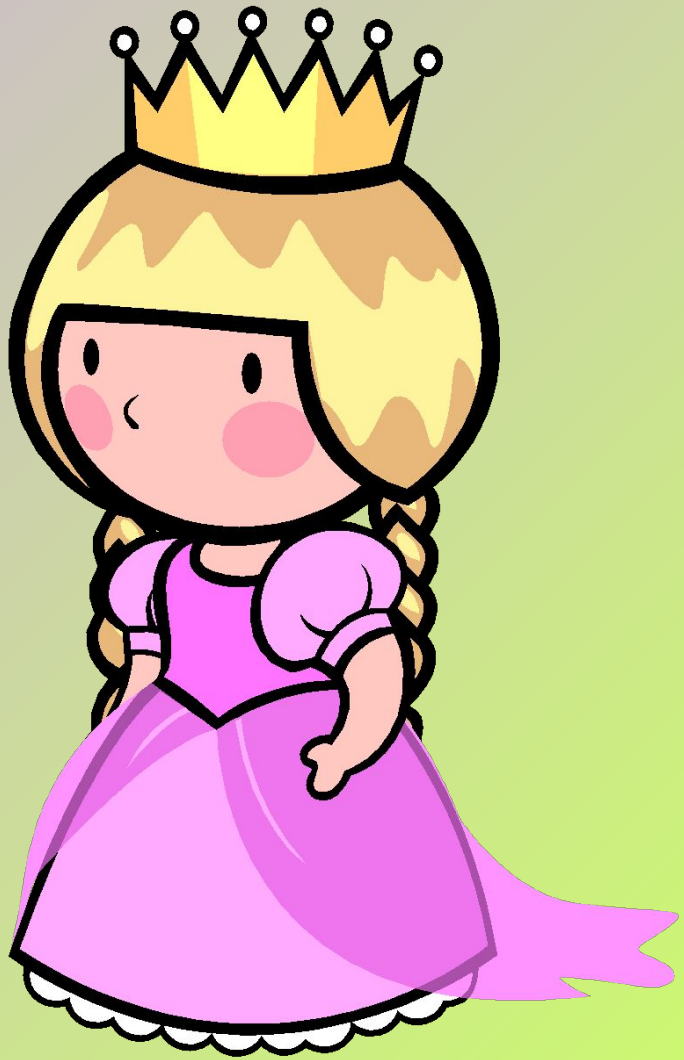

1 1

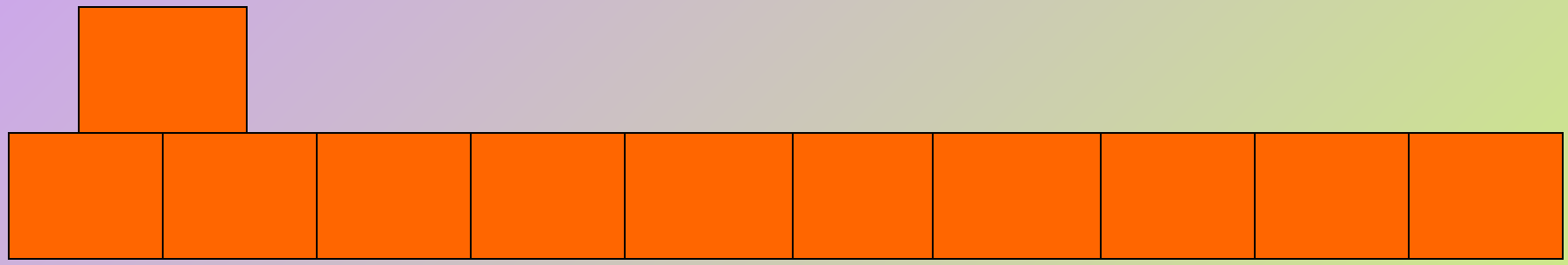

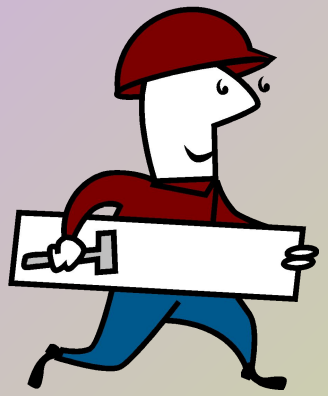

одиннадцать

1 2

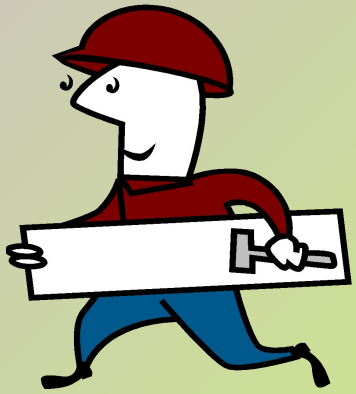

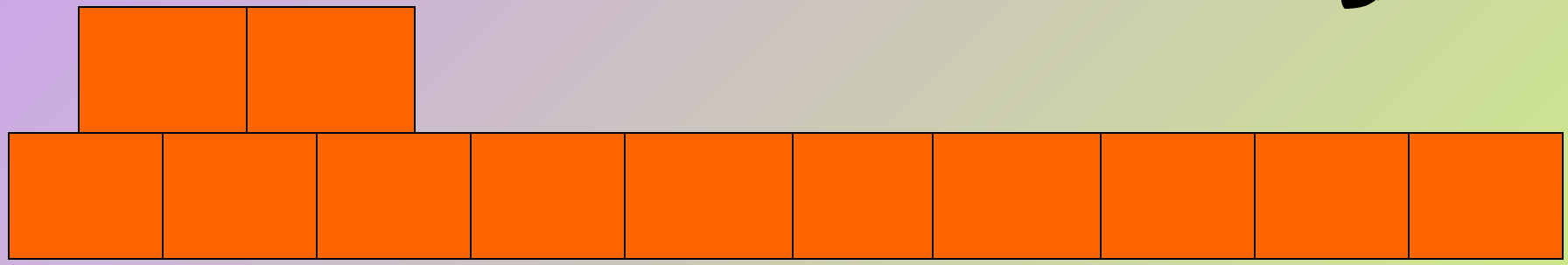

двенадцать

1 5

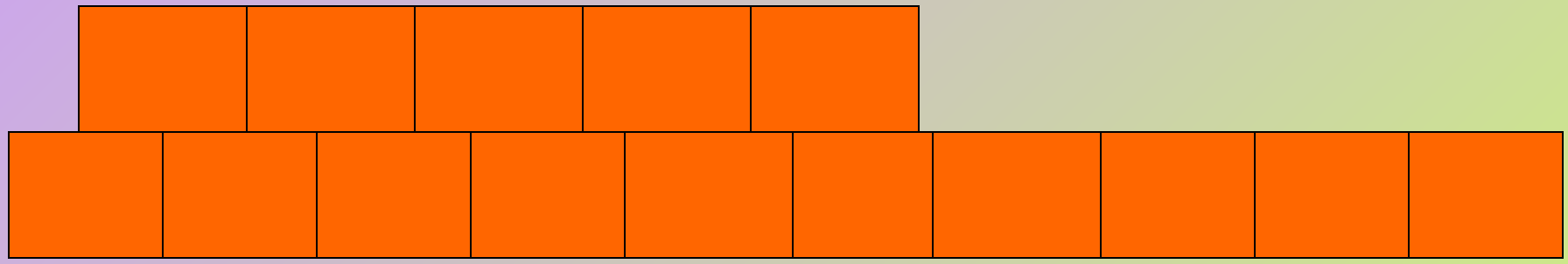

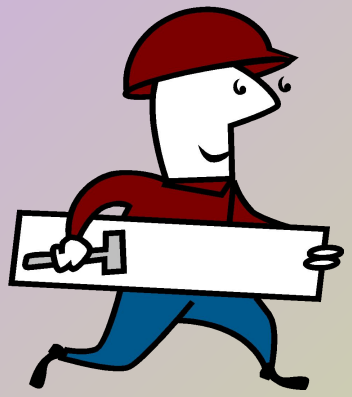

пятнадцать

2 0

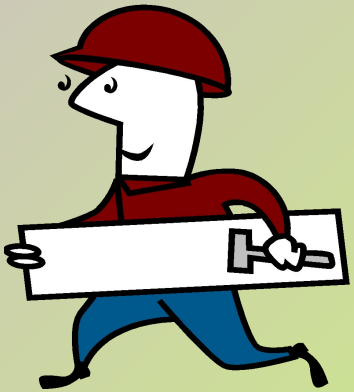

двадцать

Рабочая тетрадь с. 10 № 1

Сколько копеек на каждом рисунке?

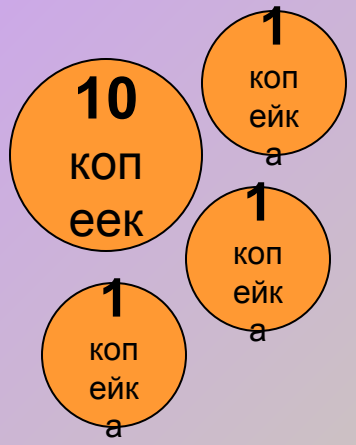

1 3

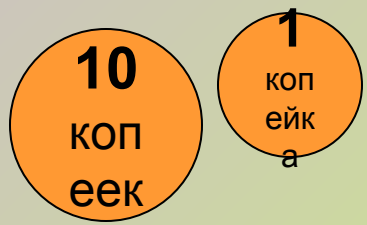

1 1

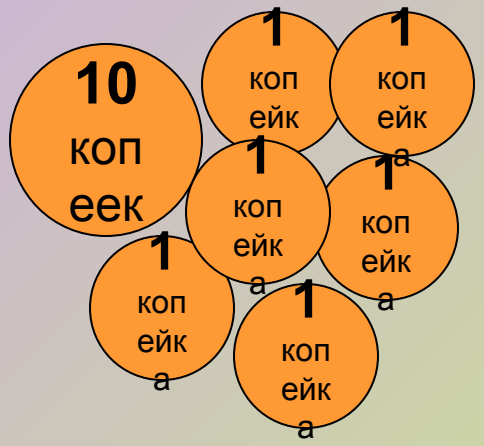

1 6

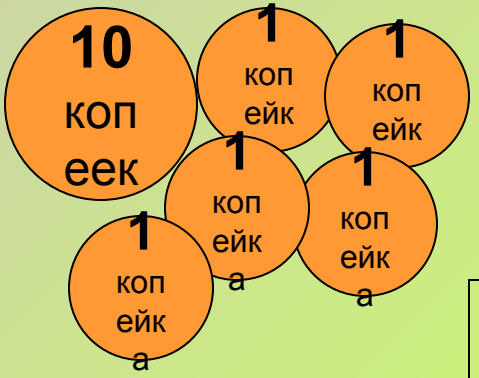

1 5

Рабочая тетрадь с. 10 № 2

Соедини числа с их названиями

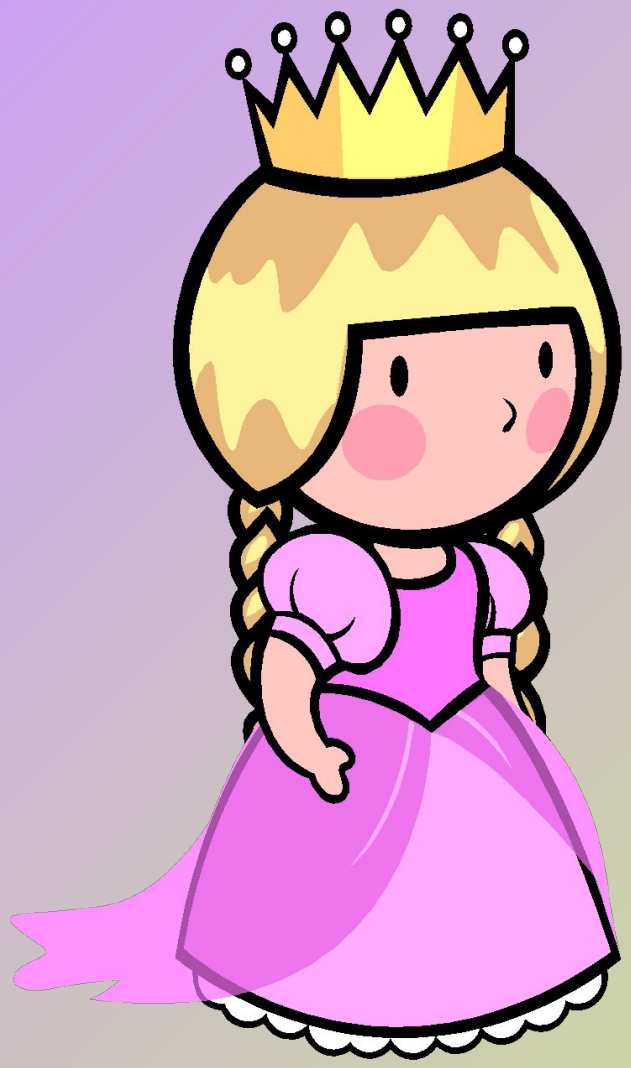

Два *Двенадцать* *Двадцать*

1 2 3 … 10 11 12 13 … 19 20 21 22 23 … 29 30 31 …

Три *Тринадцать* *Тридцать*

Ребята, вы справились с моими заданиями!

Молодцы !