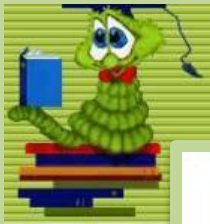

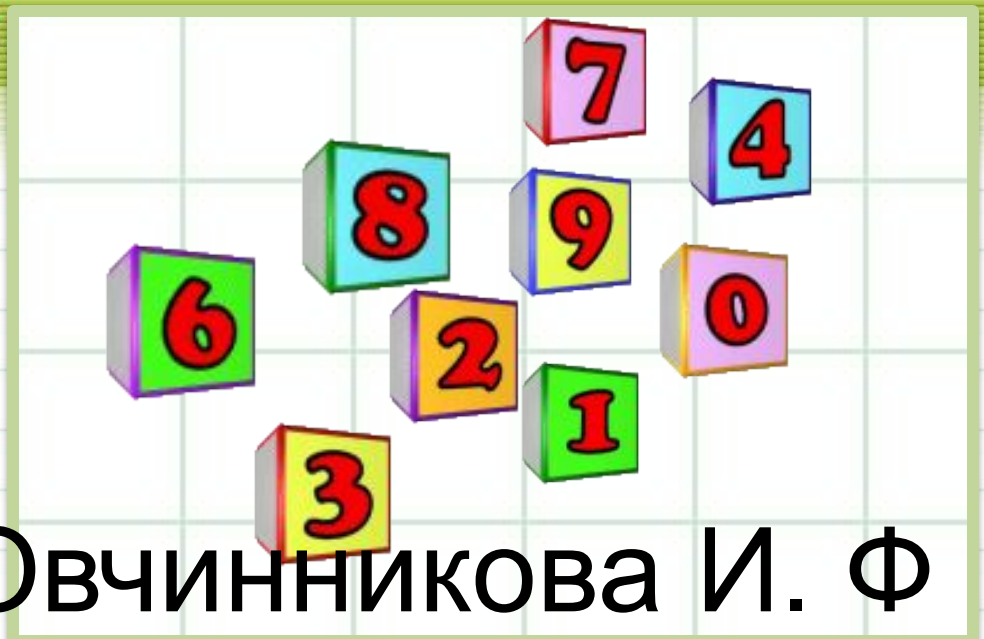

Овчинникова И. Ф
МОУ «СОШ п.Нива».

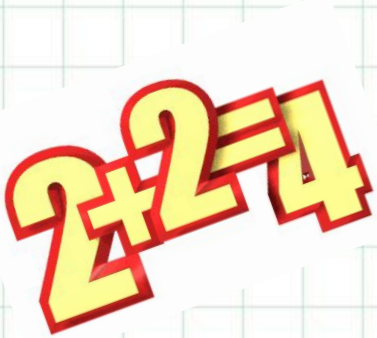

УРОК МАТЕМАТИКИ
2 КЛАСС

http://aida.ucoz.ru

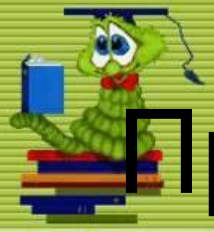

Правила поведения на уроке:

На уроке будь старательным,
Будь спокойным и внимательным.
Всё пиши, не отставая,
Слушай, не перебивая.
Говори всё чётко, внятно,
Чтобы было всем понятно.
Если хочешь отвечать,
Надо руку поднимать.

http://aida.ucoz.ru

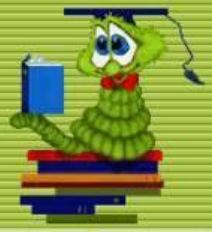

Правила поведения в группе:

- Говори вежливо.
- Называй собеседника по имени.
- Говори внятно, понятно.
- Слушай внимательно собеседника.
- Если не понял, переспрос

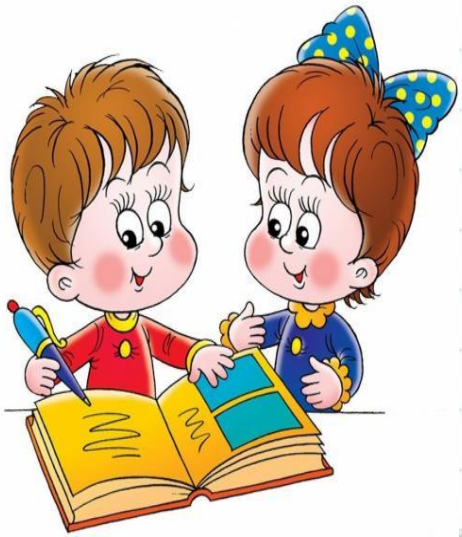

http://aida.ucoz.ru

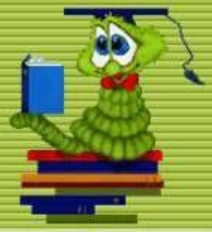

ДЕВИЗ УРОКА

ЗНАЕШЬ – ГОВОРИ,
НЕ ЗНАЕШЬ СЛУШАЙ

http://aida.ucoz.ru

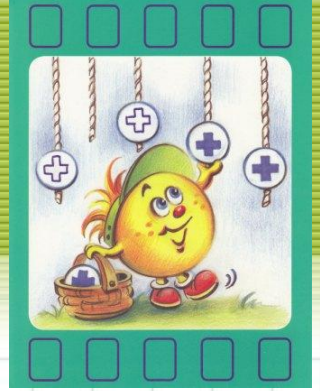

ВСПОМИНАЕМ ТО, ЧТО ВАЖНО ДЛЯ УРОКА

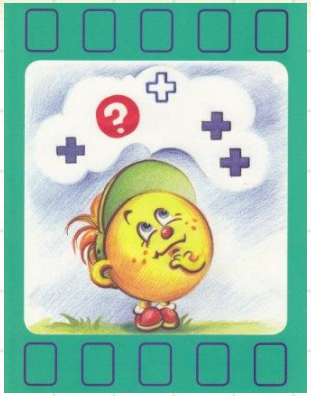

ОПРЕДЕЛЯЕМ ОСНОВНОЙ ВОПРОС УРОКА

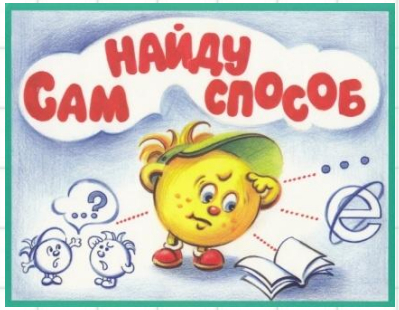

ОТКРЫВАЕМ НОВЫЕ ЗНАНИЯ

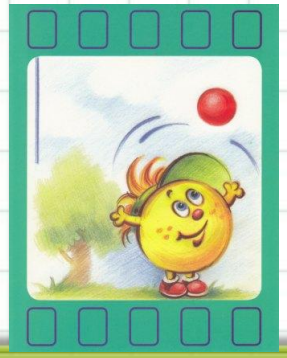

ПРИМЕНЯЕМ НОВЫЕ ЗНАНИЯ

http://aida.ucoz.ru

ВСПОМИНАЕМ ТО, ЧТО ВАЖНО ДЛЯ УРОКА

№2 Вставьте пропущенные числа:

1м =…дм 1дм =…см 1м=…см

…см= 8дм 40см=…дм 2дм 5см=…см

42см = …дм…см 53дм=….м …дм 7дм=…см

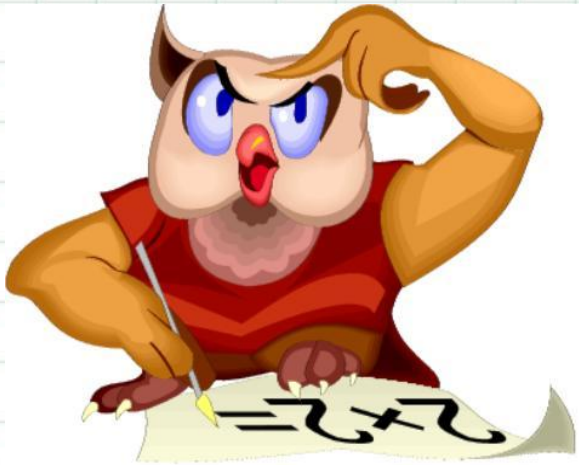

http://aida.ucoz.ru

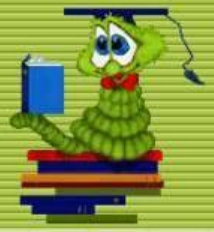

Проверка:

1м =10 дм 1дм = 10 см 1м=100 см

80 см= 8дм 40см= 4 дм 2дм 5см=25 см

42см = 4дм 2см 53дм= 5м 3дм 7дм=70 см

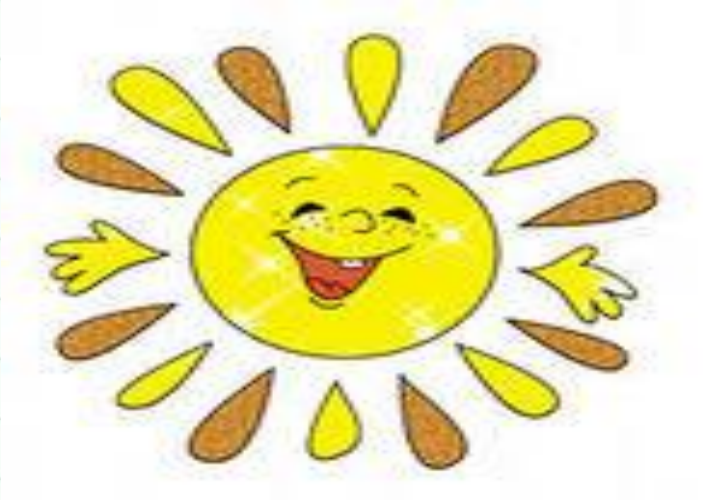

http://aida.ucoz.ru

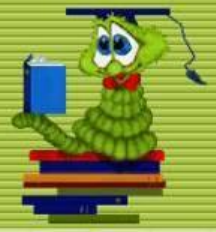

Найдите «лишнее» слово:

а) площадь, объём, цвет, масса;

б) метр, дециметр, длина ,сантиметр;

в) метр, литр, дециметр, сантиметр.

http://aida.ucoz.ru

ОПРЕДЕЛЯЕМ ОСНОВНОЙ ВОПРОС УРОКА

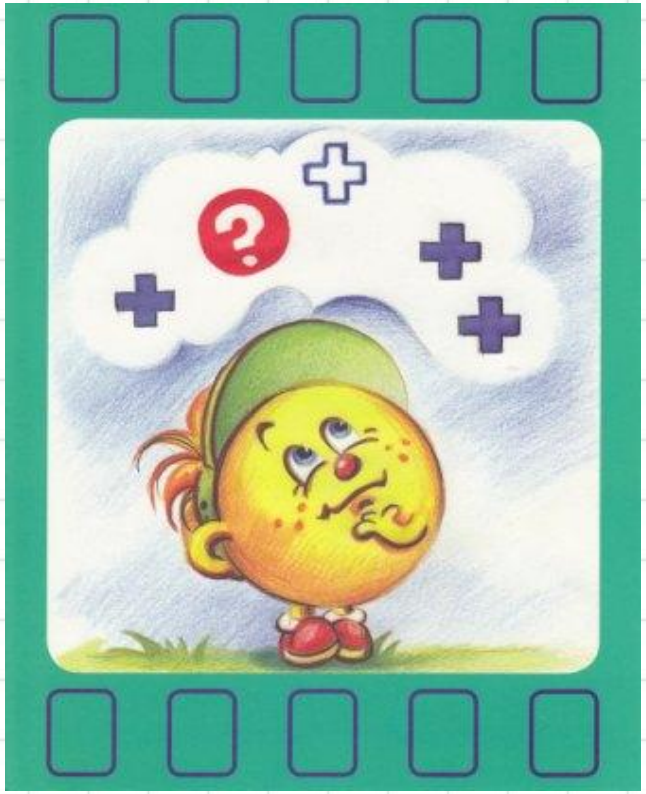

КАКИМИ ЕДИНИЦАМИ ИЗМЕРЯЮТ ВРЕМЯ?

http://aida.ucoz.ru

ОТКРЫВАЕМ НОВЫЕ ЗНАНИЯ

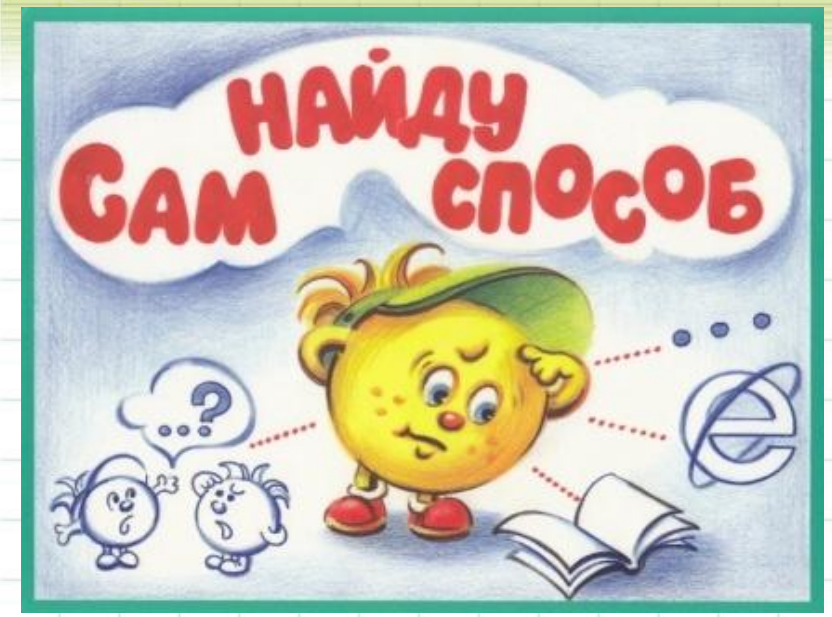

Работа по учебнику С.32 №2

А)Чья поездка занимает больше времени и на сколько ?

Б)Сколько времени нужно Катиной бабушке, чтобы приготовить обед?

http://aida.ucoz.ru

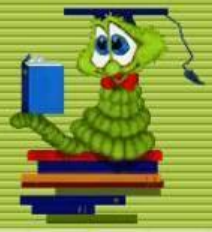

АЛГОРИТМ САМООЦЕНКИ

1. Какое было задание?
2. Удалось выполнить задание?
3. Задание выполнено верно или с ошибками?
4. Кто из учеников помогал при выполнении задания?
5. Какую отметку получает группа?

http://aida.ucoz.ru

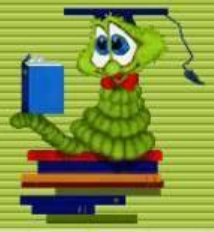

ФИЗКУЛЬТМИНУТКА

http://aida.ucoz.ru

ТЕМА УРОКА

Время. Единица времени - час.

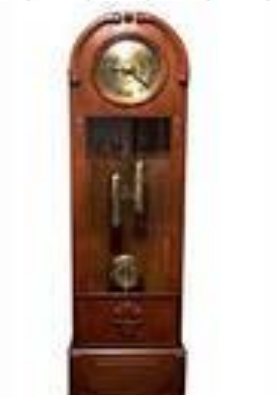

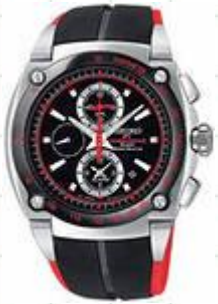

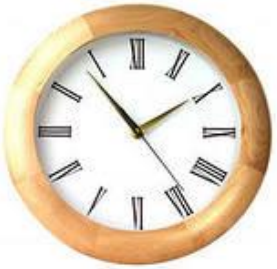

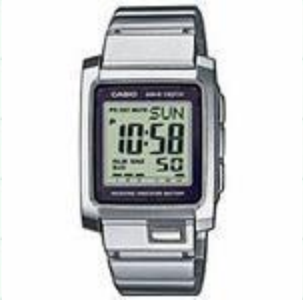

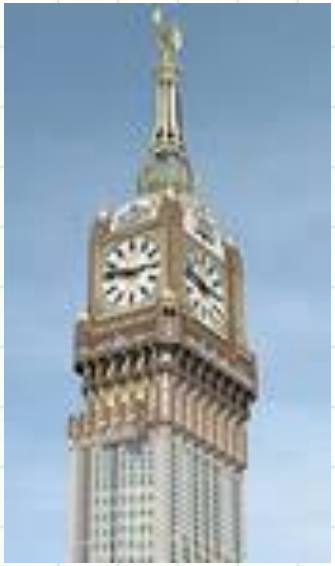

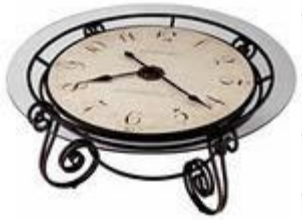

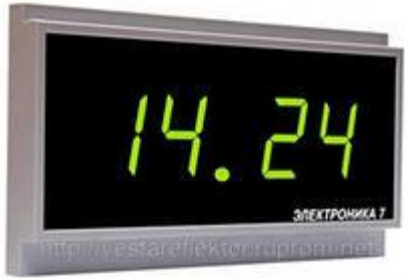

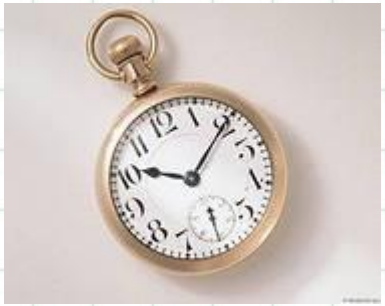

http://aida.ucoz.ru

Немного из истории…

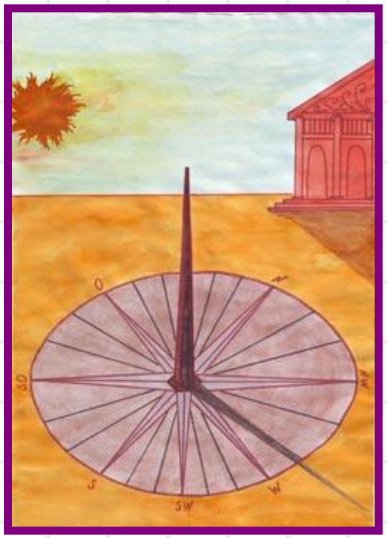

солнечные

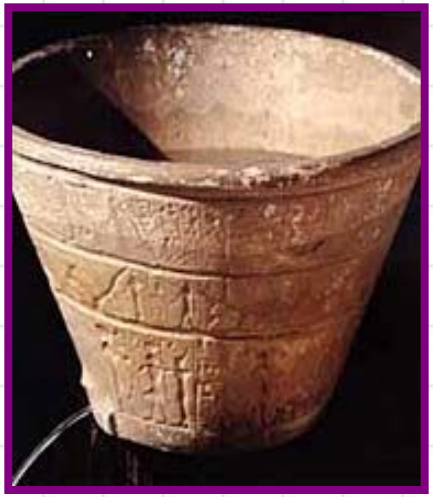

водные

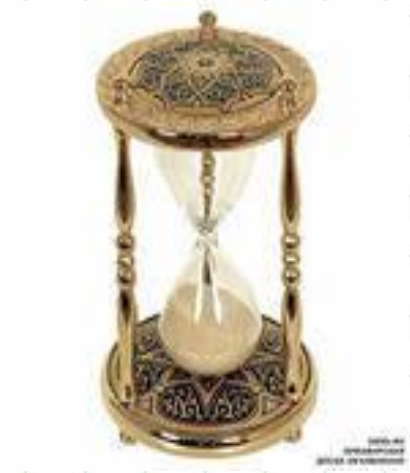

песочные

Применяем новое знание.

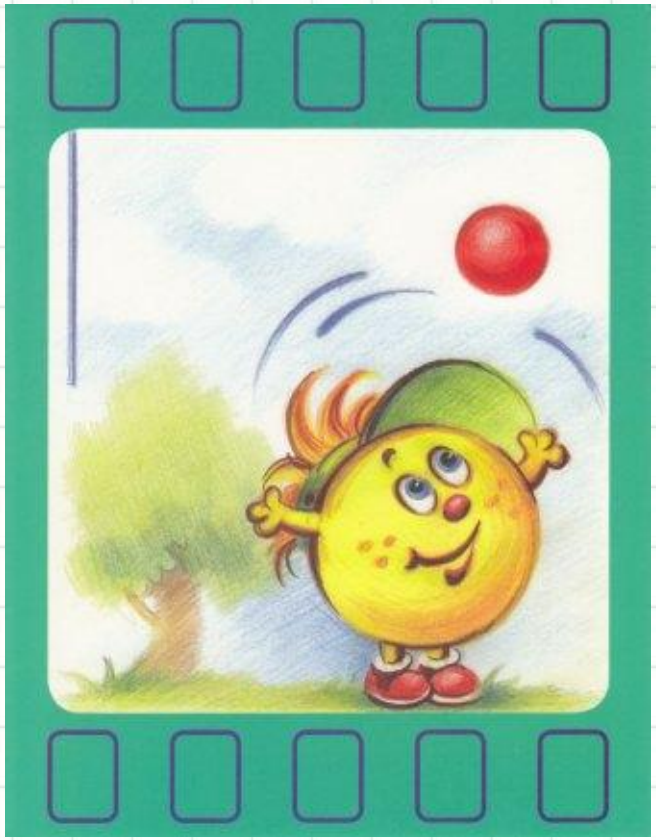

- Работа по учебнику

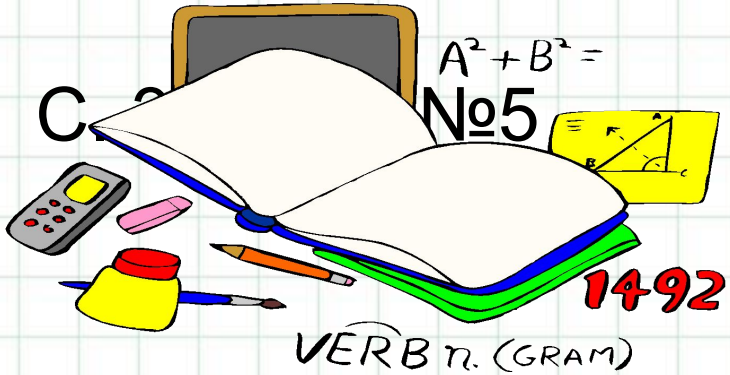

http://aida.ucoz.ru

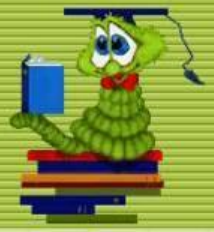

часы

http://aida.ucoz.ru

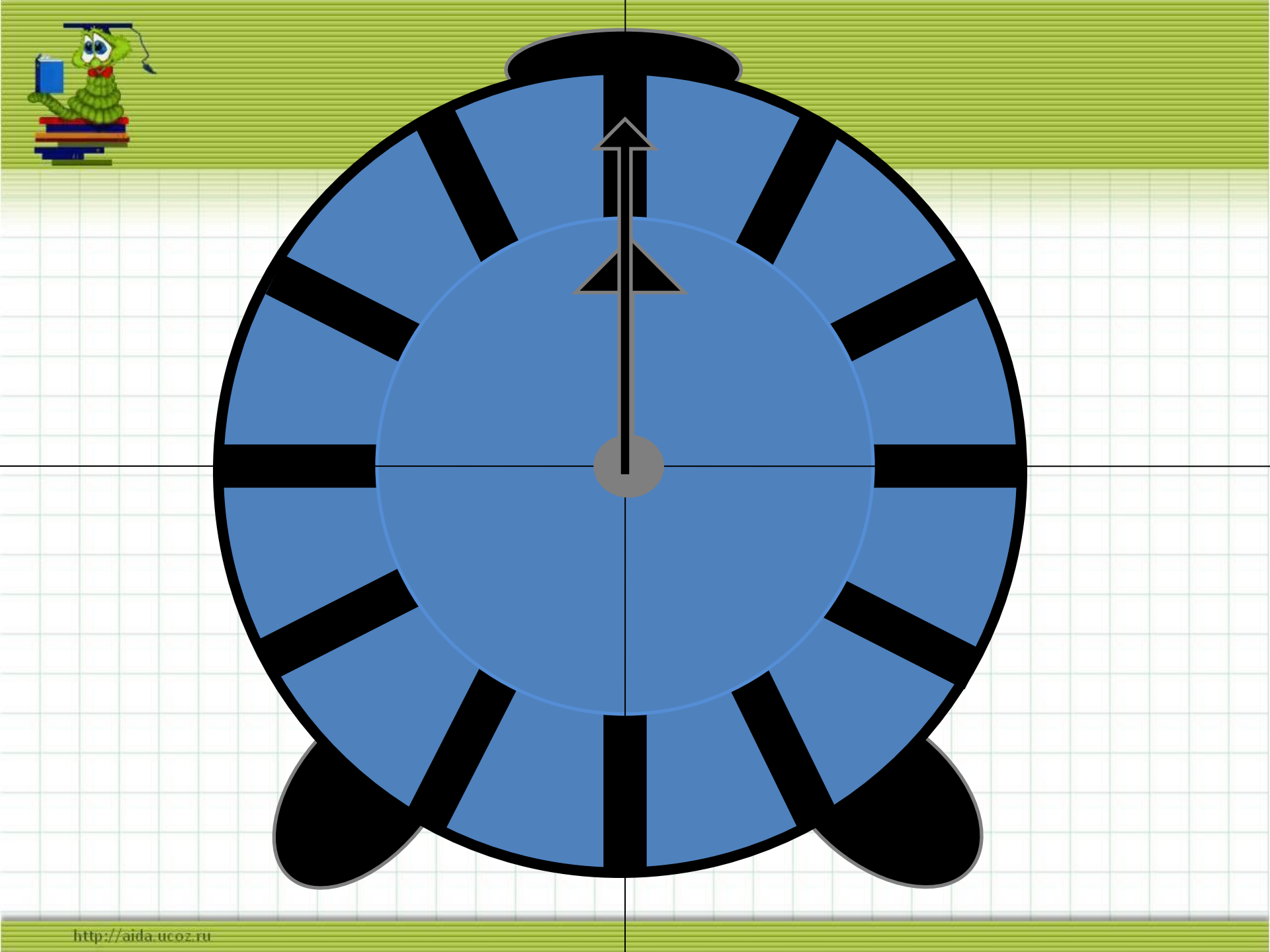

http://aida.ucoz.ru

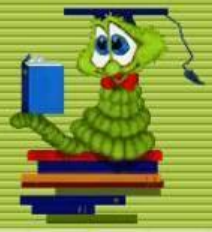

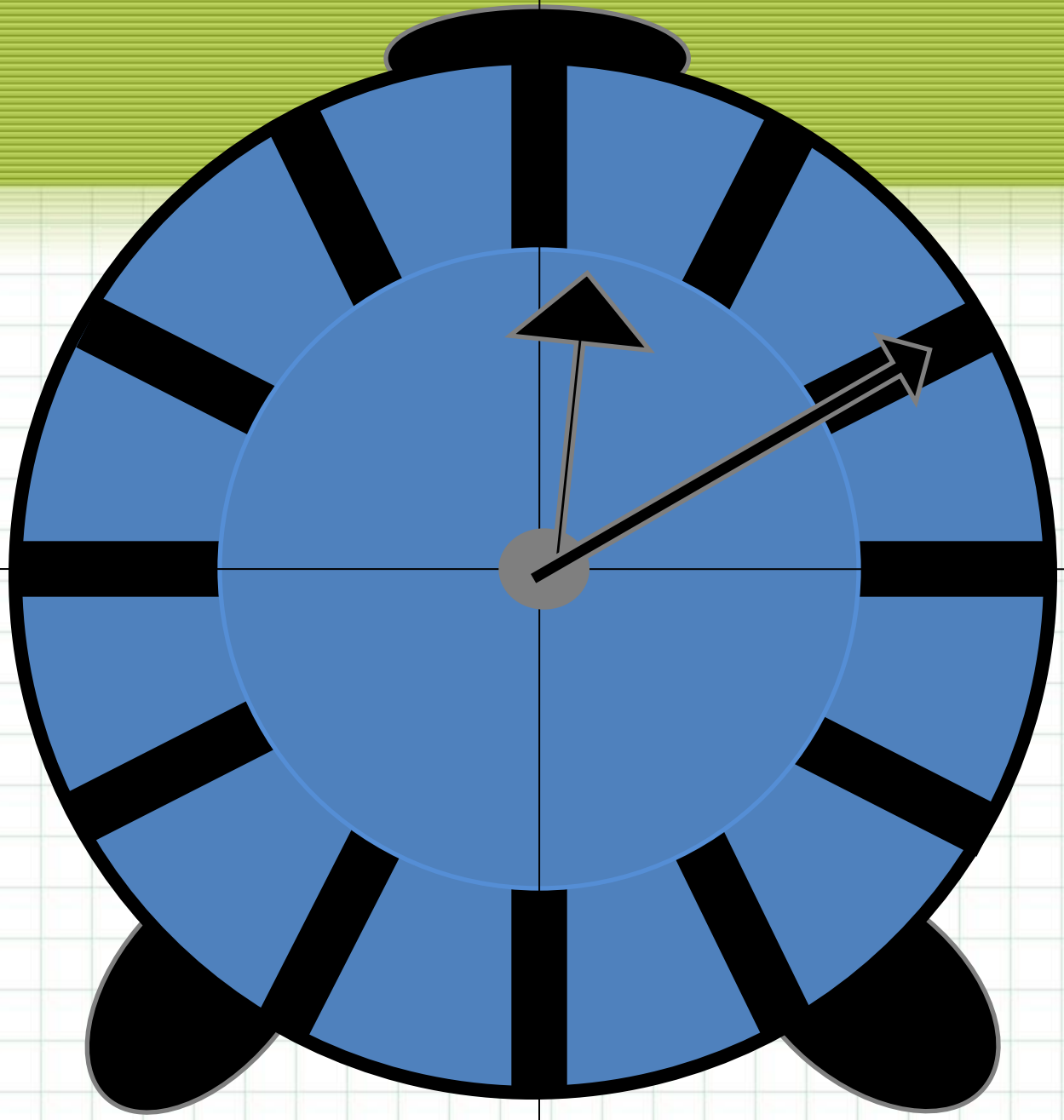

http://aida.ucoz.ru

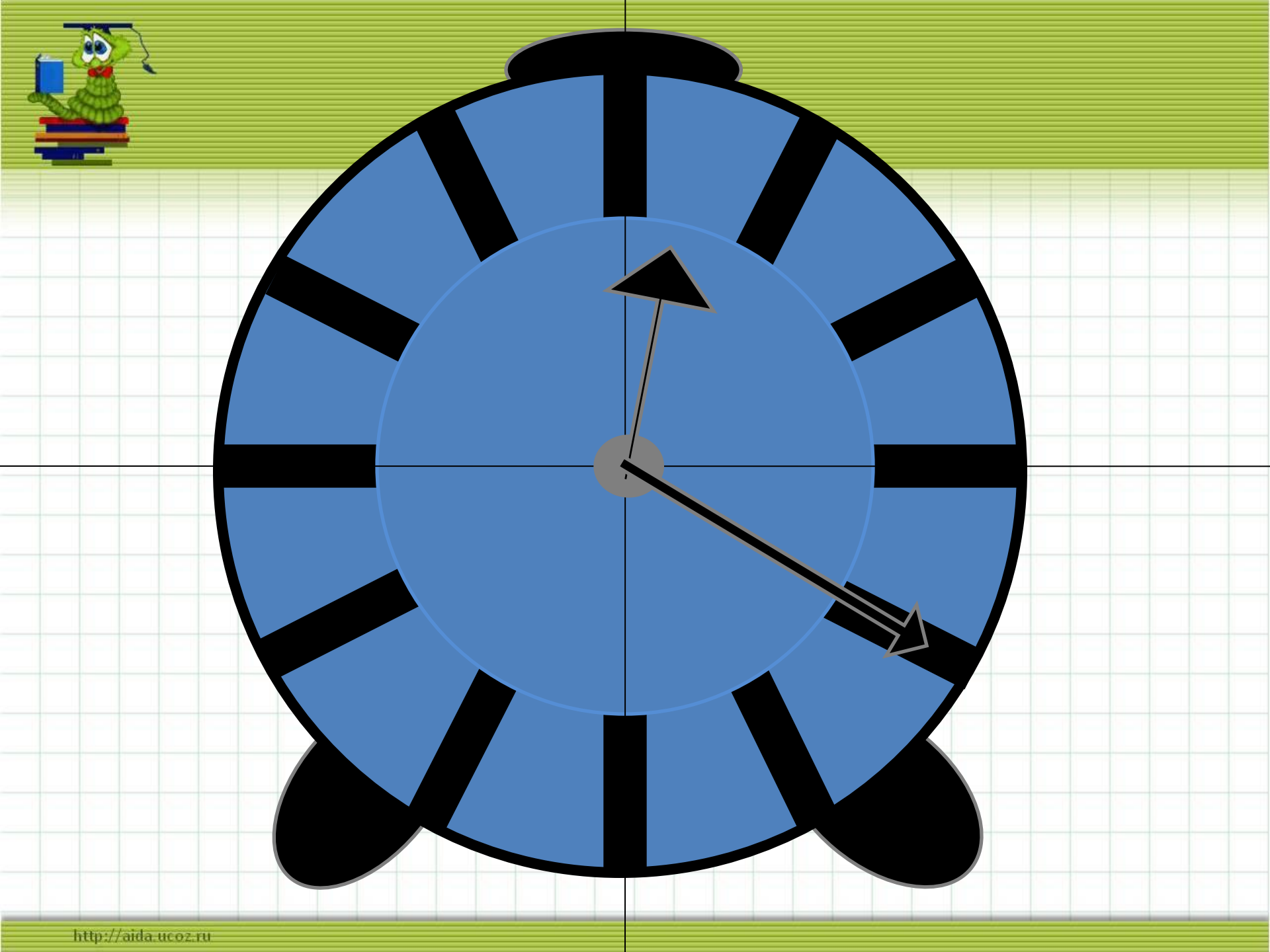

http://aida.ucoz.ru

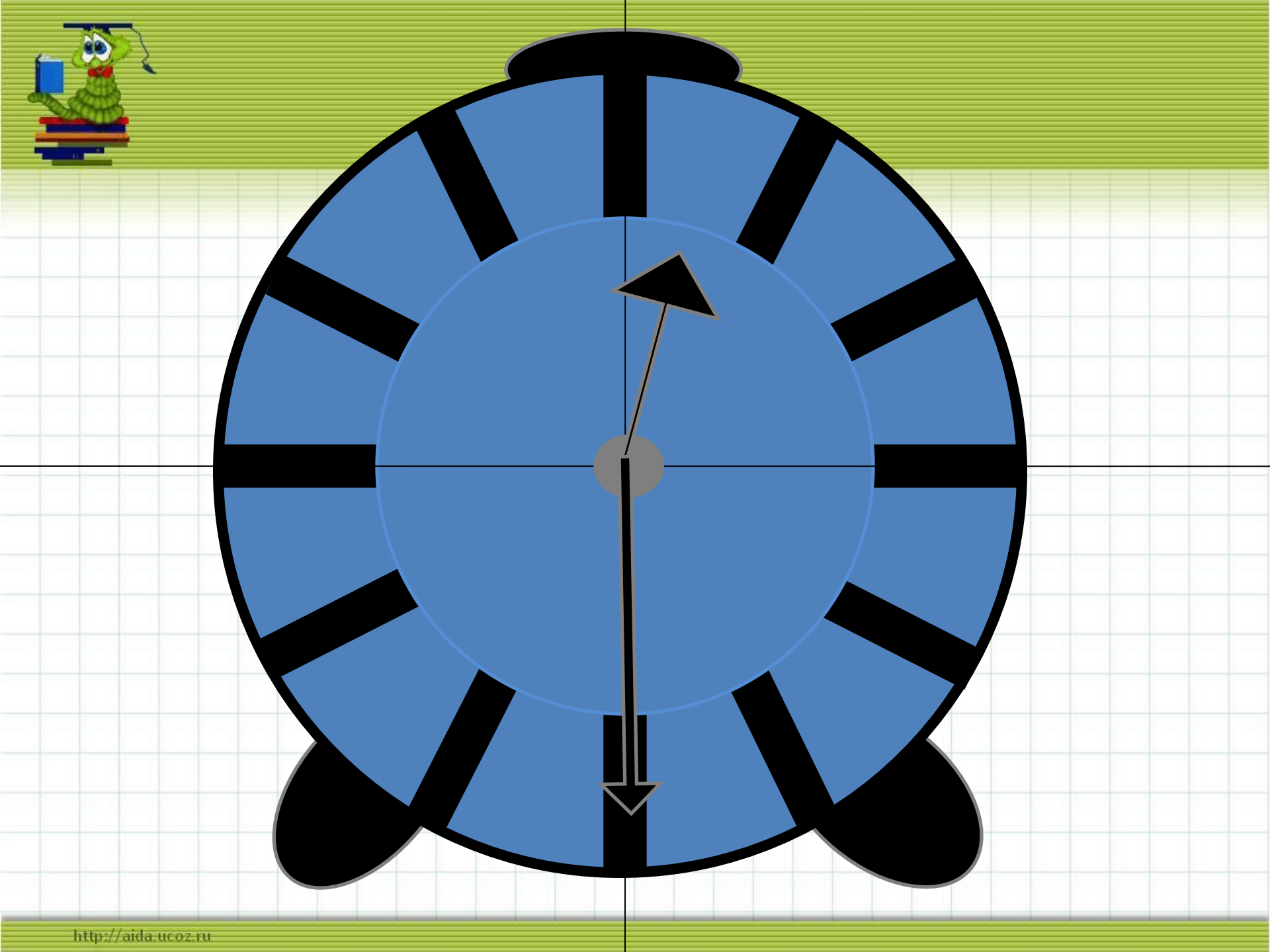

http://aida.ucoz.ru

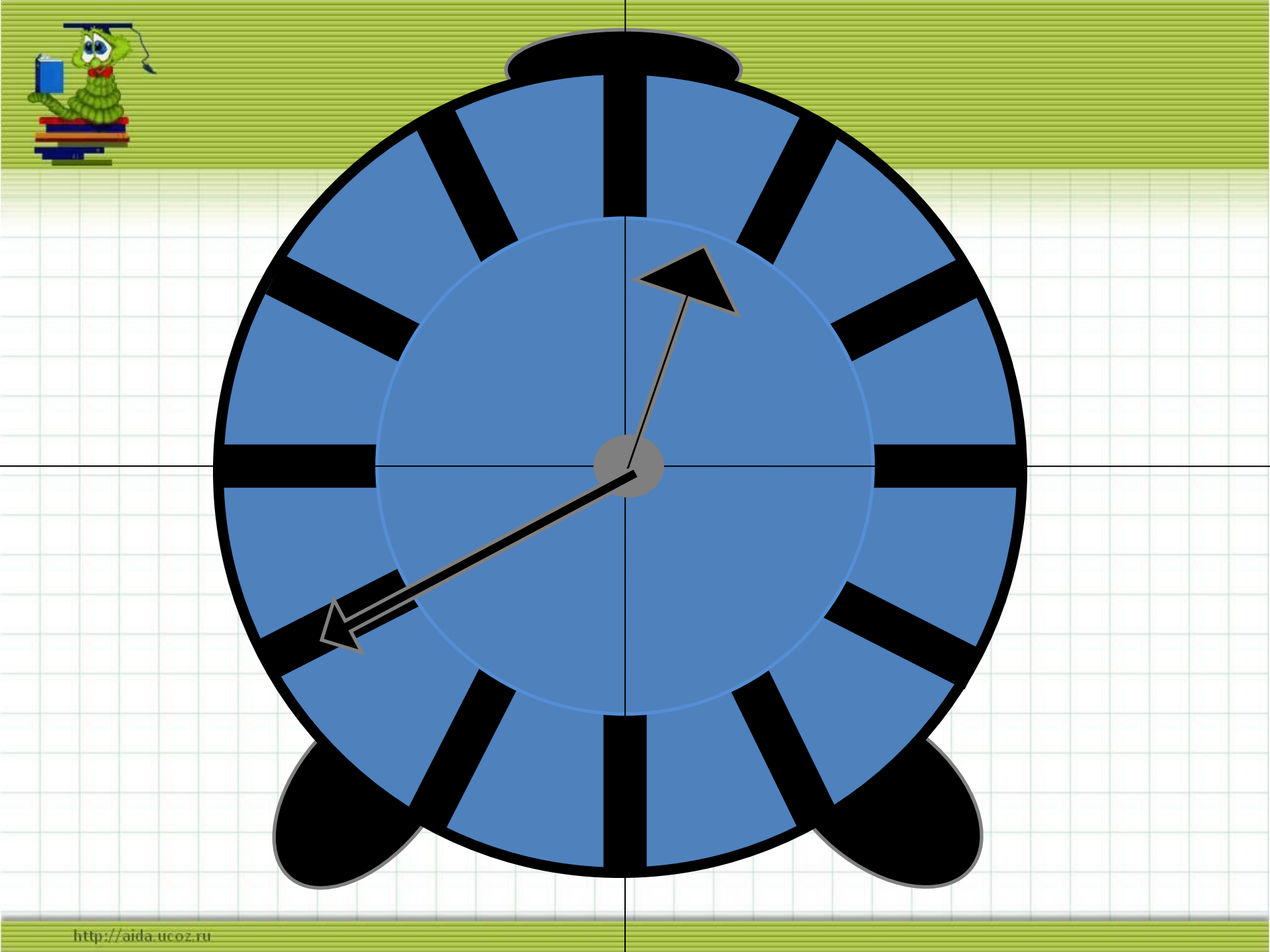

http://aida.ucoz.ru

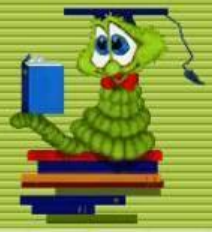

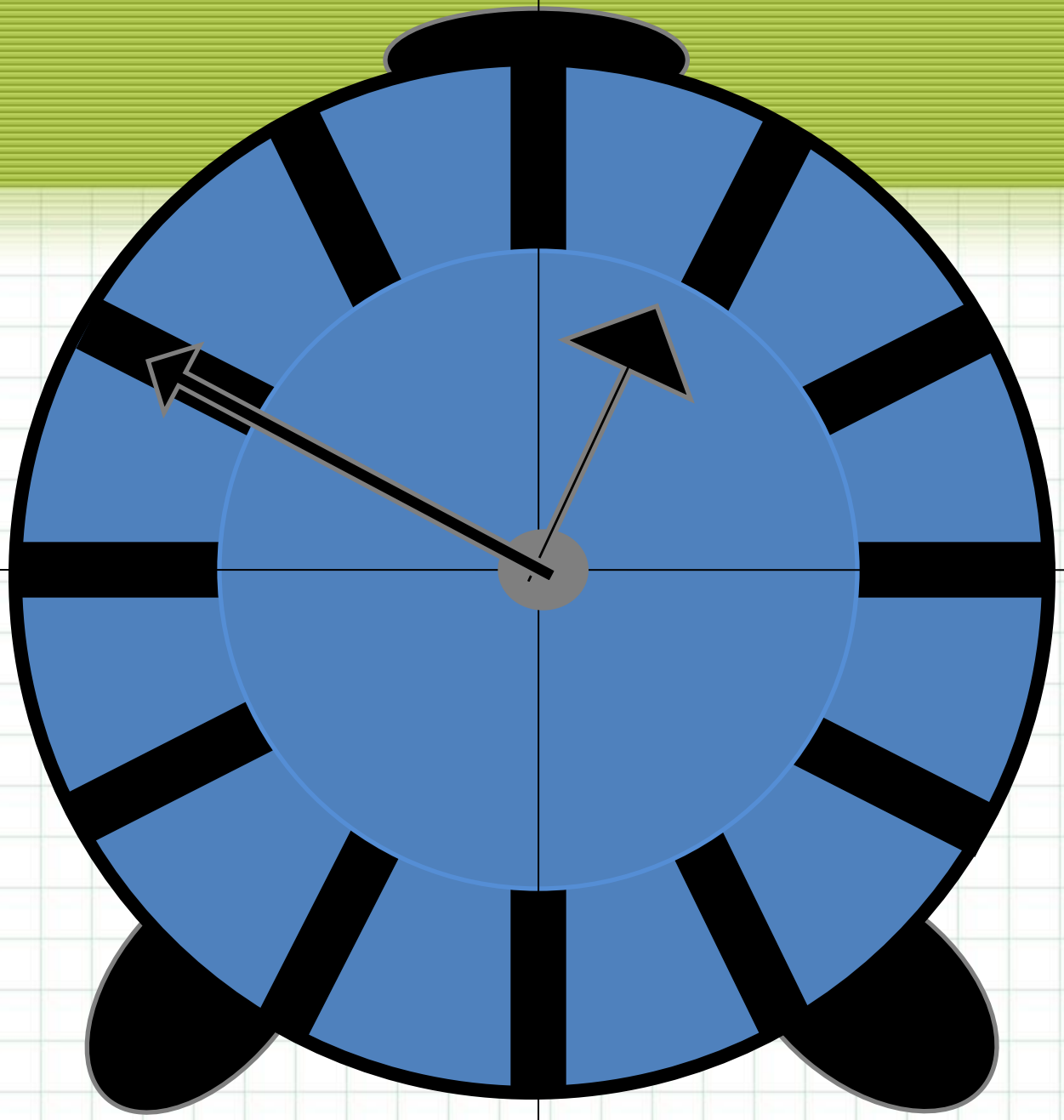

http://aida.ucoz.ru

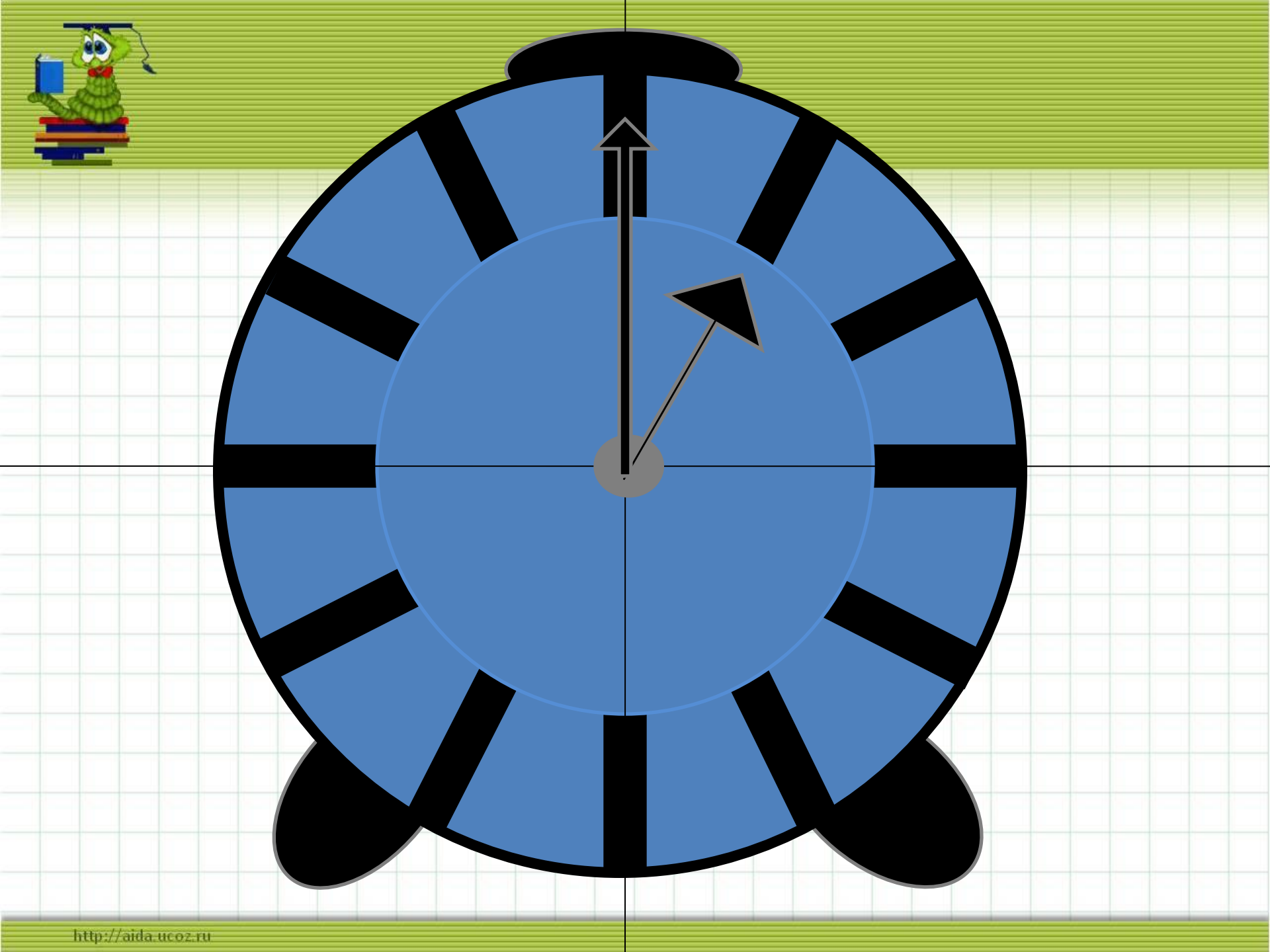

http://aida.ucoz.ru

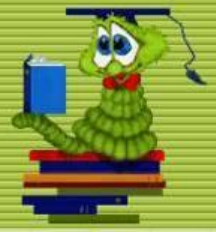

ИТОГ УРОКА

Я → ЗНАЮ

Я → ЗАПОМНИЛ

Я → СМОГ

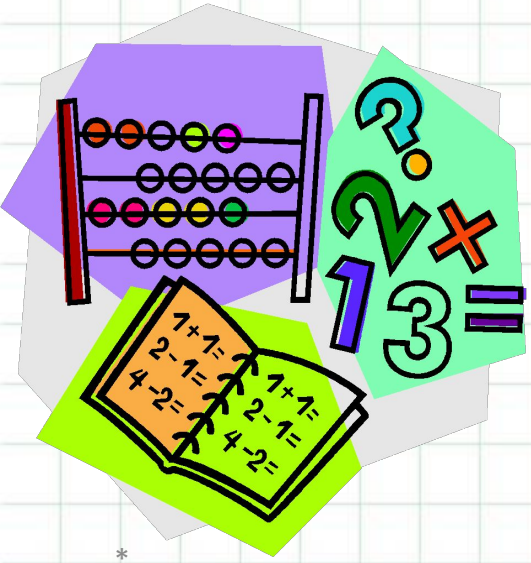

http://aida.ucoz.ru

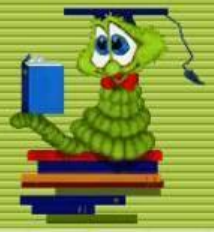

Домашнее задание.

Стр. 33 №6

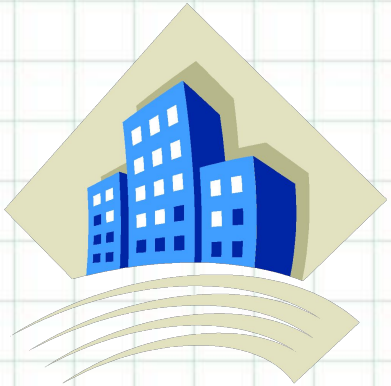

http://aida.ucoz.ru

СПАСИБО ЗА УРОК

МОЛОДЦЫ!

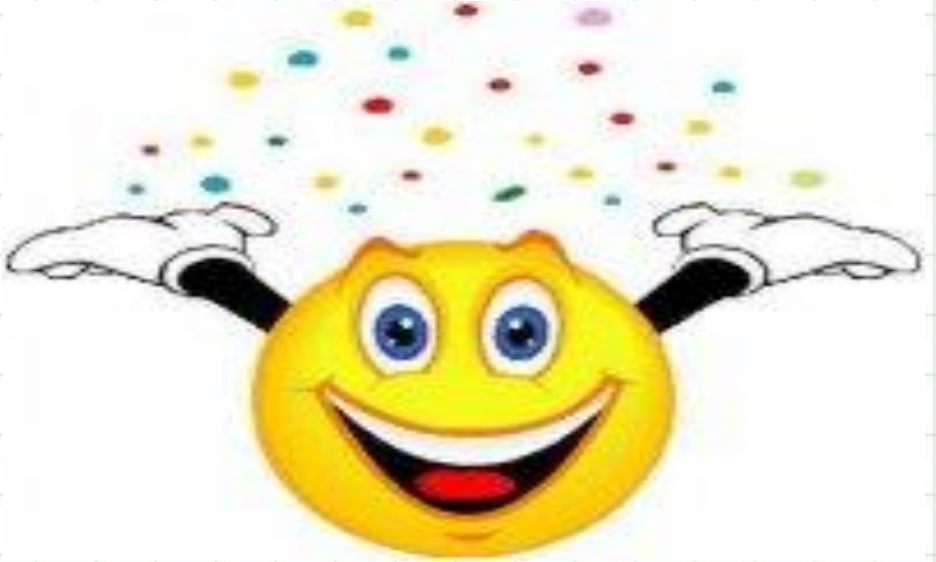

http://aida.ucoz.ru