Окружность. Круг

СТР. 94 - 95

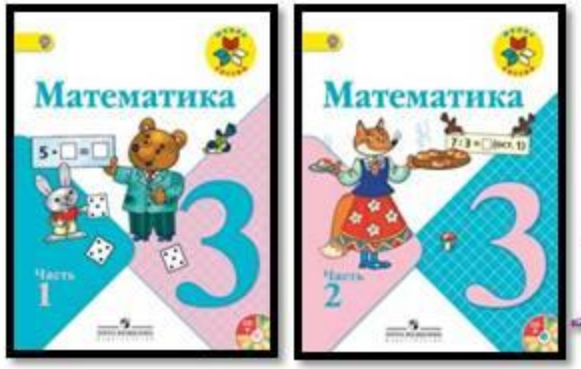

К уроку № 58

«Школа России» 3 класс

Лимон разрезали на 8 частей. Взяли 2 доли. Какая доля получилась?

$$\frac{2}{8}$$

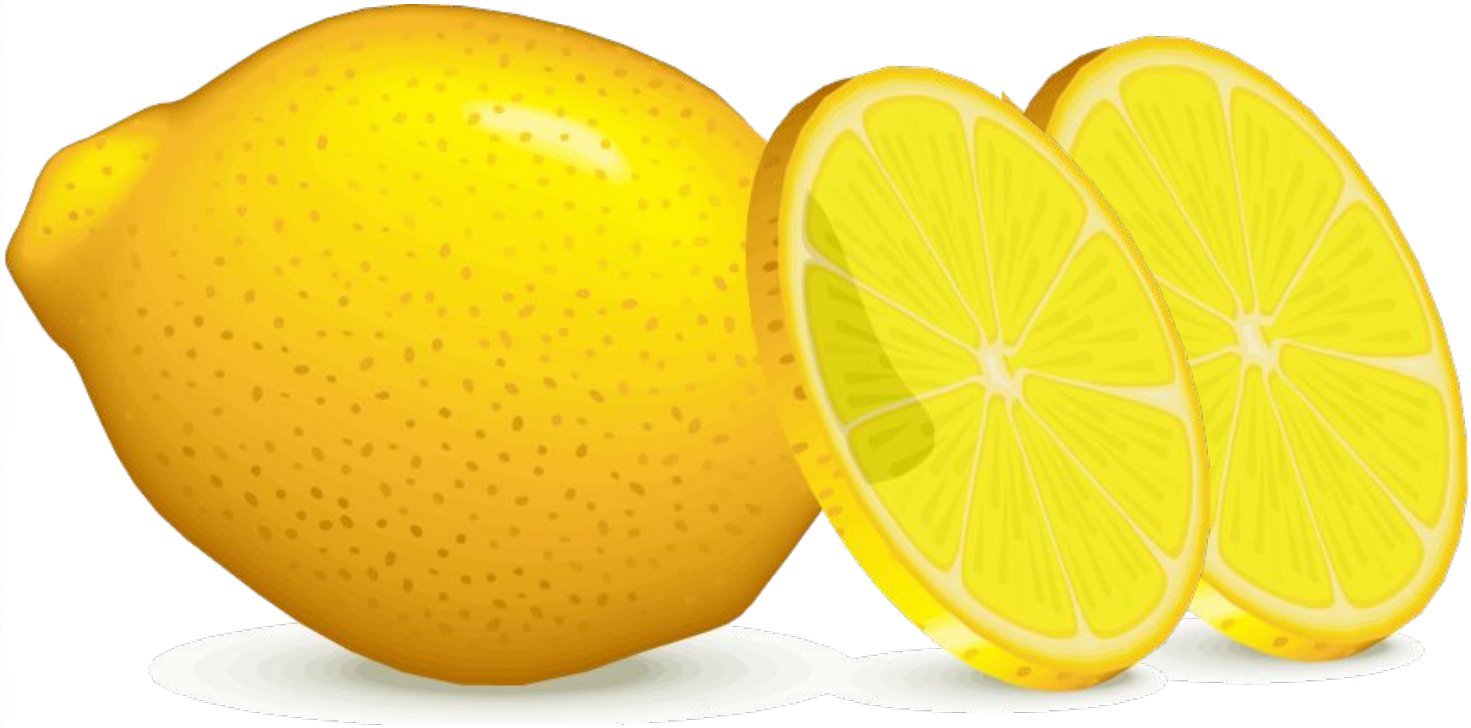

На сколько частей разделён прямоугольник, какая часть закрашена? Какая доля больше?

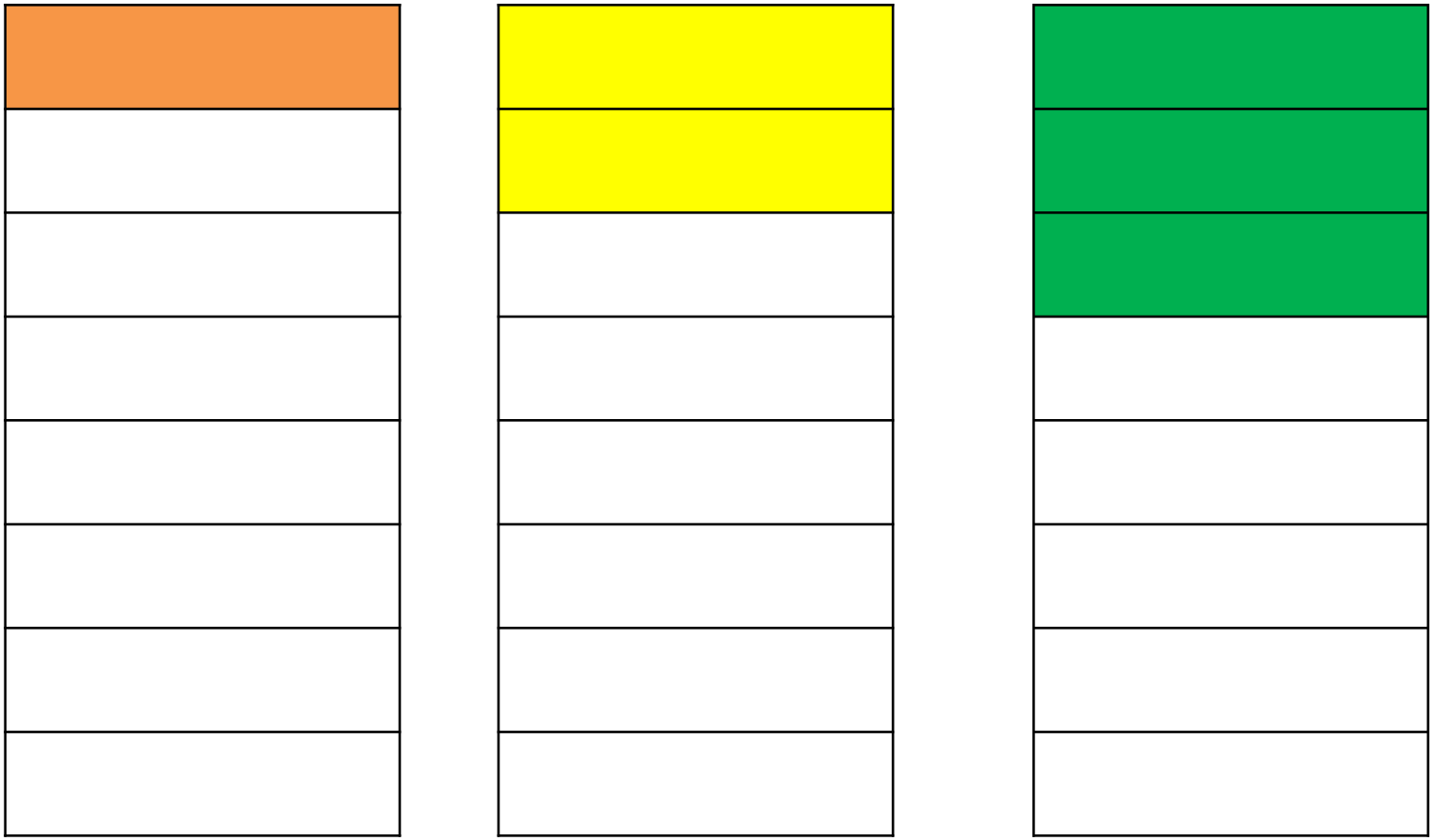

Определите, какие доли закрашены. Какая больше?

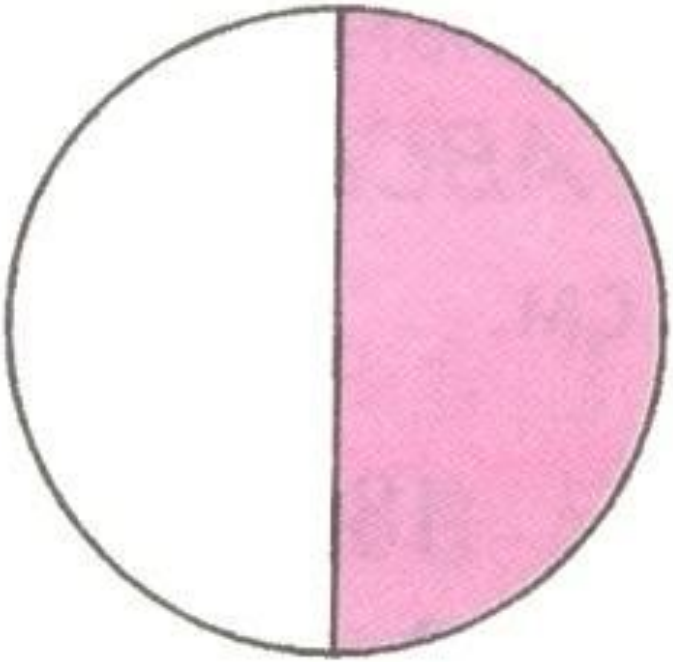

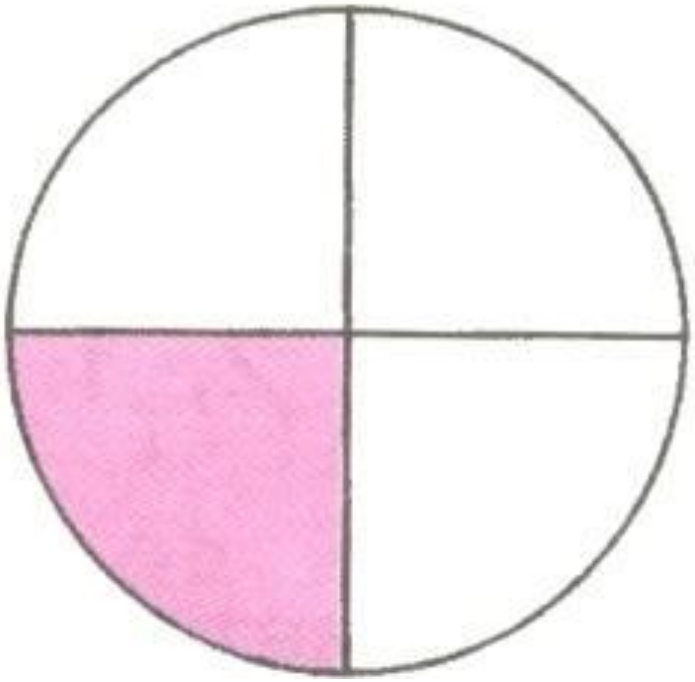

Какую часть пирога съели?

$$\frac{3}{4}$$

Было

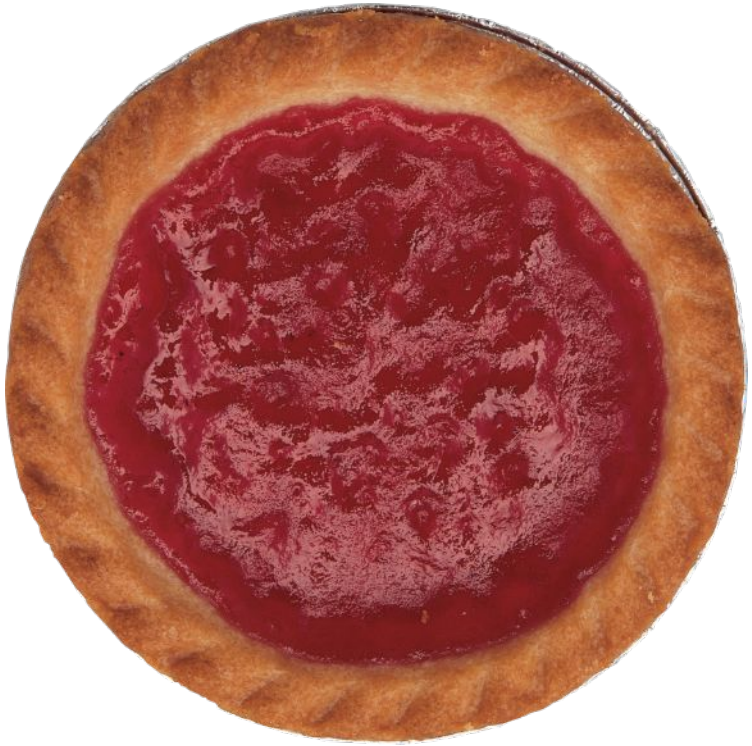

Осталось

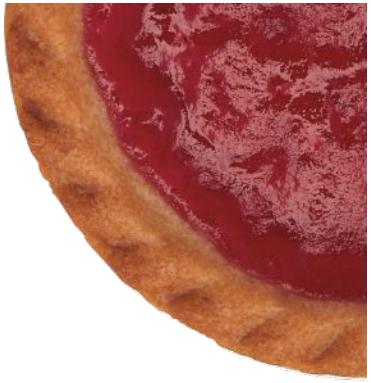

Циркуль

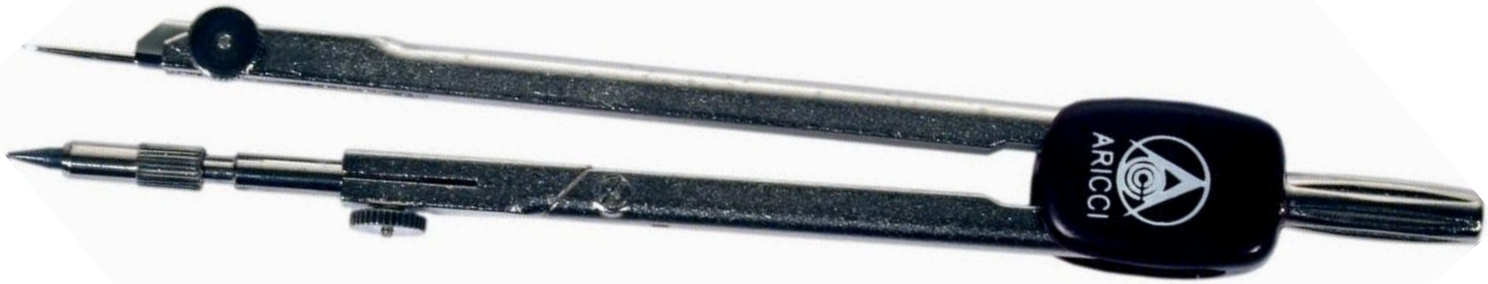

Циркуль имеет 2 ножки. Одна нужна для устойчивости, он закрепляется её за бумагу, а другая работает - чертит.

Циркуль-это чертёжный инструмент. С ним нужно работать осторожно. Нельзя подносить циркуль иглой к лицу и нельзя передавать циркуль соседу «иглой вперёд».

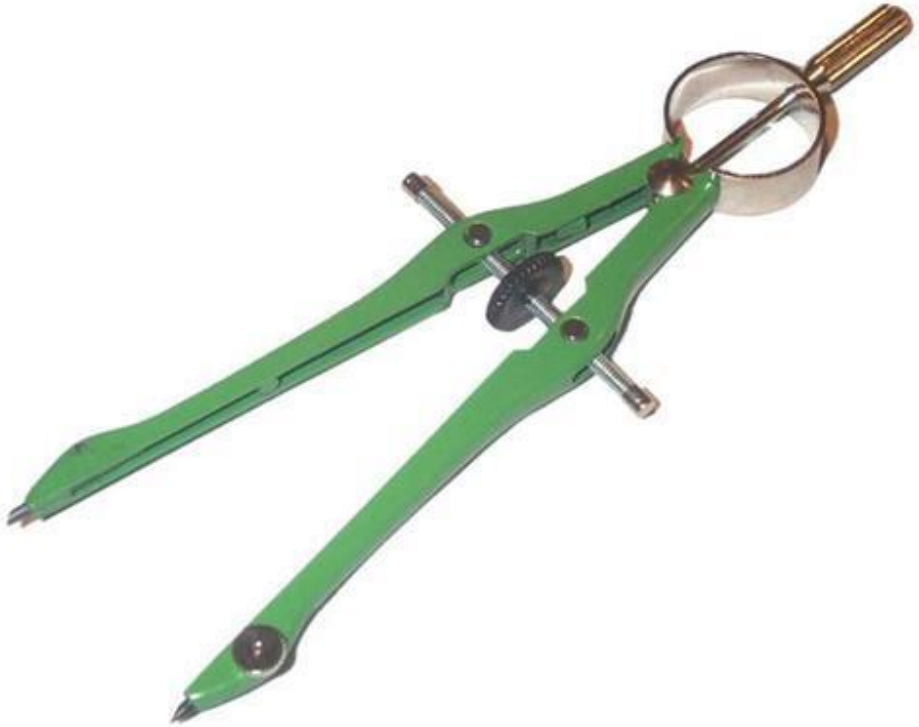

циркуль

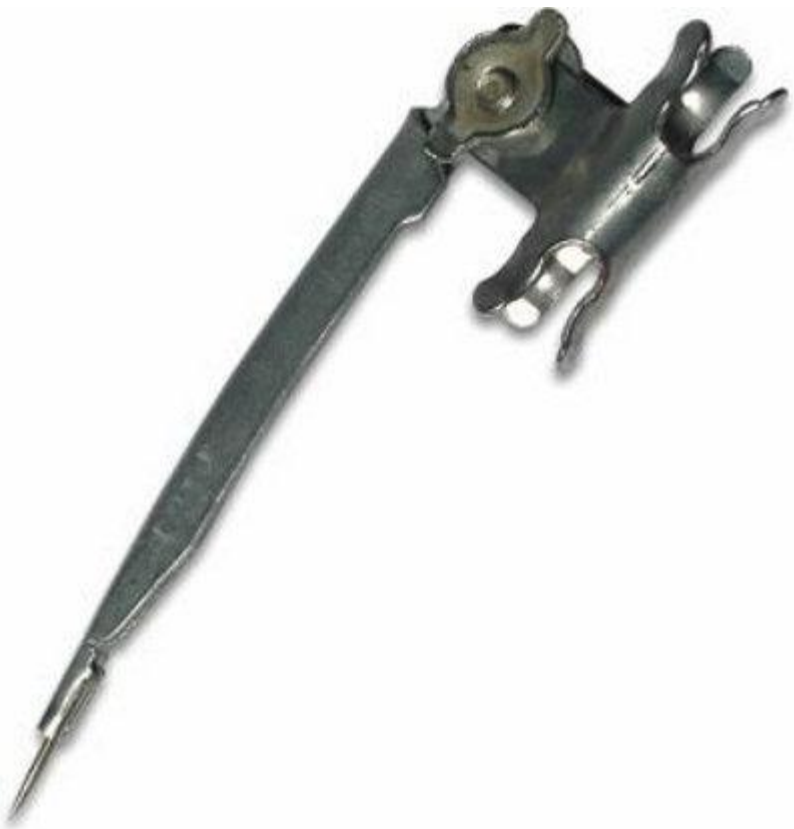

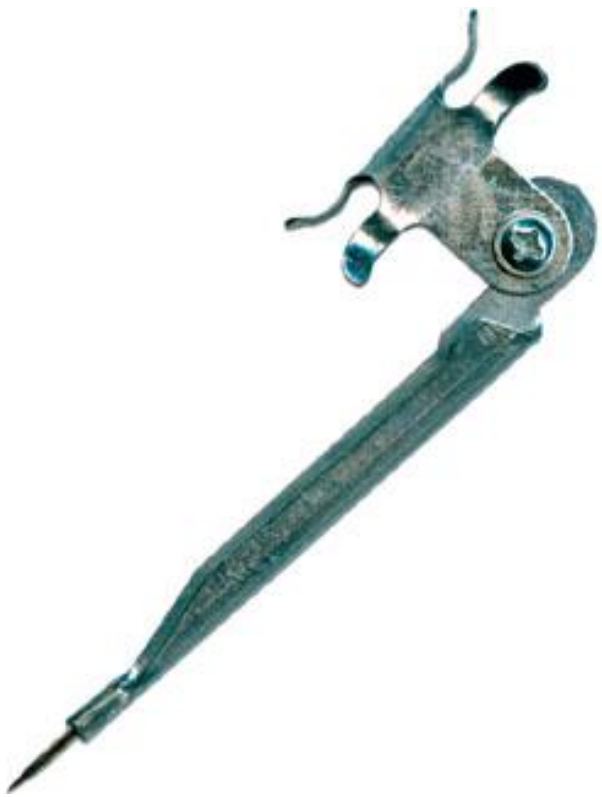

козья ножка

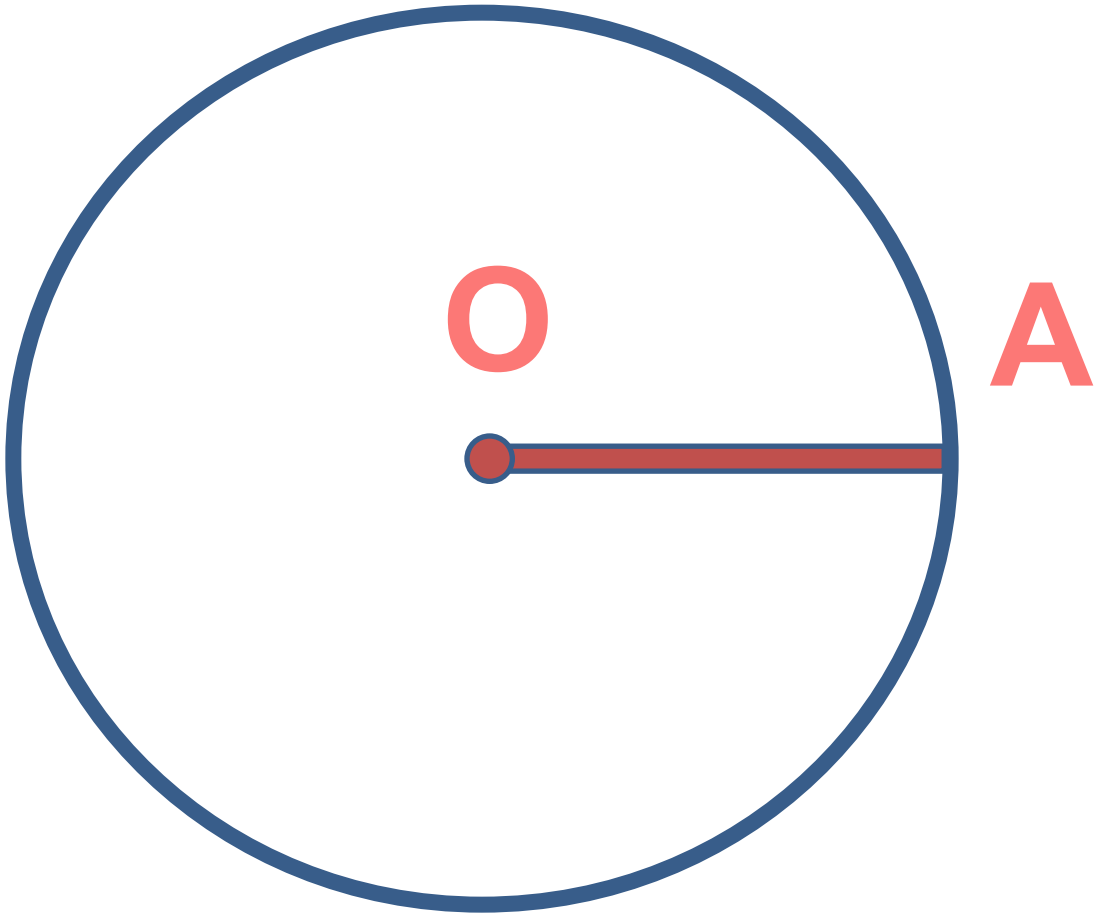

OA -радиус окружности