Математика 3 класс

Учитель начальных классов
Мартыщенко Татьяна Михайловна

Тема урока:

Решение задач на нахождение периметра и площади прямоугольника

Реши задачу:

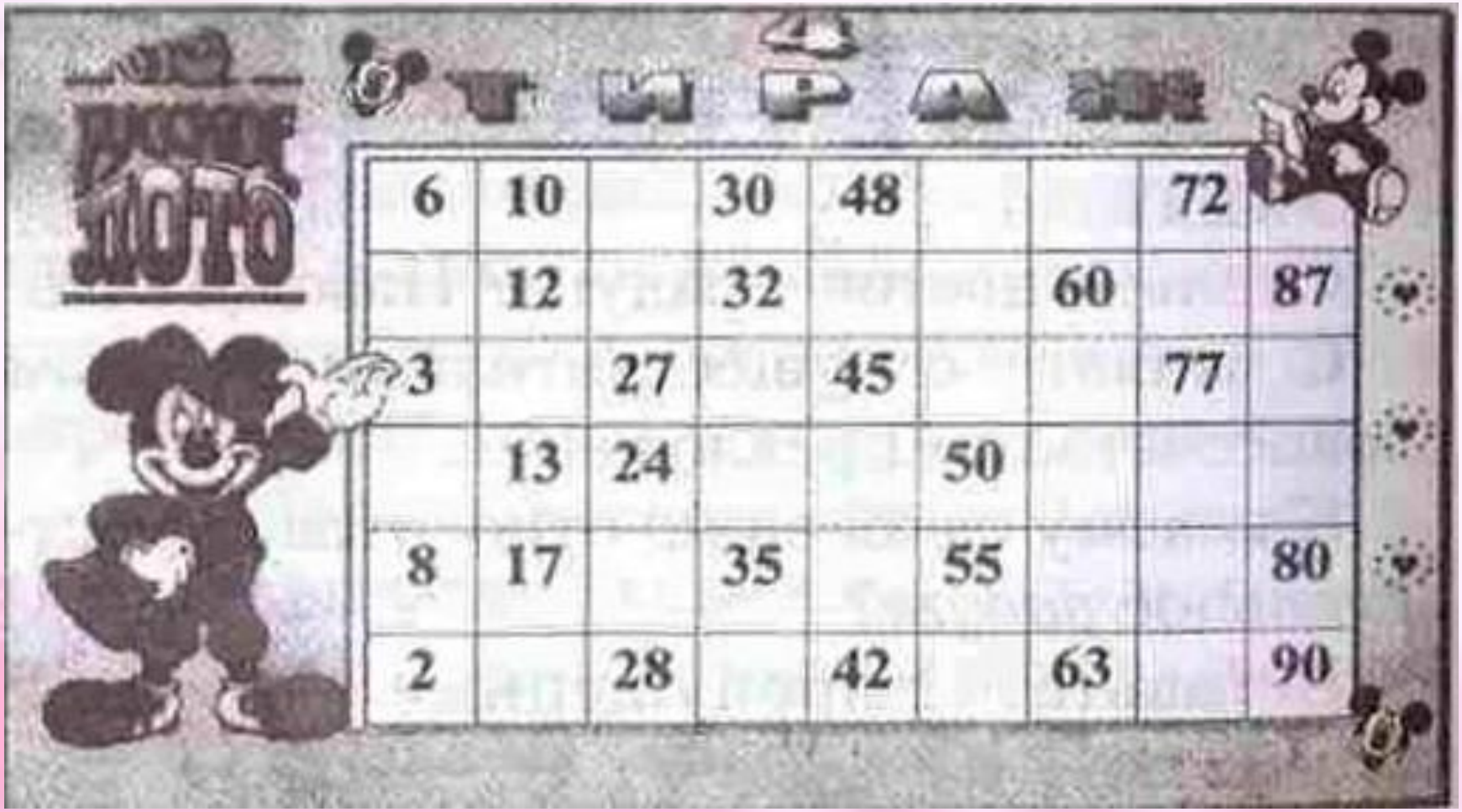

Площадь прямоугольного озера равна 84 м². Ширина его равна 7 м. Найти длину озера.

6	10		30	48			72	
	12		32			60		87
3		27		45			77	
	13	24			50			
8	17		35		55			80
2		28		42		63		90

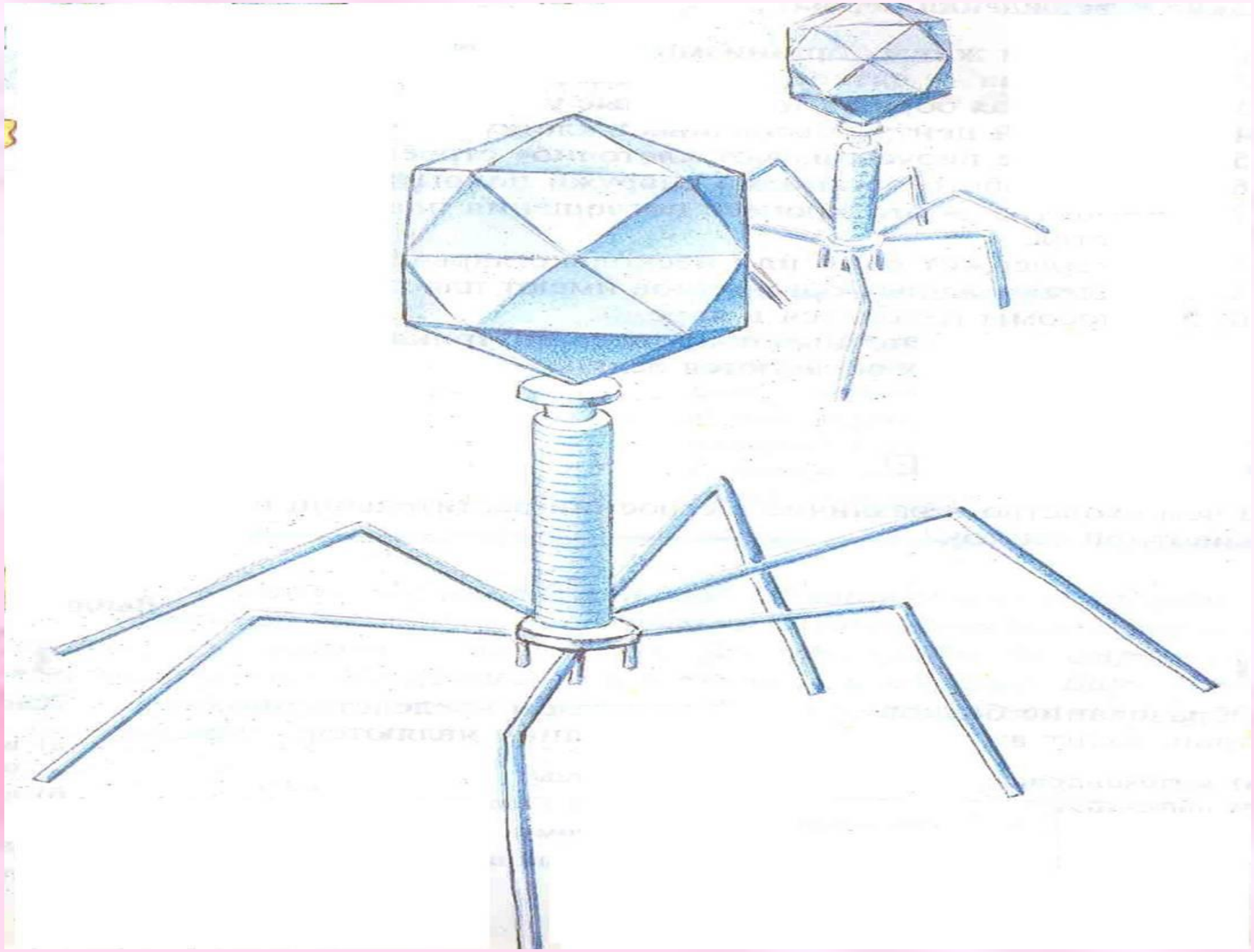

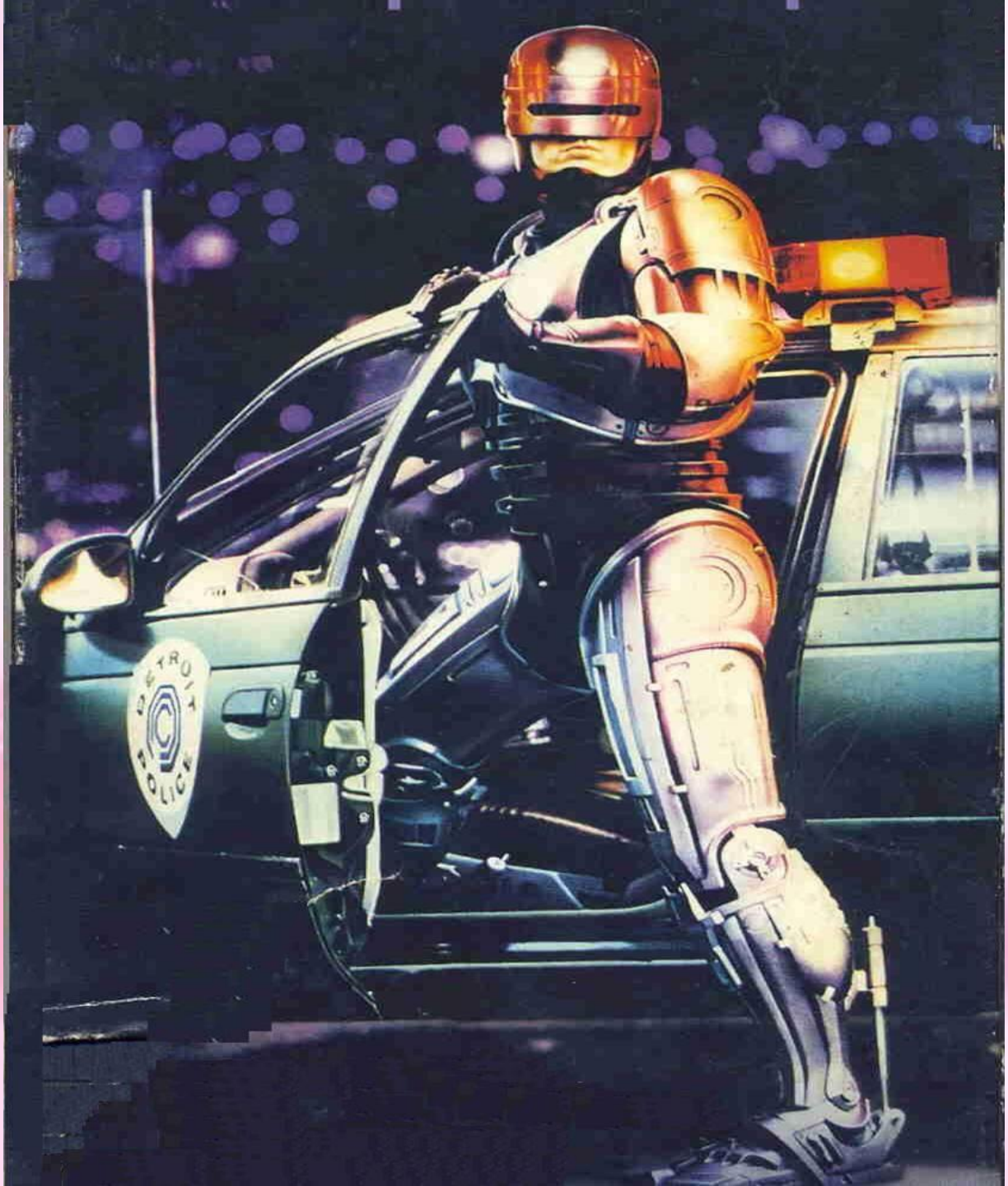
DETROIT
POLICE

Задания

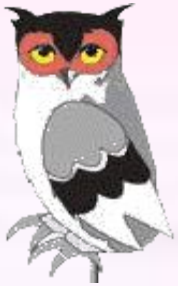

1. Выполнить тест.
2.

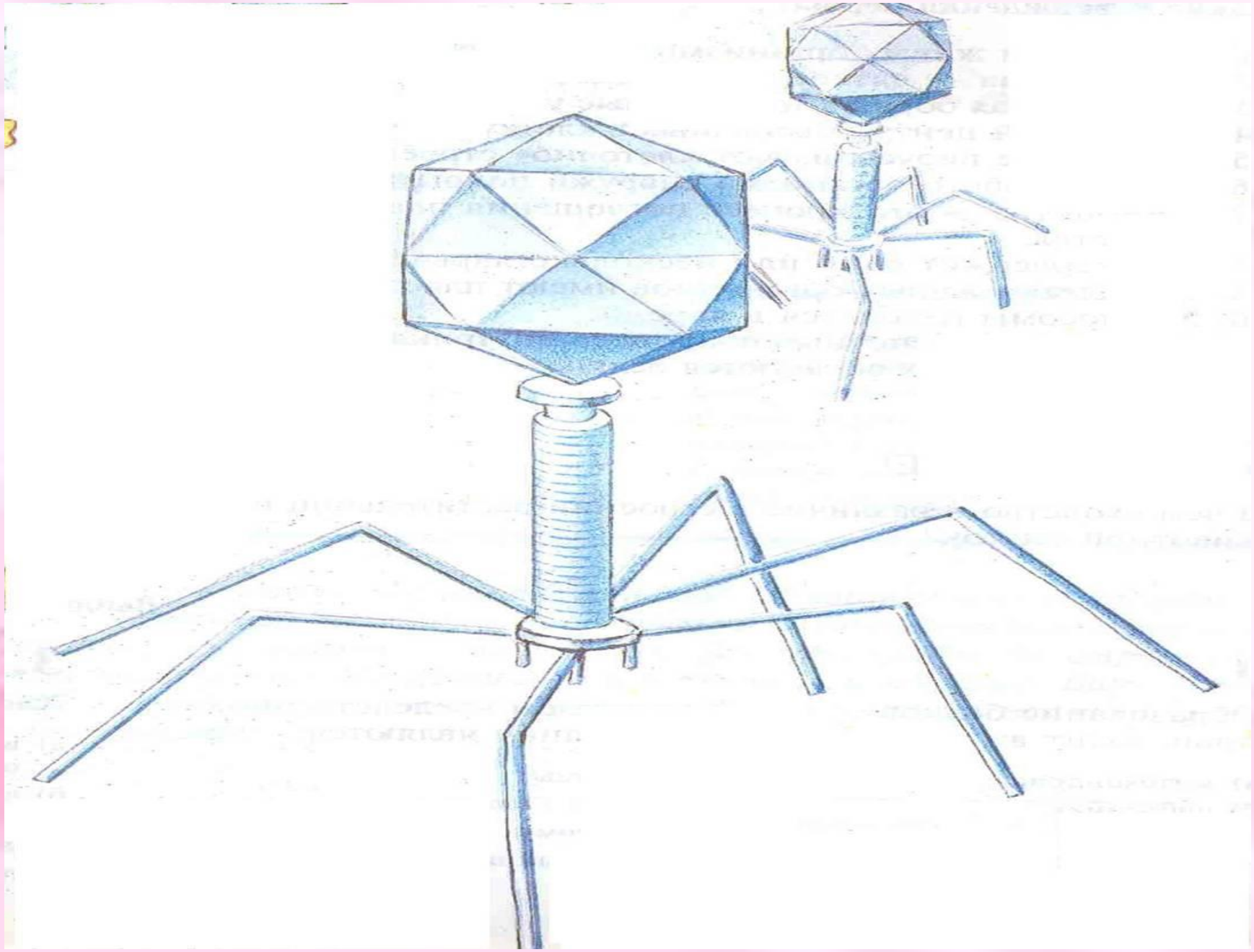

Ответить на вопрос: как найти площадь круга, треугольника.

"Русское лото"

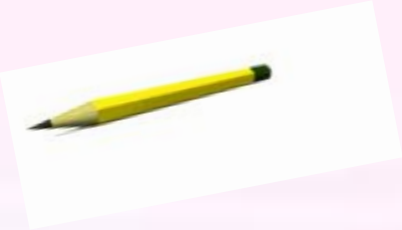

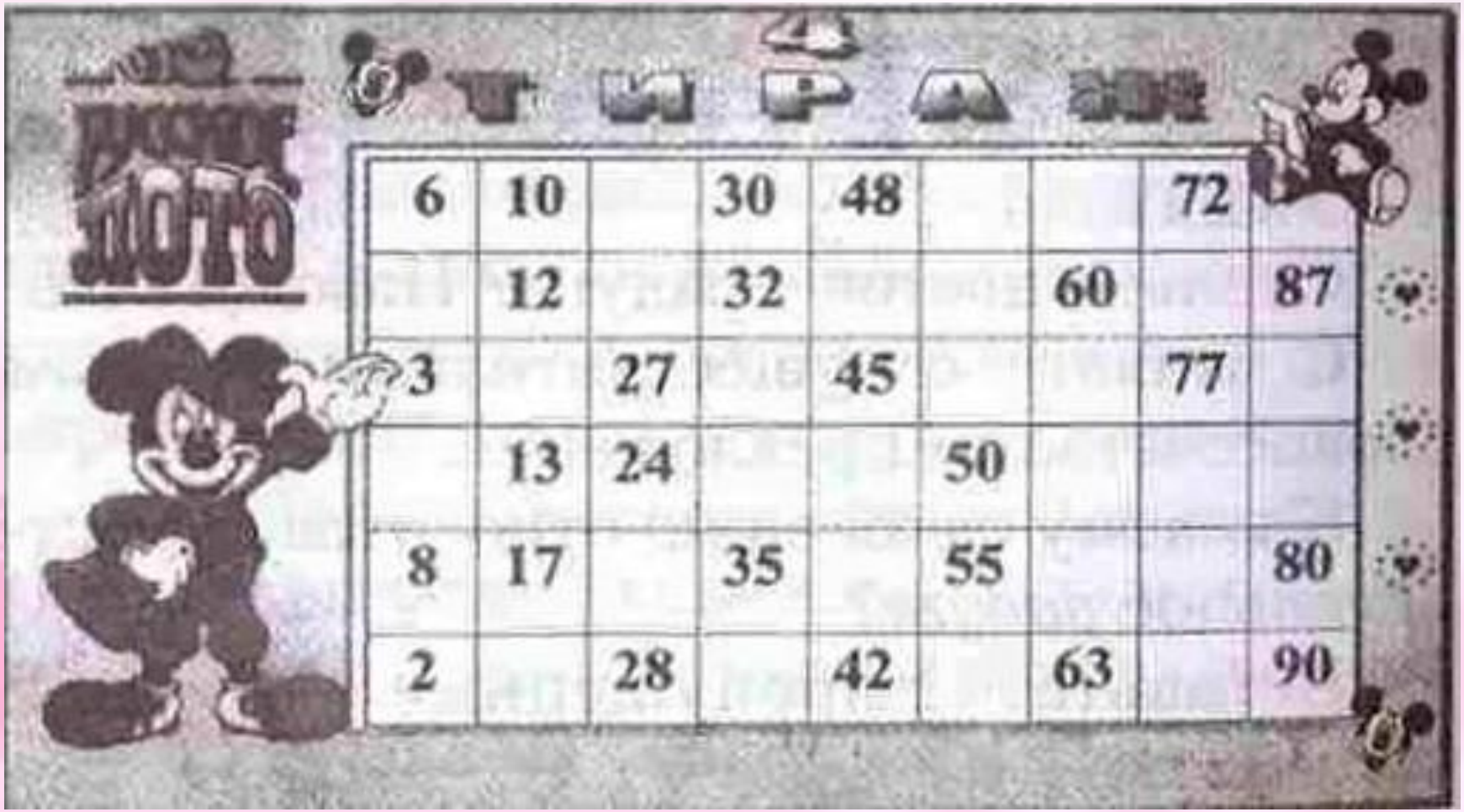