1. З а п о л н и т е цепочку:

4 · 5 = … + 30 = … – 25 = … : 5 = … · 7 = … – 19 = .. : 2 = … + 48 = … : 8 = …

2. Запомните числа:

3, 7, 12, 16, 19.

3.

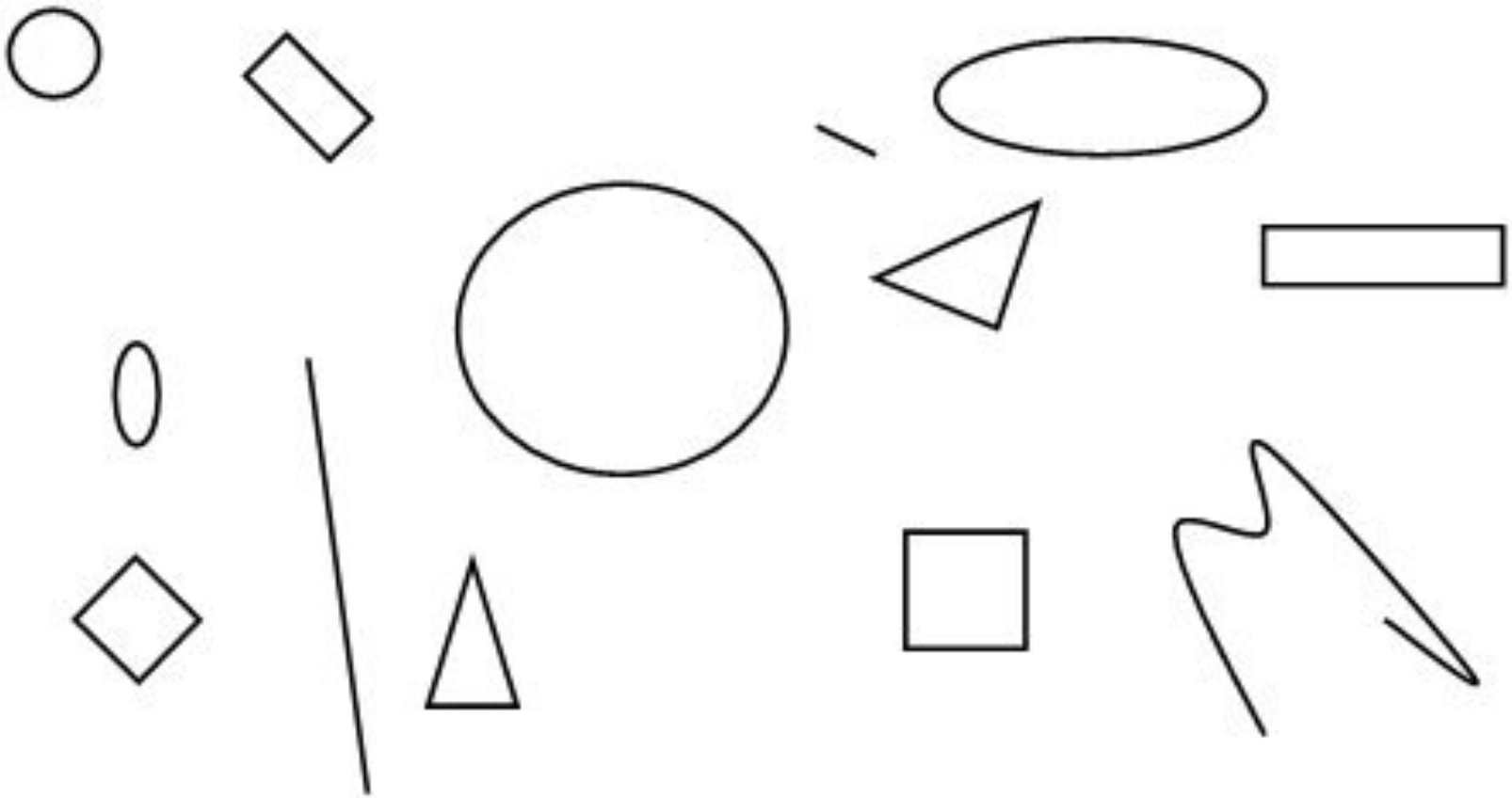

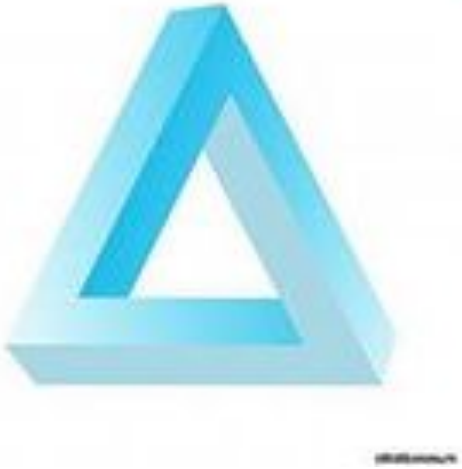

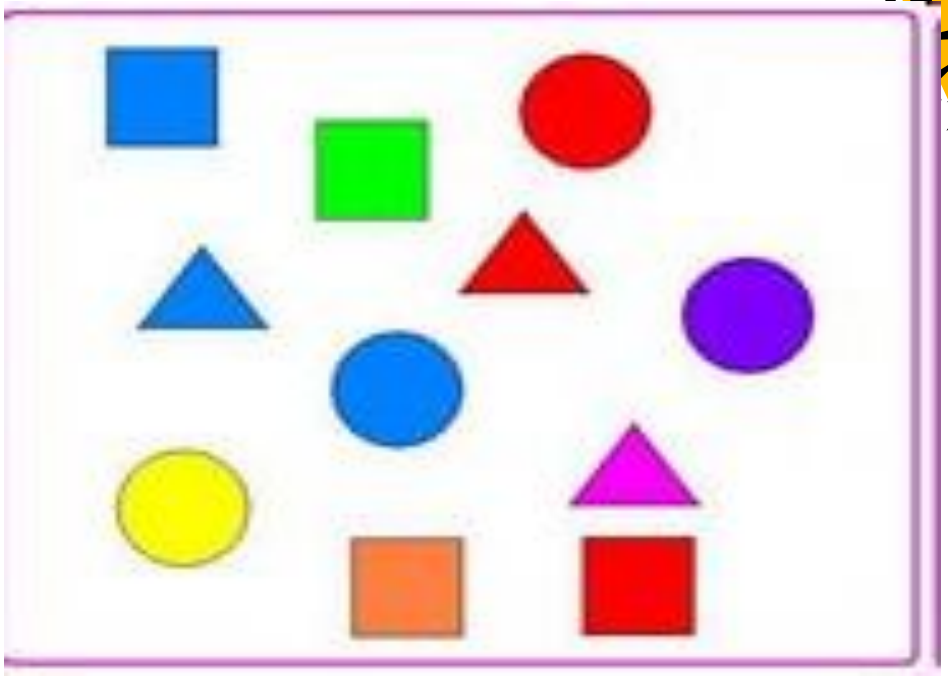

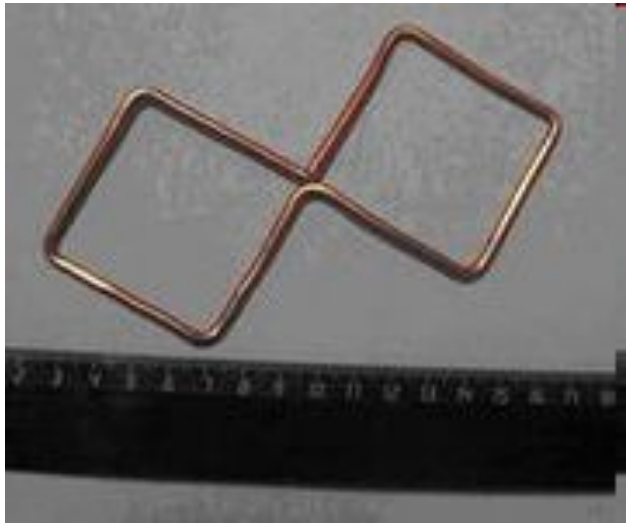

Распределите фигуры на группы.

Понятие о площади

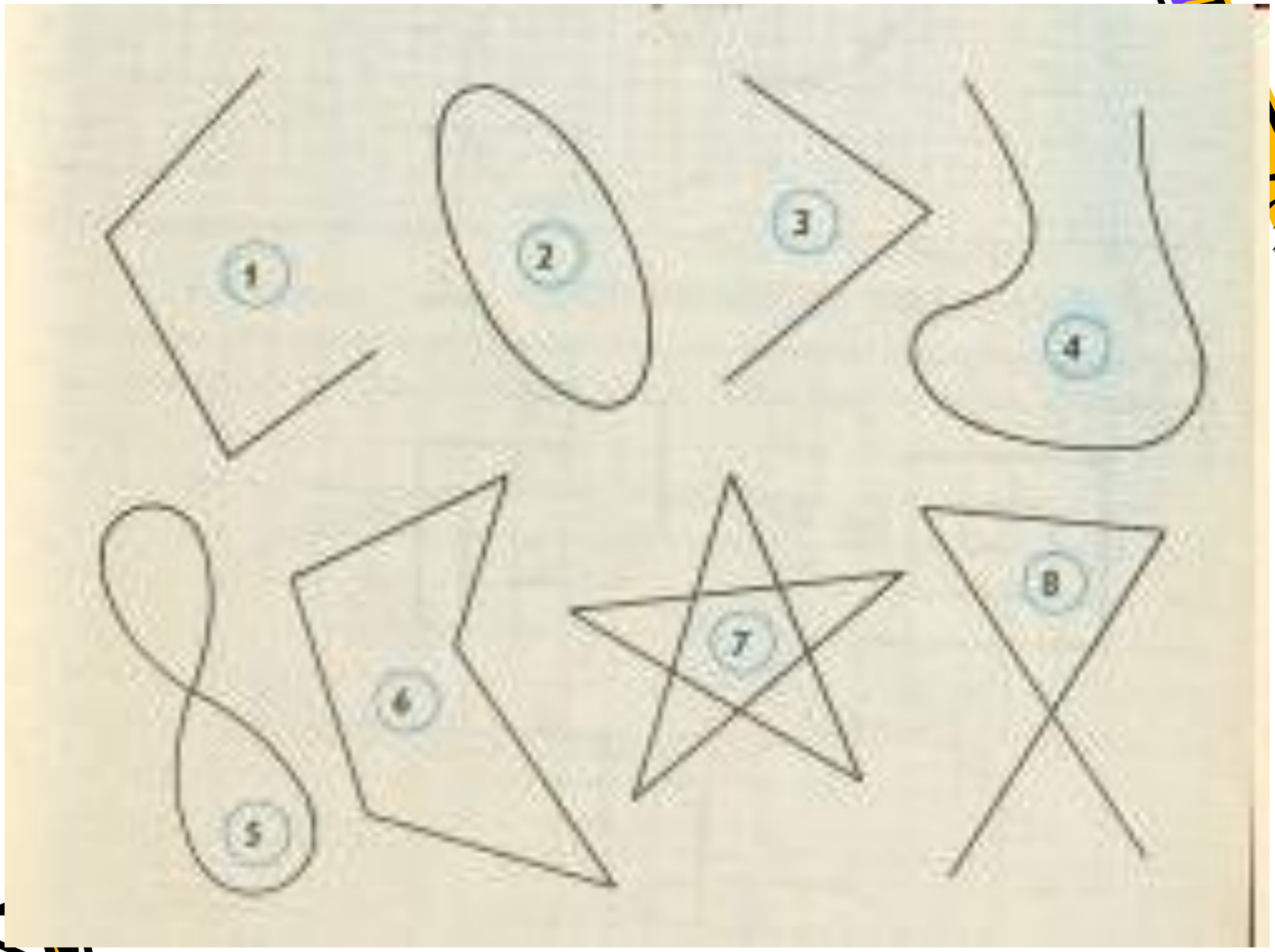
1
2
3
4
5
6
7
8

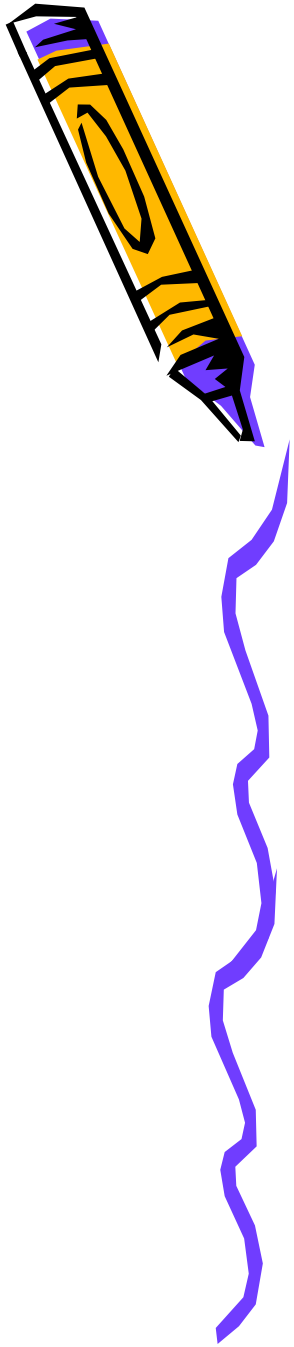

- С каким новым понятием познакомились сегодня на уроке?

- Все ли геометрические фигуры имеют площадь?

- Что еще о площади фигур вы хотели бы узнать?

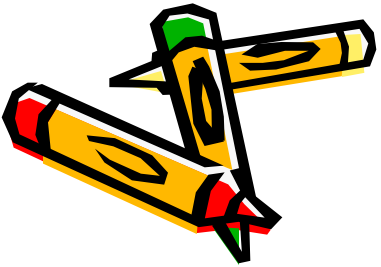

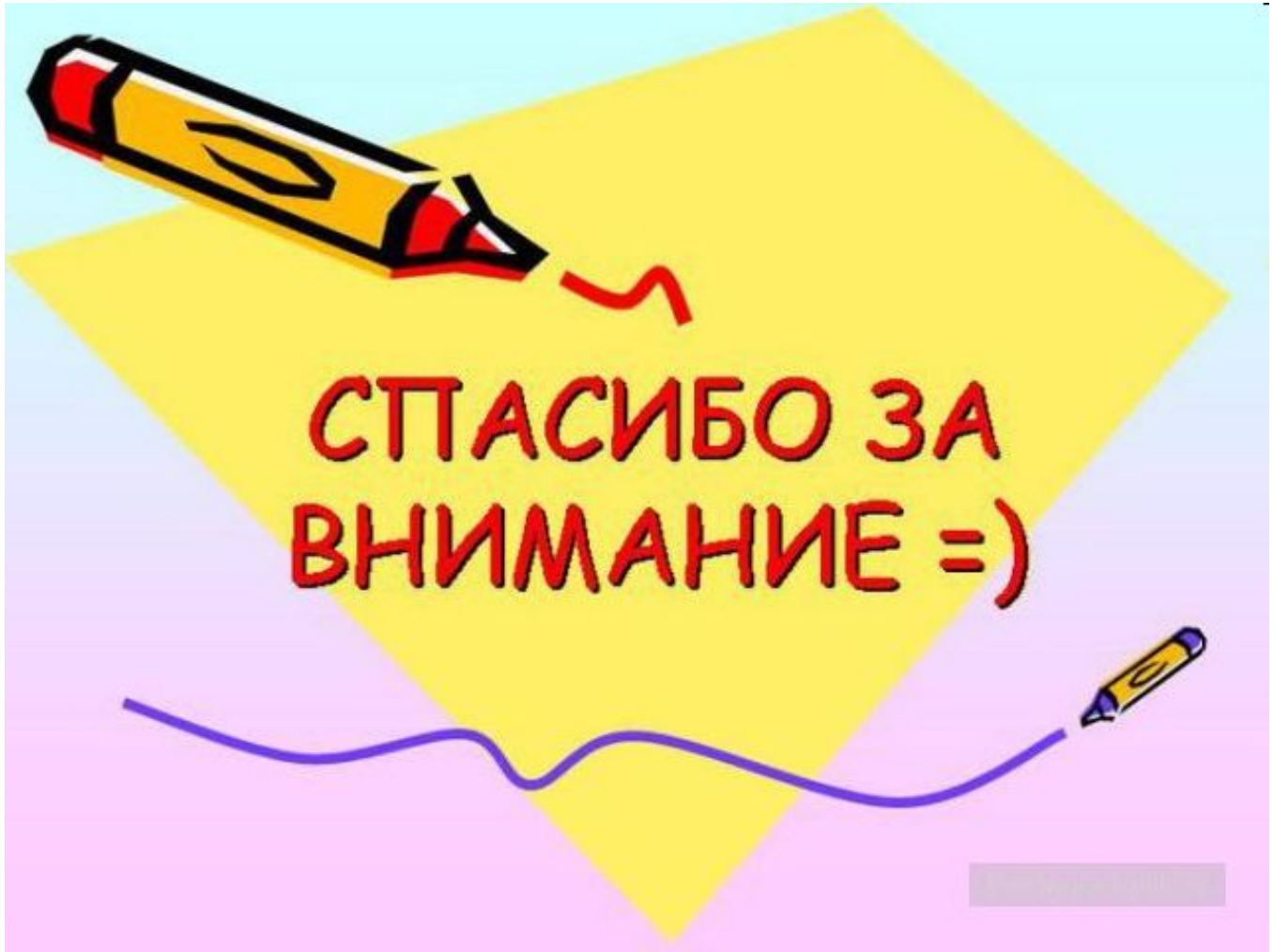
СПАСИБО ЗА
ВНИМАНИЕ =)