Подготовительная группа. МАДОУ 1 «Благодатный» г.Ростов-на-Дону.

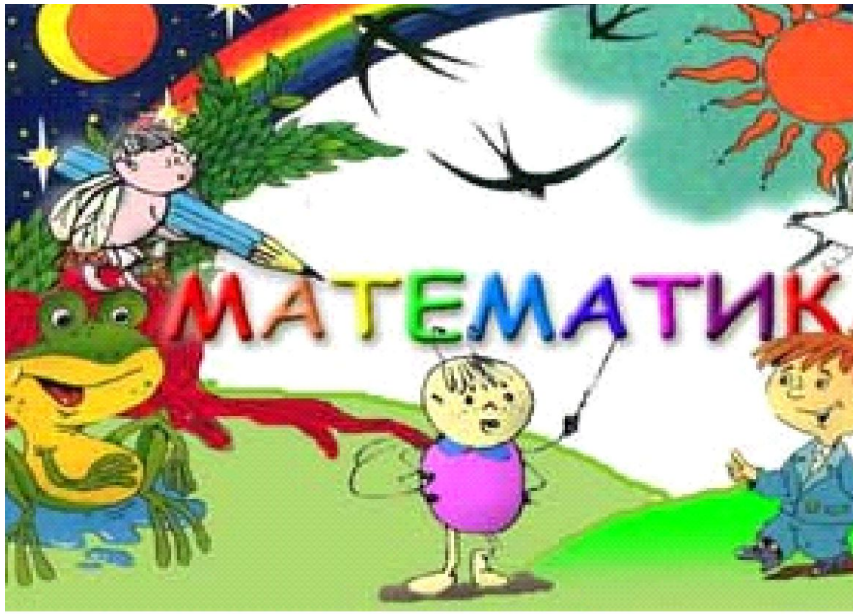

В гости к королеве Математики

Воспитатель высшей категории Кротова Г.С

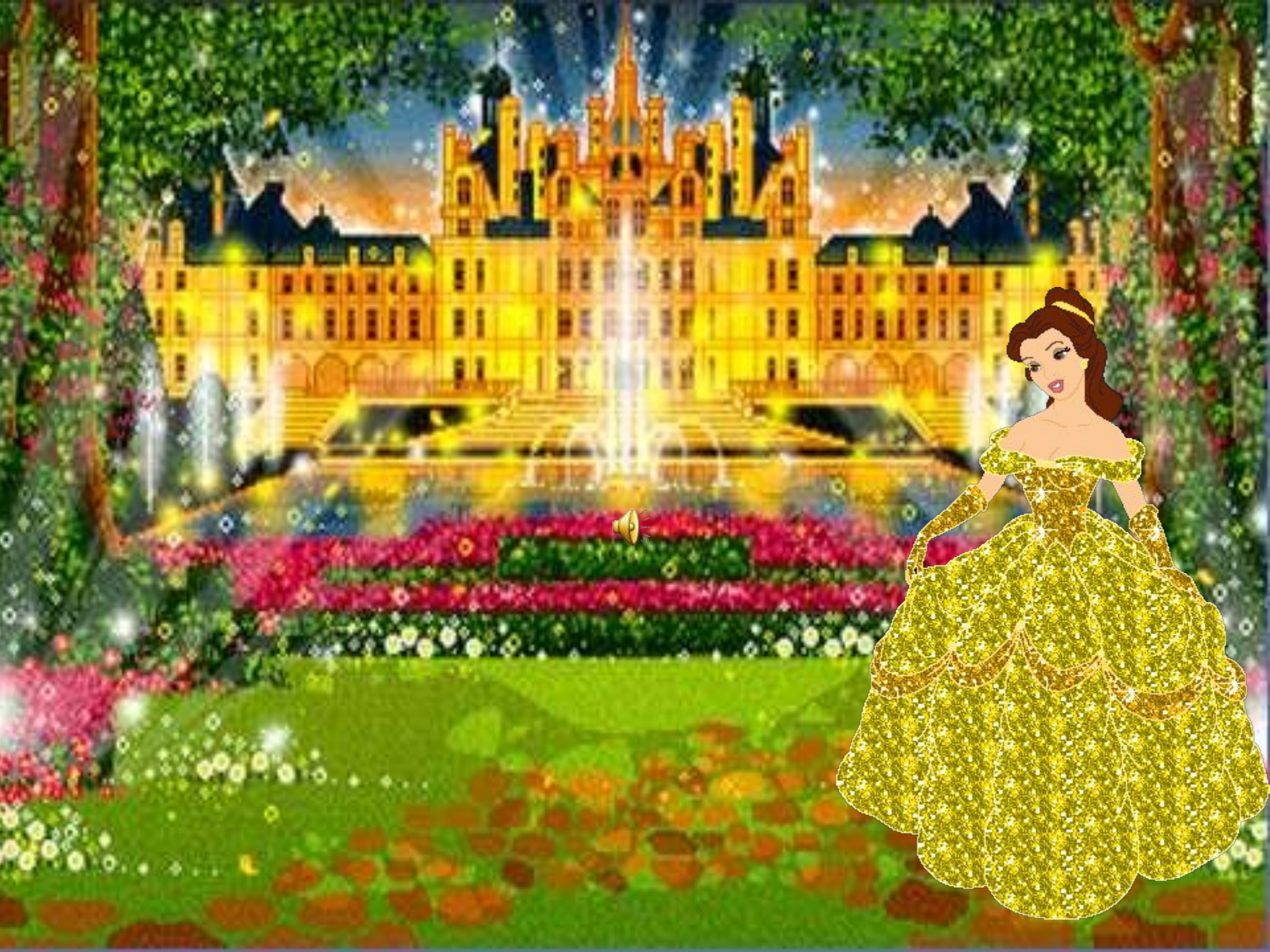

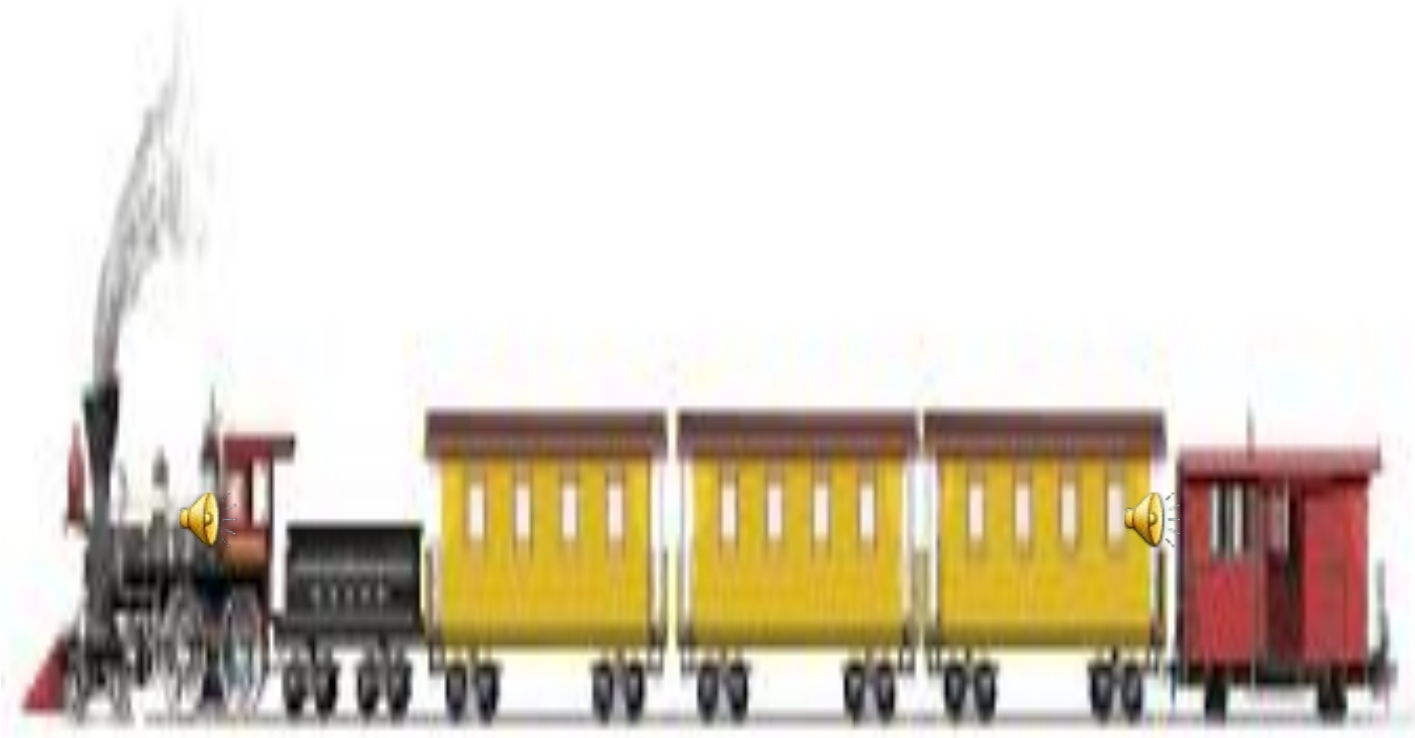

Станция «Разминка»

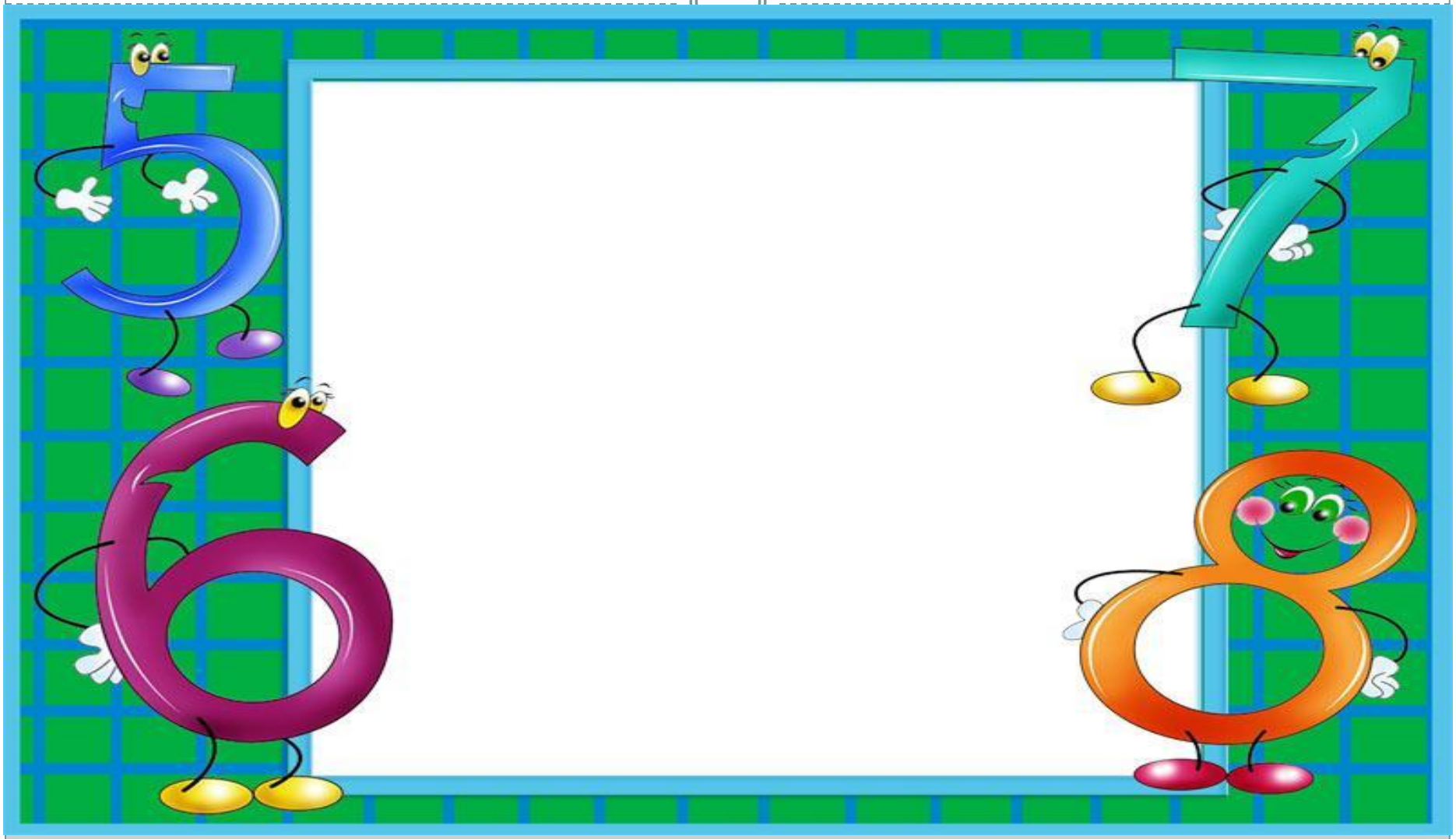

1.

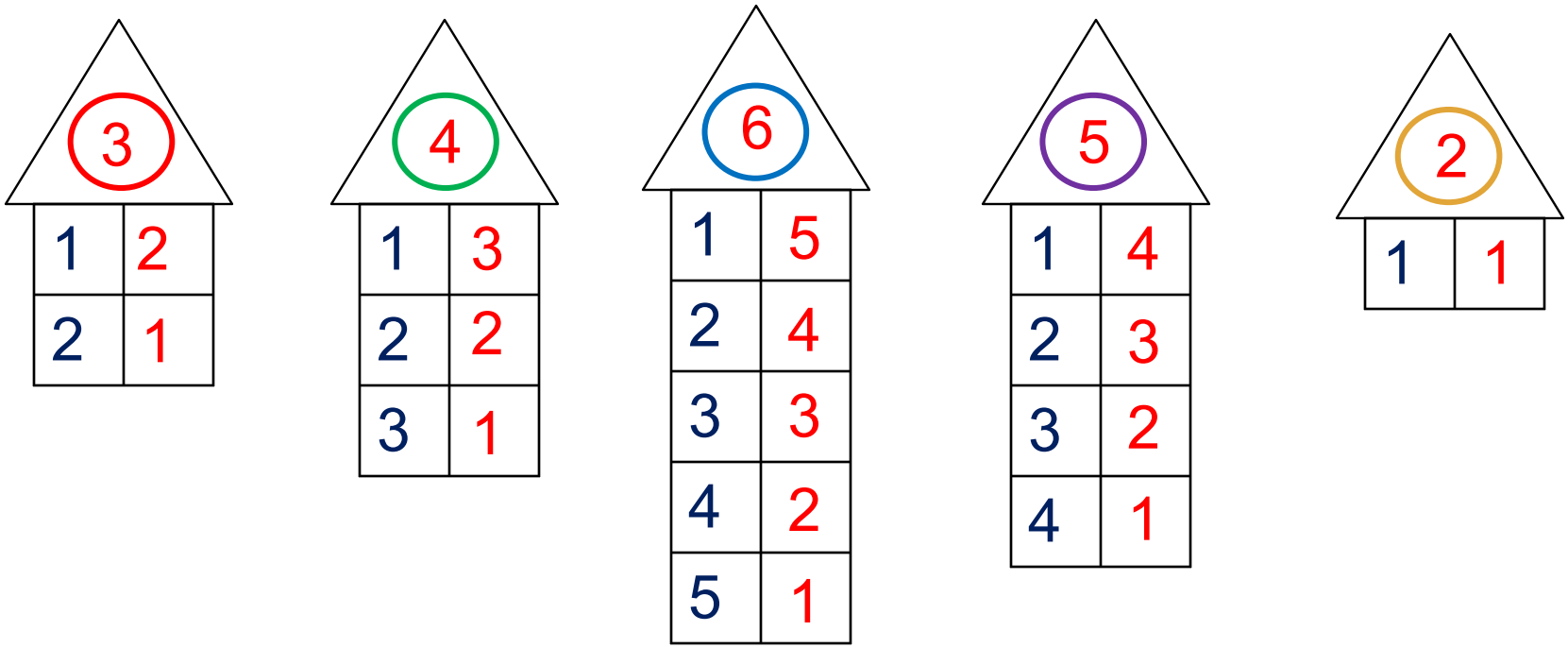

Рассмотри рисунок . Какие числа забыли записать в «окошках».

ПРОВЕРЬ!

Станция «Быстрого счета»

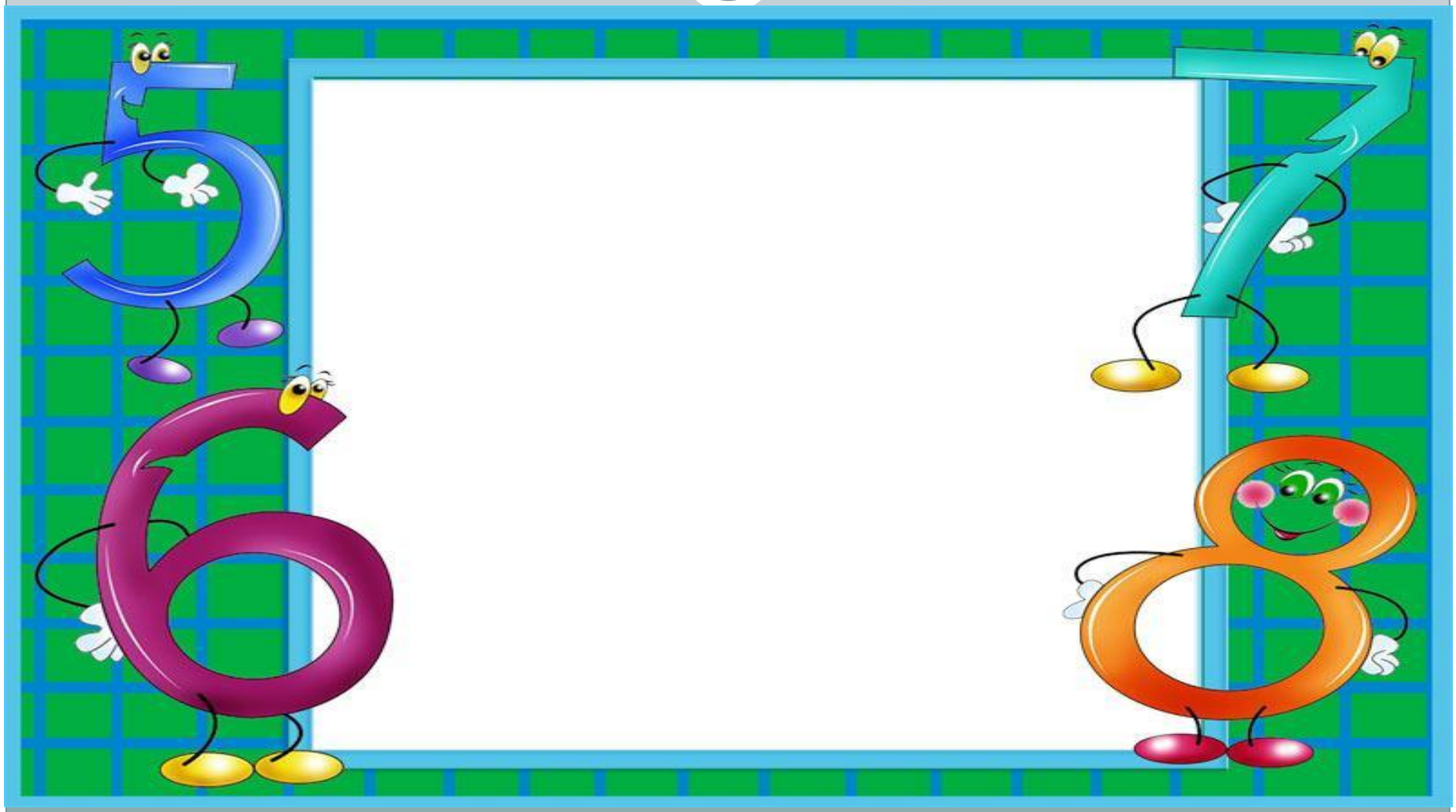

2. Постарайся вычислить быстро:

+1		-1	
1			6
2			5
3			4
4			3
5			2

+2		-2	
1			6
2			5
3			4
4			3

+3		-3	
1			6
2			5
3			4

Станция «Веселые задачки»

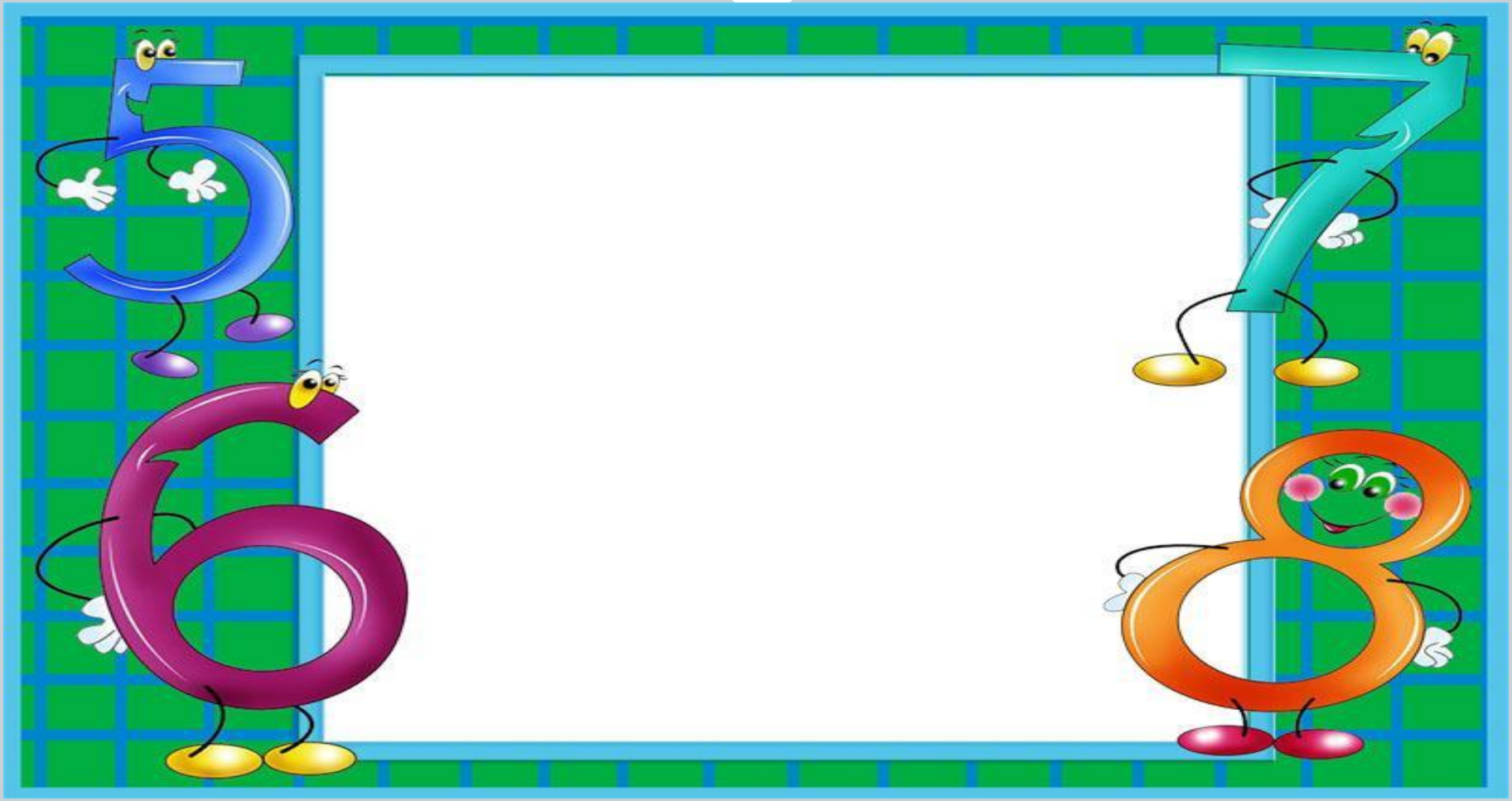

4.

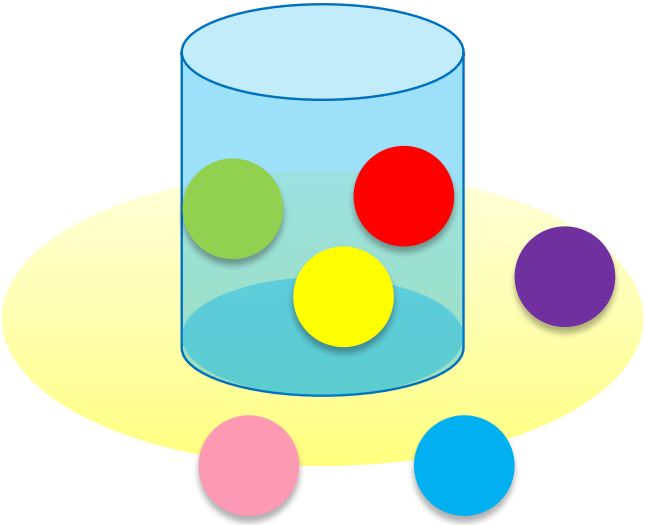

Какие равенства можно записать к каждому рисунку?

3 + 3 = 6

6 - 3 = 3

6 - 2 - 1 = 3

2 + 1 + 3 = 6

4.

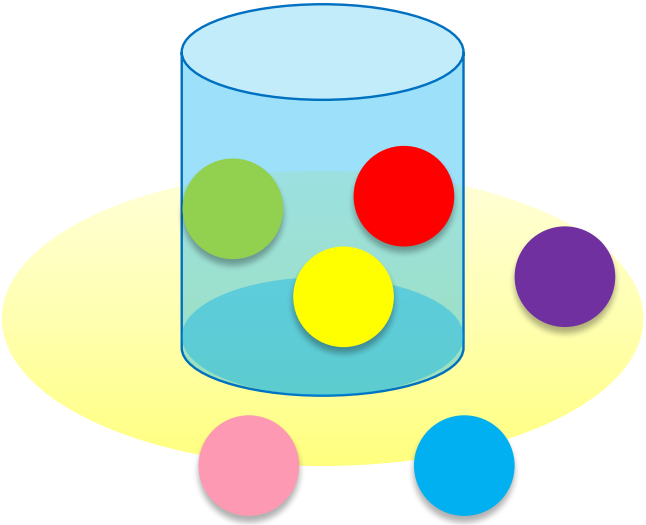

Какие равенства можно записать к каждому рисунку?

3 + 3 = 6

3 + 3 = 6

6 - 3 = 3

6 - 2 - 1 = 3

2 + 1 + 3 = 6

4.

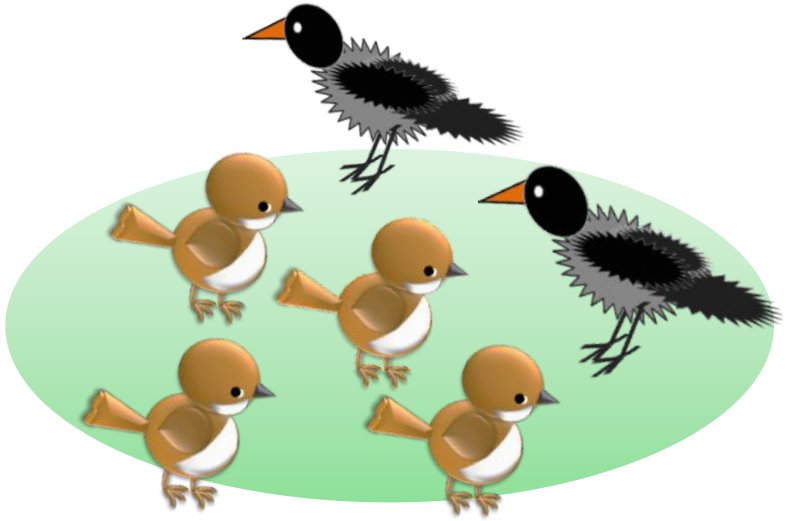

Какие равенства можно записать к каждому рисунку?

4 + 2 = 6

6 - 4 = 2

6 - 2 = 4

2 + 4 = 6

4.

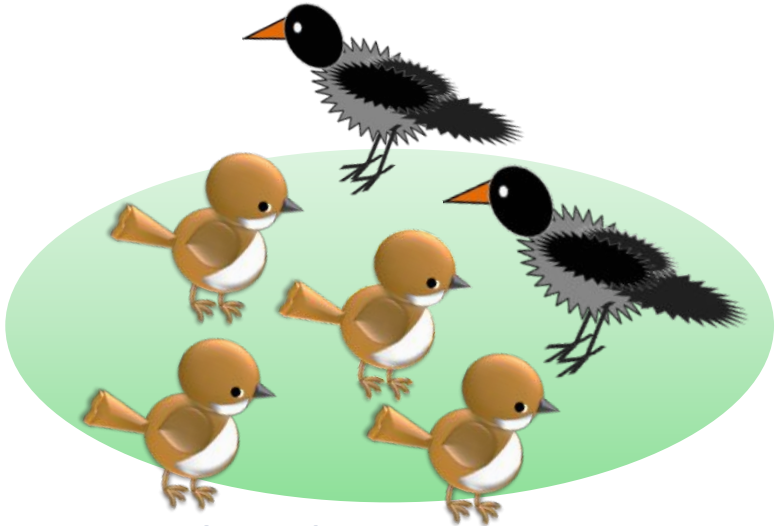

Какие равенства можно записать к каждому рисунку?

4 + 2 = 6

4 + 2 = 6

6 - 4 = 2

6 - 2 = 4

2 + 4 = 6

4.

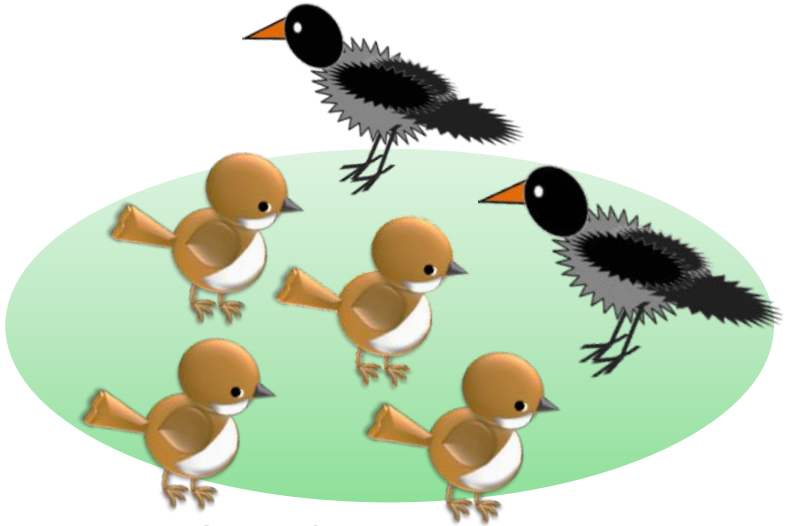

Какие равенства можно записать к каждому рисунку?

4 + 2 = 6

2 + 4 = 6

4 + 2 = 6

6 - 4 = 2

6 - 2 = 4

2 + 4 = 6

4.

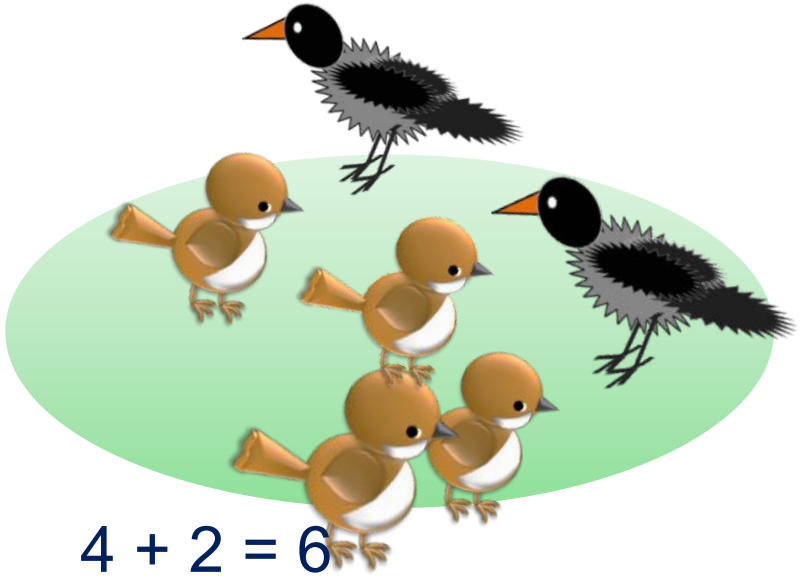

Какие равенства можно записать к каждому рисунку?

4 + 2 = 6

2 + 4 = 6

6 - 4 = 2

4 + 2 = 6

6 - 2 = 4

2 + 4 = 6

6 - 4 = 2

Станция «Дворец для цифр»

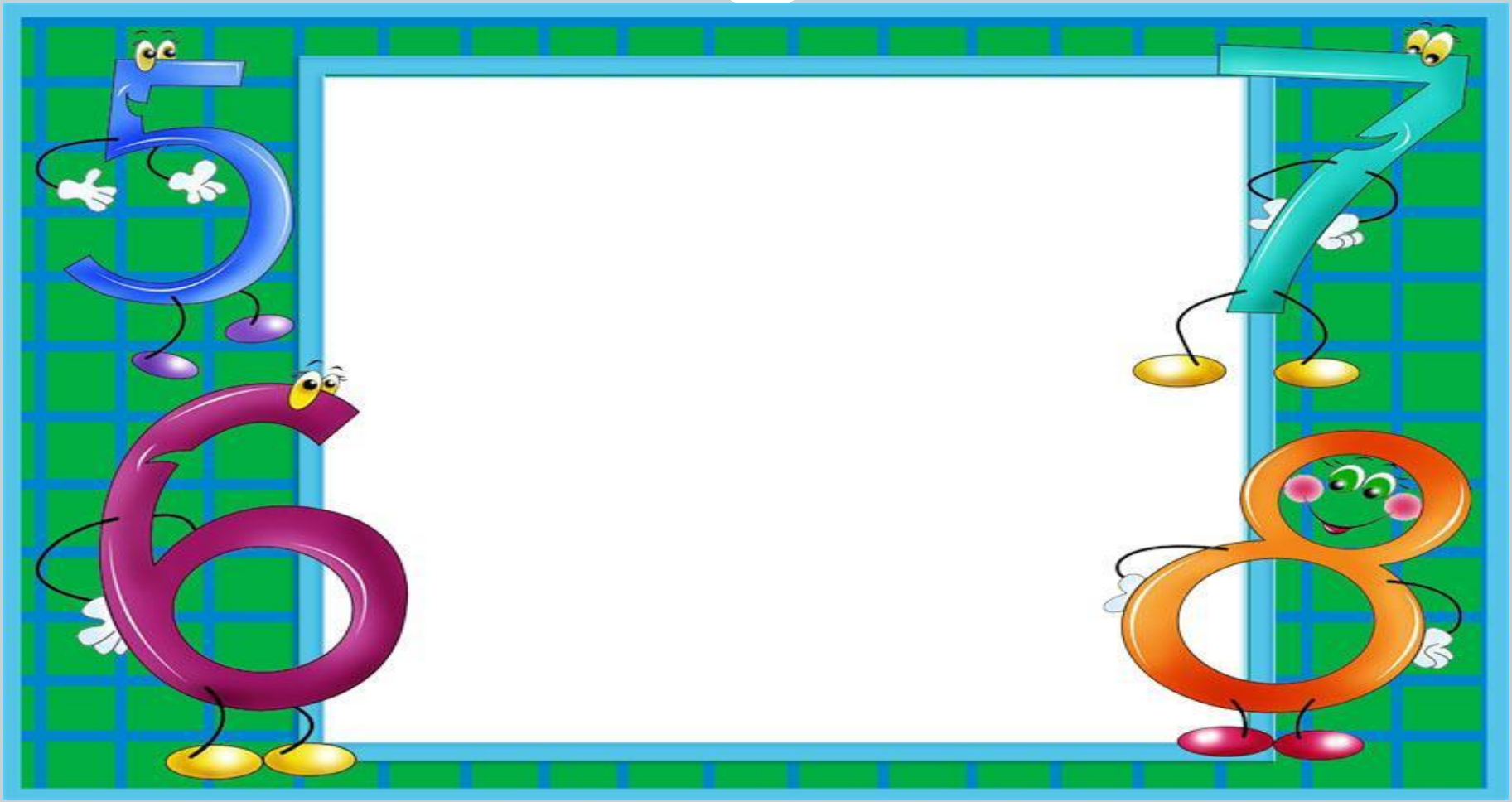

5.

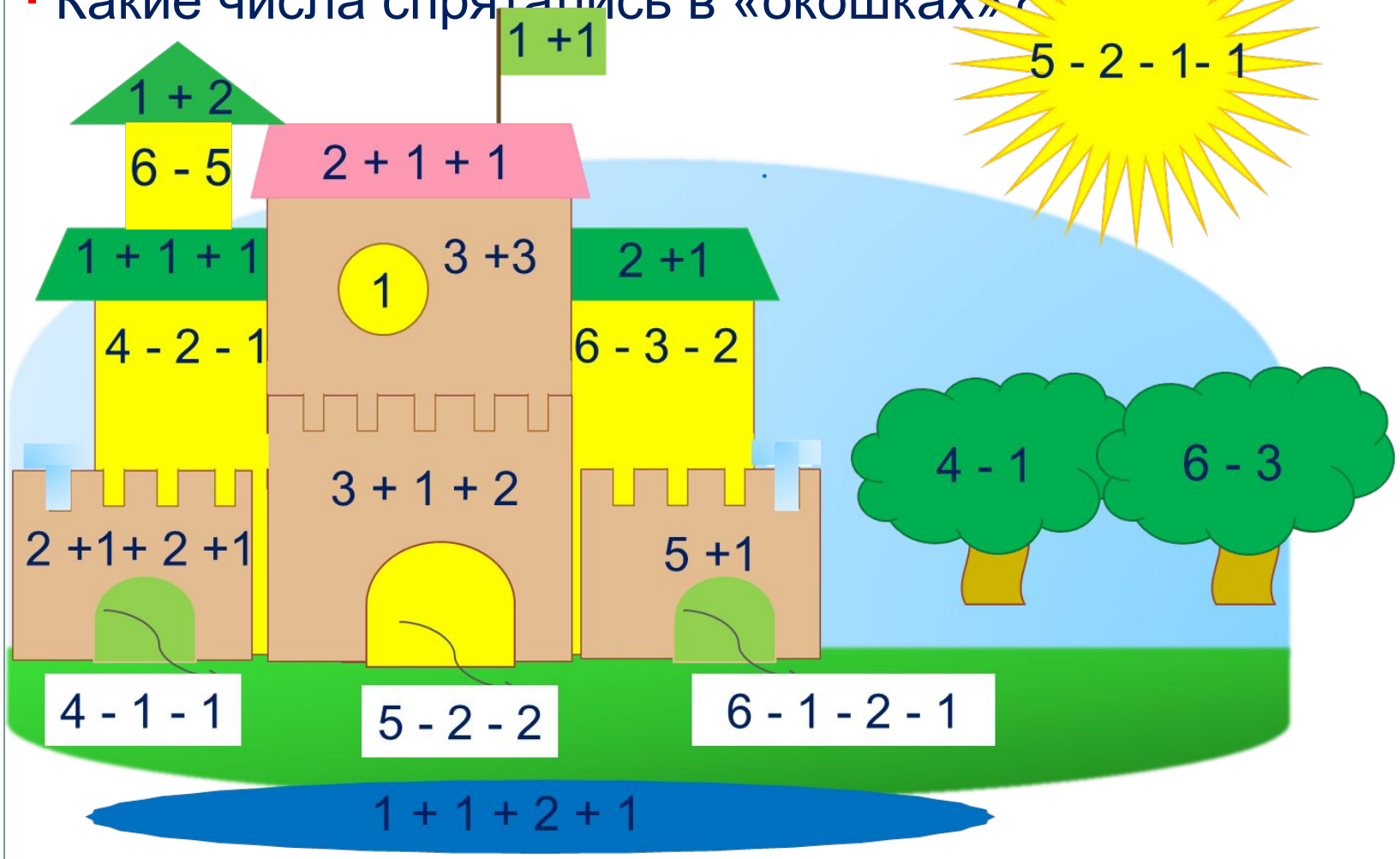

Какие геометрические фигуры есть на рисунке ?

· Какие числа спрятались в «окошках»?

1

2

3

4

5

6

5.

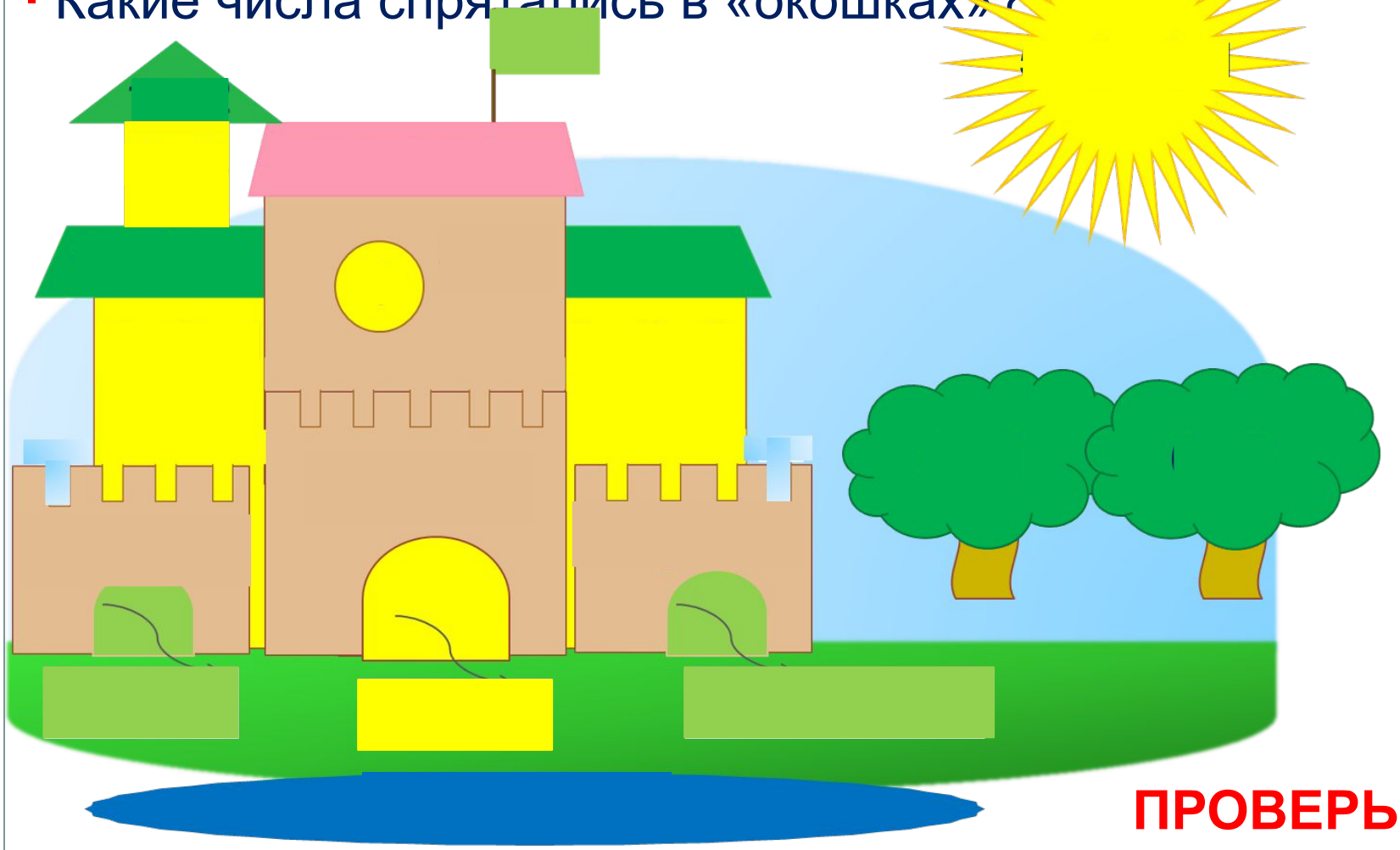

Какие геометрические фигуры есть на рисунке ?

· Какие числа спрятались в «окошках»?

1

2

3

4

5

6

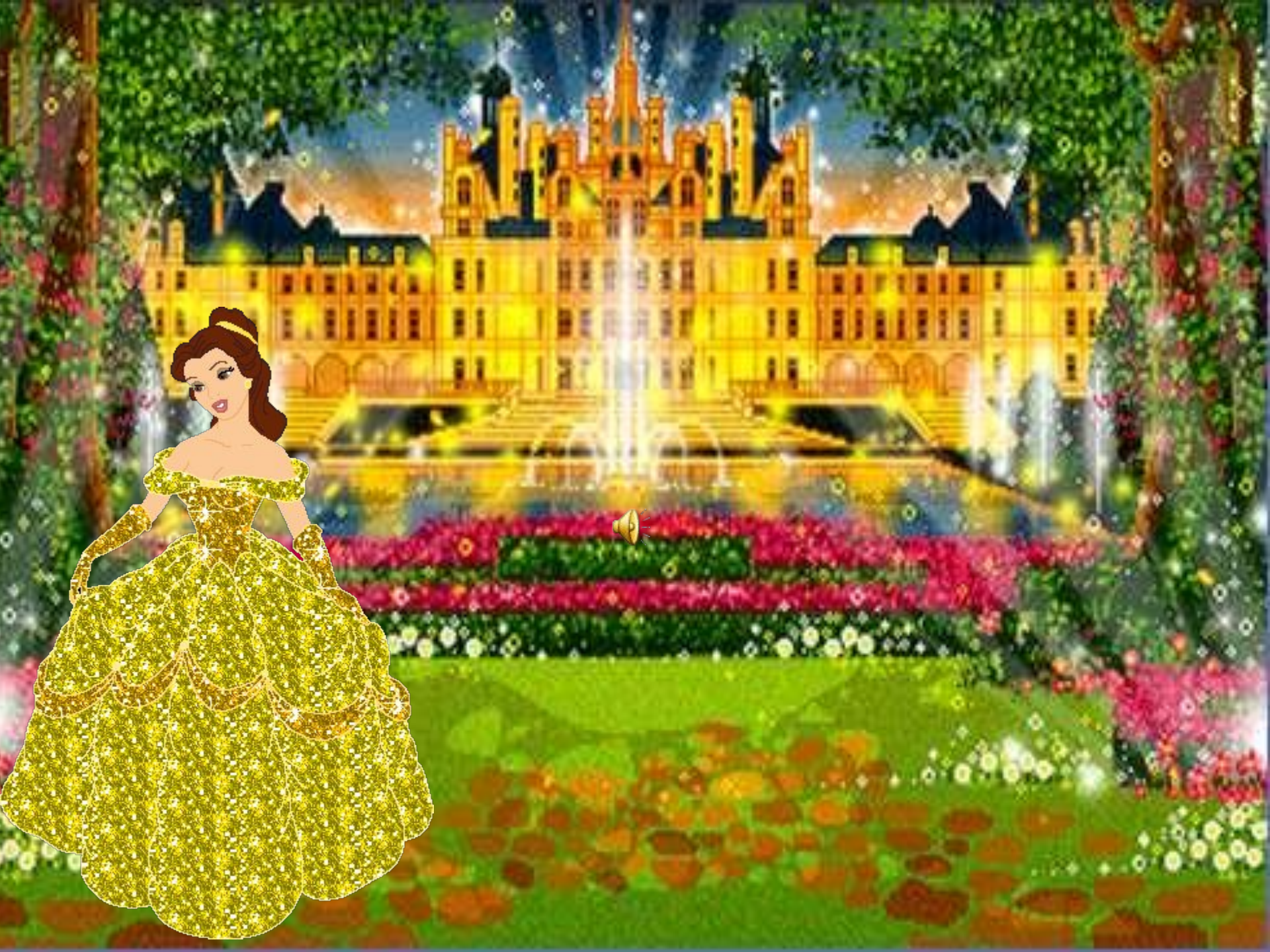

ПРОВЕРЬ!

Спасибо!