МАТЕМАТИКА ДЛЯ

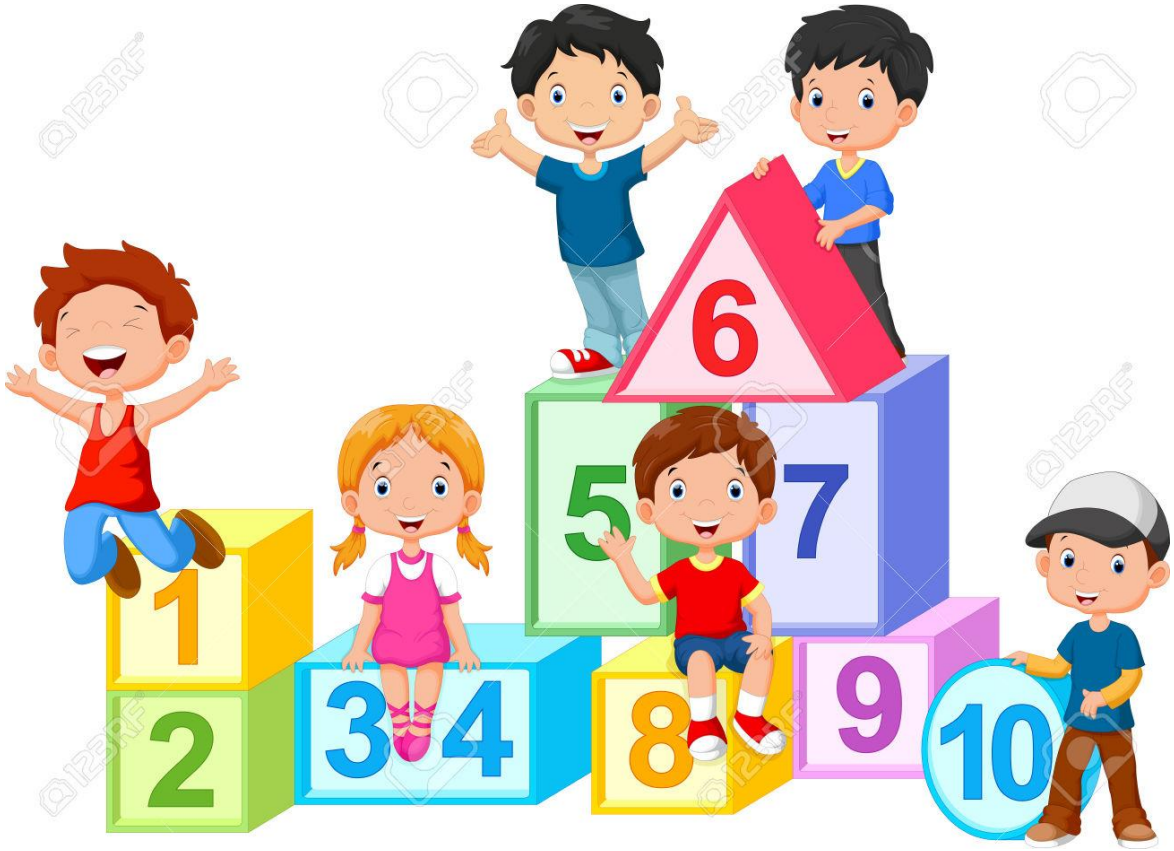

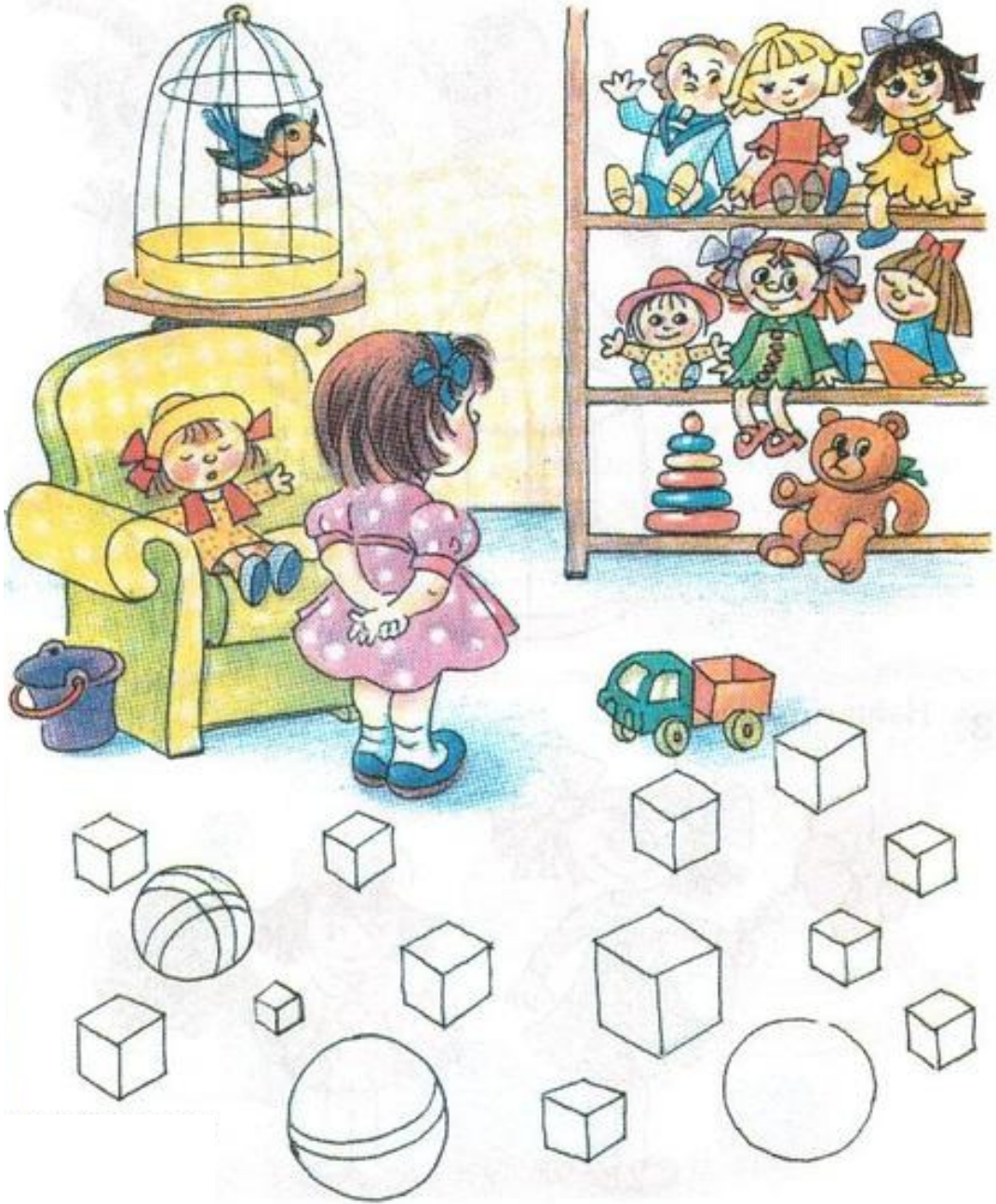

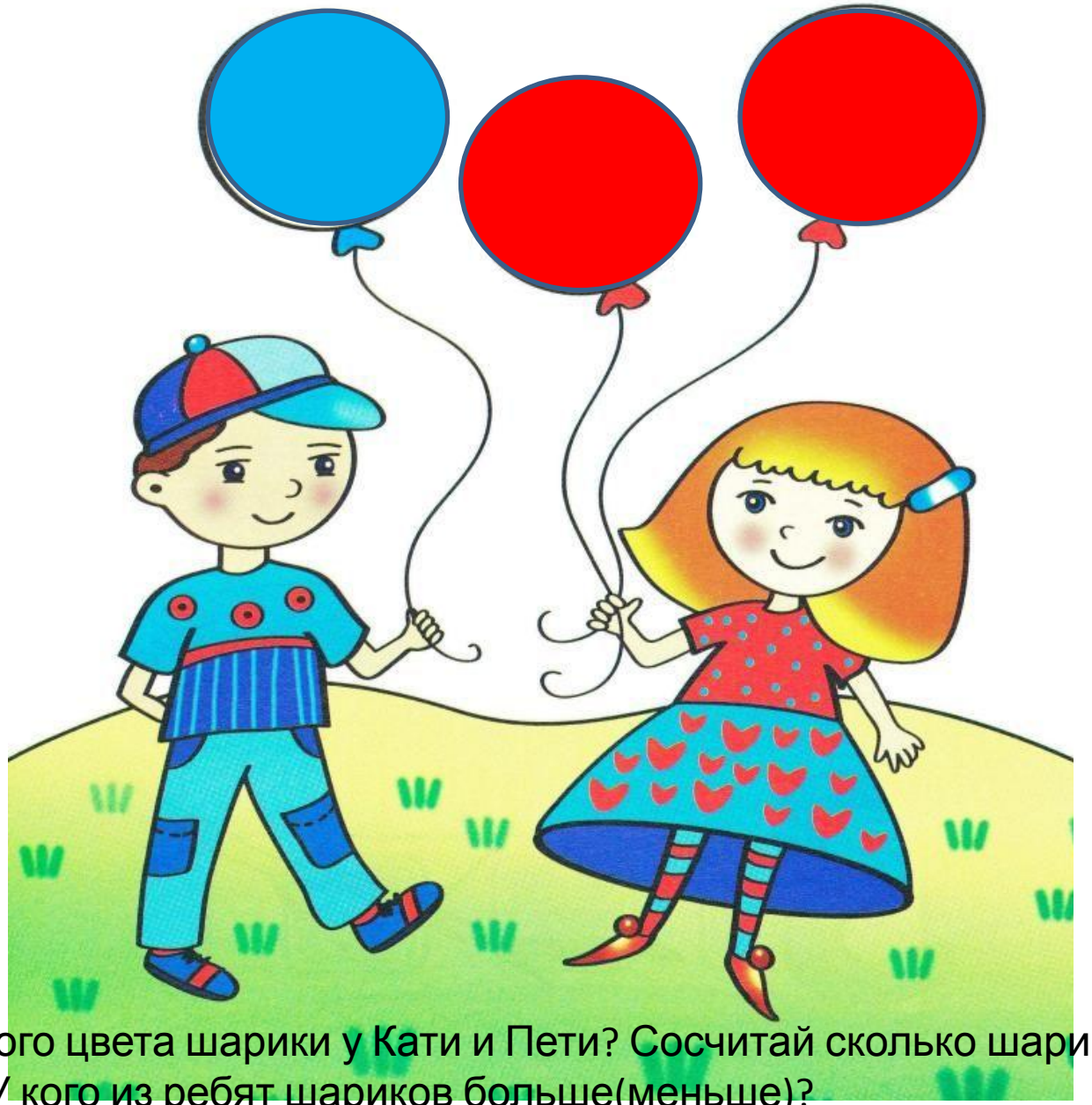

Каких игрушек много, а каких по одной?

Догадался, какого цвета шарики у Кати и Пети? Сосчитай сколько шариков у Пети и у Кати. У кого из ребят шариков больше(меньше)?

Как ты думаешь, в каком домике живет каждая фигура?

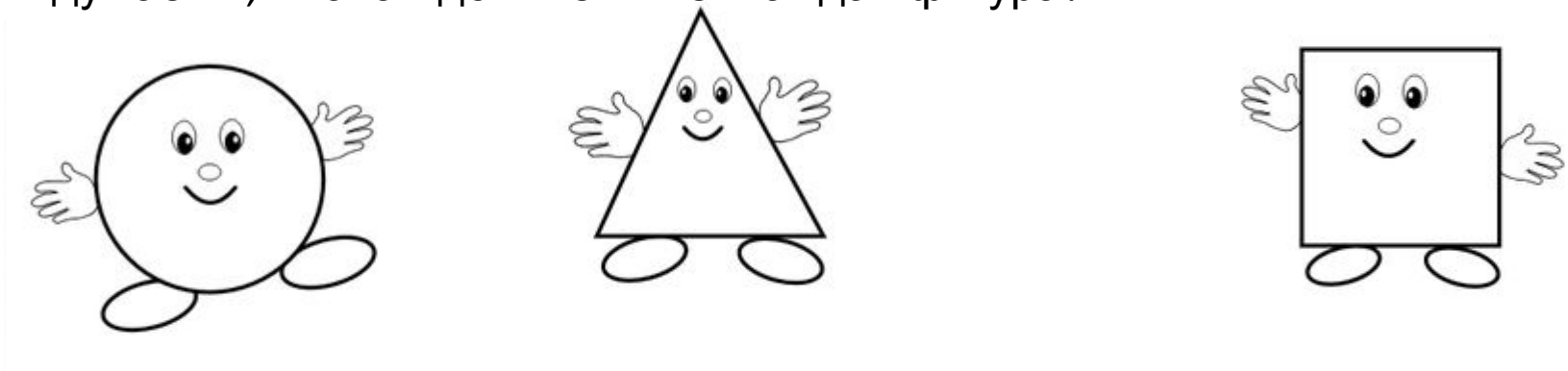

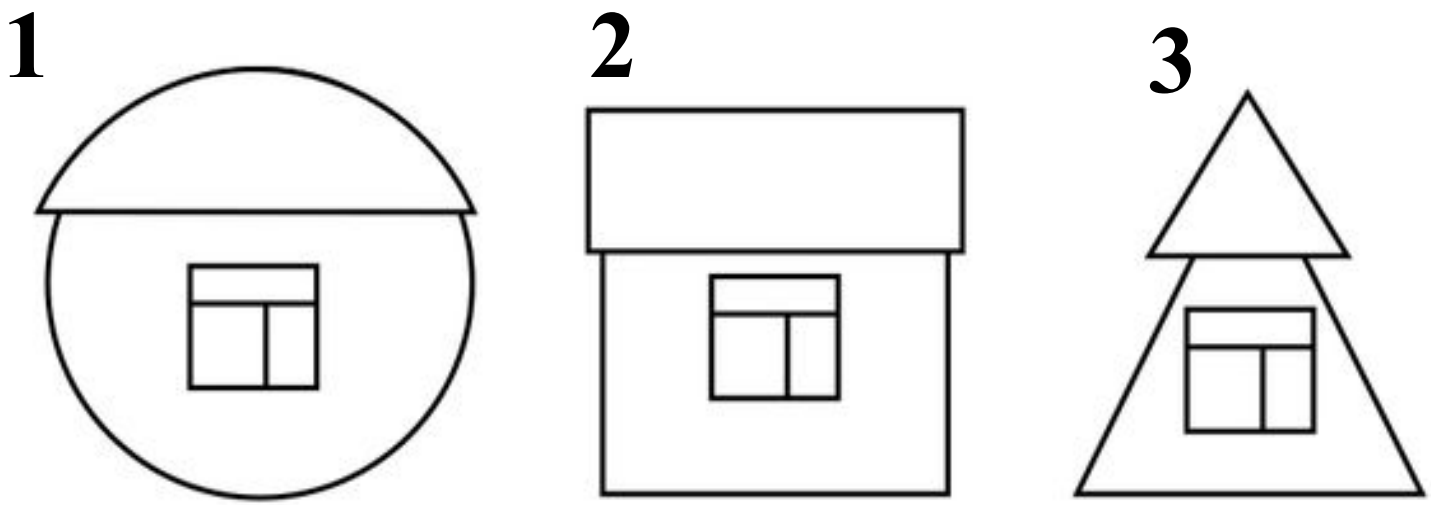

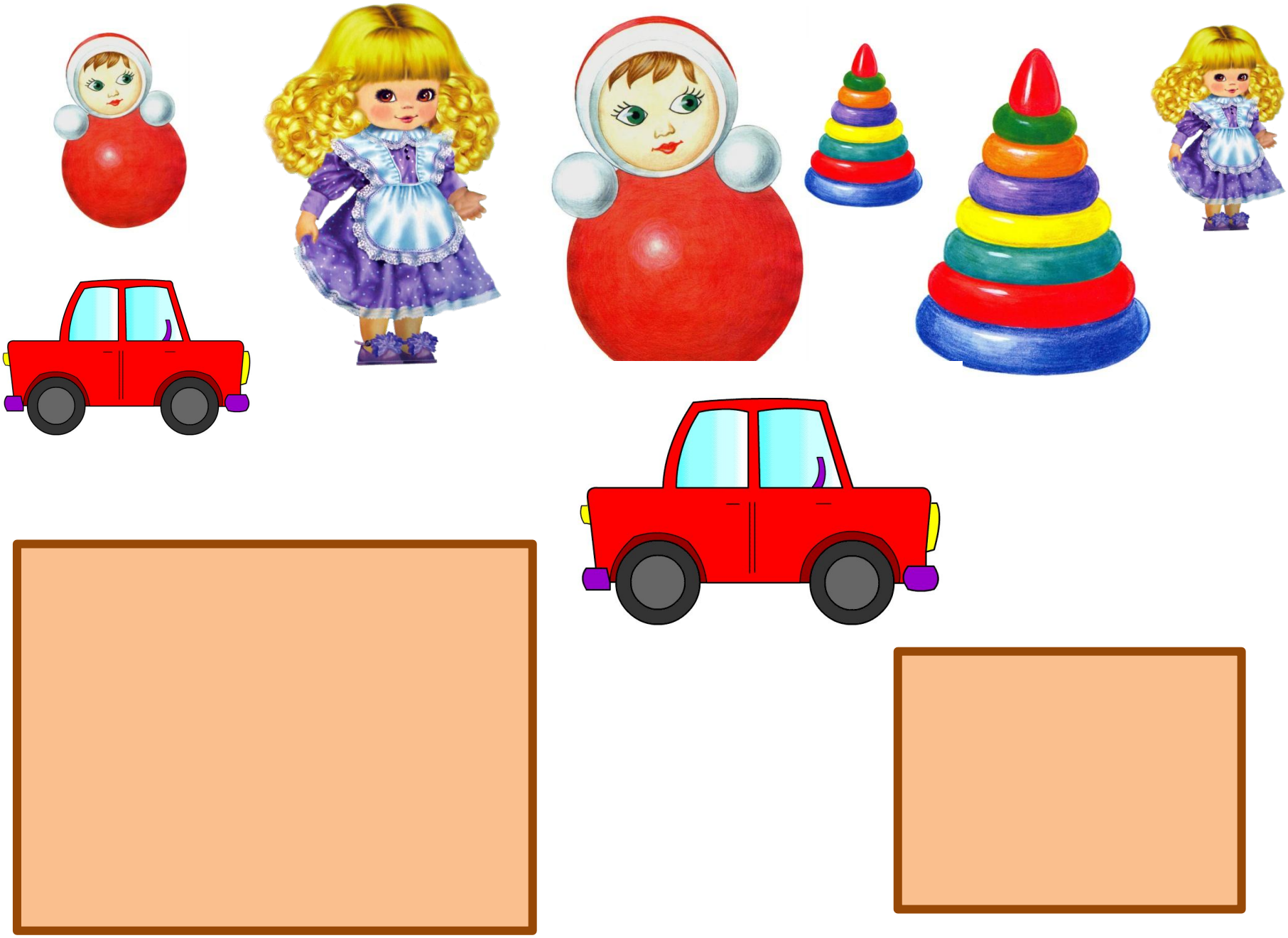

Помоги машине рассортировать большие и маленькие игрушки.

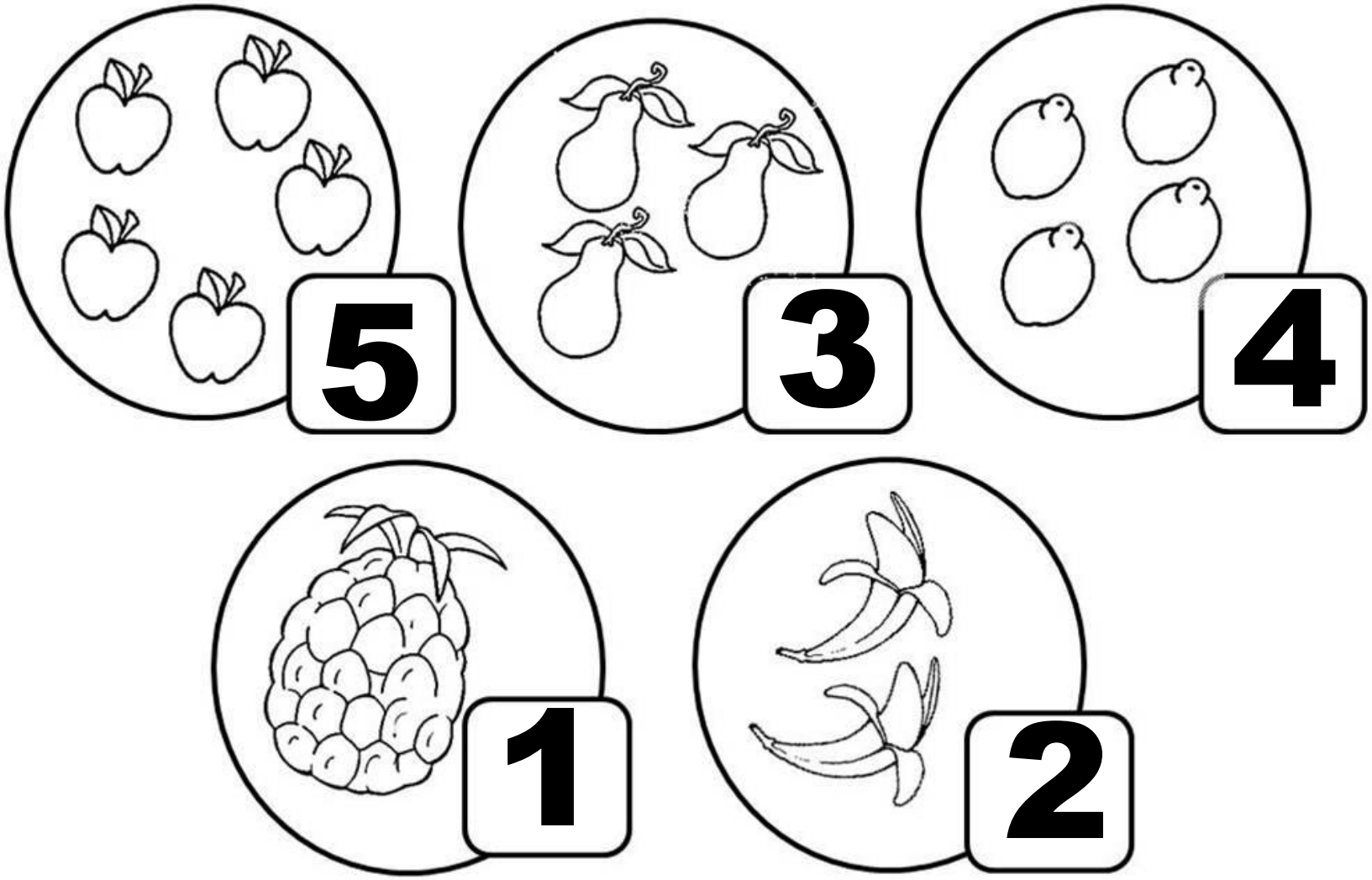

Сосчитай сколько предметов в каждом круге и покажи соответствующую цифру.

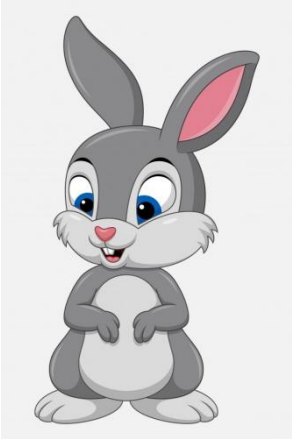
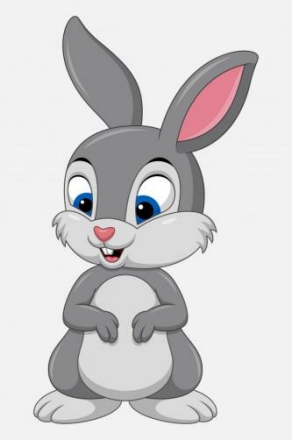
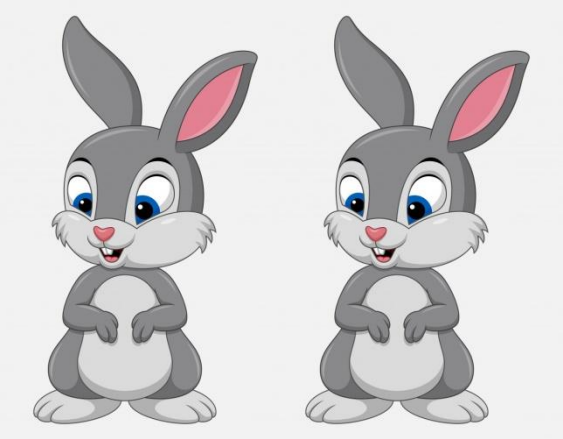

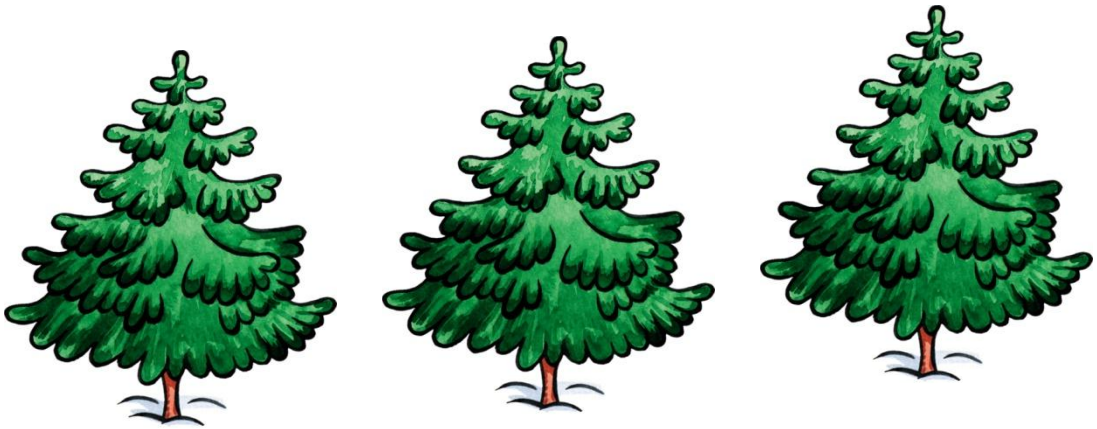

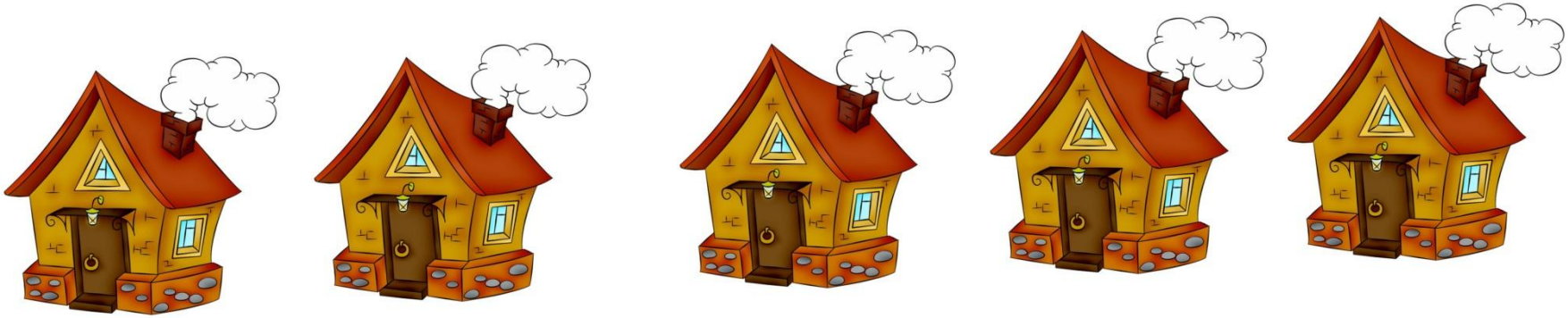

Сосчитай предметы в каждом ряду и покажи цифру.

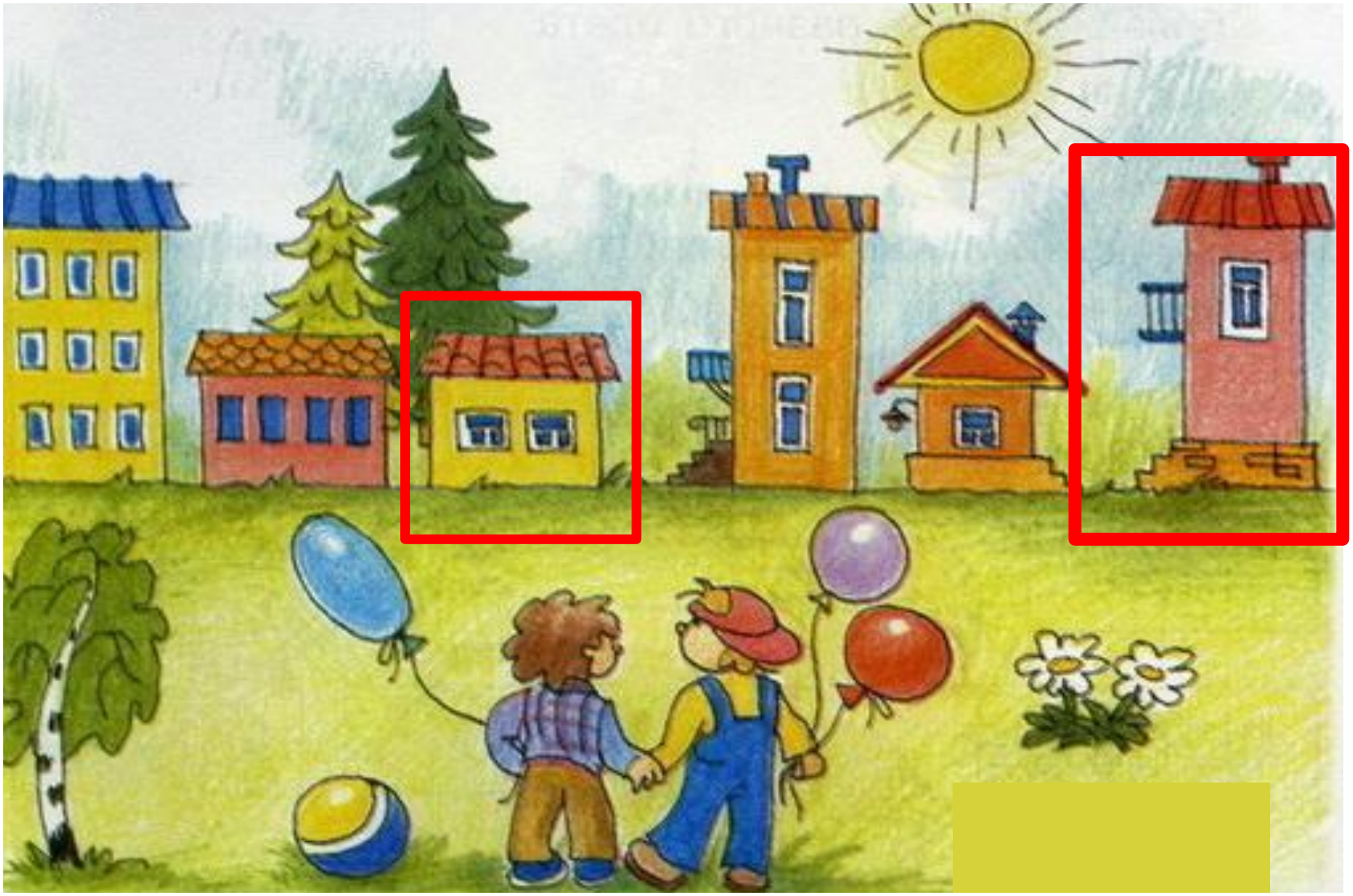

Мальчик с двумя шарами живет в высоком доме с одним окном. Мальчик, у которого один шар живет в низком доме с двумя окнами. Покажи дома.

Высокий мальчик подошел к высокому дереву, а низкий мальчик – к низкому. Покажи к какому дереву подошел каждый из мальчиков.

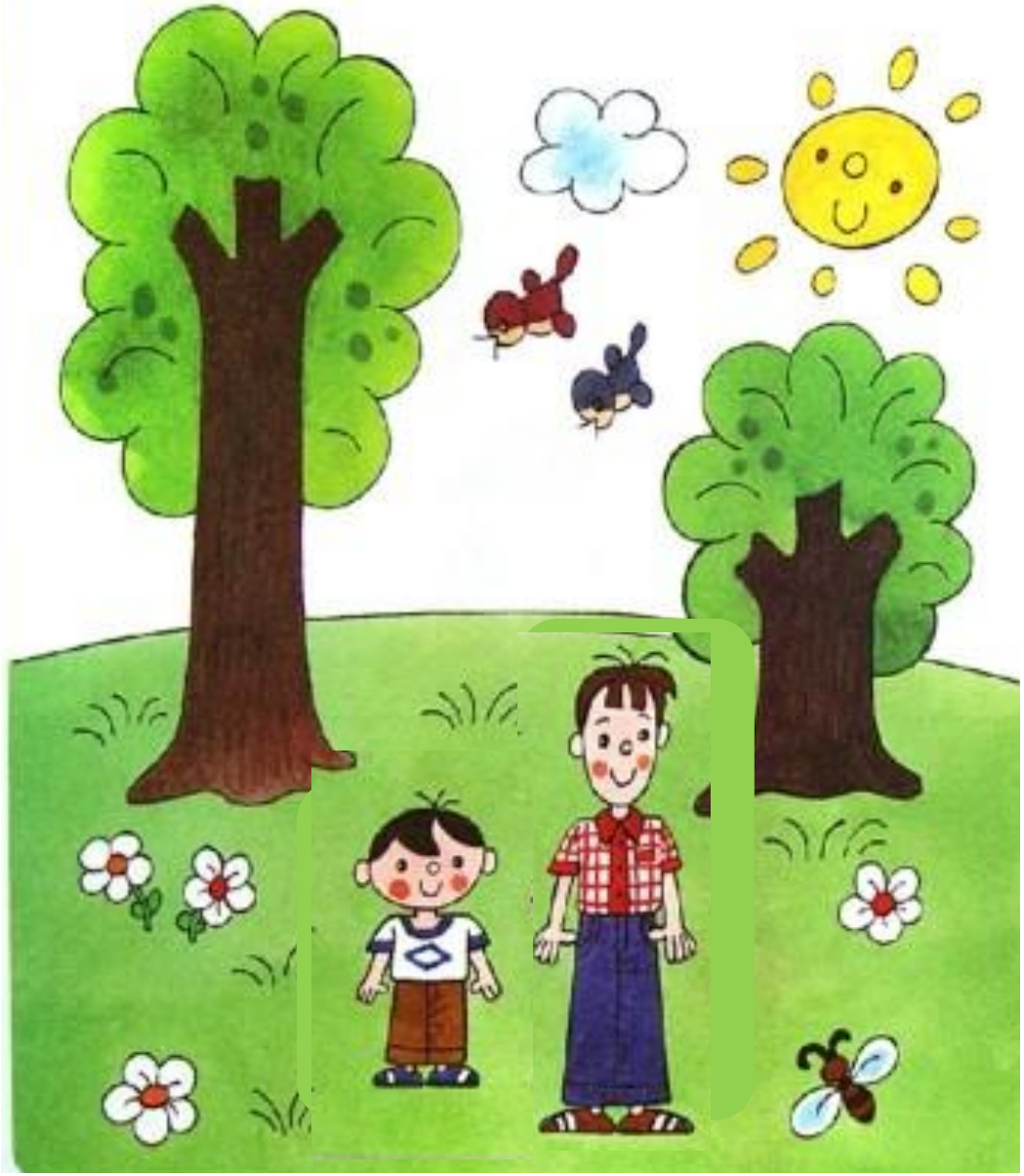

Физкультминутка «Замри»

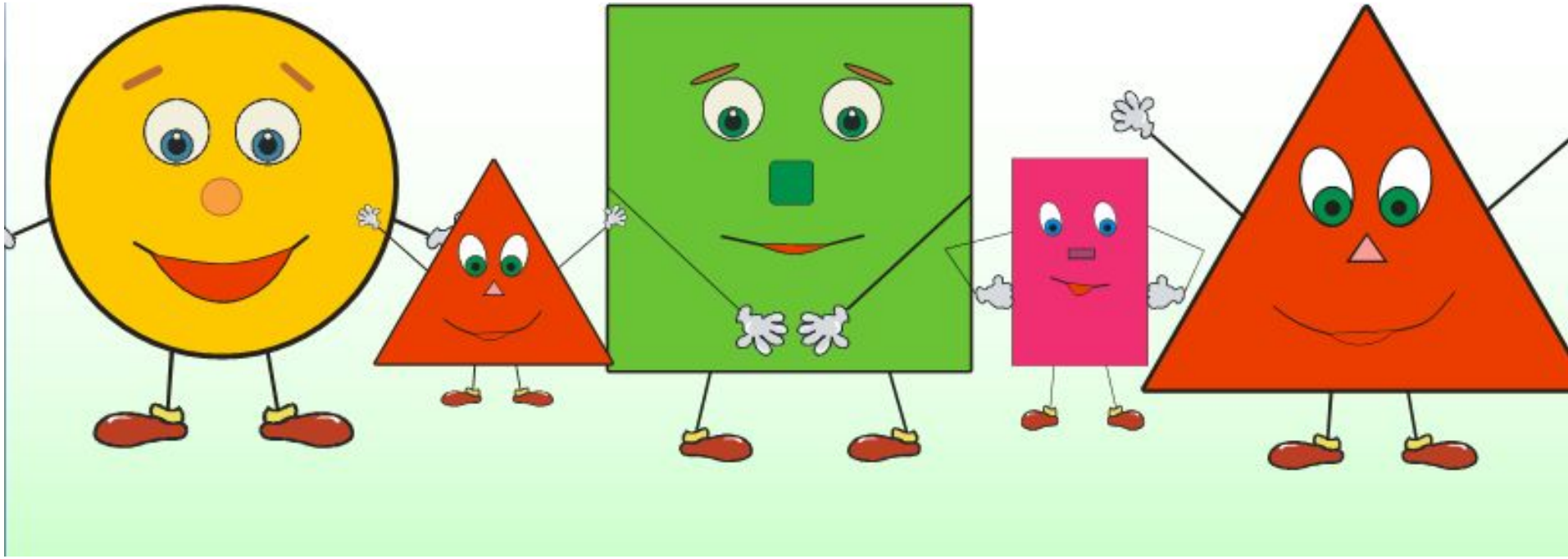

Раз, два, три, замри, как желтый круг (зеленый квадрат и т.д.)

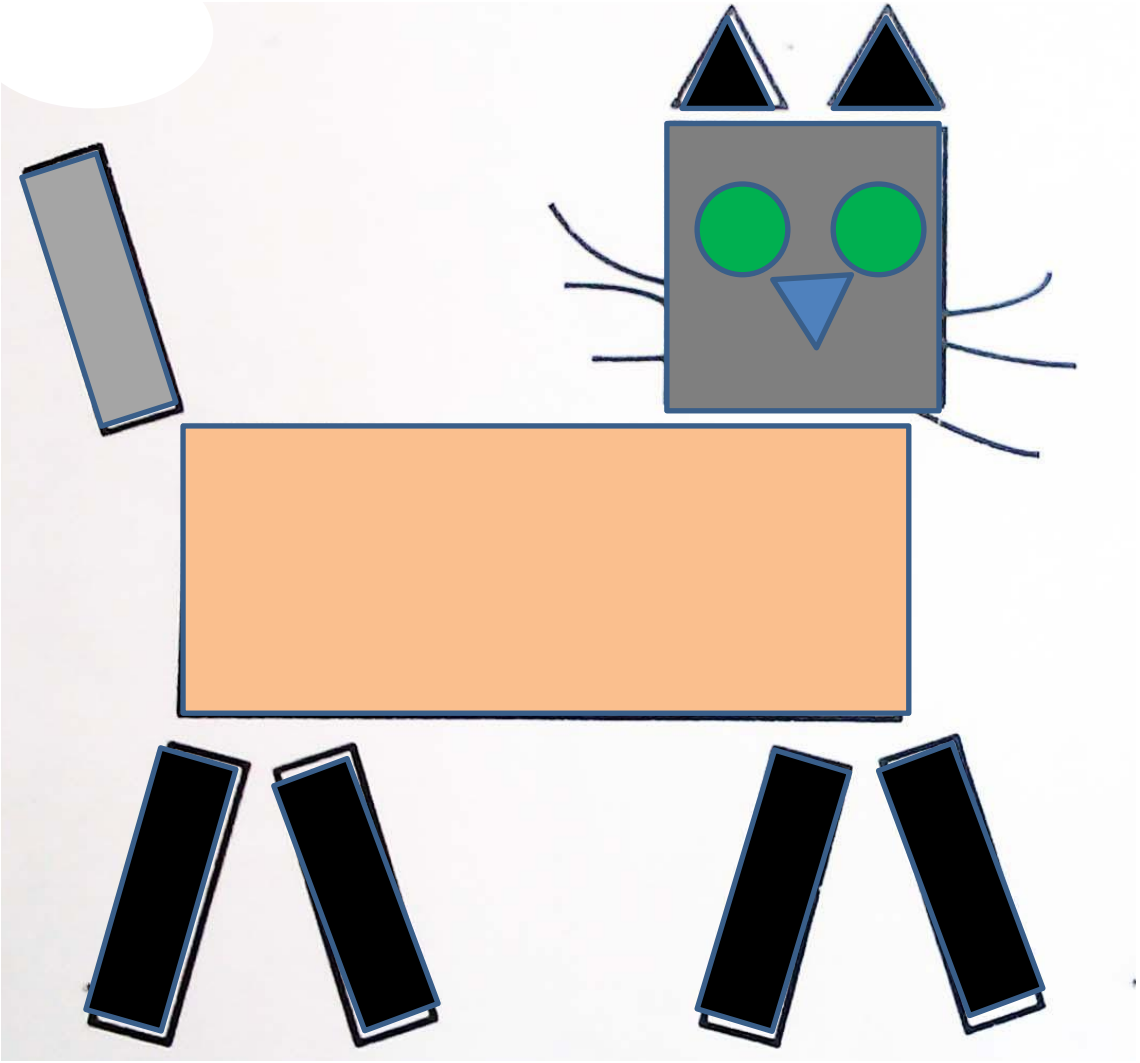

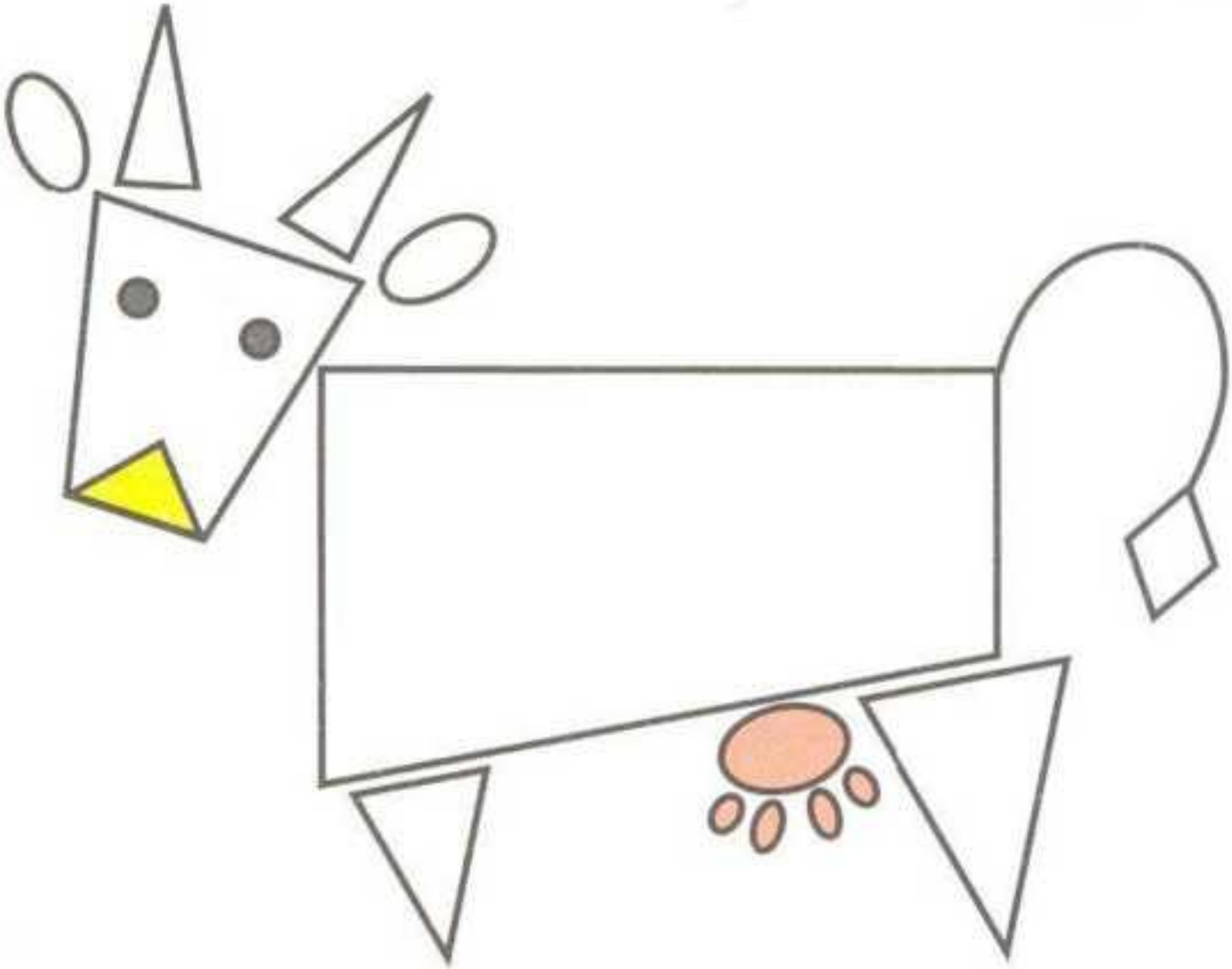

Из каких фигур сделан предмет?

Назови цифру.

Скоро встретимся опять. Вы, ребята – молодцы, знатоки и удальцы!

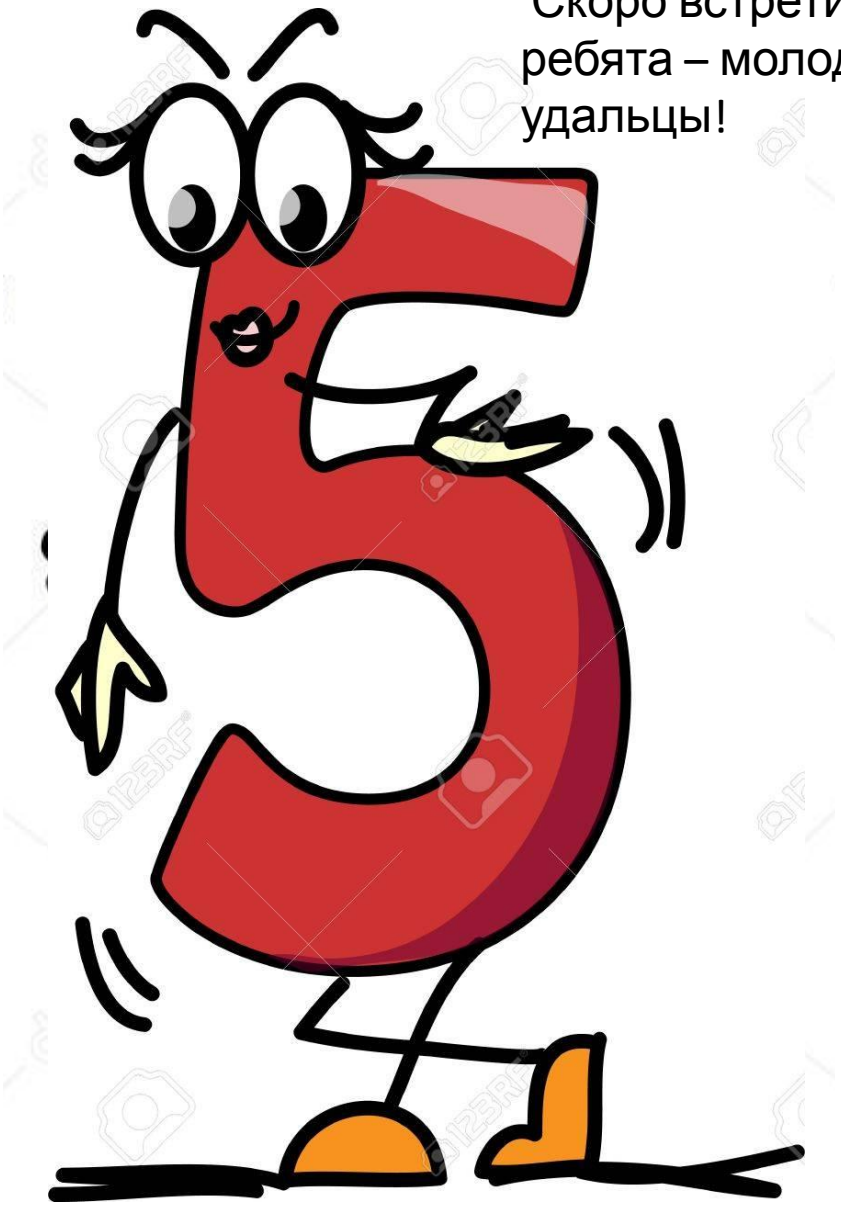

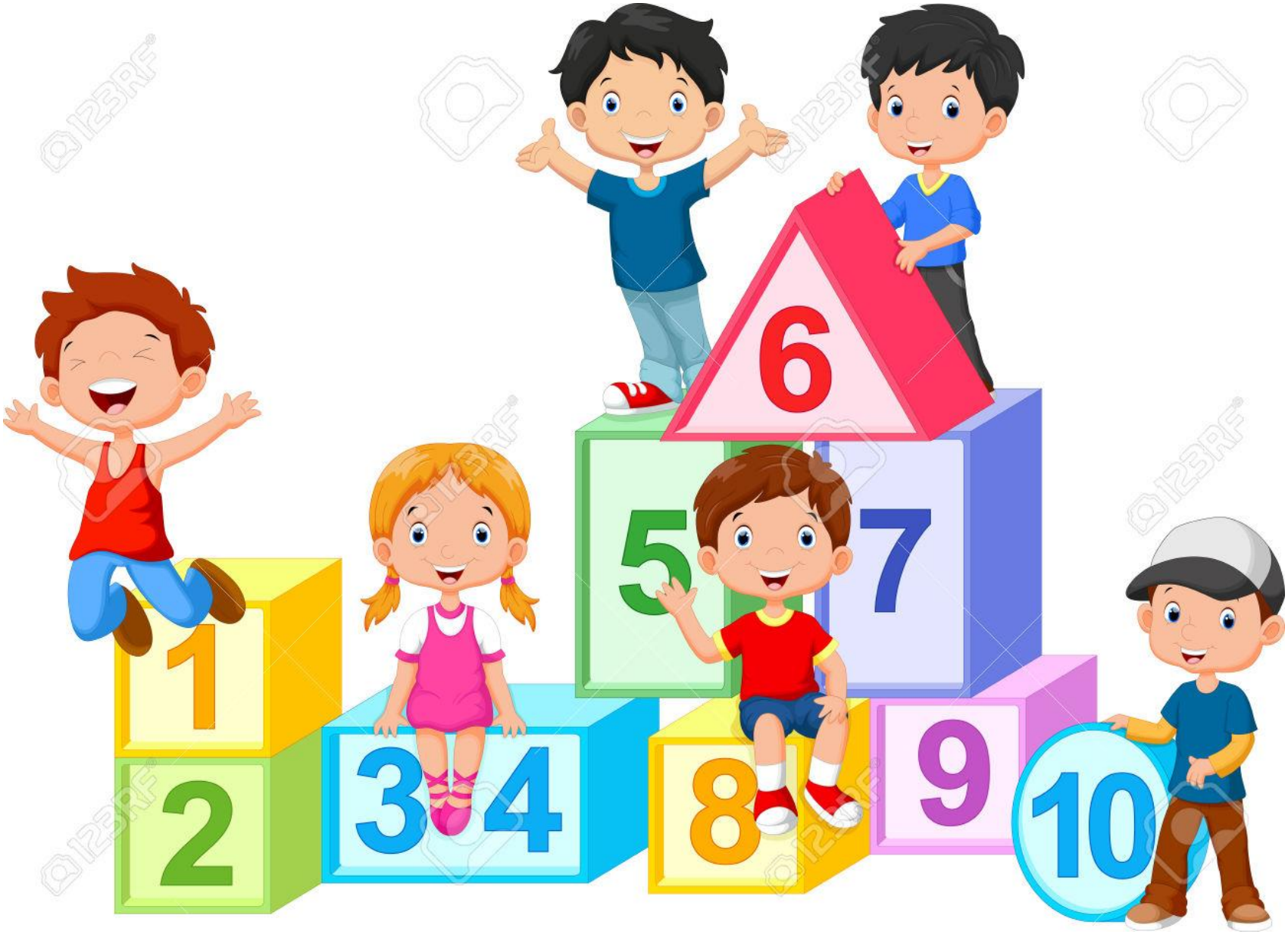
1
2
3
4
5
6
7
8
9
10