«Путешествие по математическим островам»

Выполнила: Богданова Е.В.

Карта путешествия по математическим островам

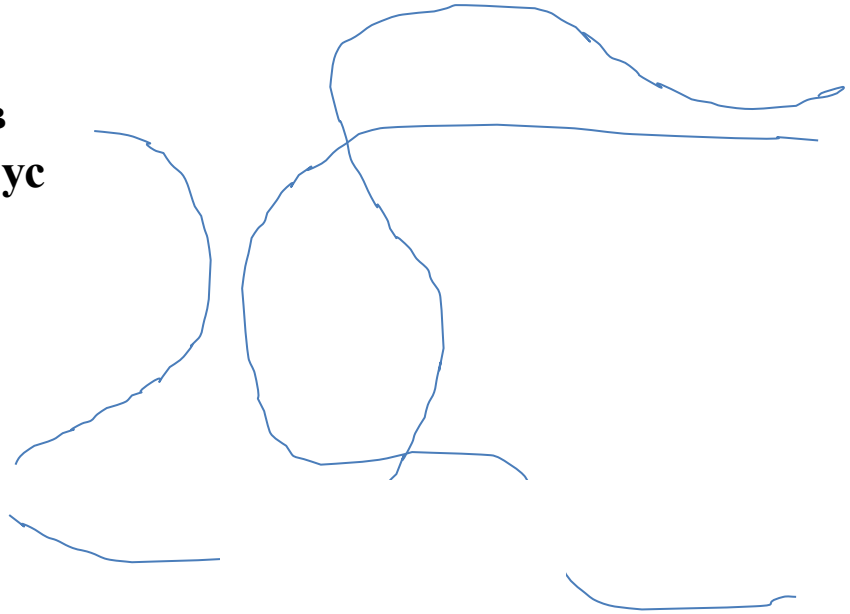

Остров

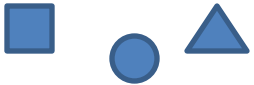

Цифриус

Остров
Геометрикус

3+2
Остров задач

Остров «Угадай-ка»

Остров Времени

«Помоги Лунтику»
Расставь цифры по порядку и посчитай в обратном направлении с 10 до 1

«Рассели жильцов в домик»

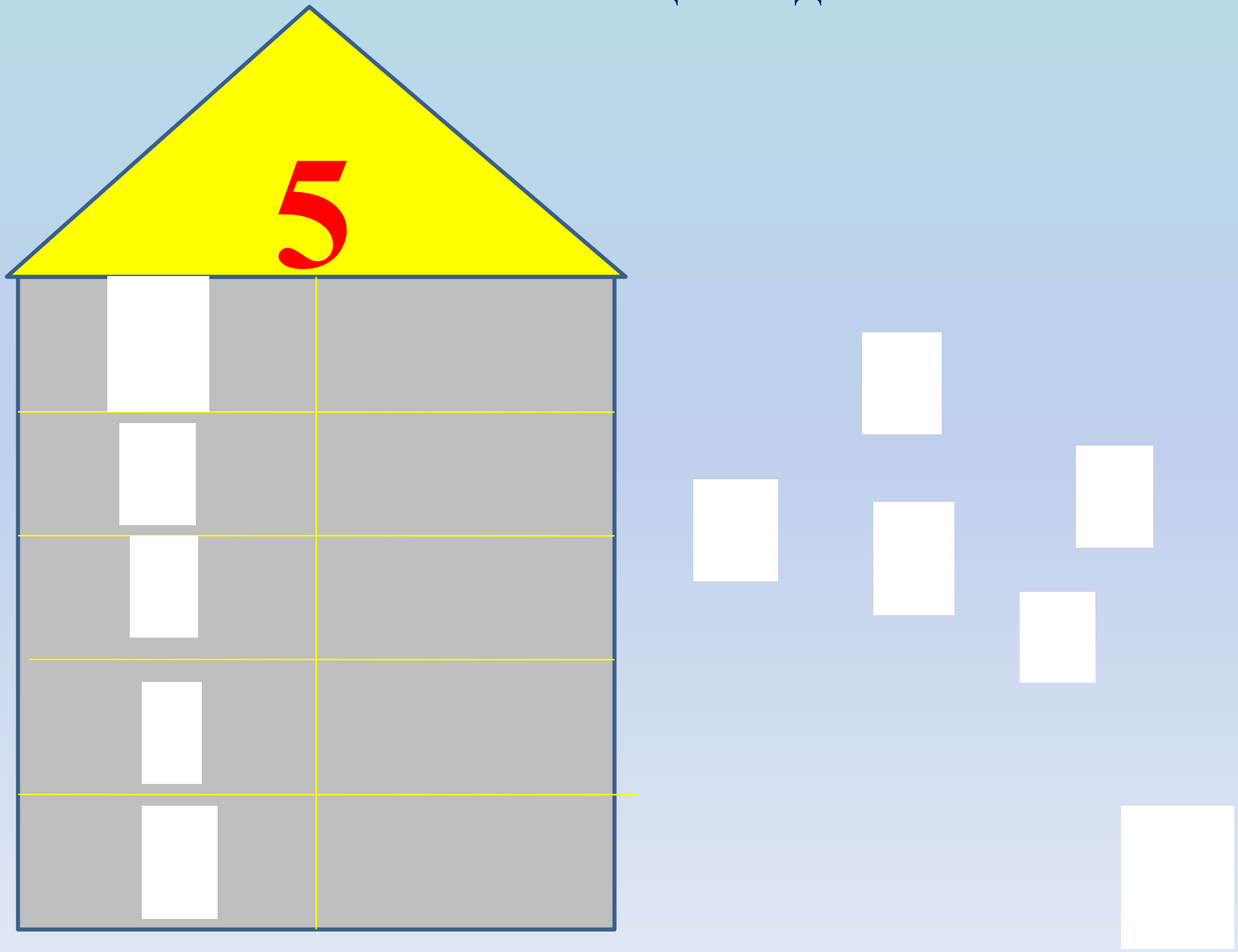

«Помоги Дяде Шеру найти лишнюю фигуру»

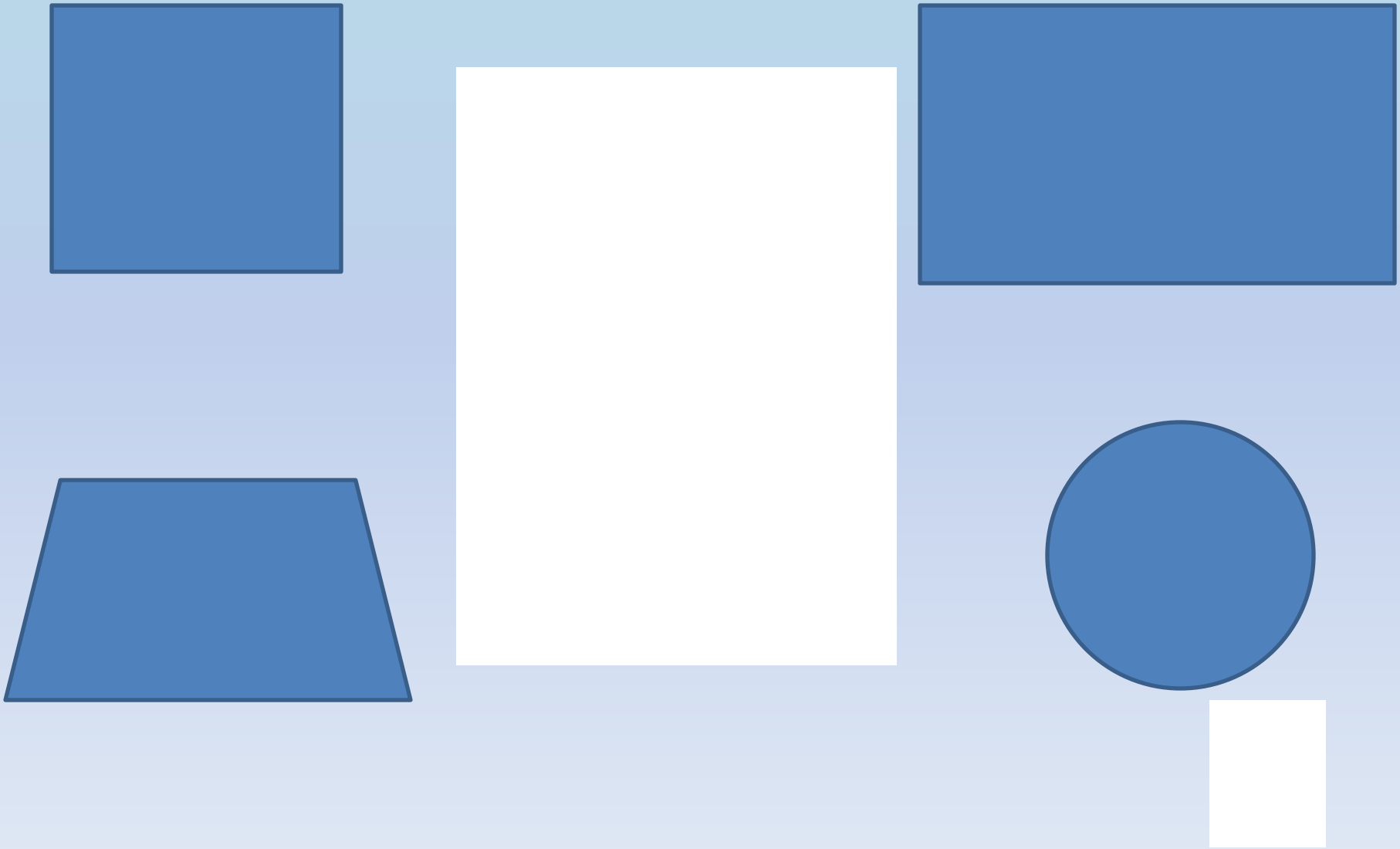

«Из каких фигур построен дом»

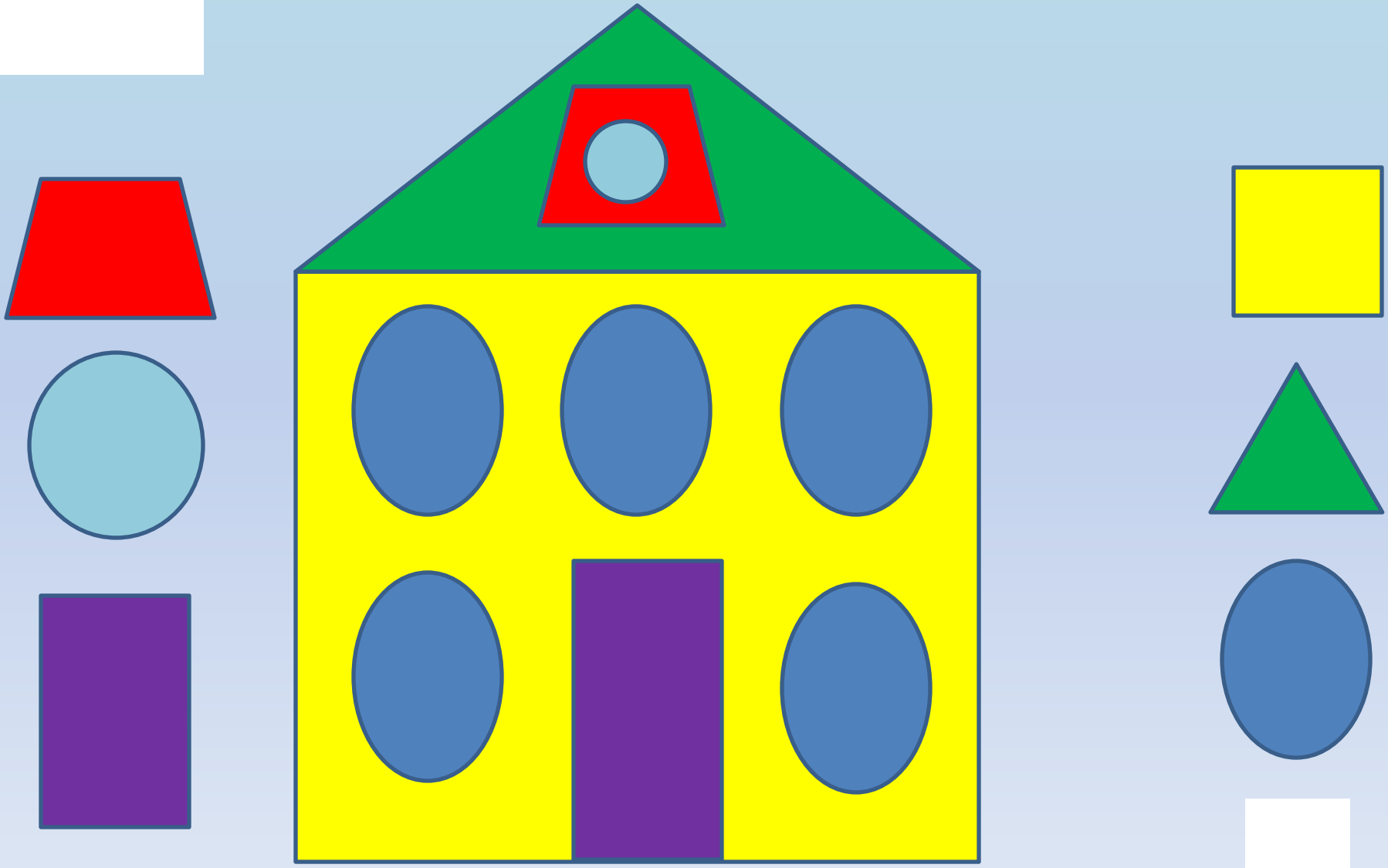

Веселые задачки

Три пушистых кошечки
Улеглись в лукошечке.
Тут одна к ним прибежала.
Сколько вместе кошек стало?

3 + 1 = 4

Сорвал Незнайка апельсины

Их было ровно 9 штук

2 потерял он по дороге

Сколько апельсинов осталось,
мой друг?

9 - 2 = 7

Помоги Бабе Капе определить последовательность частей суток

Помоги Миле найти признаки времен года

Молодцы!!!