Занимательное путешествие в математику в подготовительной группе

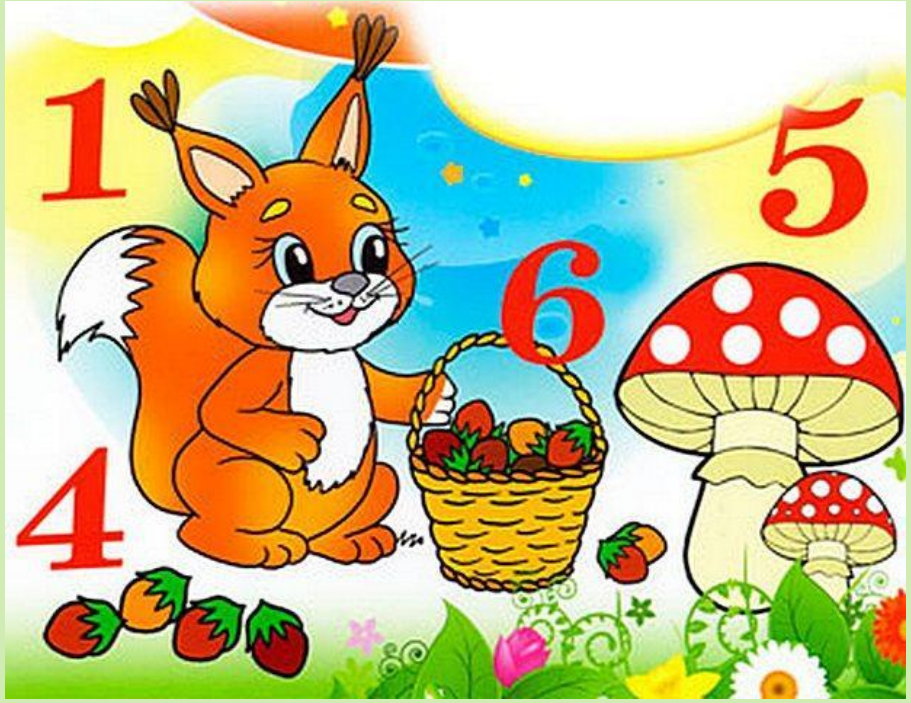

ПОСЧИТАЙ ЦИФРЫ В ПРЯМОМ ПОРЯДКЕ.
ПОСЧИТАЙ В ОБРАТНОМ ПОРЯДКЕ.
НАЧНИ СЧИТАТЬ С НАЗВАННОГО ЧИСЛА.

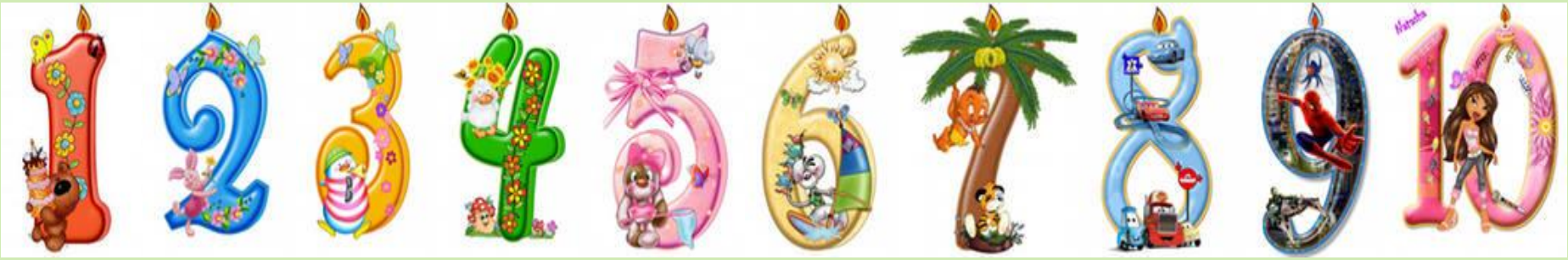

НАЗОВИ СОСЕДЕЙ ЧИСЛА…

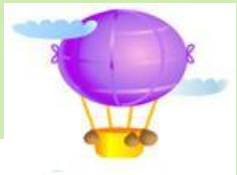

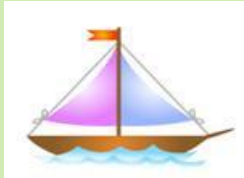

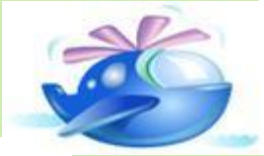

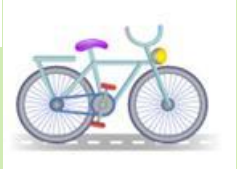

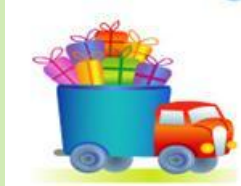

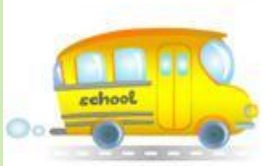

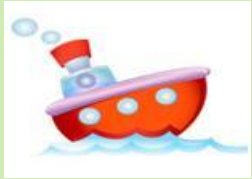

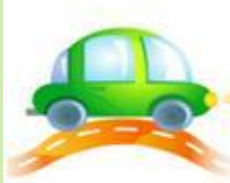

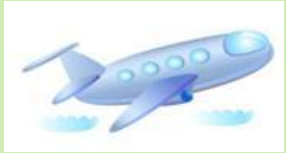

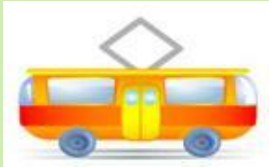

ПЕРЕСЧИТАЙ КАРТИНКИ.
КАКИМ ПО СЧЕТУ СТОИТ ВЕРТОЛЕТ? АВТОБУС? ГРУЗОВИК?
НА КАКОМ МЕСТЕ СТОИТ ВЕЛОСИПЕД? ПАРОХОД? ВОЗДУШНЫЙ ШАР?

1 2 3 4 5 6 7 8 9 10

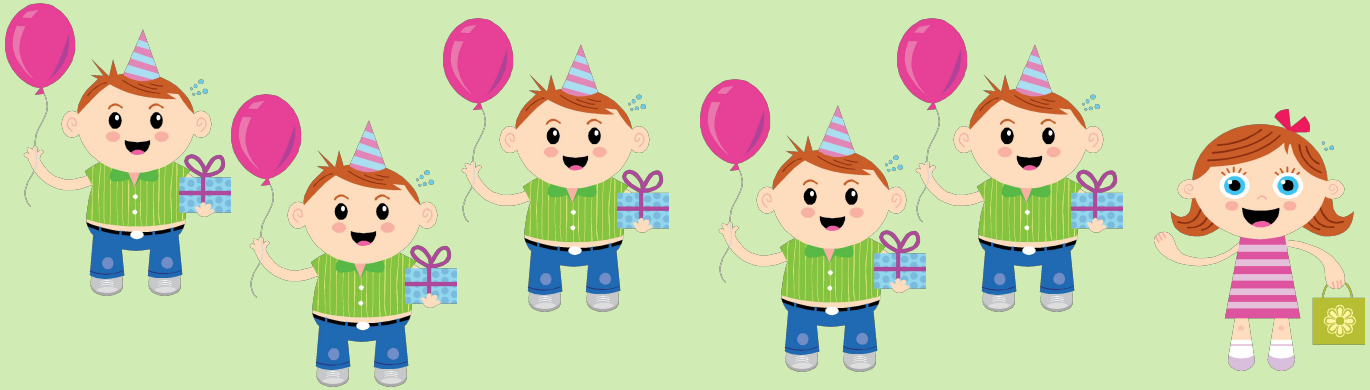

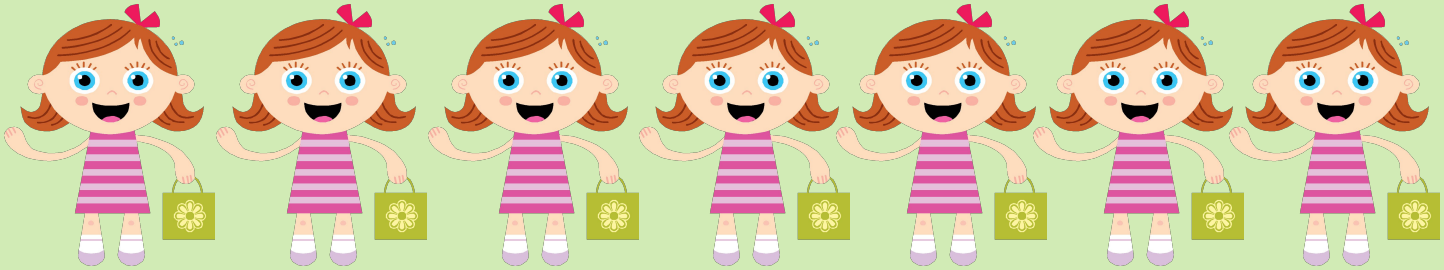

ЧТО БУДЕТ, ЕСЛИ К ПЯТИ ПРИБАВИТЬ ОДИН?
ЕСЛИ ОТ СЕМИ ОТНЯТЬ ОДИН?
КАК ПОЛУЧИТЬ ЧИСЛО ВОСЕМЬ, ЕСЛИ ЕСТЬ ЧИСЛО ДЕВЯТЬ?

1 2 3 4 5 6 7 8 9 10

СОСТАВЬ И РЕШИ ЗАДАЧУ

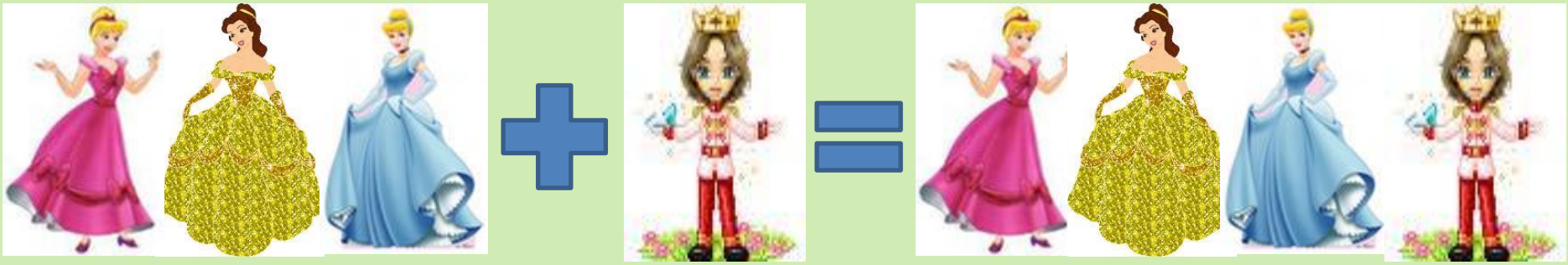

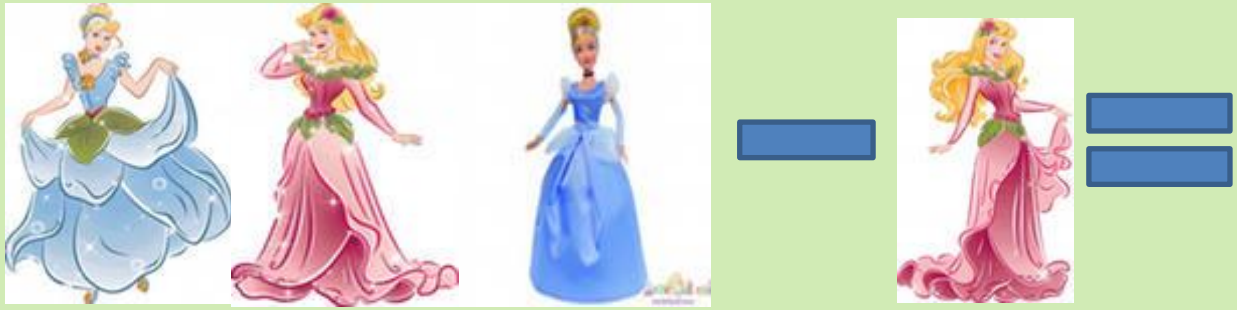

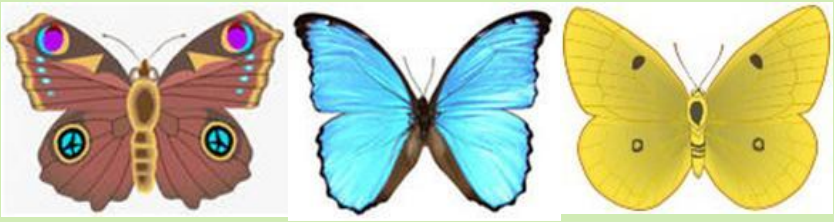

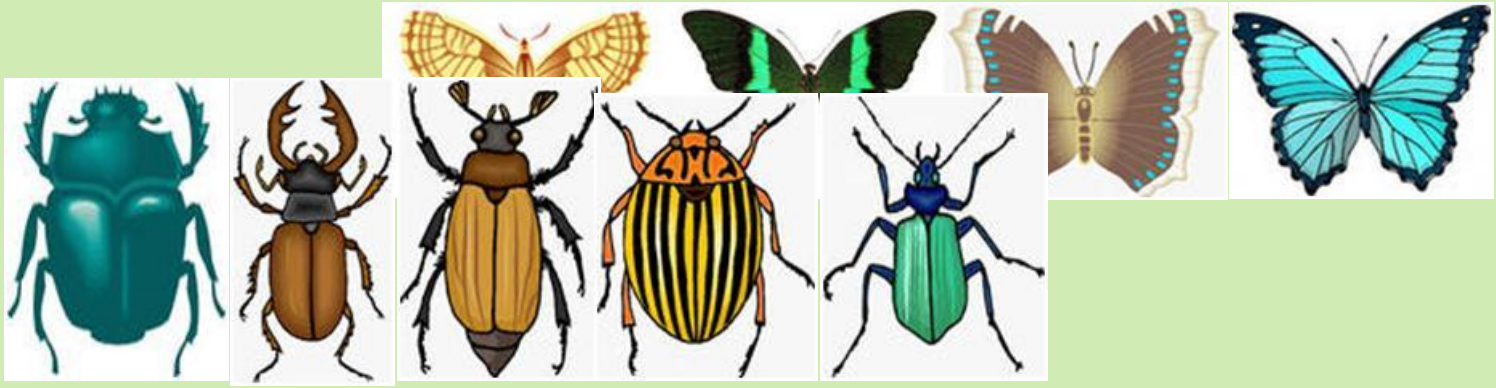

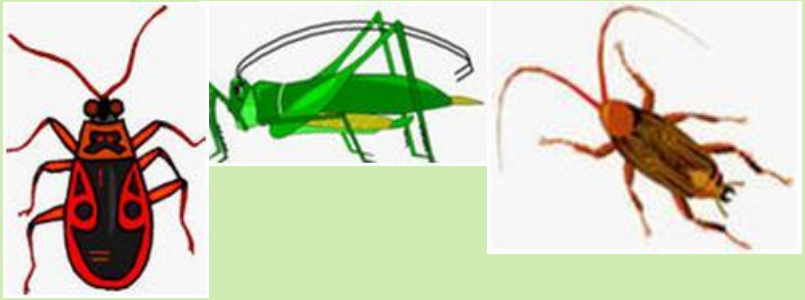

СОСТАВЬ РЕШИ ЗАДАЧУ НА СЛОЖЕНИЕ

3+4=…

5+3=…

СОСТАВЬ И РЕШИ ЗАДАЧУ НА ВЫЧИТАНИЕ

6-2= …

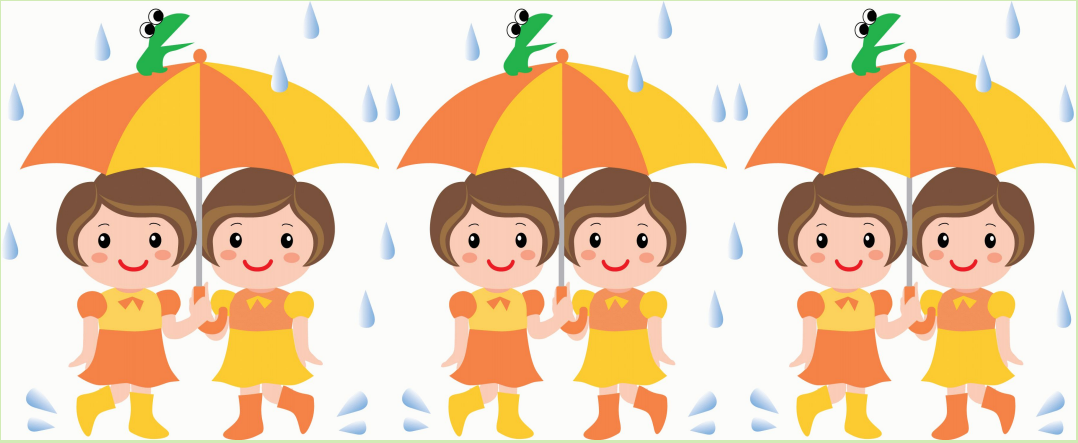

СОСТАВЬ И РЕШИ ЗАДАЧУ НА ВЫЧИТАНИЕ

7-3= …

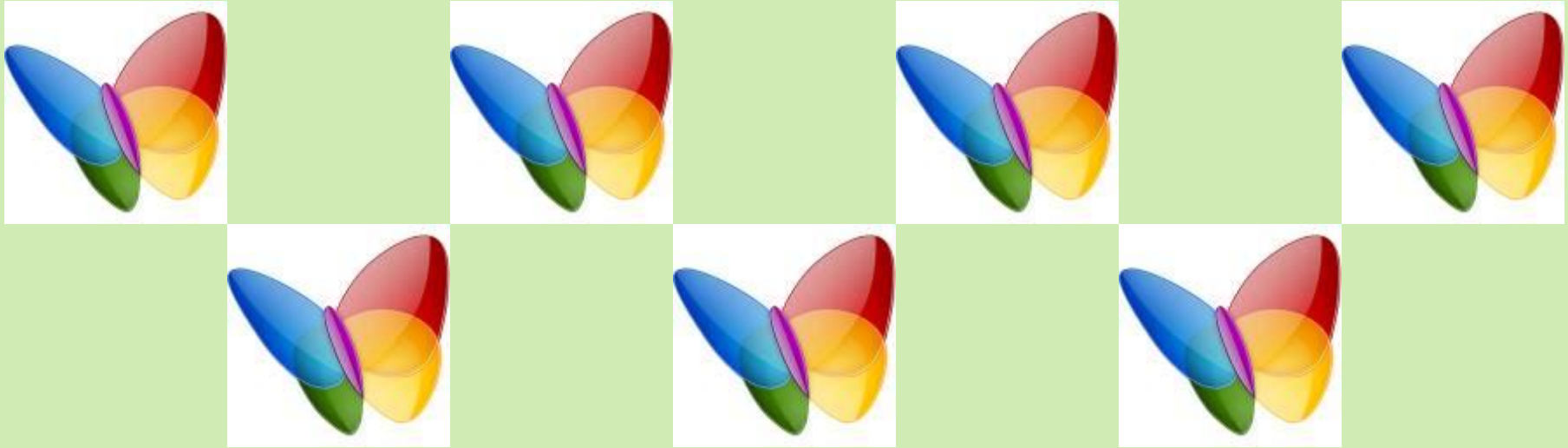

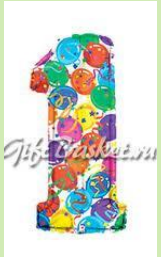

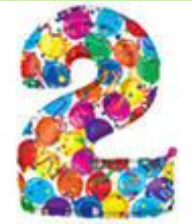

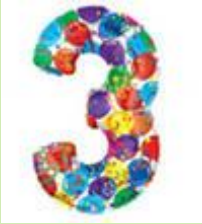

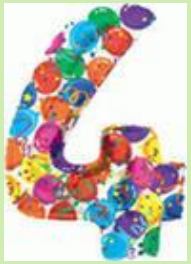

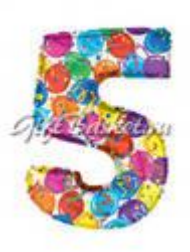

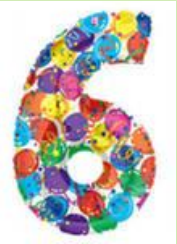

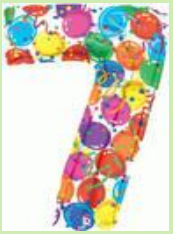

ВЫБЕРИ ЛЮБУЮ ЦИФРУ. НАЗОВИ ДЕНЬ НЕДЕЛИ, КОТОРЫЙ ЕЙ СООТВЕТСТВУЕТ

ЕСЛИ СЕГОДНЯ СРЕДА, КАКОЙ ДЕНЬ БУДЕТ ЗАВТРА?

СЕГОДНЯ ЧЕТВЕРГ, ЗНАЧИТ ВЧЕРА БЫЛ…

СЕГОДНЯ СУББОТА, А ПОЗАВЧЕРА БЫЛ…?

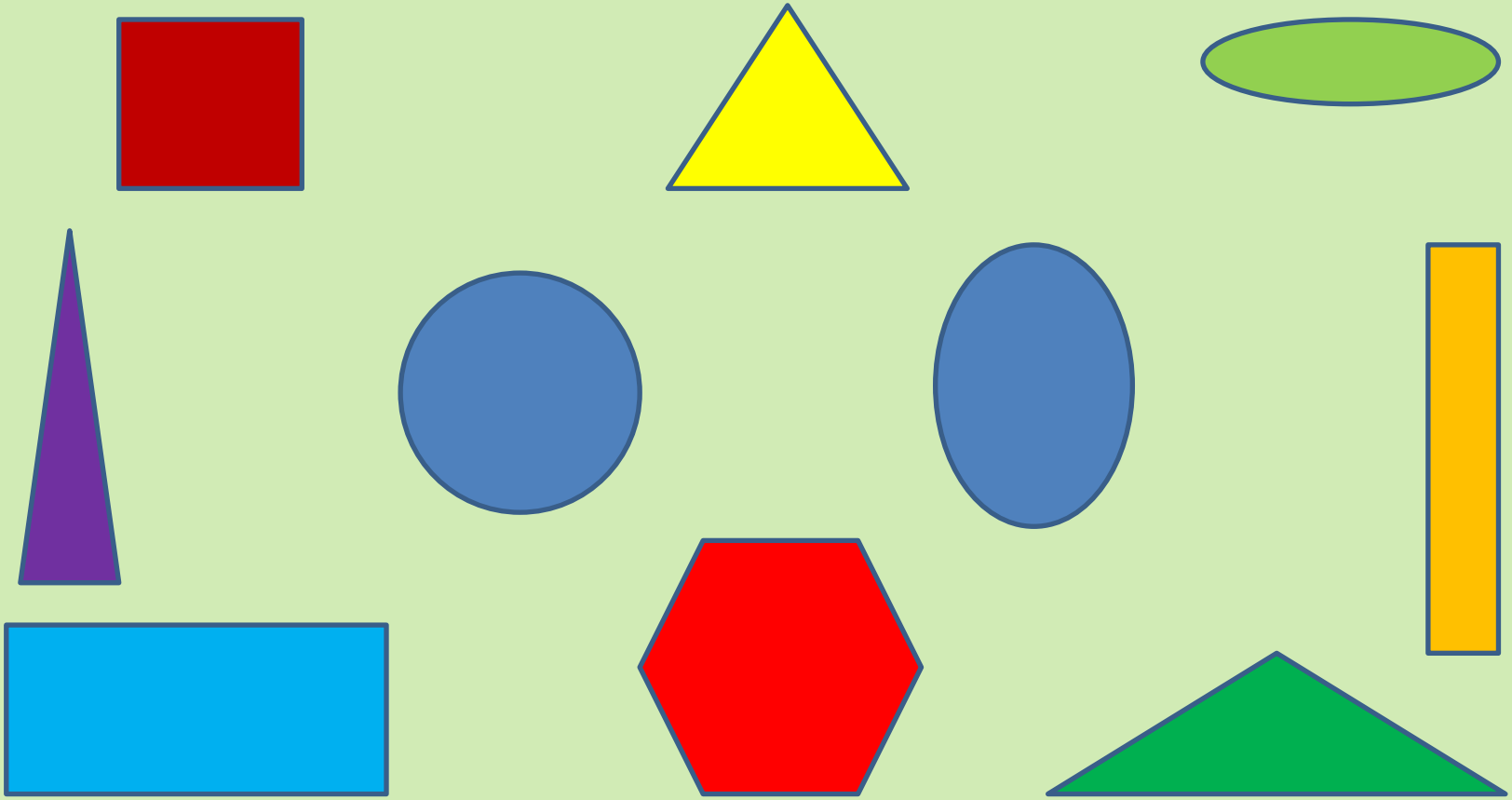

НАЗОВИ ГЕОМЕТРИЧЕСКИЕ ФИГУРЫ

КАКИЕ ФИГУРЫ ОТНОСЯТСЯ К МНОГОУГОЛЬНИКАМ? СКОЛЬКО ЗДЕСЬ МНОГОУГОЛЬНИКОВ?

ЧЕМ ОТЛИЧАЮТСЯ КРУГ И ОВАЛ? ЧЕМ ОНИ ПОХОЖИ?

КАКАЯ ФИГУРА РАСПОЛОЖЕНА В ЦЕНТРЕ?
ГДЕ НАХОДИТСЯ ТРЕУГОЛЬНИК?
В ЛЕВОМ ВЕРХНЕМ УГЛУ НАХОДИТСЯ …
ПЯТИУГОЛЬНИК РАСПОЛОЖЕН В …
КАКОЙ ПРЯМОУГОЛЬНИК НАХОДИТСЯ ВНИЗУ?

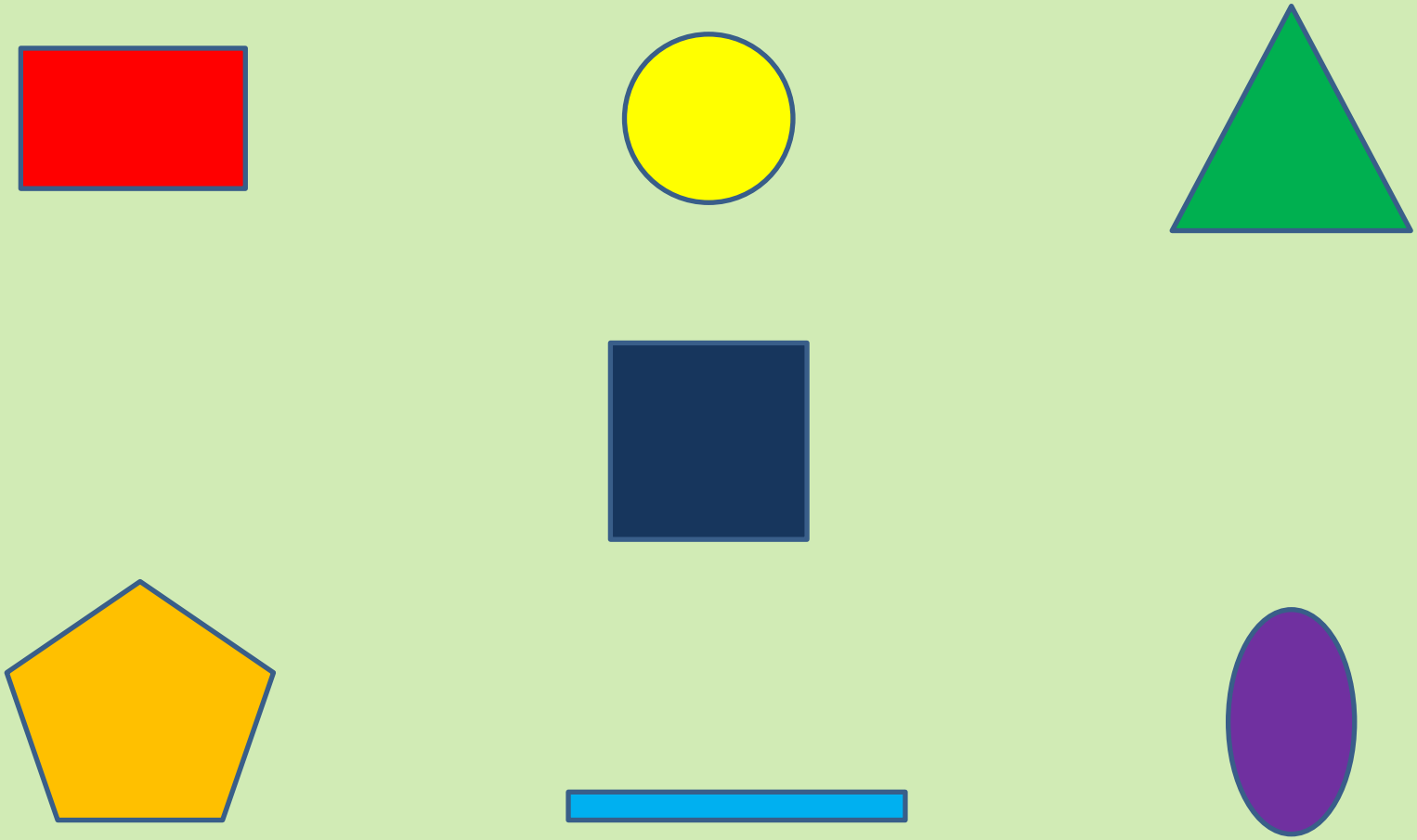

ГДЕ КРУГОВ БОЛЬШЕ? СПРАВА ИЛИ СЛЕВА?

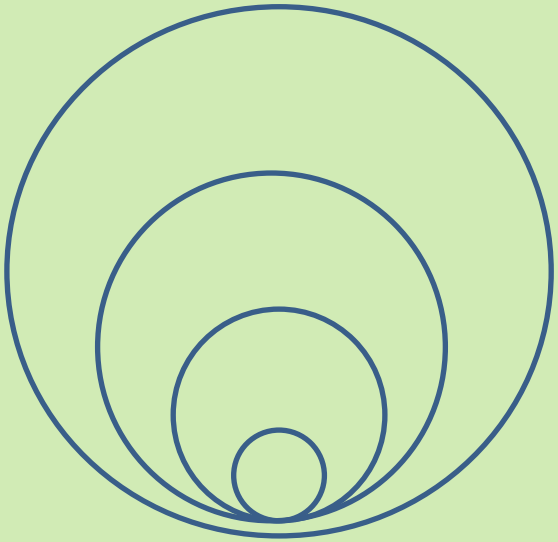

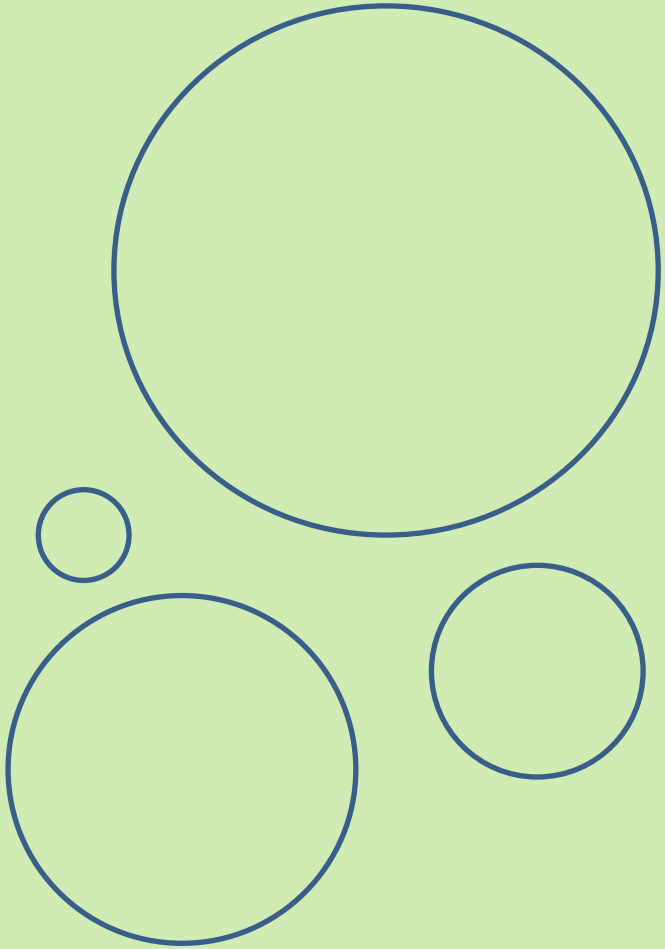

ПОСЧИТАЙ, СКОЛЬКО ЗДЕСЬ ТРЕУГОЛЬНИКОВ?

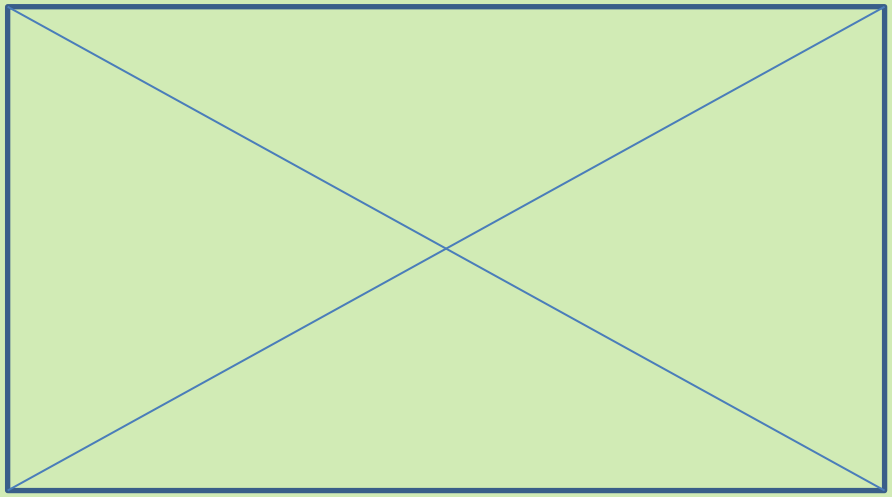

СКОЛЬКО ЗДЕСЬ КВАДРАТОВ?

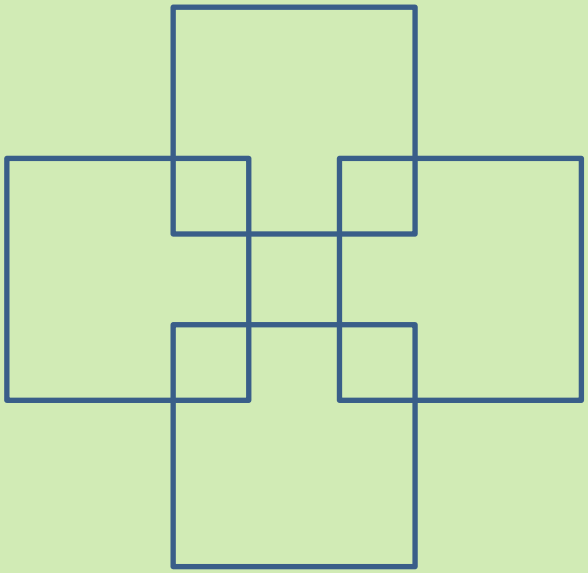

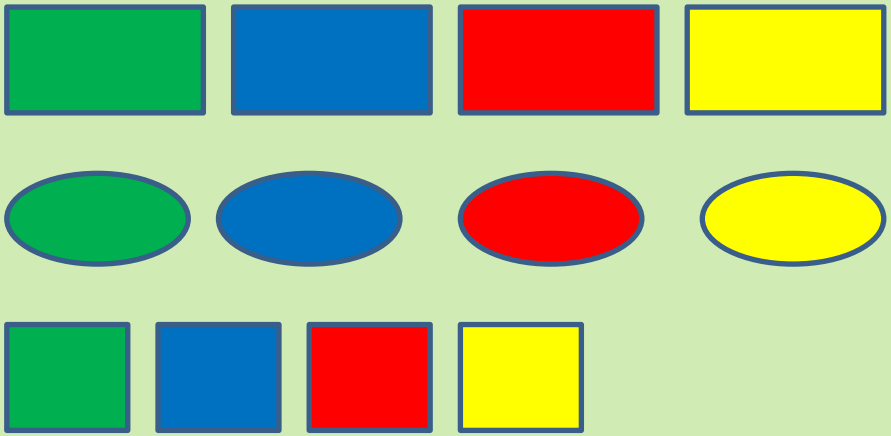

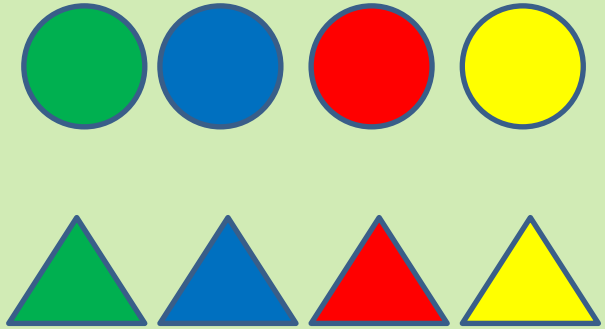

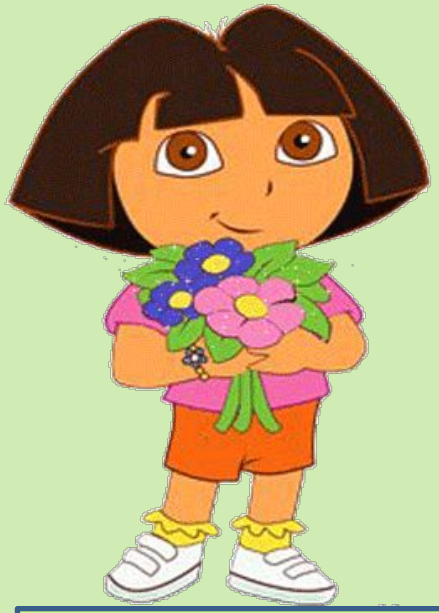

Заполни таблицу

Молодцы!