Решение задач на движение в одном направлении

Решение задач на встречное движение

Расстояние (s)

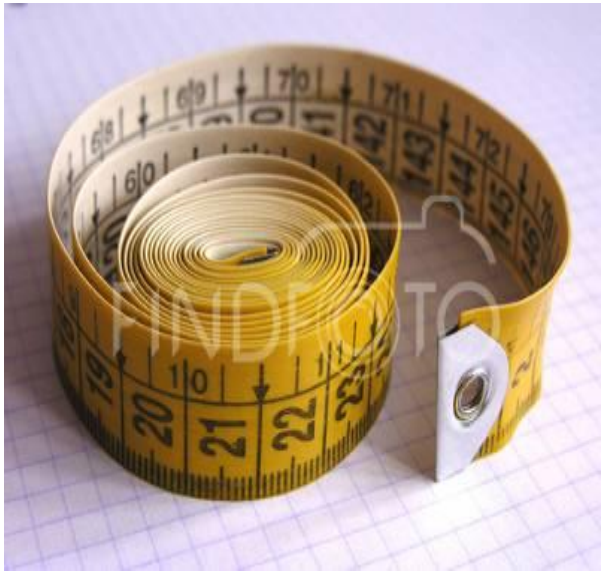

- *Расстояние* – это пространство разделяющее два пункта; промежуток между чем-либо.
- Обозначение – S
- Единицы измерения:
  - мм, см, м, км, шагах

Время (t)

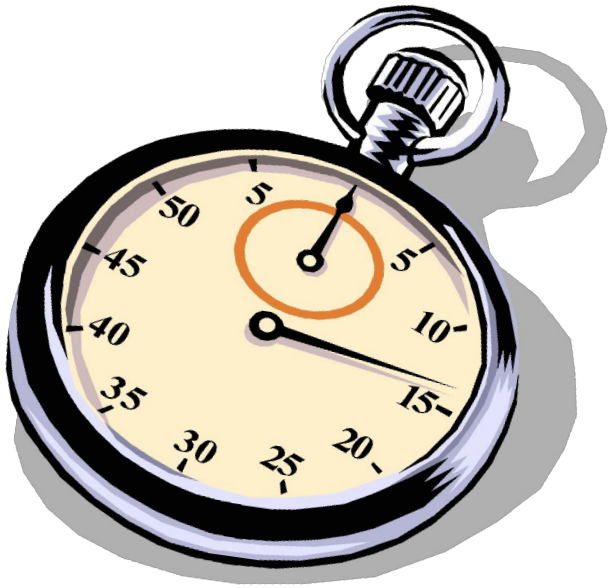

- *Время* – процесс смены явлений, вещей, событий.
- Обозначение – t
- Единицы измерения:

мин, сек, ч, сутках.

Скорость (V)

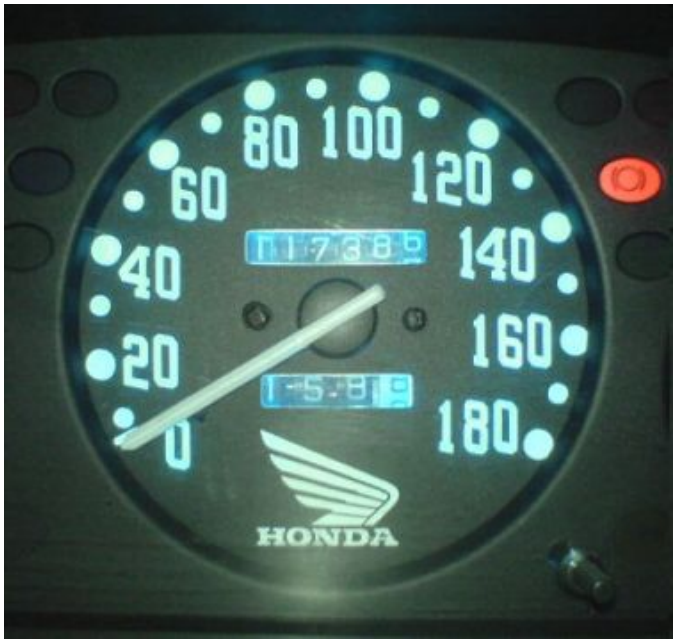

- *Скоростью* –называется расстояние,пройденное в единицу времени (за какое-то время – час, минуту, секунду)
- Обозначение –V
- Единицы измерения:

  км/ч, м/с, км/м, …

Взаимосвязь компонентов скорости, времени и расстояния

S (расстояние)

V (скорость)

t (время)

$$S = V \cdot t$$

$$V = S : t$$

$$t = S : V$$

I раздел

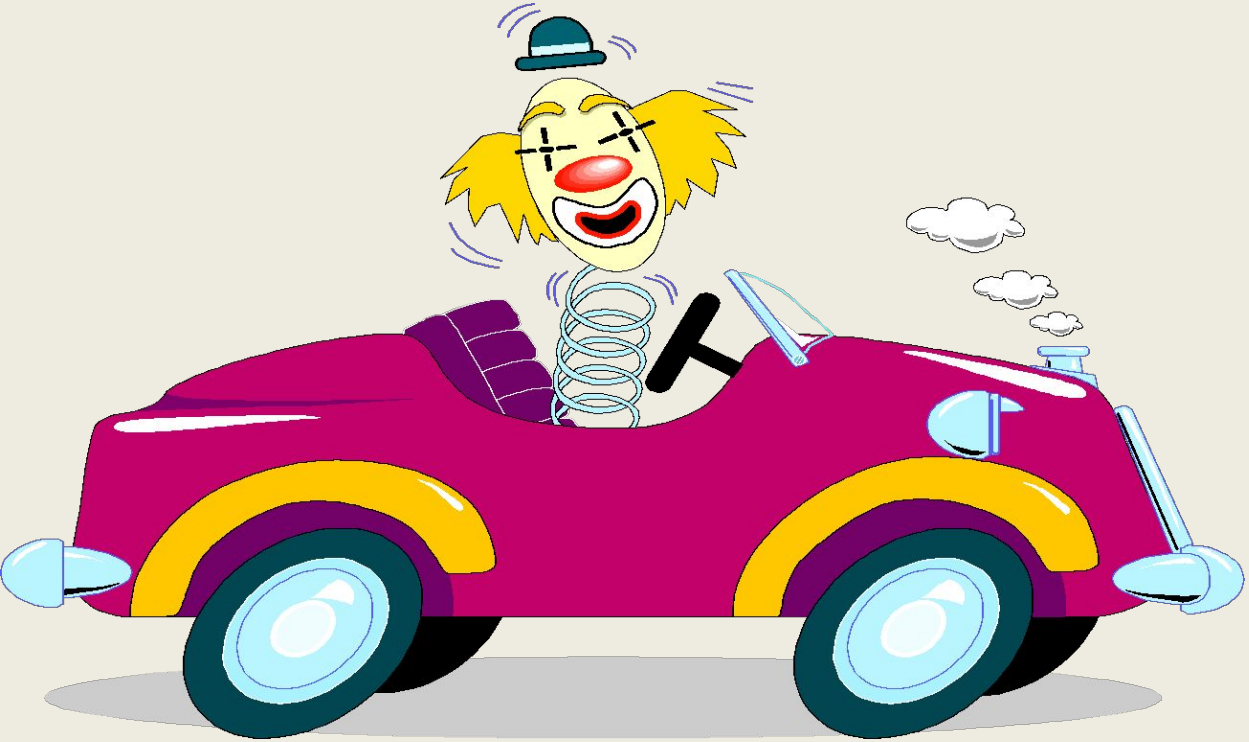

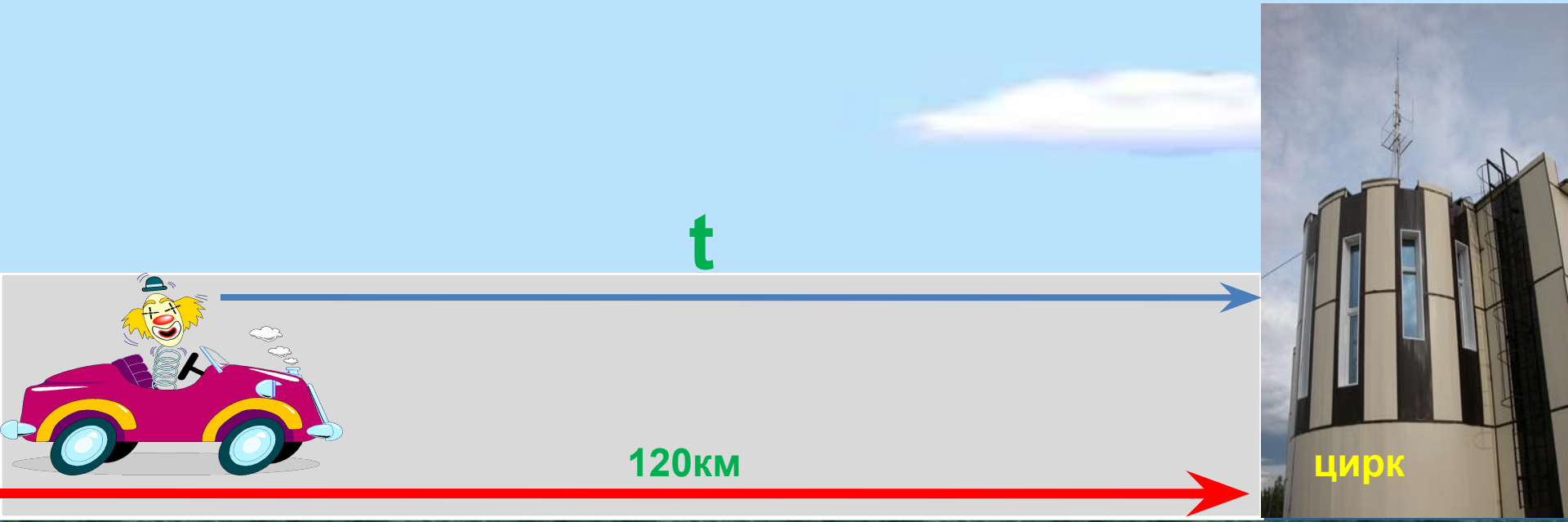

Клоун Клёпа опаздывал на представление. До города ещё оставалось 120 км. С какой скоростью должен двигаться Клёпа, чтобы не опоздать, если представление начинается через 2 часа?

t
120км
цирк

1. Устанавливаем, какая из величин по условию задачи является известной

	S (км)	V (км/ч)	t (ч)
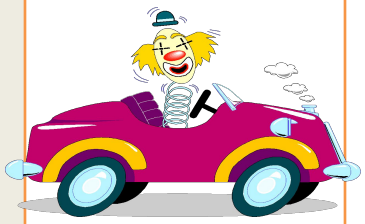	120км	?	2часа

2. Выбираем одну из величин, которая по условию задачи является неизвестной

3. Выражаем неизвестную величину с помощью формул

- Чтобы узнать ***скорость***, нужно расстояние разделить на время.

$$v = s : t$$

Решаем задачу

$$V = S : t$$

$$120 : 2 = 60 \text{ (км/ч)}$$

3. Ответь на вопрос

Ответ : Клёпа должен ехать со скоростью 60 км/ч

Задача:

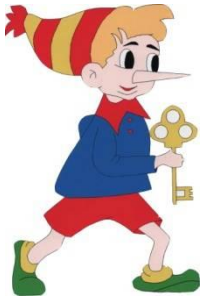

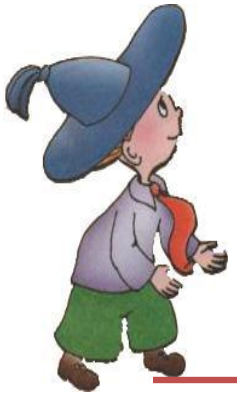

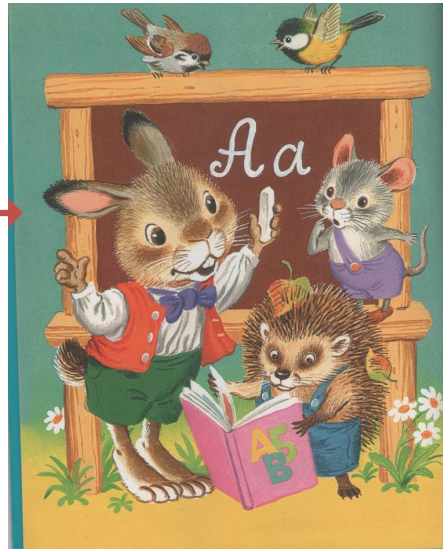

Буратино и Незнайка отправились в школу. Расстояние от дома до школы 240ш. Кто быстрее и на сколько дойдёт до школы, если Буратино двигался со скоростью 8 шагов в минуту, а Незнайка – 6 шагов в минуту?

Задача:

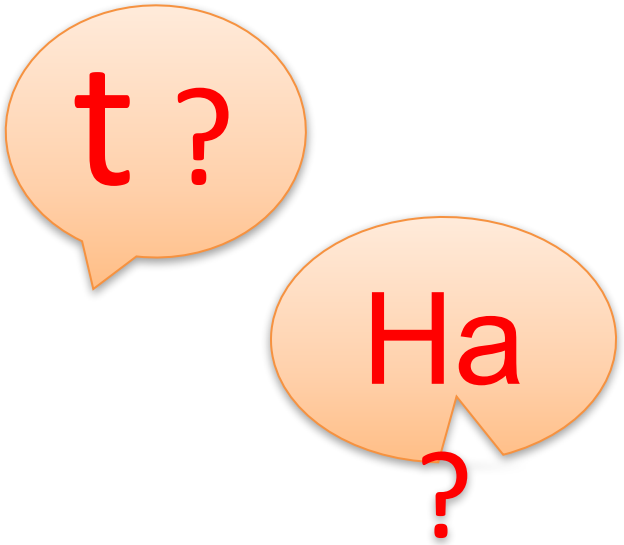

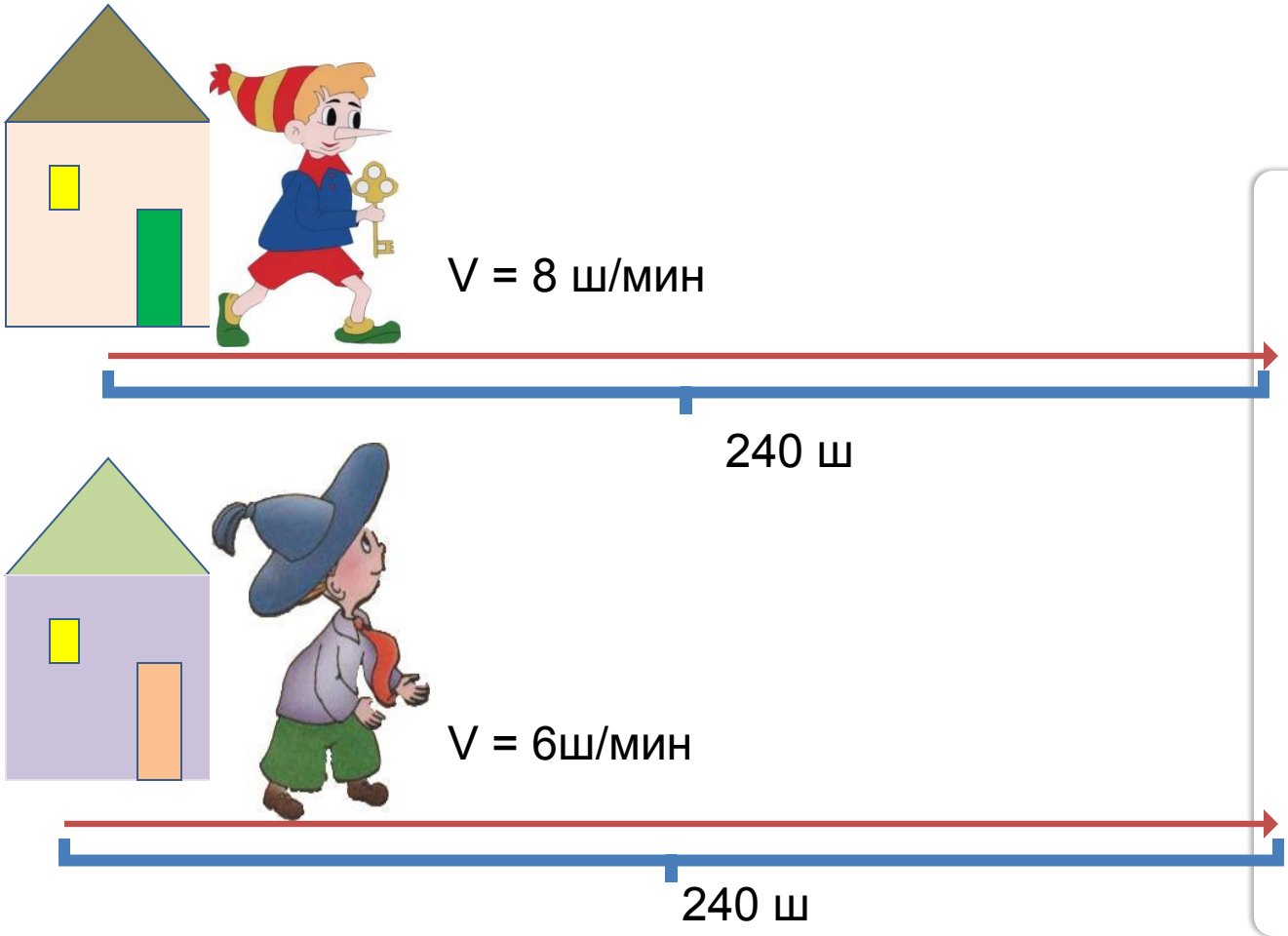

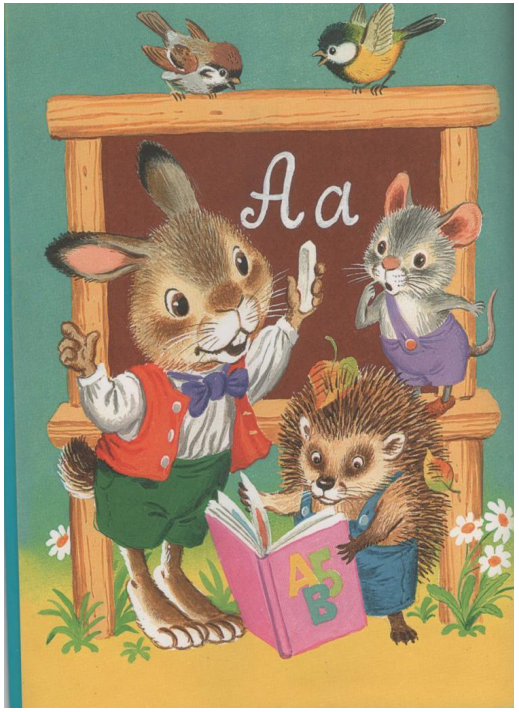

Буратино и Незнайка отправились в школу. Расстояние от дома до школы 240ш. Кто быстрее и на сколько дойдёт до школы, если Буратино двигался со скоростью 8 шагов в минуту, а Незнайка – 6 шагов в минуту?

1. **Устанавливаем, какая из величин по условию задачи является известной**

	S (ш)	V (ш/мин)	t (мин)
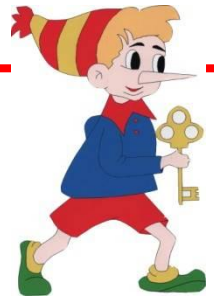	240ш	8ш/мин	?
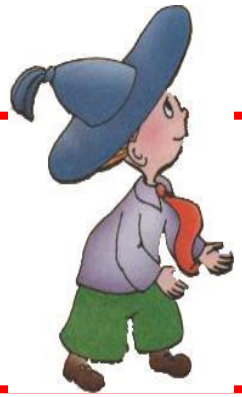	240ш	6ш/мин	?

2. **Выбираем одну из величин, которая по условию задачи является неизвестной**

t =S : V

30 мин

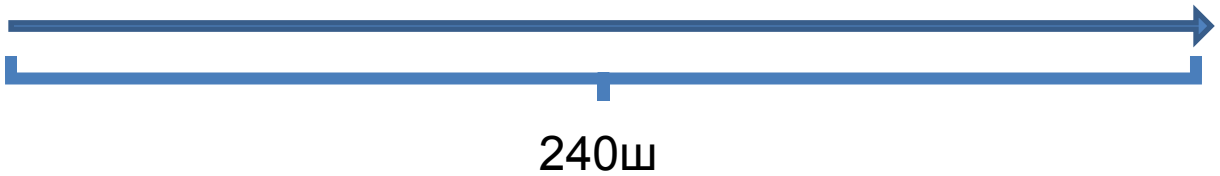

Б V = 8ш/мин

t ?

1) 240 : 8 = 30 (мин.) Бура

40 мин

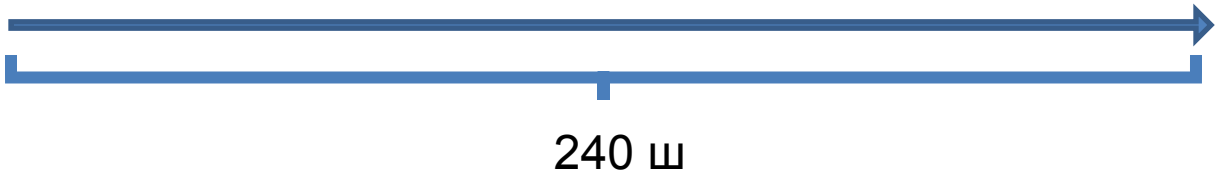

Н V = 6ш/мин

t ?

2)

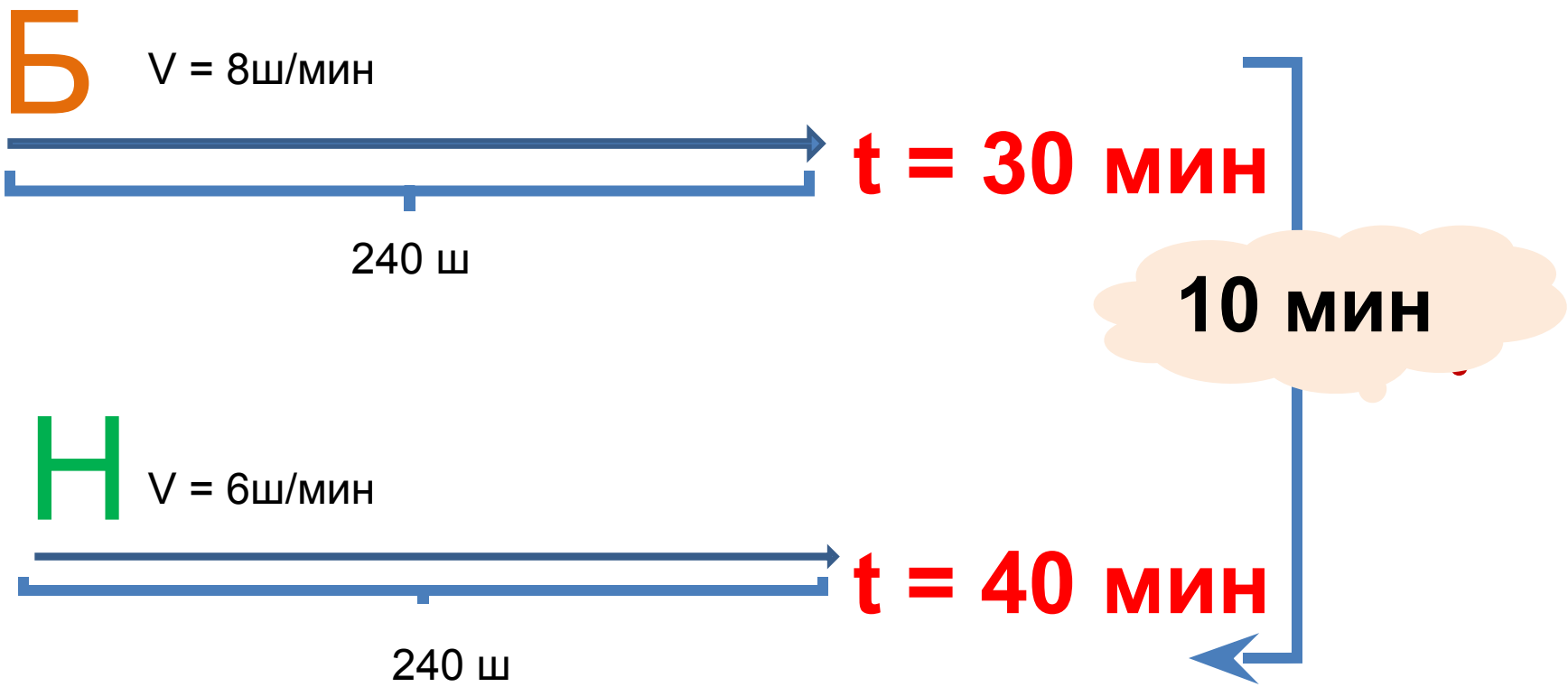

240 :6= 40 (мин.) Незнайка

3) 40 – 30 = 10 (мин)

Ответ : на 10 минуту быстрее дошёл до школы Буратино, чем Незнайка

IIраздел

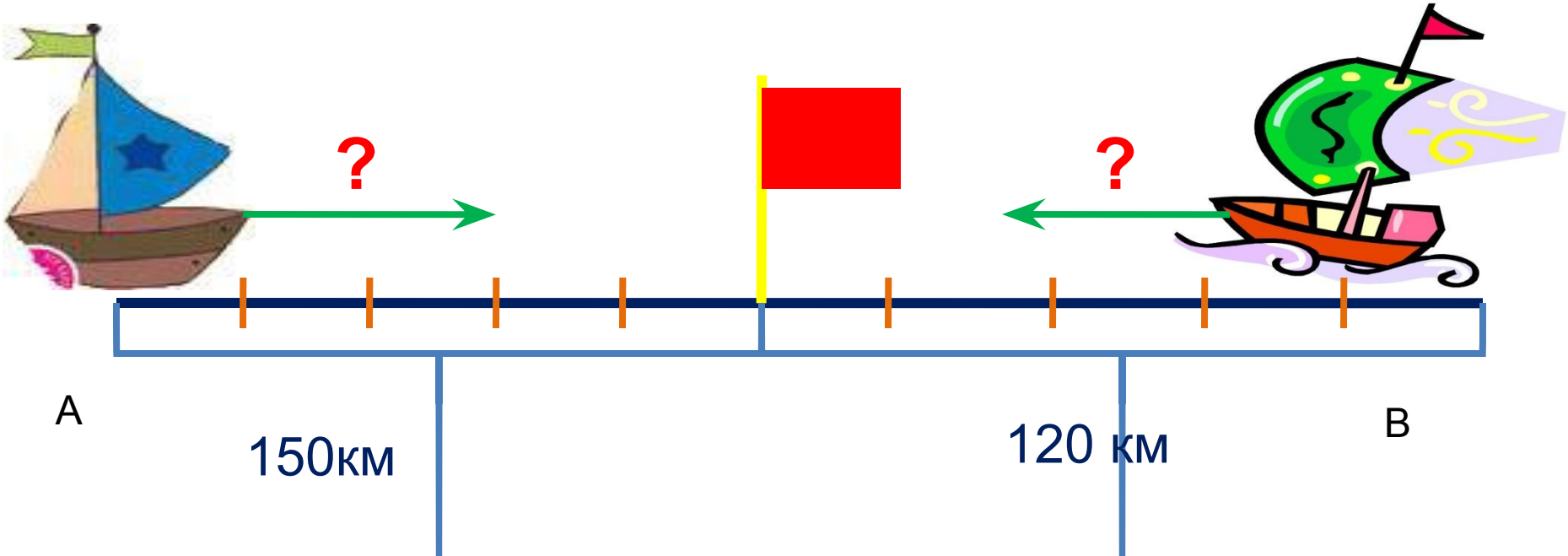

Задача :

Из двух портов одновременно вышли две лодки. Первая прошла 120 км, а вторая 150 км. С какой скоростью двигались лодки, если встреча произошла через 5 часов?

1. Устанавливаем, какая из величин по условию задачи является известной

	S	V	t
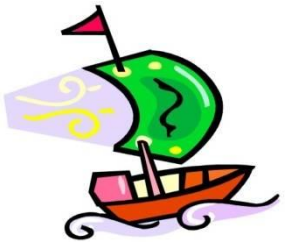	120км	?	5ч
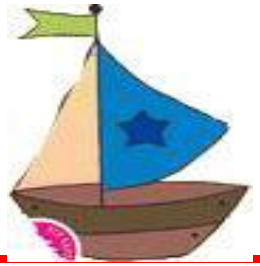	150км	?	5ч

2. Выбираем одну из величин, которая по условию задачи является неизвестной

3.

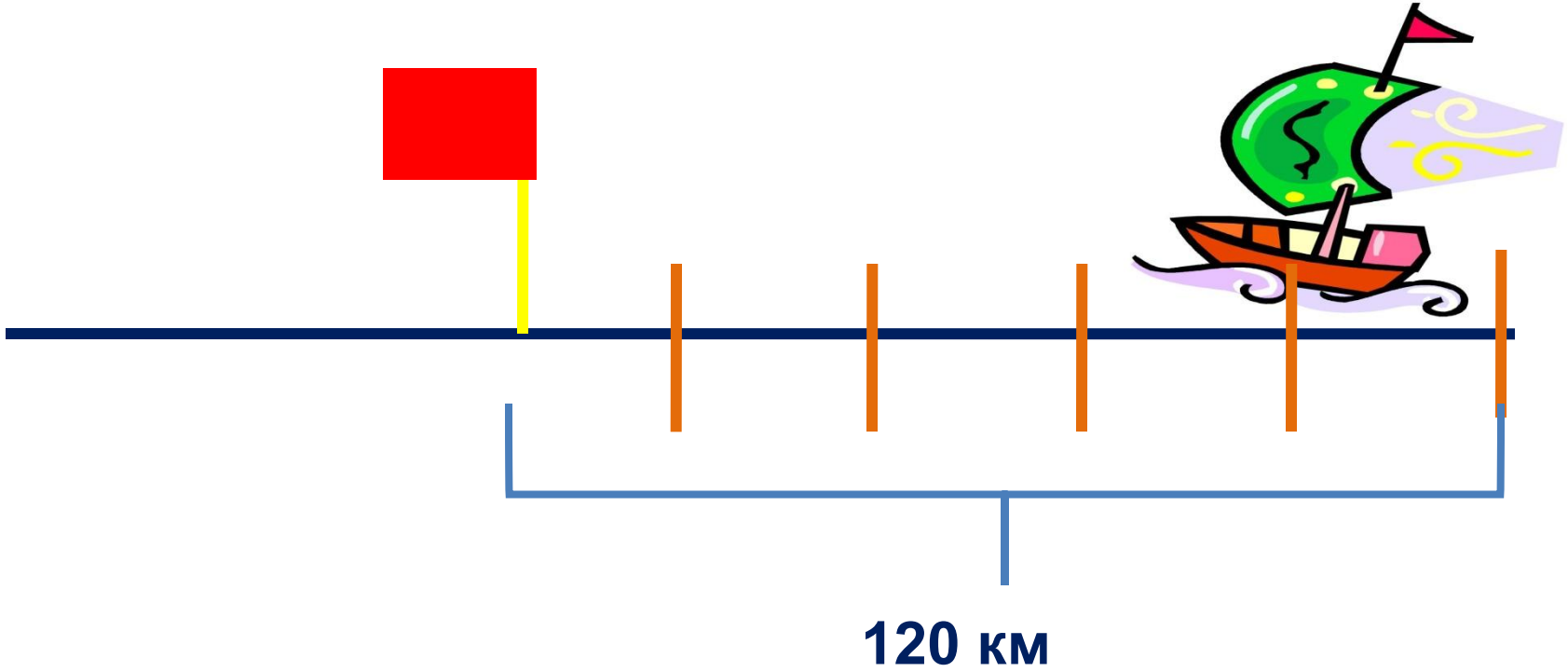

Выражаем неизвестную величину с помощью формул

Решение:

120 :

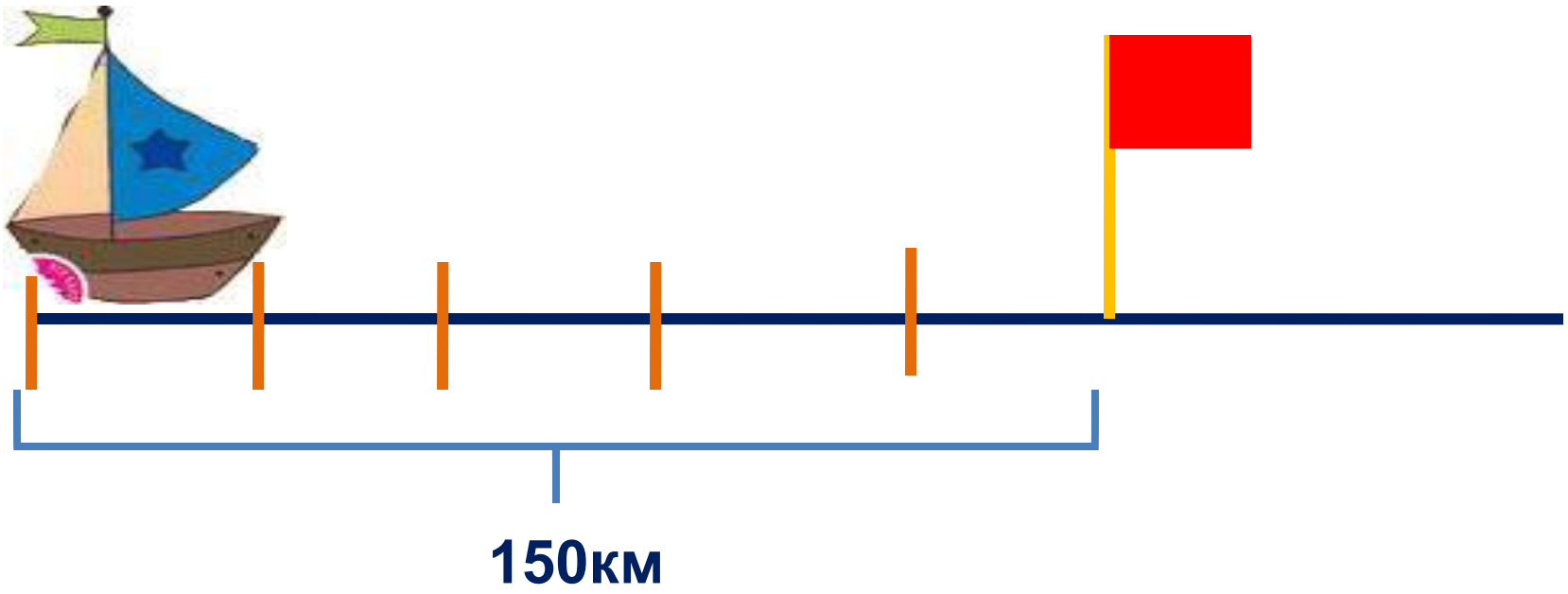

5 = 24 (км/ч) скорость первой лодки

Решение:

150 :

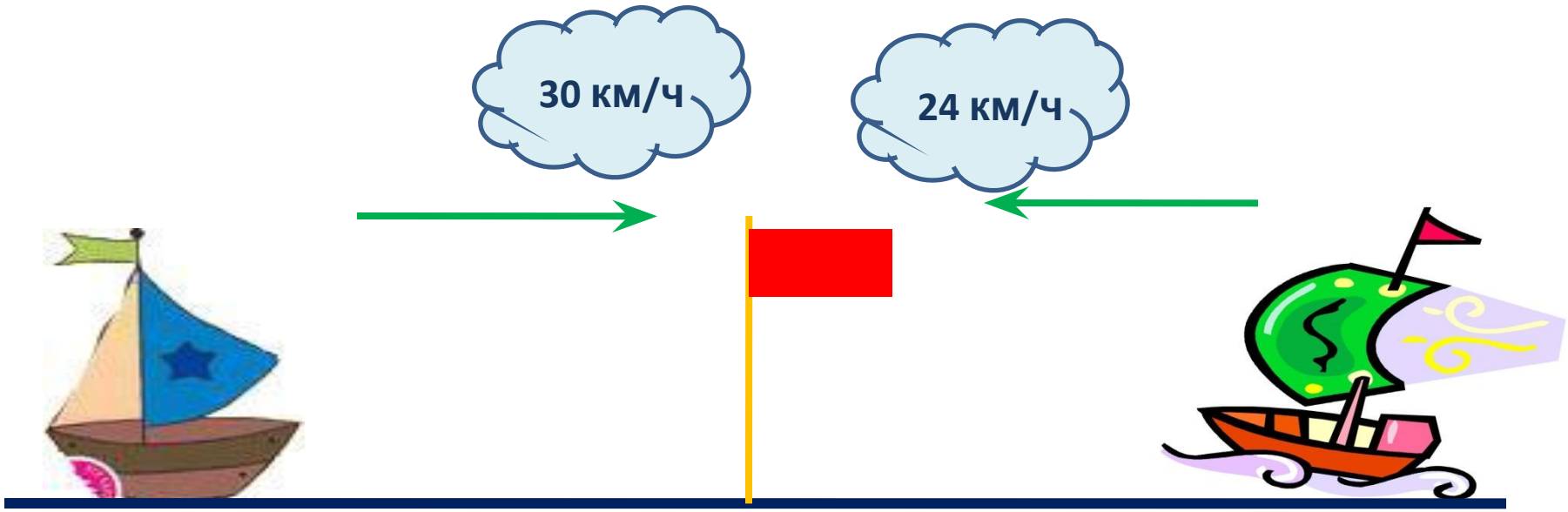

5 = 30 (км/ч) скорость второй лодки

Ответ : скорость первой лодки - 24 км/ч , скорость второй лодки – 30 км/ч.

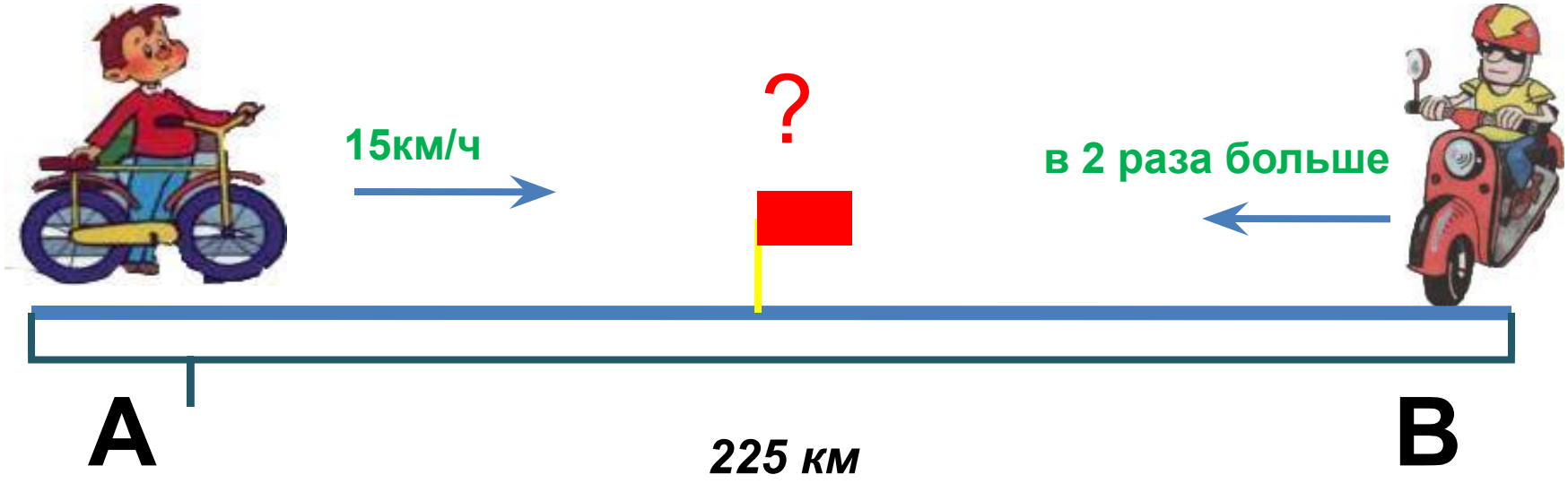

Из пункта А и пункта В, расстояние между которыми 225 км одновременно выехали велосипедист и мотоциклист. Велосипедист ехал со скоростью 15 км/ч Скорость мотоциклиста в 2 раза больше. Через сколько часов произойдёт встреча?

1. Устанавливаем, какая из величин по условию задачи является известной

	S	V	t
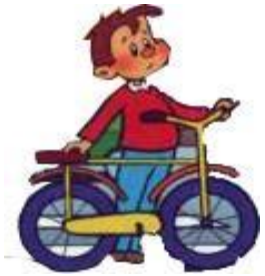	225км	15км/ч	?
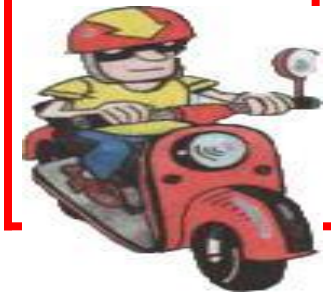		?в 2раза >	?

2.

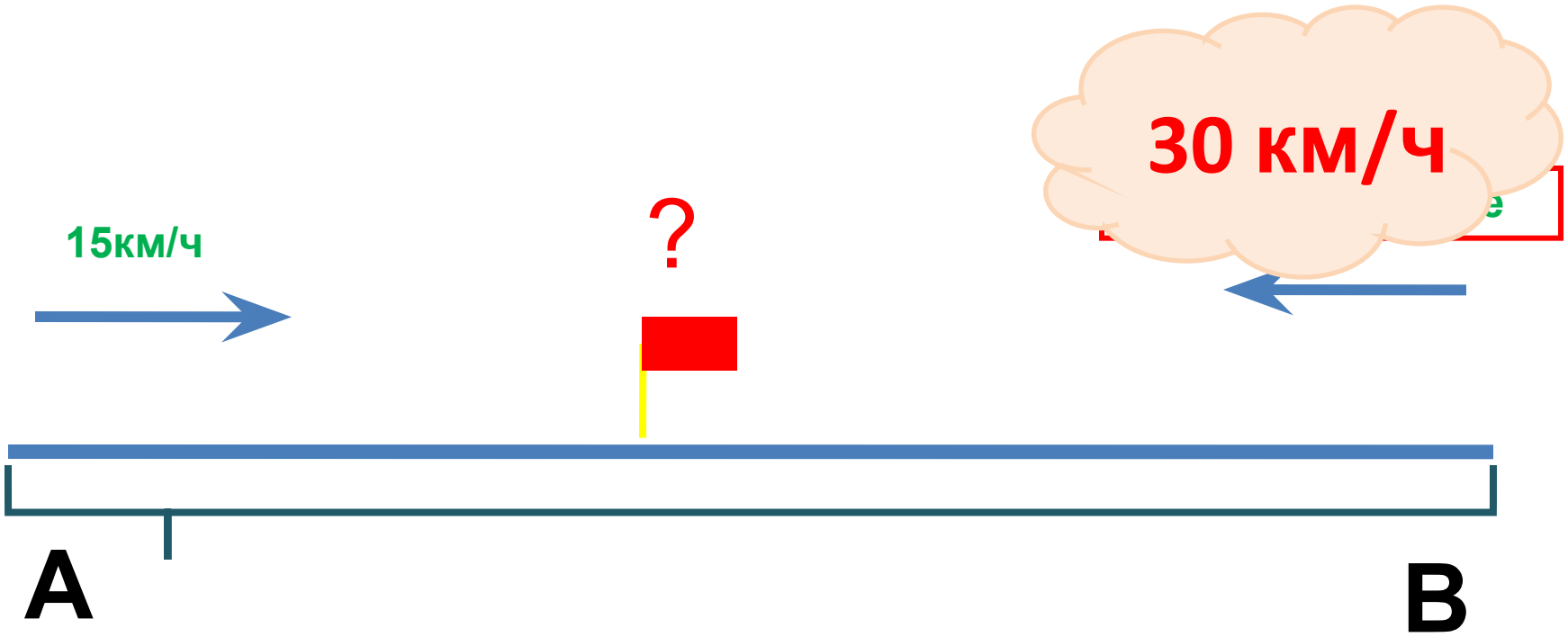

Выбираем величины, которые по условию задачи являются неизвестными

Решение:

1)

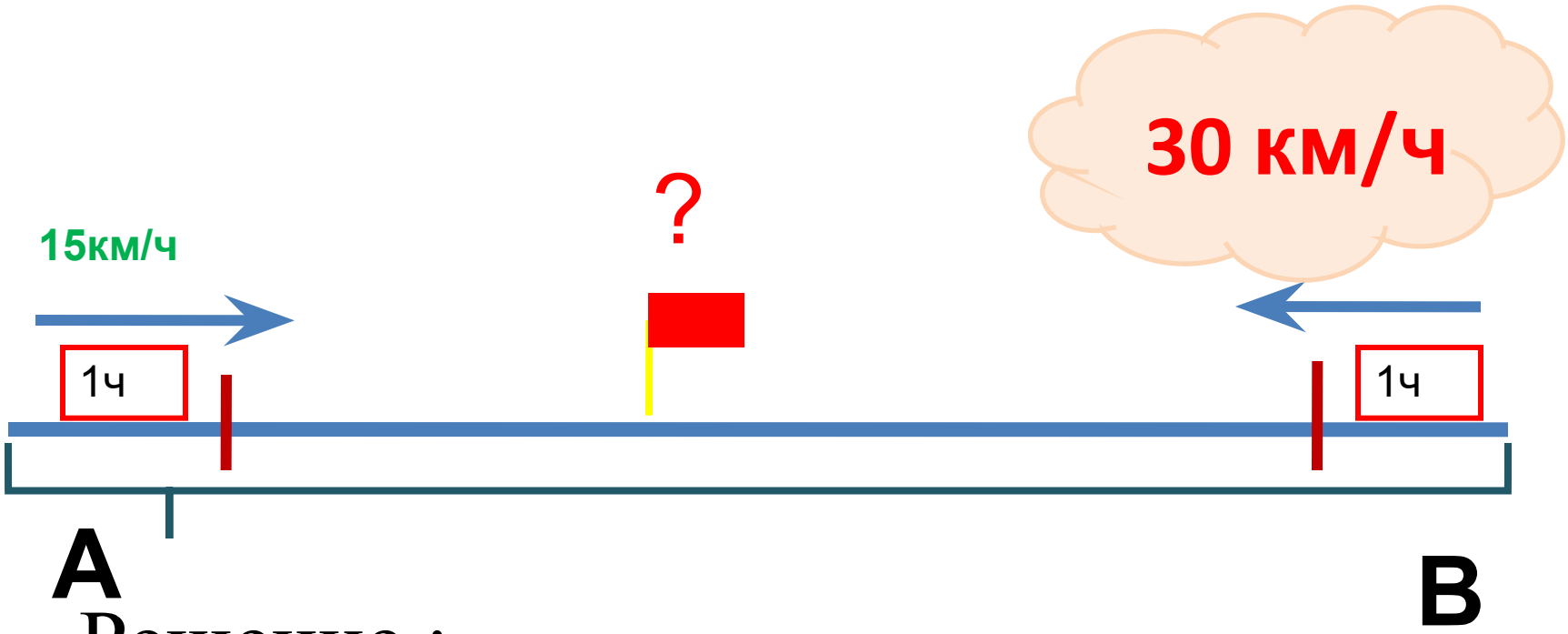

15 х 2 = 30 (км/ч) скорость мотоциклиста

Решение :

2)

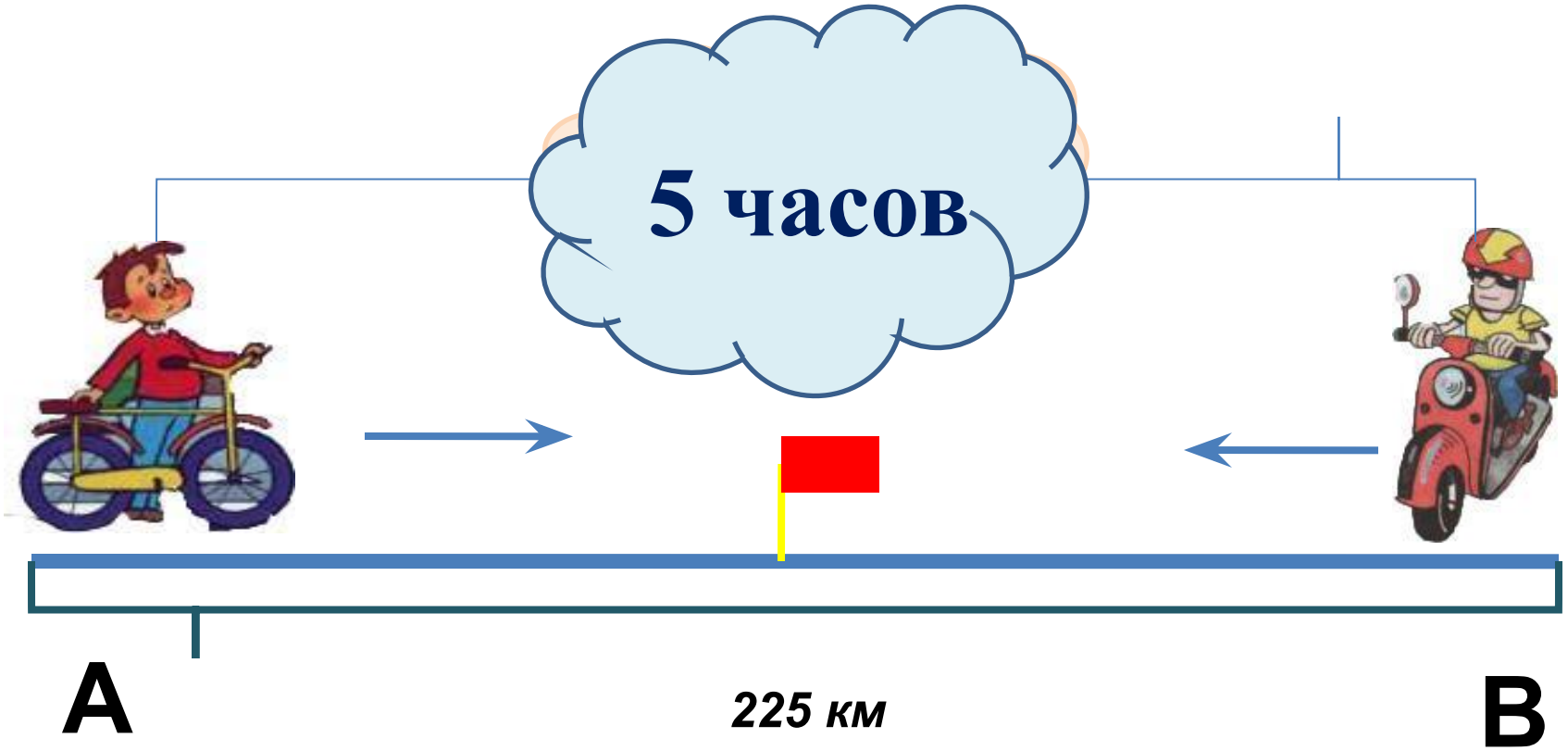

15 + 30 = 45 (км/ч) скорость сближения

Решение

3) 225 : 30 = 5 (ч) время встречи

Ответ : через 5 часов мотоциклист и велосипедист встретятся