# *Советские з*
# *на логи*
# *в картин*

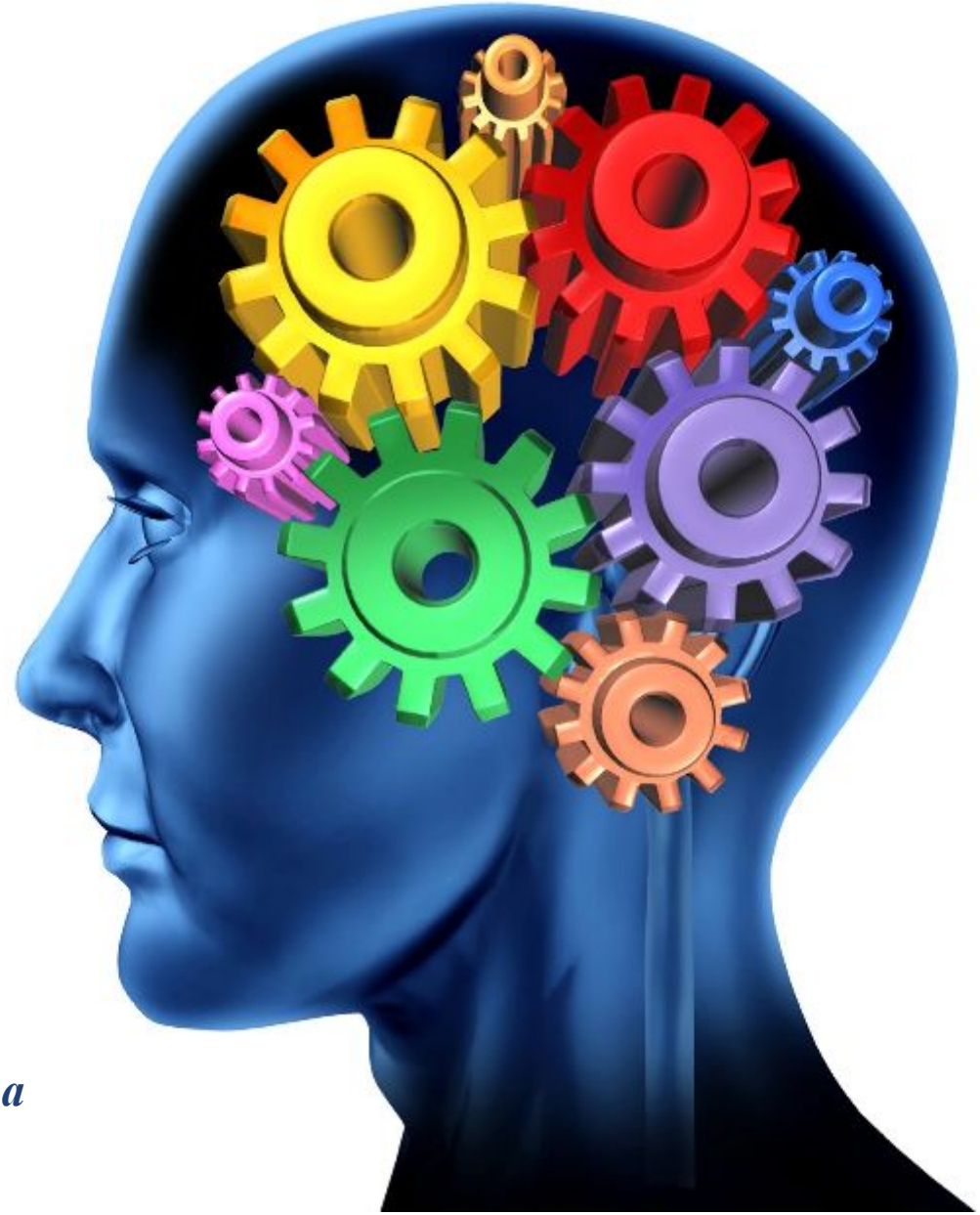

Подготовила:
учитель математики
МКОУ «Хотьковская СОШ»
***Наталья Николаевна Коломина***

# *Загадка №1*

***За правильное решение этой головоломки, абитуриенты некоторых ВУЗов в СССР зачислялись, минуя экзамены. Даже в наше время эта загадка считается одним из лучших способов тестирования внимания и логики мышления.***

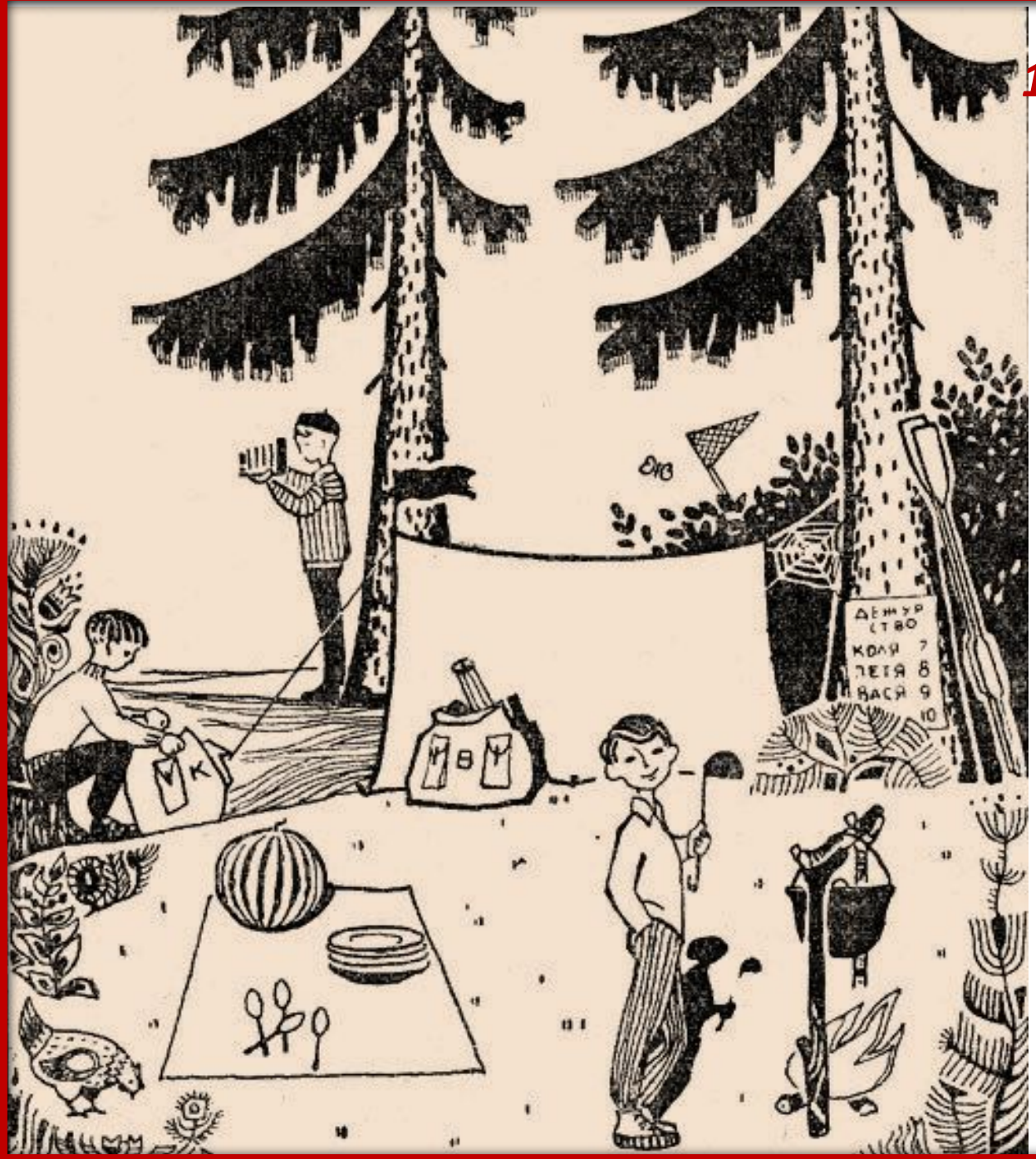


***1.Сколько туристов живет в этом лагере?***

***Посмотреть ответ***

**Четверо.**

Если присмотреться, можно заметить: столовых приборов на 4 персоны, и в списке на дежурство — 4 имени.

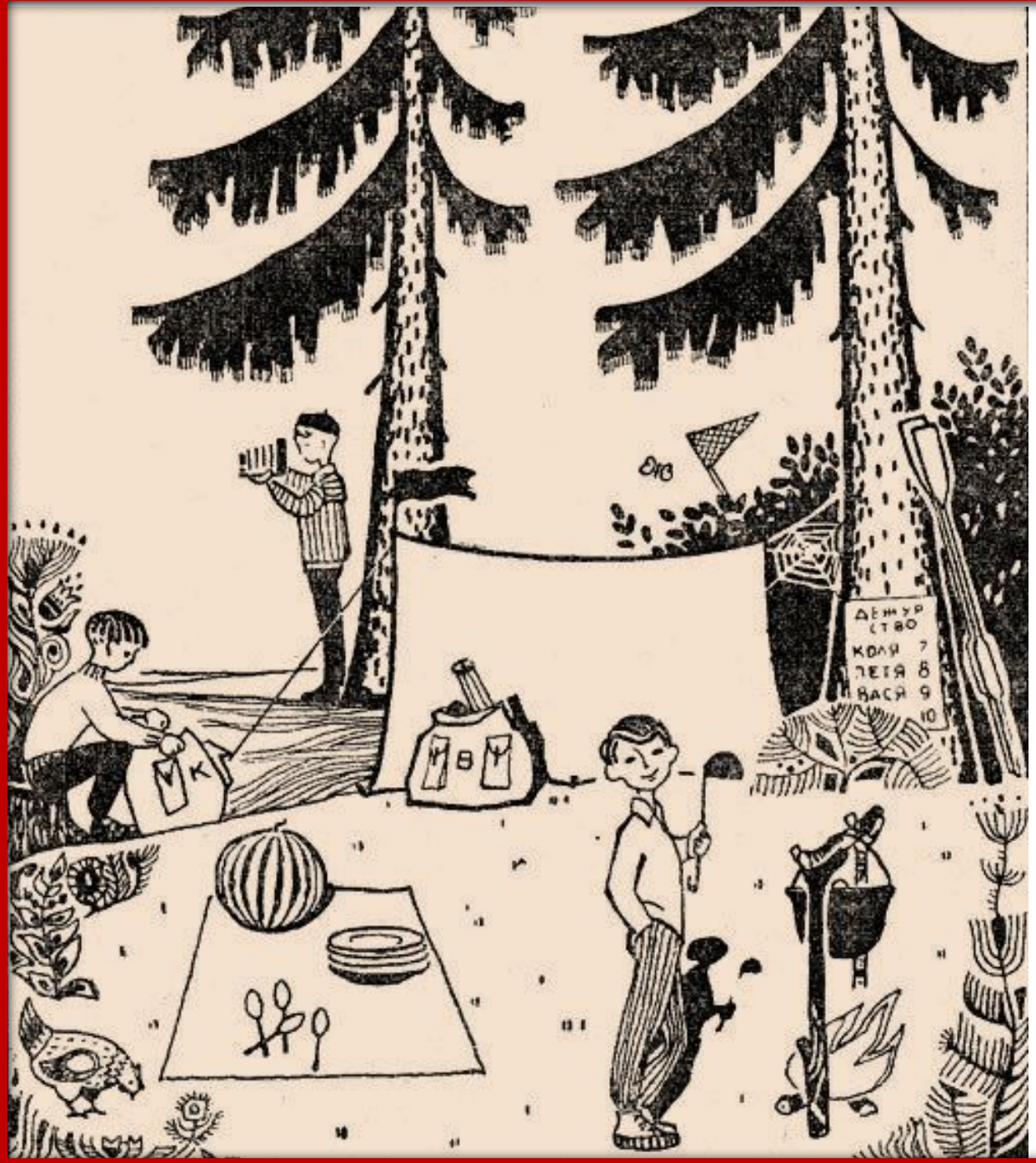


***2. Когда они сюда приехали: сегодня или несколько дней назад?***

***Посмотреть ответ***

**Не сегодня**, судя по паутине между деревом и палаткой, ребята приехали несколько дней назад.

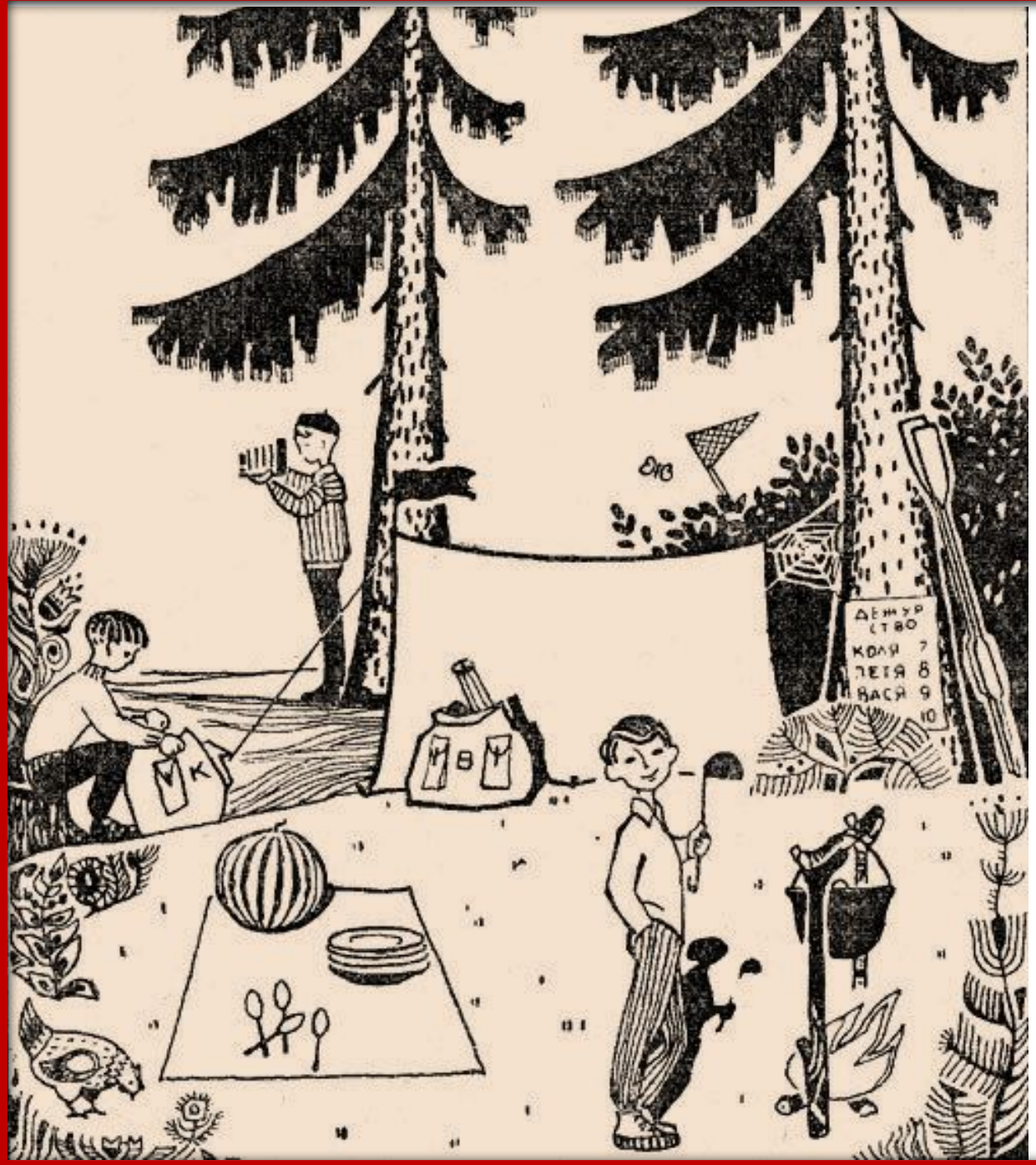


## *3. На чем они сюда приехали?*

***Посмотреть ответ***

**На лодке.**

Около дерева стоят весла.

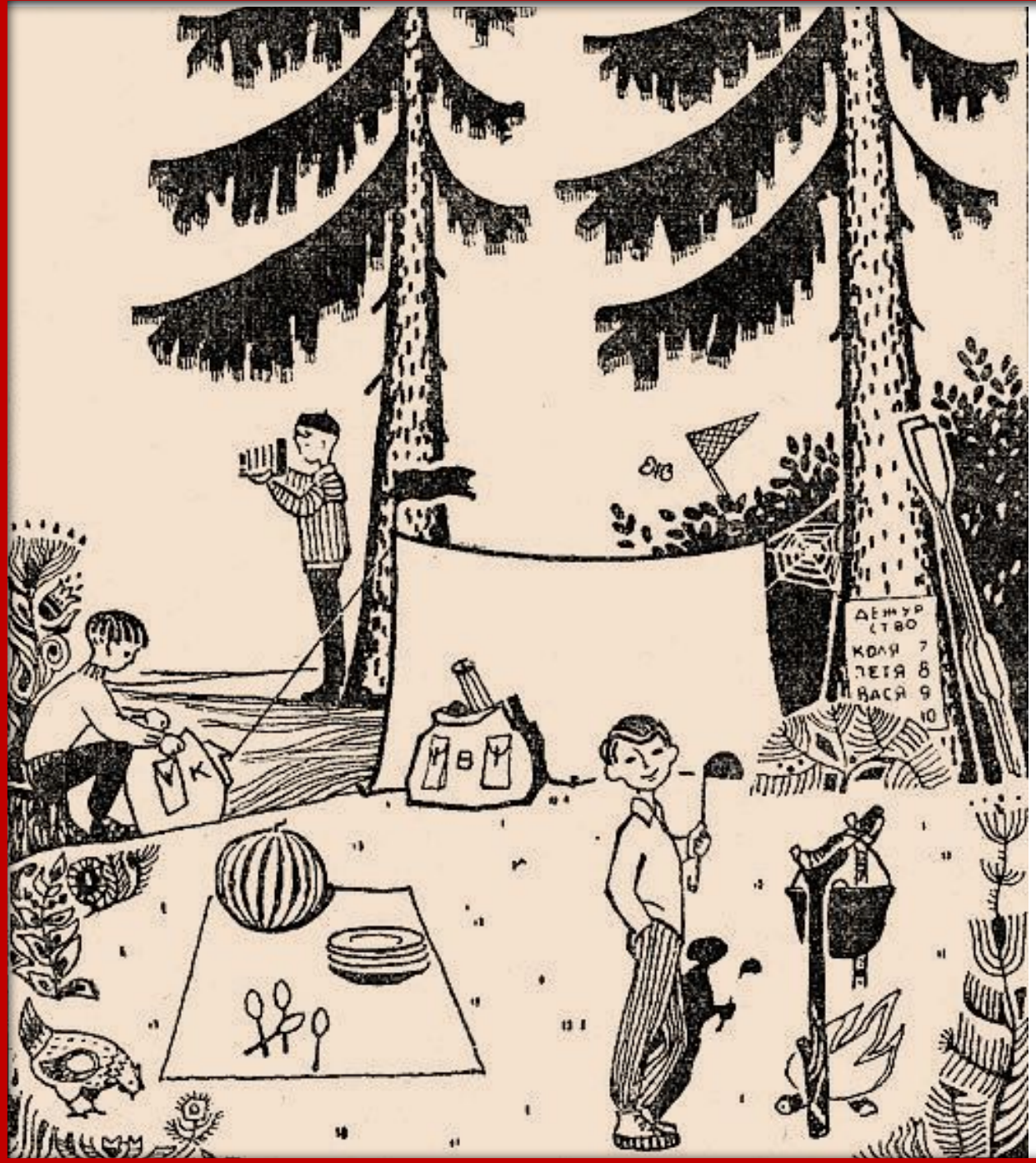


## *4. Далеко ли от лагеря до ближайшего селения?*

***Посмотреть ответ***

**Нет.**

На картинке есть курица, значит, где-то рядом селение.

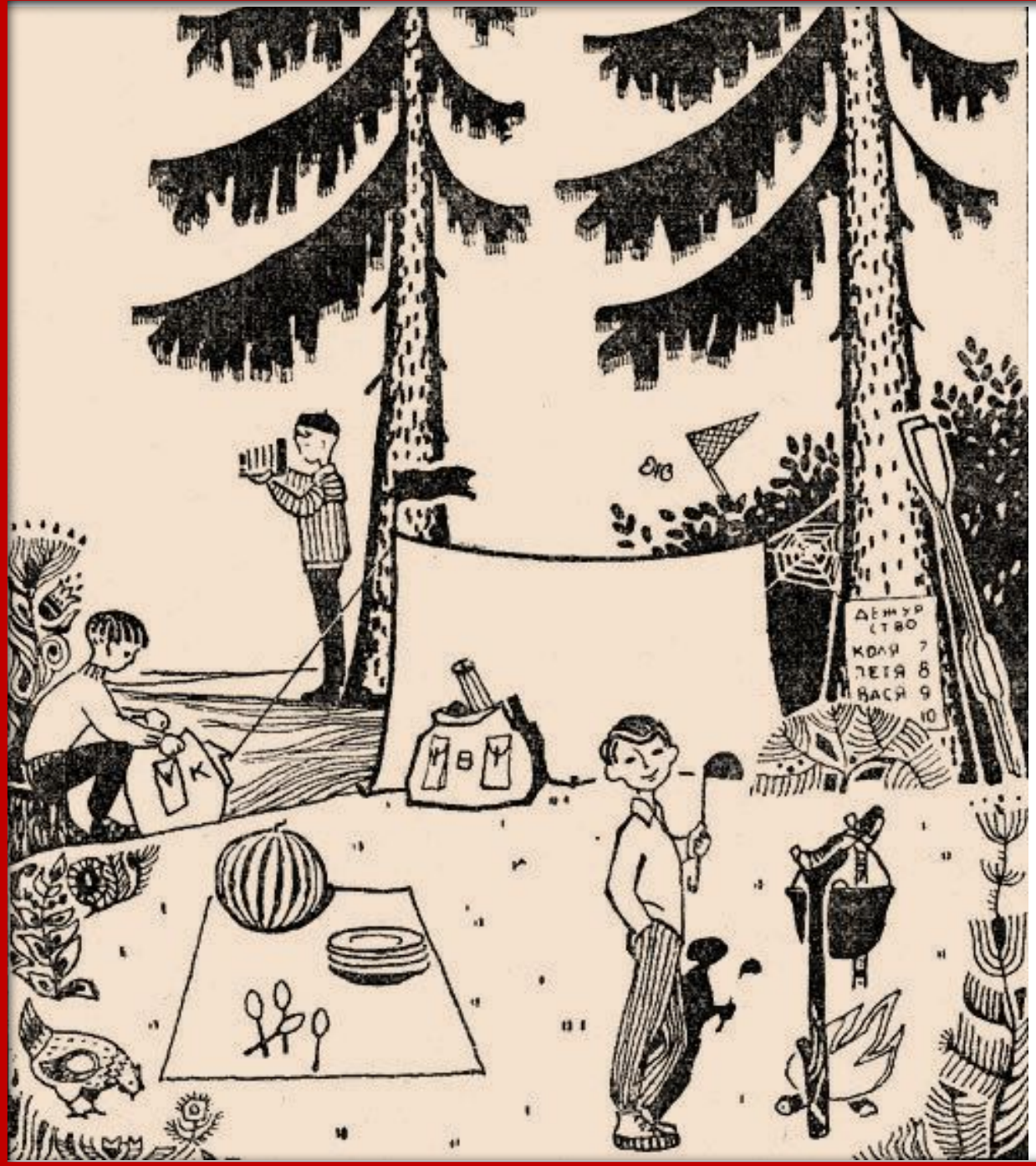


## *5. Откуда дует ветер: с севера или юга?*

***Посмотреть ответ***

**С юга.** На палатке есть флажок, по которому можно определить, откуда дует ветер. На картинке есть дерево: с одной стороны ветки короче, с другой длиннее. Как правило, у деревьев с южной стороны ветки длиннее.

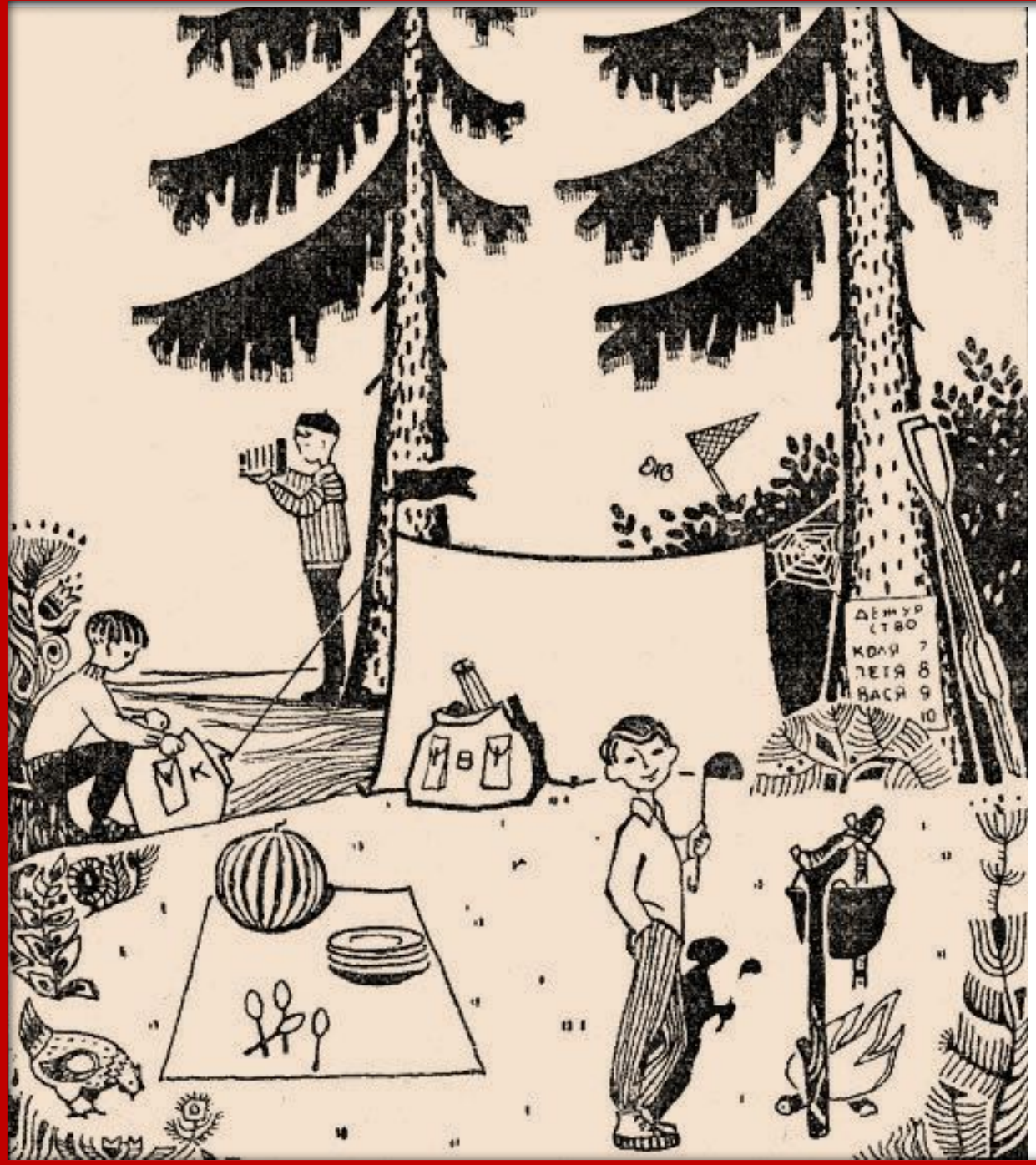


## *6. Какое сейчас время дня?*

***Посмотреть ответ***

**Утро.**

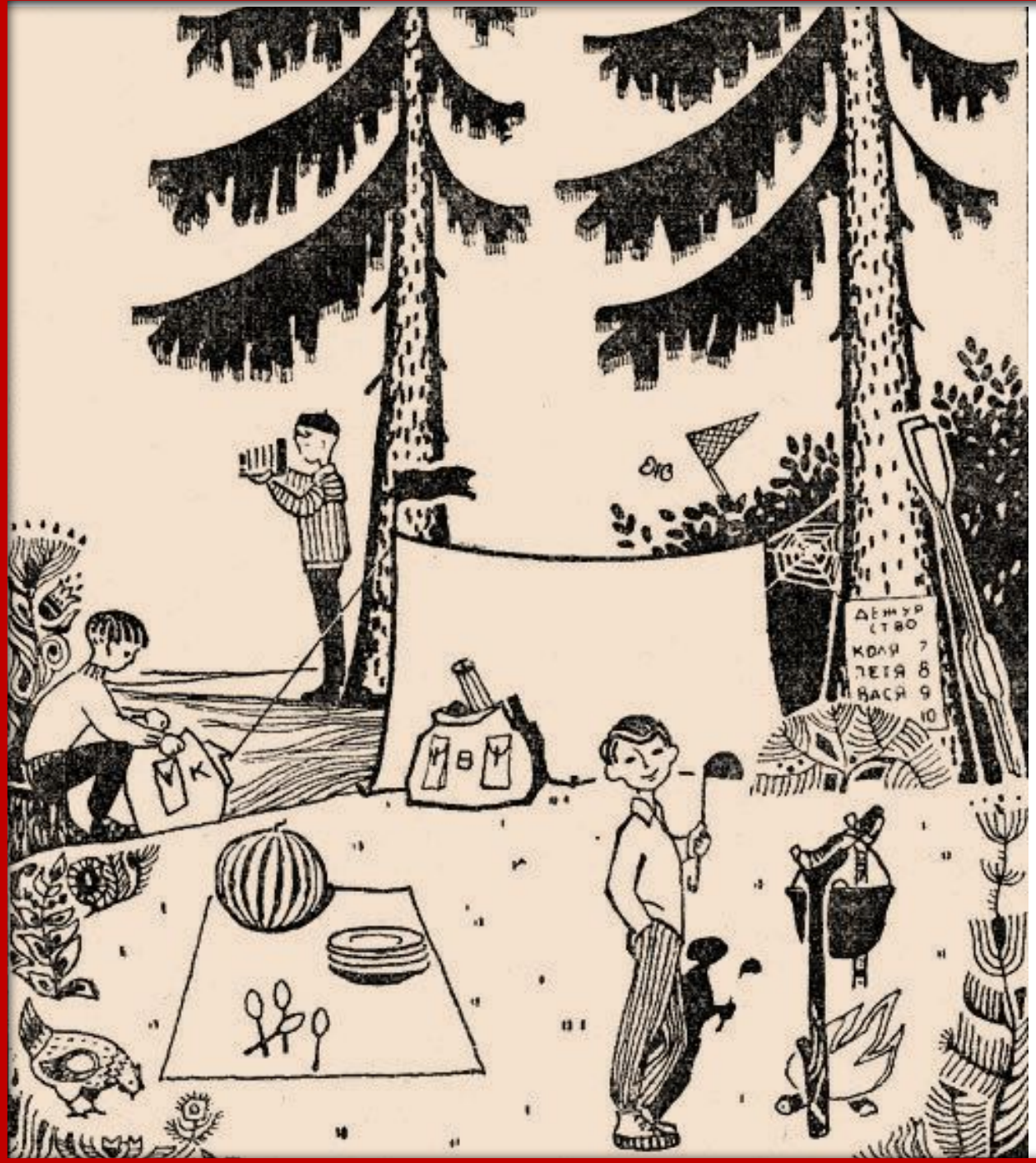

По предыдущему вопросу мы определили, где север-юг, теперь можно понять, где восток-запад, и посмотреть на тени, которые отбрасывают предметы.

## *7. Куда ушел Шура?*

***Посмотреть ответ***

**Он ловит бабочек.**

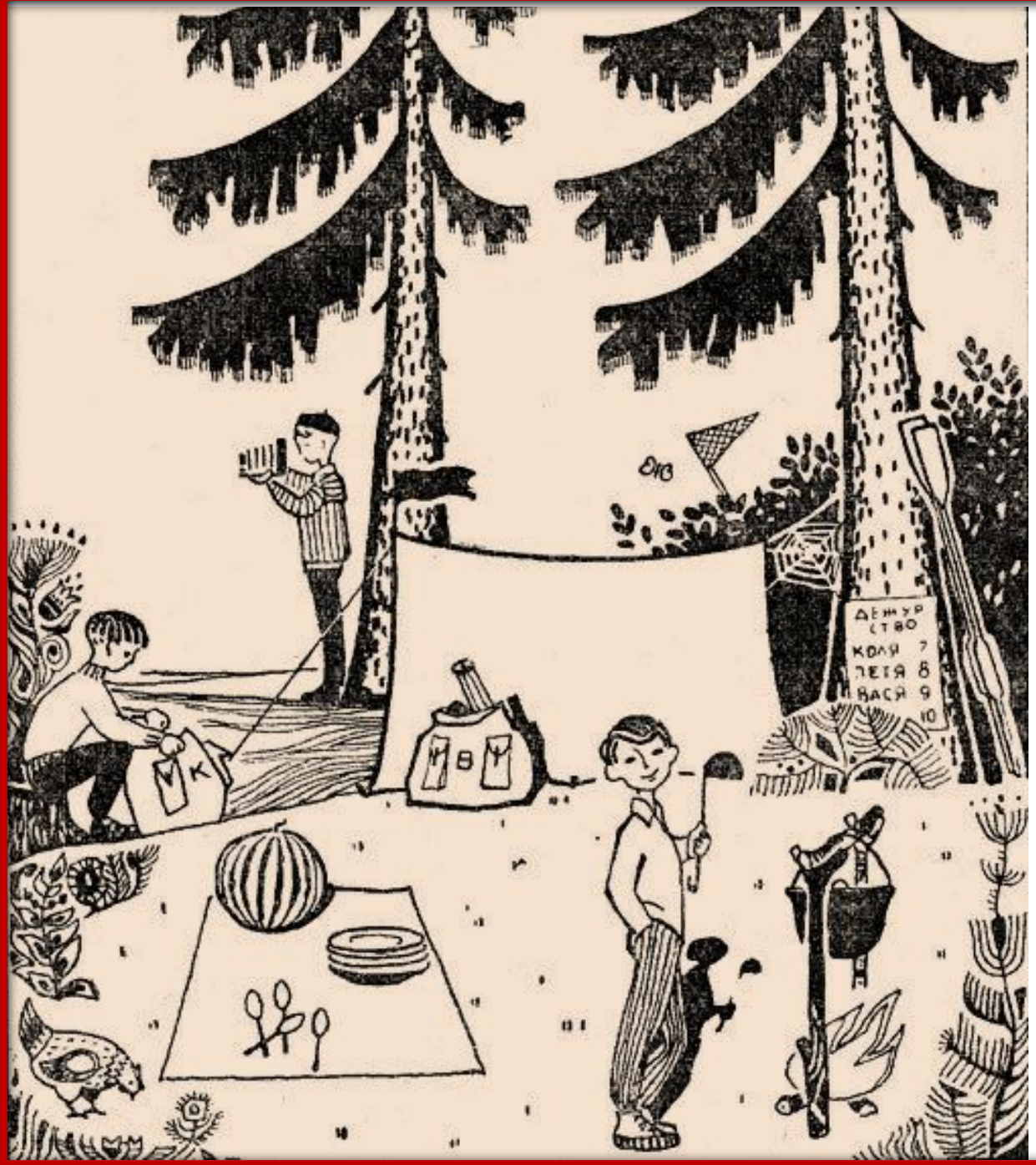

Из-за палатки виден сачок.

## *8. Кто вчера был дежурным (назовите по имени)?*

***Посмотреть ответ***

**Коля.**

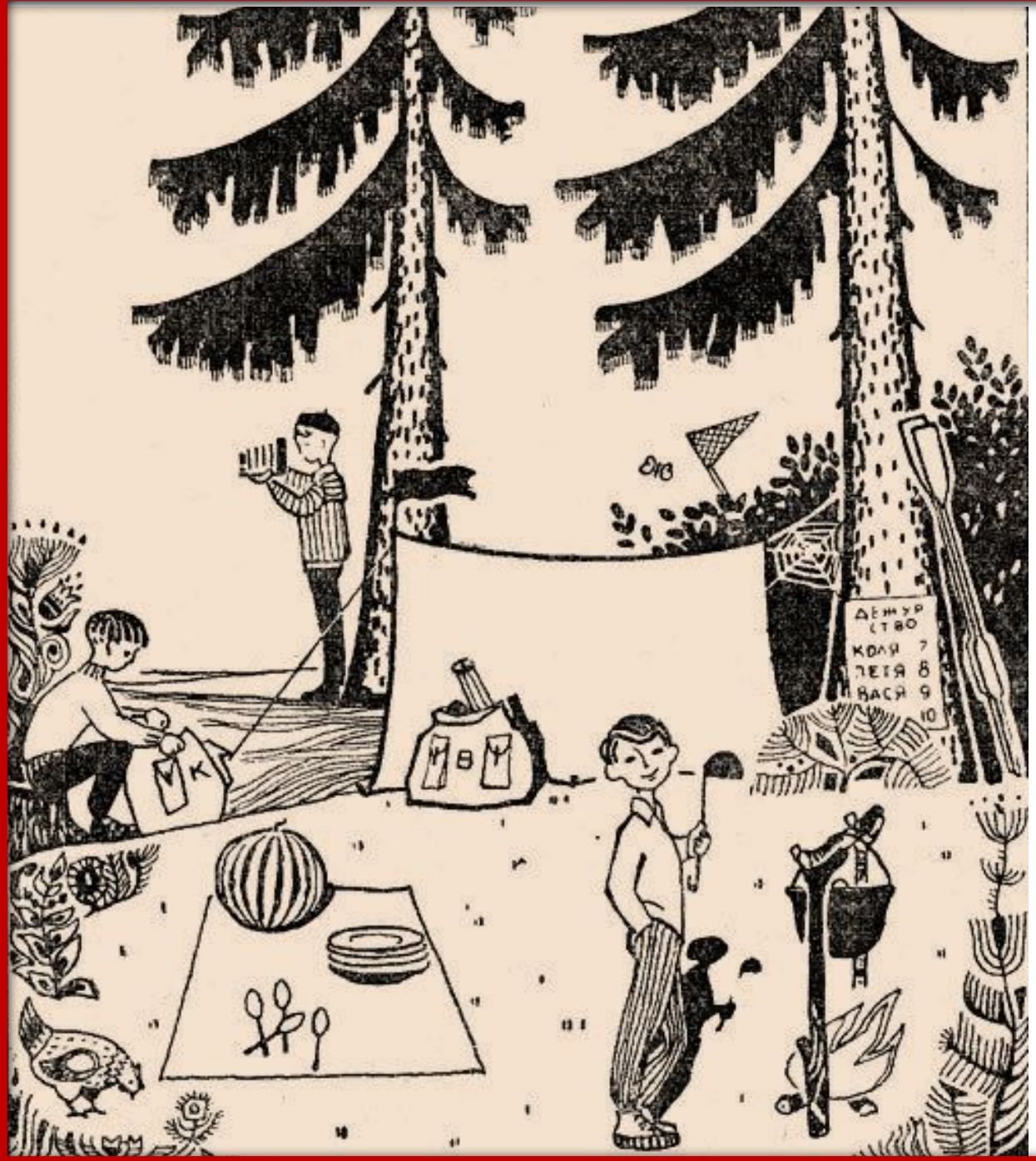

Сегодня Коля что-то ищет в рюкзаке с буквой «К», Шура ловит бабочек, а Вася фотографирует природу (потому что из рюкзака с буквой «В» виден штатив от камеры). Значит, сегодня дежурит Петя, а вчера, согласно списку, дежурил Коля.

***9. Какое сегодня число какого месяца?***

***Посмотреть ответ***

**8 августа.**

Судя по списку, раз сегодня дежурит Петя, то число — 8. А поскольку на поляне лежит арбуз, значит, август.

# *Загадка №2*

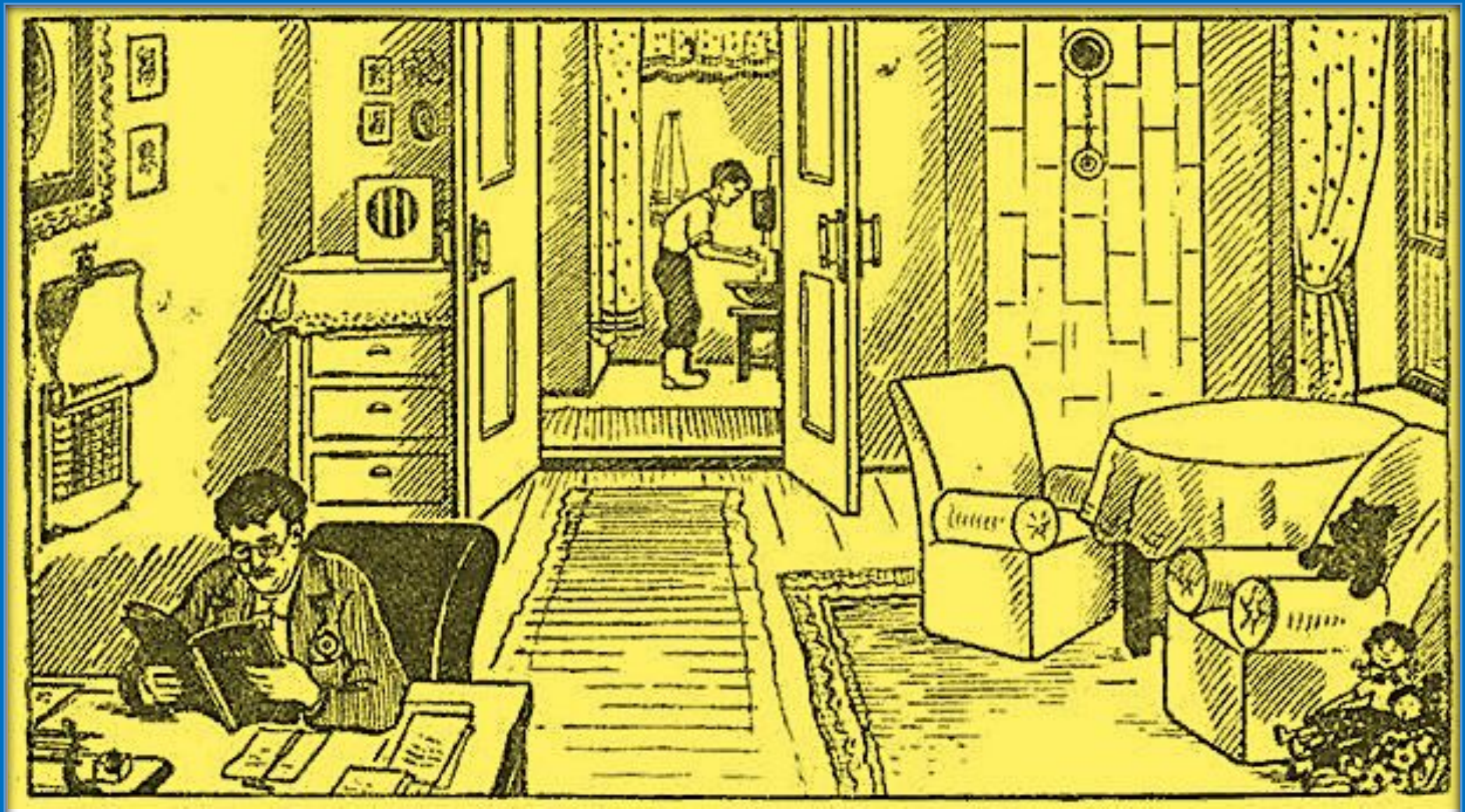

***1.**

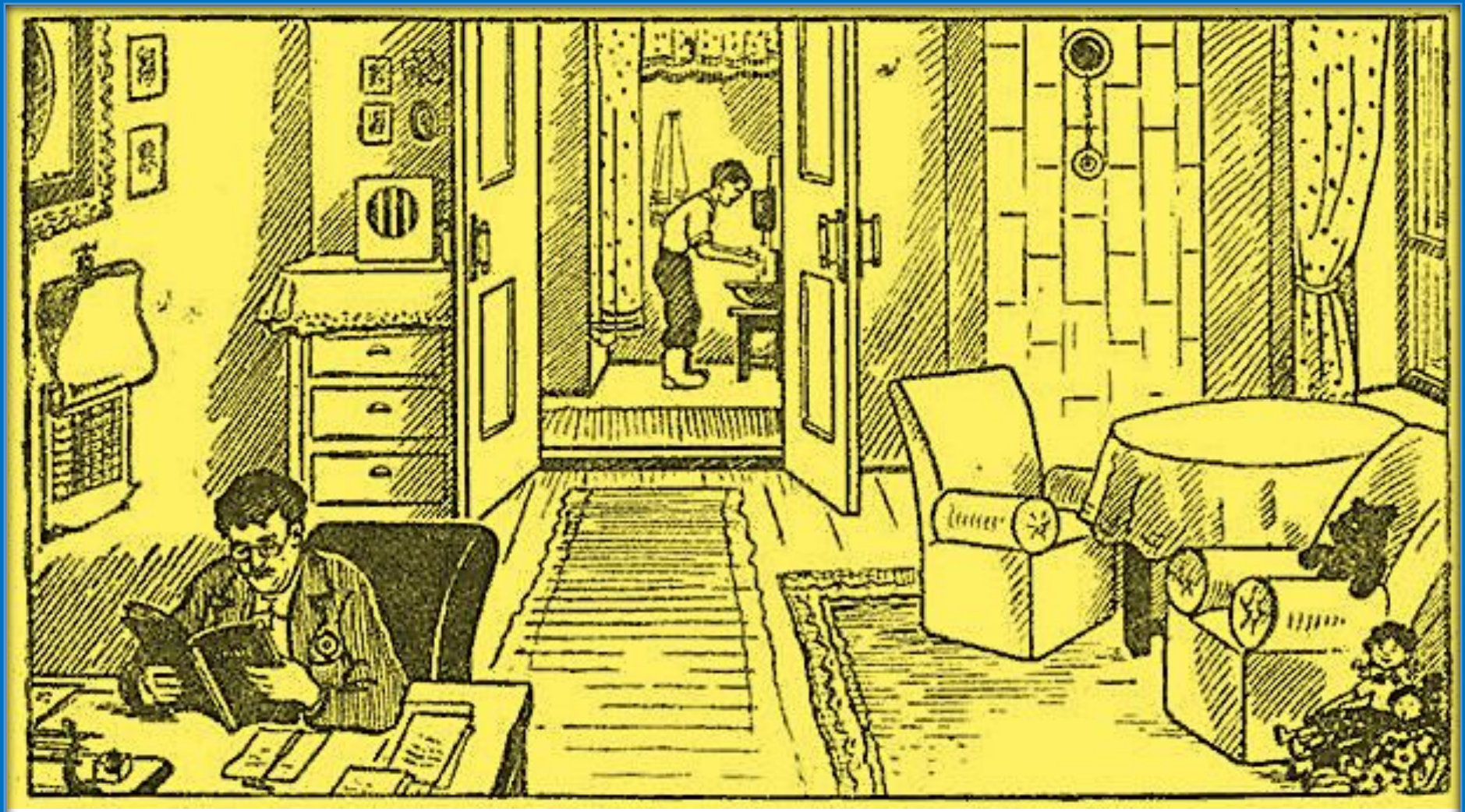

**В какое время года показана эта квартира?***

***Ответ***

**Квартира показана зимой**: мальчик в валенках; печка истоплена,— на это указывает открытый отдушник.

## *2.

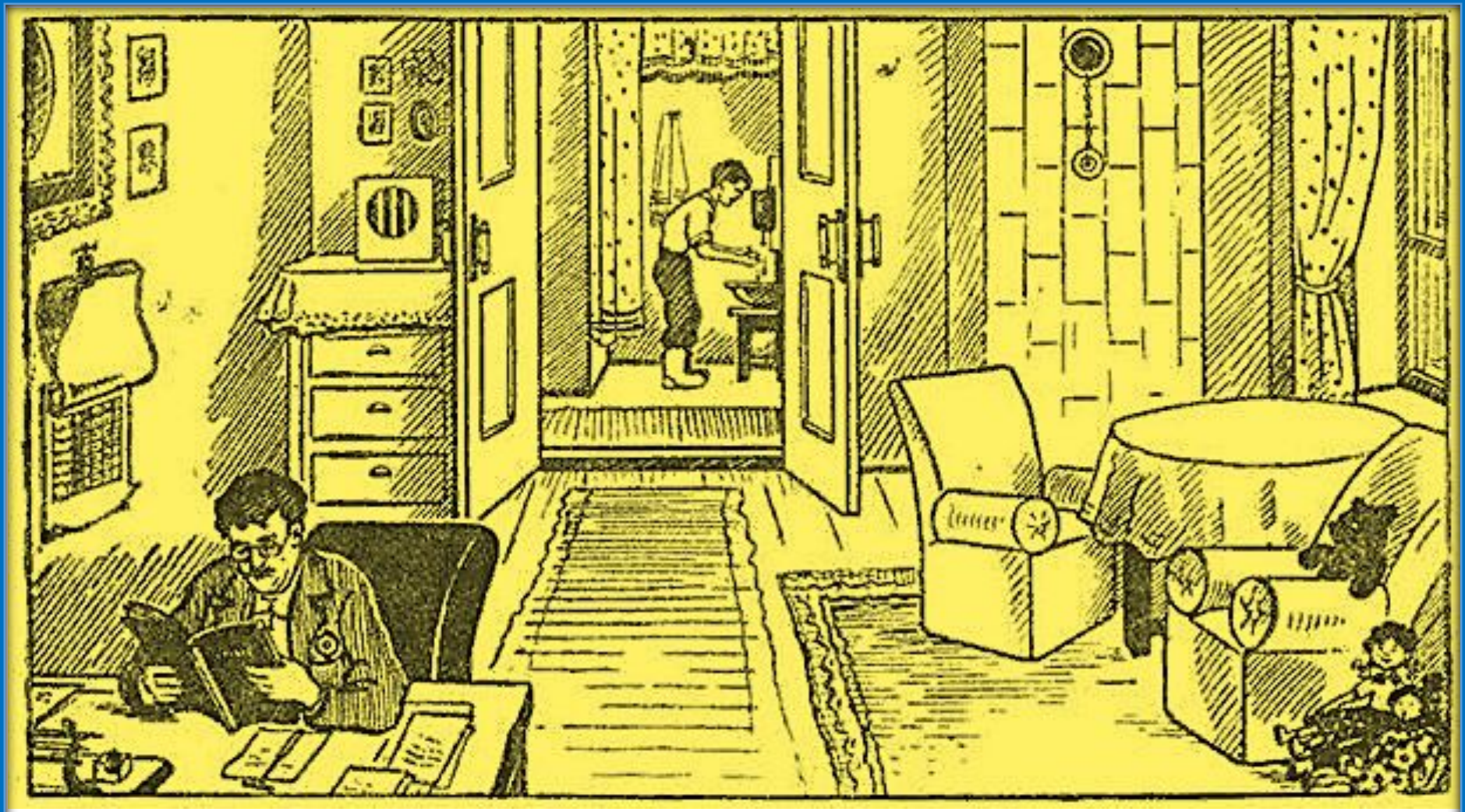

В какой месяц?*

*Ответ*

**Месяц декабрь**: открыт последний листок календаря.

## *3.

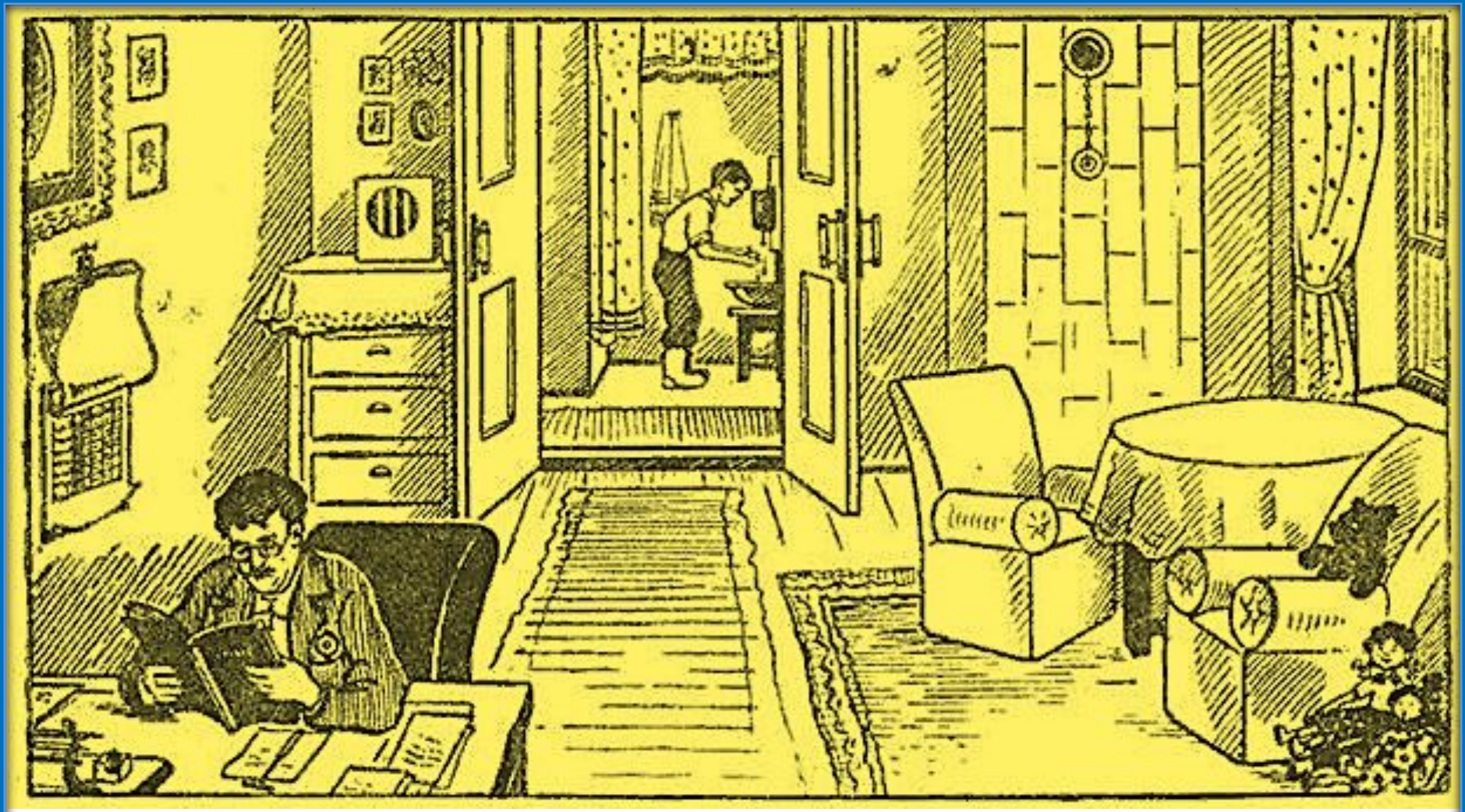

Есть ли в квартире водопровод?*

***Ответ***

Если бы в квартире был водопровод, то не пришлось бы пользоваться рукомойником, который показан на рисунке.

***4.**

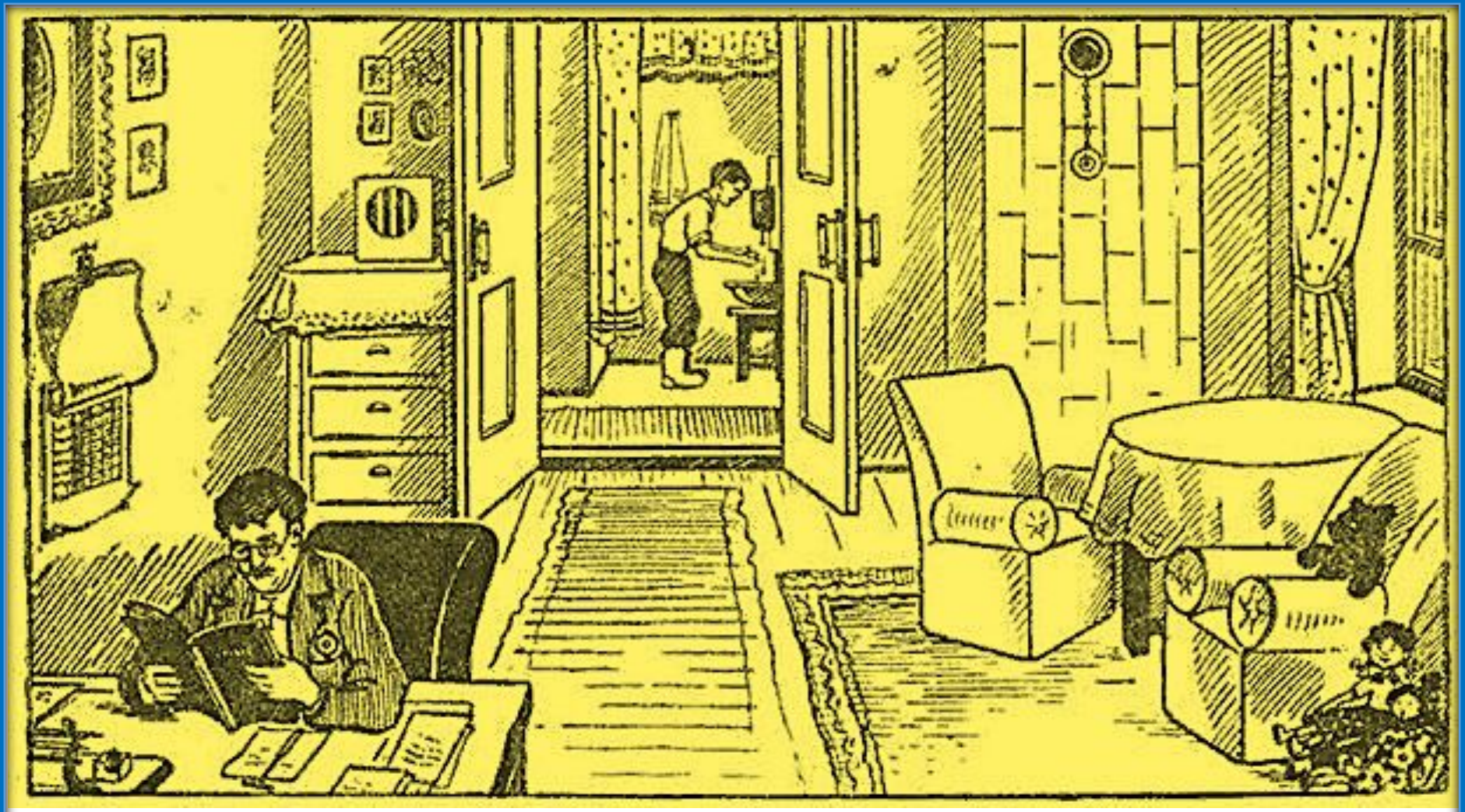

**Кто живет в этой в квартире кроме отца и сына, которых вы видите на рисунке?***

***Ответ***

Куклы указывают на то, что в семье есть девочка, вероятно, дошкольного возраста.

## *5. Какова профессия отца?*

**Ответ**

Трубка и молоточек для выслушивания больных говорят о том, что отец — по профессии врач.

# *Загадка №3*

***Такую задачку в 60-е годы прошлого века предлагали решить ученикам второго класса.***

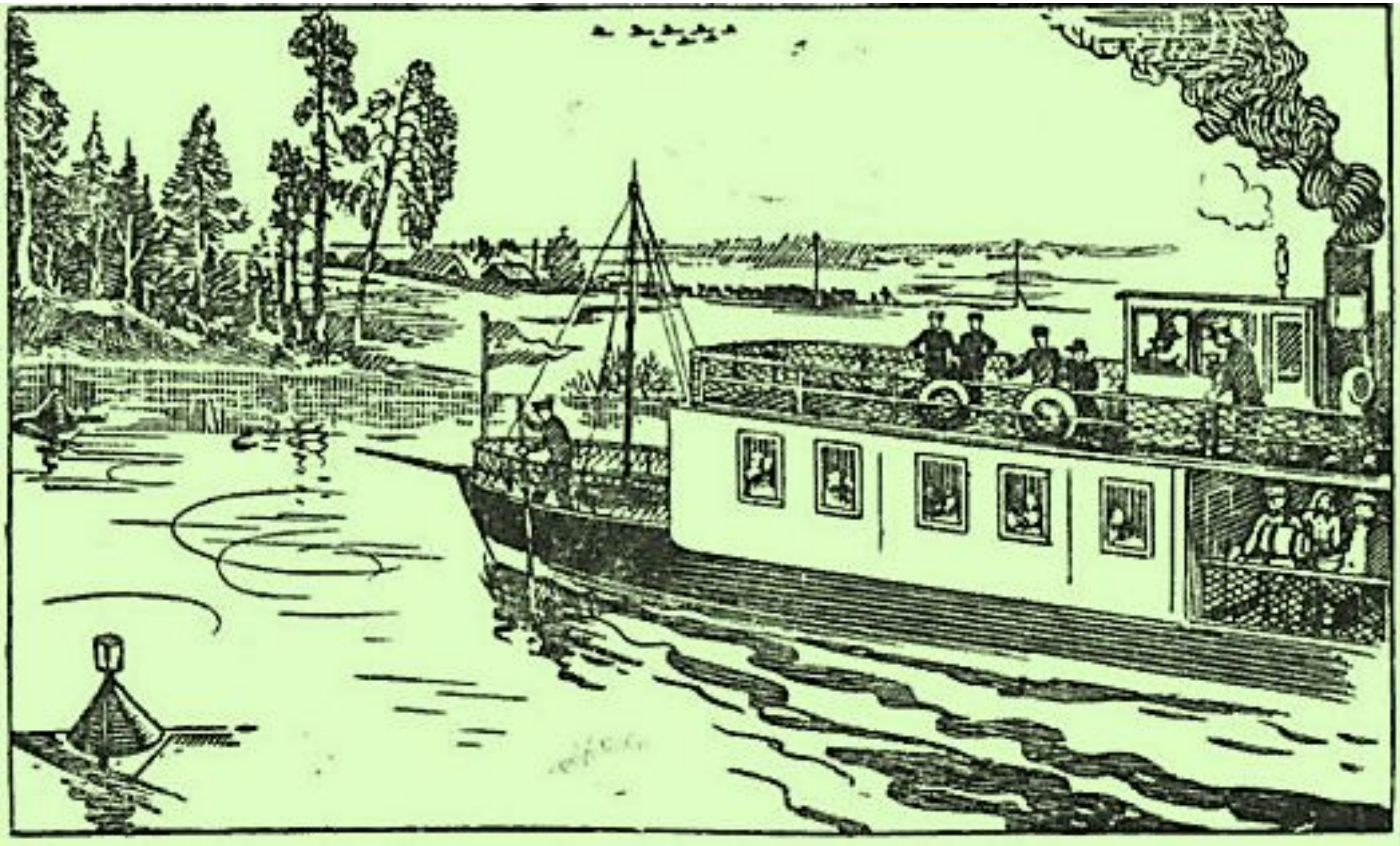

***1.**

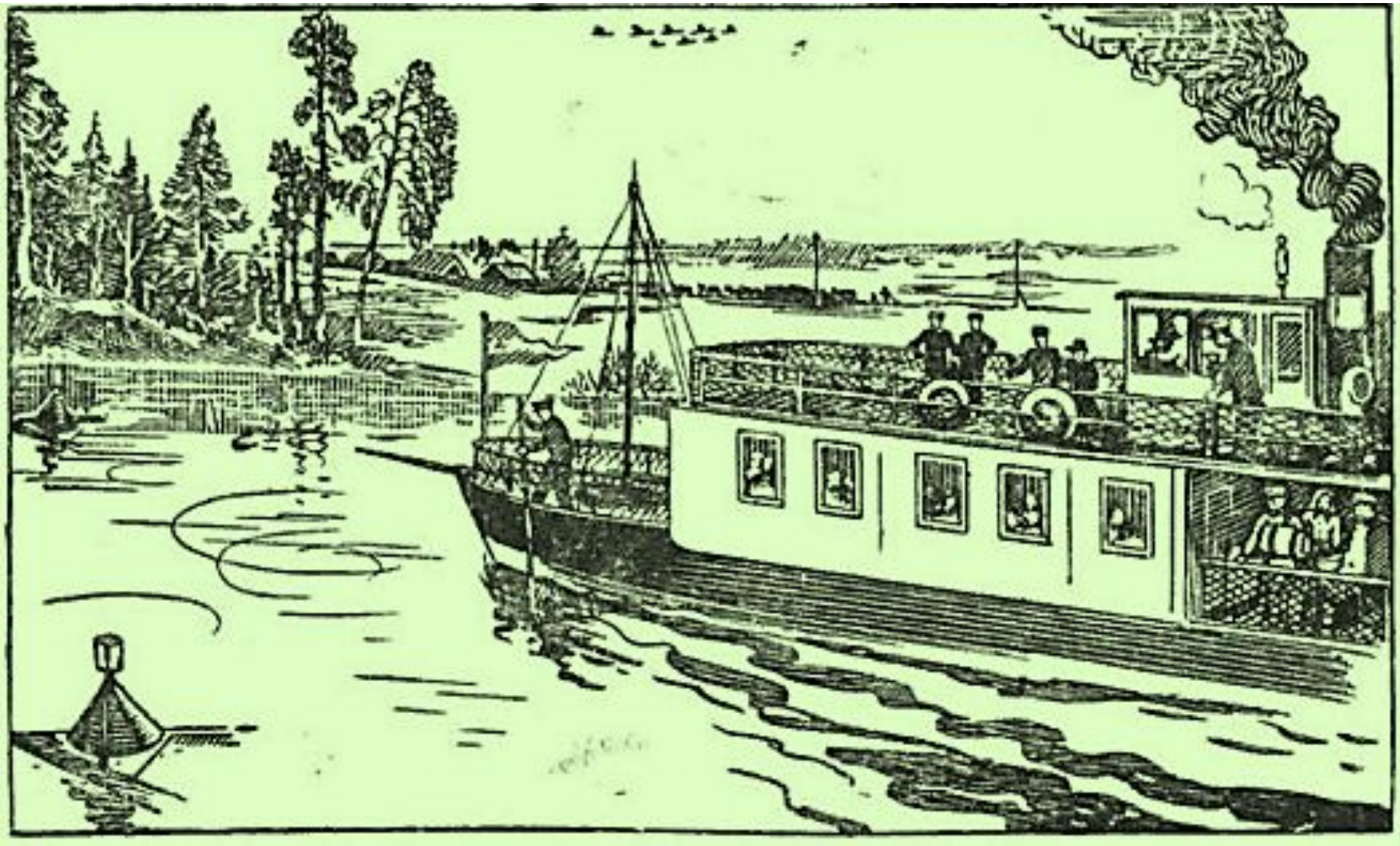

**Вверх или вниз по течению реки идет пароход?***

**Ответ**

Деревянные треугольники, на которых укреплены бакены, всегда направлены против течения. Пароход плывет вверх по реке.

## *2.

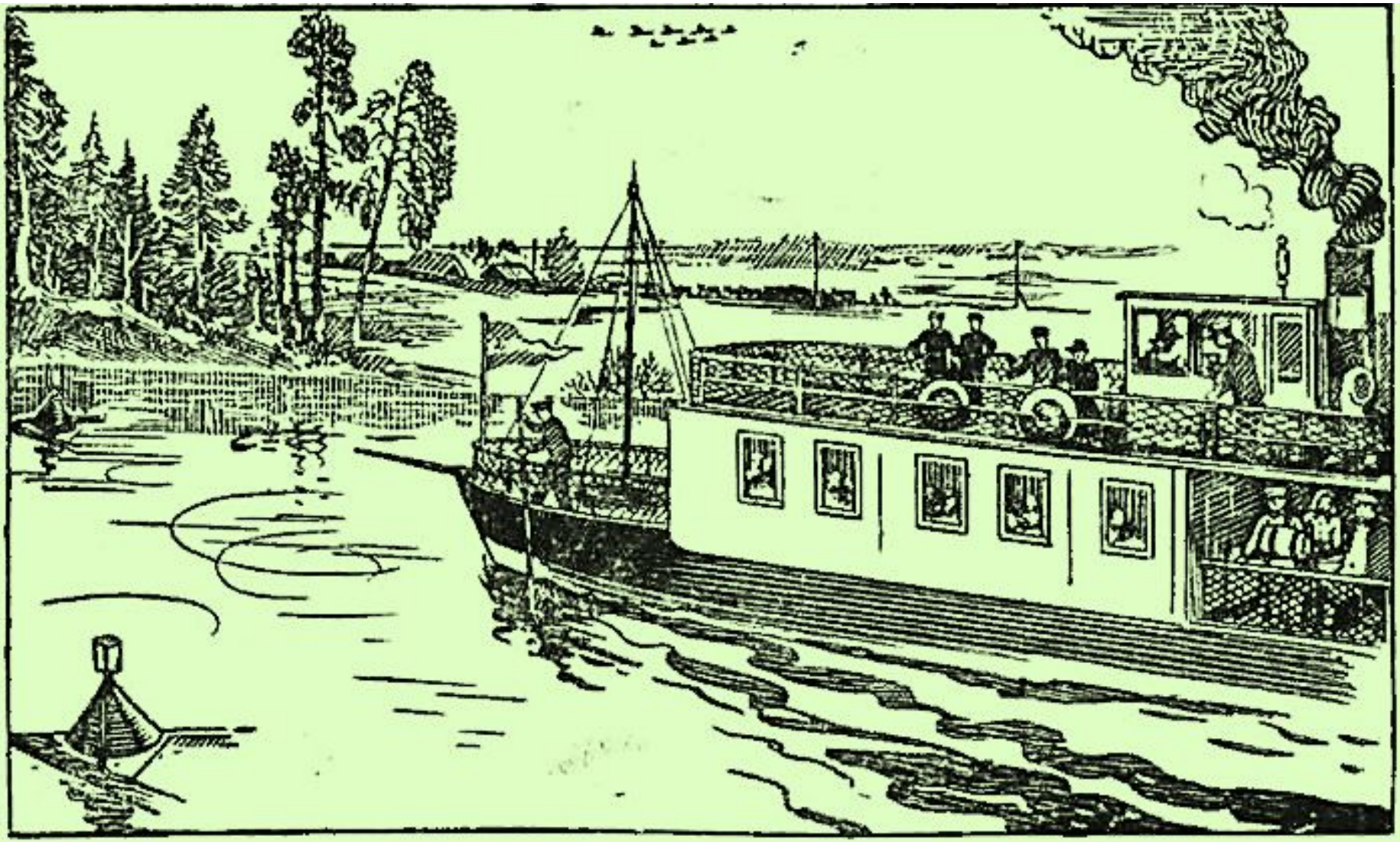

Какое время года здесь изображено?*

**Ответ**

На рисунке показана стая птиц; они летят в виде угла, одна его сторона короче другой: это журавли. Стайный перелет журавлей бывает весной и осенью. По кронам деревьев на опушке леса можно определить, где юг: они всегда разрастаются гуще на той стороне, которая обращена к югу. Журавли летят в южном направлении. Значит, на рисунке изображена осень.

***3.**

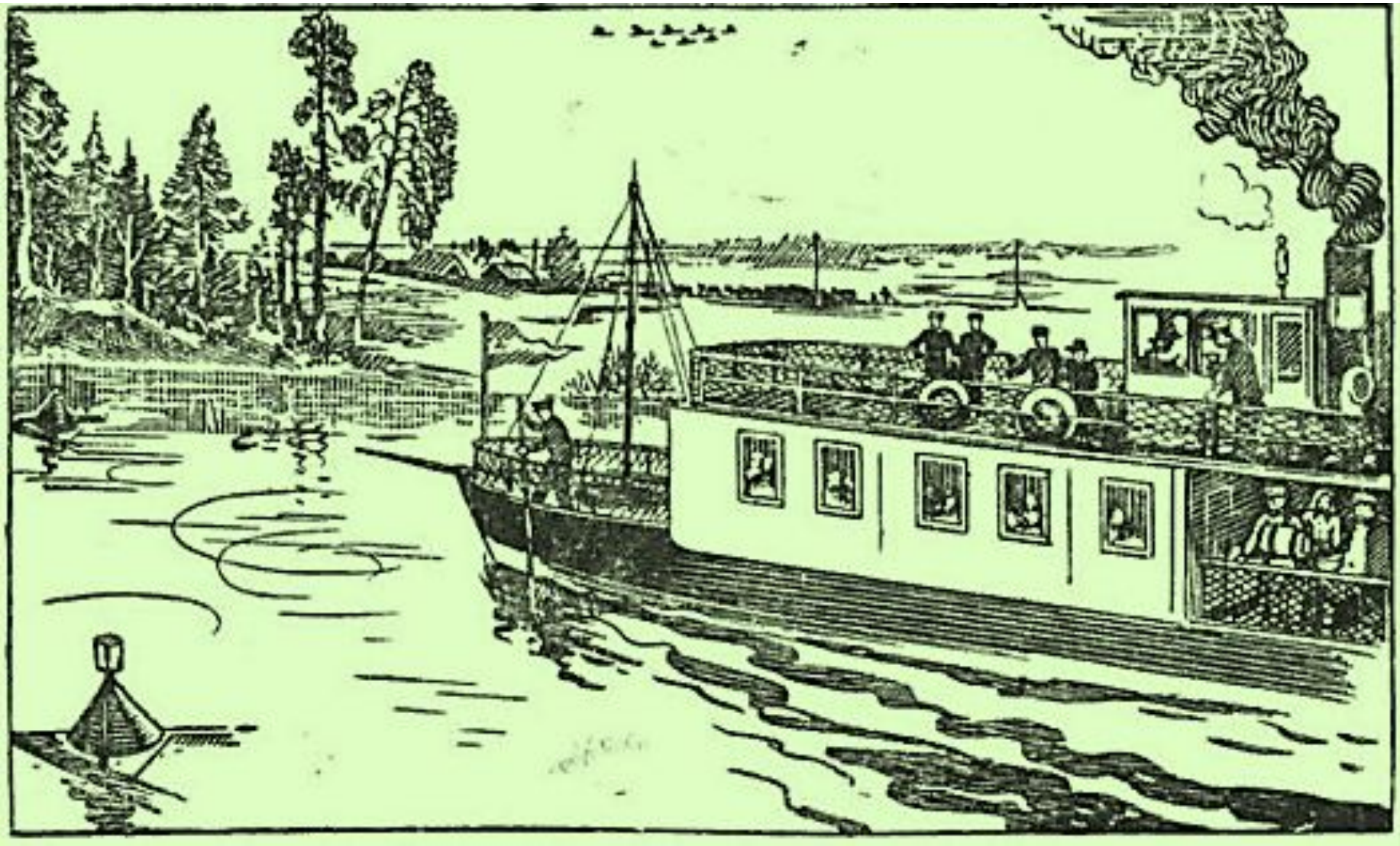

**Глубока ли река в этом месте?***

**Ответ**

Река в этом месте мелка: матрос, стоя на носу парохода, шестом измеряет глубину фарватера.

*4.

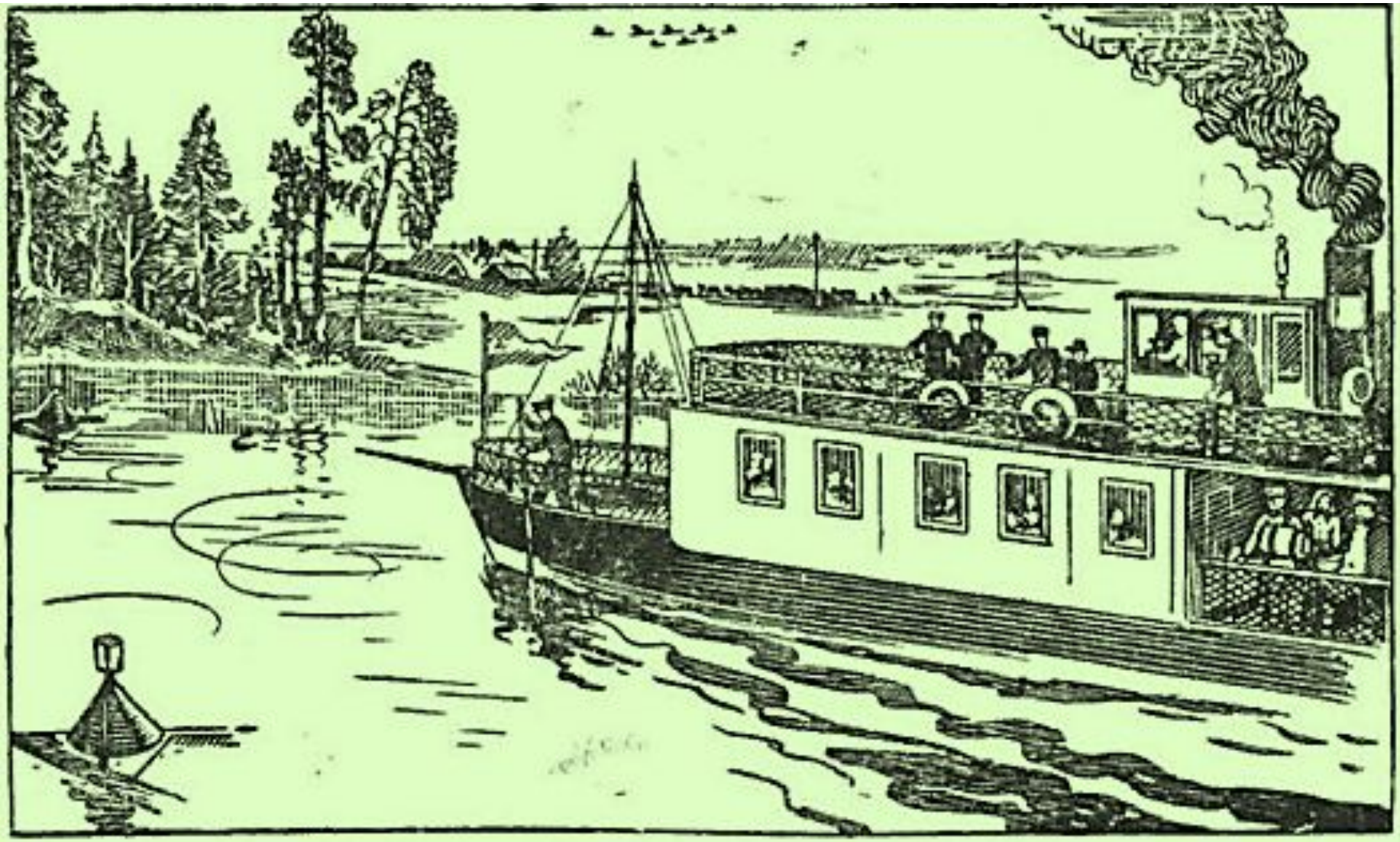

Далеко ли пристань?*

**Ответ**

Очевидно, пароход причаливает к пристани: группа пассажиров, взяв вещи, приготовилась сойти с парохода.

## *5.

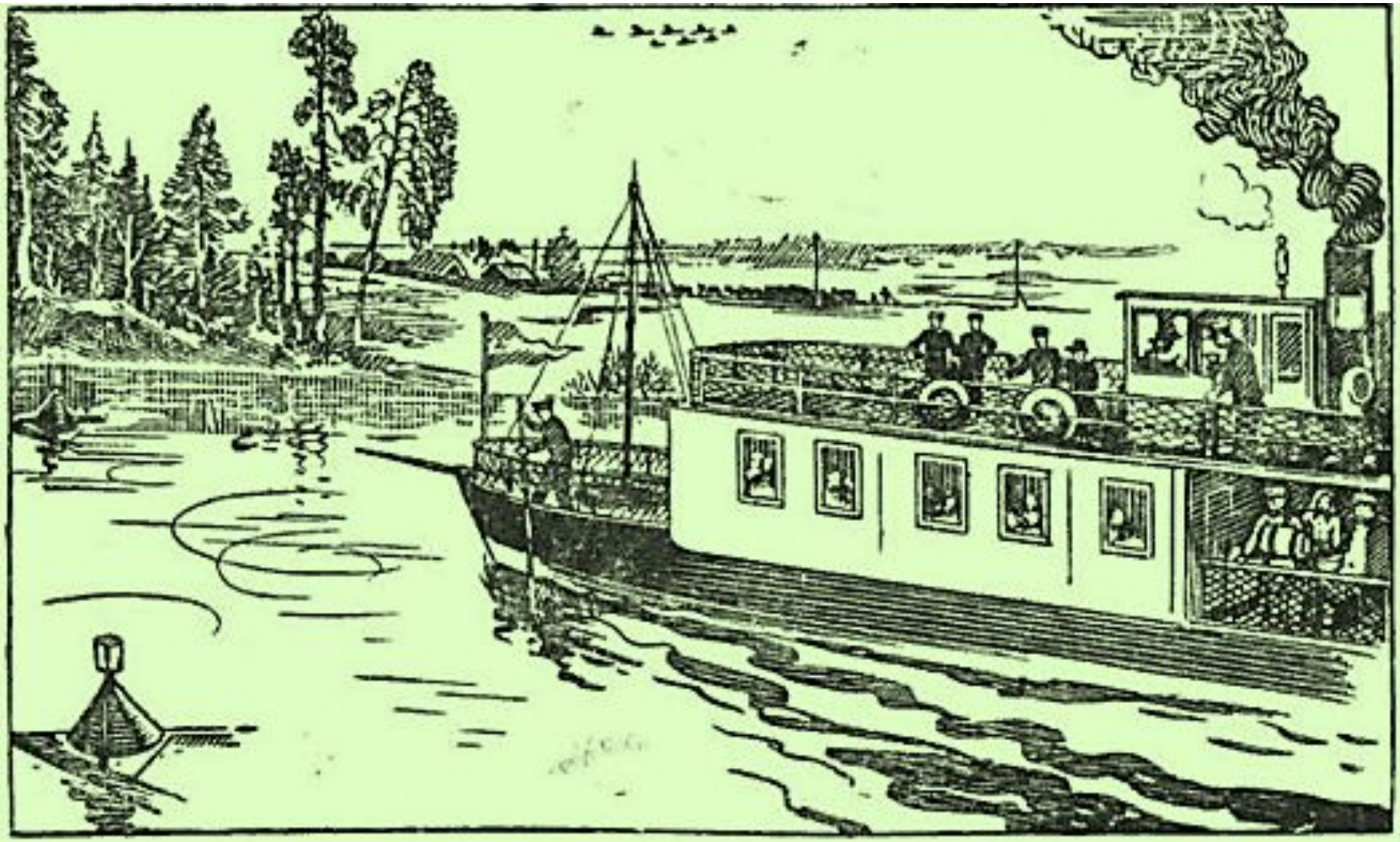

На правом или левом берегу реки она находится?*

**Ответ**

Отвечая на 1-й вопрос, мы определили, в какую сторону течет река. Чтобы указать, где правый, а где левый берег реки, надо стать, повернувшись лицом, по течению. Мы знаем, что пароход причаливает к пристани. Видно, что пассажиры приготовились выходить на ту сторону, откуда вы смотрите на рисунок. Значит, ближайшая пристань находится на правом берегу реки.

***6. Какое время дня показал на рисунке художник?***

***Ответ***

На бакенах — фонари; ставят их перед вечером и снимают рано утром. Видно, что пастухи гонят стадо в селение. Отсюда приходим к выводу, что на рисунке показан конец дня.

Интернет – источники:

https://my-cccp.ru/sovetskie-zagadki-na-logiku-v-kartinkah/

https://4.bp.blogspot.com/-qeCboB4p8Cc/VuMeipSTT9I/AAAAAAAAAD0/NF3fMtxz4Ccg03OQb1ksr2WUbK7xz44tQ/s1600/memoria1.jpg