Число и цифра 4

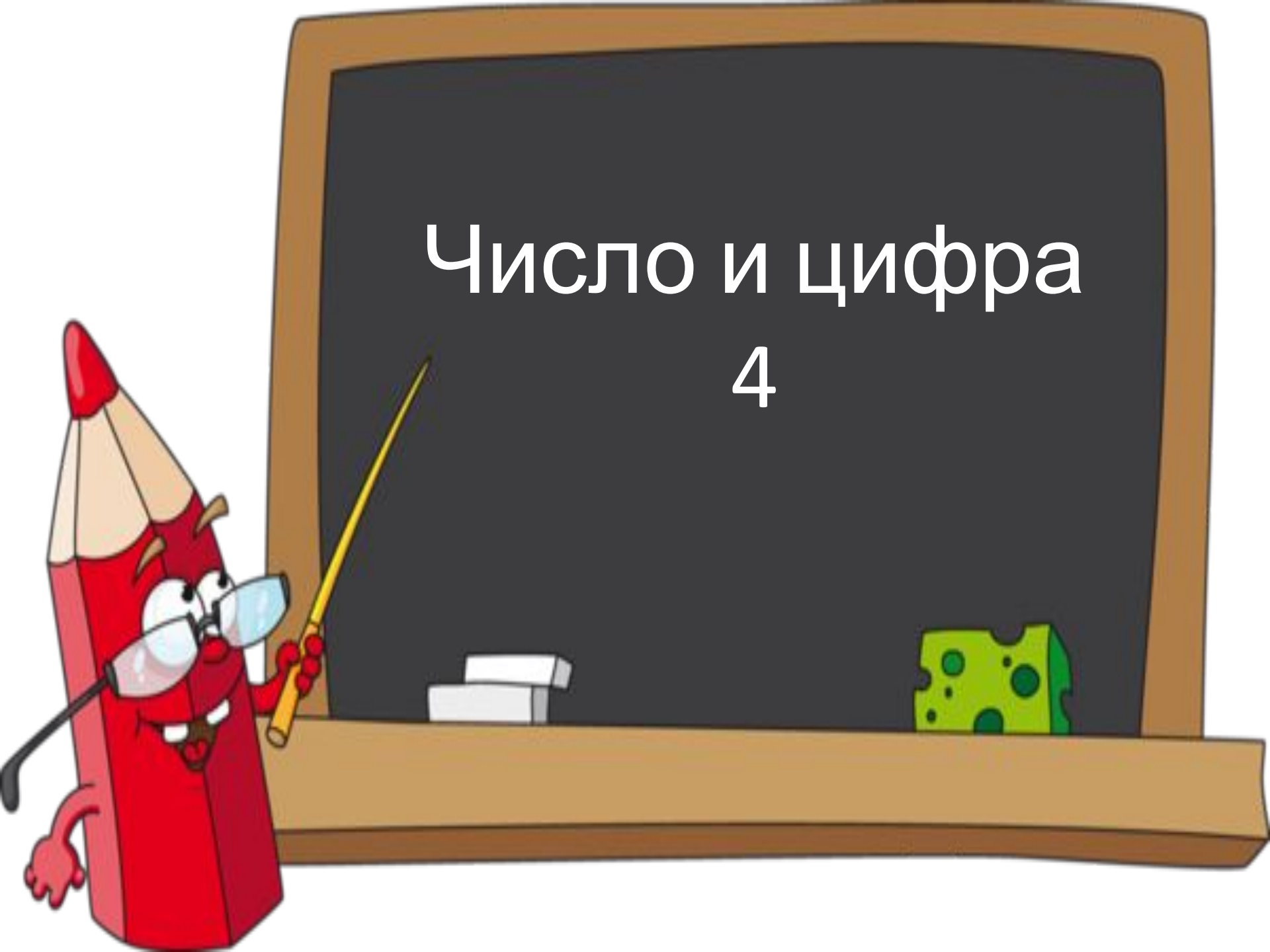

Устный счёт

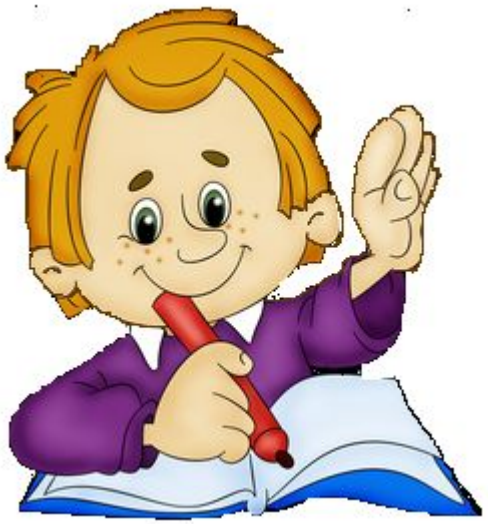

2 орешка бурундук
Положить хотел в сундук.
Только он не утерпел
И один орешек съел.
Сколько орешков у него осталось?

2 -1 = 1

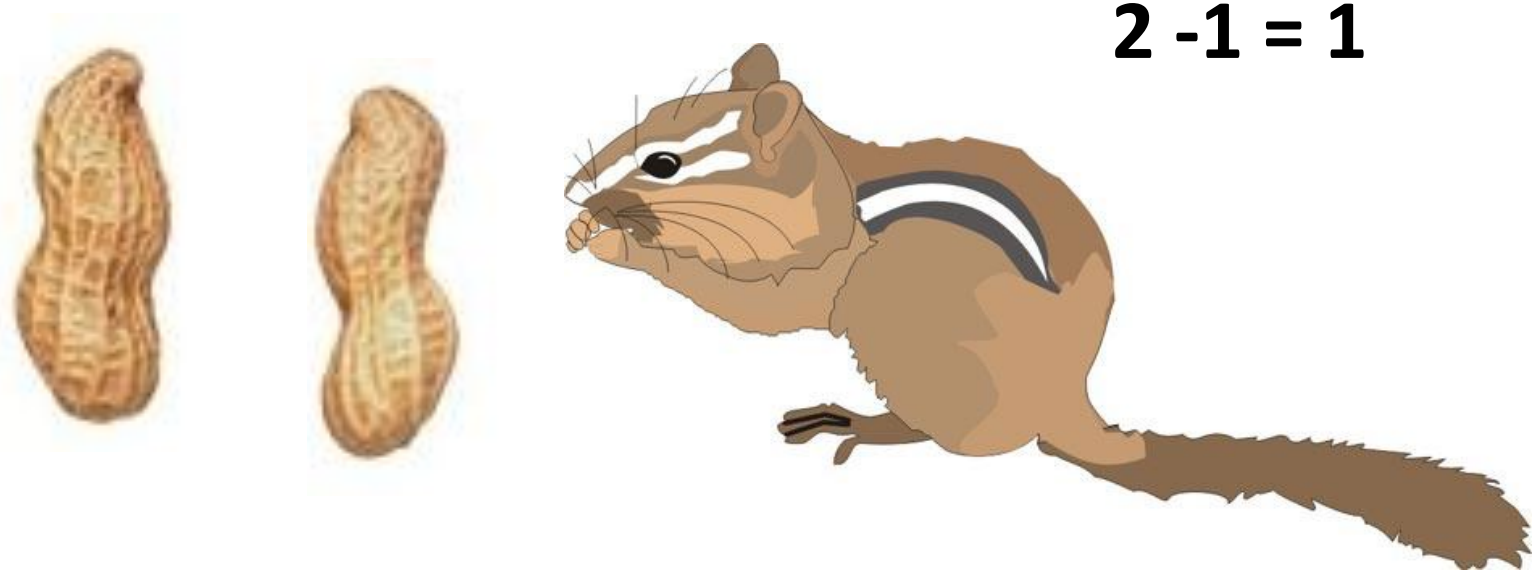

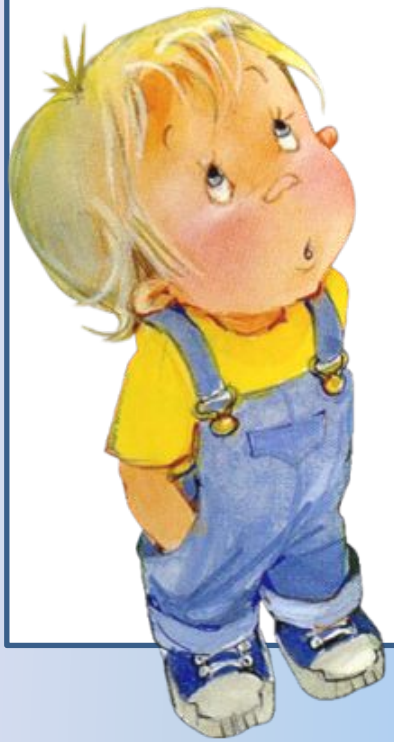

Брат учил меня считать, складывать и вычитать. Объяснял он: «Посмотри, у тебя конфеты 3. Отниму я 2 конфеты. Что получим мы при этом?»

Я сказал ему с укором, что при этом будет ссора.

3 – 2 = 1

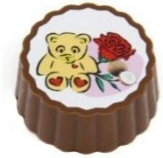

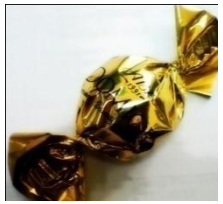

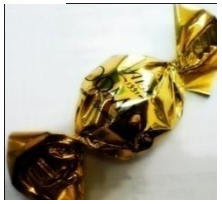

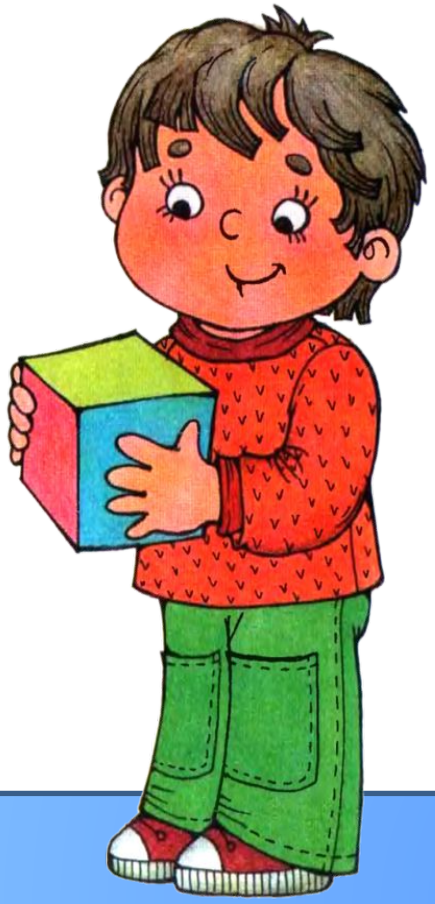

+1

1 2 3 4 5

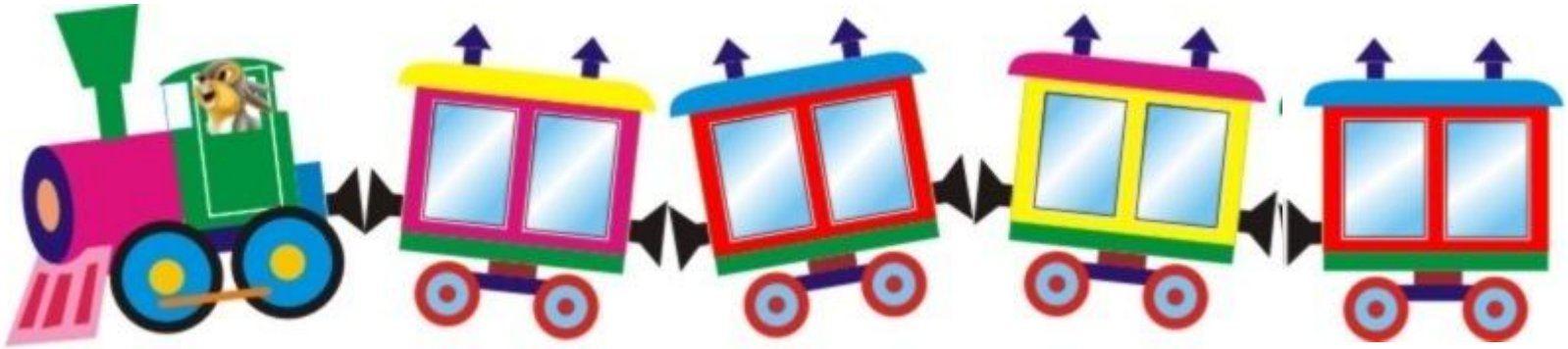

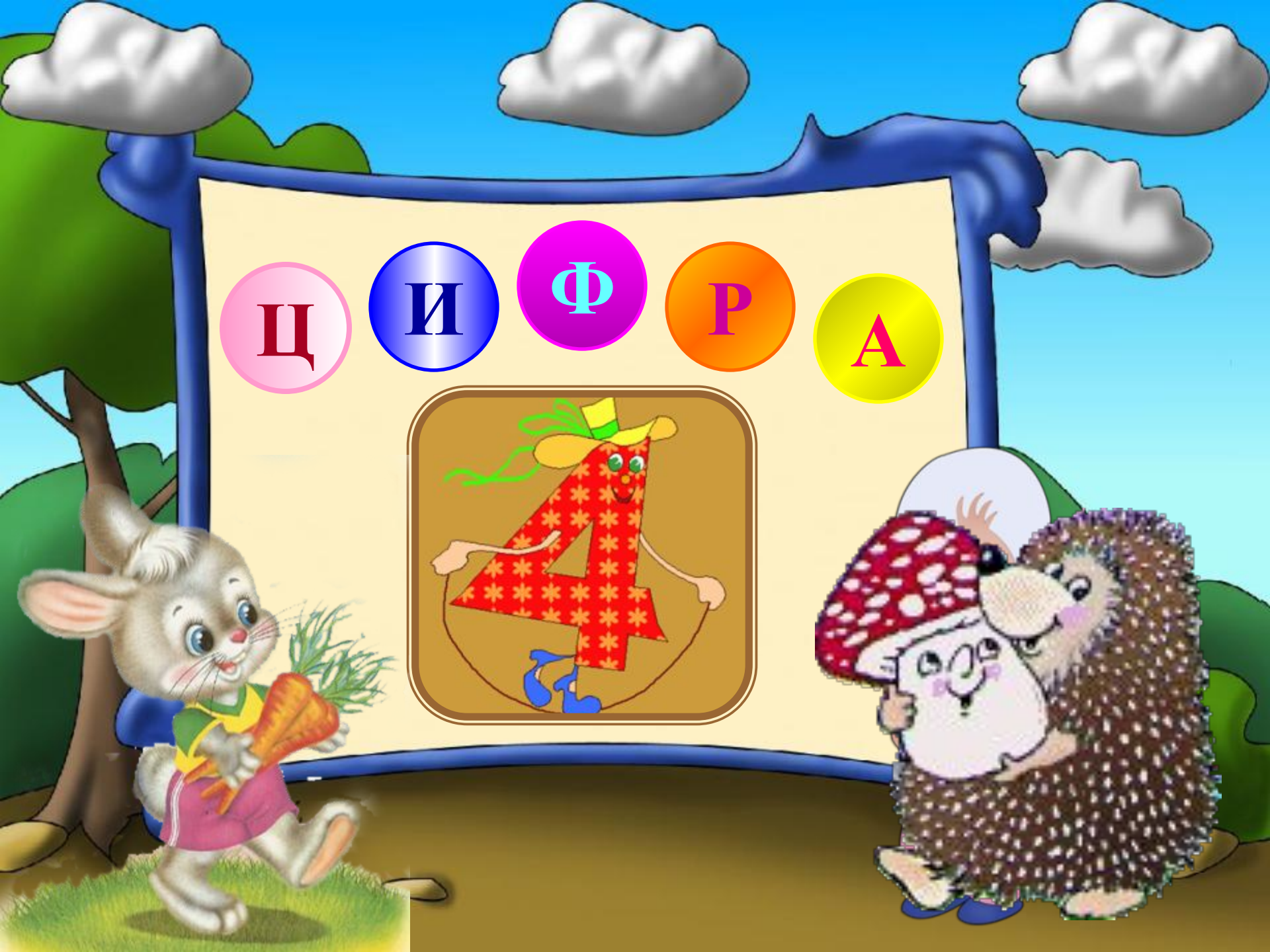
Ц
И
Ф
Р
А

Сколько моркови съел зайчик?
Сколько было моркови?

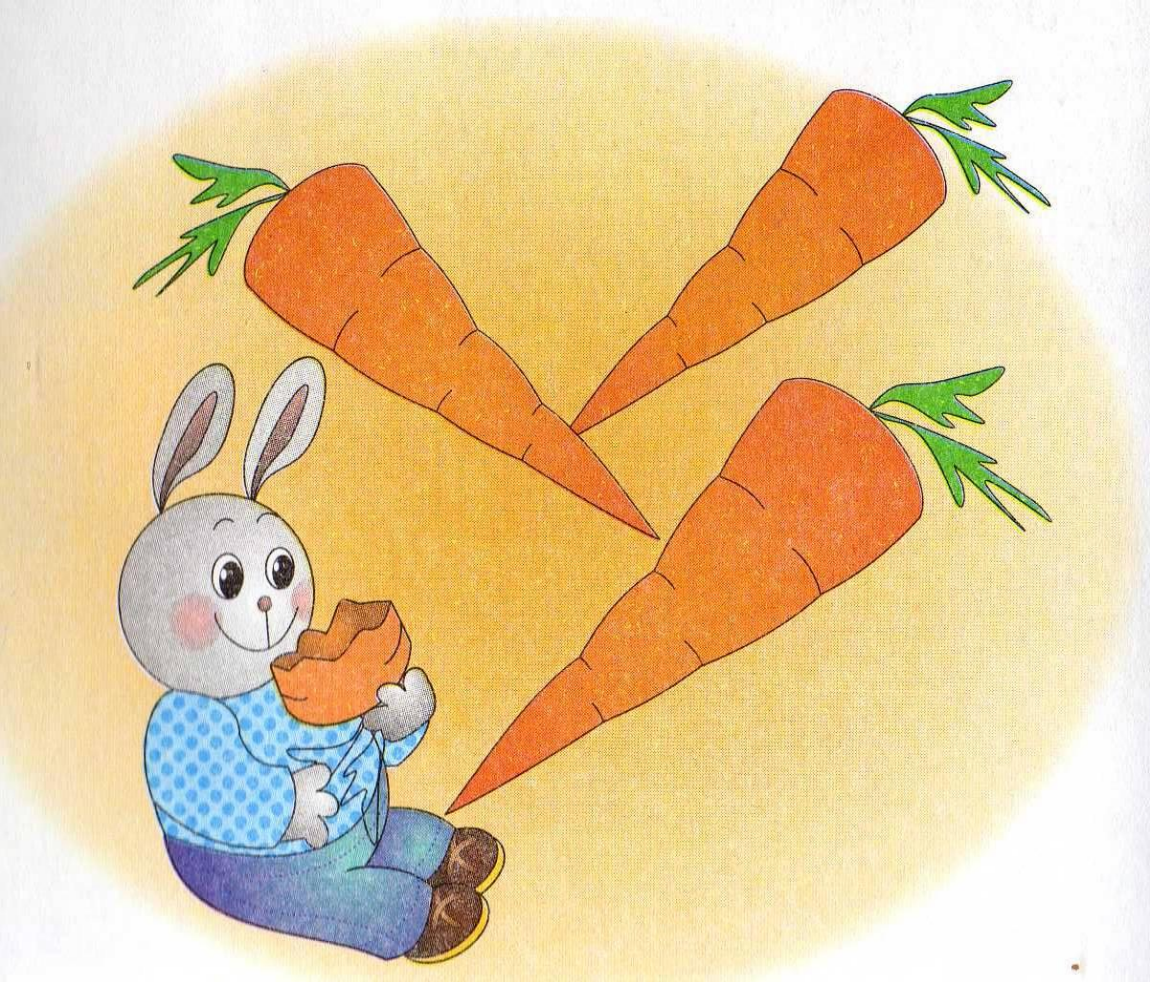

1

4

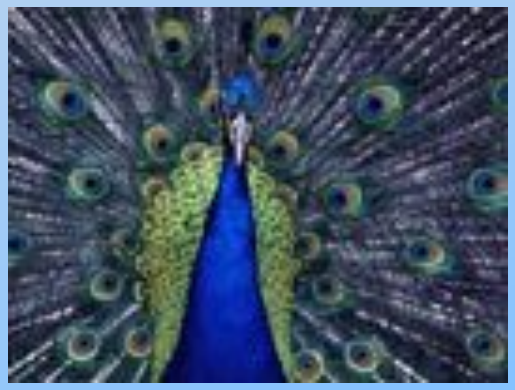

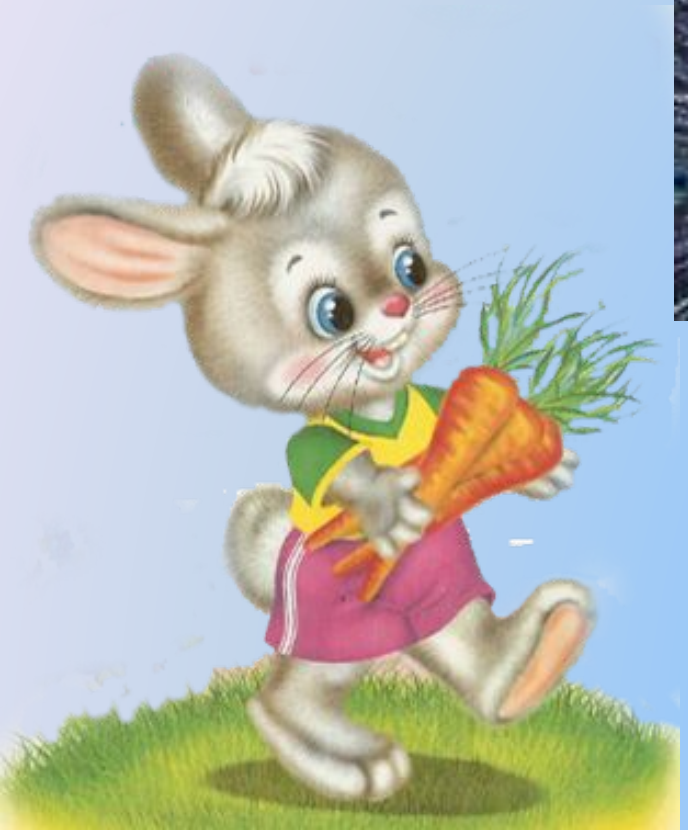

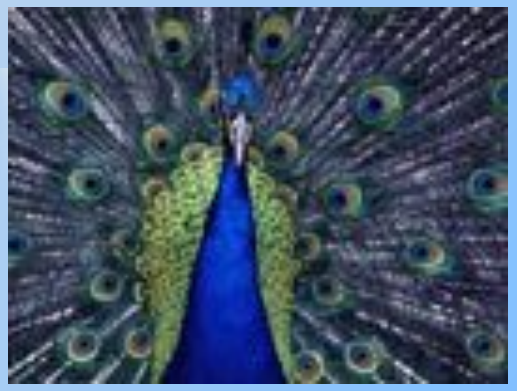

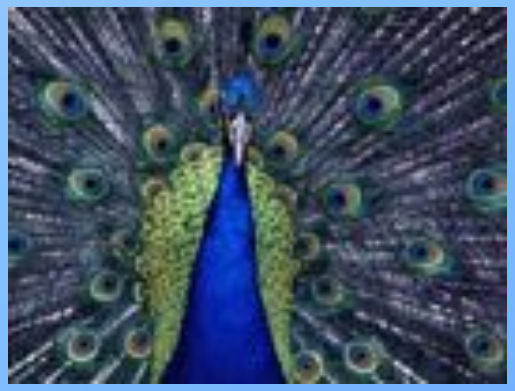

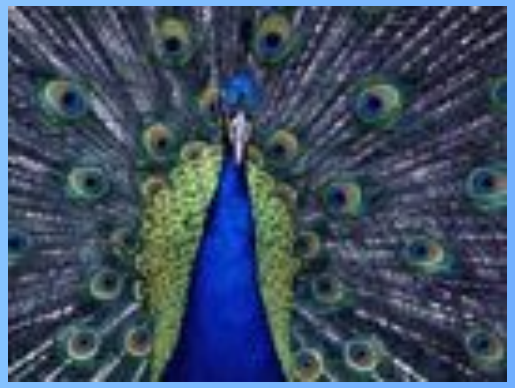

В садике гулял павлин
Словно важный господин.
И три павлина за кустами.
Сколько их? Считайте сами.

1+3= 4

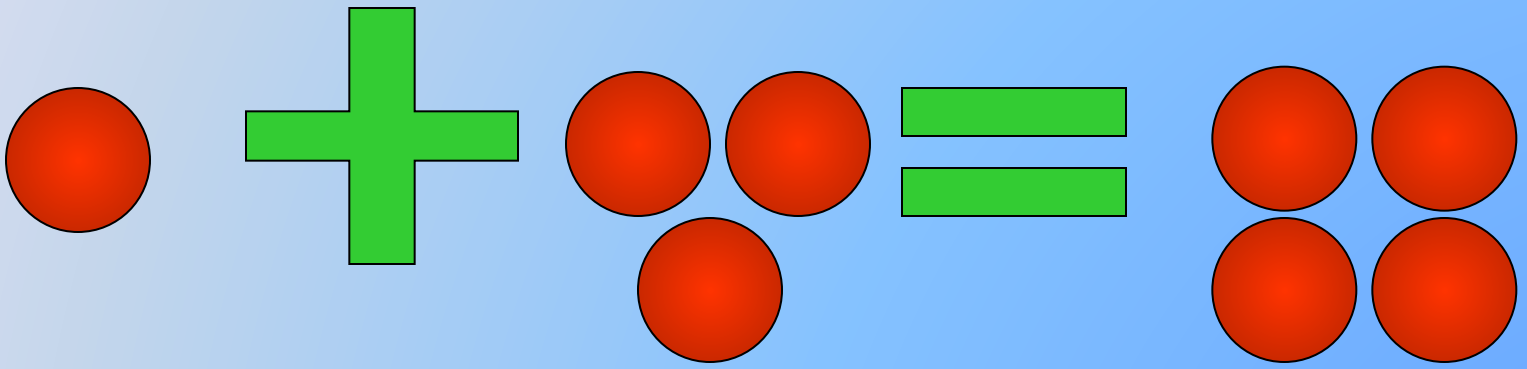

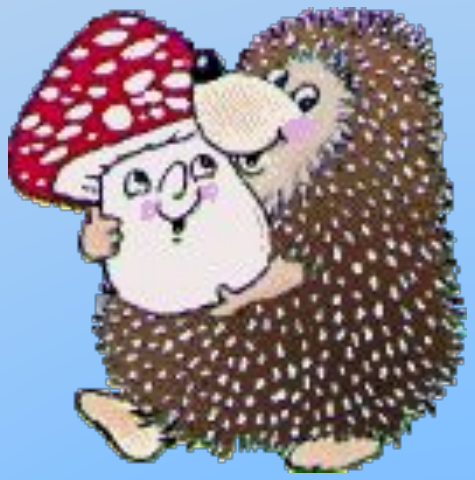

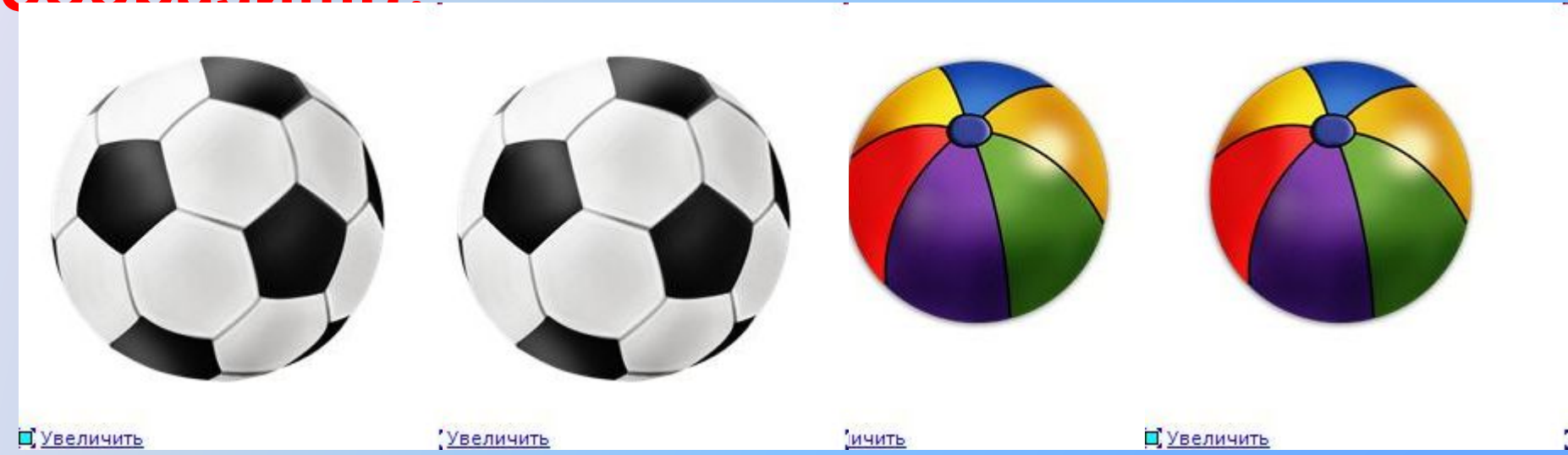

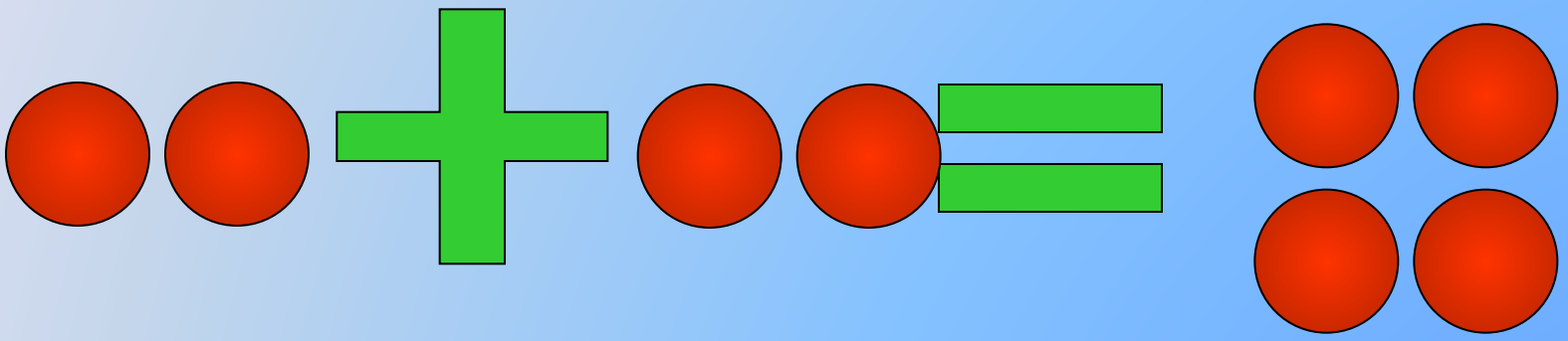

2 мяча у Вани,
2 мяча у Ани.
Два мяча да два.
Малыш!
Сколько их
сообразишь?

2+2= 4

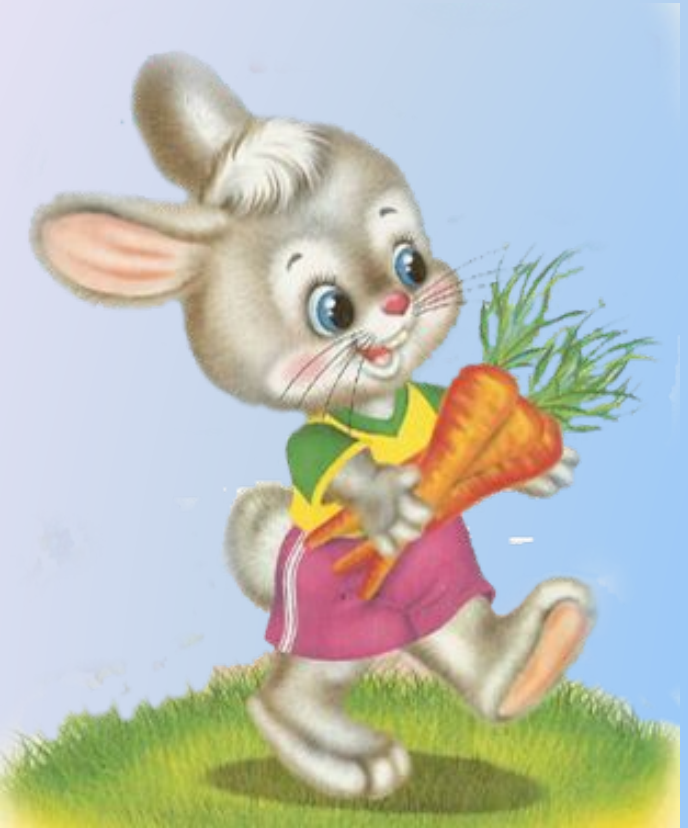

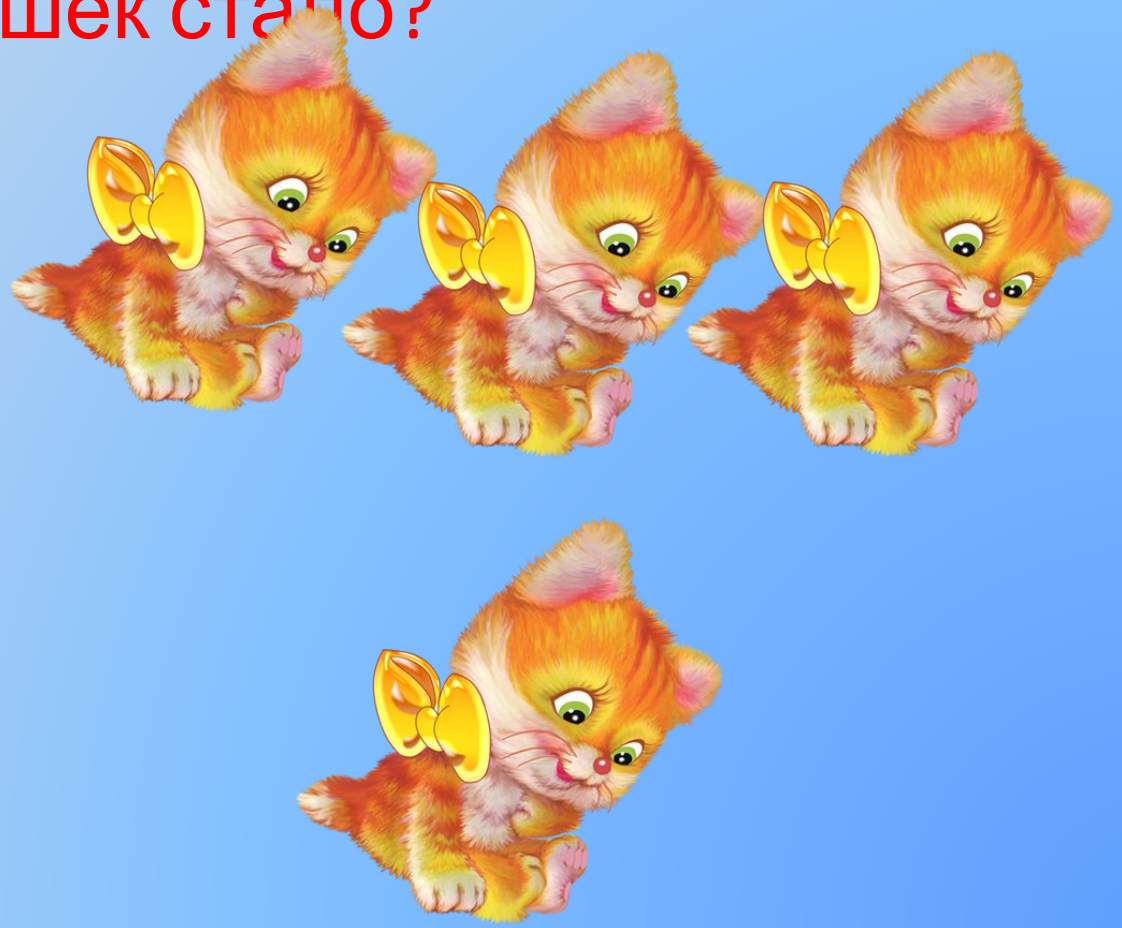

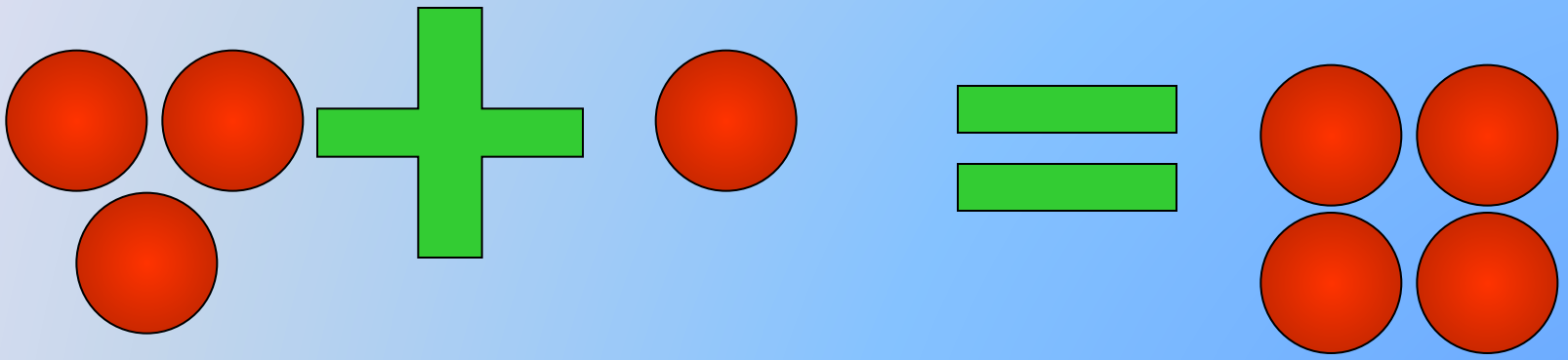

Три пушистых кошечки улеглись в лукошечке,
Тут одна к ним прибежала -
Сколько вместе кошек стало?

3+1= 4

Образование числа 4

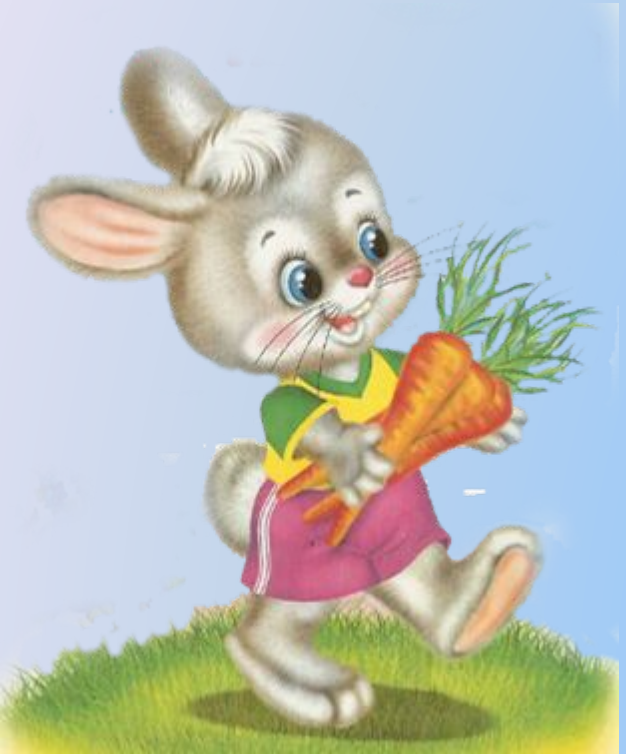

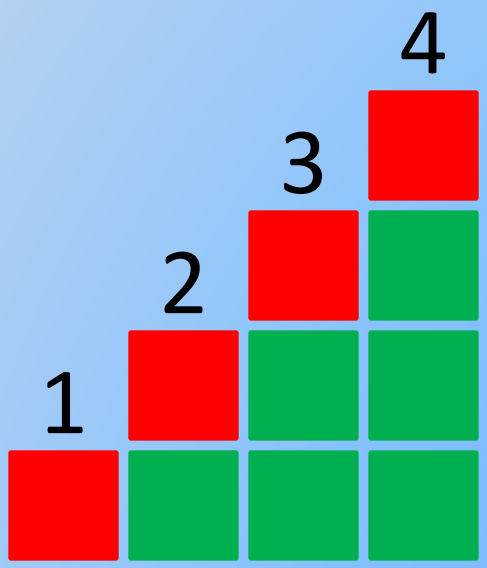

Состав

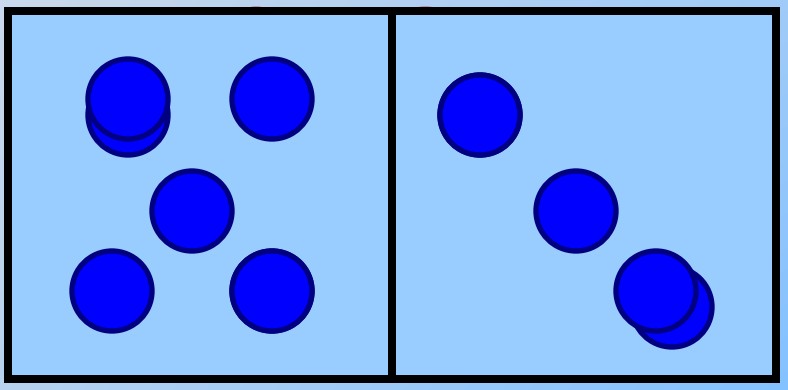

4

1 2 4

3 2 0

HOME

ЧЕТЫРЕ

4

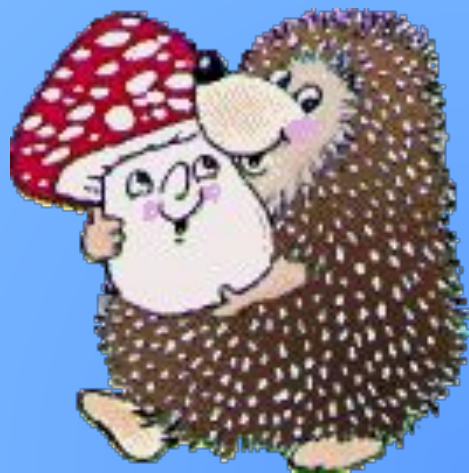

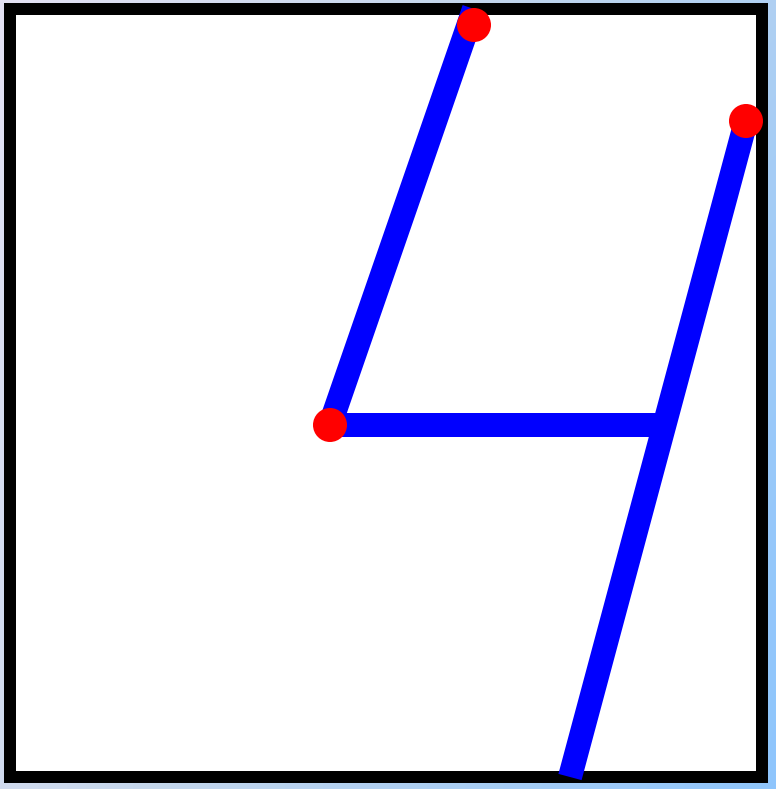

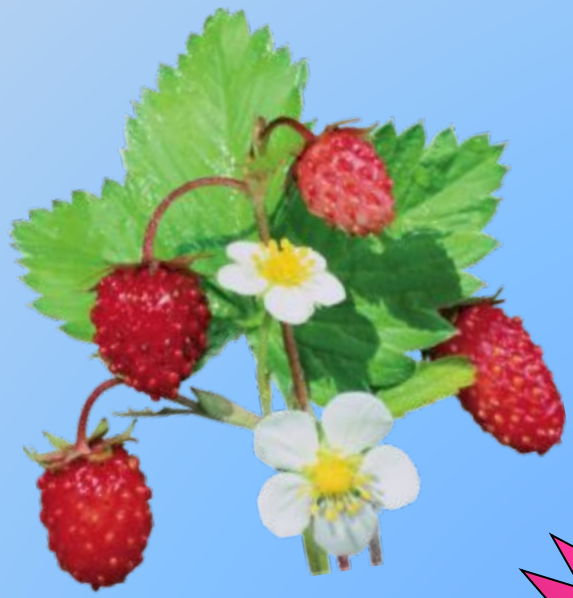

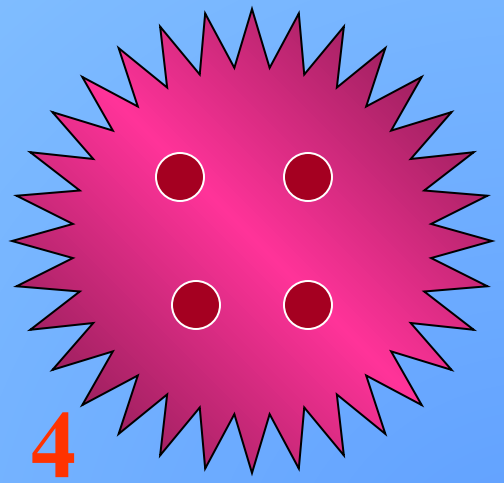

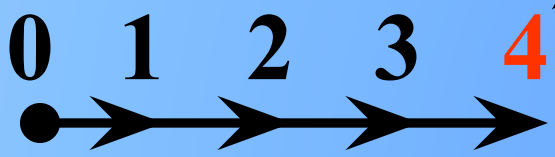

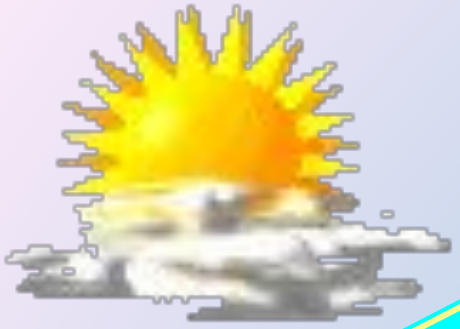

За тремя идут четыре,
Острый локоть
оттопыря.

Состав числа 4

Игра «Назови соседа»

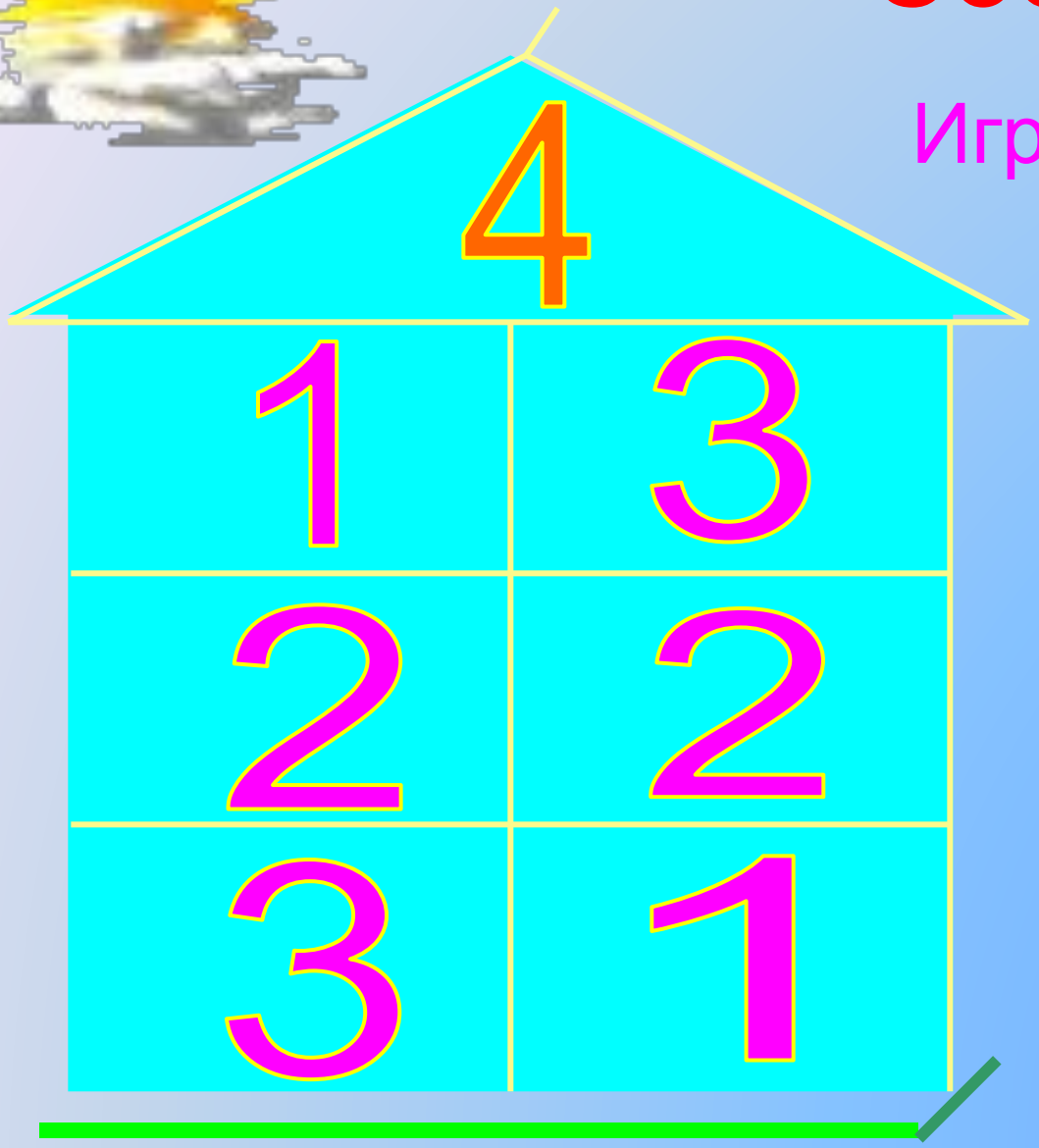

дом № 4
назовём
жителей
этого дома

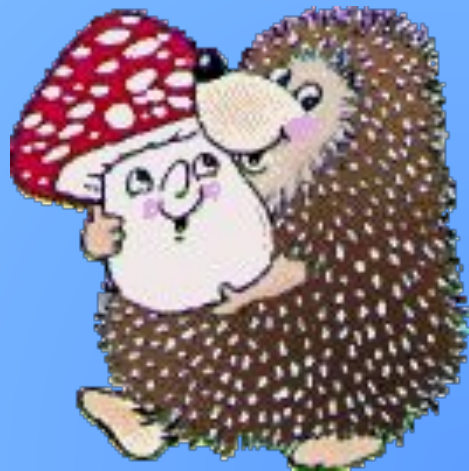

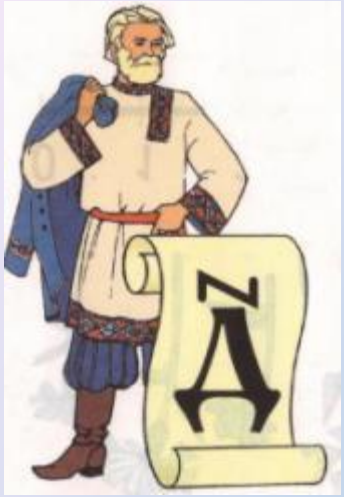

В Древней Руси

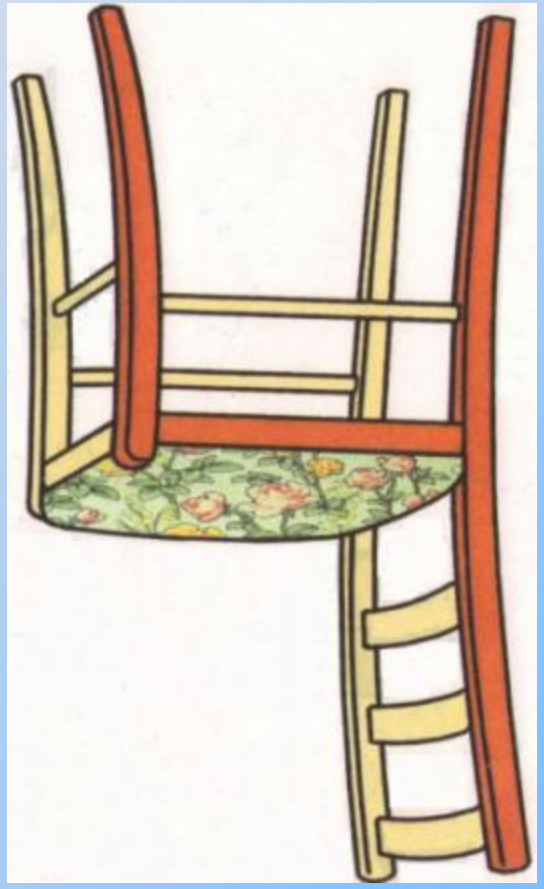

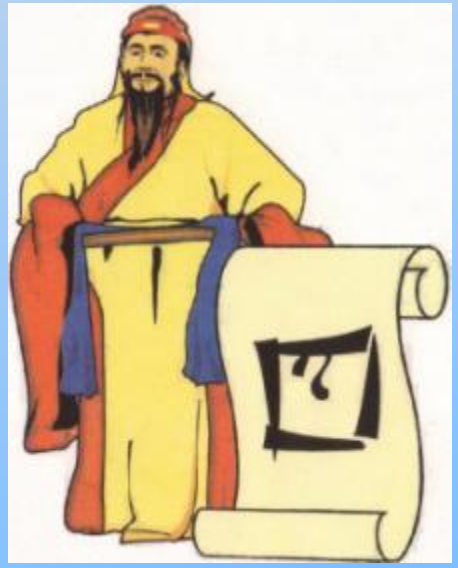

Китайская нумерация

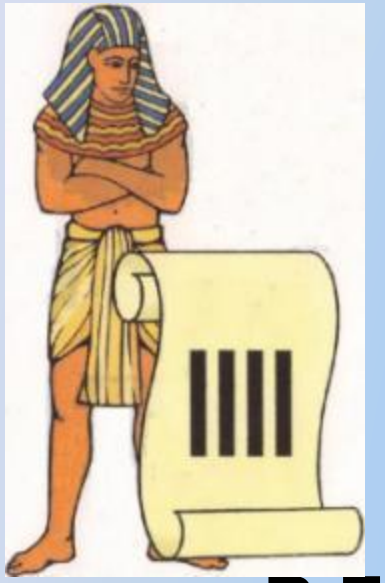

В Древнем

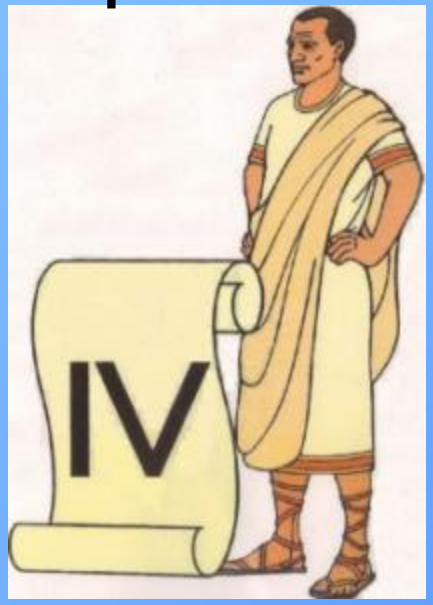

Римская нумерация