Путешествие в сказку

Табличные случаи умножения и деления

2 класс

математика

Автор: Лукьянова Т.Н.

МБОУ «Дуденевская школа»

6 • 6

6 • 8

6 • 4

6 • 7

6 • 2

6 • 9

6 • 3

Добро пожаловать!

18

36

48

24

42

54

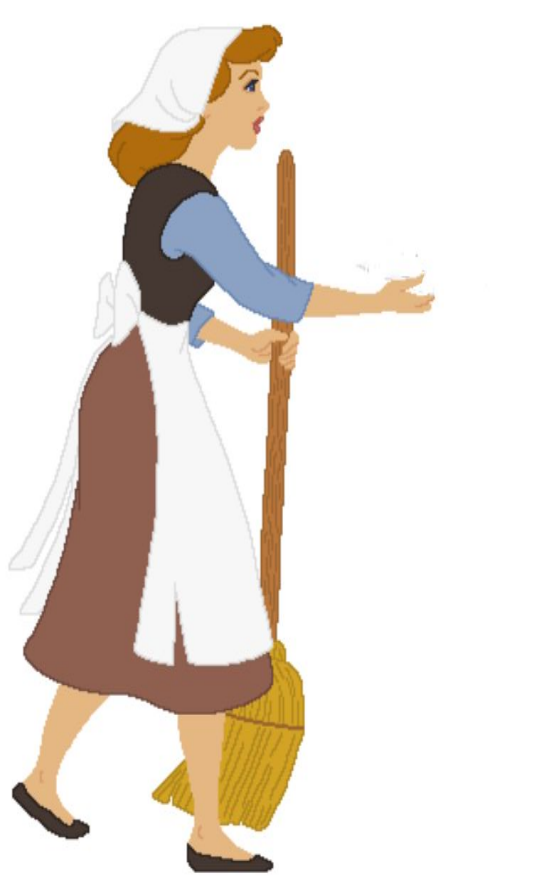

Задание 1

Задание 2

Задание 3

Задание *1*

Вставь пропущенные знаки действий

6 ? 3 = 9

6 _ 3 = 3

6 • 3 = 18

6 : 3 = 2

+

•

:

–

9 ? 3 = 27

9 : 3 = 3

9 + 3 = 12

9 _ 3 = 6

Задание 2

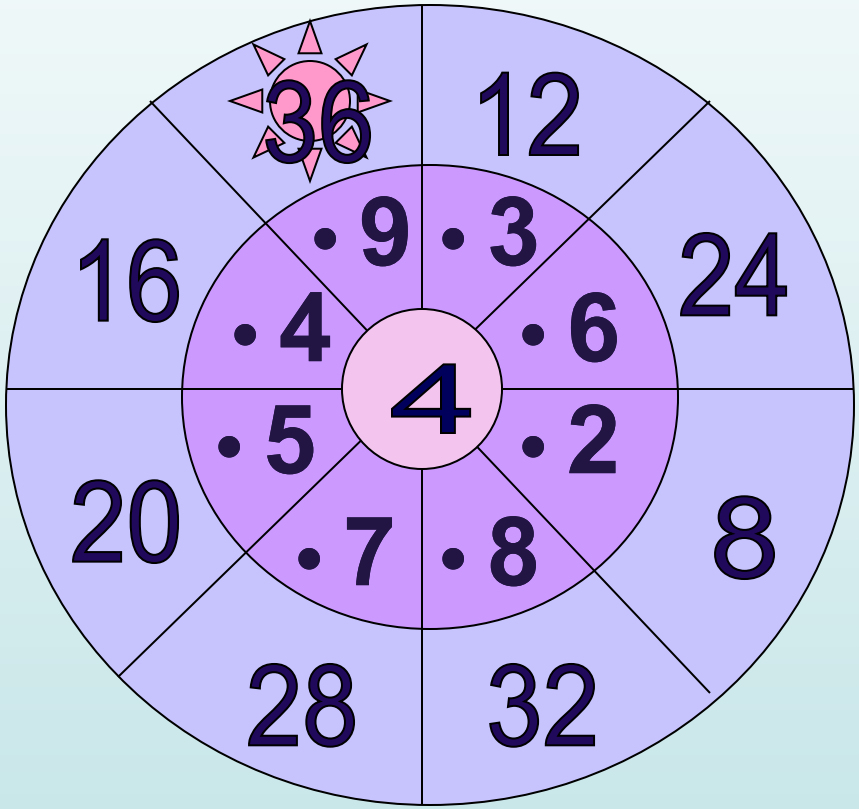

Выполни умножение

8

12

16

20

24

28

32

36

Задание

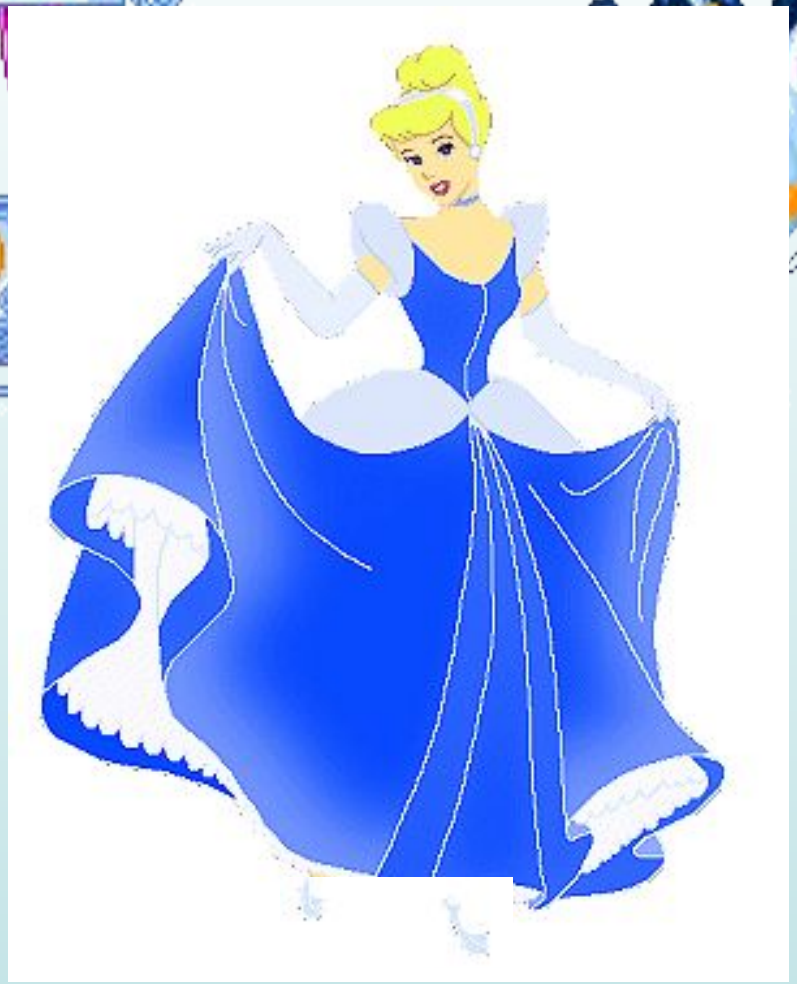

Кликни мышкой по числам, которые делятся на 8

14	32	45	63	48
16	36	40	64	81
18	24	56	68	72

Платье

Карета и кони

Туфельки

Задани

№4

еши задачу, запиши математическое выражение

В поле бабочки летали,

Лепестки цветов считали.

На одном цветке их пять.

Сможете вы сосчитать?

Сколько будет лепестков

Если шесть всего цветков?

5 • 6 = 30 (лепестков)

Задани

е 5

еши задачу, запиши математическое выражение

Три бельчонка маму – белку

Ждали около дупла.

Им на завтрак мама – белка

Девять шишек принесла,

Разделила на троих.

Сколько каждому из них?

9 : 3 = 3 (шишки)

Задани

№ 6

еши задачу, запиши математическое выражение

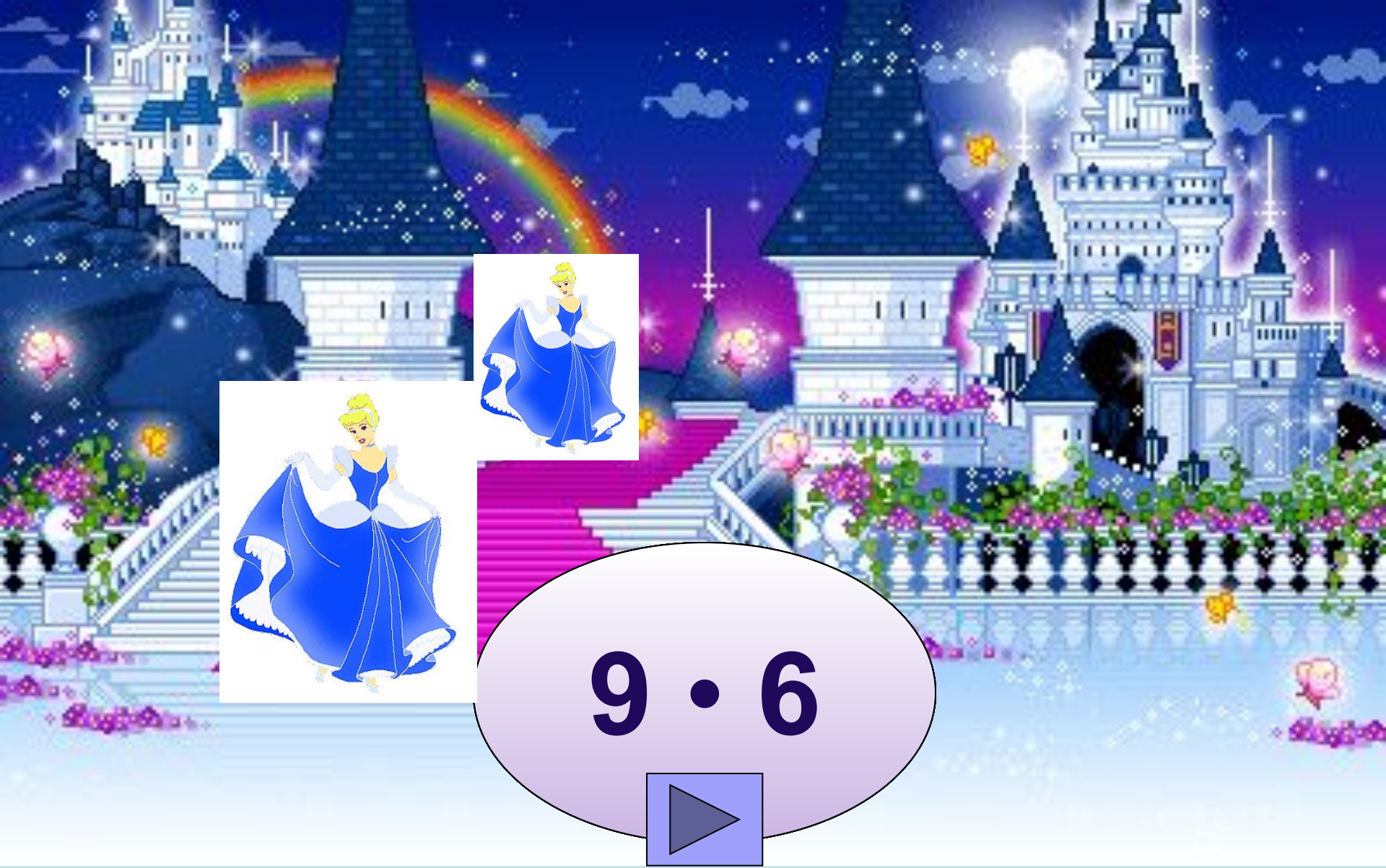

Мышка зёрна собирала

По два зёрнышка таскала,

Принесла их девять раз.

Каков мышки стал запас?

2 • 9 = 18 (зёрен)

1	2	3	4	5	6	7	8
8	7	6	5	4	3	2	1

ФИЗМИНУТКА

Задание 7

Реши задачу

К двум зайчатам в час обеда

Прискакали три соседа.

В огороде зайцы сели

И по три морковки съели.

Кто считать, ребята, ловок,

Сколько съедено морковок?

Задание 8

Соедини шарики с примерами и шарики с правильными ответами

7 • 3 =

5 • 6 =

5 • 4 =

5 • 9 =

5 • 8 =

6 • 4 =

5 •

45

32

35

21

25

24

40

20

30

Задани е 9

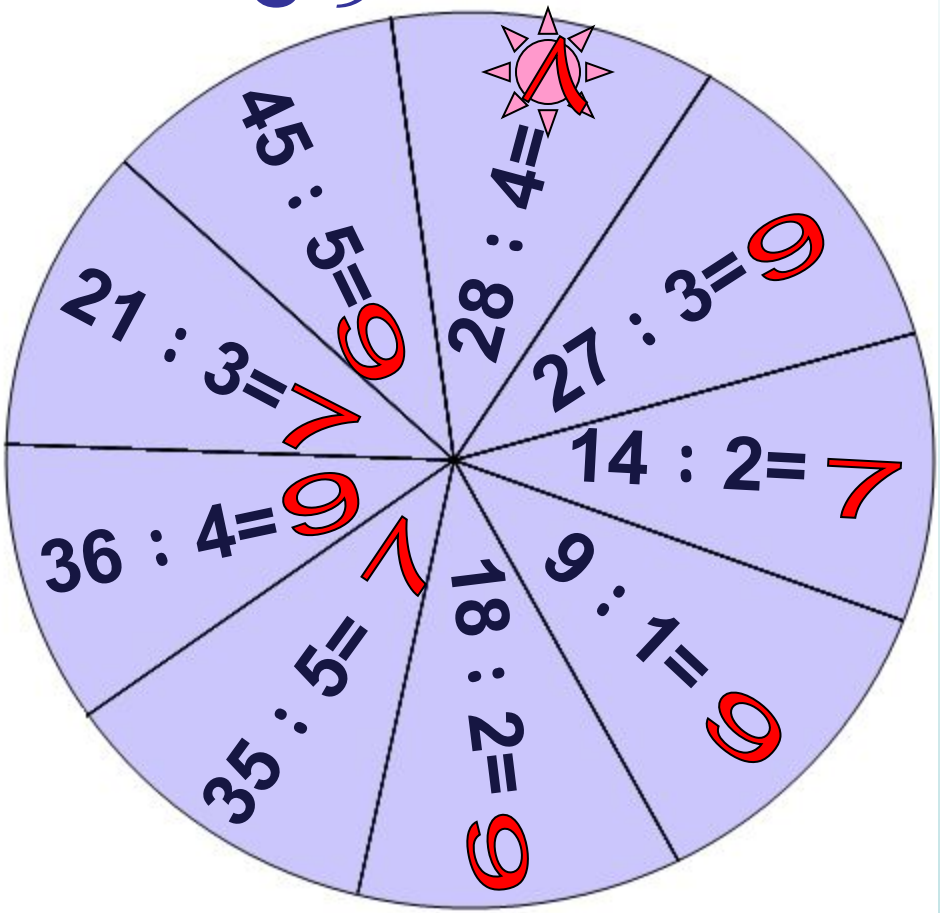

Выполни деление

7

9

До новых встреч!

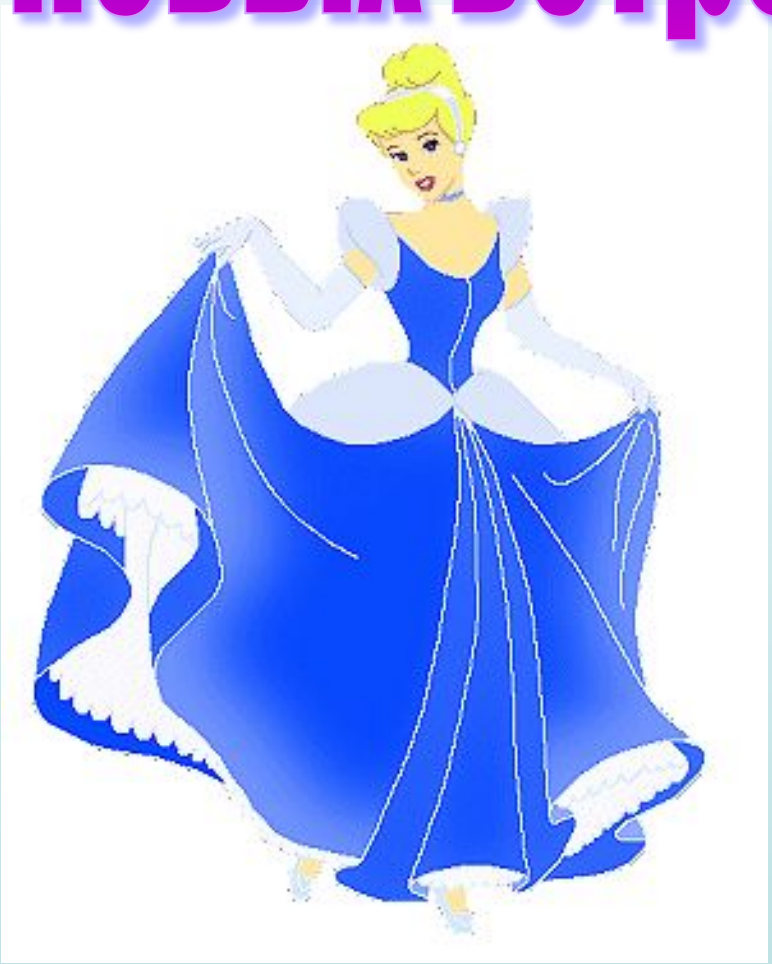

Ссылки:

- http://ann-pages.narod.ru/cl77.gif - Золушка
- http://kalinkastudio.narod.ru/cindy5.gif - Золушка
- http http://http://tritroichki http://tritroichki. http://tritroichki.narod http://tritroichki.narod. http://tritroichki.narod.ru http://tritroichki.narod.ru/ http://tritroichki.narod.ru/disney http://tritroichki.narod.ru/disney/ http://tritroichki.narod.ru/disney/disney http://tritroichki.narod.ru/disney/disney120. http://tritroichki.narod.ru/disney/disney120.gif - карета
- http http://http://i http://i006. http://i006.radikal http://i006.radikal. http://i006.radikal.ru http://i006.radikal.ru/0712/9 http://i006.radikal.ru/0712/9d http://i006.radikal.ru/0712/9d/ http://i006.radikal.ru/0712/9d/f http://i006.radikal.ru/0712/9d/f18 http://i006.radikal.ru/0712/9d/f18fffd http://i006.radikal.ru/0712/9d/f18fffd5755 http://i006.radikal.ru/0712/9d/f18fffd5755f http://i006.radikal.ru/0712/9d/f18fffd5755f. http://i006.radikal.ru/0712/9d/f18fffd5755f.png - завитушка
- http://tritroichki.narod.ru/kartiny/kar1.gif - пейзаж