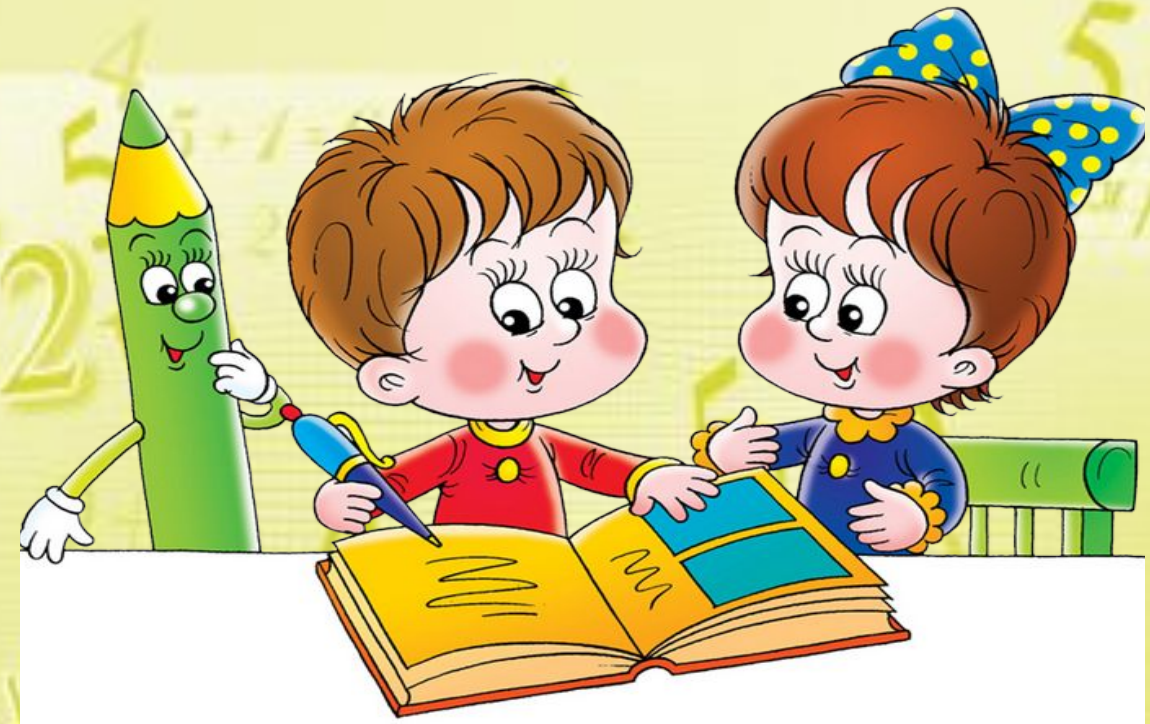

ПУТЕШЕСТВИЕ В СТРАНУ МАТЕМАТИКИ

ДЛЯ ДЕТЕЙ СРЕДНЕГО И СТАРШЕГО ВОЗРАСТА

Автор презентации: Киянец Светлана Владимировна

Карта путешествия

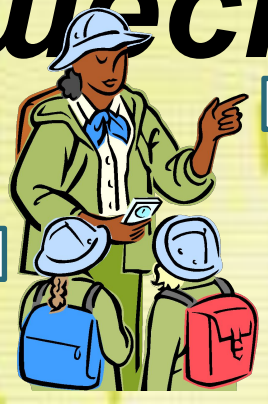

СЧЁТ

ЦИФРЫ

ЛОГИКА

Сколько машин на картинке ?

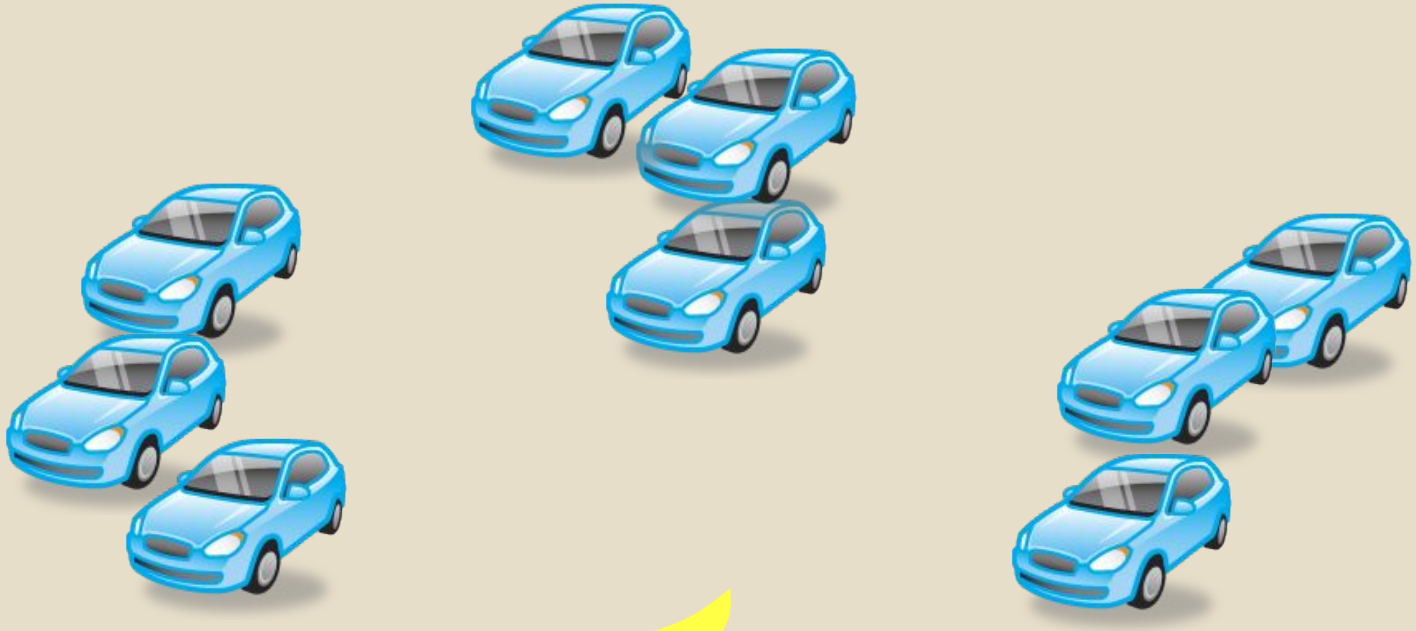

1 2 3 4 5 6 7 8 9 0

Выбери домашних животных. Сколько их?

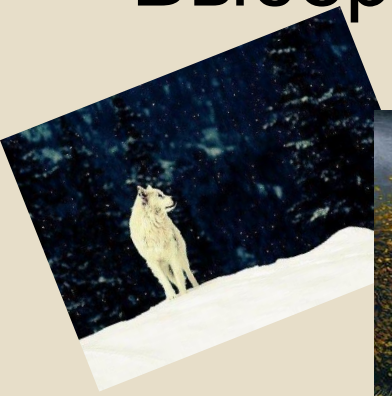
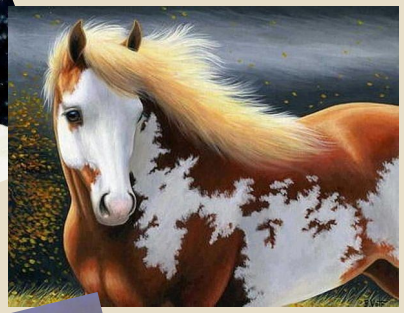
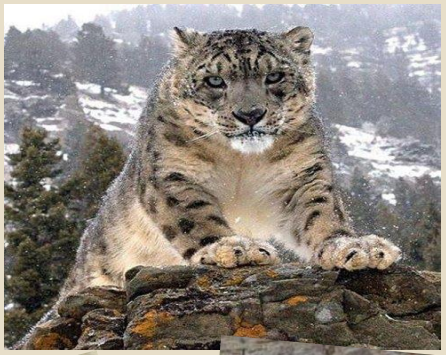
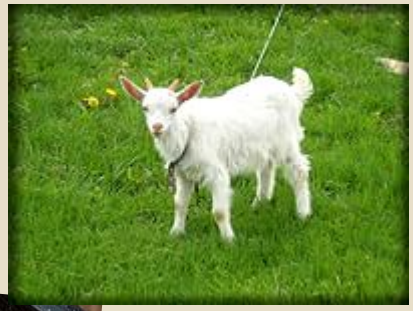
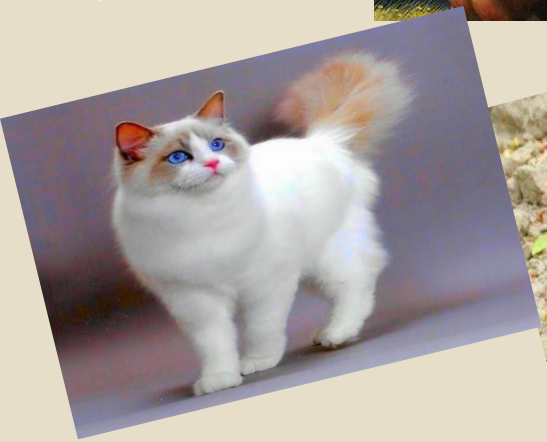
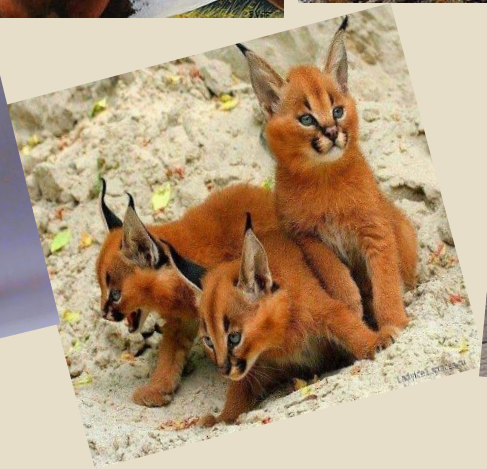
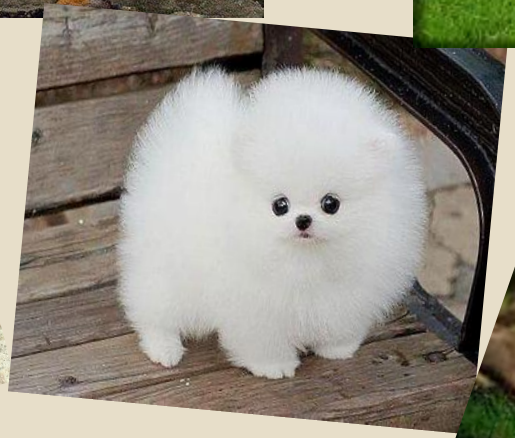
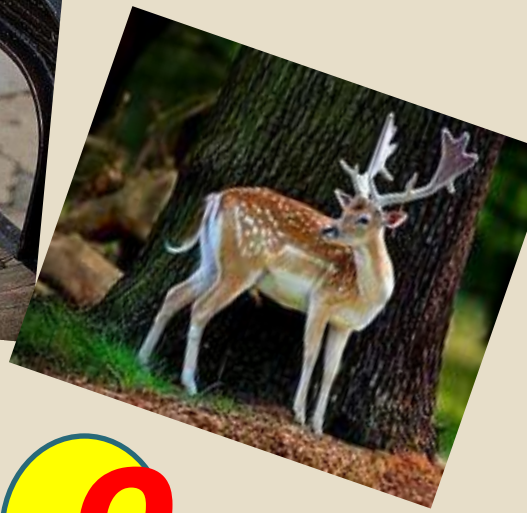

1 2 3 4 5 6 7 8 9 0

Сколько жёлтых бабочек на картинке ?

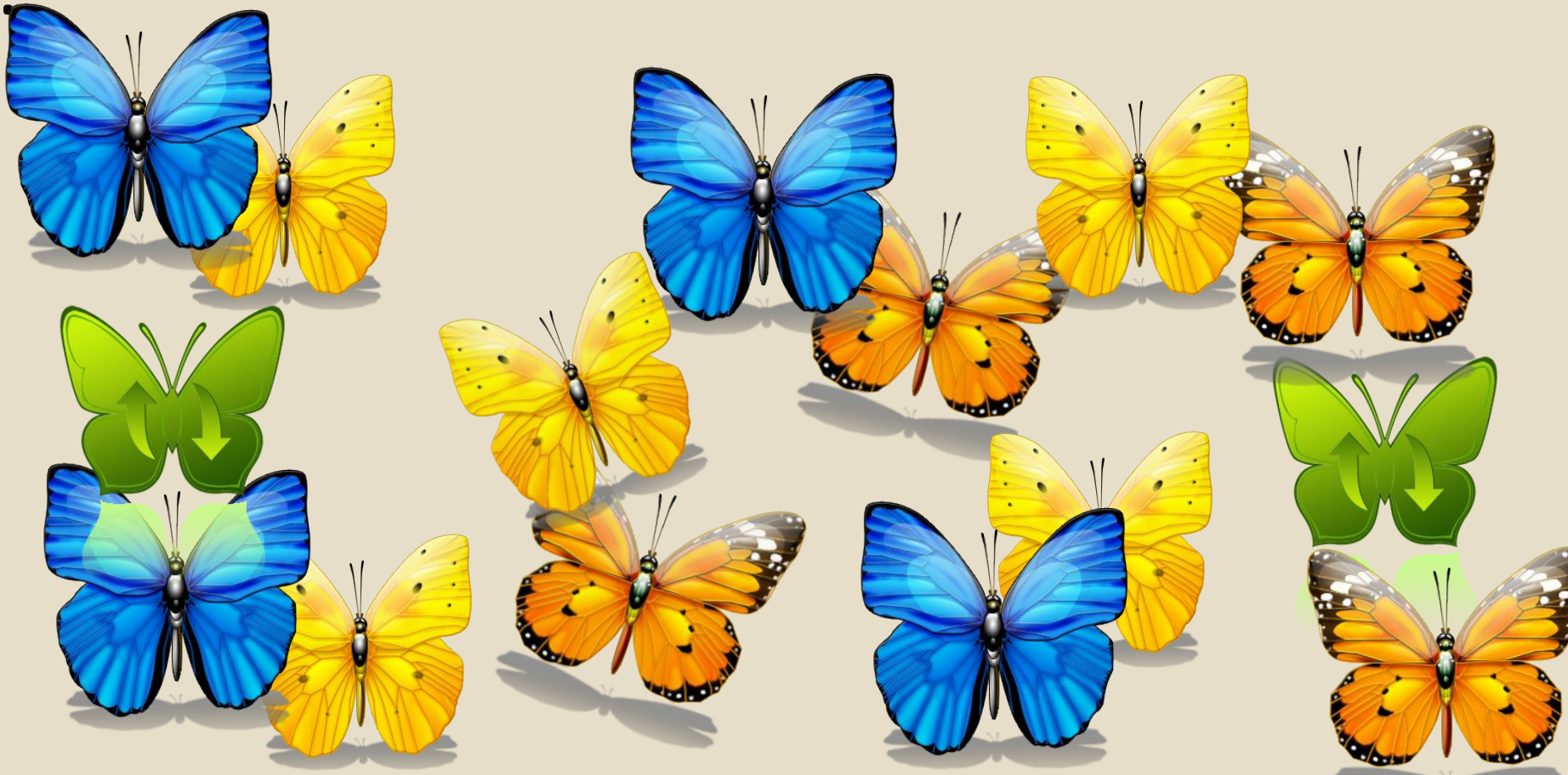

1 2 3 4 5

Найди цифру

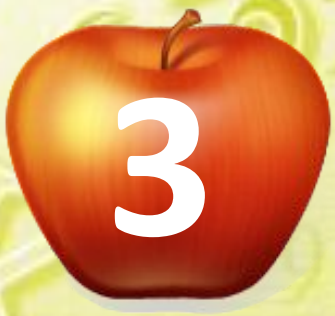

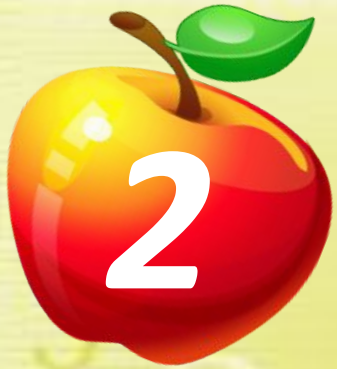

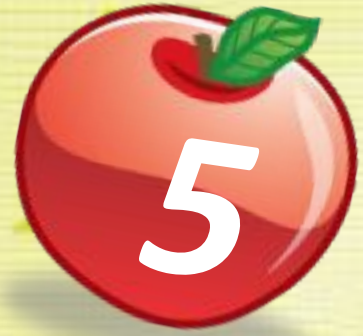

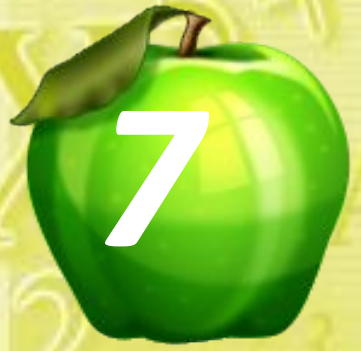

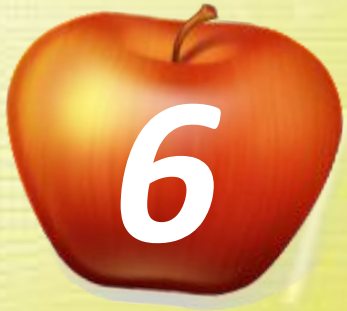

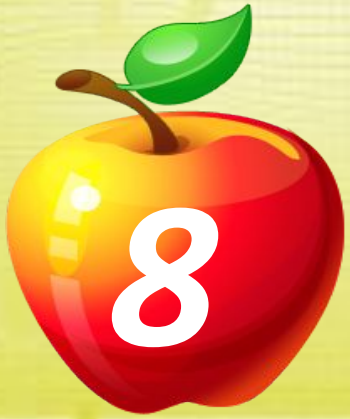

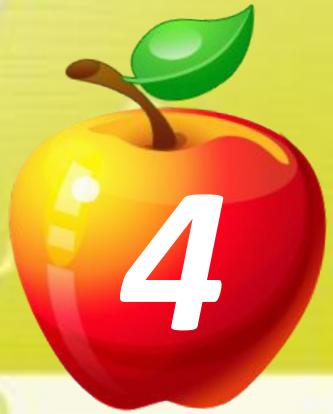

Какая цифра стоит перед и после цифры 2 ?

1 4 6 8

0 9 2

5 3 7

Поставь правильно знак

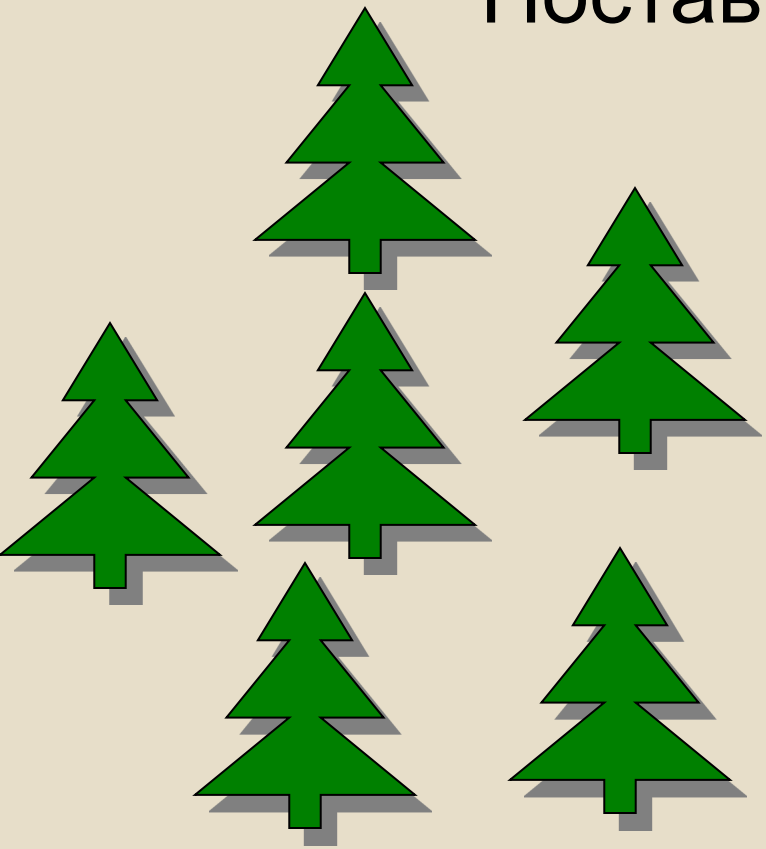

=

<

>

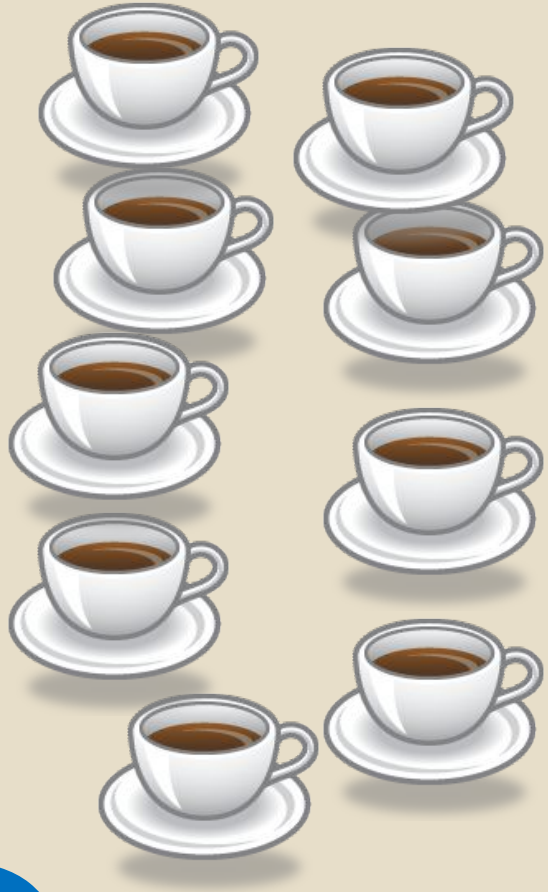

6 9

Выбери треугольники

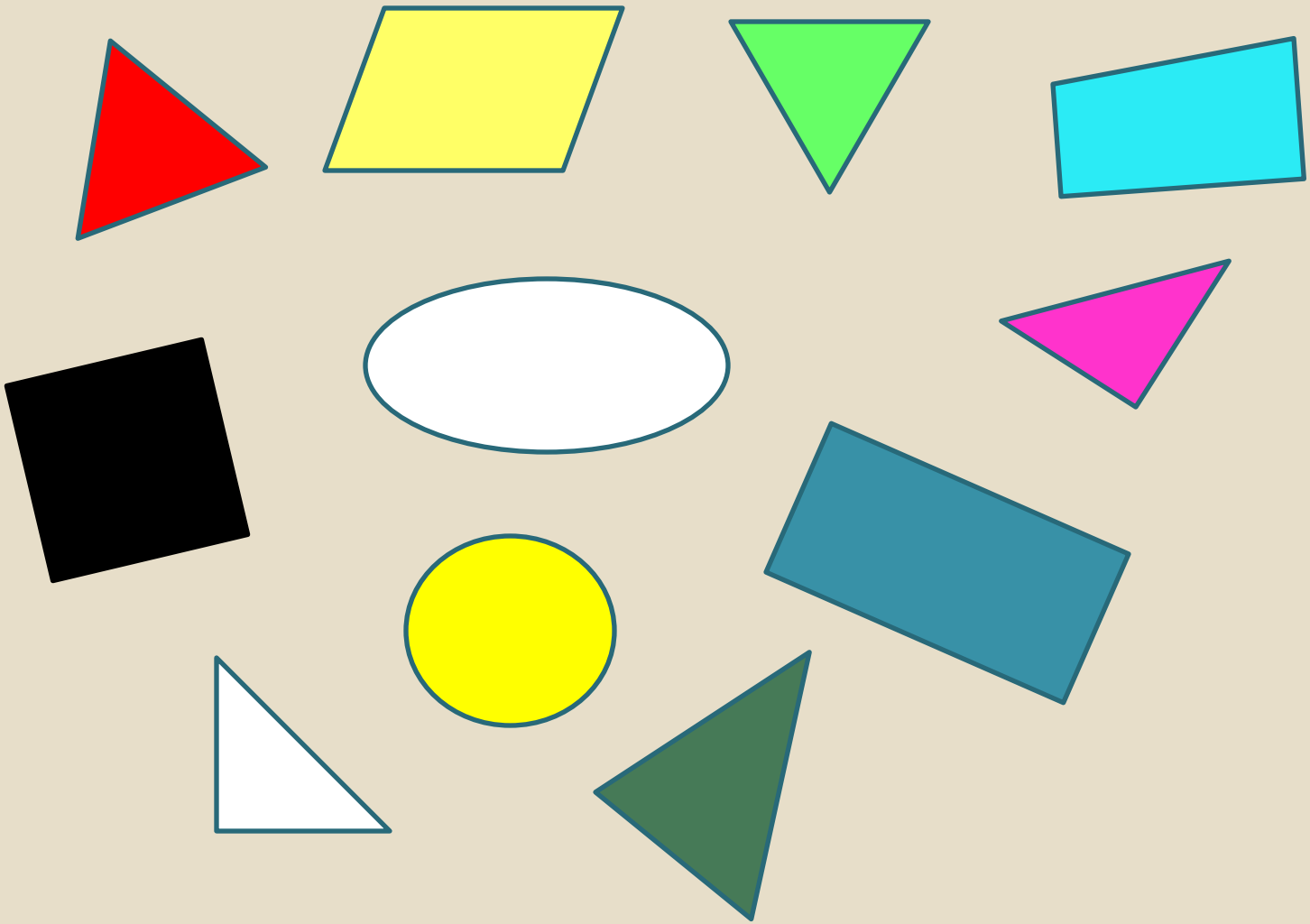

Убери лишнее

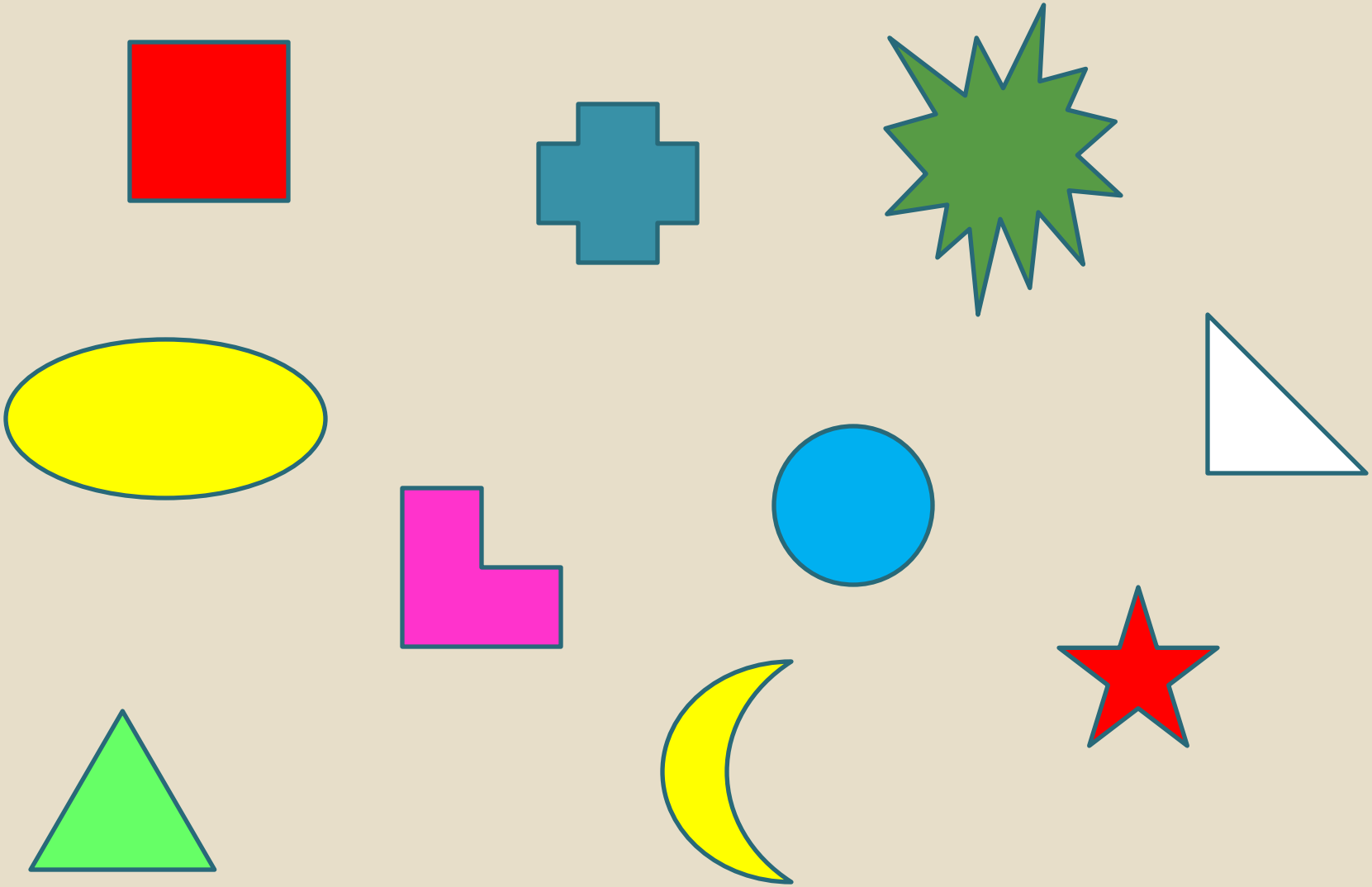

МОЛОДЦЫ!