Математика
2 класс
Тема урока:
«Решение примеров с помощью числового луча»

Устный счет

Решение задач

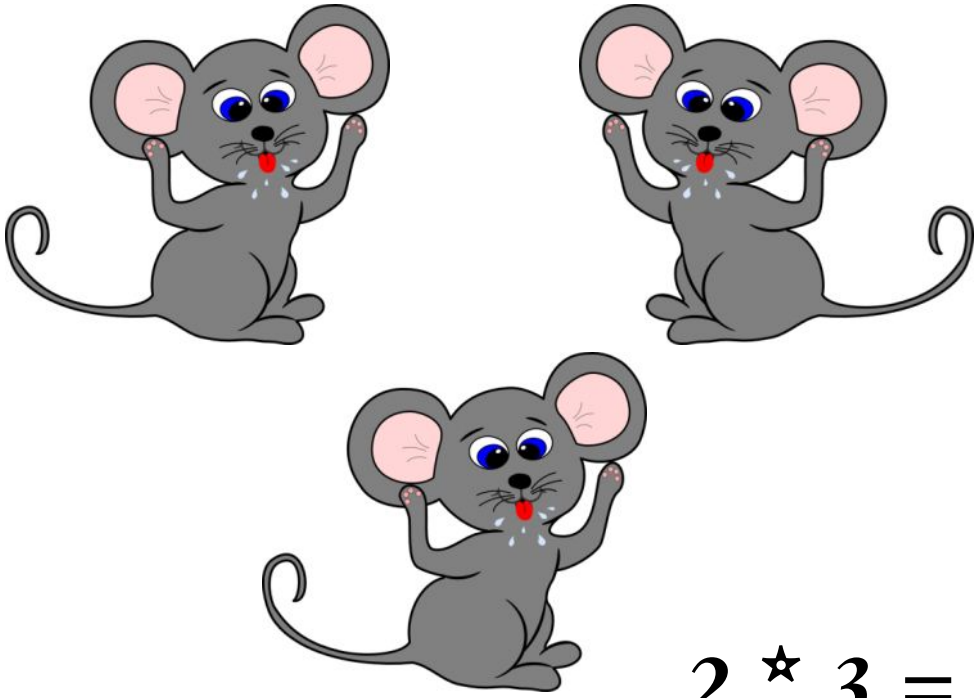

$2 * 3 =$

6

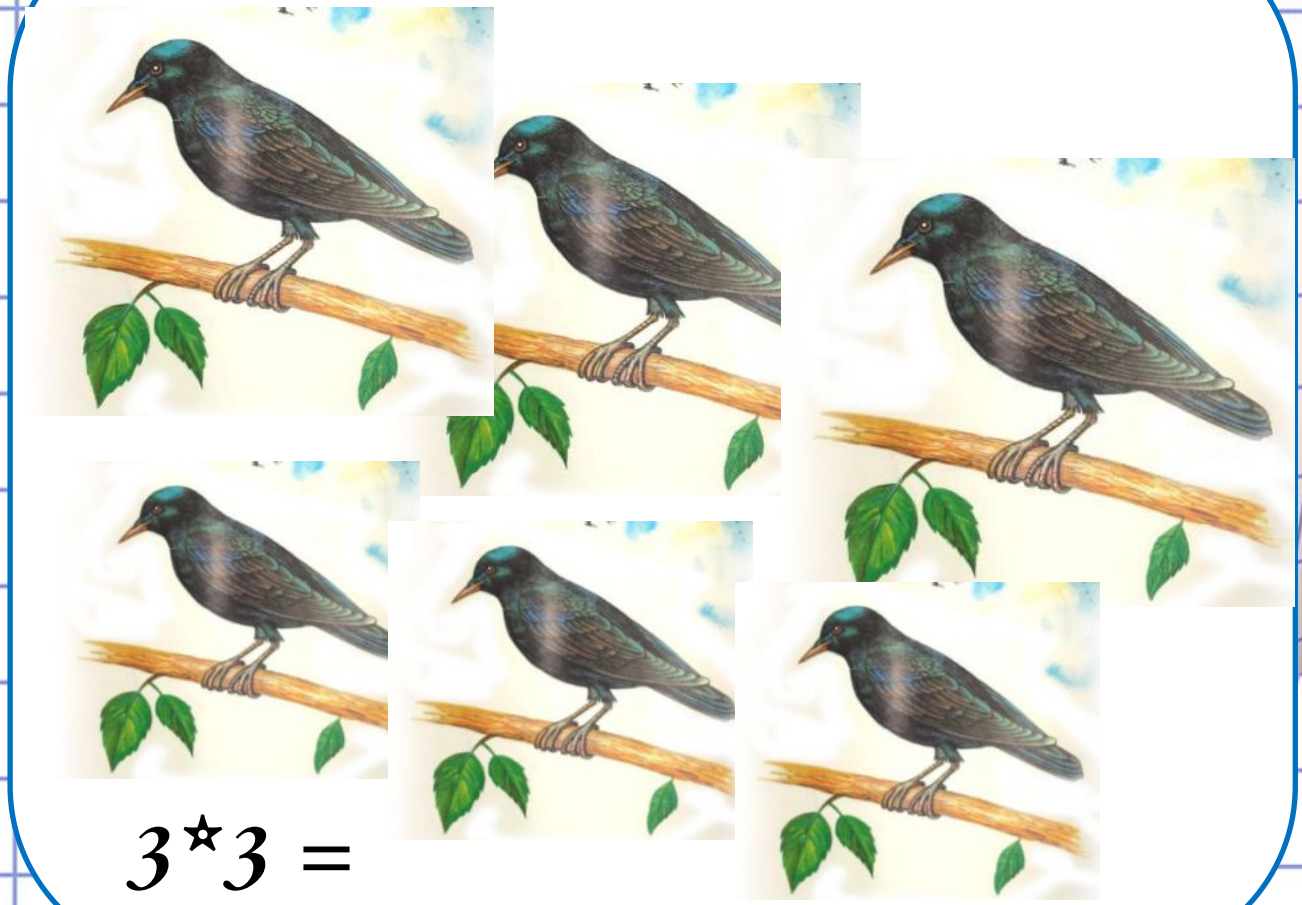

$3 * 3 =$

9

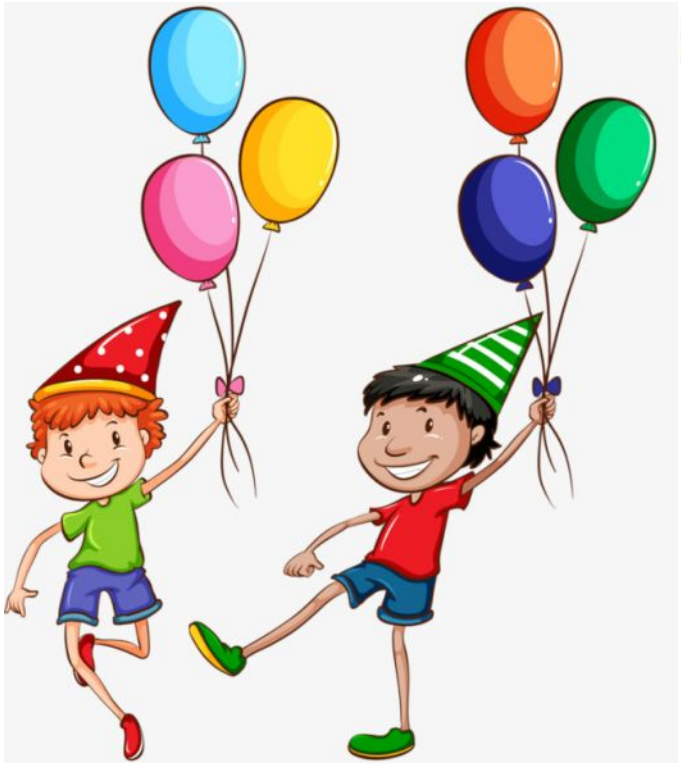

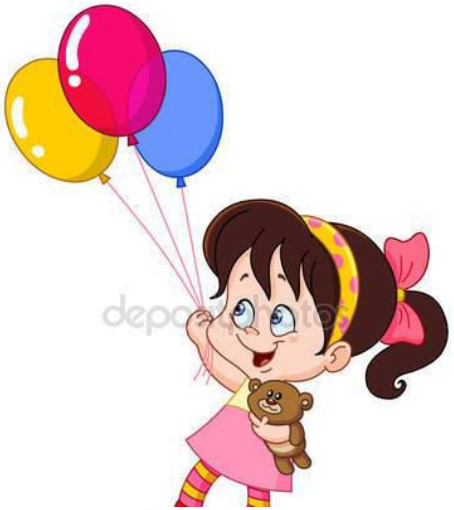

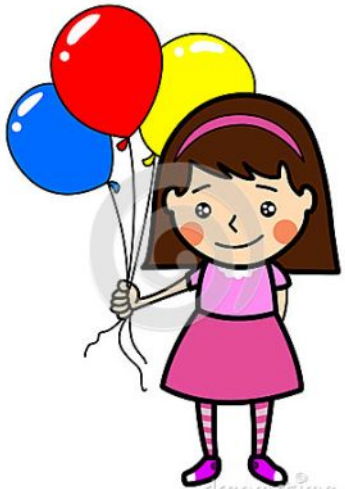

$3 * 4 =$

12

3*5-12=
2*8-11=
2*5+9=

Решение примеров

3*2+8= 14

3*5-12= 3

2*8-11= 5

2*5+9= 19

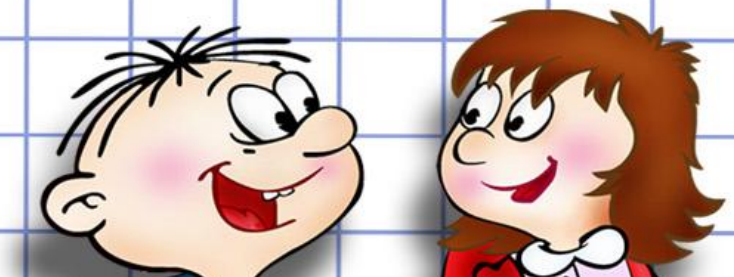

$2 * 4 + 3 = 1$

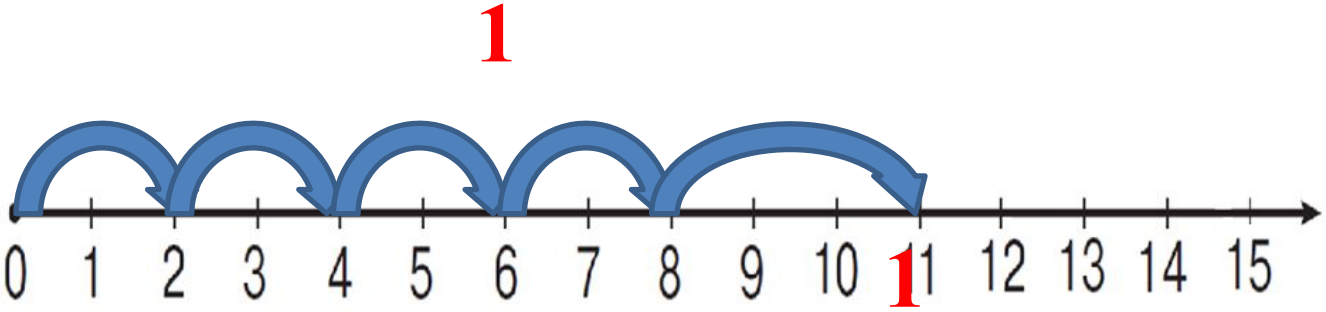
1
0 1 2 3 4 5 6 7 8 9 10 11 12 13 14 15
1

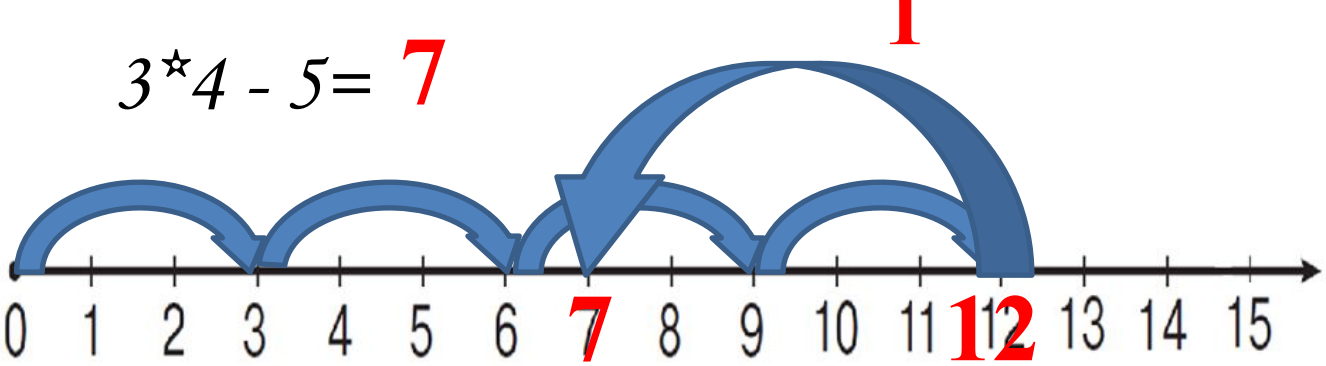

$3 * 4 - 5 = 7$

1
0 1 2 3 4 5 6 7 8 9 10 11 12 13 14 15
7
12

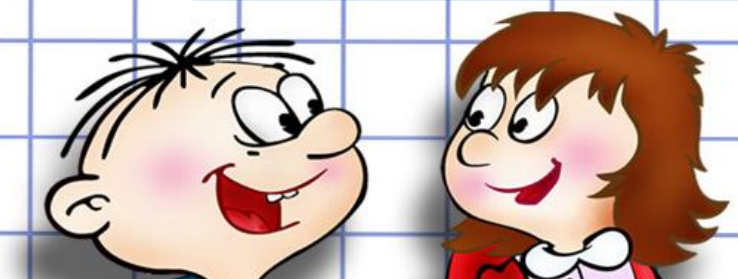

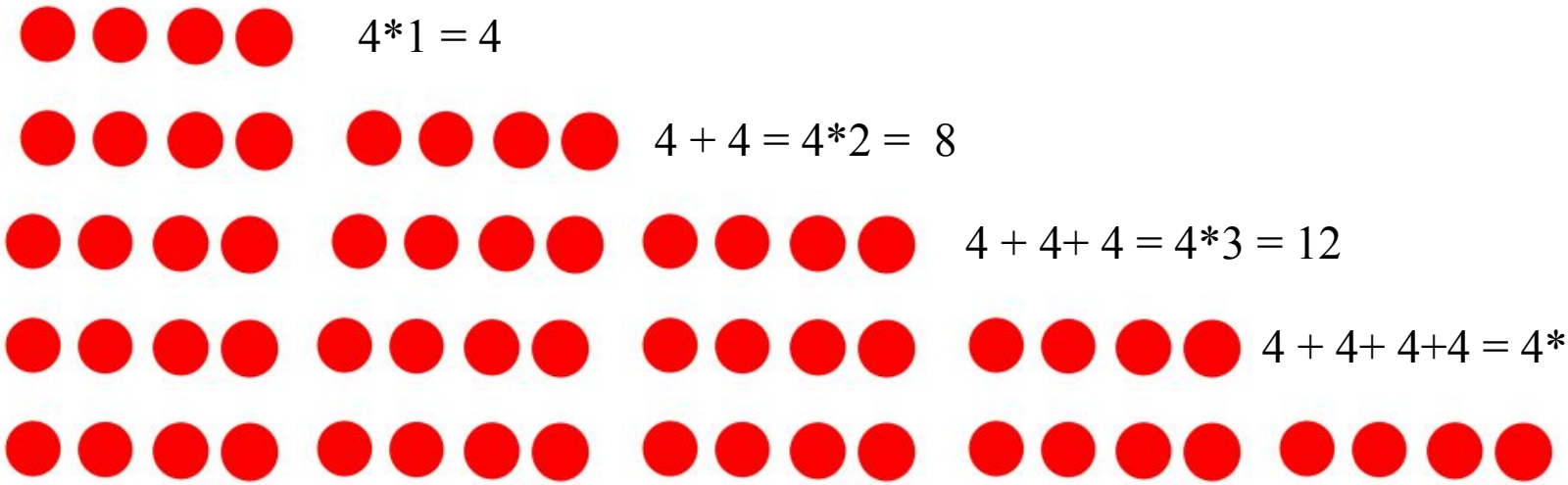

$4*1 = 4$

$4 + 4 = 4*2 = 8$

$4 + 4 + 4 = 4*3 = 12$

$4 + 4 + 4 + 4 = 4*4 = 16$

$4 + 4 + 4 + 4 + 4 = 4*5 = 20$

Работа по учебнику

№ 3

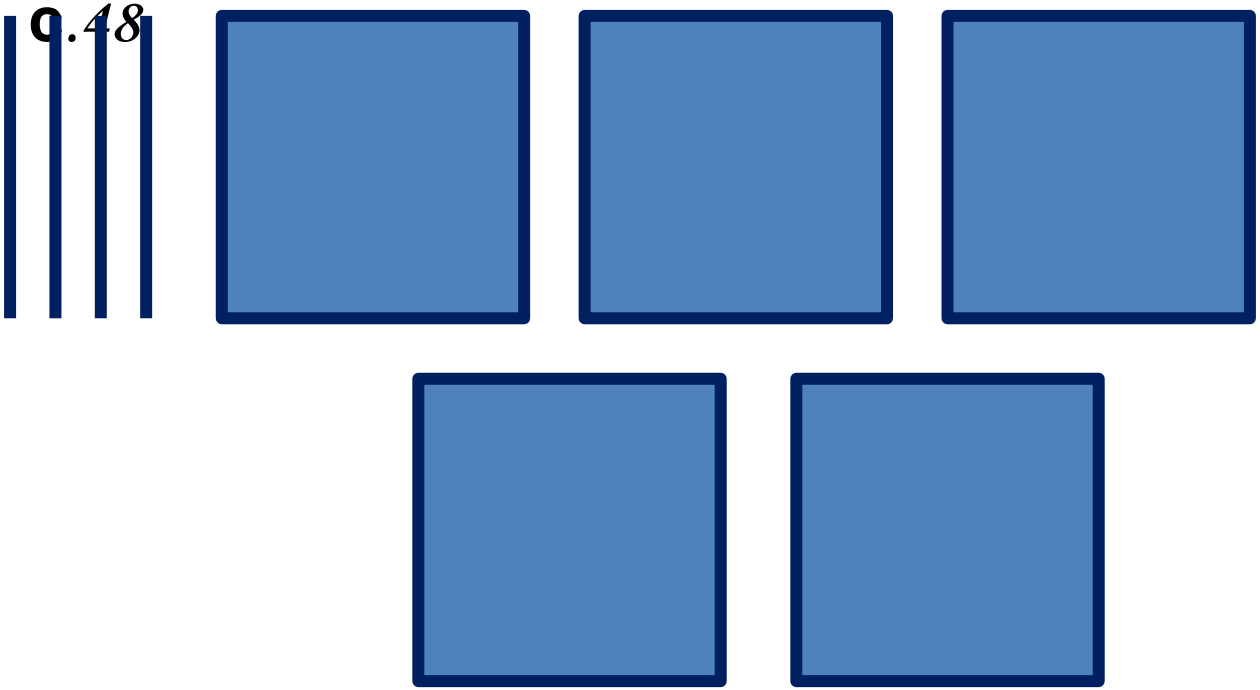

с.48

Работа по учебнику №4 с.

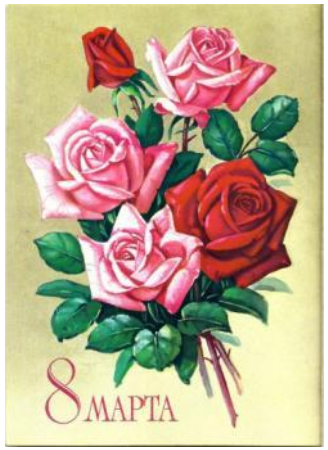

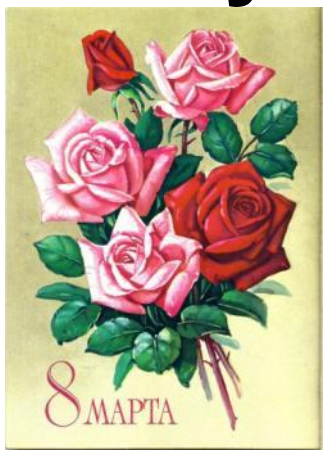

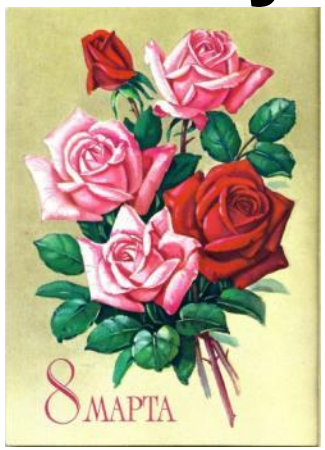

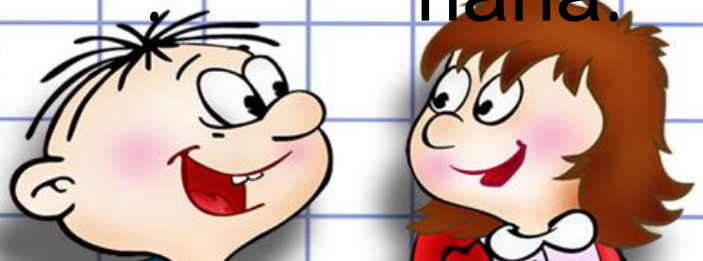

4 р. 4 р. 4 р.

$4*3 = 12$ (руб.)

Ответ: 12 рублей заплатил папа.

Работа по учебнику

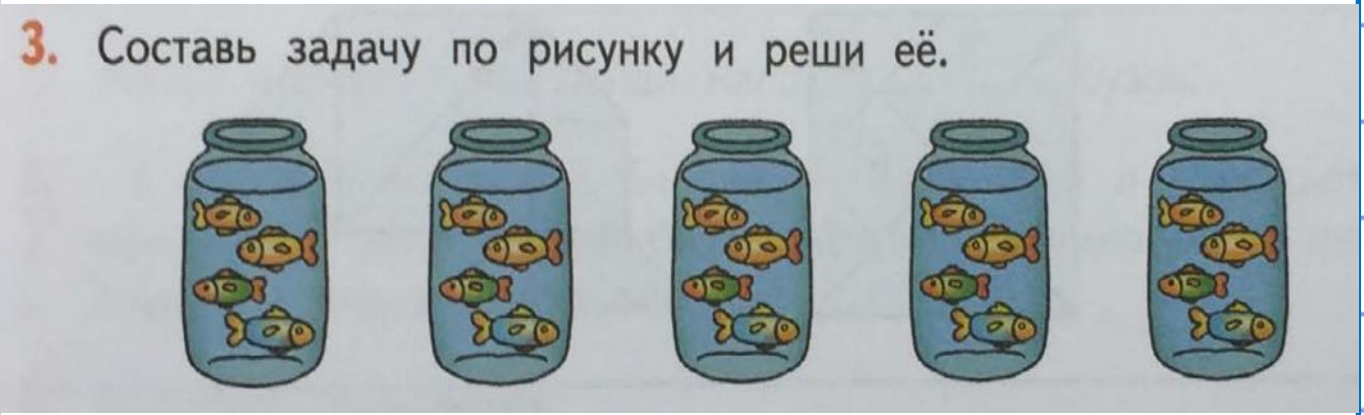

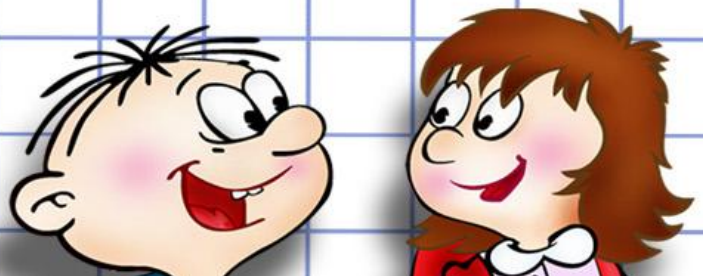

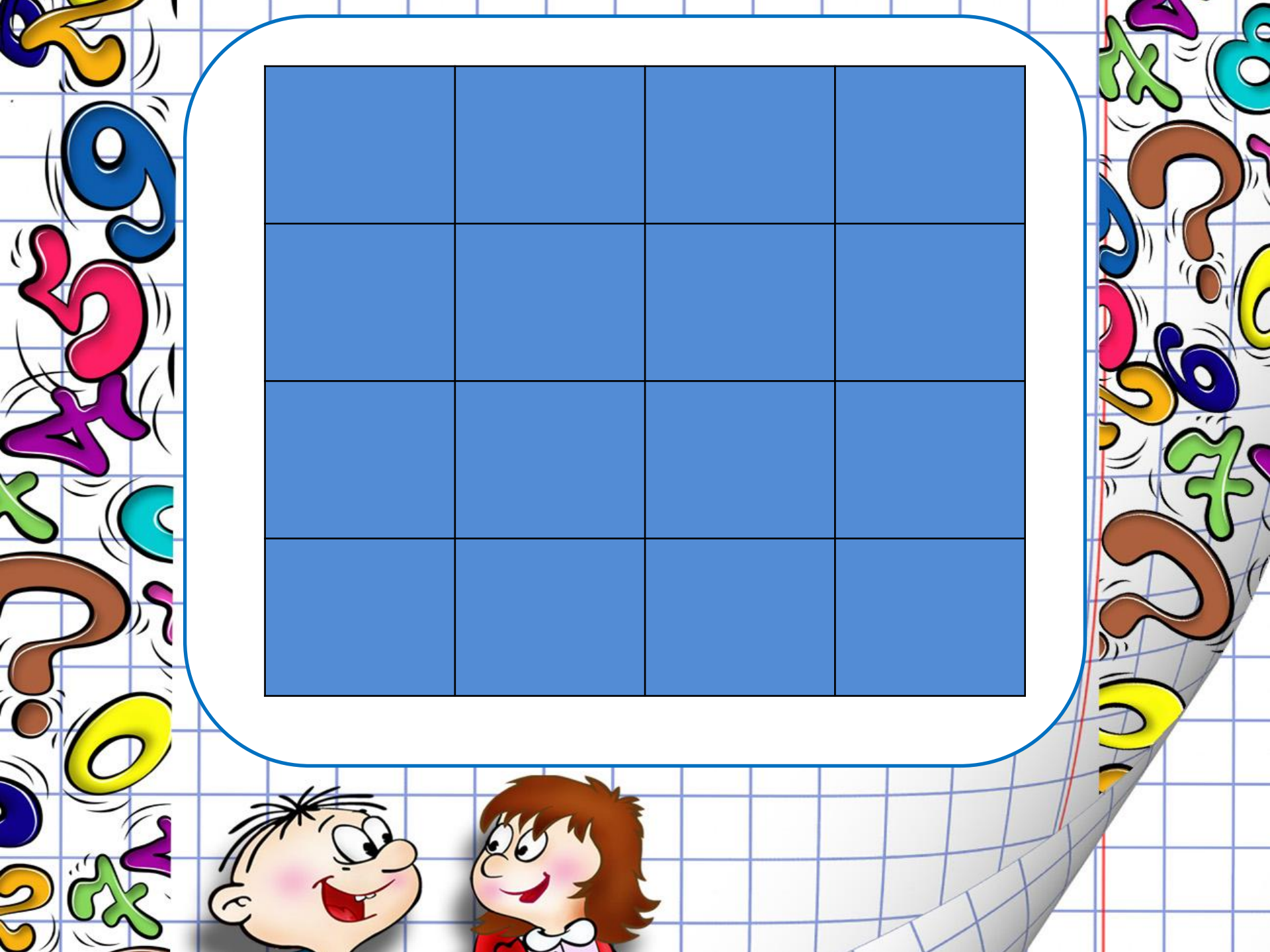

В *1* литровую банку помешается *4* аквариумных рыбки. Сколько рыбок поместится в пяти таких банках*?*

В пяти банках по *4* аквариумных рыбки. Сколько всего рыбок *?*

Самостоятельная работа с. *49*

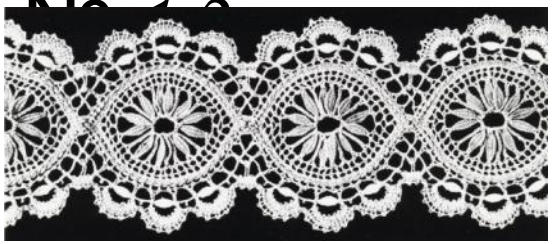

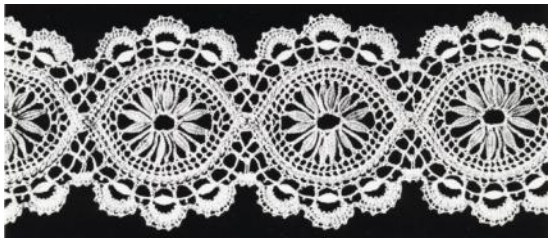

4 дм

4 дм

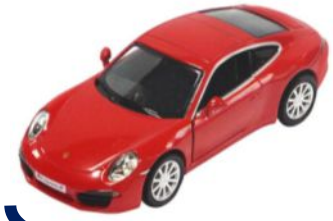

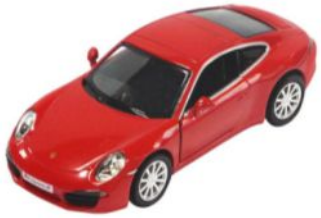

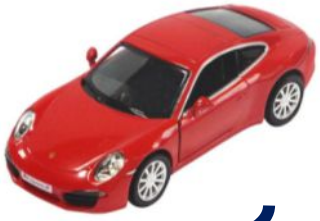

4 к.

4 к.

4 к.

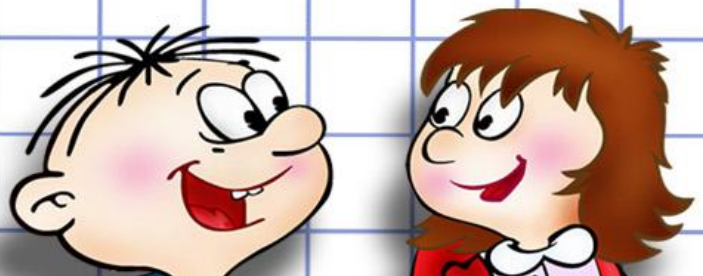

Молодцы!!!

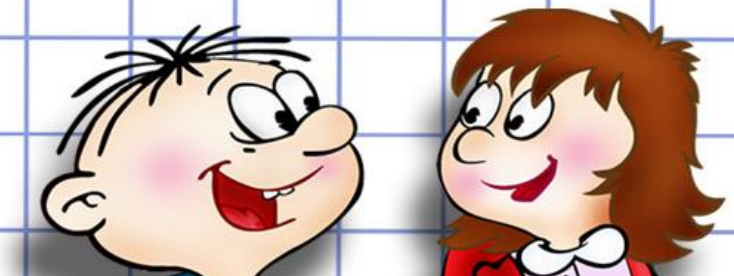