Составь задачу по чертежу

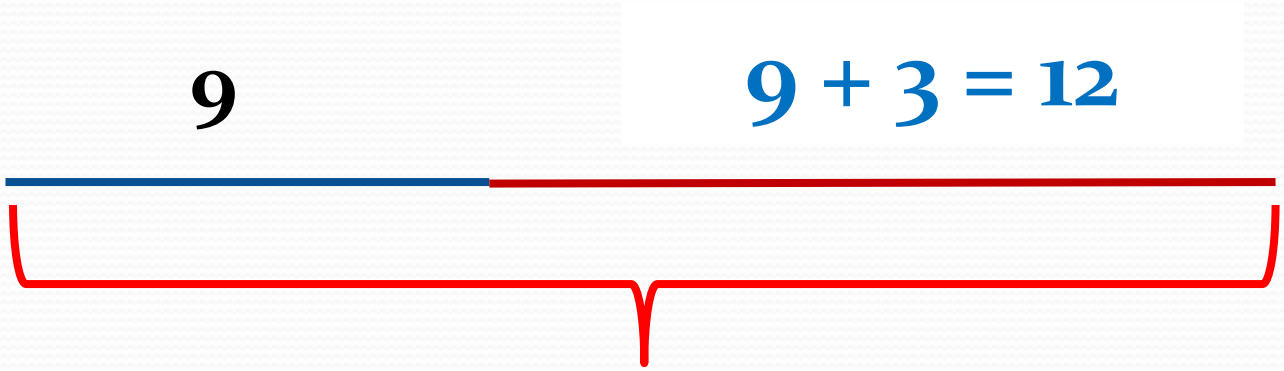

9 + (9 + 3)= 21

14

14 : 2 = 7

14 + 14 : 2=21

Задача стр. 43 № 4

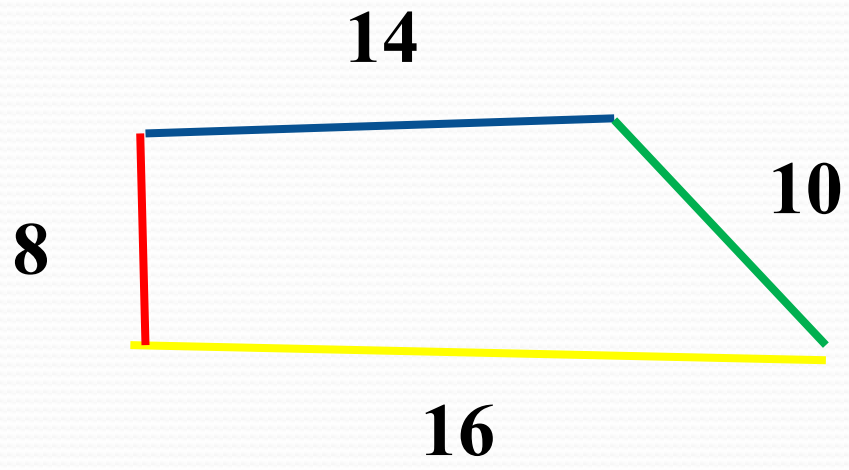

P=‘ 14+10+16+8=48 (см)

Задача стр. 43 № 4

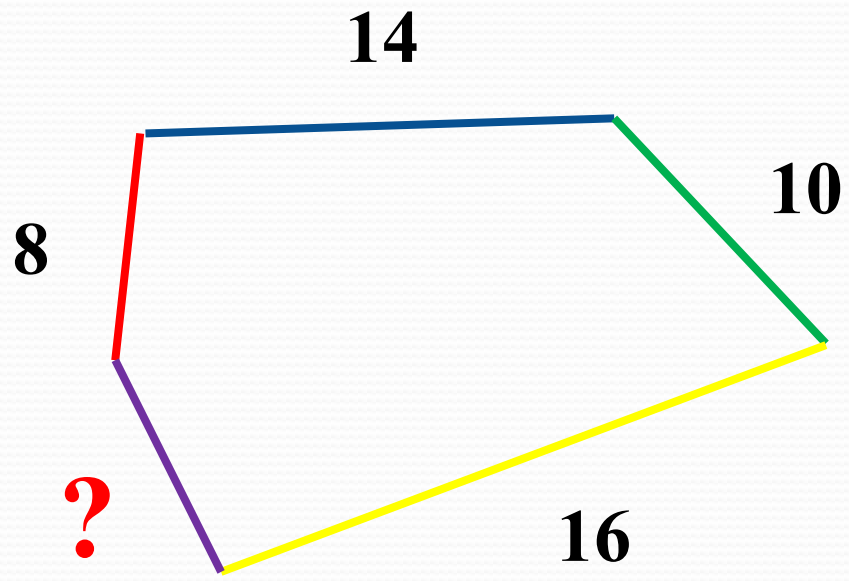

P=55

Оставь задачу по краткой записи

цена	количество	стоимость
8	3	?
10	7	?
?	5	15
2	?	20

Составь задачу по схеме

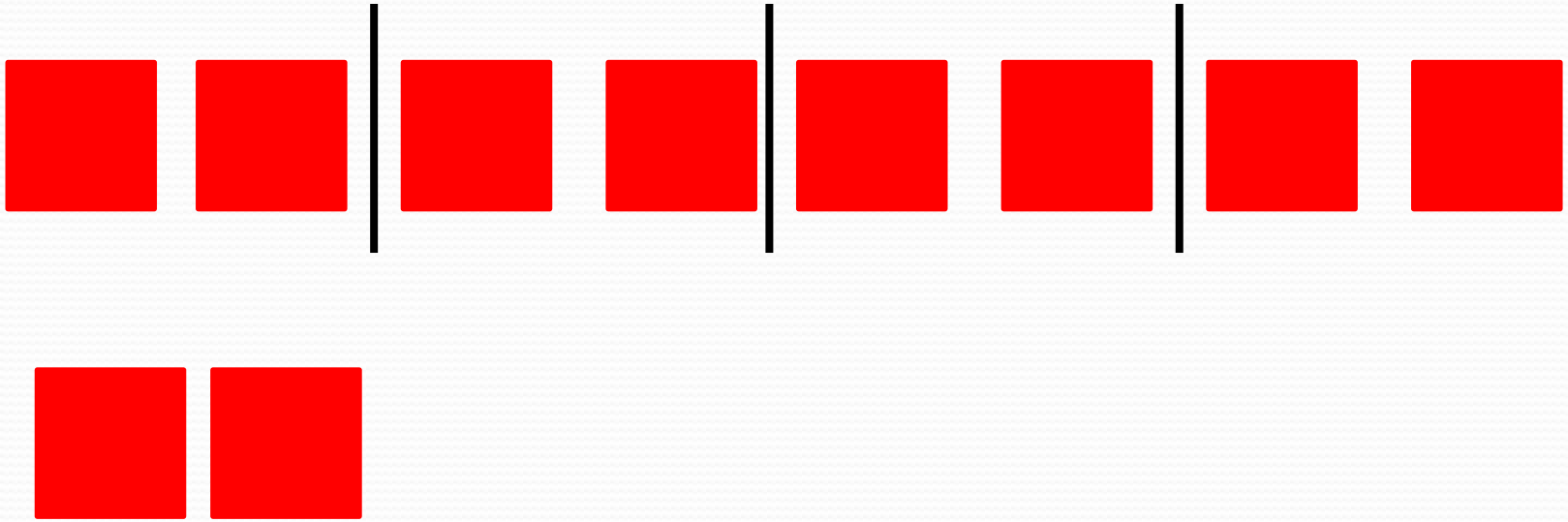

$$8 : 4 = 2$$

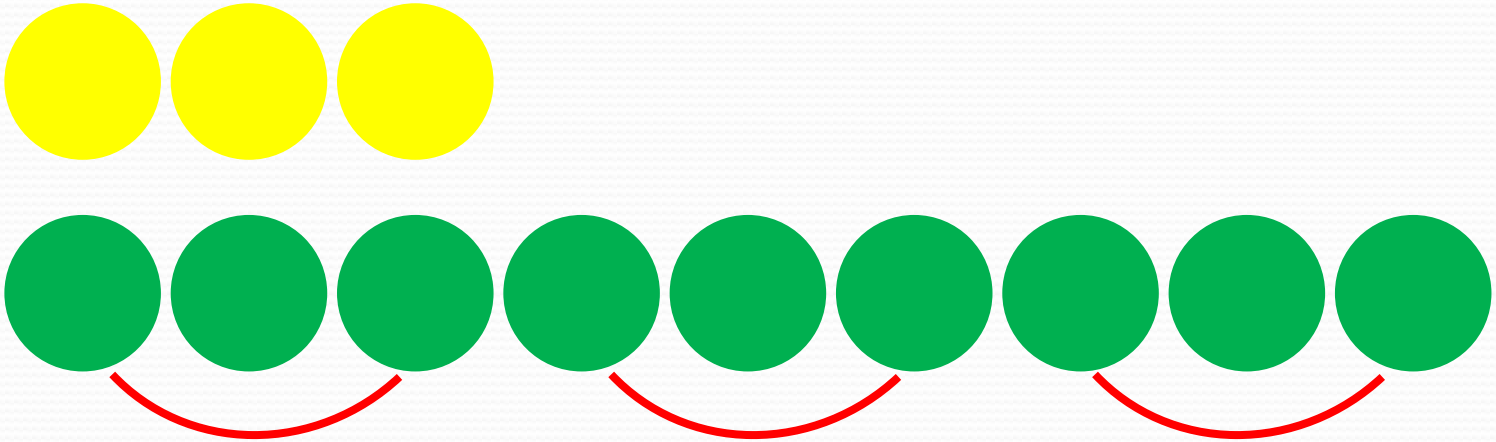

9 : 3= 3

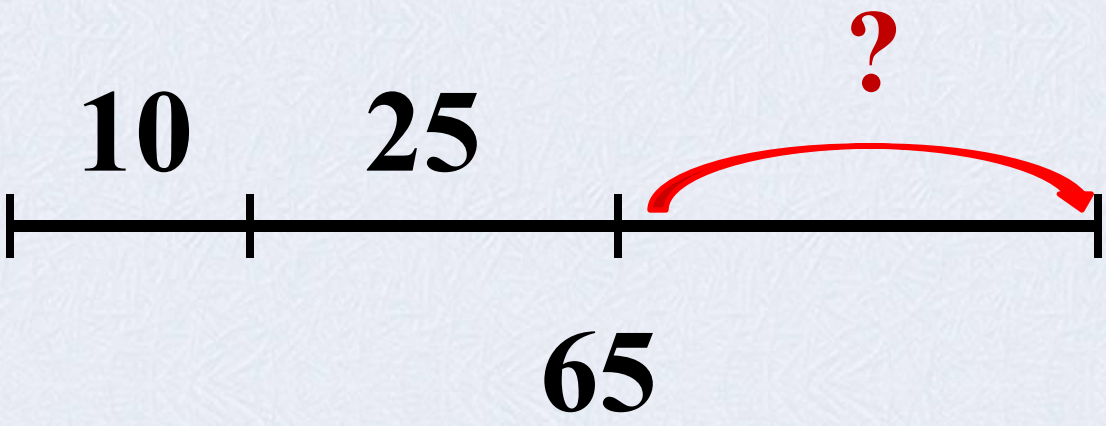

65 – (10+25)= 30

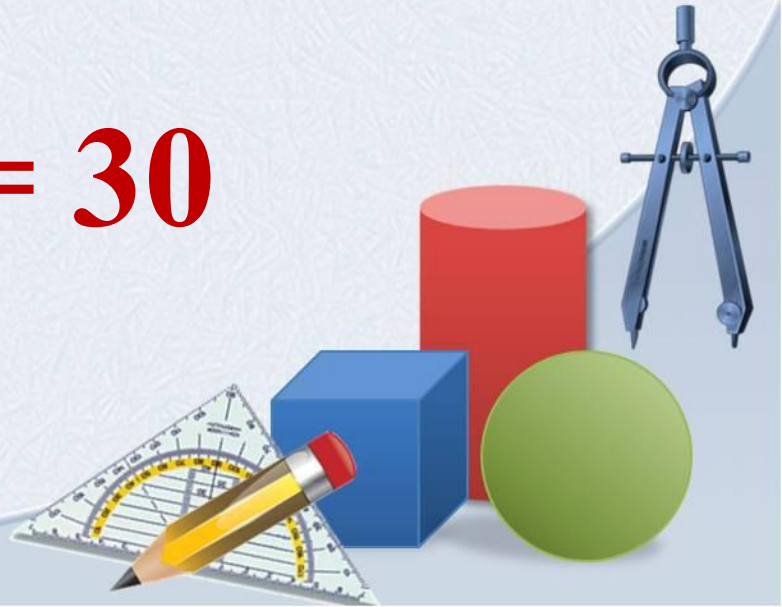

1 + 2 = ВСЕГО

3 ?,в 4 раза б.

?

3 + 3x4 = 15

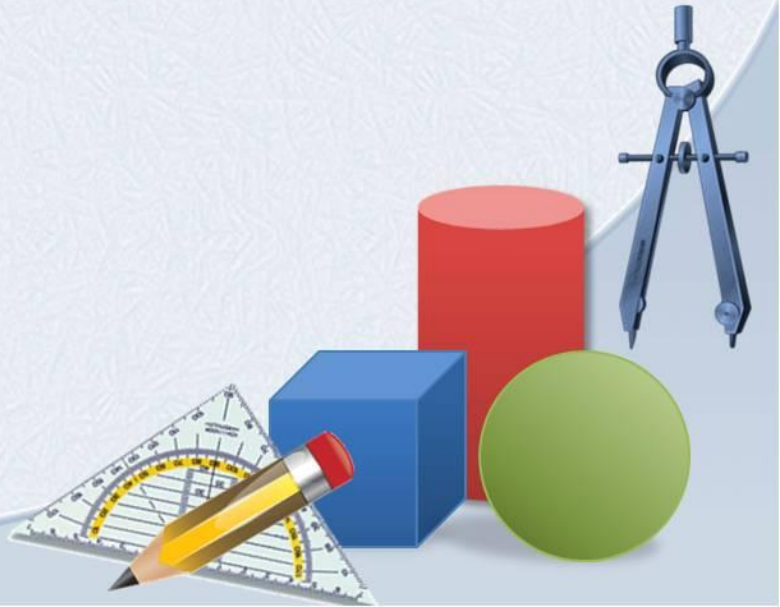

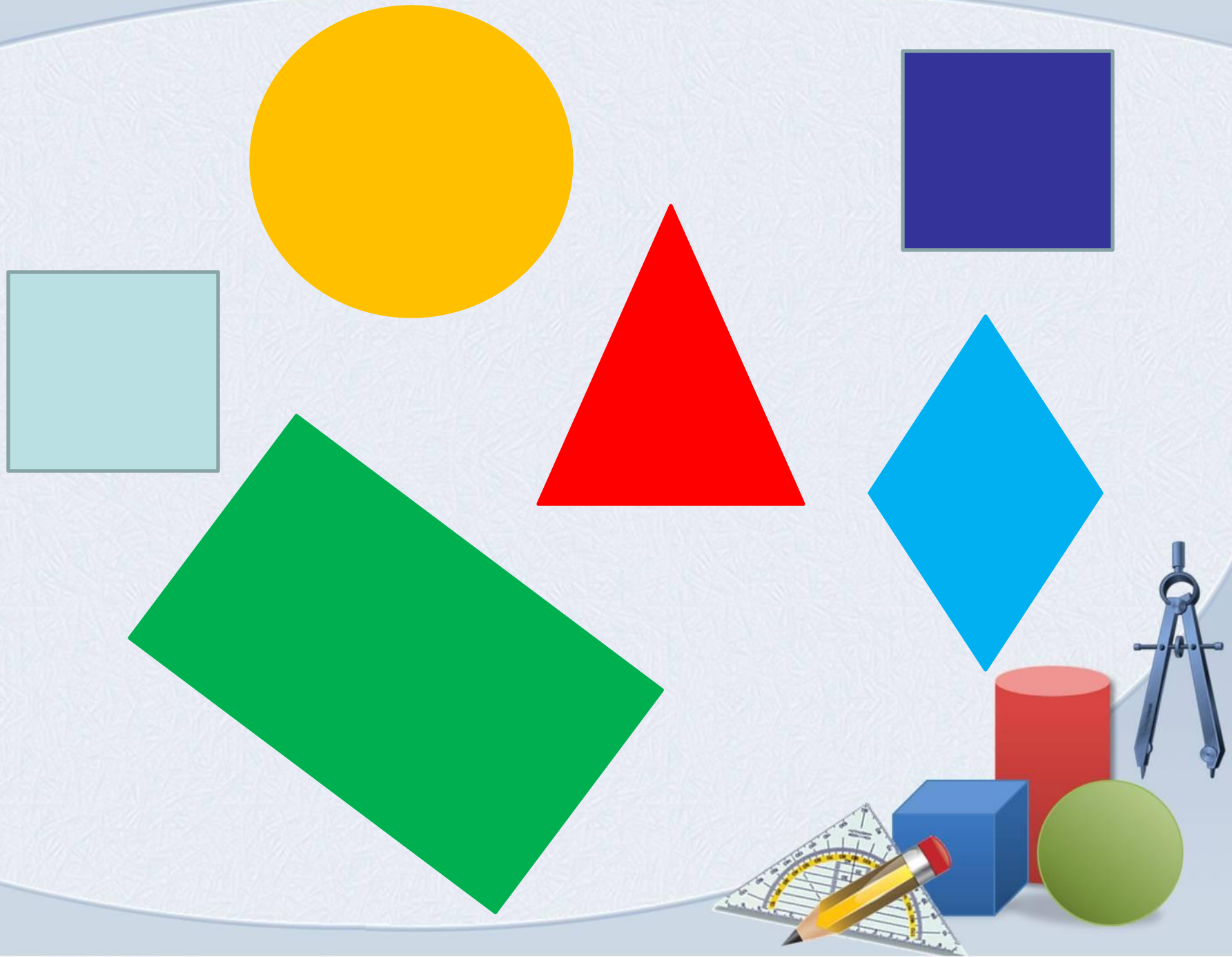

Р=(д + ш) х 2

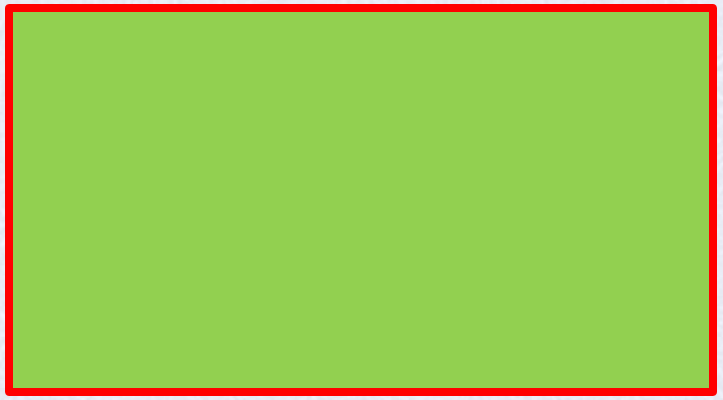

4см

8см

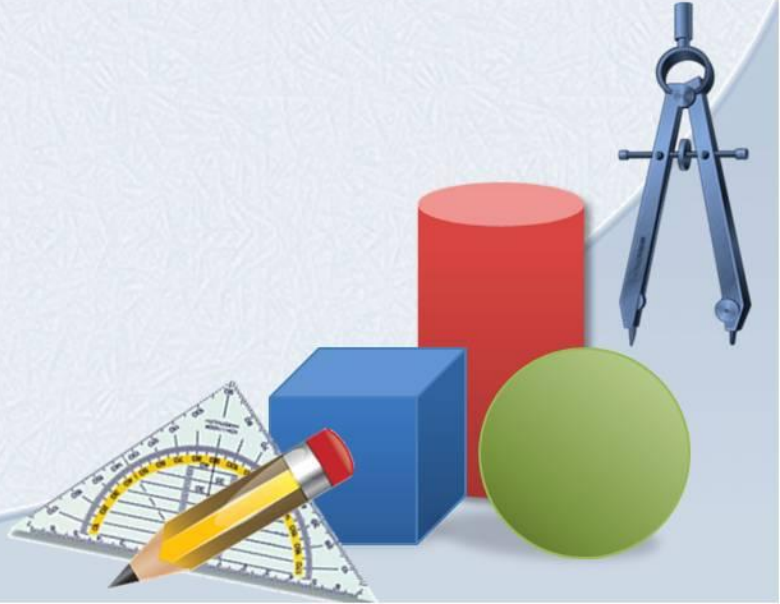

площадь

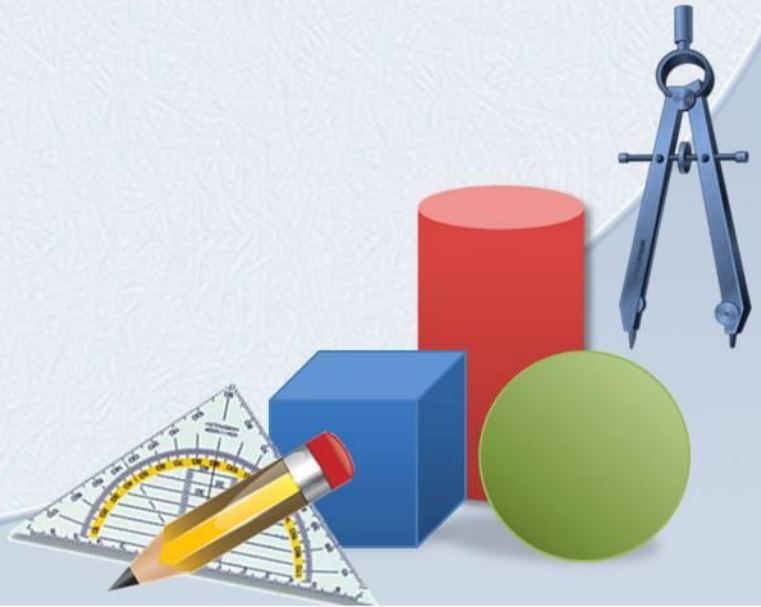

Р = (д + ш) х 2

- Длина – 6 см
- Ширина – 6 см
- Р=?

Р=(6 + 5) х 2=22 (см)

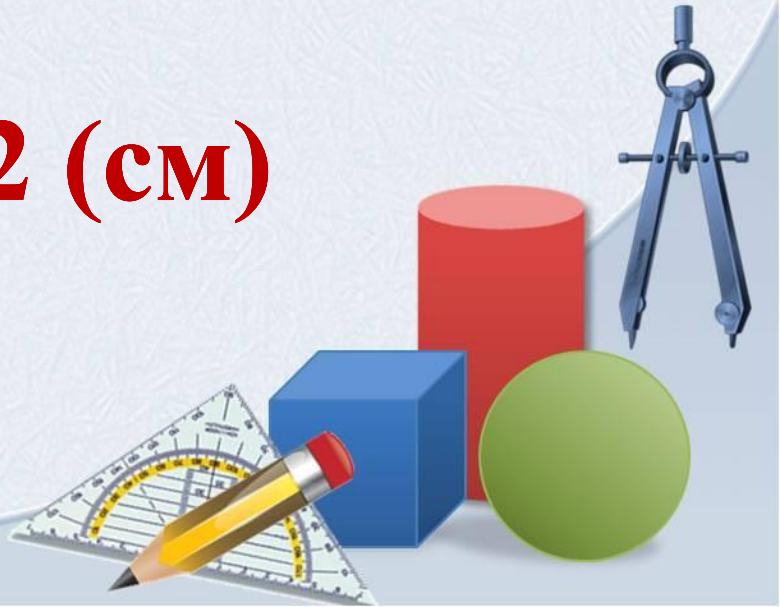

	72	56	48	64

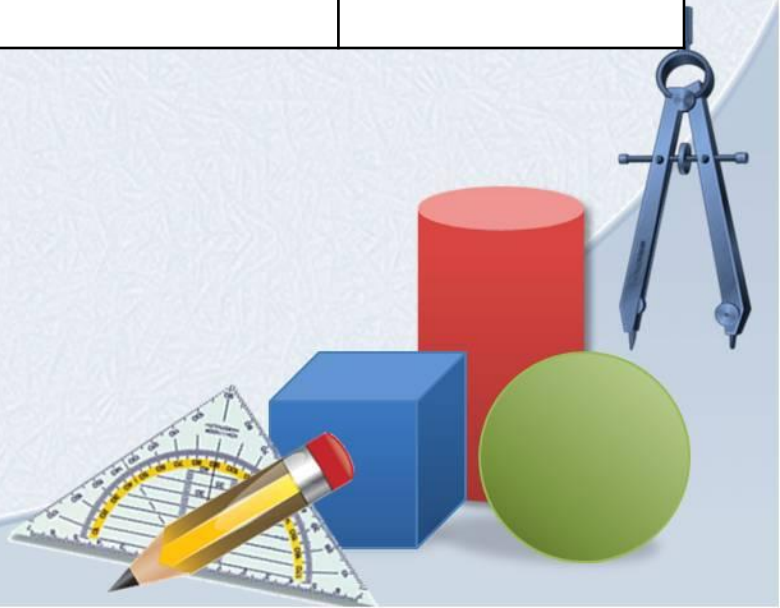

	12	20	28	36

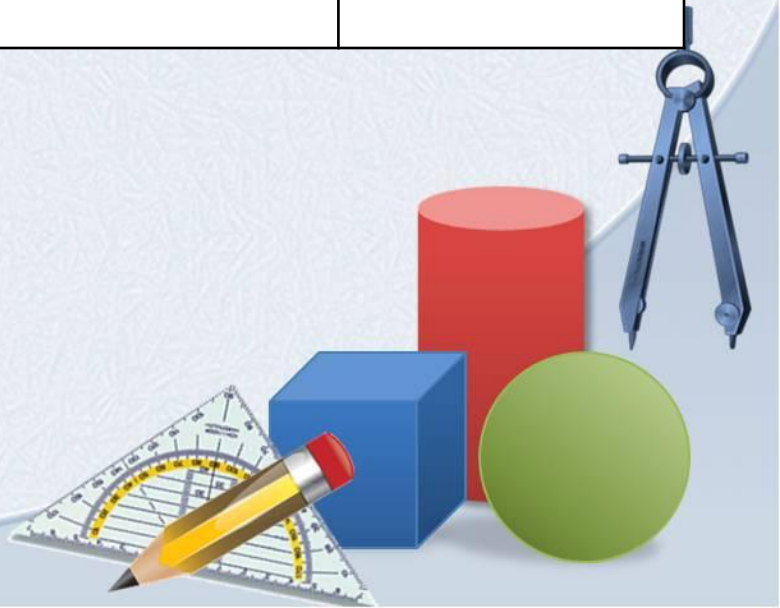

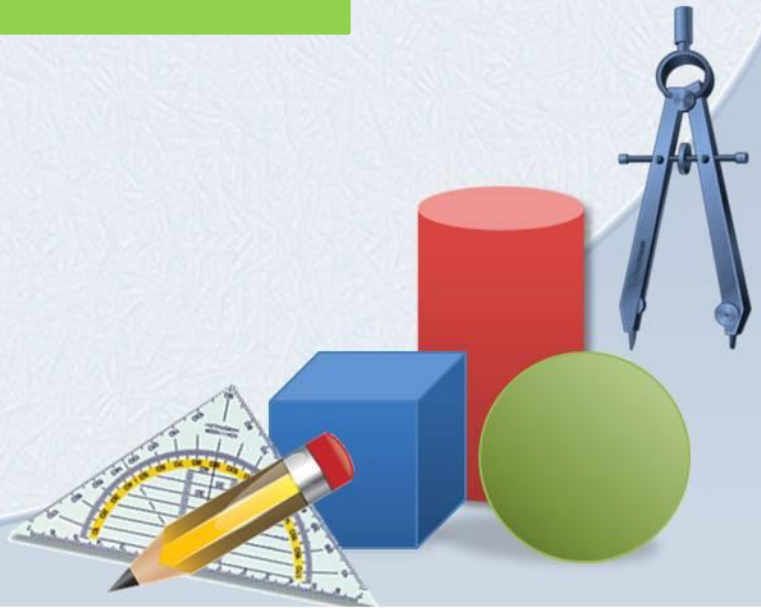

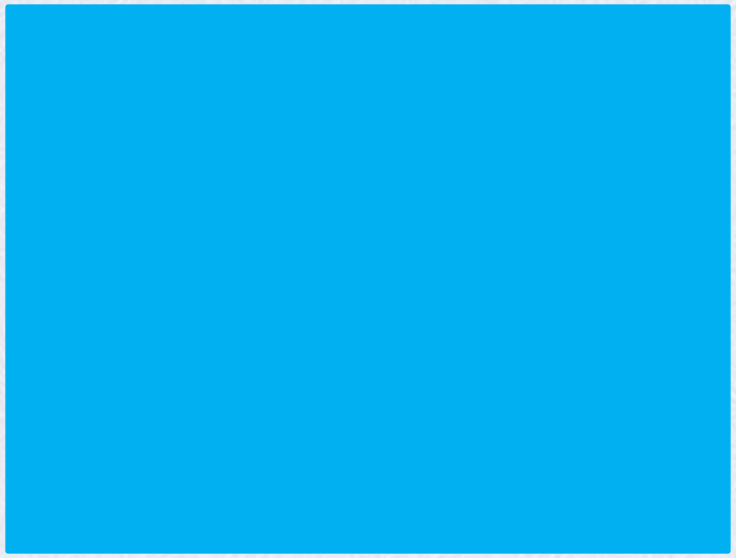

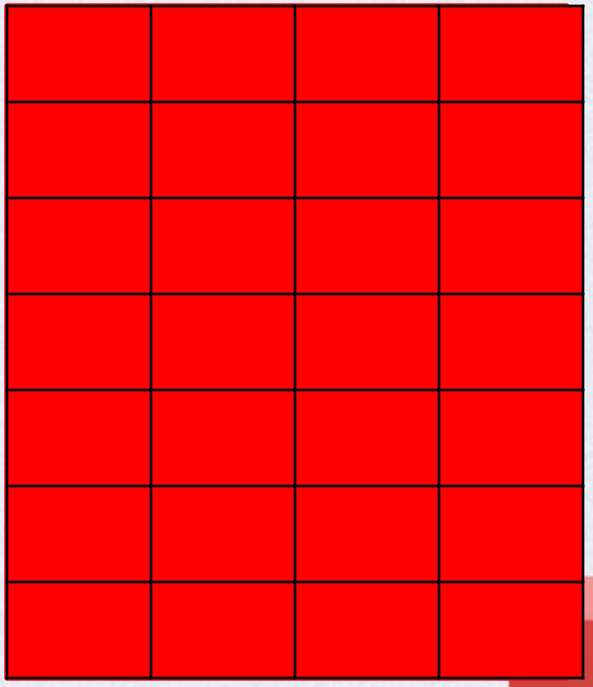

(80:8)х5=50 (руб.)

Количество наборов	Цена 1 набора	Стоимость
8	одинаково	80
5		?

60 : (80:8)=6 (н.)

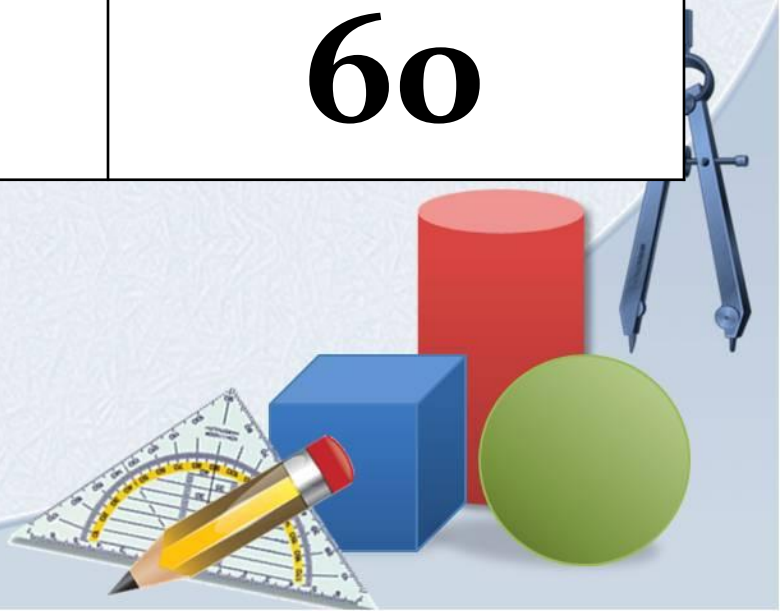

Количество наборов	Цена 1 набора	Стоимость
8	одинаково	80
?		60

240 : 3 x 5 = 400 (кг)

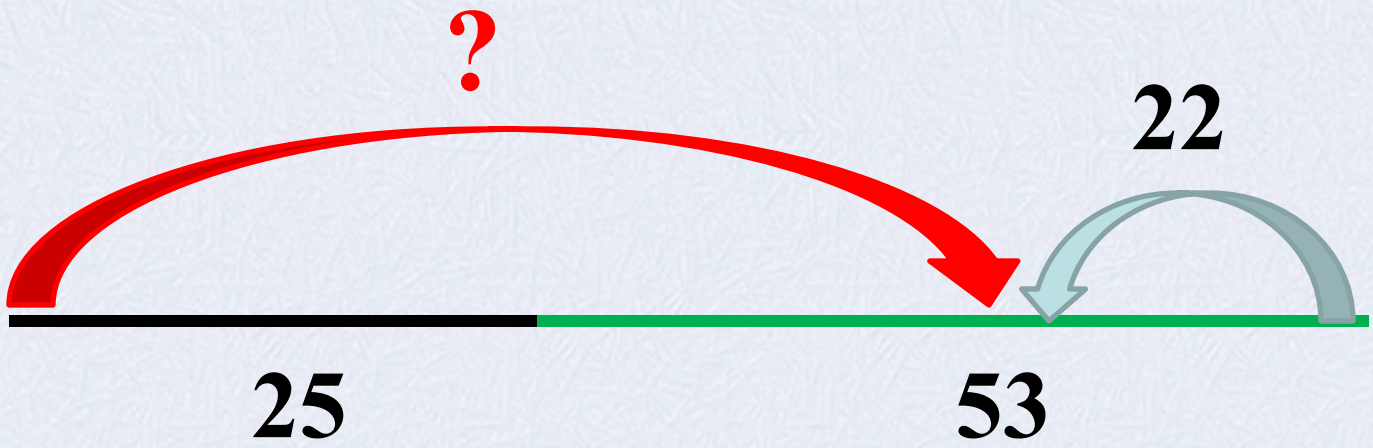

Количество коробок	Кг в 1 коробке	Количество килограммов
3	одинаково	24
5		30
7		?

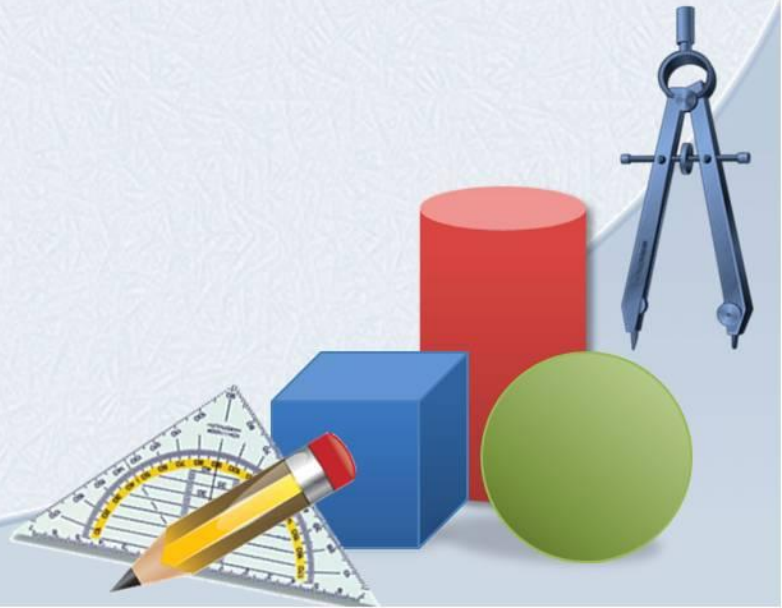

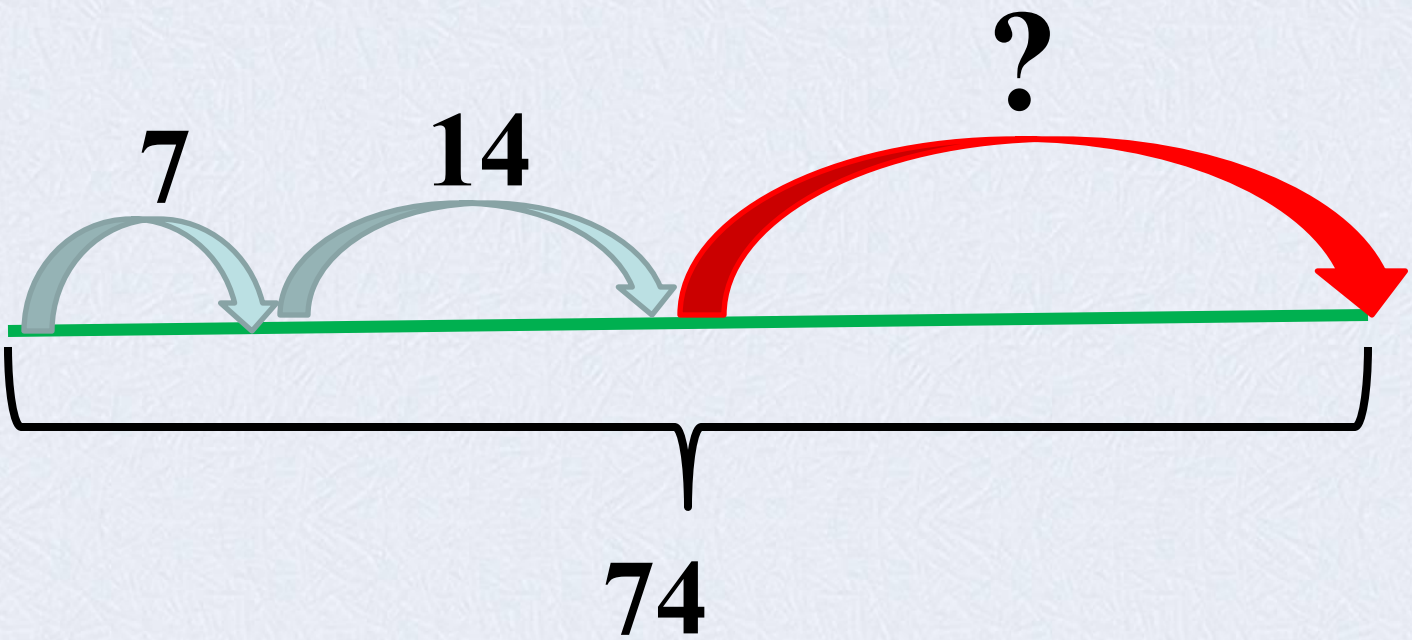

$$(25+53) - 22 = 56$$

$$53 + (25 - 22) = 56$$

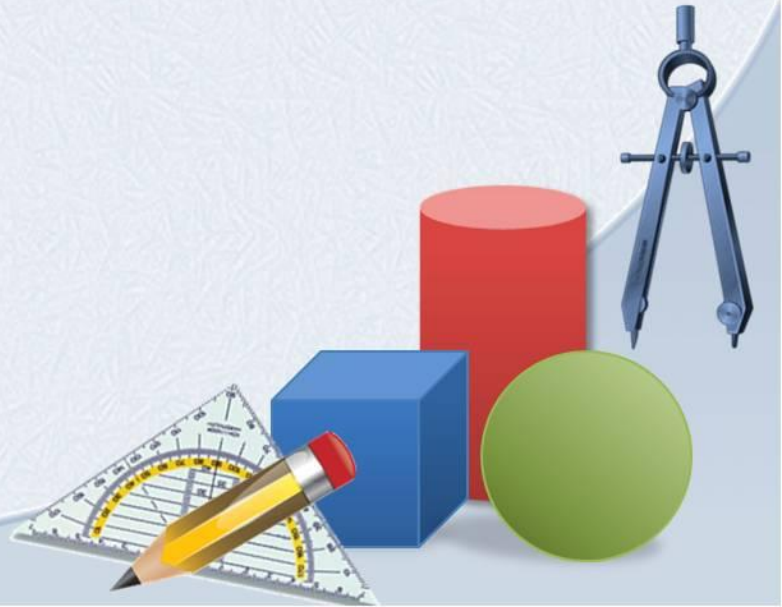

$$74 - 7 - 14 = 53$$

$$74 - (7 + 14) = 53$$

Найти площадь и периметр

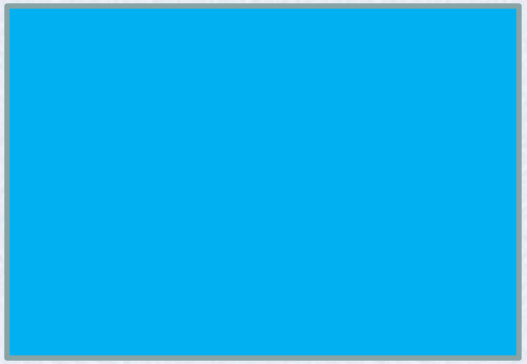

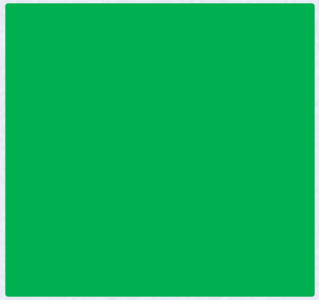

5

6

- 6x5=30 (кв.см)
- (6+5)x2=22 (см)

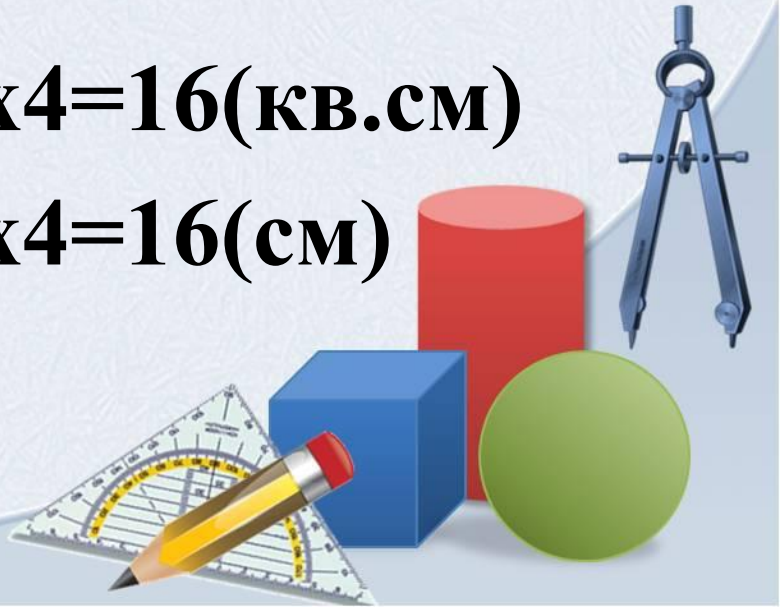

4

- 4x4=16(кв.см)
- 4x4=16(см)

30 :

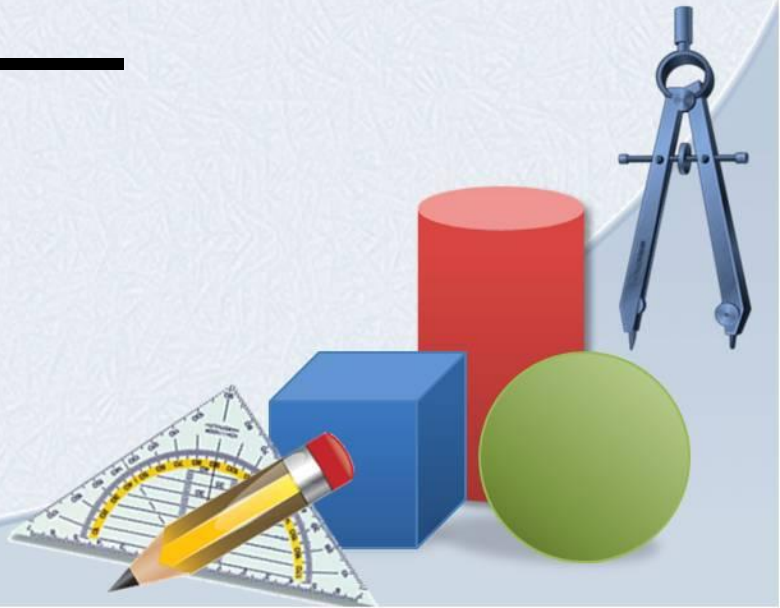

6 = 5 грибов

- Коля 5
- Дима 5 x 2 = 10
- Саша 5 x 3 = 15

5 + 10 + 15 = 30

Составить обратные задачи

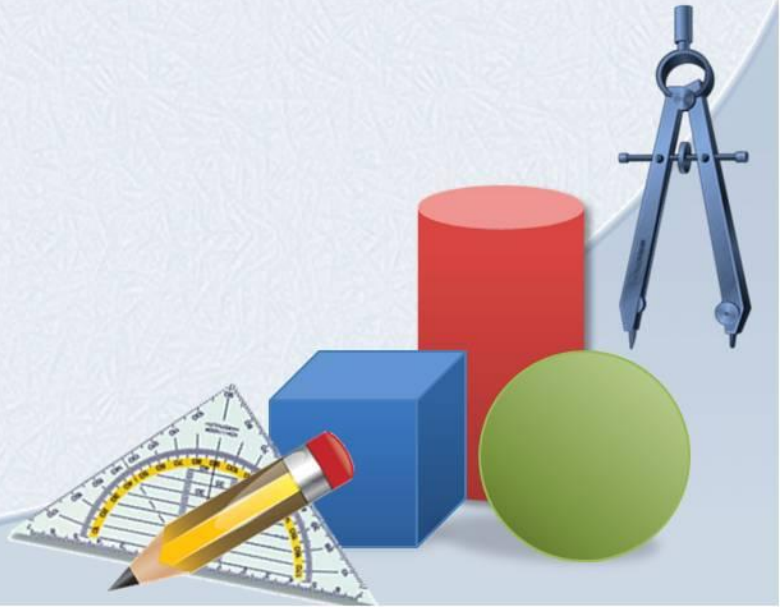

Масса 1 банки	Количество банок	Масса всех банок
?	4 шт	12 кг

3 х 4 =12 кг

12 : 4 = 3 кг

12 : 3 = 4 шт

36 – 24 = 9 (раза)

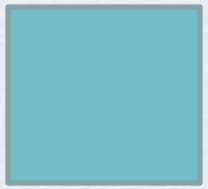

Р 1 = 8 см , а = ?

2

• 2 х 2 = 4 (кв.см)

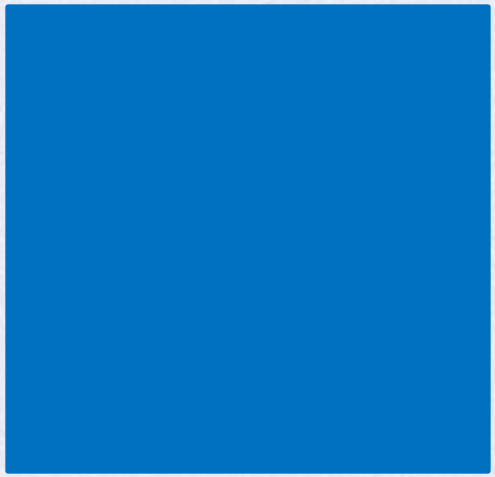

Р 2 - 24 см, а = ?

6

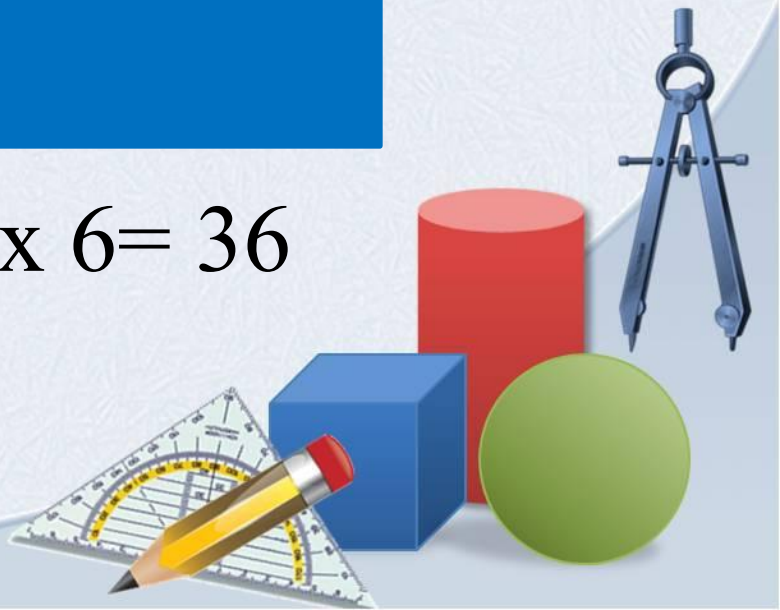

• 6 х 6= 36

64:(72:9)=8 (р.)

Количество блокнотов	Цена	Стоимость
9	одинаково	72 р.
?		64

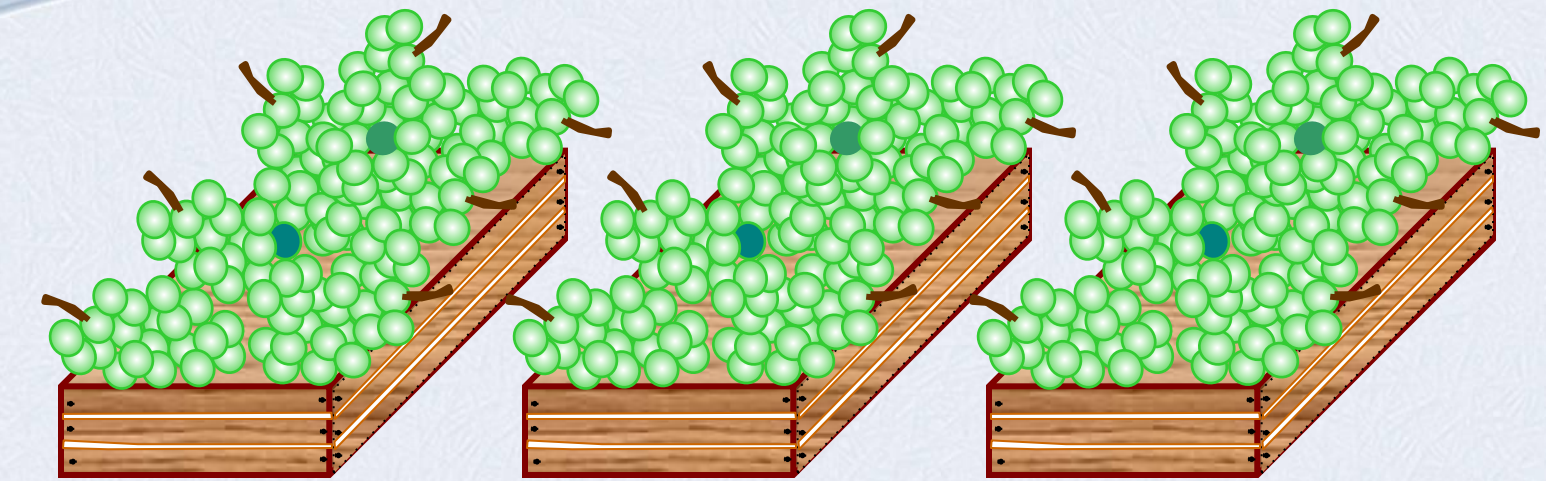

6

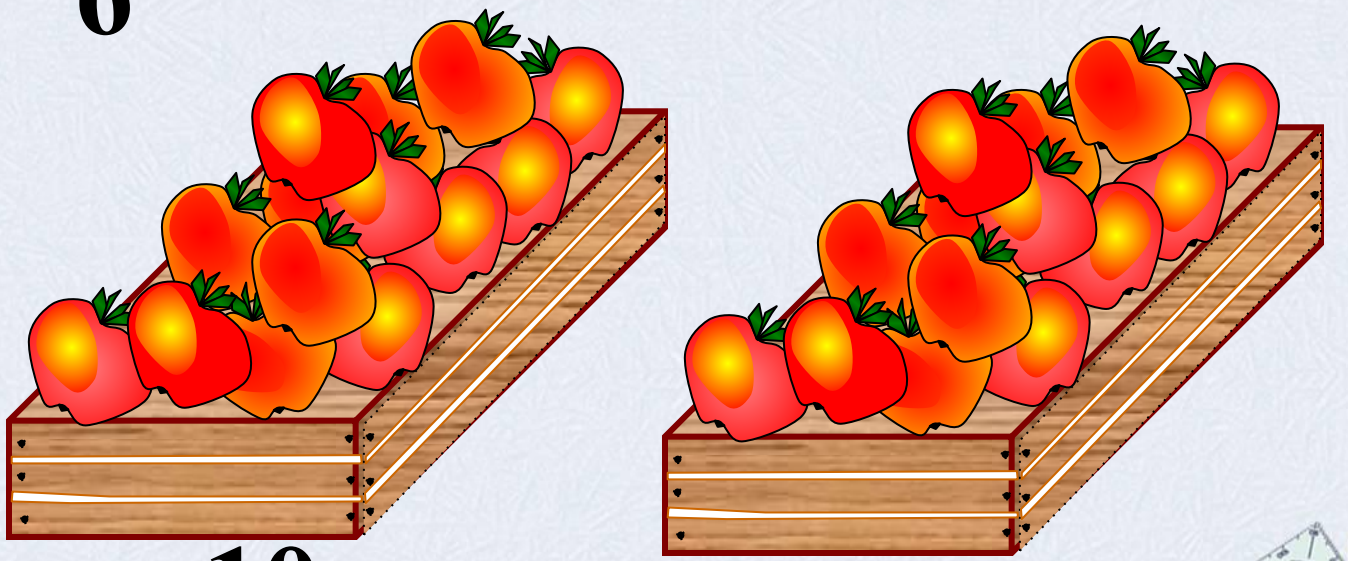

10

?

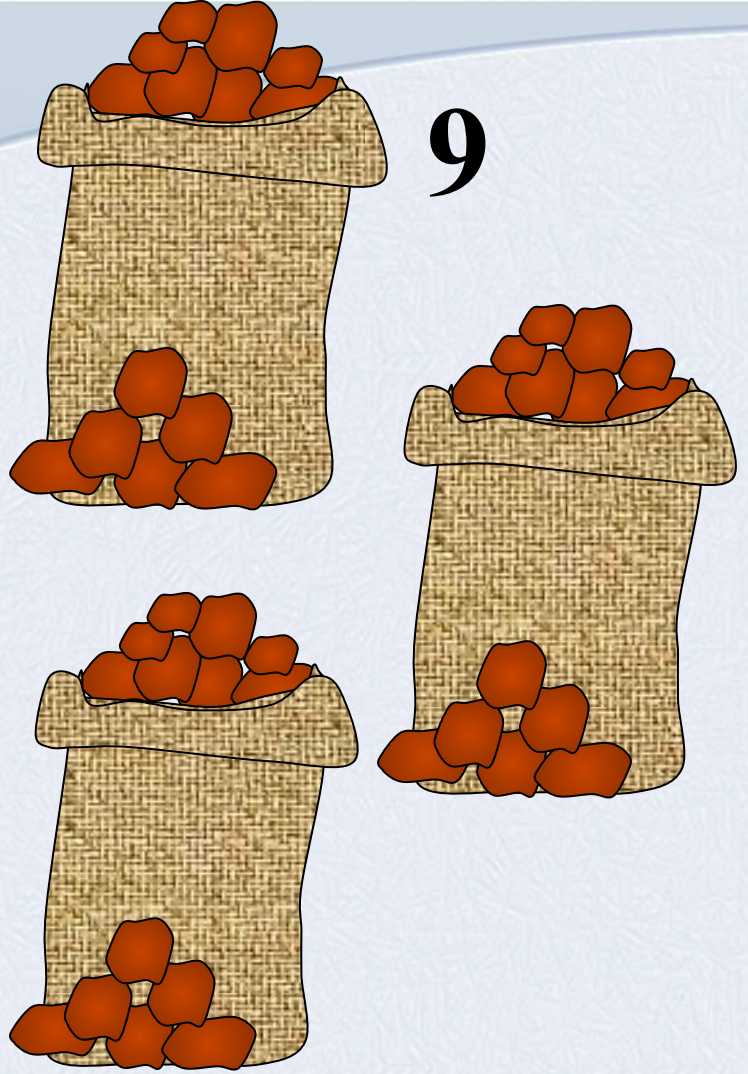

9

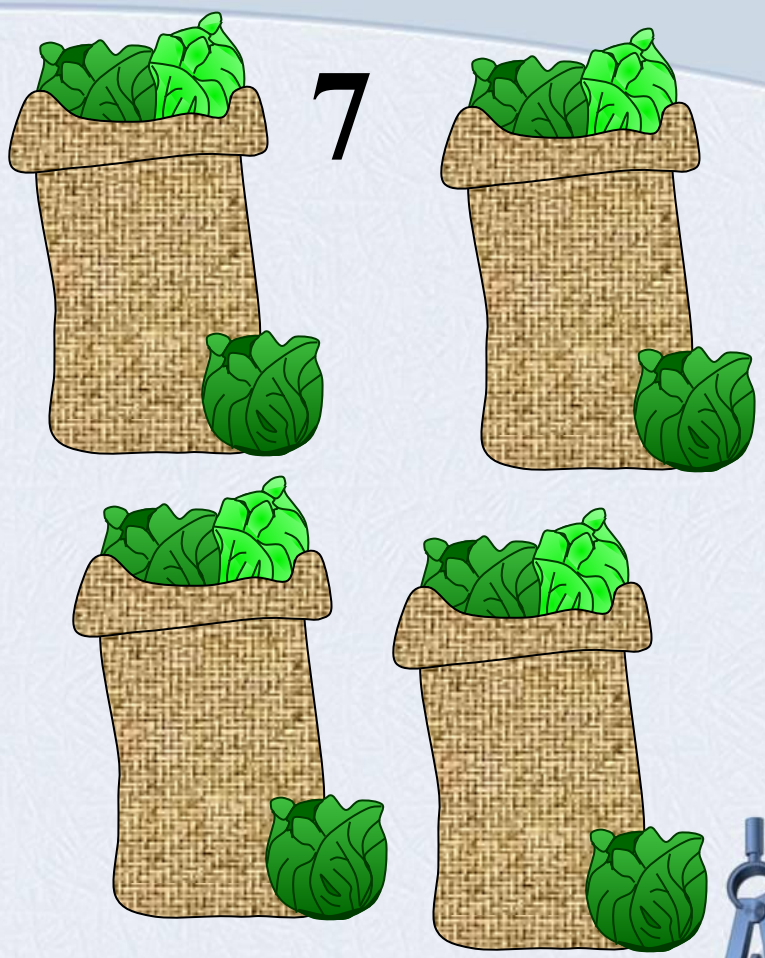

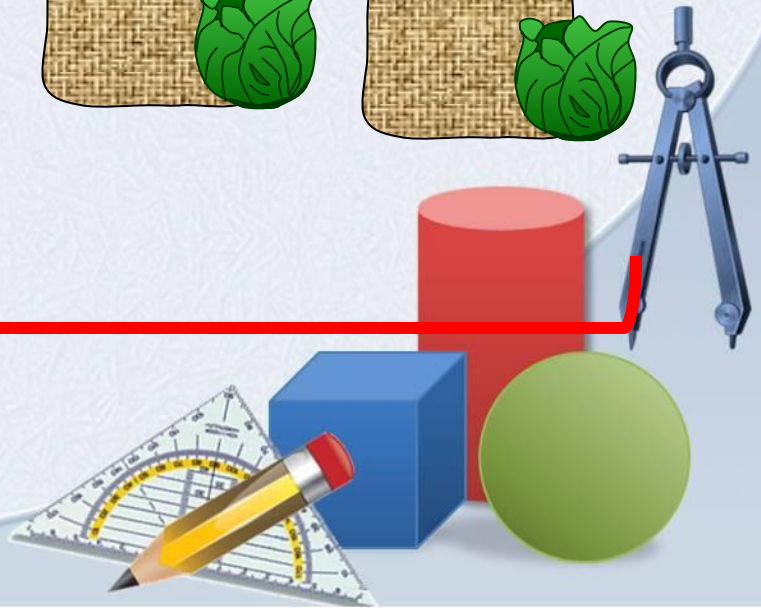

7

?

Найти площадь АВСД

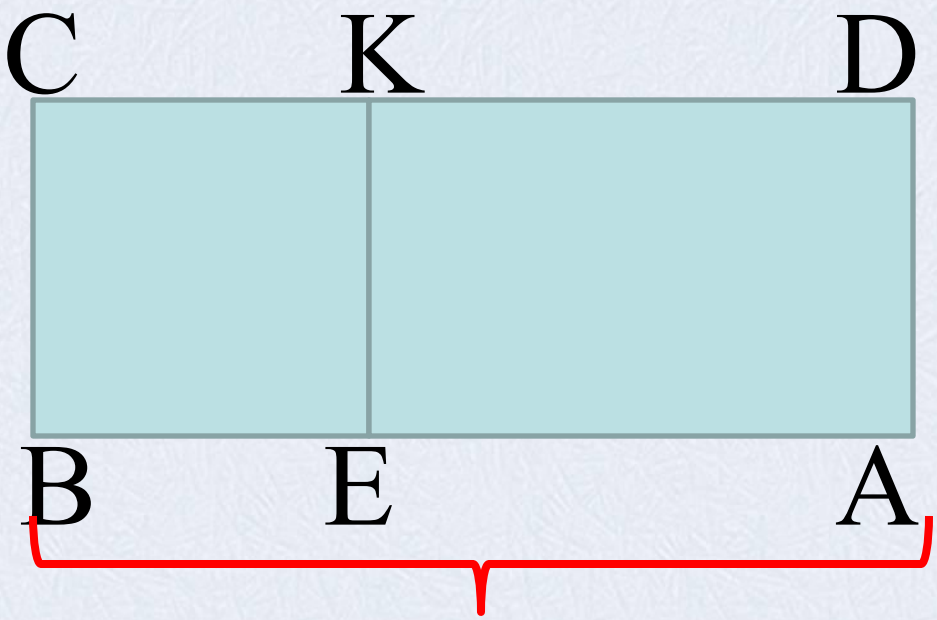

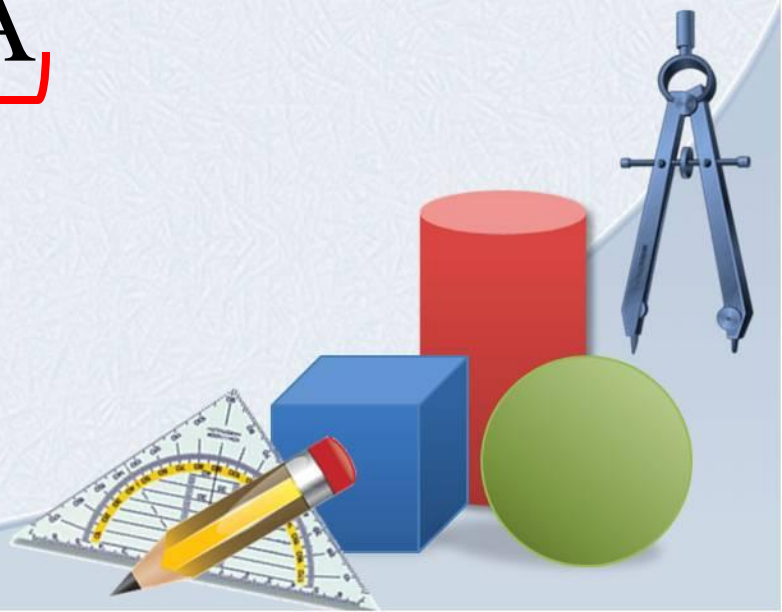

Ч : ч

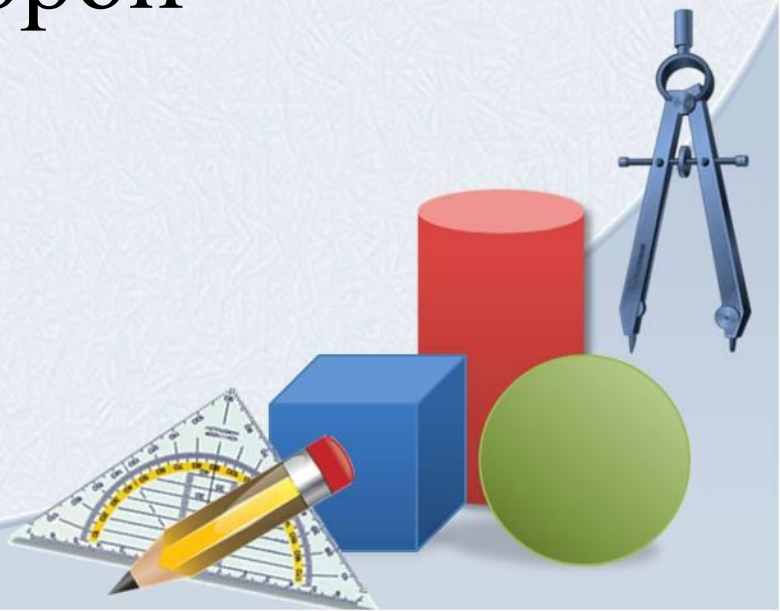

1 – 27

11 - ?, на 18 меньше

Во ? раз

1)27 – 18 =9 - во второй

2)27 : 9 = 3 (раза)

Ч - ч

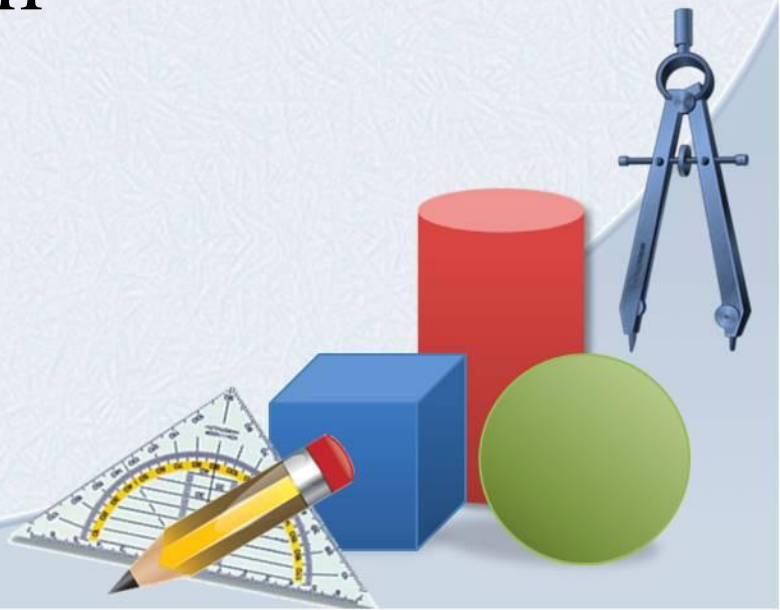

1 – 9

11 - ?, в 5 раз больше

На ?

1) 9 х 5 = 45 - во второй

2) 45 – 9 = 36

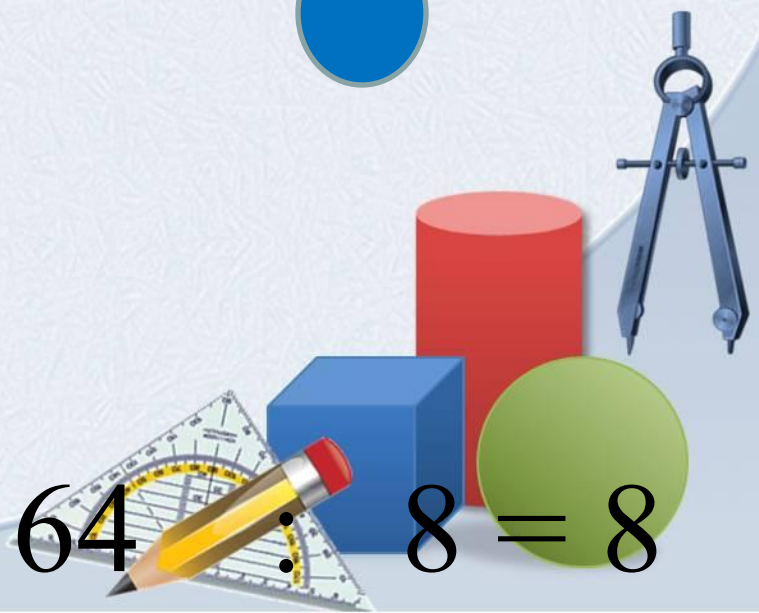

17 ● 26 = 43 ●

7 ● 8 = 56 ●

27 ● 3 = 9 ●

63 ● 28 = 35 ●

64 : 8 = 8

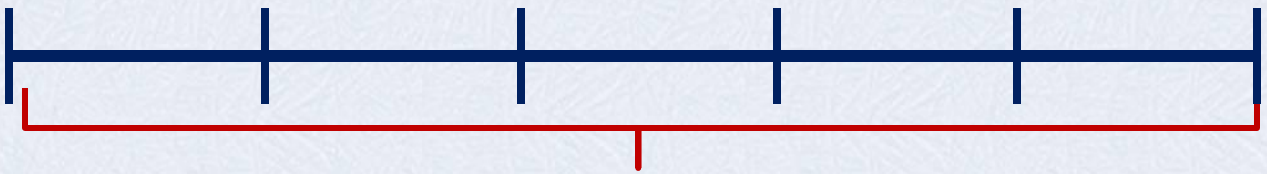

$$\frac{1}{5} - ?$$

40

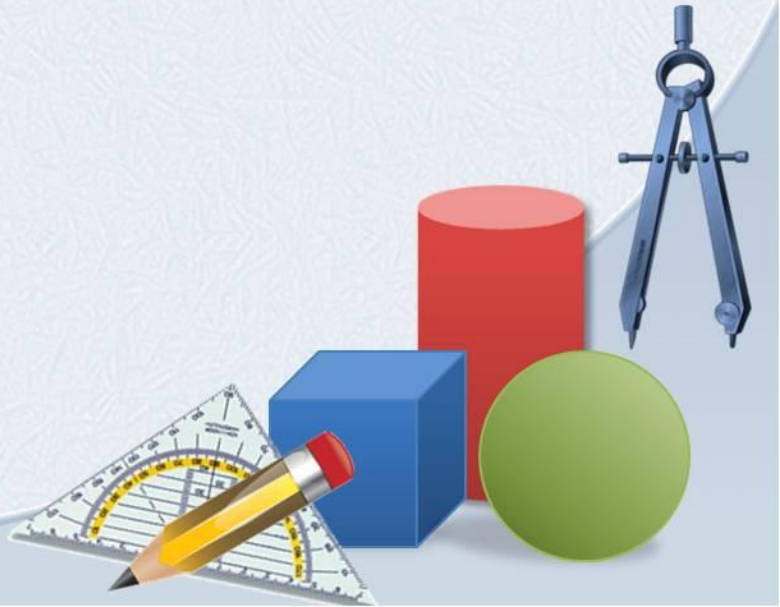

$\frac{1}{4}$ Это 7 дм

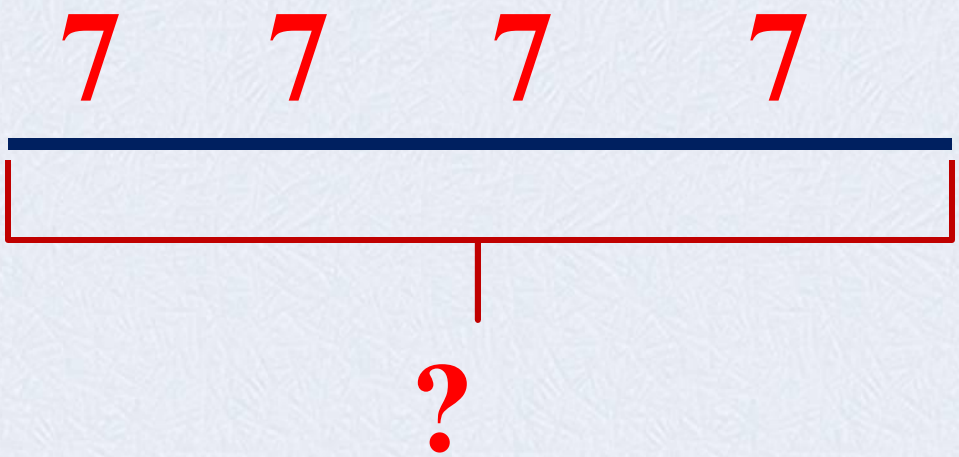

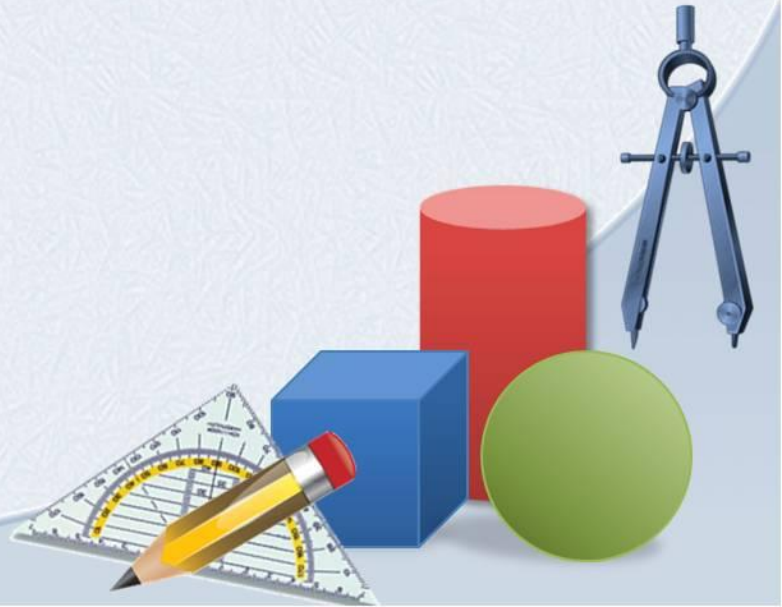

Составь задачу по таблице

Количество коробок	Масса конфет в одной коробке	Масса конфет во всех коробках
5	6	35
3	=	?

35 : 5 = 7(кг) – в одной коробке

24 : 4 = 6

7 х 3 = 21(кг) – в трёх коробках.

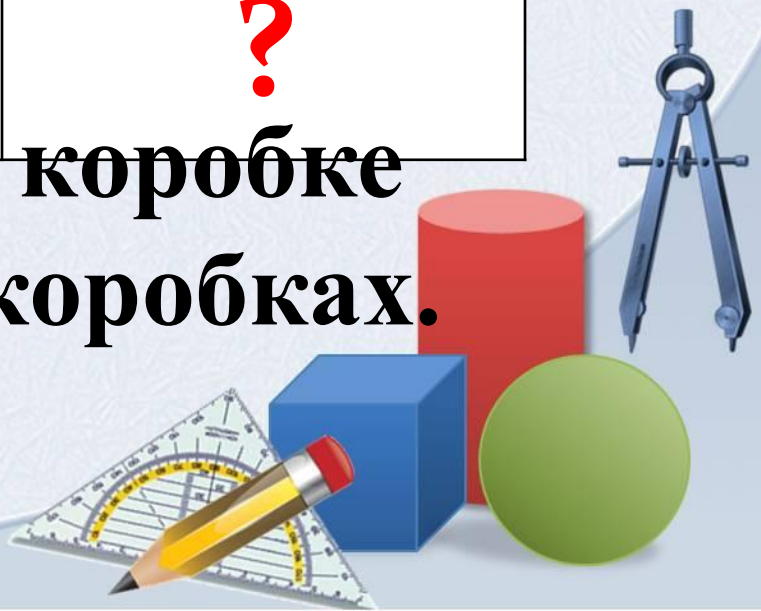

- На три платья расходуют 12 метров ткани. Сколько метров ткани израсходуют на 6 таких платьев?

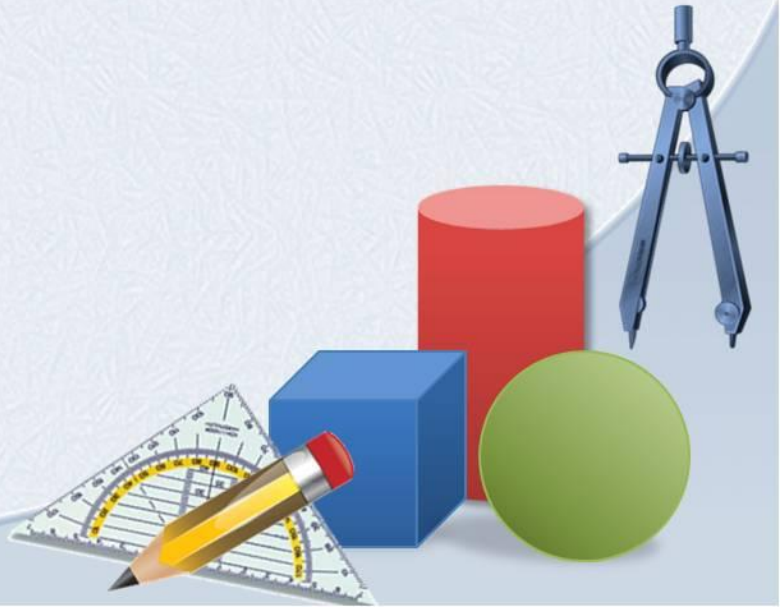

- В трёх блокнотах 27 листов. Сколько листов в 7 таких блокнотах?

Исправь ошибку

- 6x4=24
- 5x9=45
- 36:6= **6**
- 8x6= **48**
- 63 :7=9
- 7x7=49
- 32:4=8

9

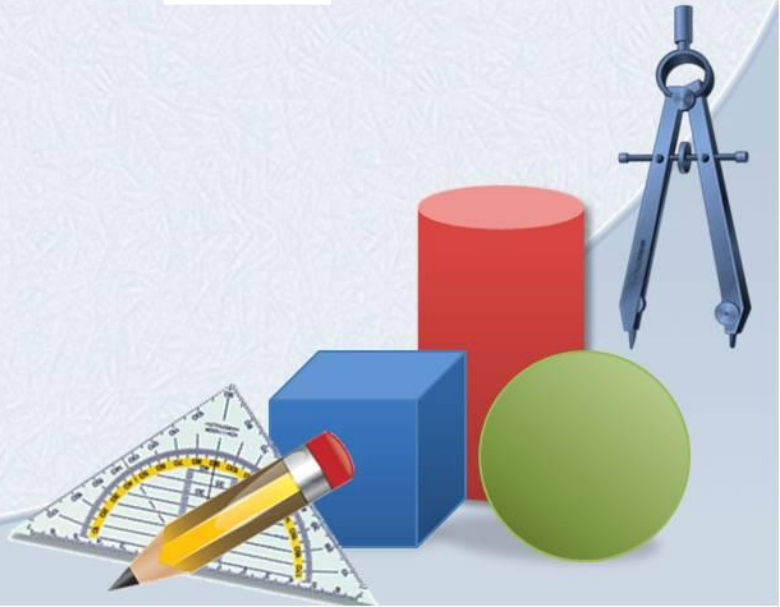

Сравни

- 42:6 < 56:7 =
- 3х7 < 6х4 <
- 45:5 = 36:4 >
- 7х7 > 53-5 <
- 7х9 > 25+34 >
- 8х6 < 7х7

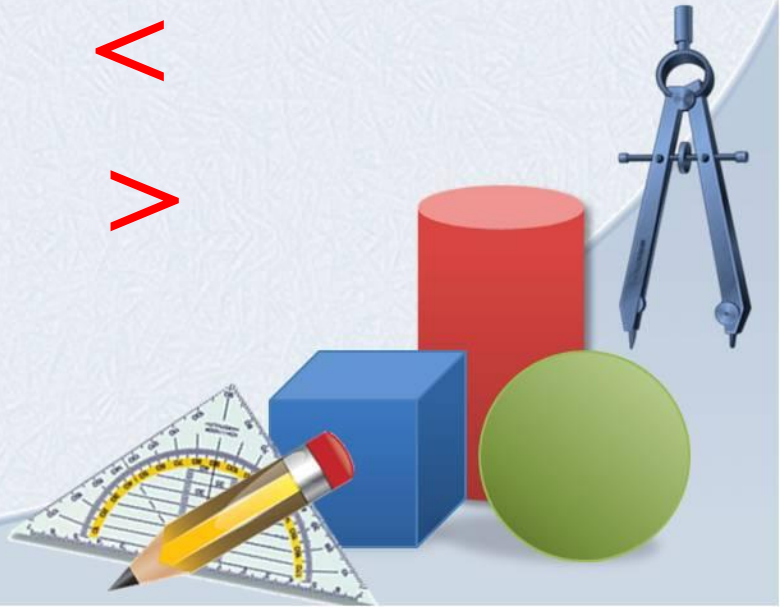

- 4 м 40 дм

Вырази:

- 104 см = 1 м 4 см
- 45 дм = 4 м 4 дм
- 90 см = 9 дм
- 15 мм = 1 см 5 мм
- 64 мин = 1 ч 4 мин
- 70 мин = 1 ч 10 мин

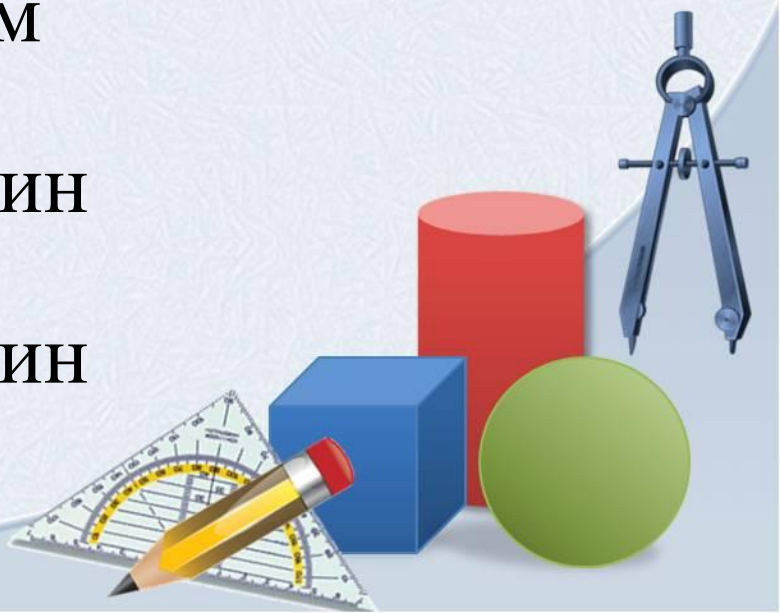

На 4 мужских плаща израсходовали 16 метров ткани.

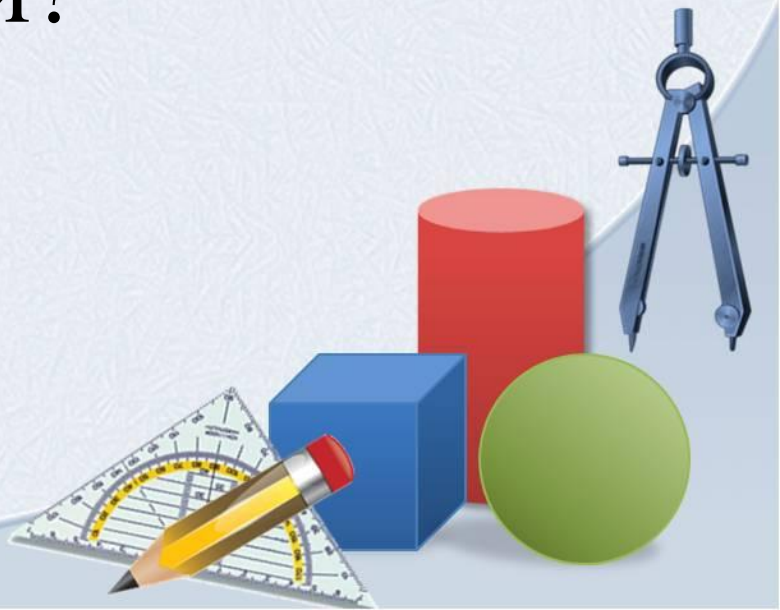

Сколько метров ткани потребуется на 6 таких же плащей?

Составь задачу по чертежу

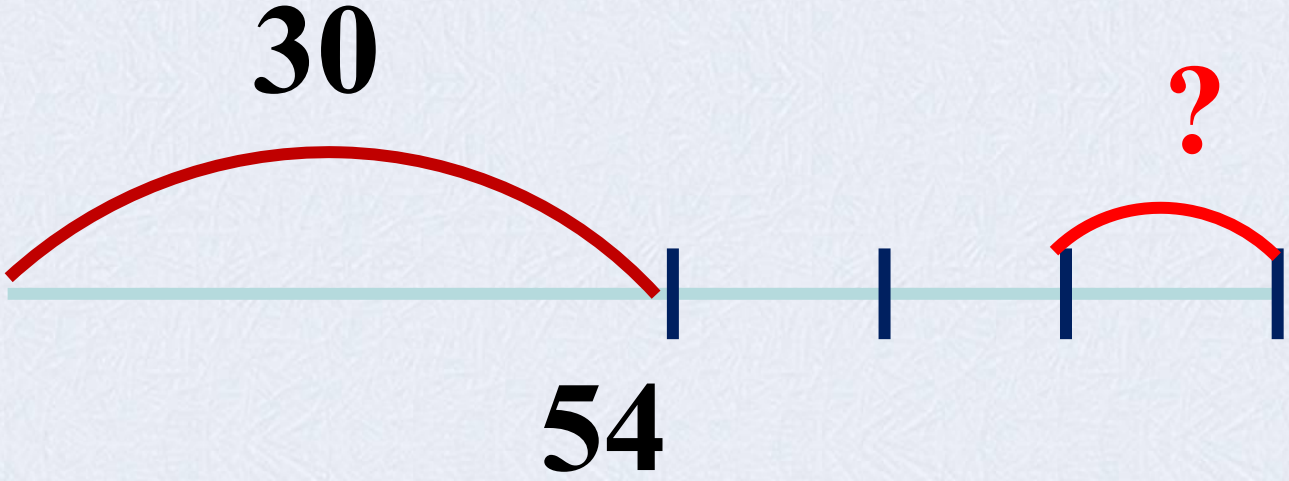

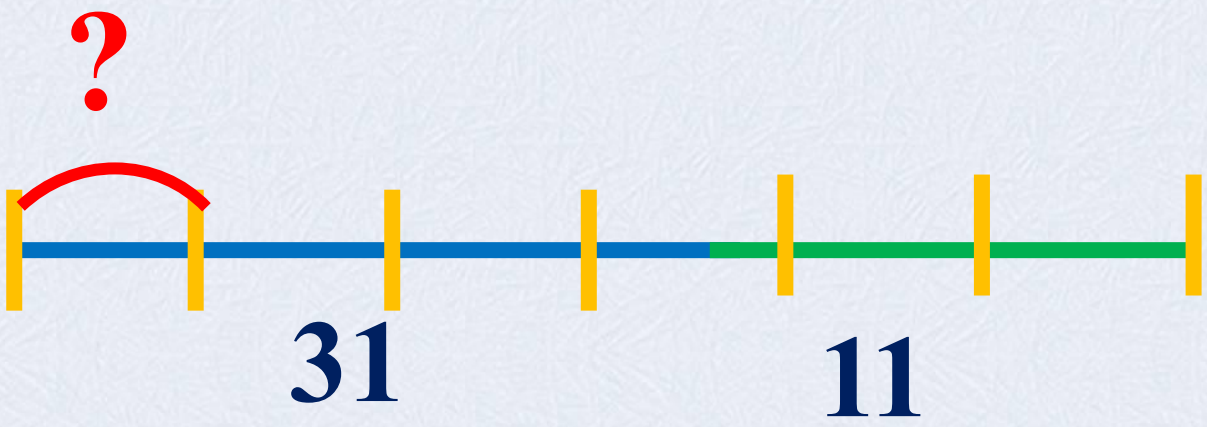
?
31
11

Количество коробок	*Масса одной коробки*	*Масса всех коробок*
2	одинаковые	**14**
6		**?**

Реши задачу с опорой на таблицу

- **За 5 карандашей уплатили 35 рублей.**

  Сколько уплатят за 8 таких карандашей?

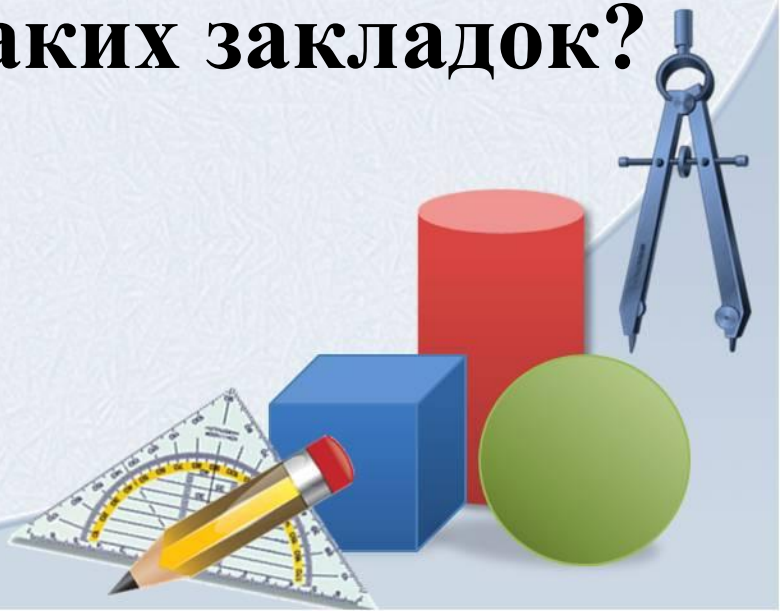

- **6 закладок стоят 30 рублей. Сколько уплатят за 9 таких закладок?**

27:3х7= 63 (кг)

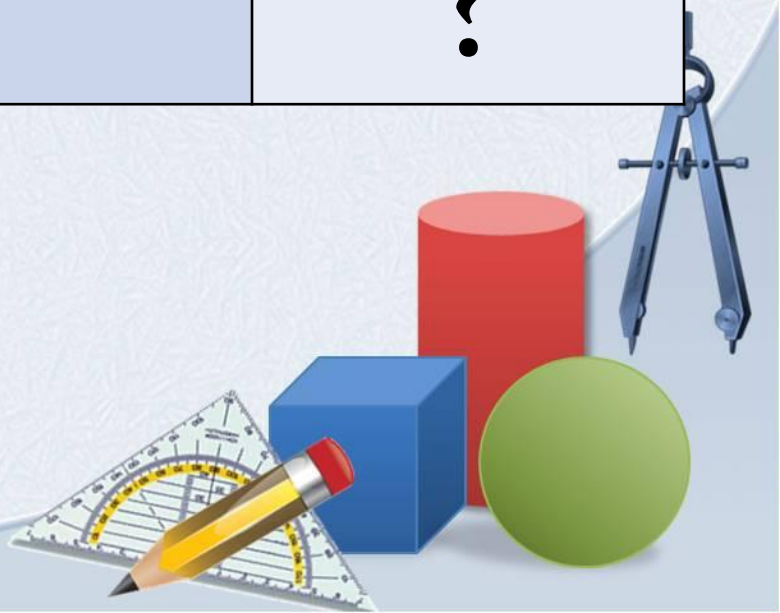

	Кол-во ящиков	Кг в одном ящике	Кол-во кг
Груши	3	одинаково	27
Мандарины	7		?

45:(27:3)= 5 (ящ.)

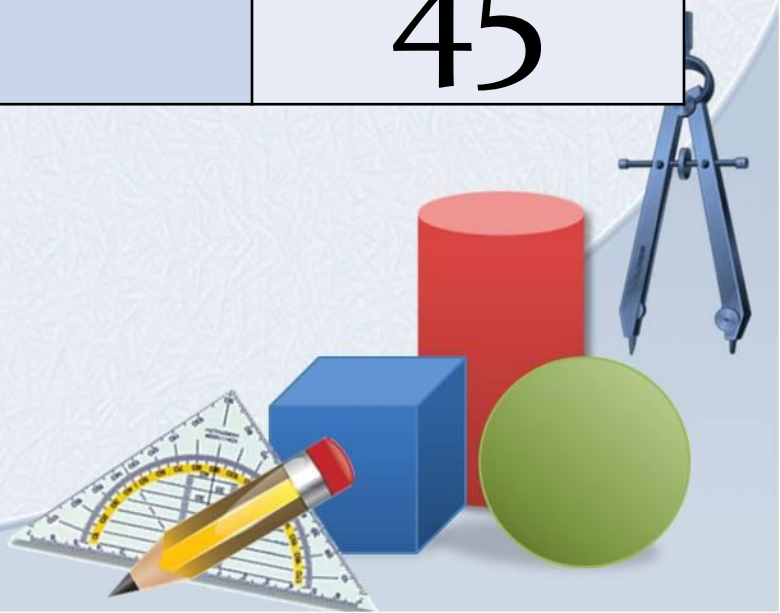

	Кол-во ящиков	Кг в одном ящике	Кол-во кг
Груши	3	одинаково	27
Мандарины	?		45

20 + (20+10)+20 = 70(руб)

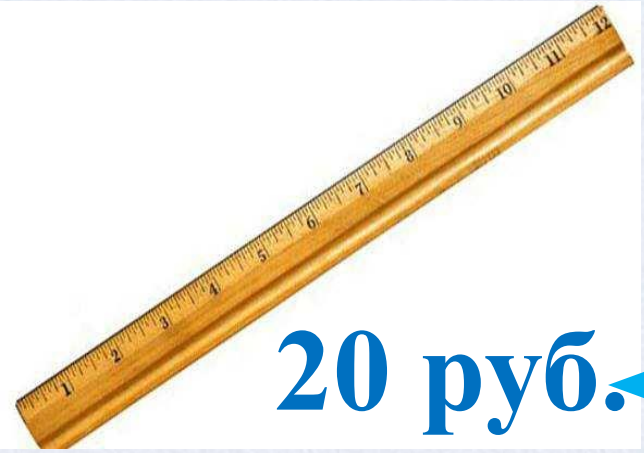

20 руб.

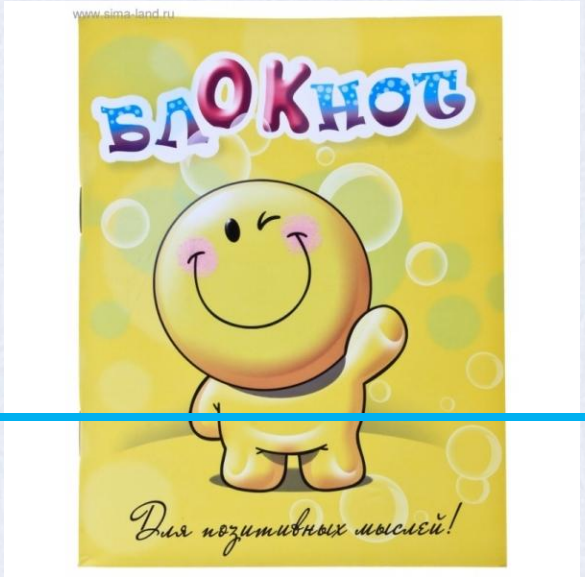

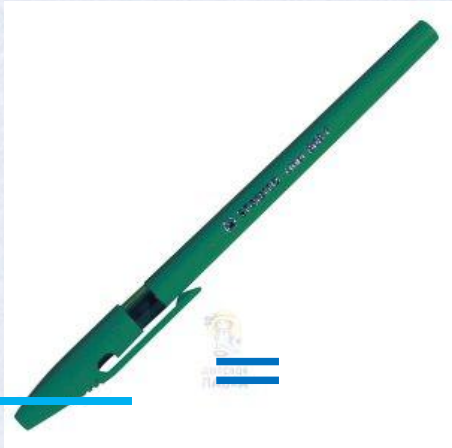

=

?, на 10 руб. Б.

?

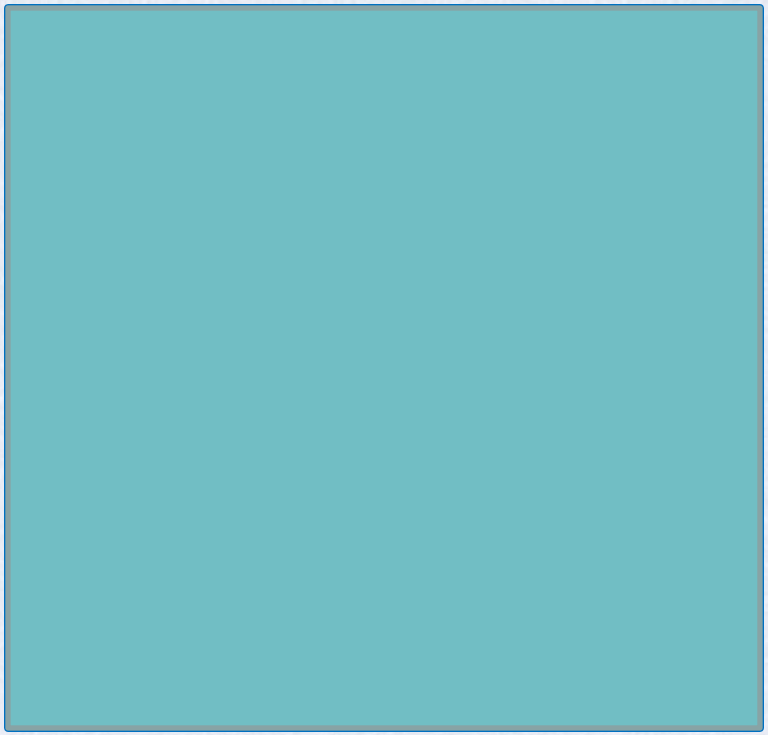

7x7=49(см)

4x28(см)

7 см

Прямоугольников – 18

Треугольников - 40

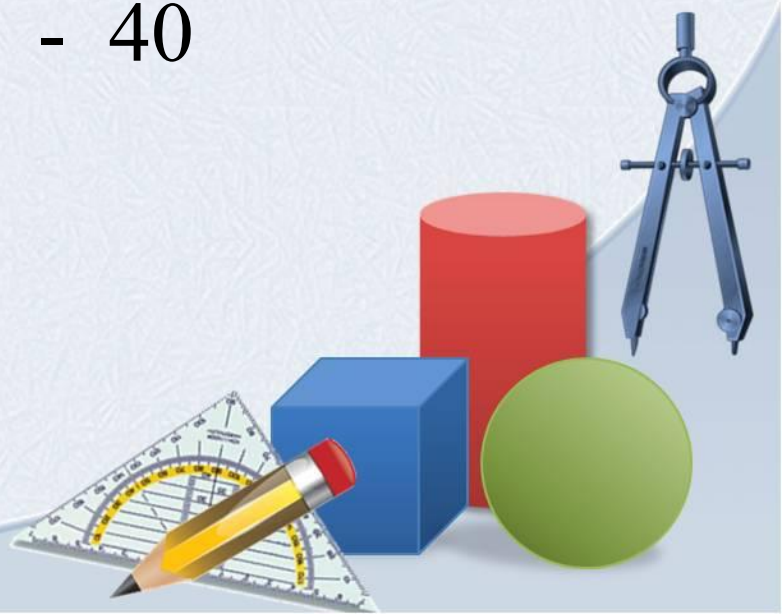

$21 : ((21 - 14) = 3$ (раза)

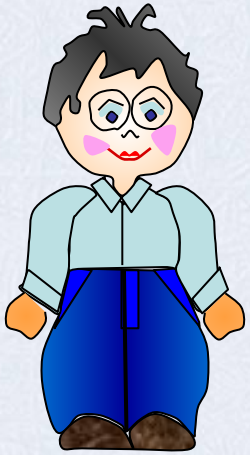

- 21 тетрадь

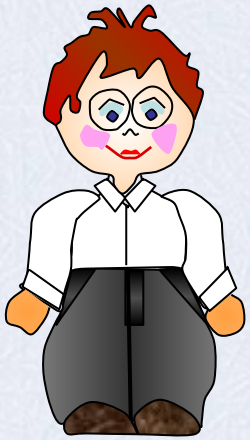

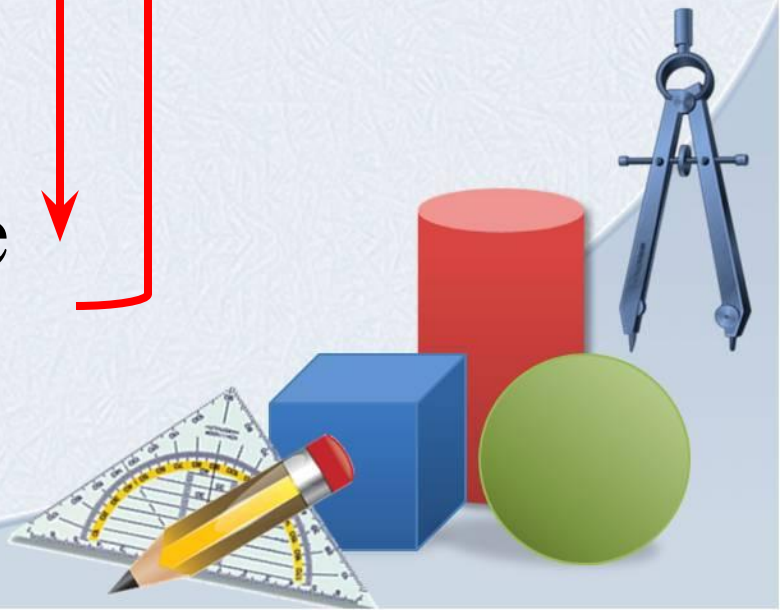

- ?, на 14 меньше

во ? раз