Состав числа 10

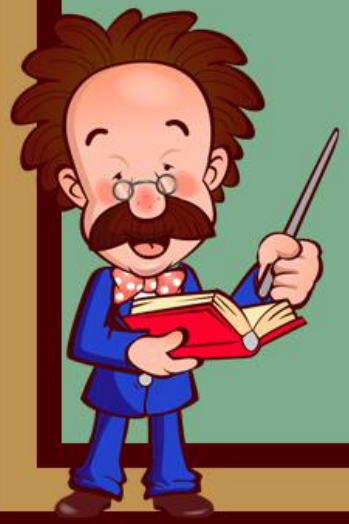

www.fppt.info

10

? 6

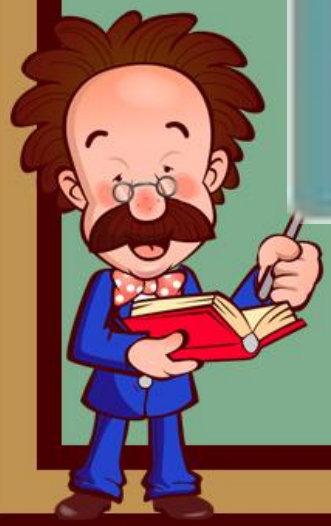

www.fppt.info

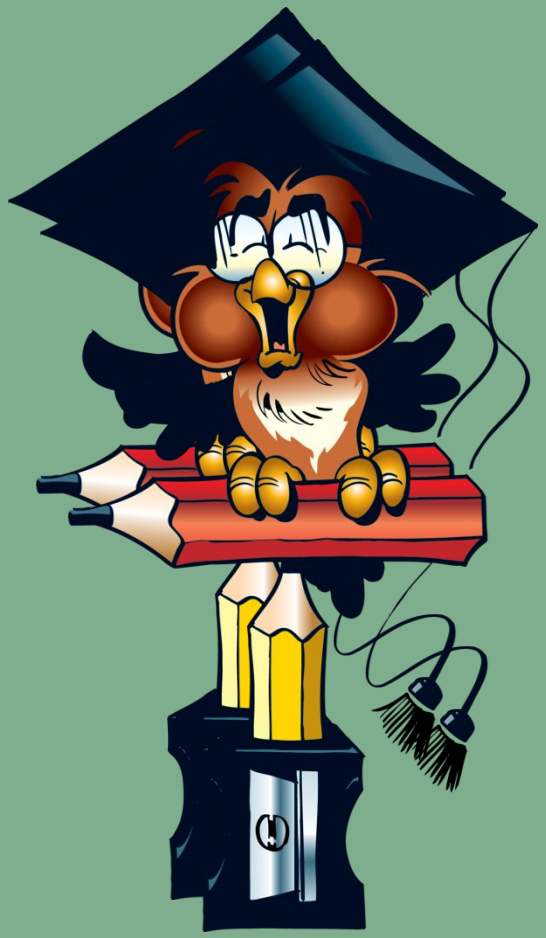

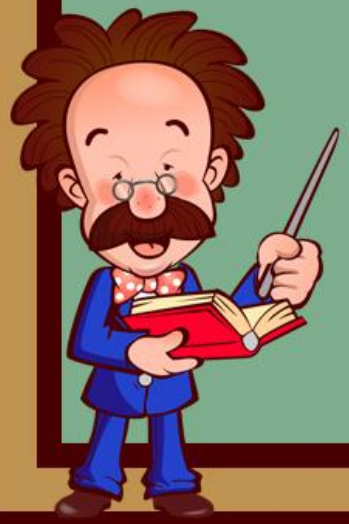

www.fppt.info

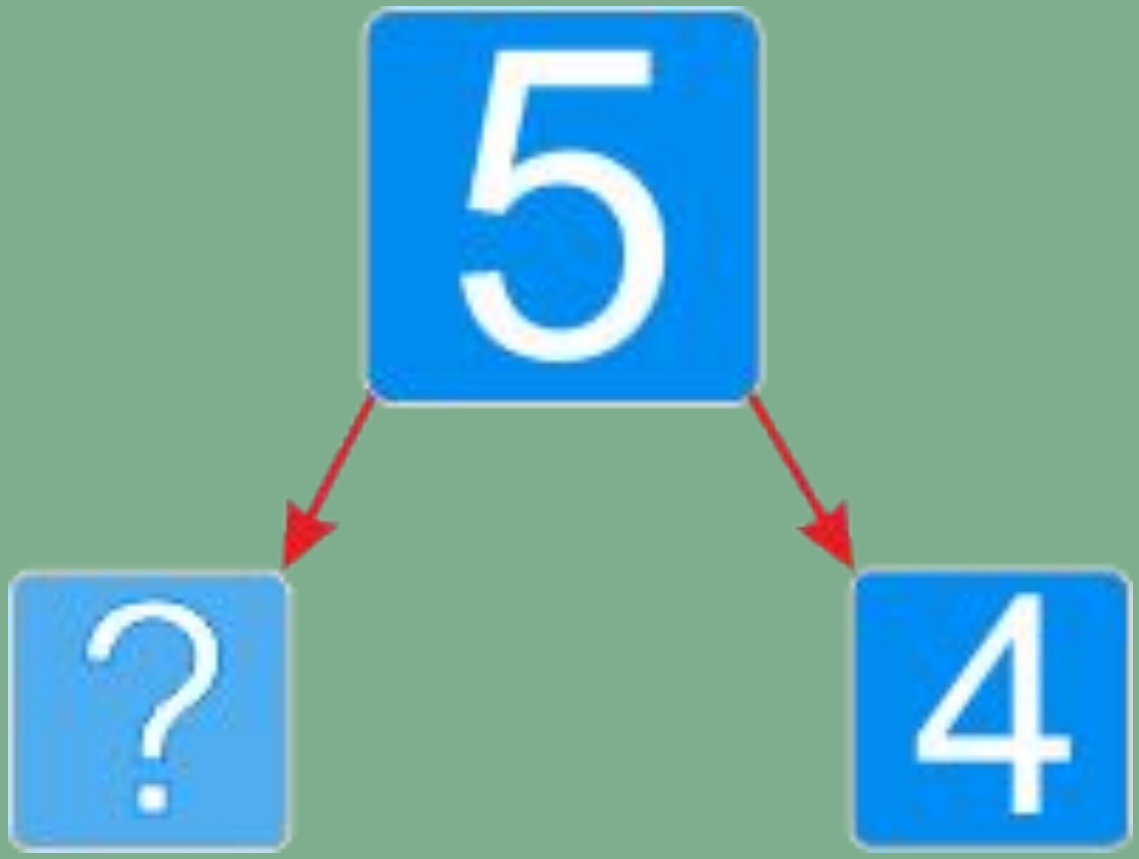

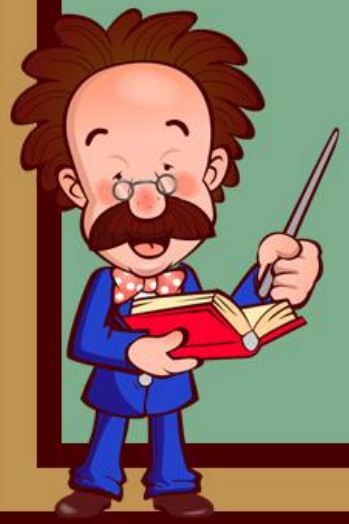

www.fppt.info

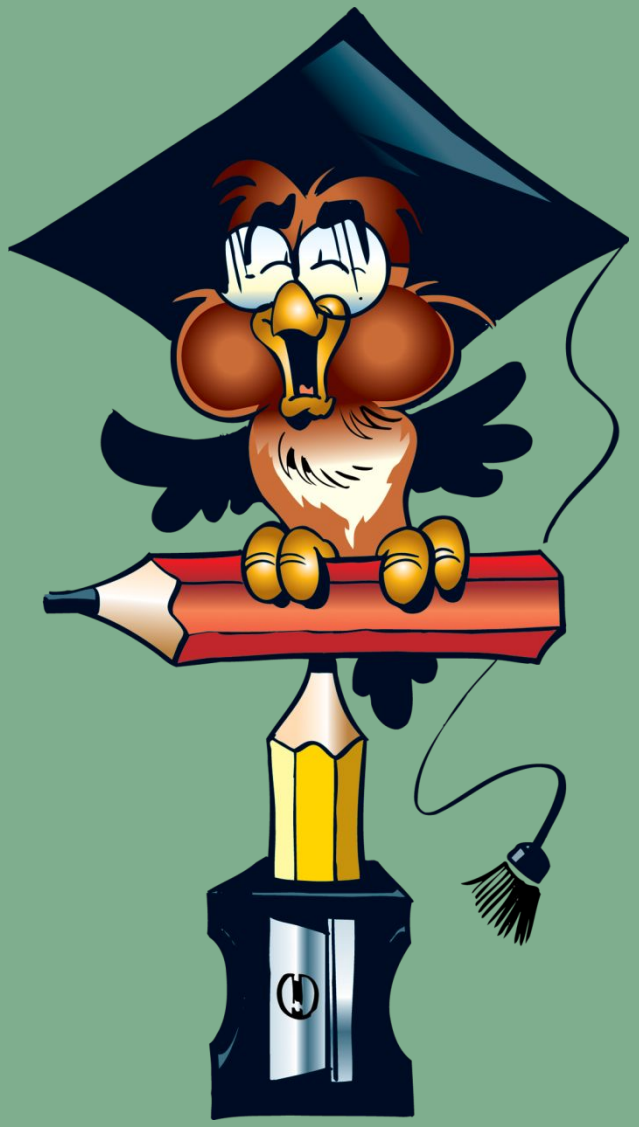

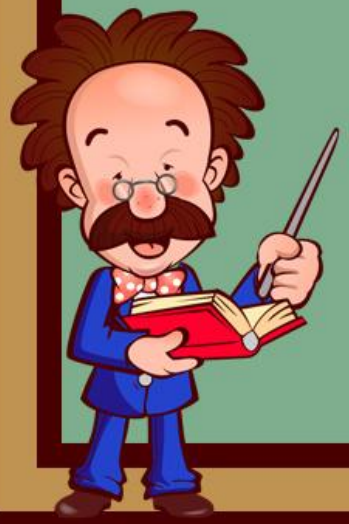

www.fppt.info

10

1

?

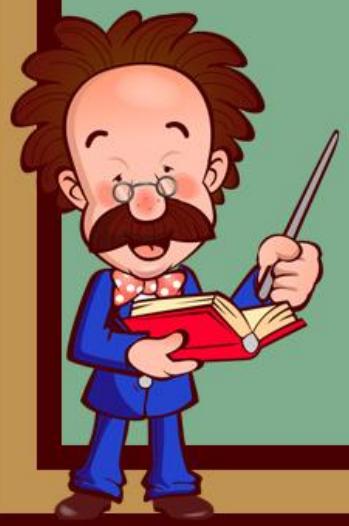

www.fppt.info

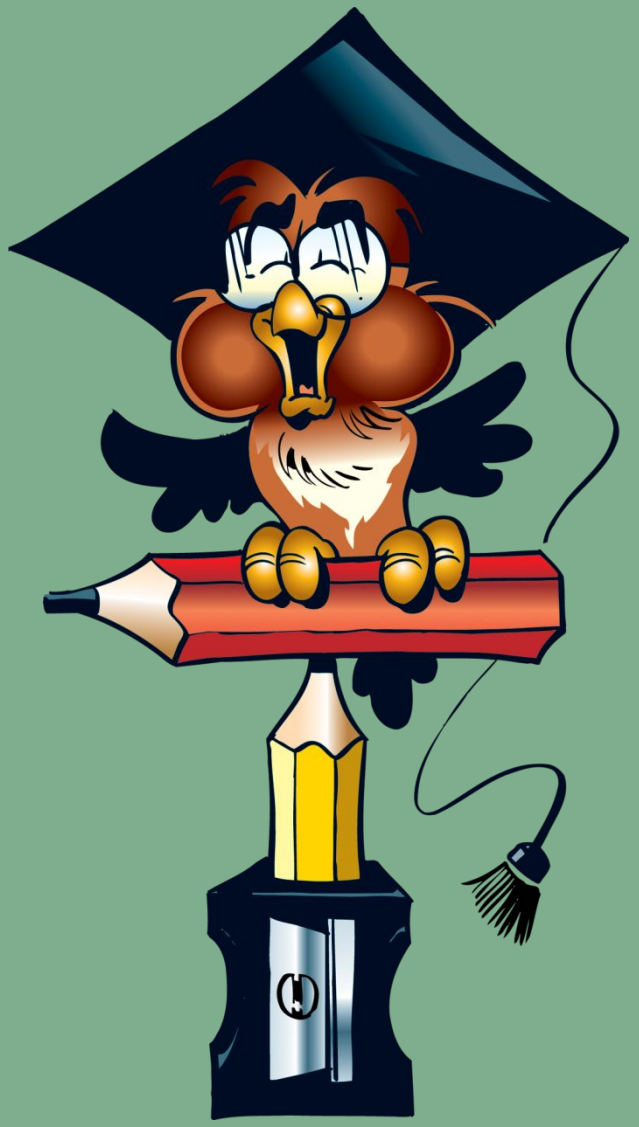

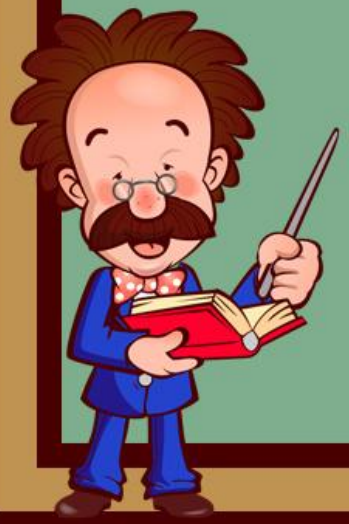

www.fppt.info

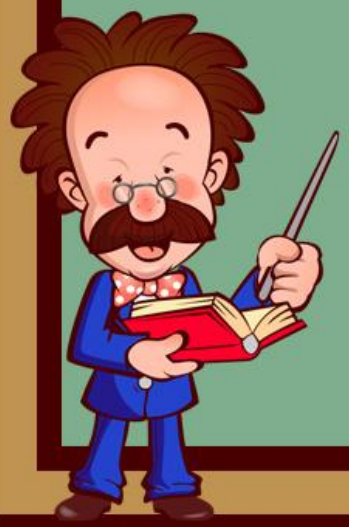

8

5

?

www.fppt.info

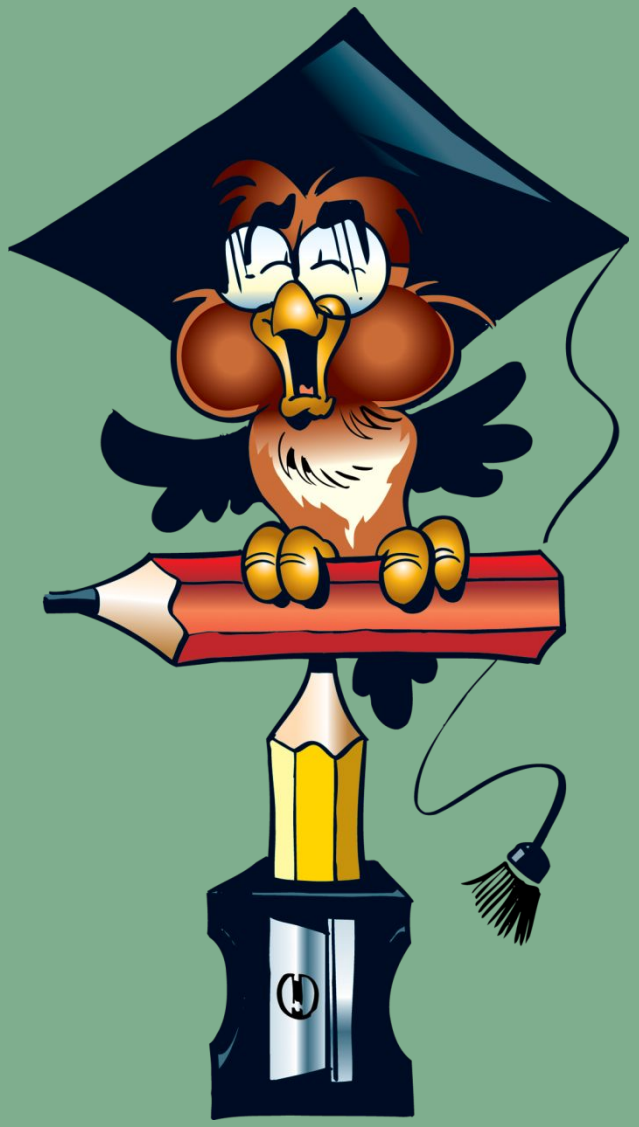

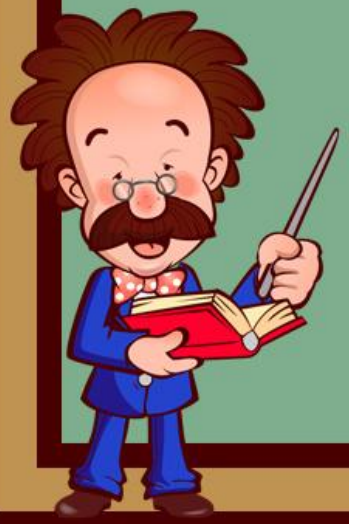

www.fppt.info

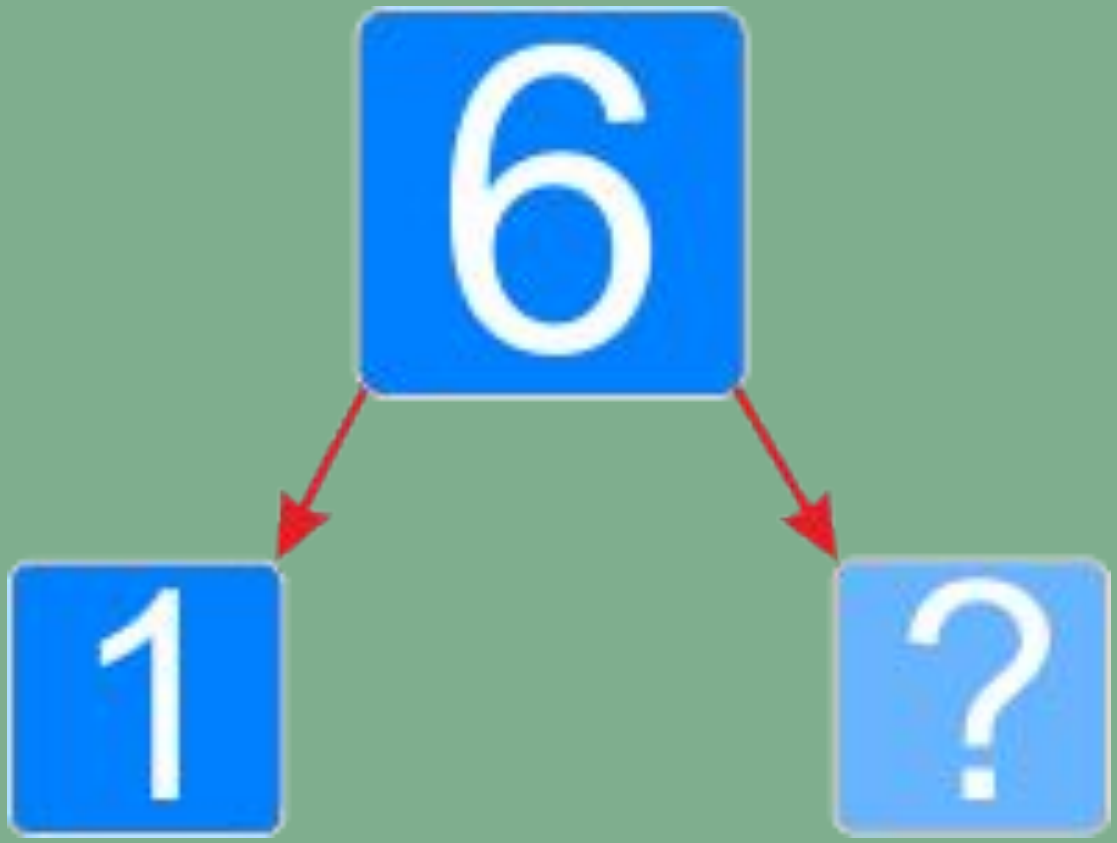

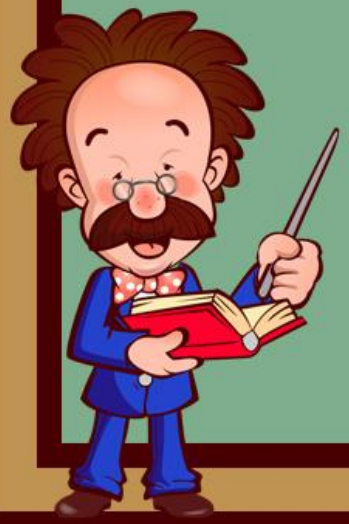

www.fppt.info

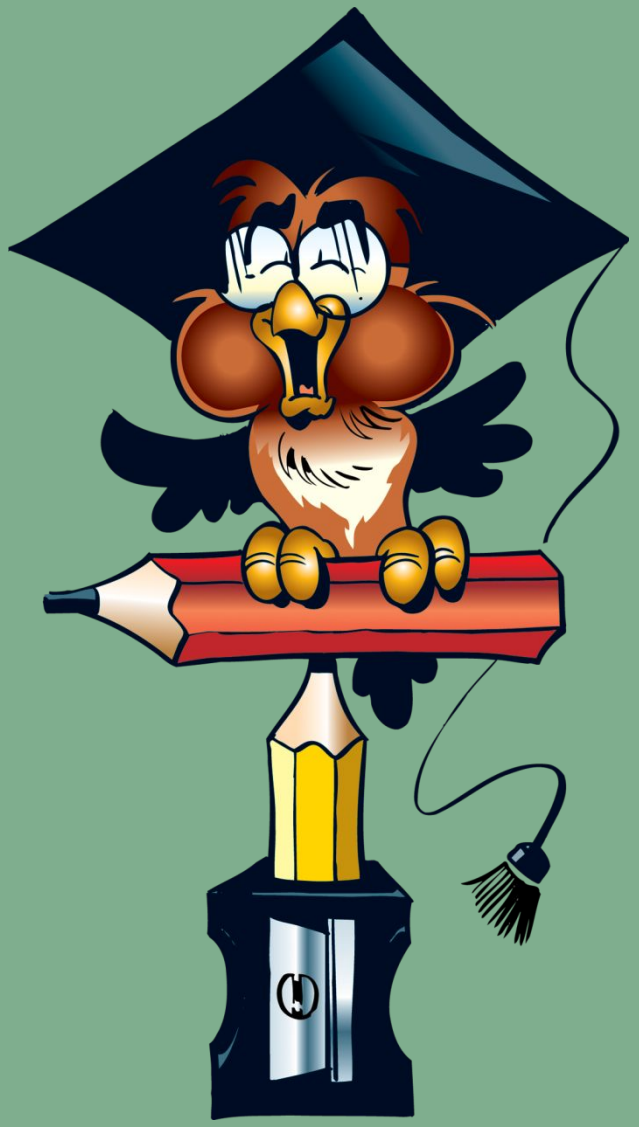

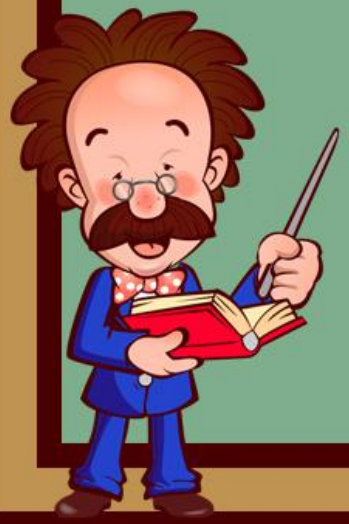

www.fppt.info

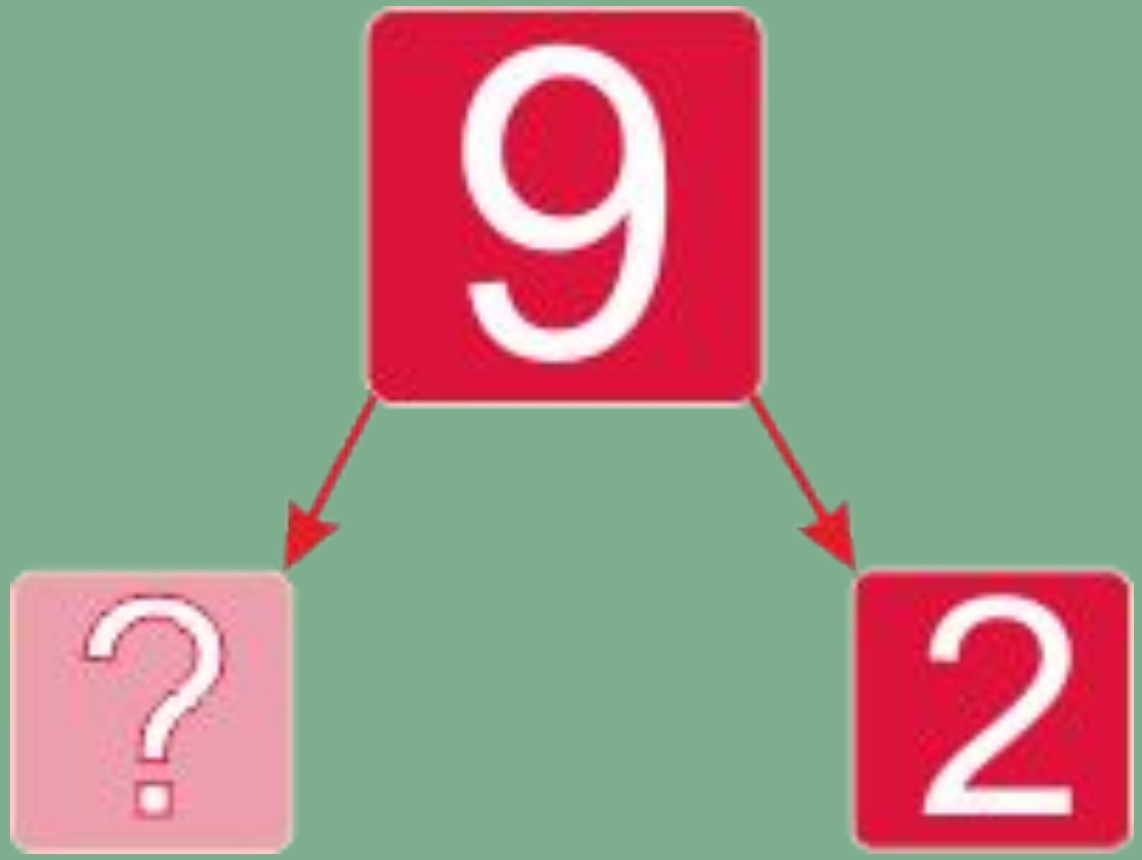

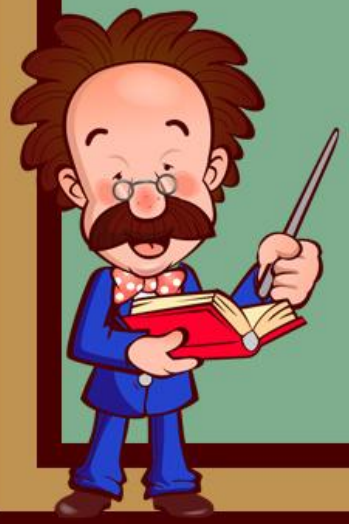

www.fppt.info

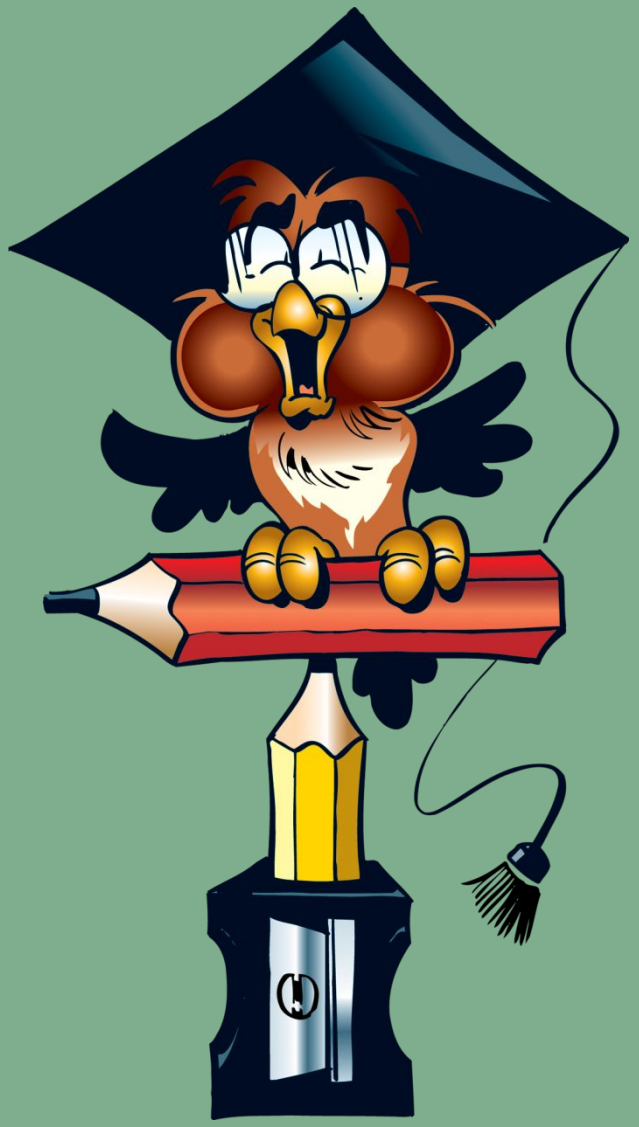

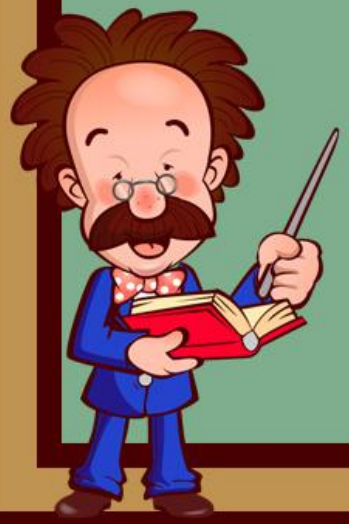

www.fppt.info

9

6

?

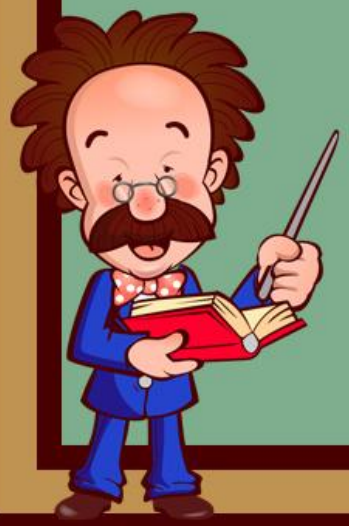

www.fppt.info

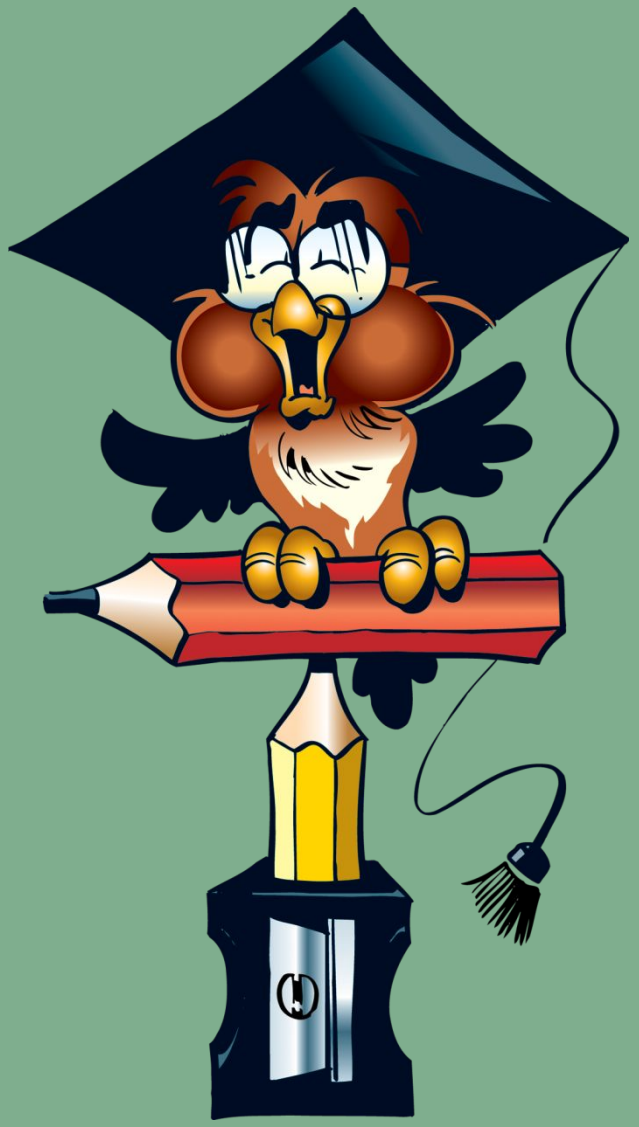

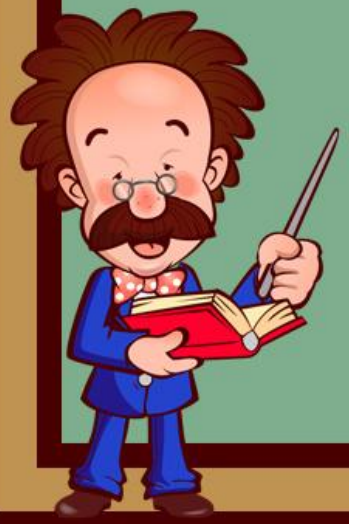

www.fppt.info

9

5

?

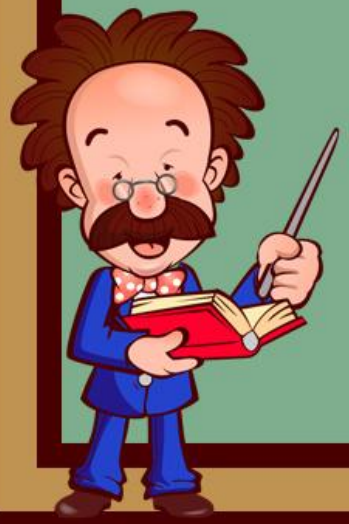

www.fppt.info

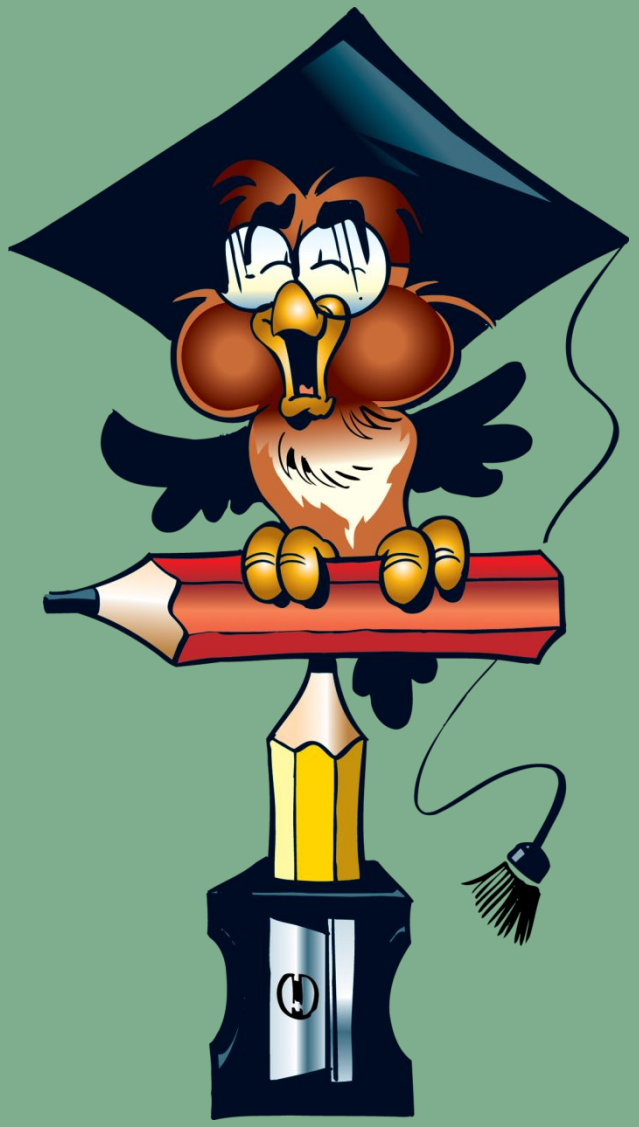

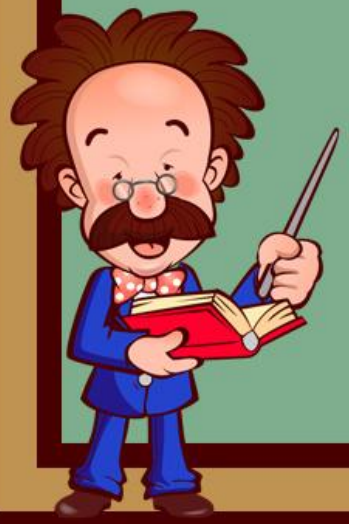

www.fppt.info

7

? 4

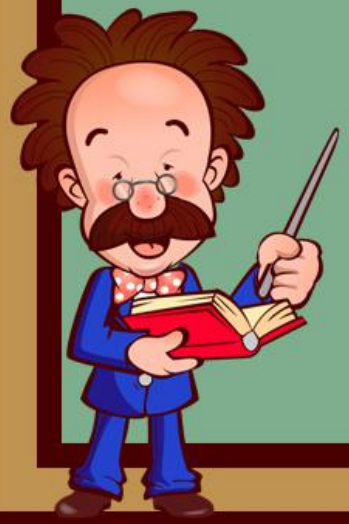

www.fppt.info

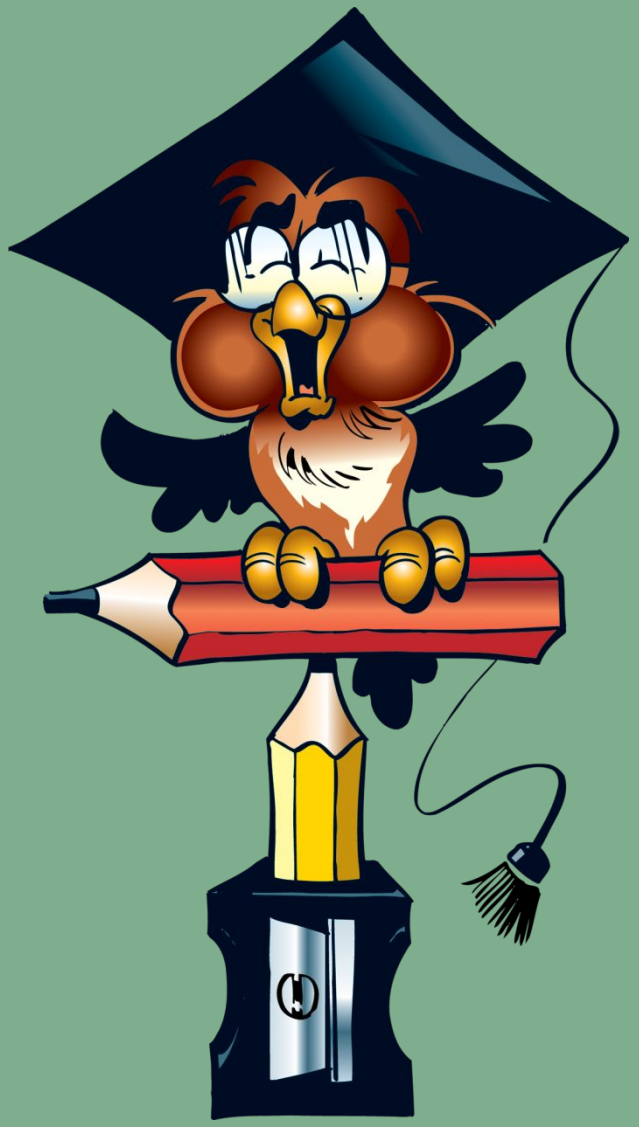

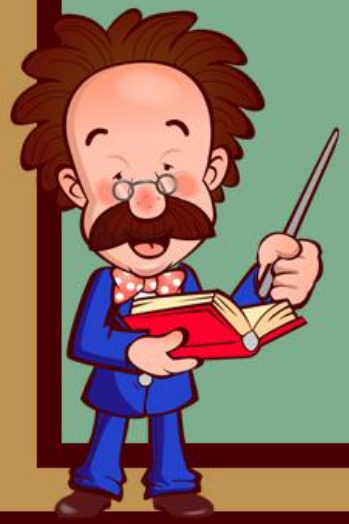

www.fppt.info

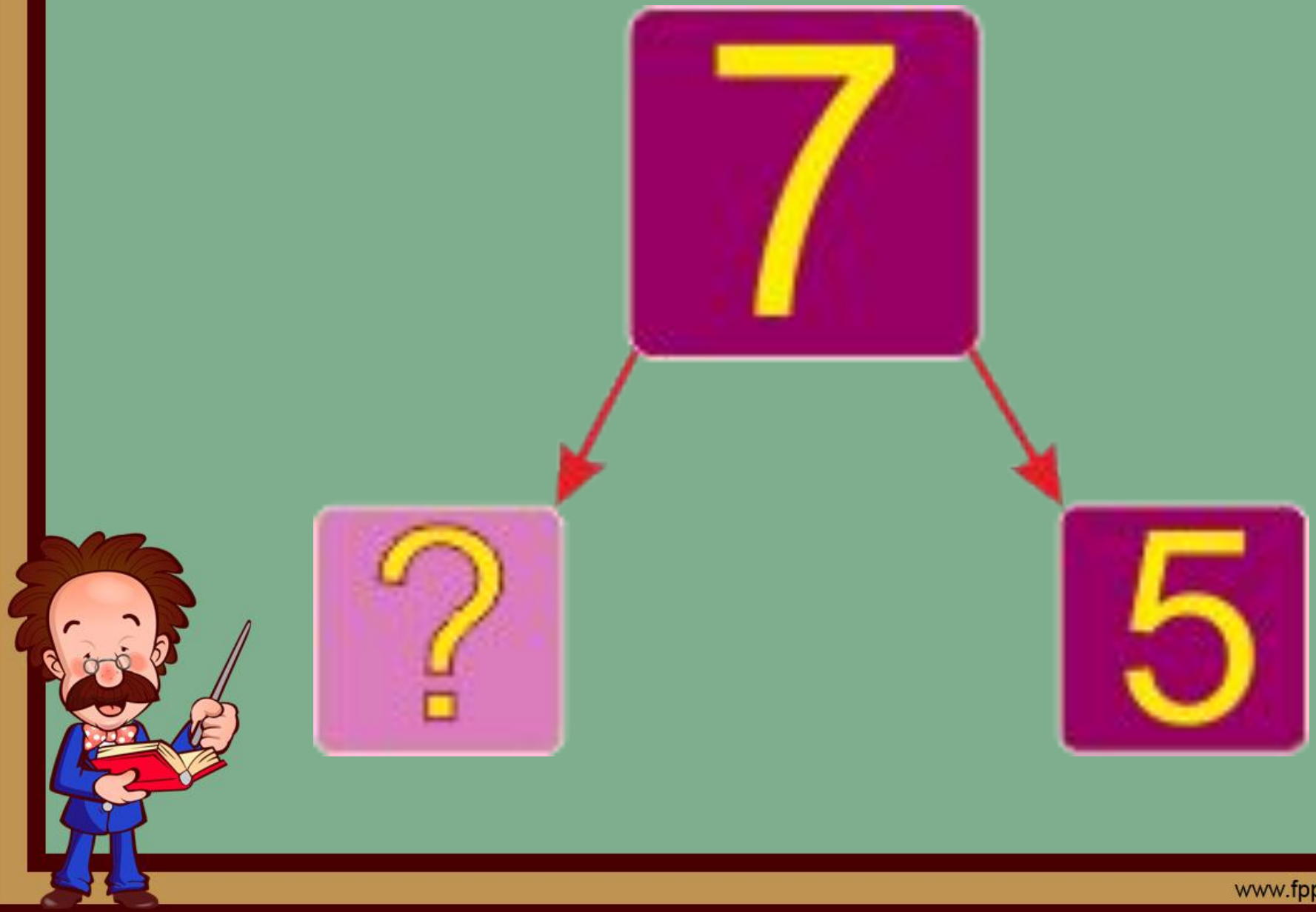

www.fppt.info

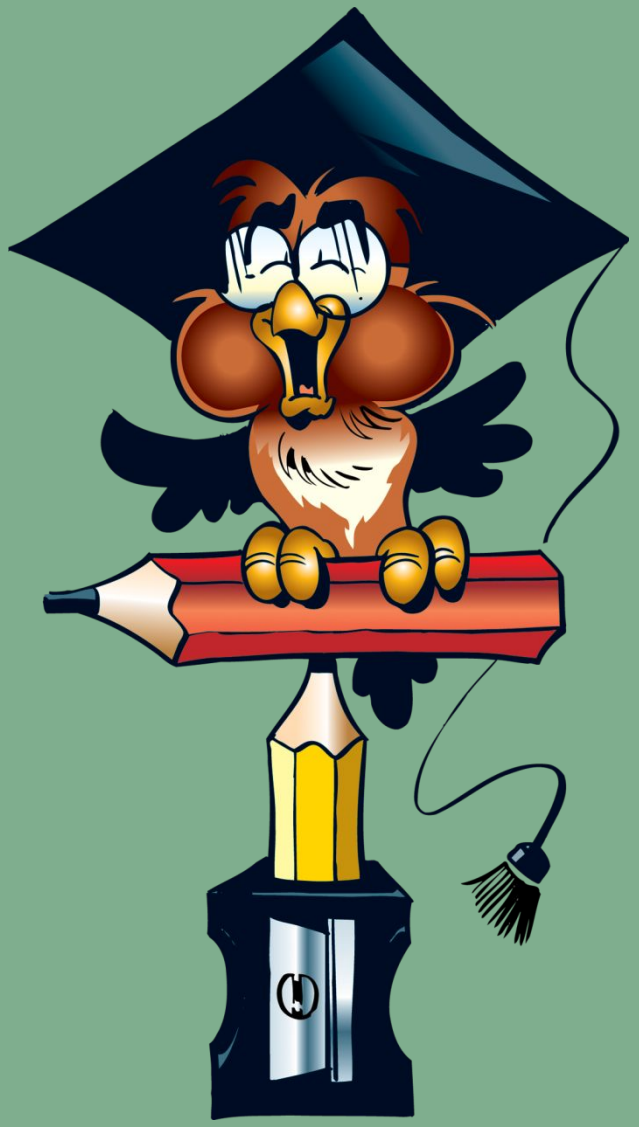

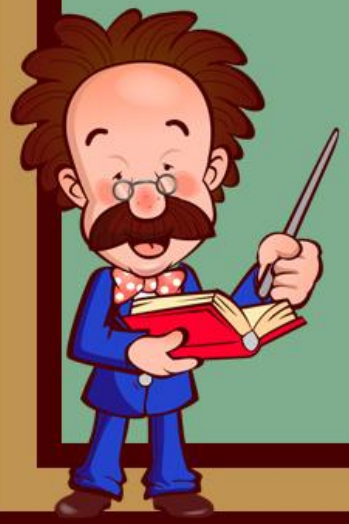

www.fppt.info

Физминутка

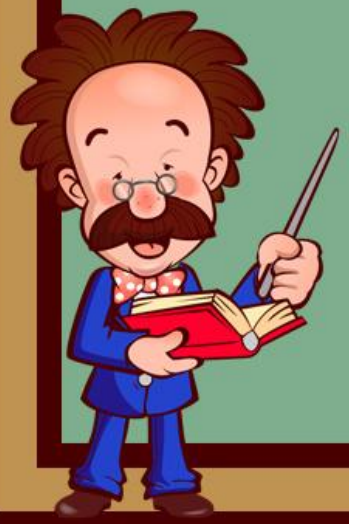

www.fppt.info

Сколько предметов изображено на картинке

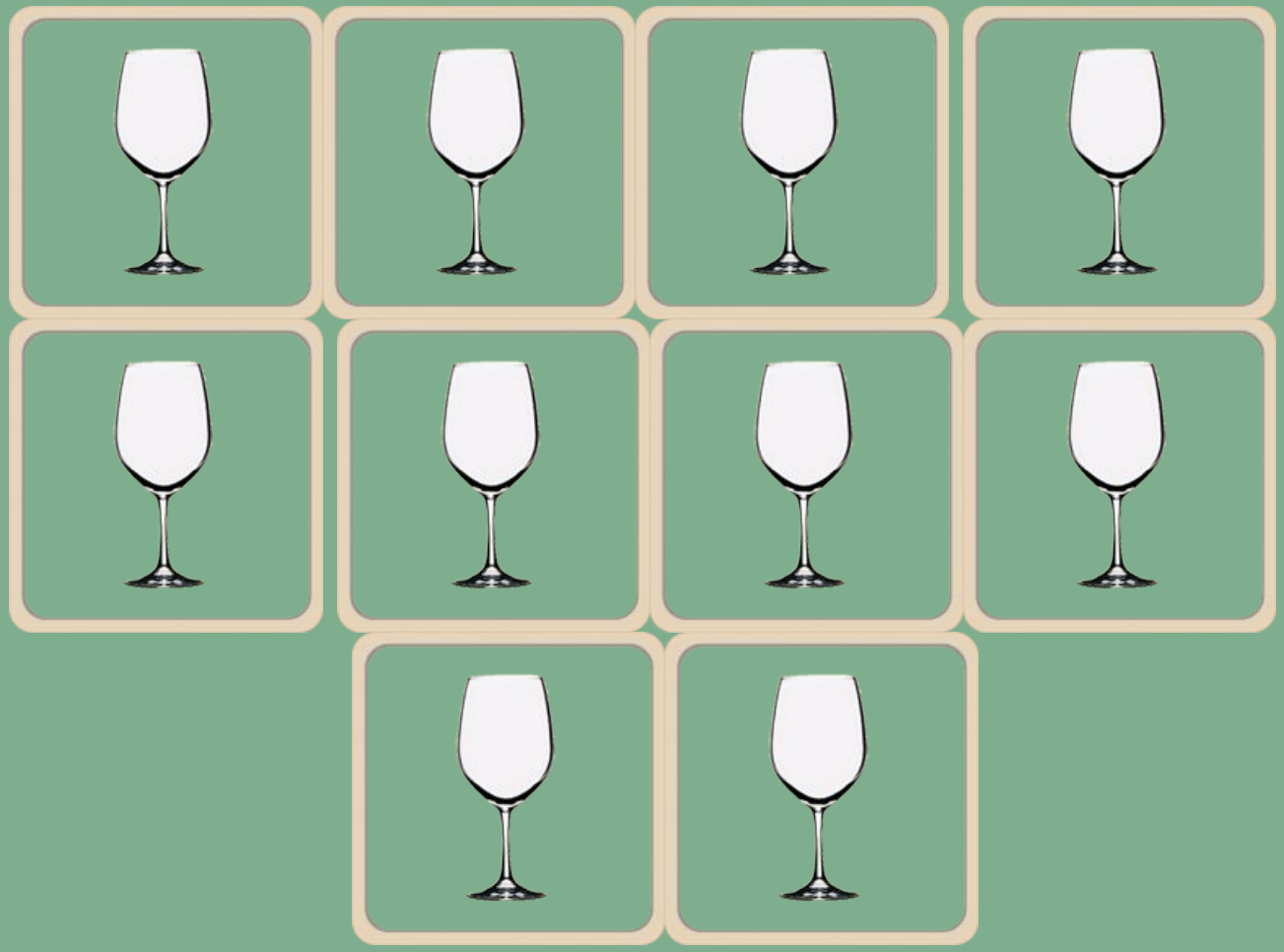

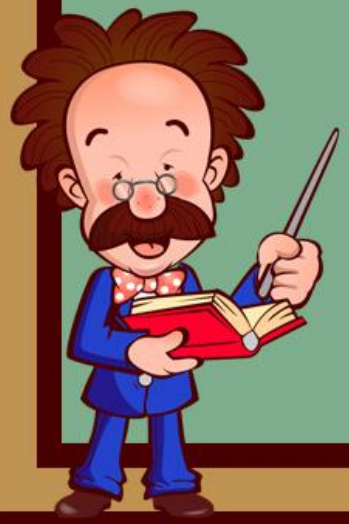

www.fppt.info

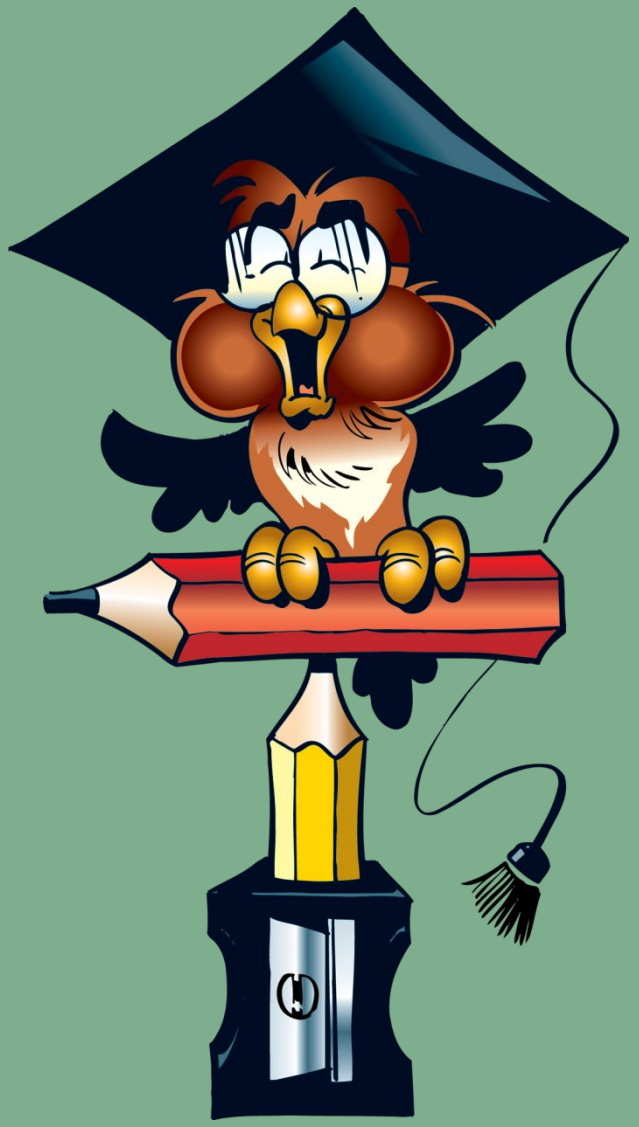

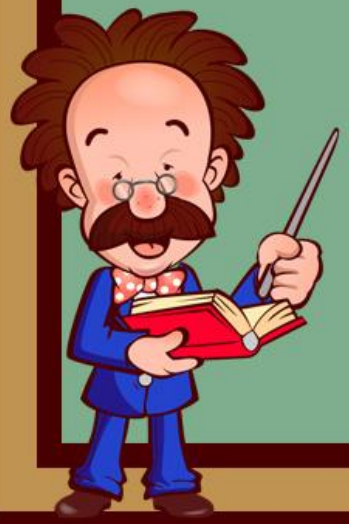

www.fppt.info

Какой сосед слева будет на числовой прямой у этого числа?

9

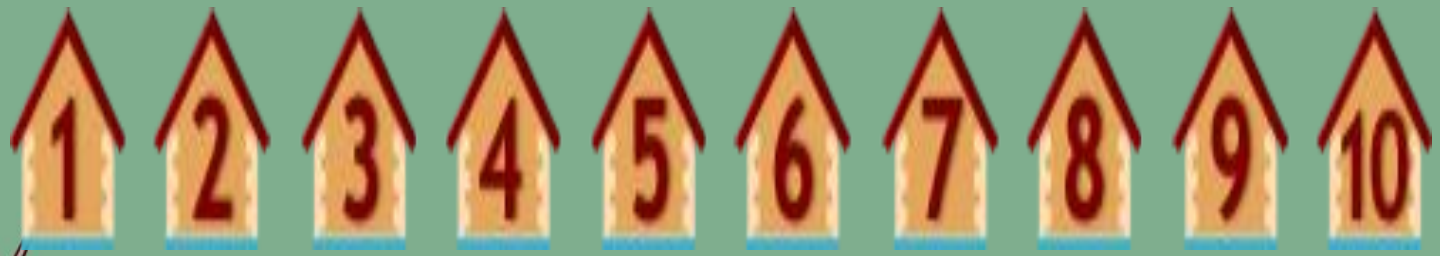

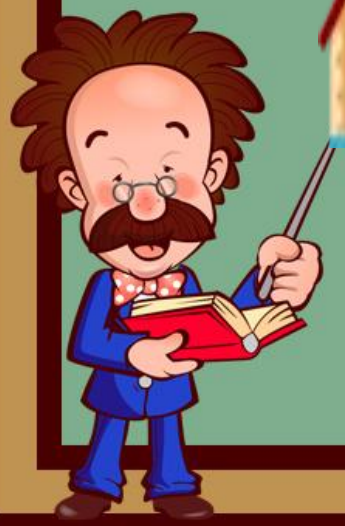

www.fppt.info

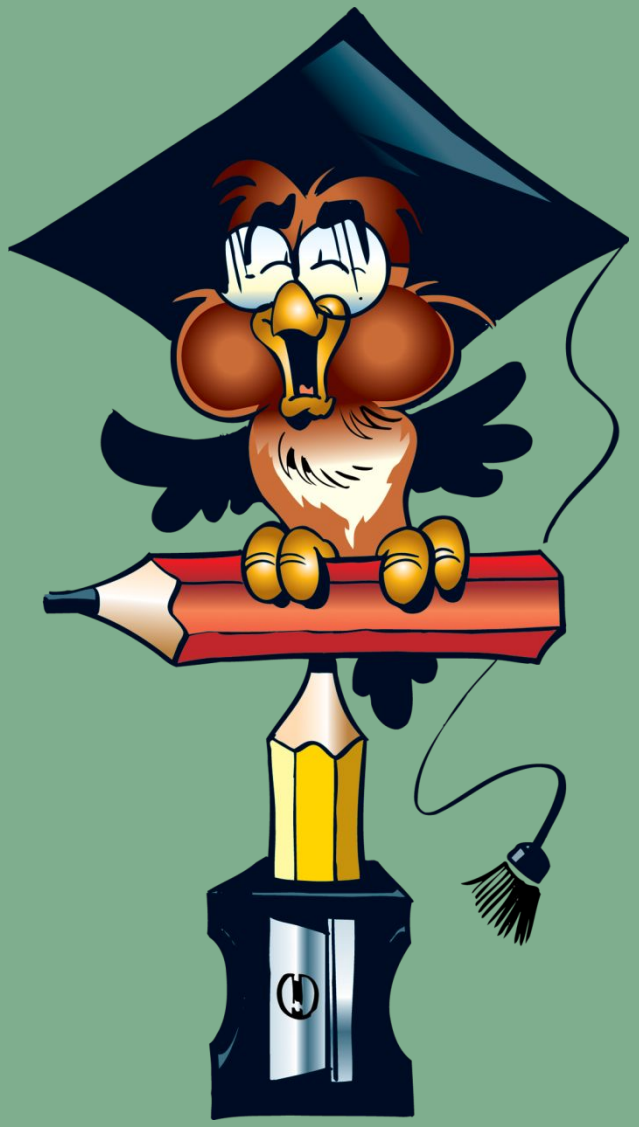

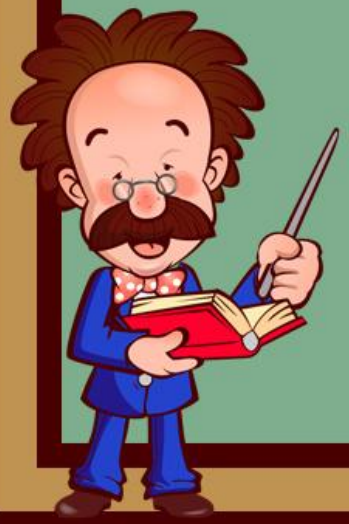

www.fppt.info

Сосчитайте только зверей. Сколько их изображено на картинке?

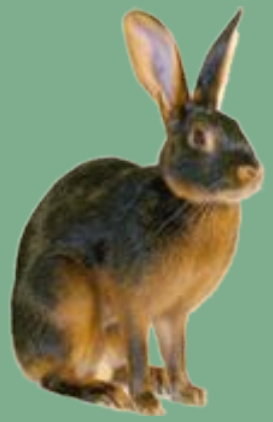

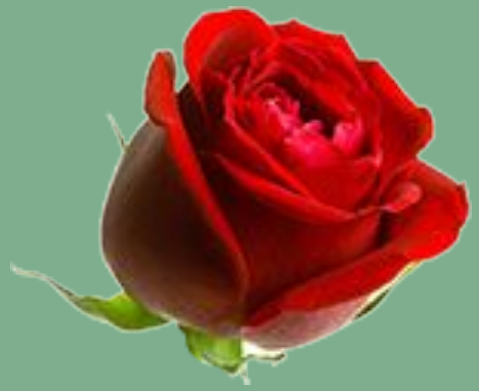

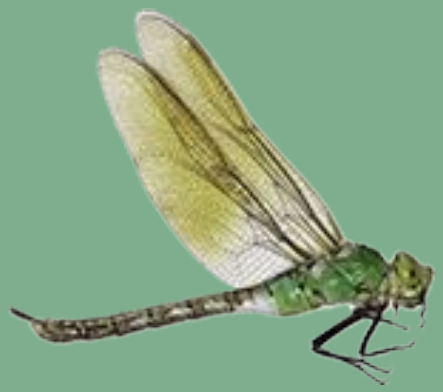

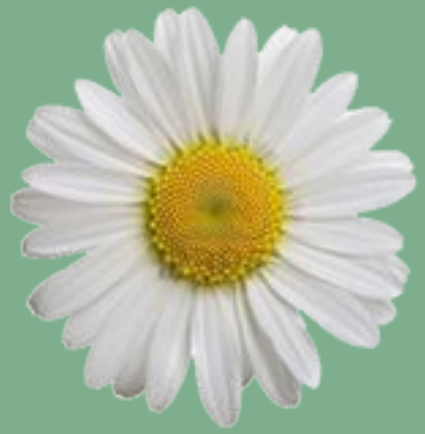

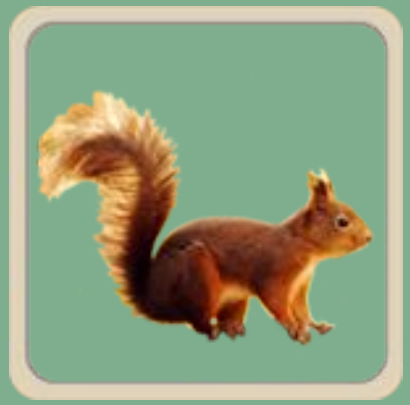

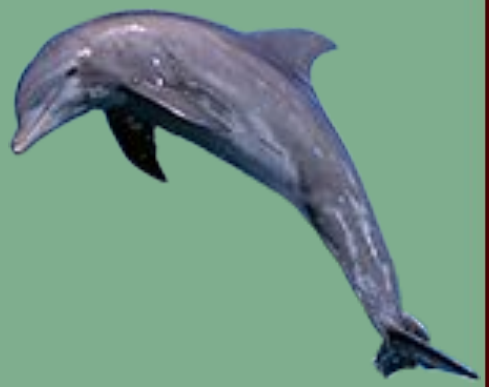

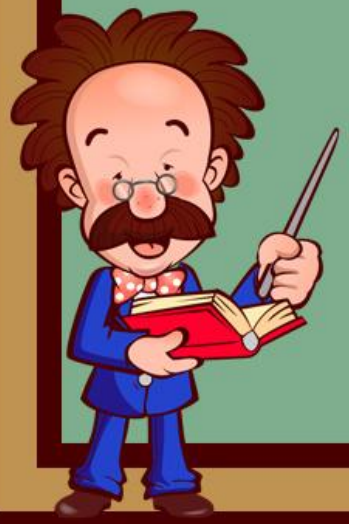

www.fppt.info

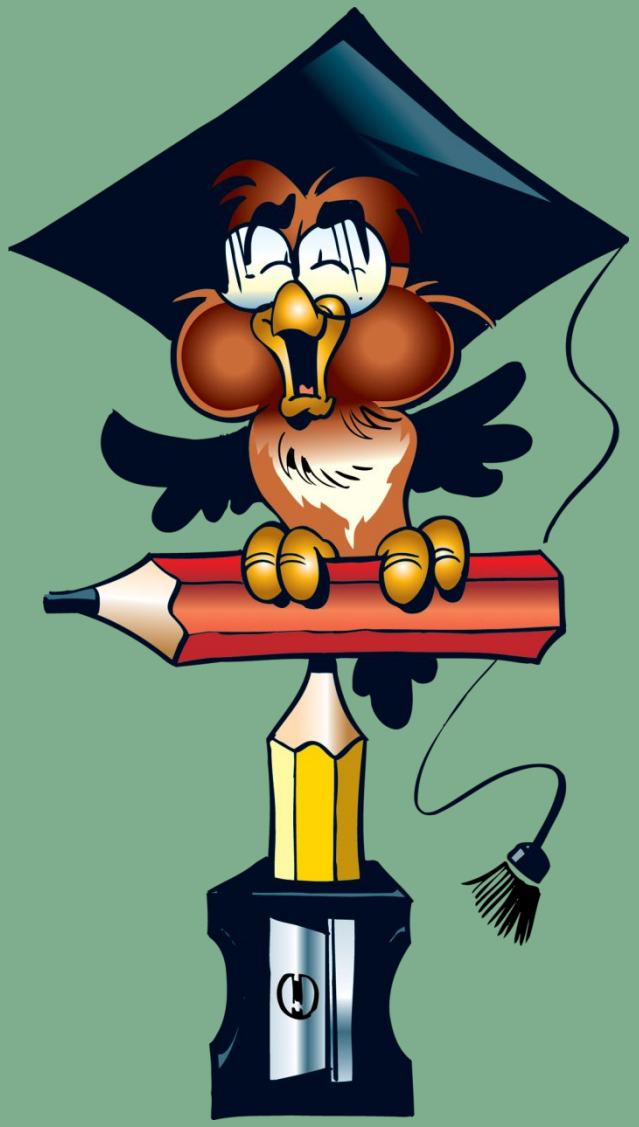

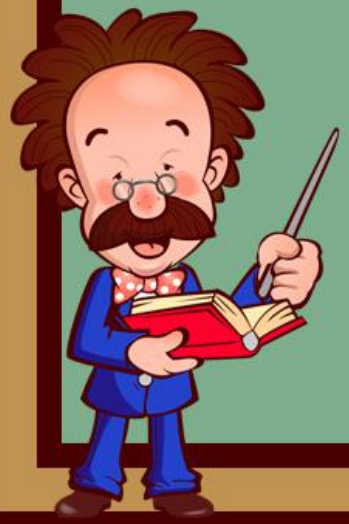

www.fppt.info

В саду росло 2 яблони. Весной садовник посадил еще 5. Сколько яблонь растет в саду?

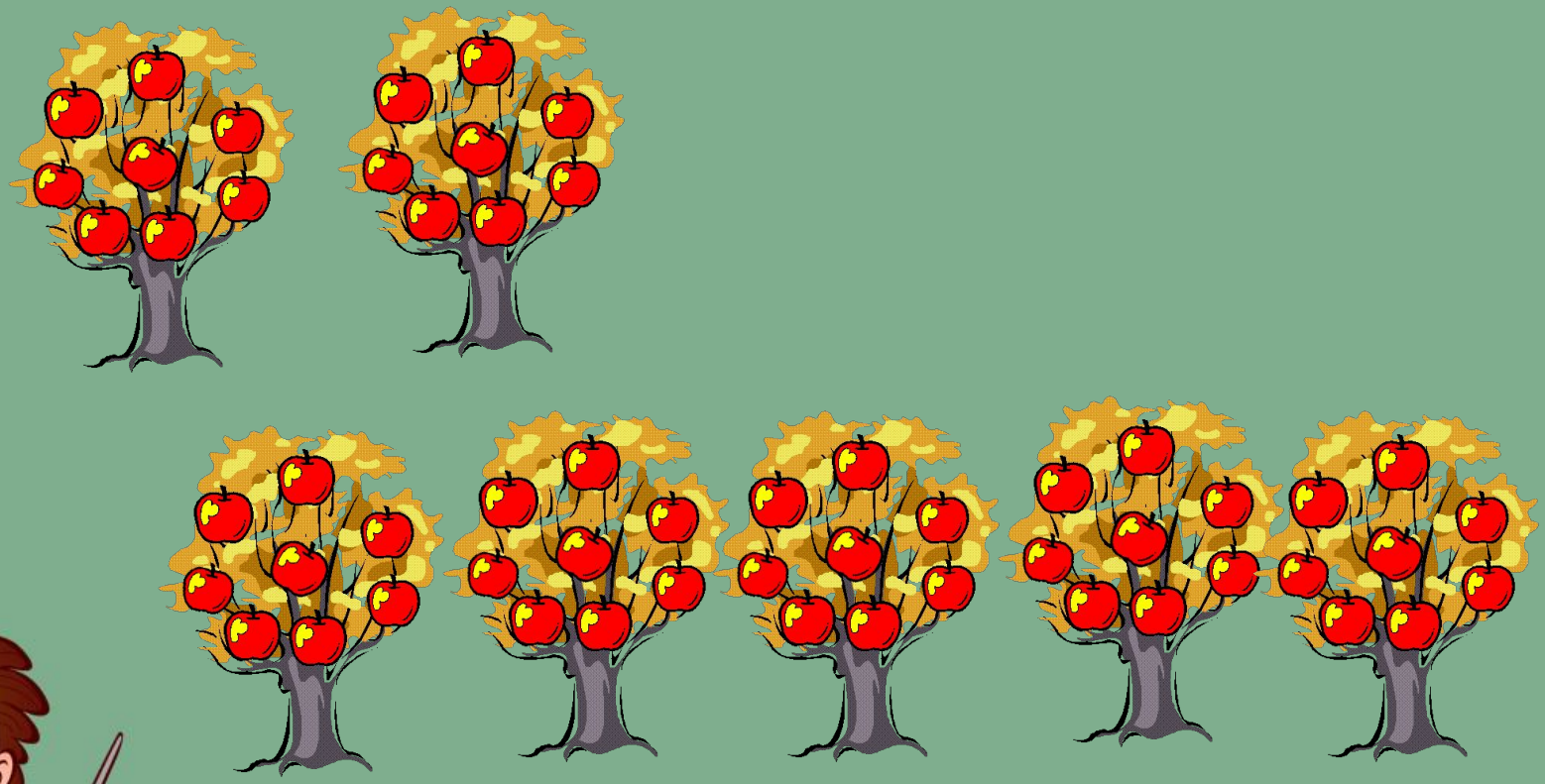

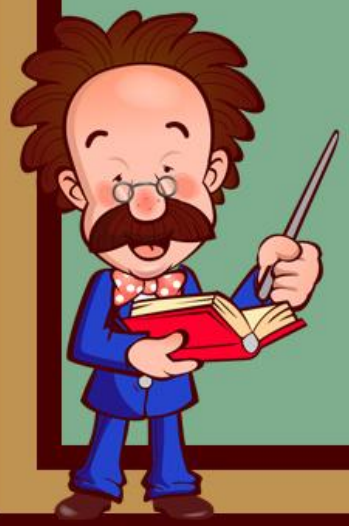

www.fppt.info

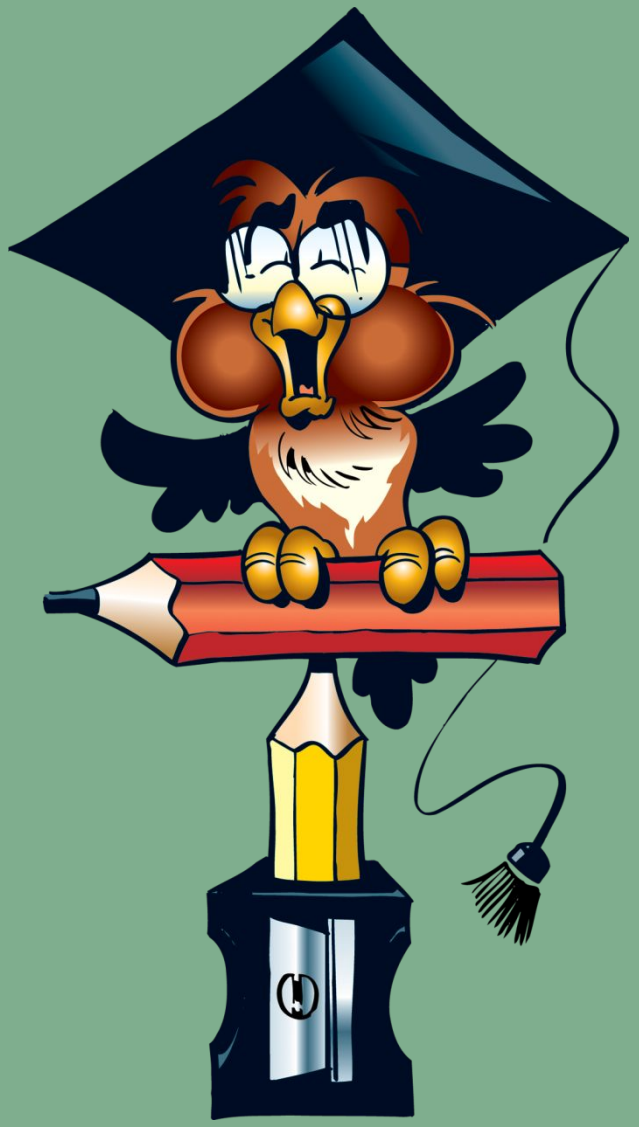

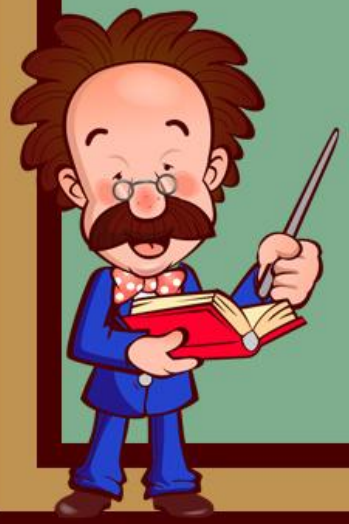

www.fppt.info

На автостоянке стояло 7 автомобилей, 3 уехали. Сколько автомобилей осталось на стоянке?

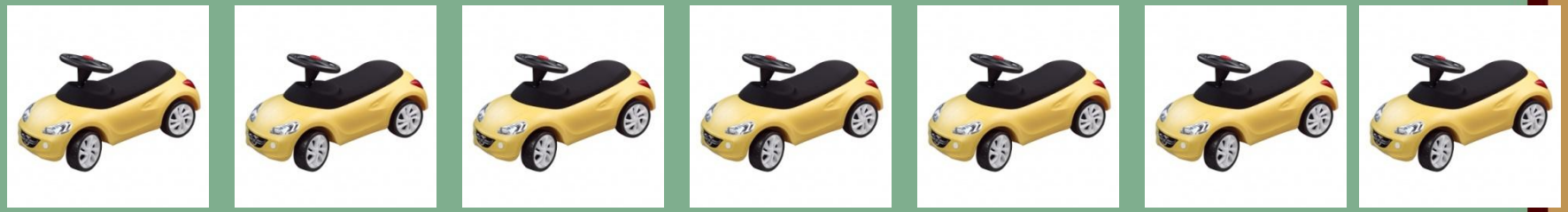

_____

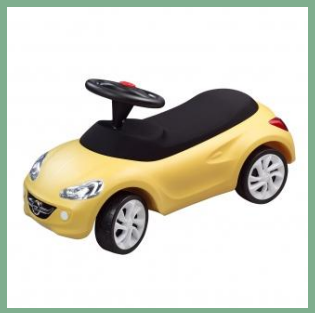

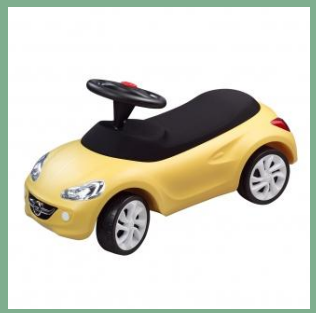

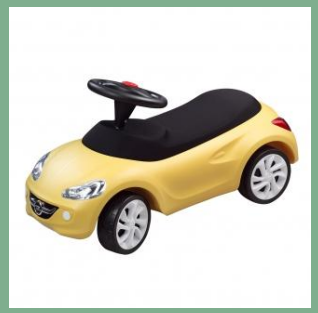

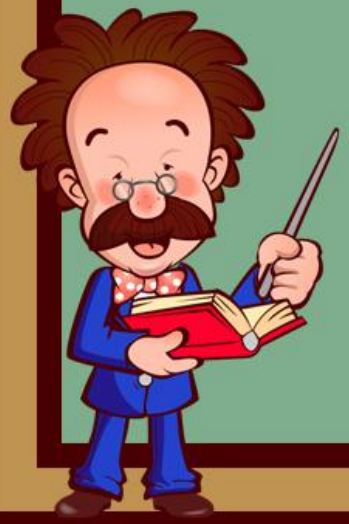

www.fppt.info

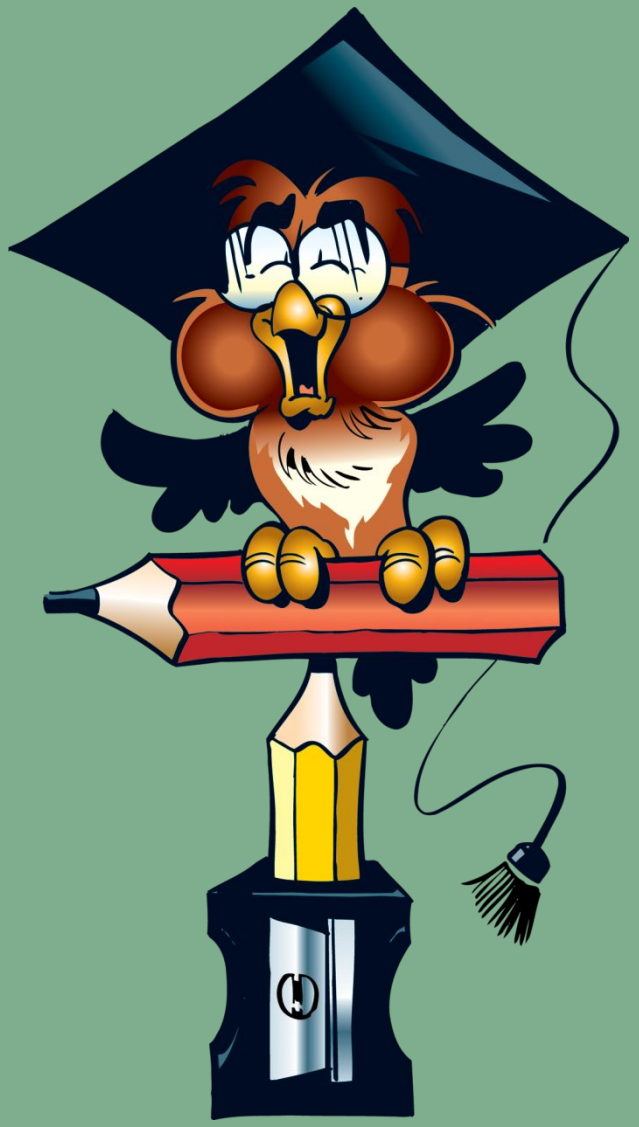

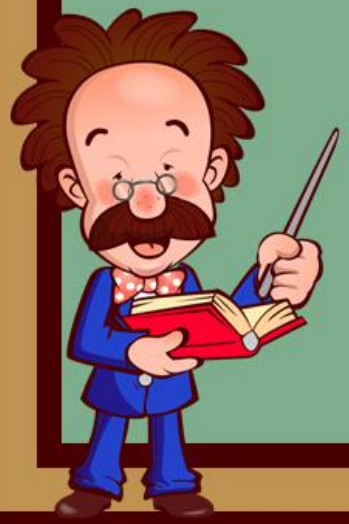

www.fppt.info