Щеглова Надежда Ивановна
МОУ «Лицей № 35»
г. Ржев
учитель начальных классов,
высшая квалификационная категория

Столько же. Больше. Меньше

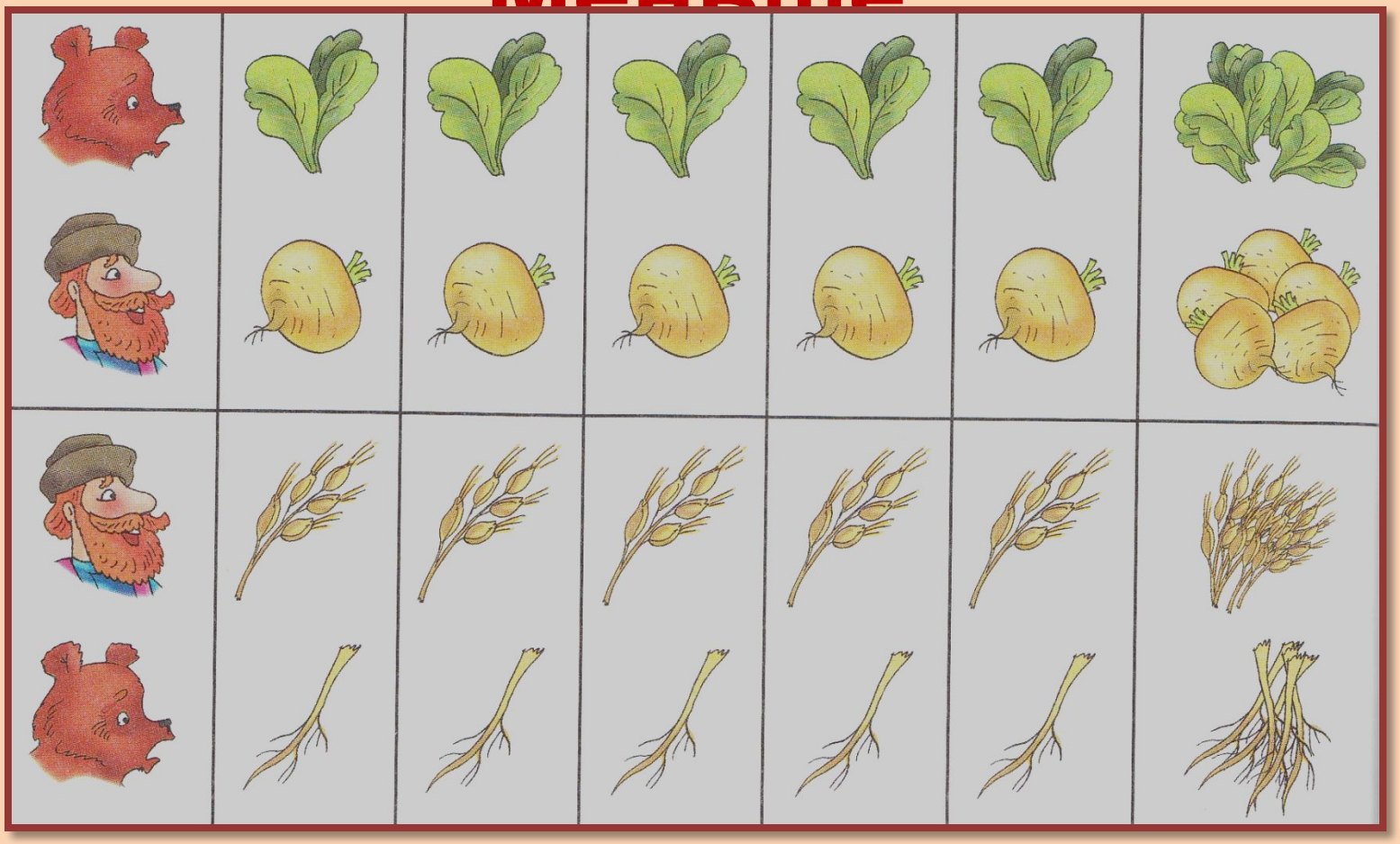

Расскажи по рисункам, как в сказке «Вершки и корешки»

мужик и медведь поровну делили урожай.

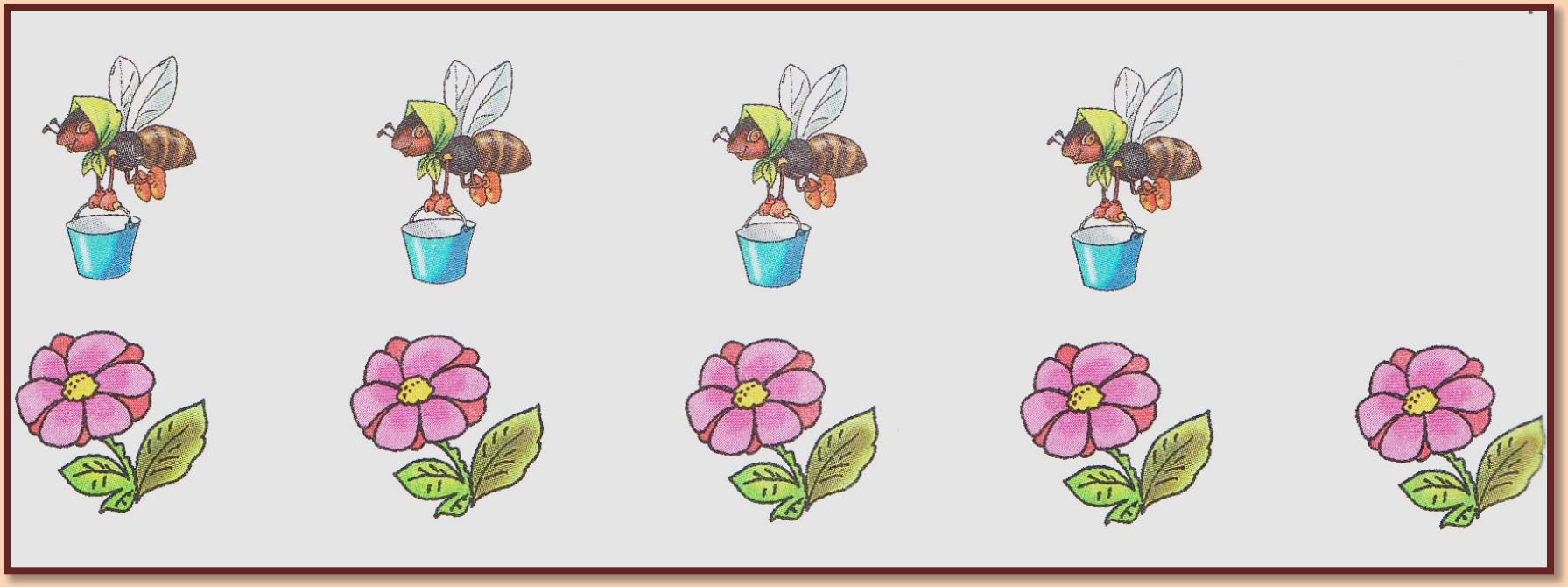

Рассмотри рисунок и попробуй объяснить, чего поровну, чего больше, меньше: пчёл или цветков, пчёл или вёдер.

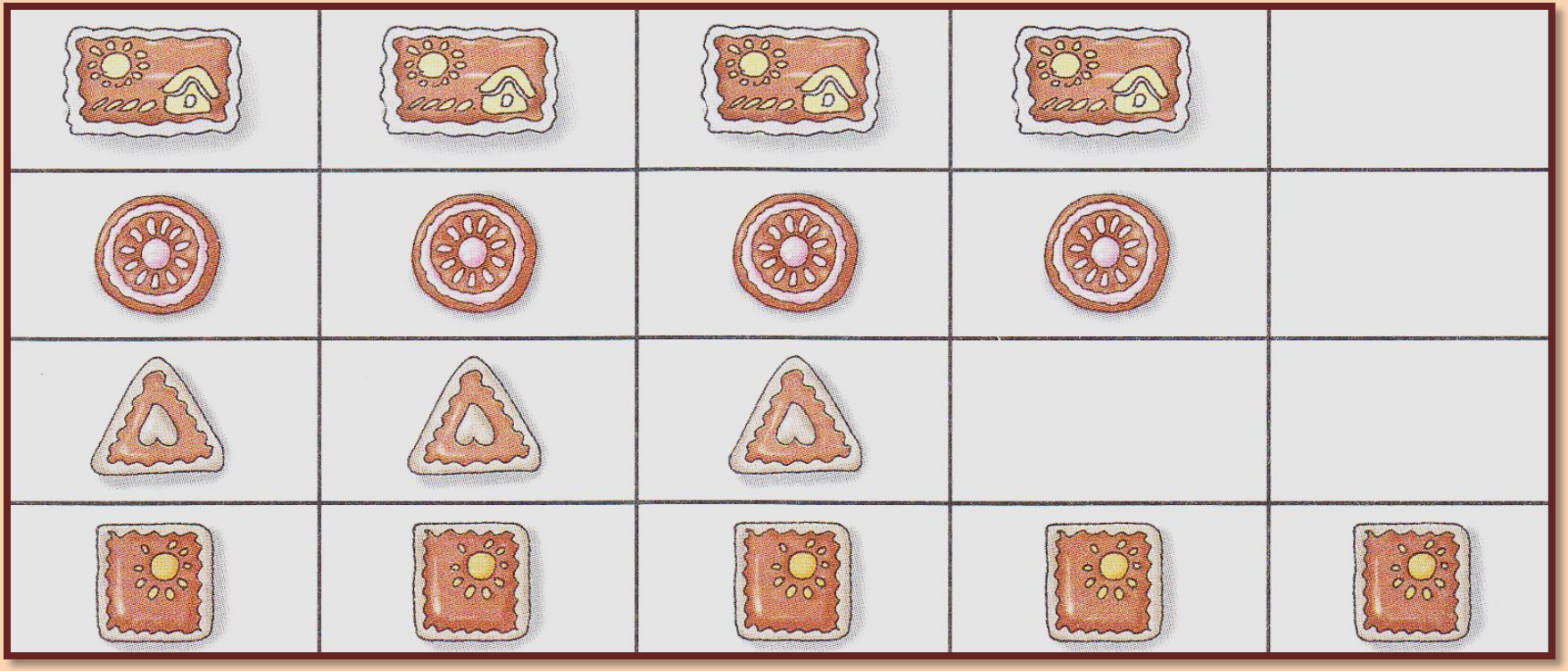

В коробке лежат пряники разной формы. Каких пряников больше всего?

Каких меньше всего? Каких поровну?

Чего больше: девочек или зонтиков?

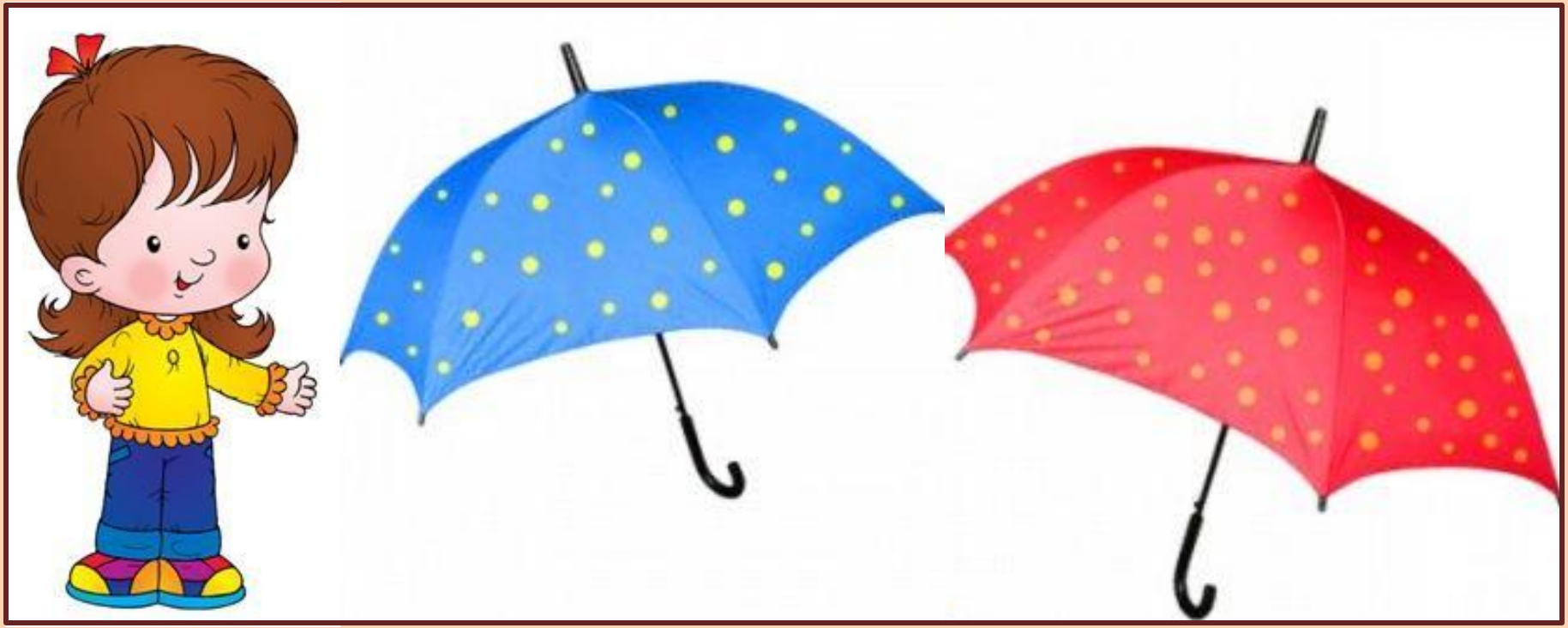

Чего меньше: кругов или квадратов?

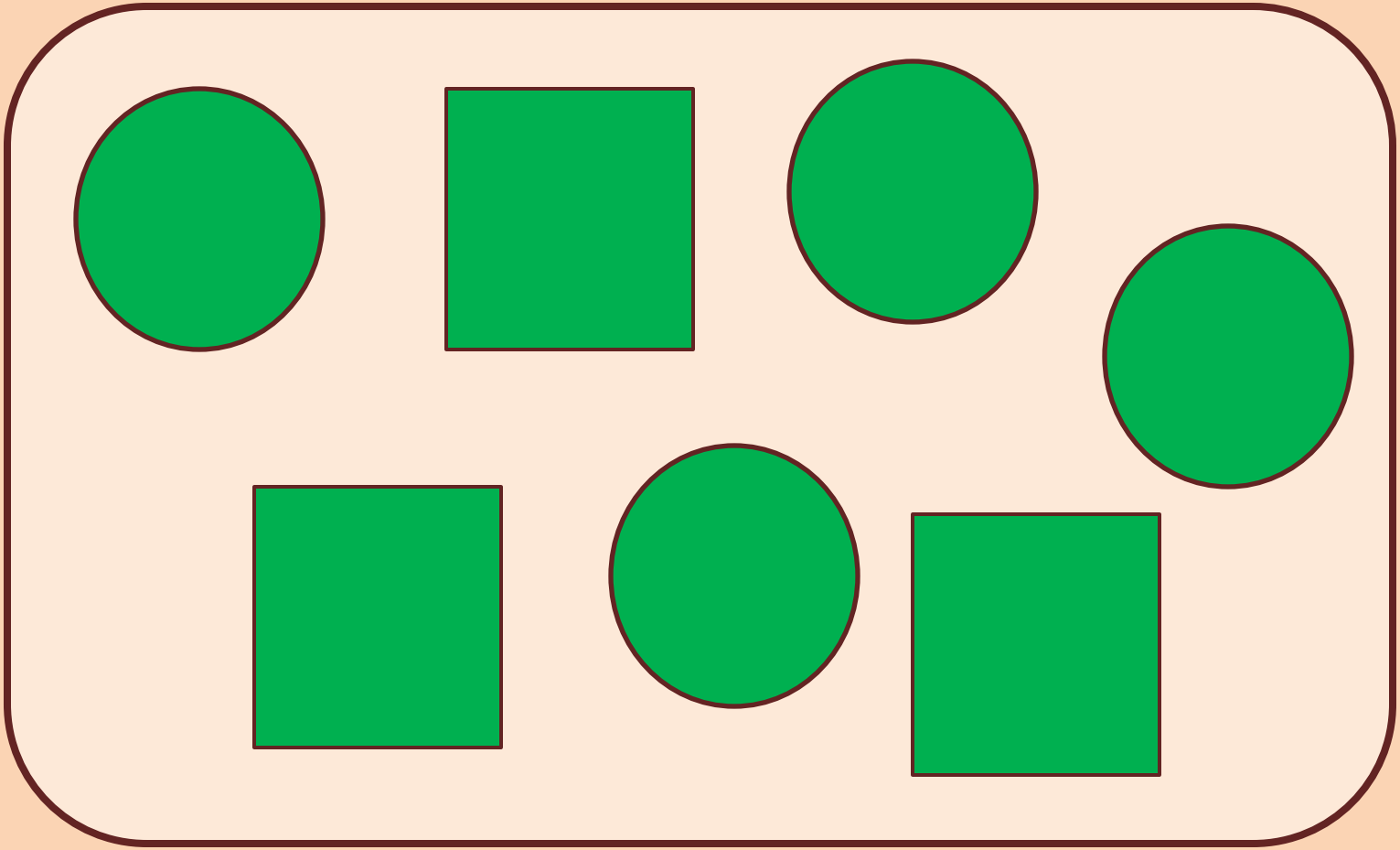

Рассмотри каждую пару квадратов. В квадрате слева поставлено несколько точек. Сколько точек надо поставить в пустом квадрате, чтобы их было:

а)

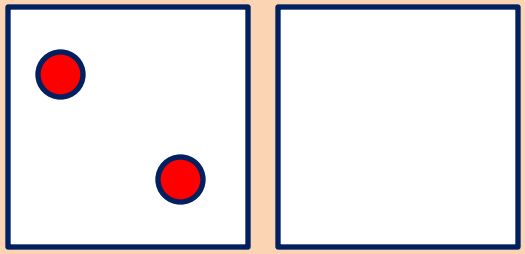

столько же;

б)

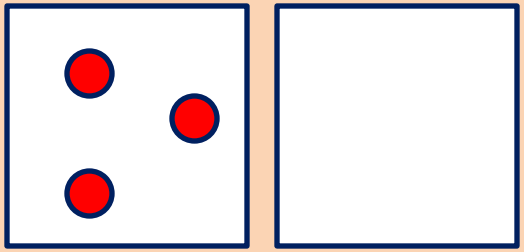

больше;

в)

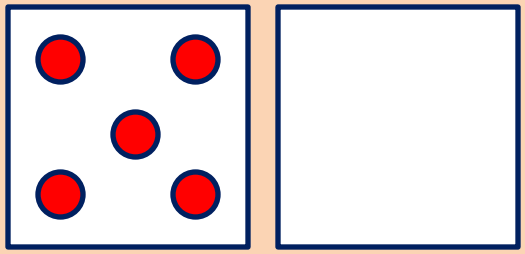

меньше

Использованы отсканированные иллюстрации из учебника «Математика» Дорофеев