МАТЕМАТИЧЕСКАЯ РАЗМИНКА

17 УВЕЛИЧИТЬ НА 3

МАТЕМАТИЧЕСКАЯ РАЗМИНКА

22 УМЕНЬШИТЬ НА 20

МАТЕМАТИЧЕСКАЯ РАЗМИНКА

ПЕРВОЕ СЛАГАЕМОЕ 19, ВТОРОЕ – 6. ВЫЧИСЛИТЬ СУММУ

МАТЕМАТИЧЕСКАЯ РАЗМИНКА

НАЙДИТЕ СУММУ 7 И 5.

МАТЕМАТИЧЕСКАЯ РАЗМИНКА

УМЕНЬШАЕМОЕ 15, ВЫЧИТАЕМОЕ 9. ЧЕМУ РАВНА РАЗНОСТЬ?

МАТЕМАТИЧЕСКАЯ РАЗМИНКА

НА СКОЛЬКО 18 БОЛЬШЕ 9?

МАТЕМАТИЧЕСКАЯ РАЗМИНКА

НА СКОЛЬКО 8 МЕНЬШЕ 16?

1

2

3

4

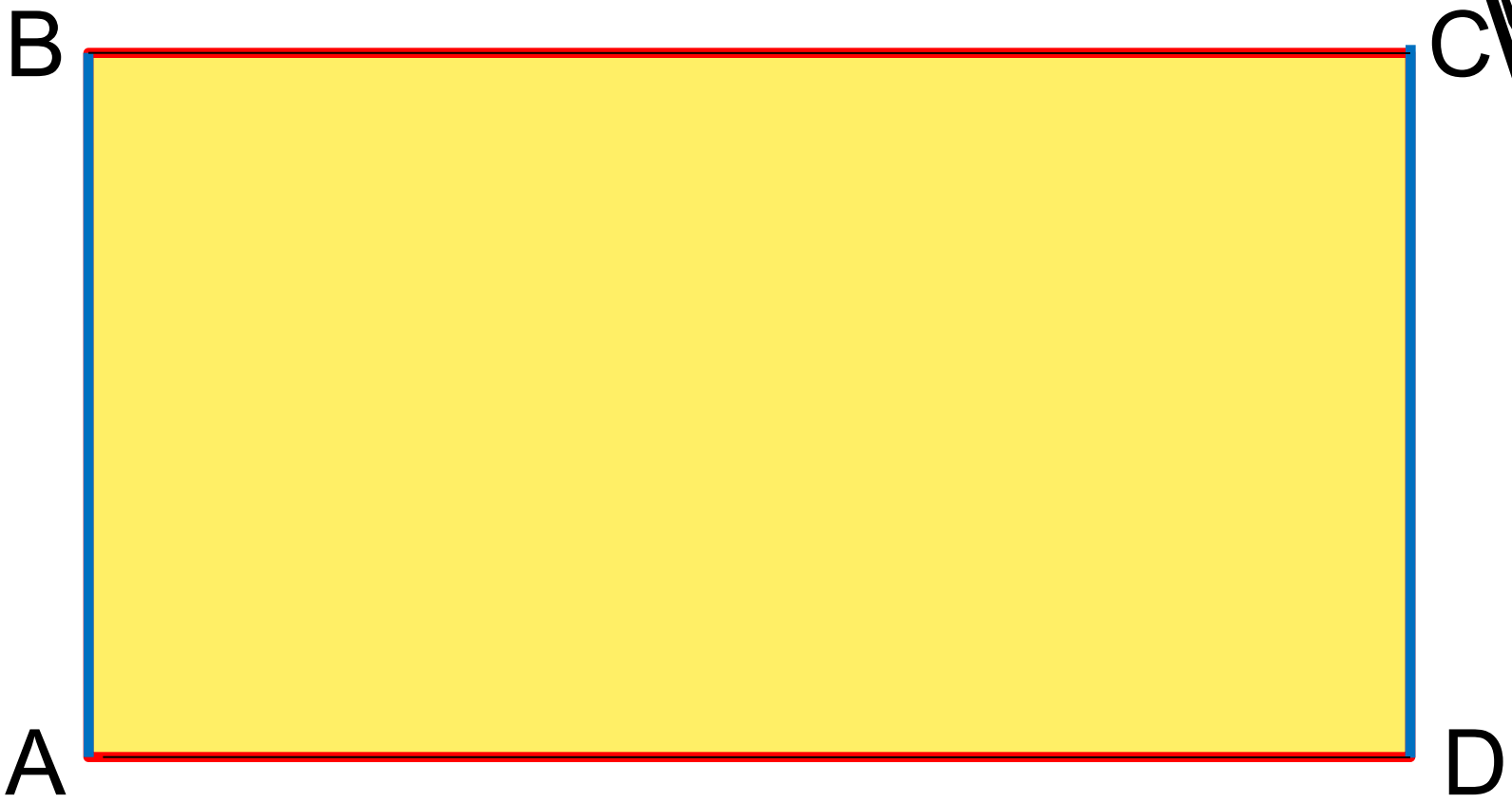
B
C
A
D

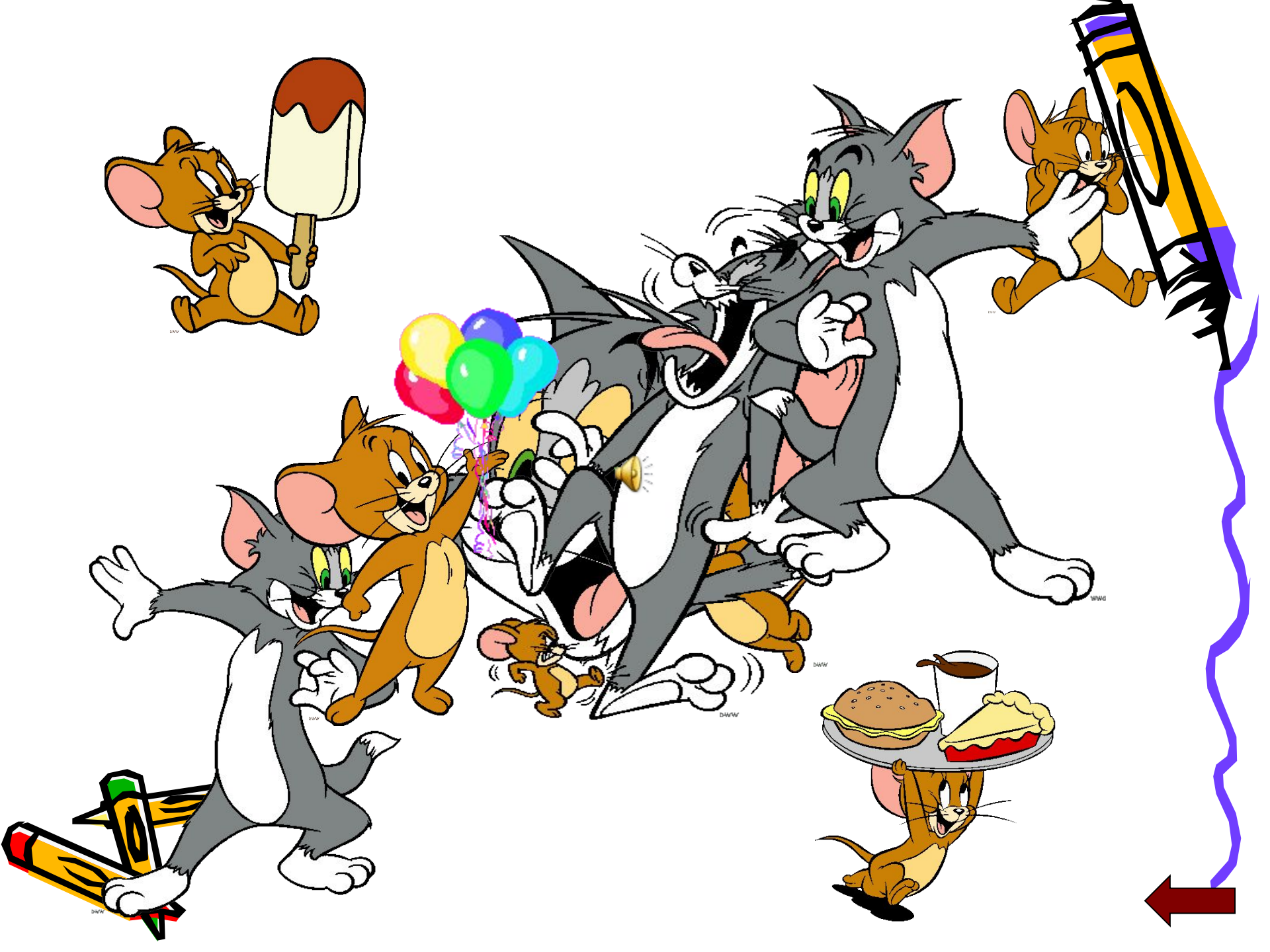

СВОЙСТВА СТОРОН ПРЯМОУГОЛЬНИКА

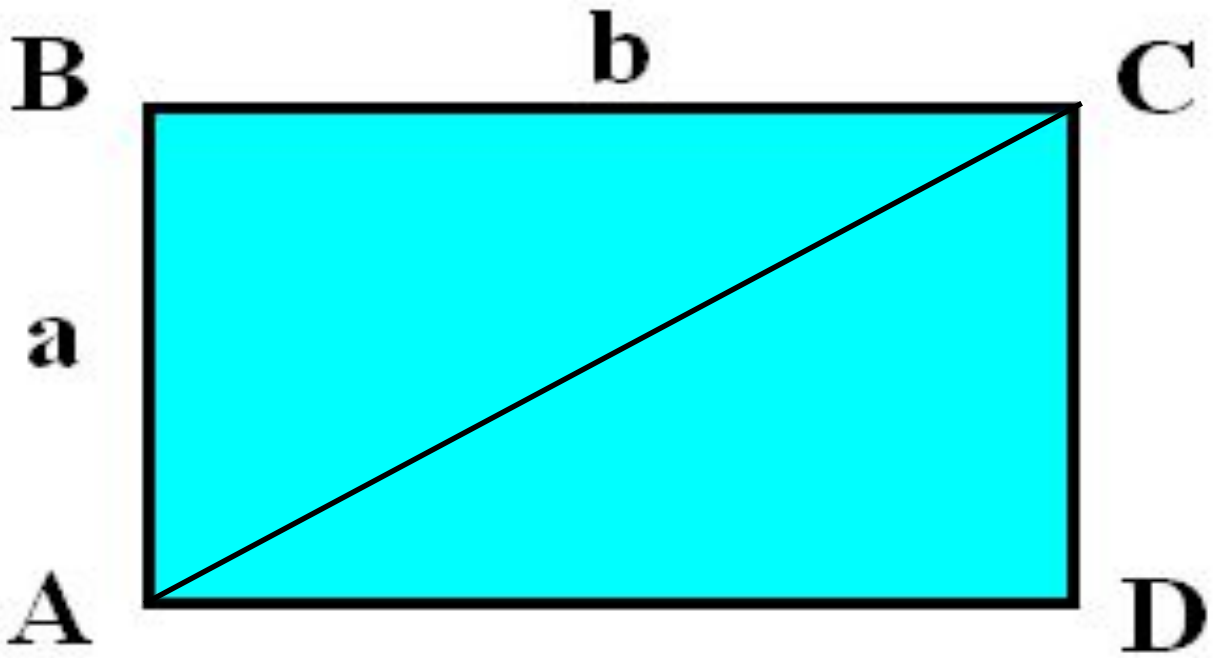

Найдите все прямоугольники в данной фигуре.

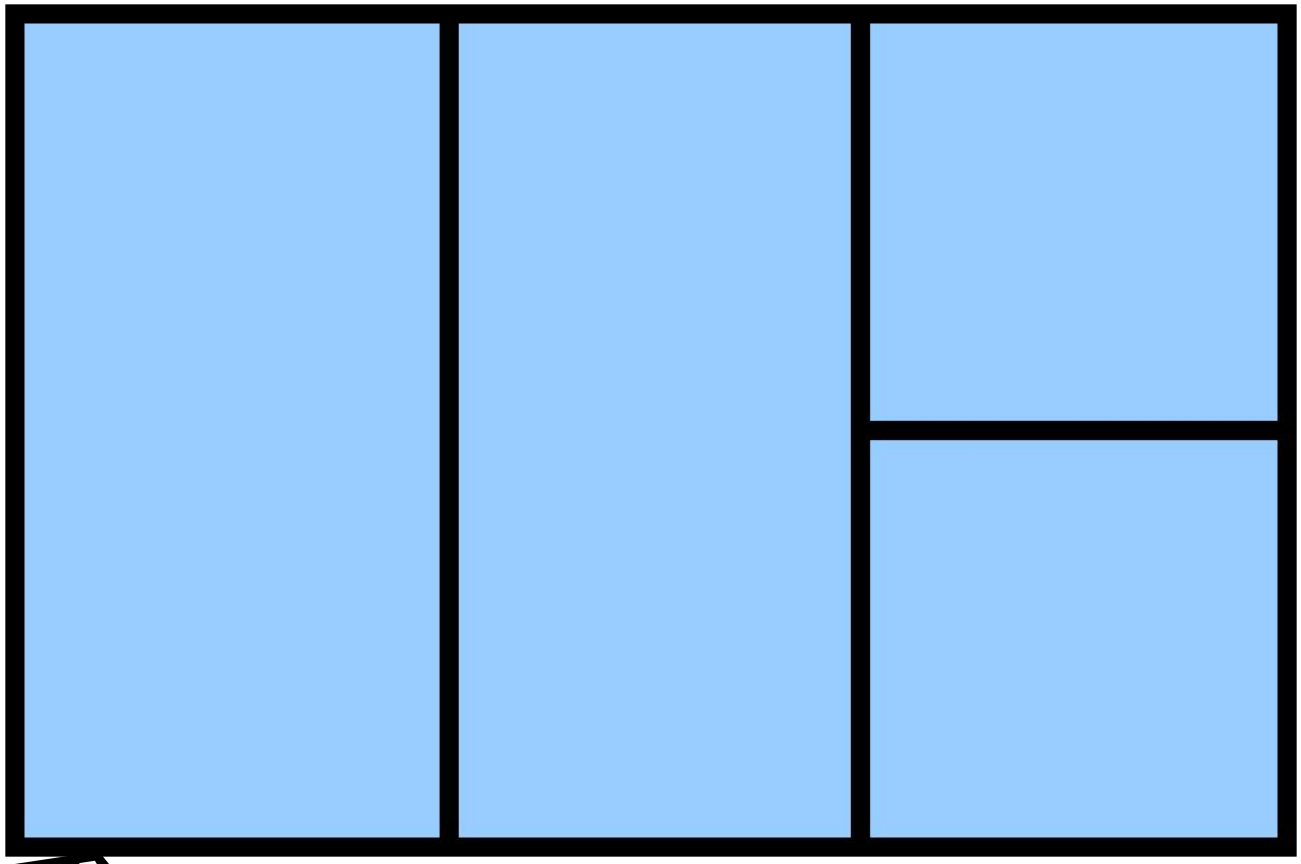

НАЙДИ ЛИШНЕЕ ВЫРАЖЕНИЕ:

37-7 20+10

70-40 76-36

100-70 62-32

- На уроке я узнал……
- Я научился ……
- Очень сложно для меня……

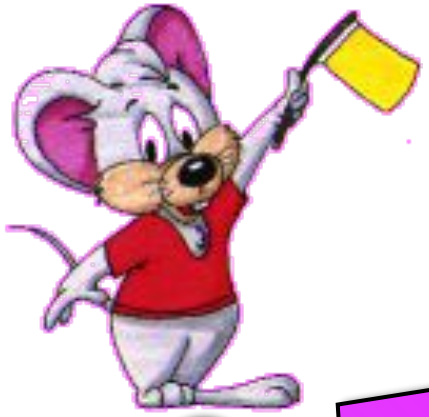

МОЛОДЦЫ!