Математика

2 класс

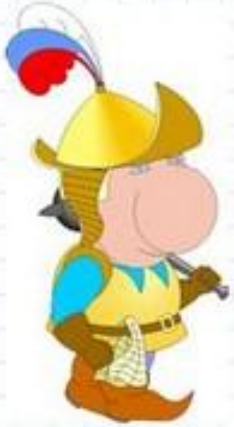

Королевство

Геометрия

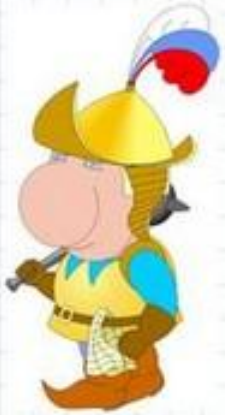

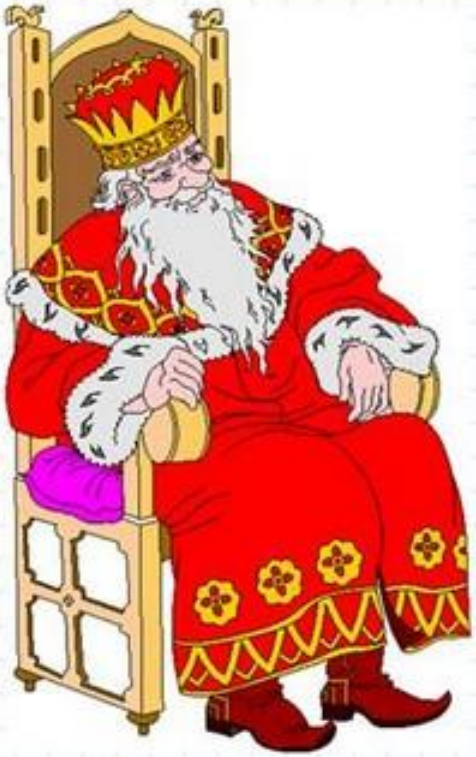

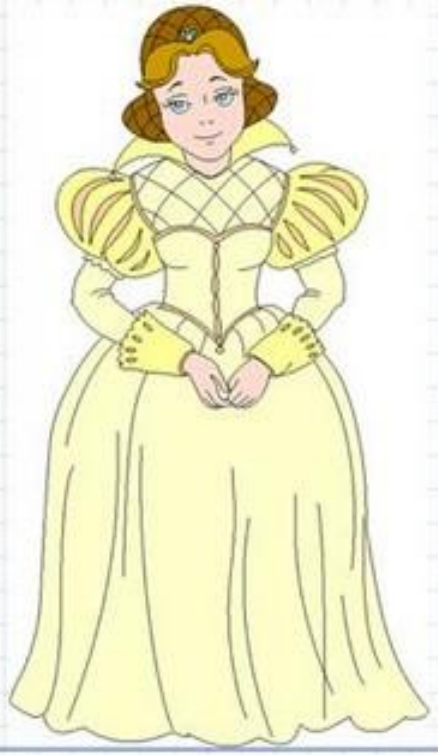

КҮБӘЛӘК КОРТЫ

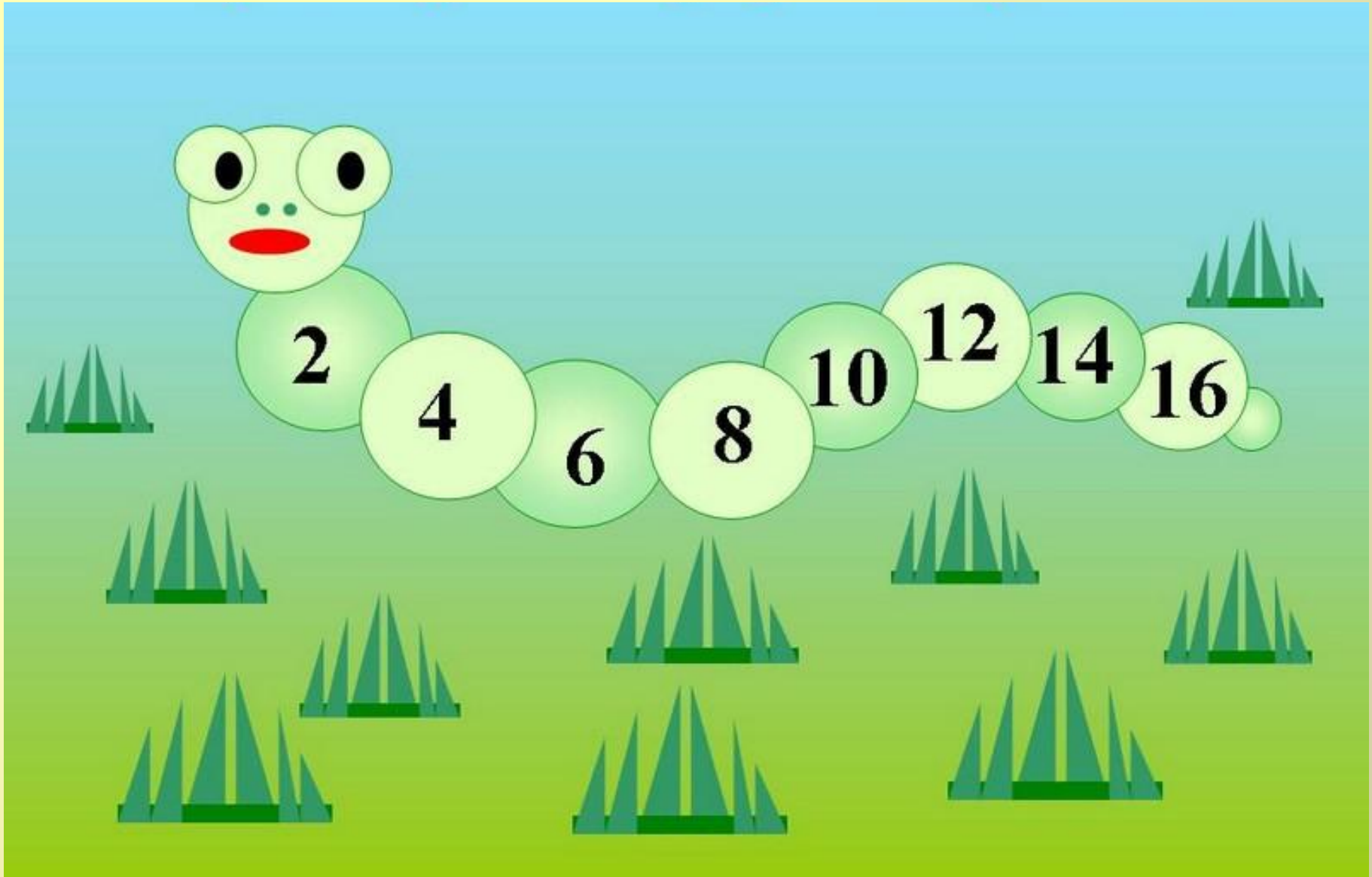

УЕН “МАТЕМАТИК БАСКЕТБОЛ”

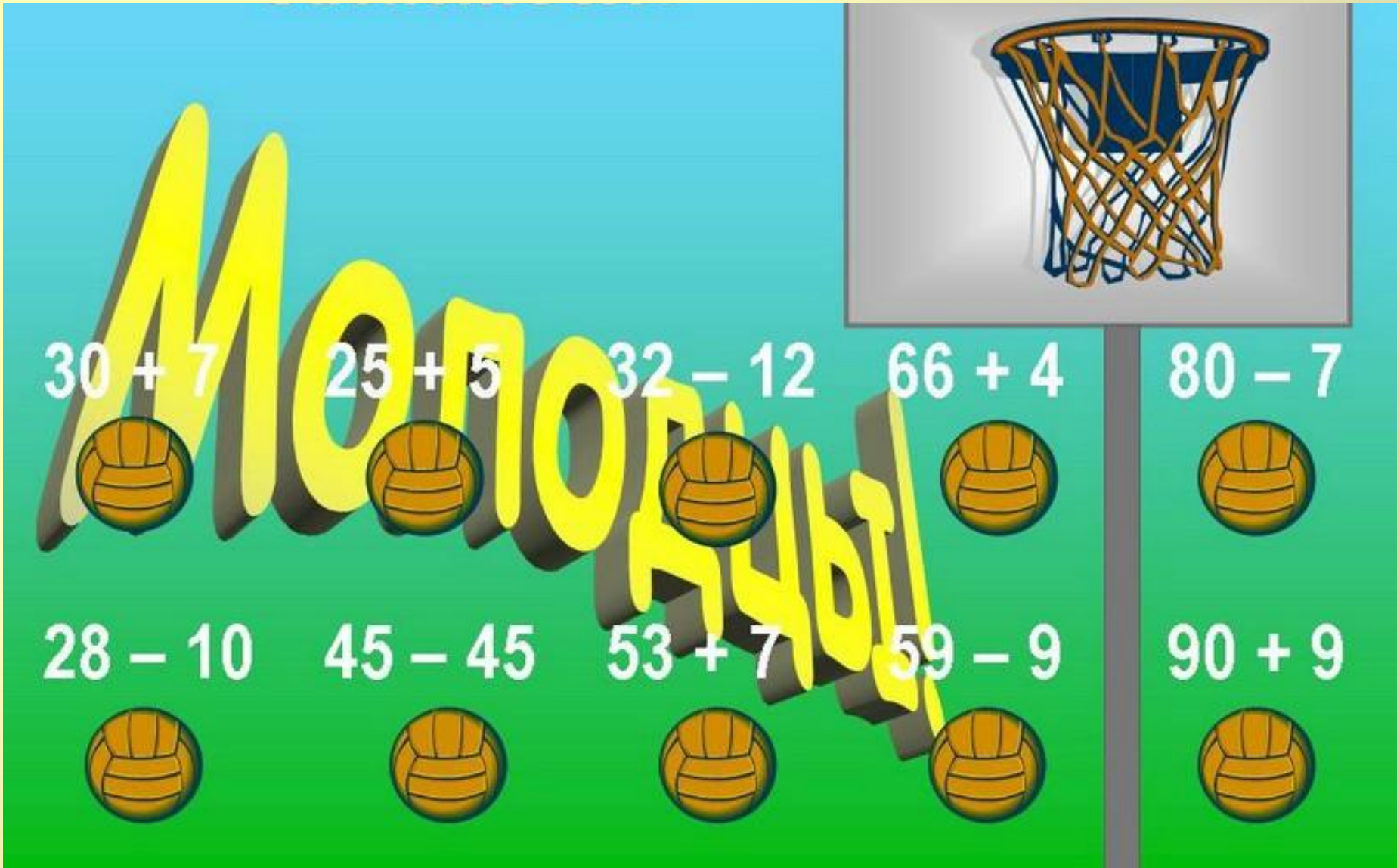

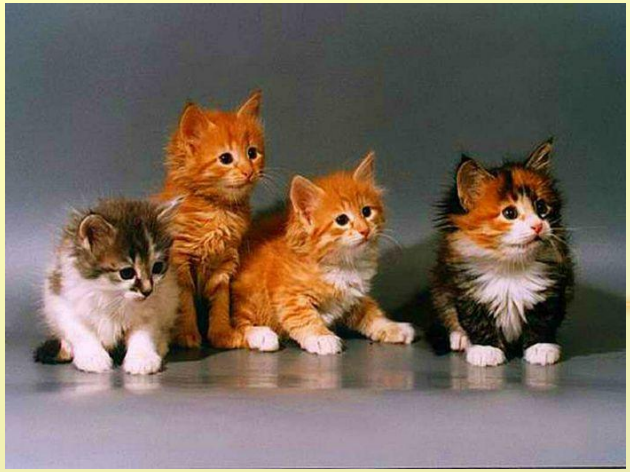

15 ПЕСИНЕҢ НИЧӘ КОЙРЫГЫ БАР?

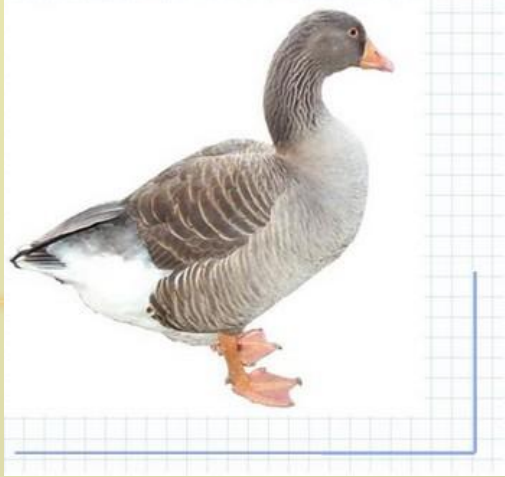

КАЕНДА 10 АЛМА БАР ИДЕ. 2СЕ ӨЗЕЛЕП ТӨШТЕ. КАЕНДА НИЧӘ АЛМА КАЛДЫ?

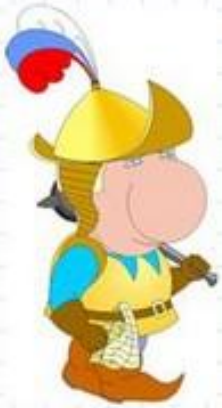

КАЗ ИКЕ АЯКТА ТОРГАНДА 4 КГ АВЫРЛЫКТА. ӘГӘР УЛ БЕР АЯКТА ТОРСА, НИЧӘ КГ БУЛЫР?

Королевство

Геометрия

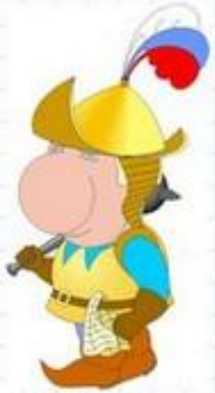

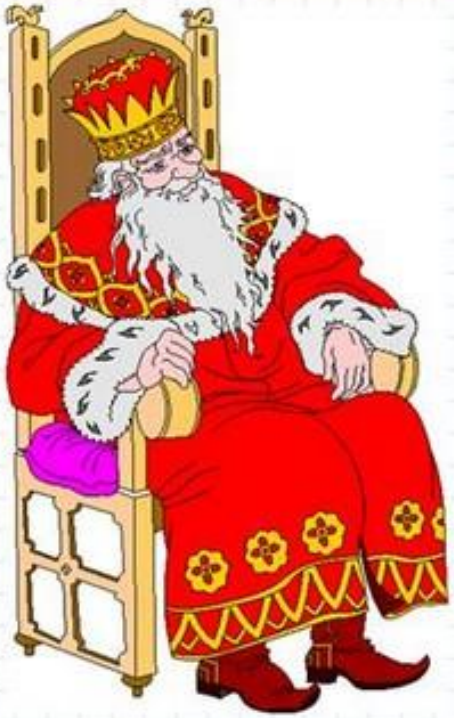

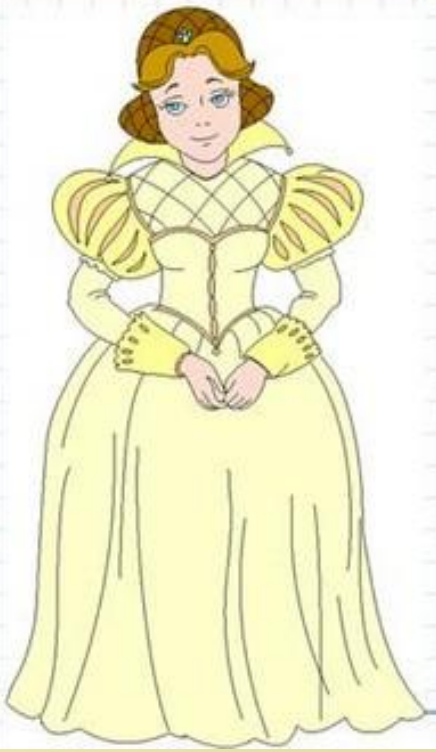

КАЙСЫ АРТЫК?

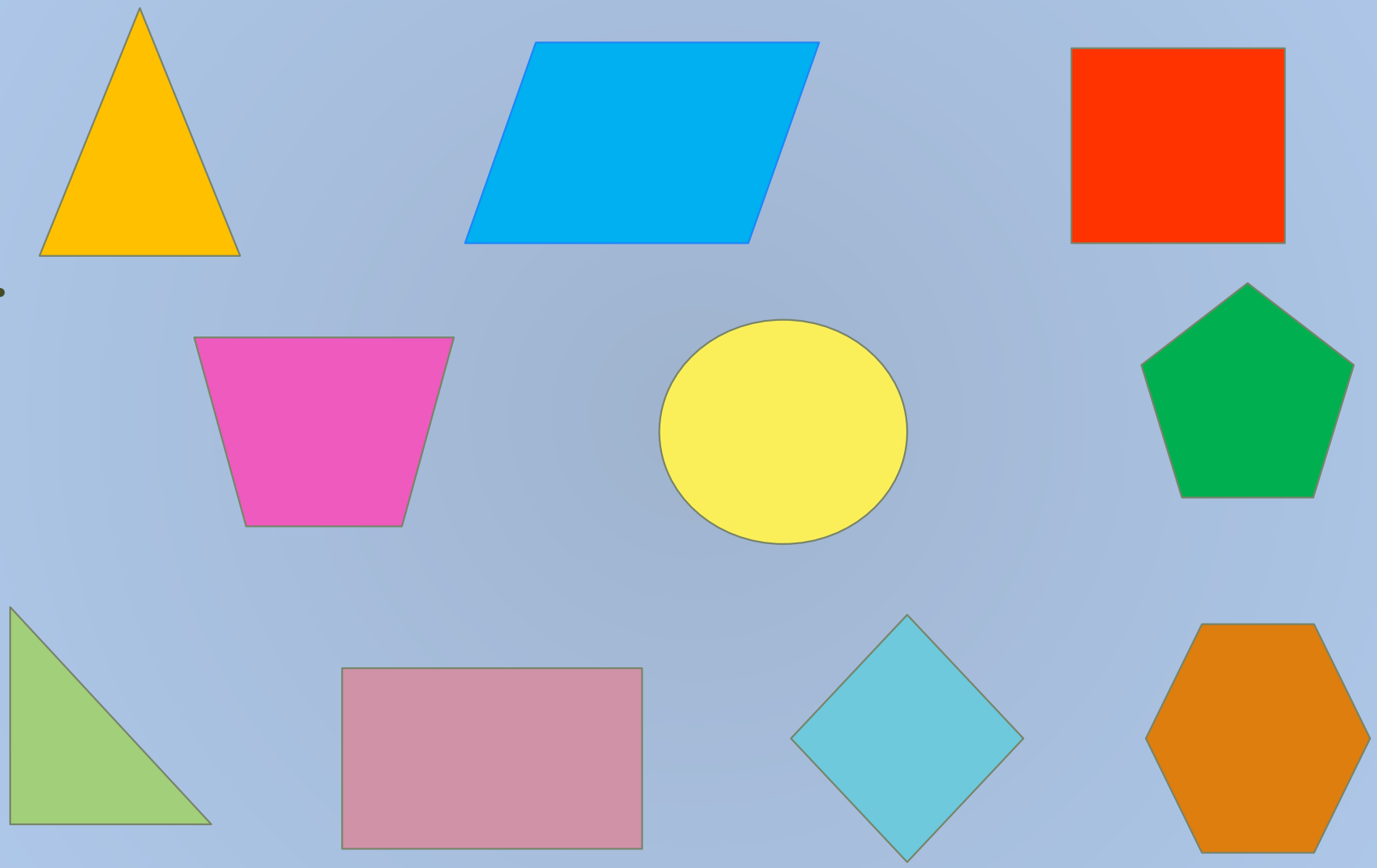

- ДӨРЕС ҰҚАВАП:

Д	Ү	Р	Т	П	О	Ч	М	А	К
			Н	О	К	Т	А		
Ө	Ч	П	О	Ч	М	А	К		
К	И	С	Е	М	Т	Ә			
		К	В	А	Д	Р	А	Т	
Т	Ү	Г	Ә	Р	Ә	К			

ПОЧМАКЛАРЫ АЛАРГА ИСЕМ БҮЛӘК ИТКӘН

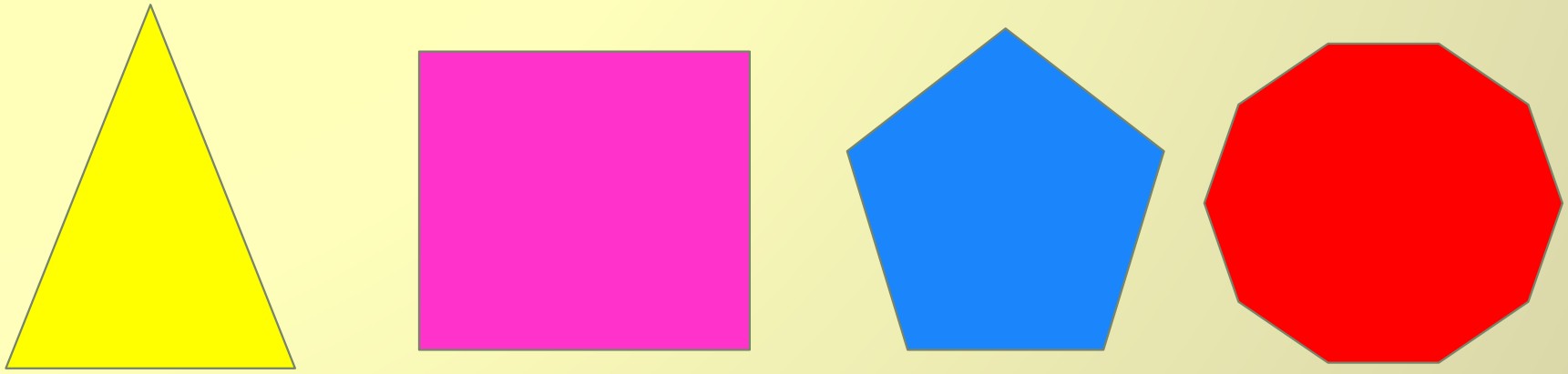

Өчпочмак дүртпочмак бишпочмак күппочмак

ЯЛ ИТЕП АЛЫЙК ӘЛЕ!!!

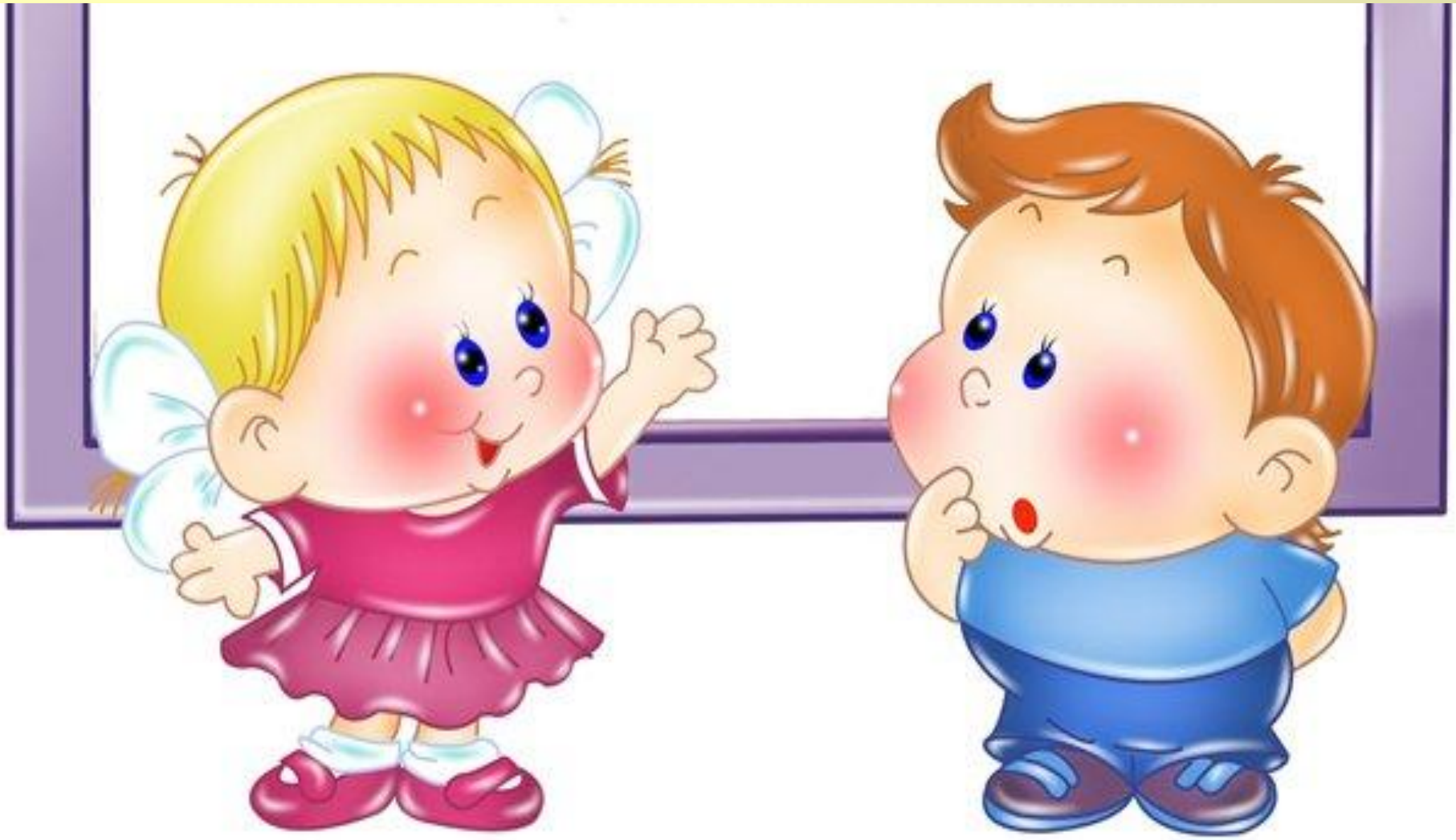

ПОЧМАКЛАРНЫ НИЧЕК ЧАГЫШТЫРЫРГА?

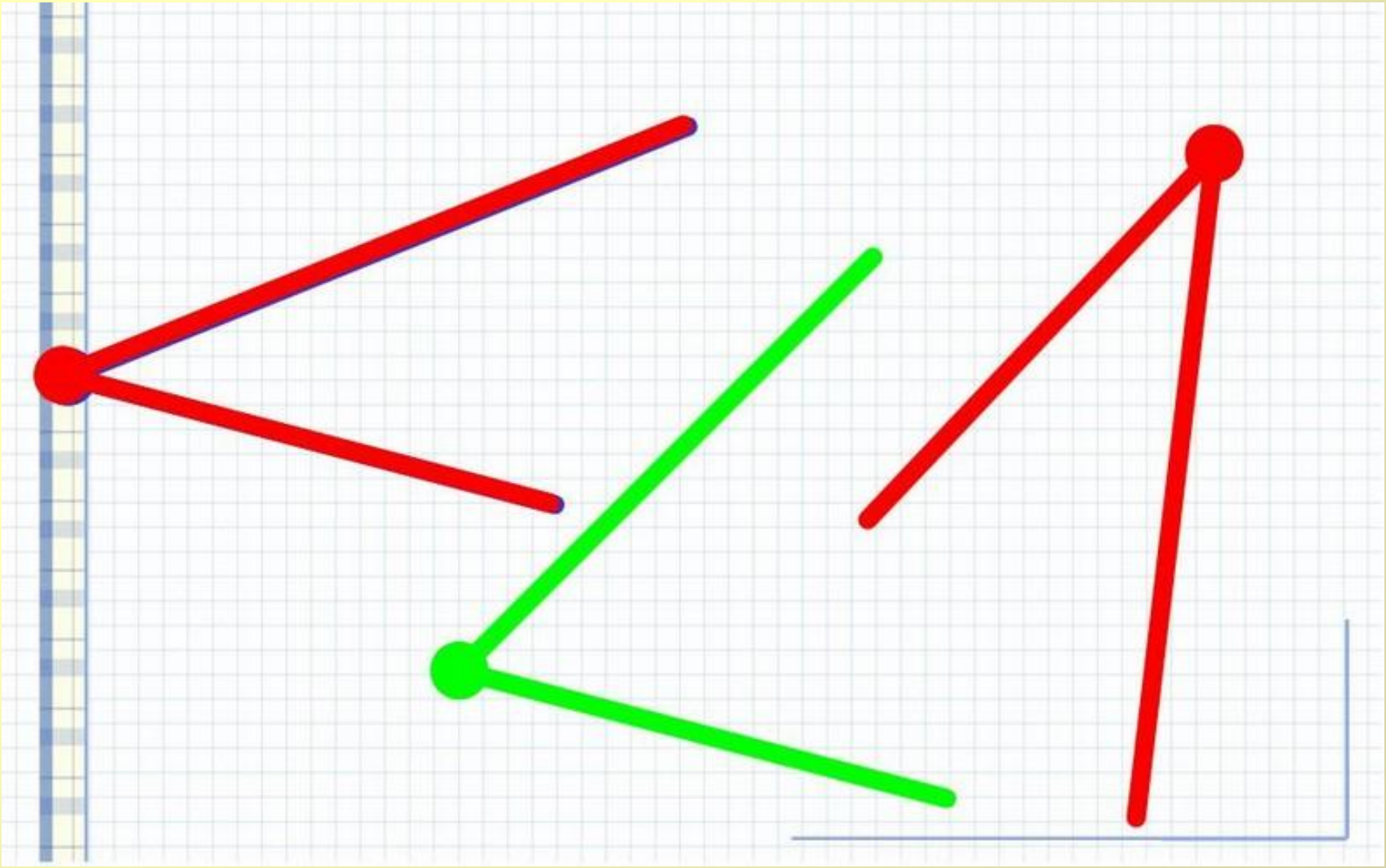

ПРАКТИК ЭШ

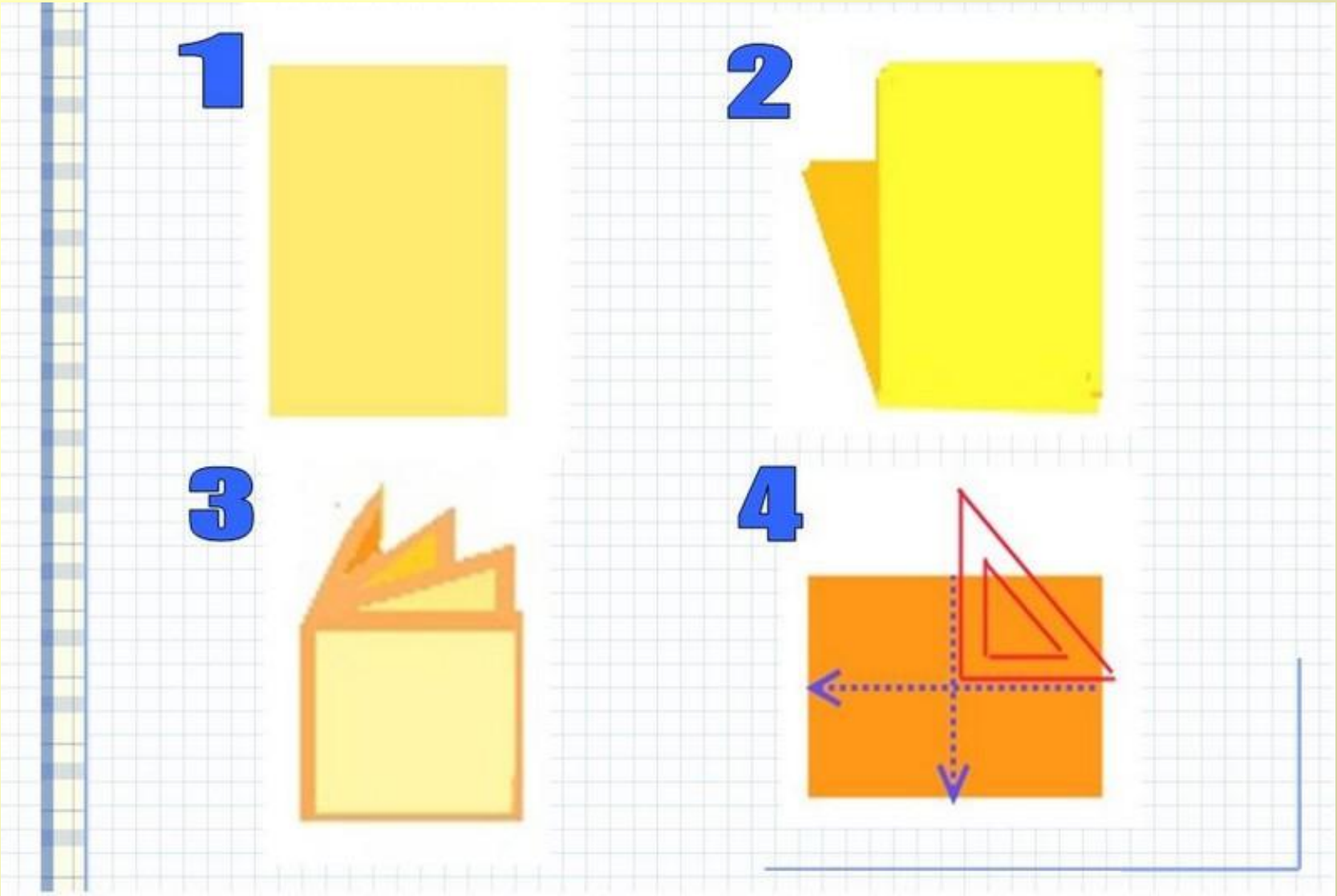

КАЙСЫ ПОЧМАК ТУРЫ?

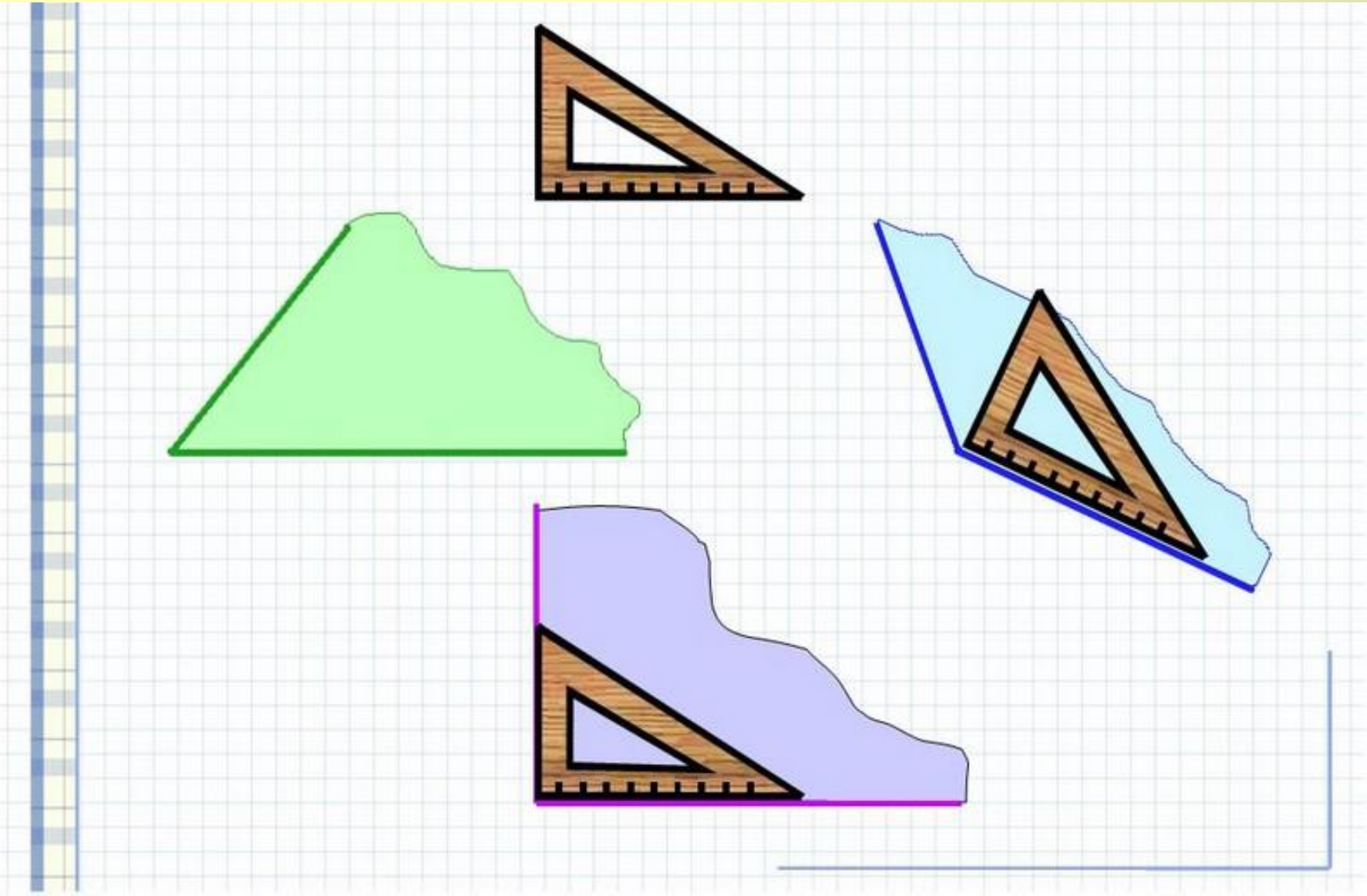

ТОРМЫШТА ТУРЫ ПОЧМАКЛАР

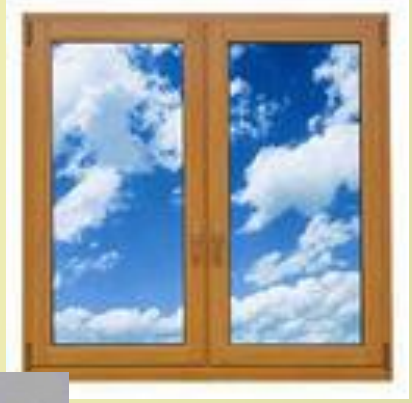

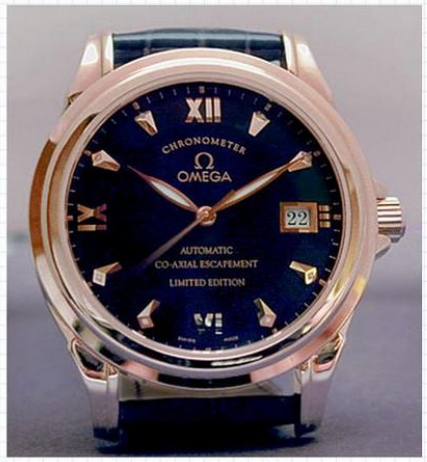

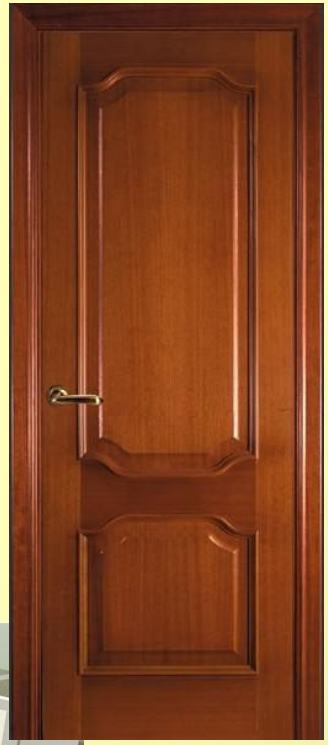

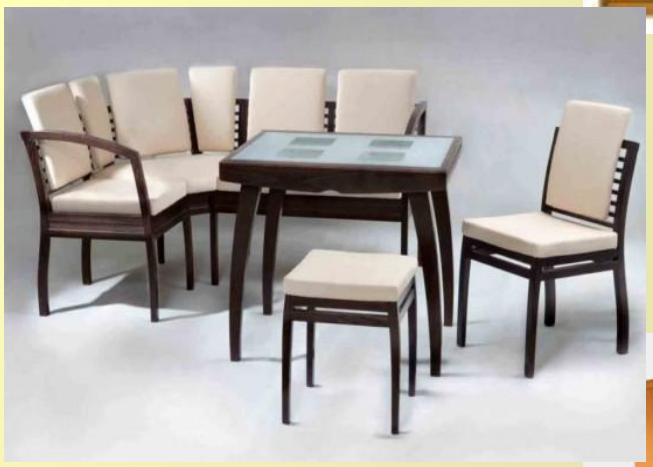

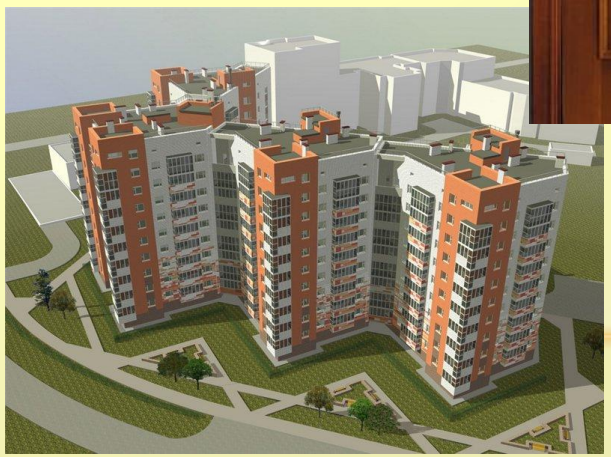

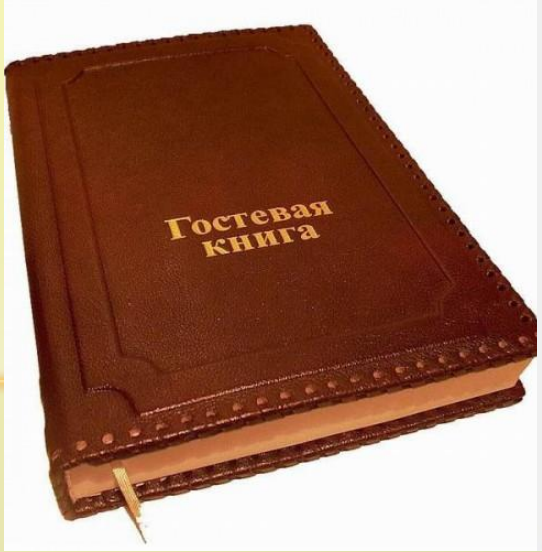

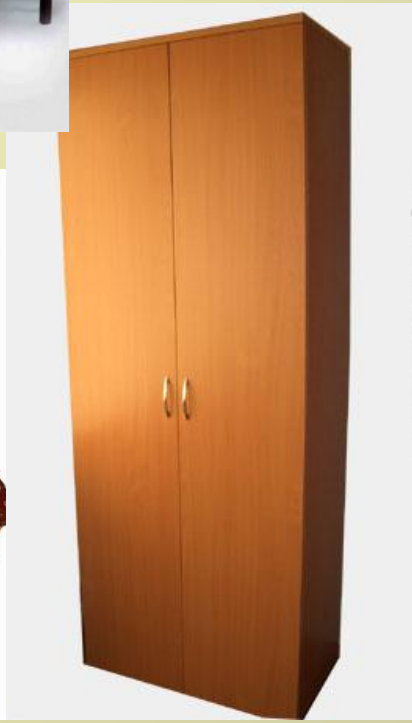

белдем

мин

аңладым

өйрәндем

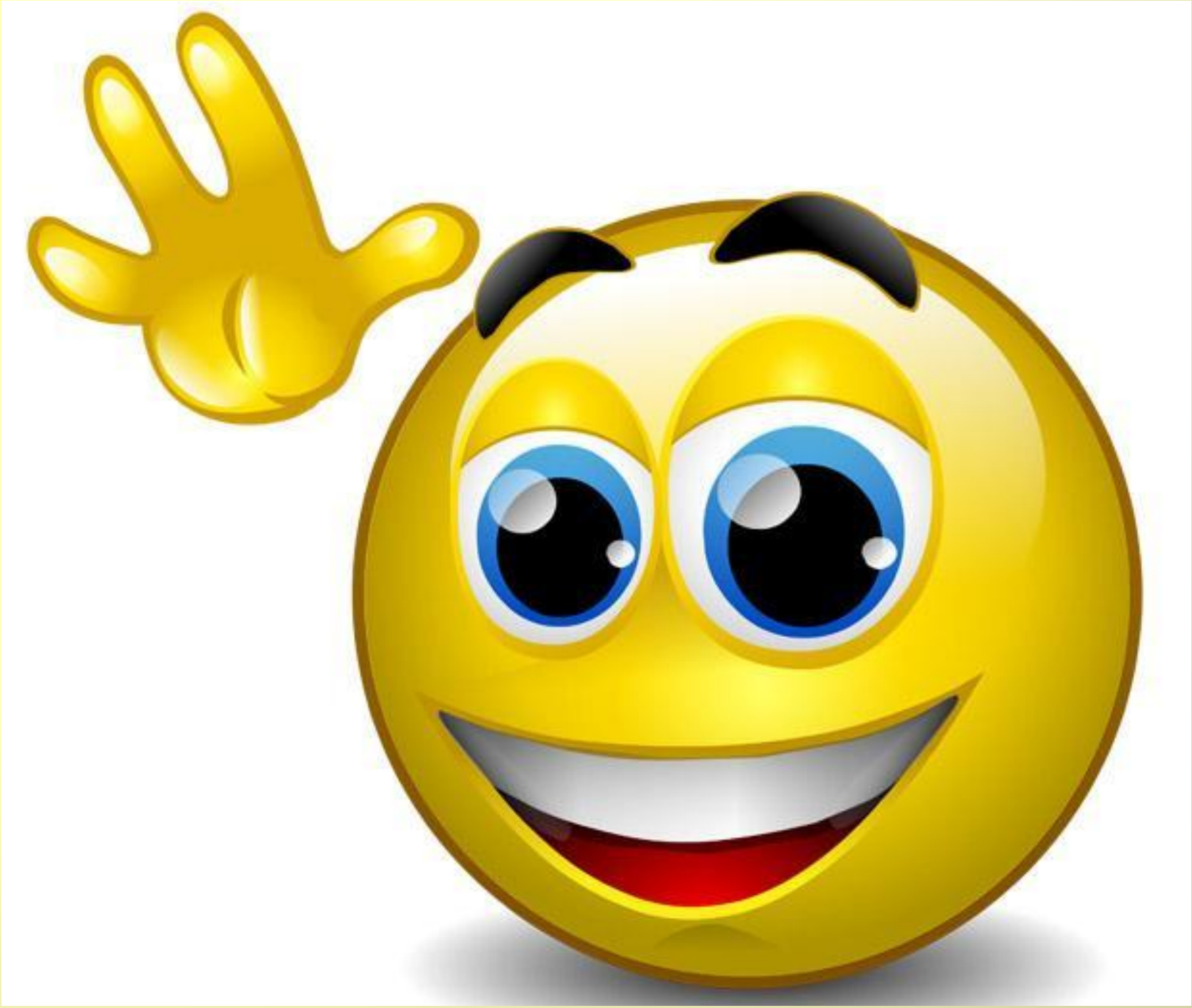