Умножение на 2
2класс

Кривопутских Я.В.

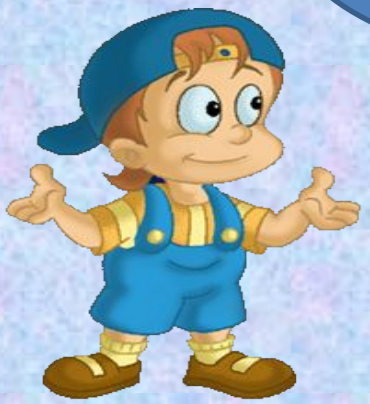

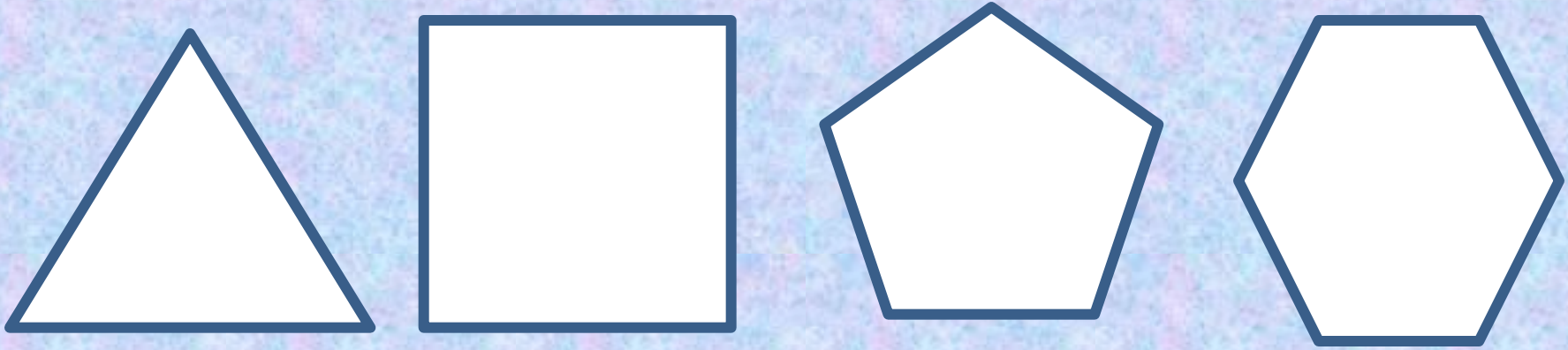

Какой фигуры не хватает?

45 + 15

69 + 1

88 - 40

76 - 50

17 + 50

69 - 40

25 + 14

36 + 23

29 48 39 60 70 59 67 26

Молодцы!

Гусеница-растеряша

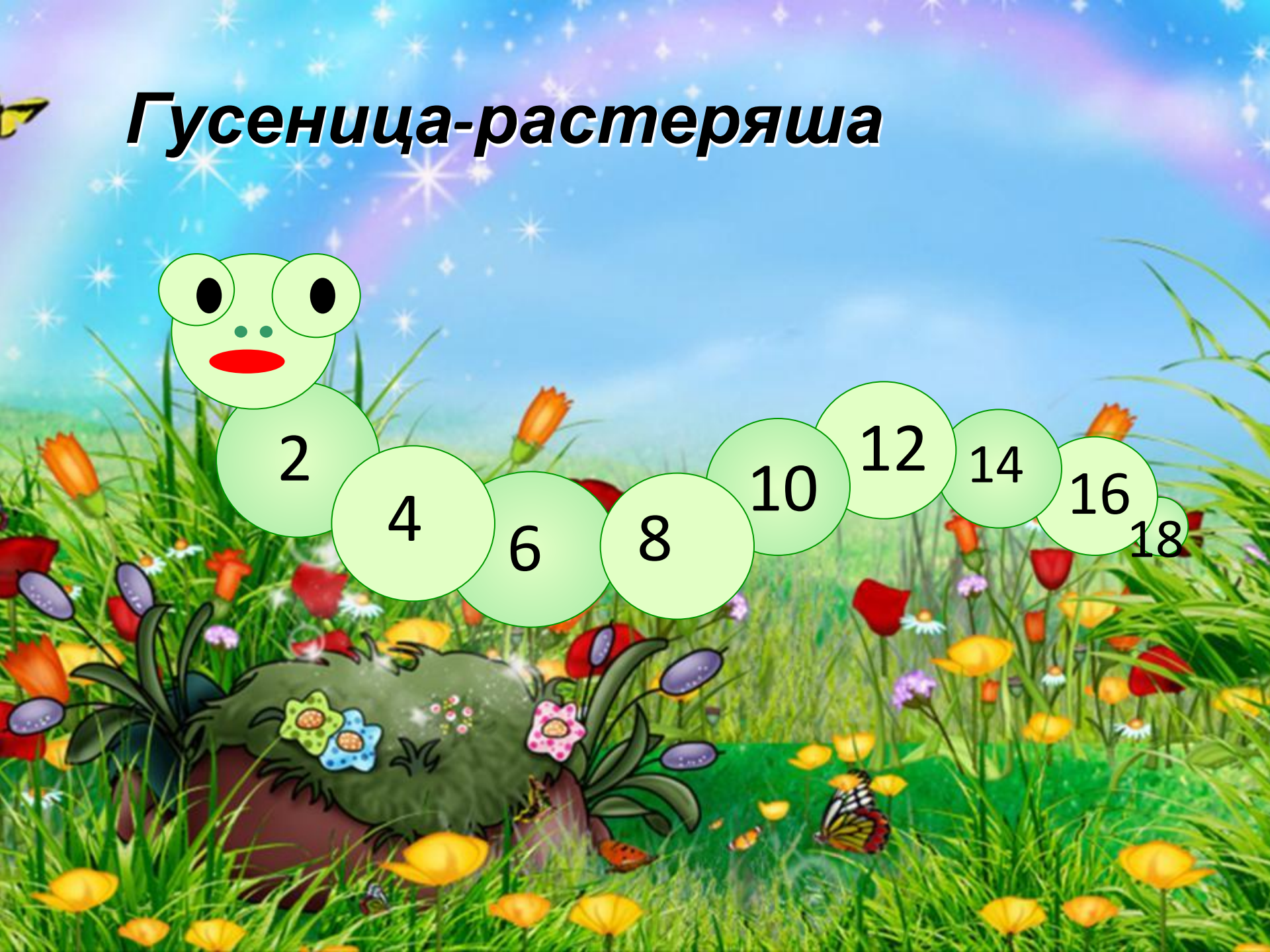

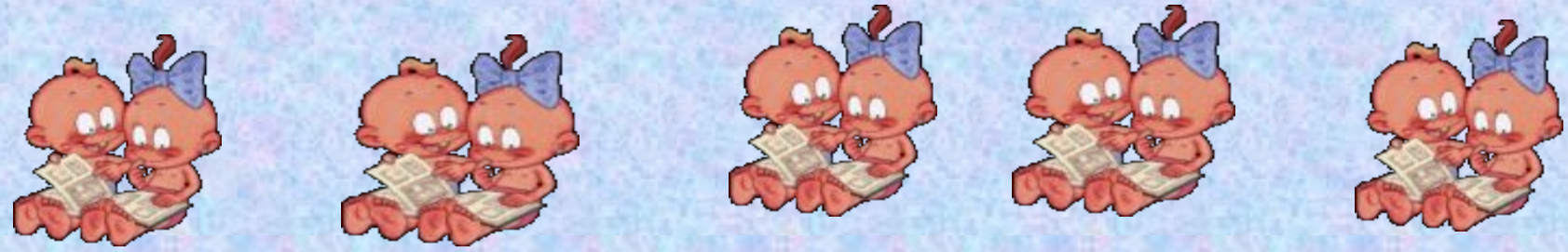

2 + 2 + 2 + 2 + 2

2+2= 4

2+2+2= 6

2+2+2+2= 8

2+2+2+2+2= 10

$2 \cdot 2 = 4$

$2 \cdot 3 = 6$

$2 \cdot 4 = 8$

$2 \cdot 5 = 10$

$2 \cdot 2=4$

$2 \cdot 3=6$

$2 \cdot 4=8$

$2 \cdot 5=10$

$2 \cdot 2= 4$

$3 \cdot 2= 6$

$4 \cdot 2= 8$

$5 \cdot 2= 10$

Решите задачу

В одном пакете 2 кг муки.

$2 \cdot 3$

Сколько муки в трёх таких пакетах?

$2 \cdot 5$

Сколько муки в пяти таких пакетах?

$10 : 2$

Сколько пакетов потребуется для 10 кг муки?

12c.

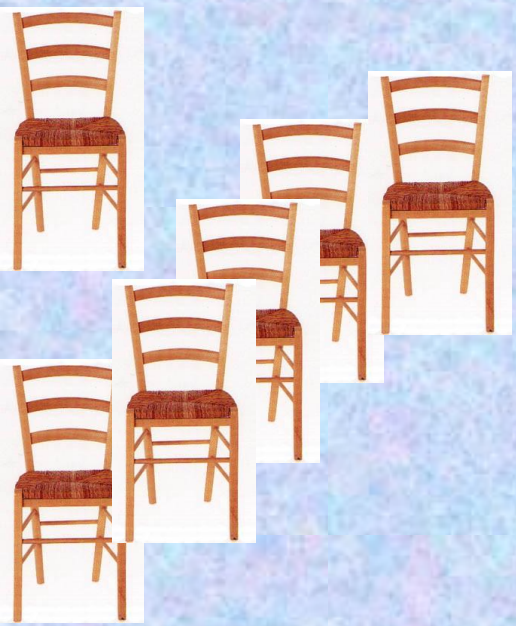

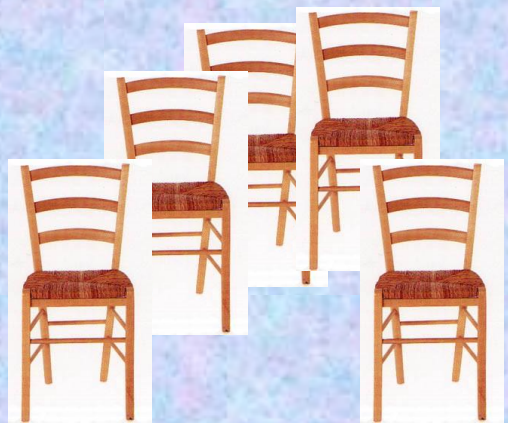

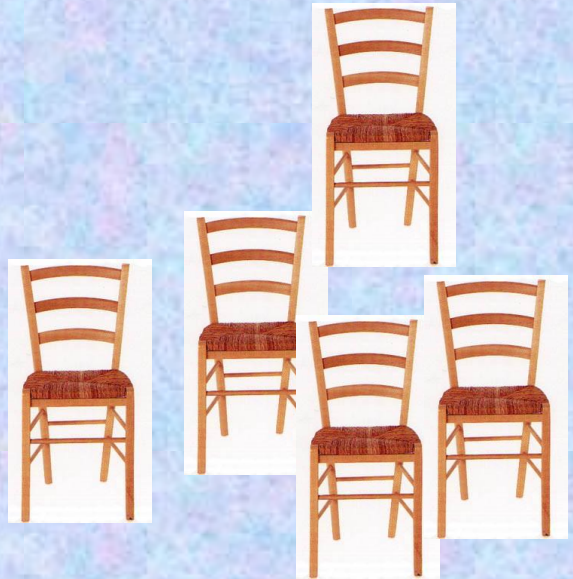

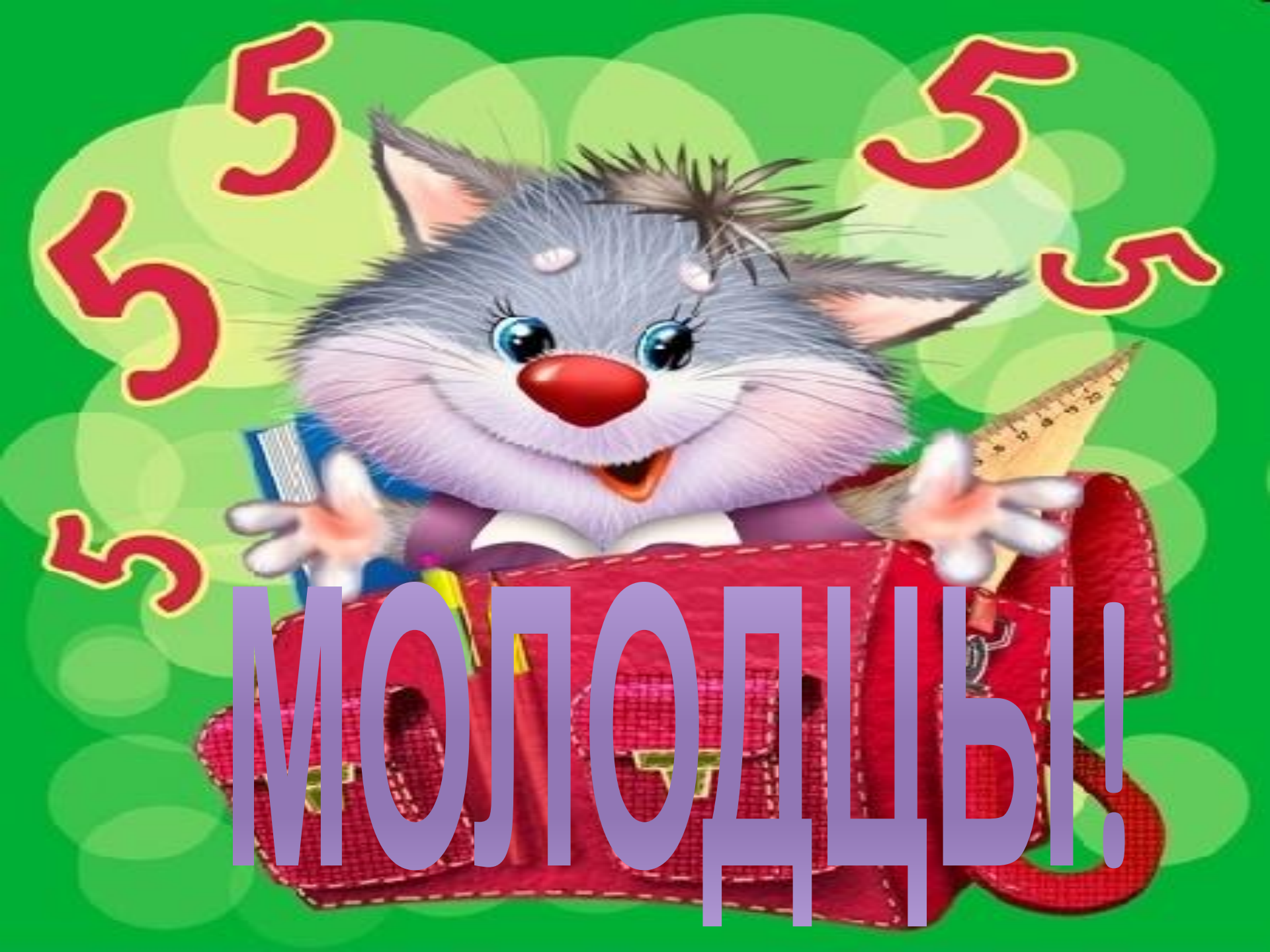

18c.

?c.

54c

5
5
5
5
МОЛОДЦЫ!