Два клоуна разделили 8 шаров поровну. Сколько шаров у каждого клоуна?

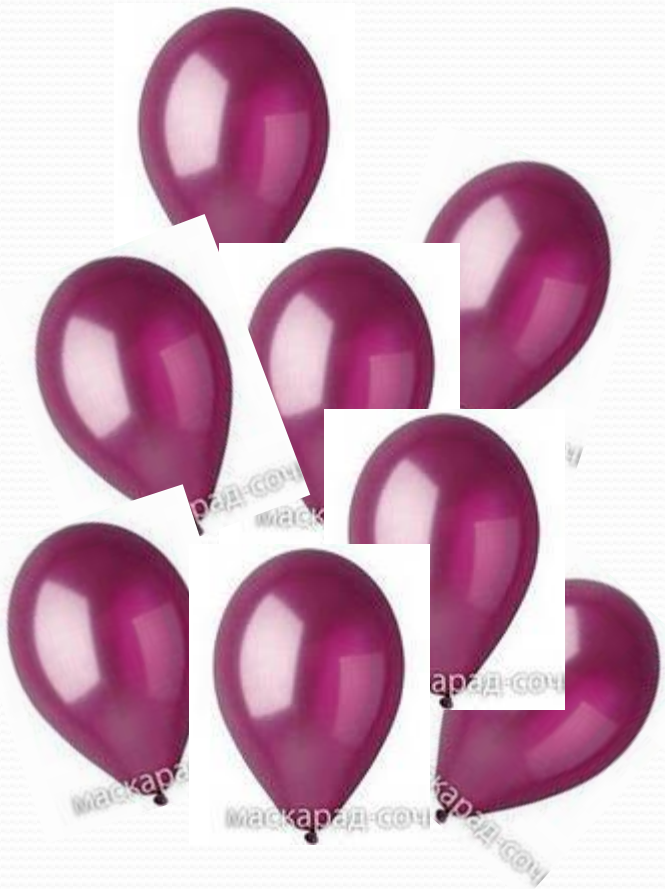

10 :

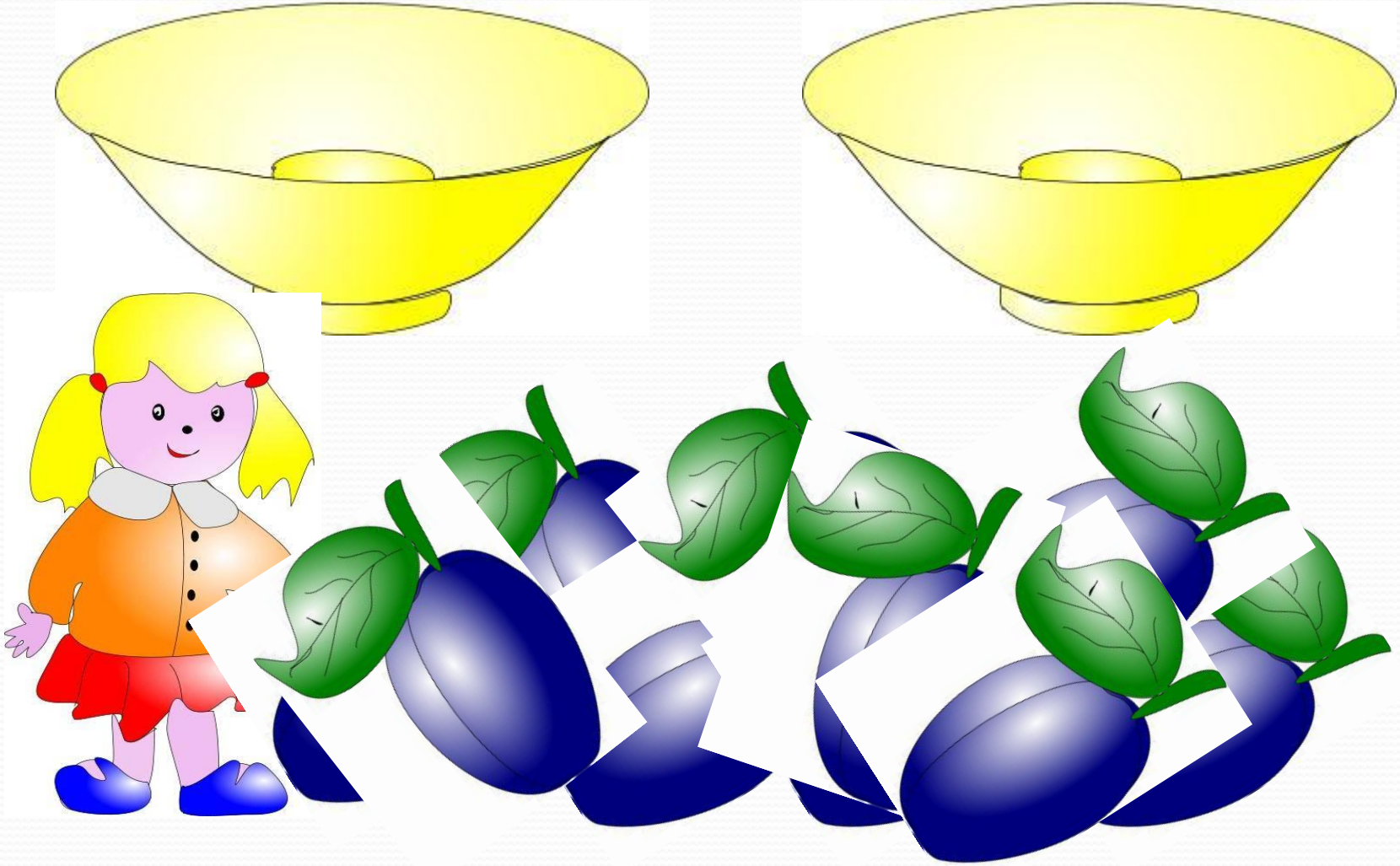

2 = 5 (с.)

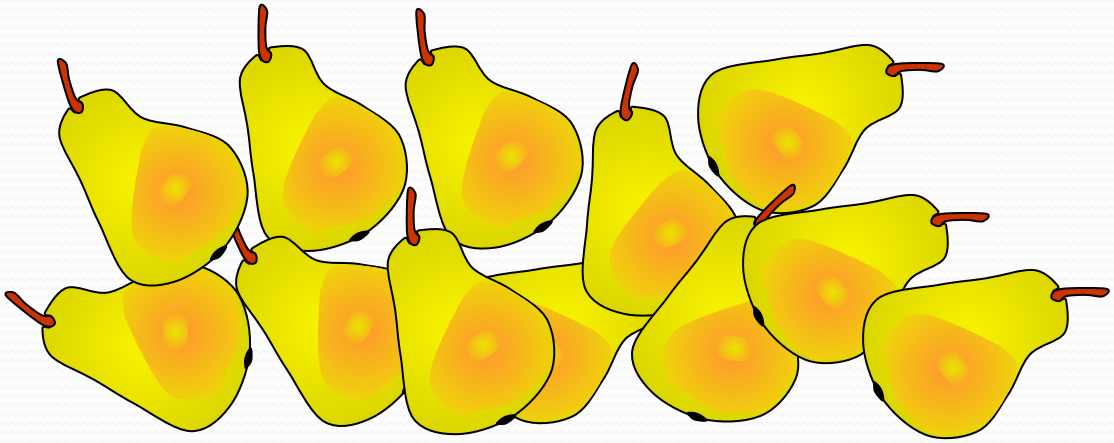

Разложить 12 груш на две тарелке поровну. Сколько груш на каждой тарелке?

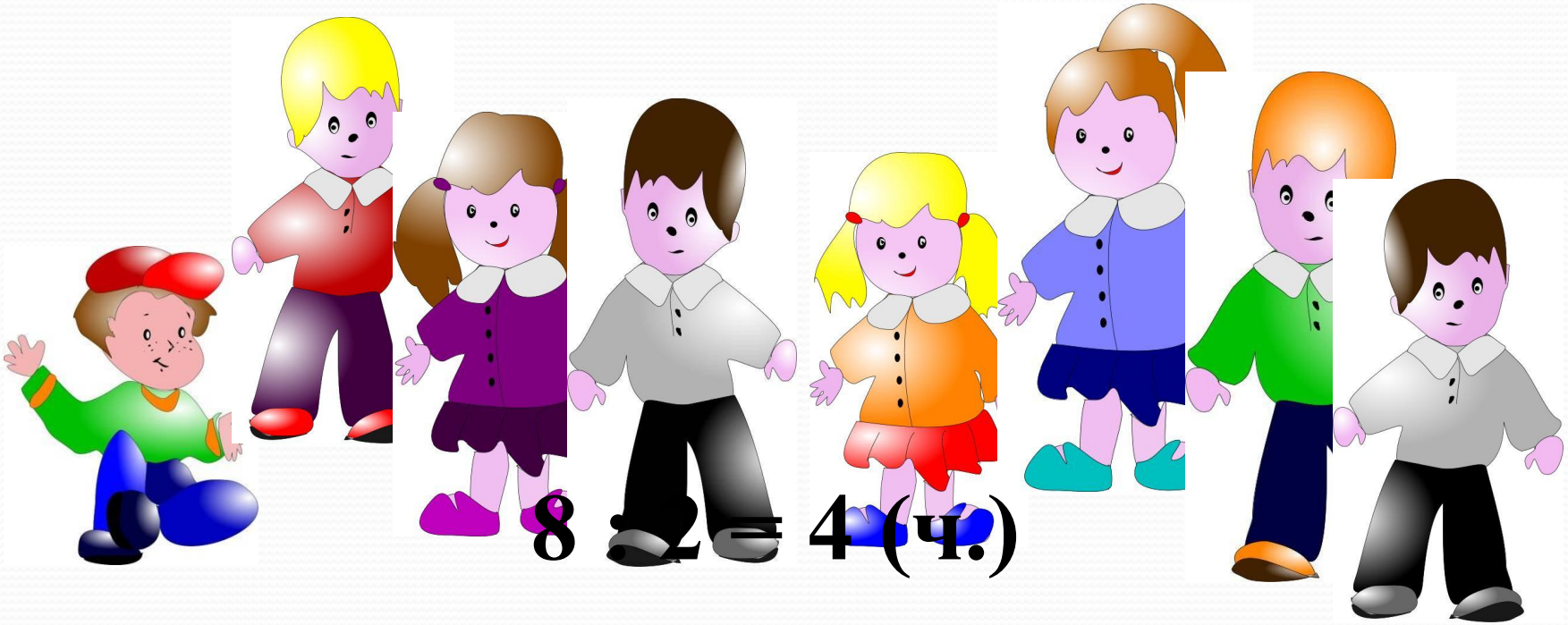

8 ребят разделились на две команды. Сколько человек в каждой команде?

8 : 2 = 4 (ч.)

12 роз расставляли в три вазы поровну. Сколько роз в каждой вазе?

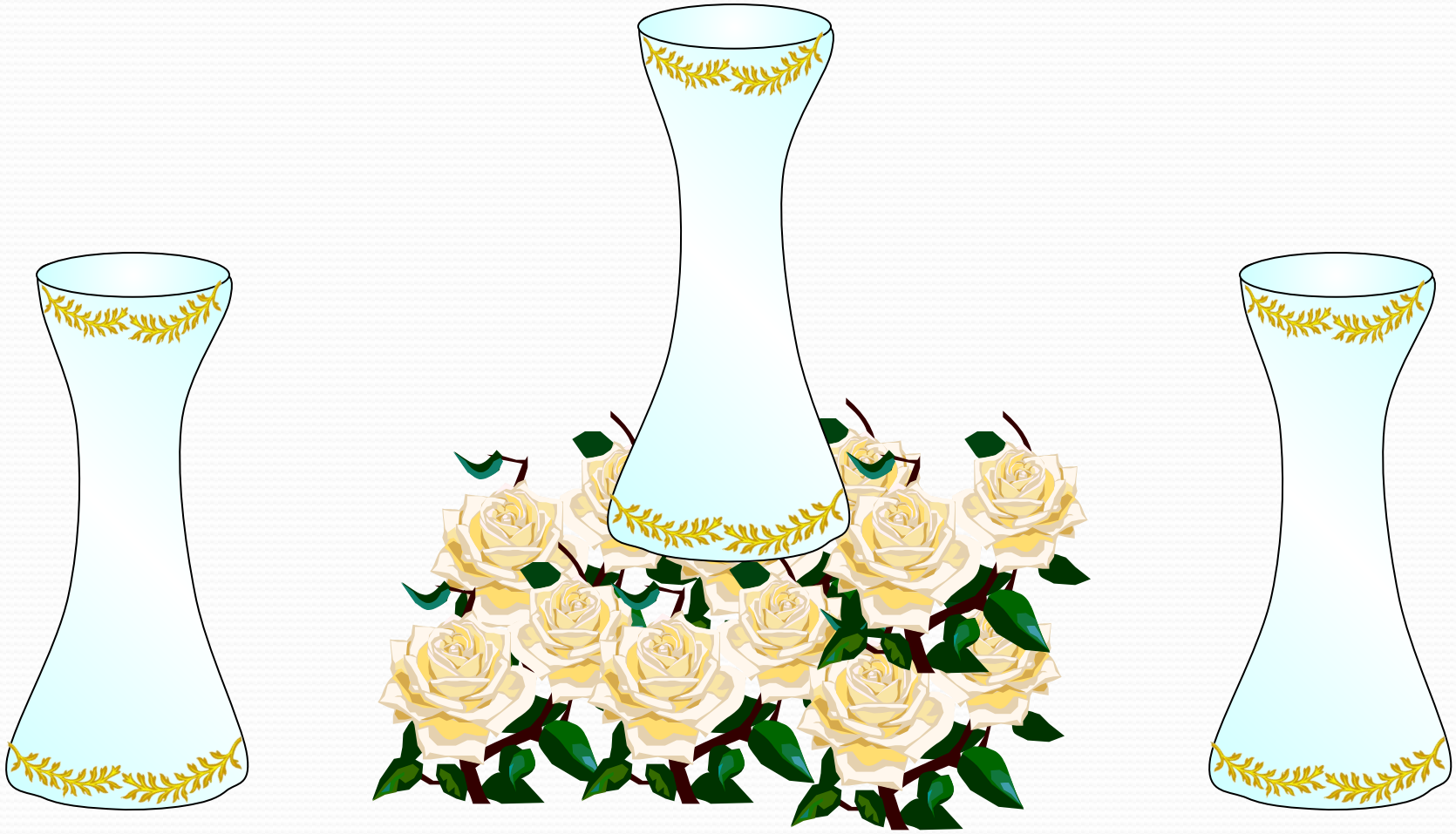

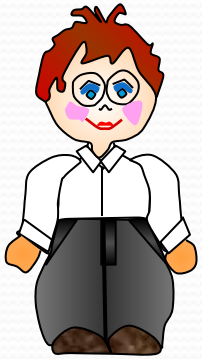

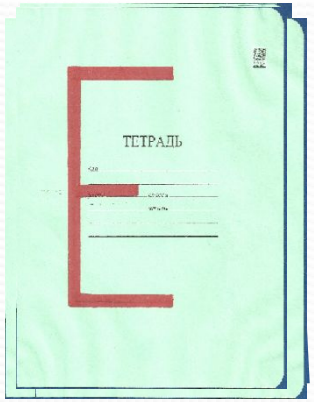

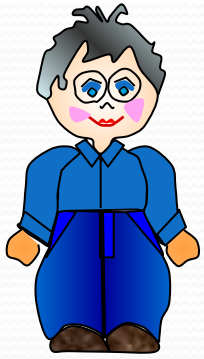

6 ученикам раздали двум ученикам поровну. Сколько получил каждый?

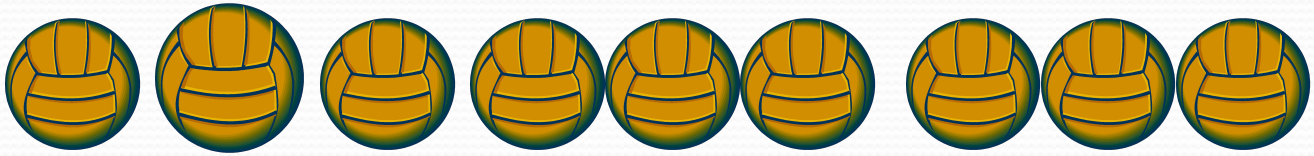

Девять мячей раздали игрокам, по три каждому. Сколько игроков получили мячи?

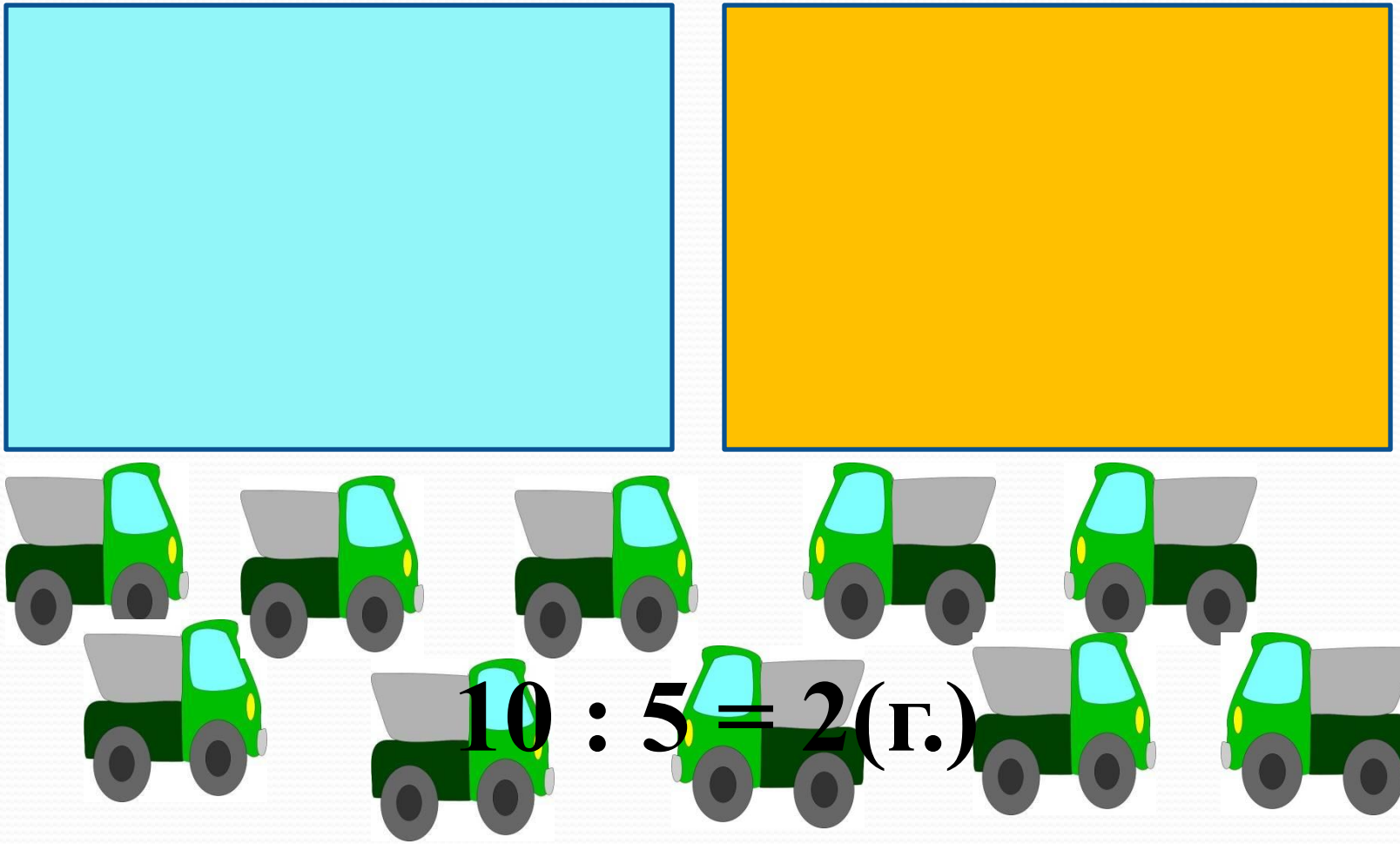

10 машин разъехались в гаражи, по 5 в каждый. Сколько гаражей заняли?

10 : 5 = 2(г.)

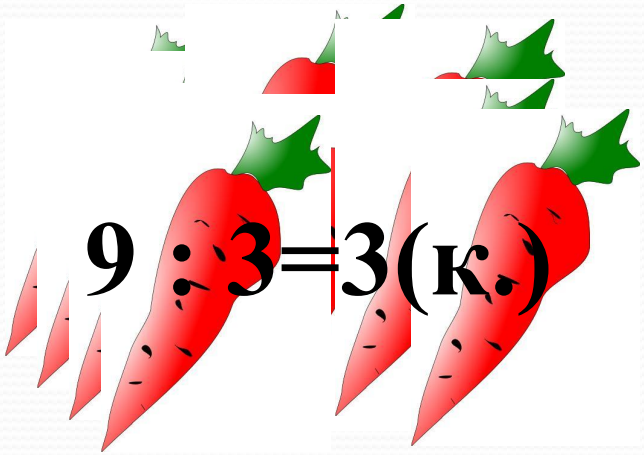

9 морковок раздали кроликам по три. Сколько кроликов получили морковки?

9 : 3=3(к.)

Разделить 12 кружков по четыре.

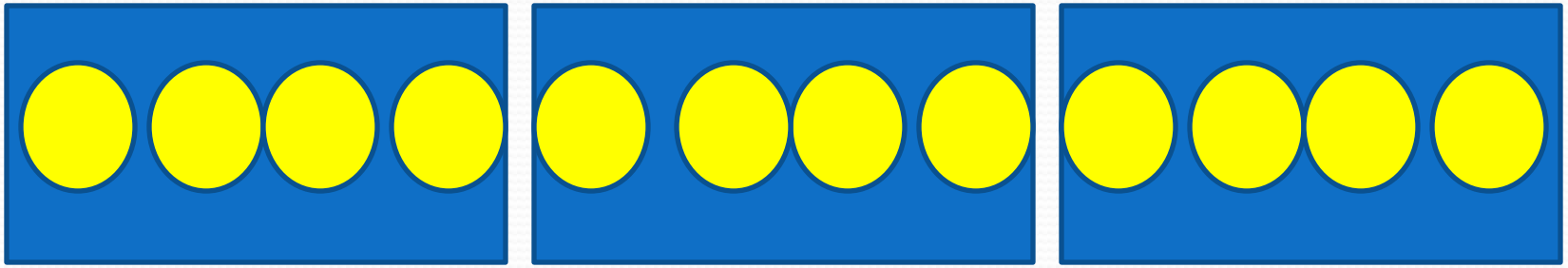

- **12 : 4 = 3 (р.)**

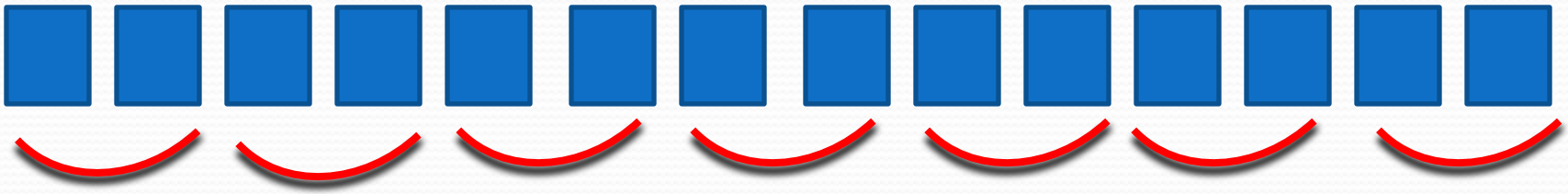

14 ребят встали парами. Сколько пар получилось?

- **14 : 2 = 7 (п.)**

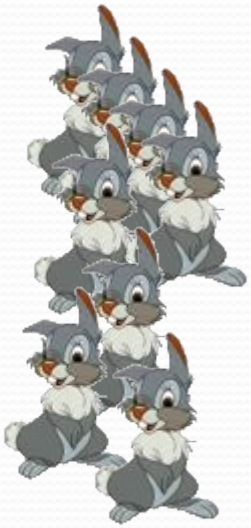

8 зайчат разбились на две команды поровну. По сколько зайчат в каждой команде?

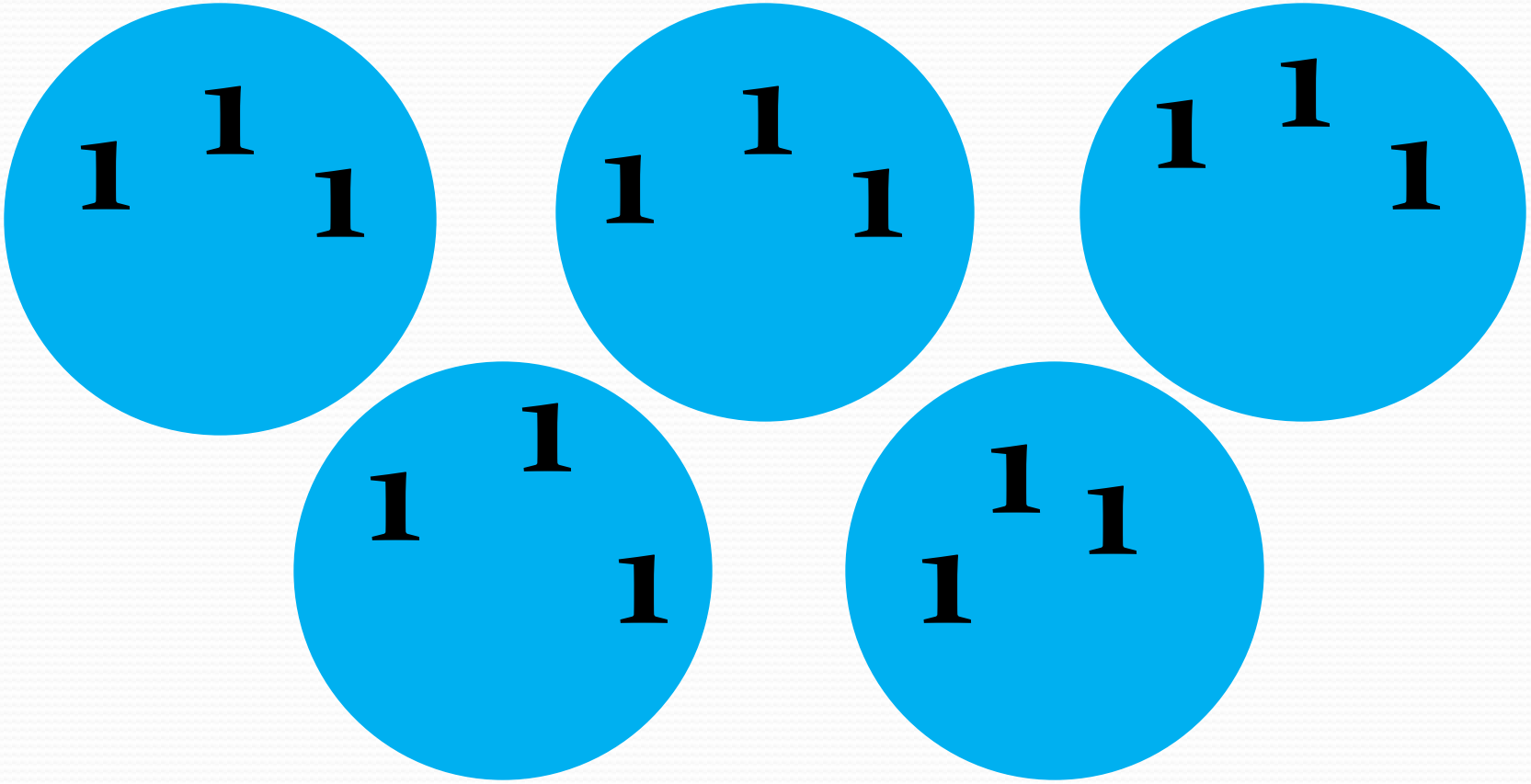

15 литров молока разлили в трёх литровые банки. Сколько банок получилось?

15 : 3 =5 (б.)

Из 12 метров ткани сшили 4 одинаковых платья. Сколько метров ткани потребовалось на одно платье?

12 м

- 12:4=3 (м)

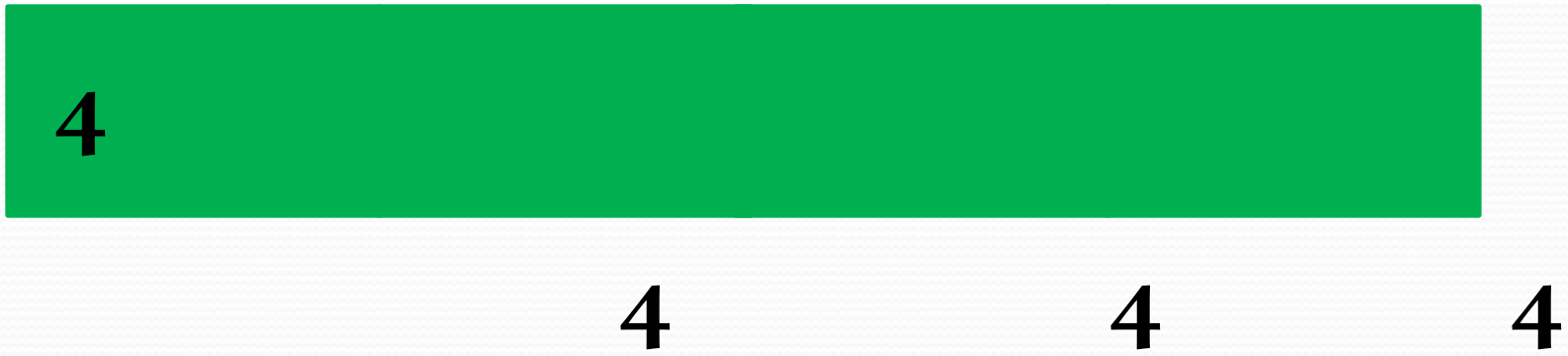

Из 16 метров ткани сшили одинаковые платья, расходуя на каждое по 4 метра. Сколько платьев получилось?

16 м

- 16:4=4 (п.)

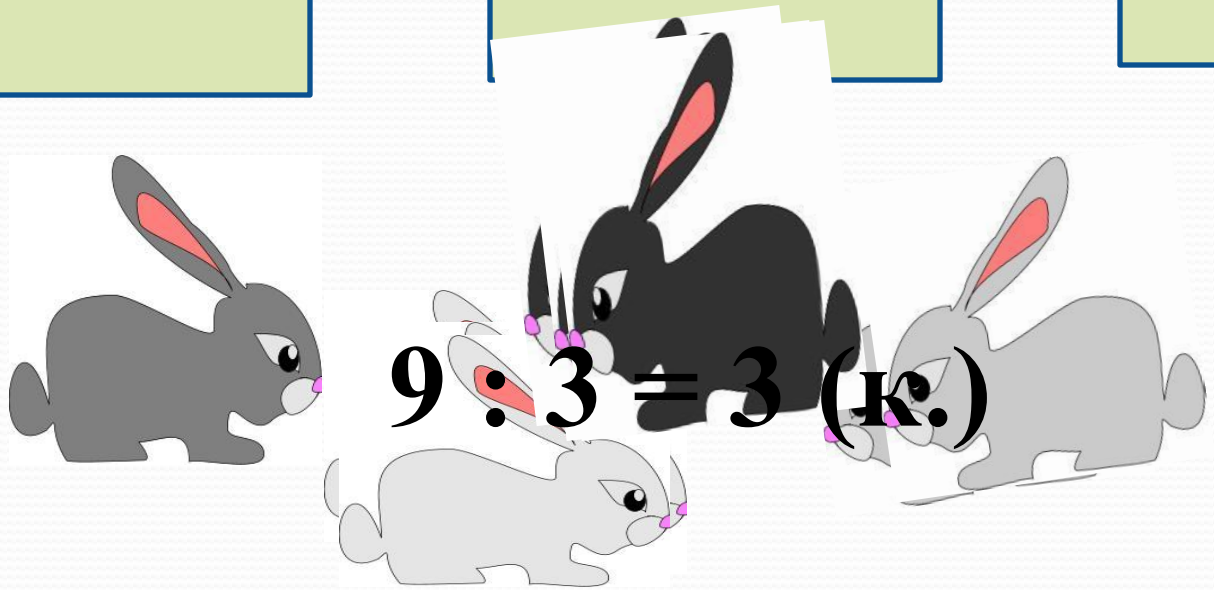

9 кроликов посадили в клетки, по три в каждую. Сколько клеток заняли кролики?

9 : 3 = 3 (к.)

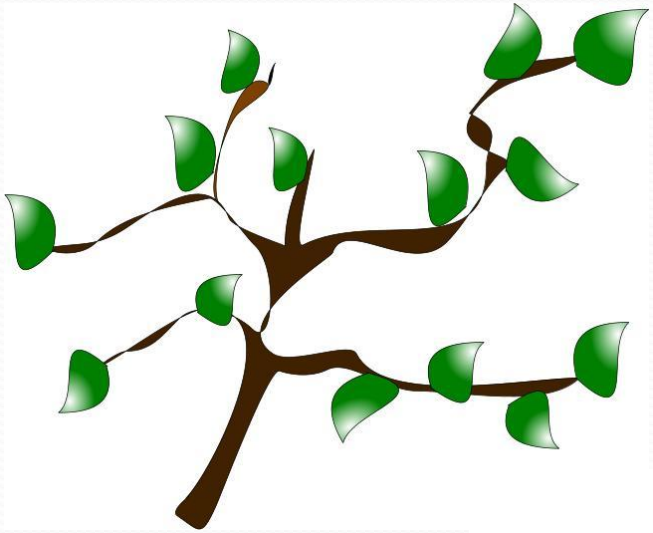

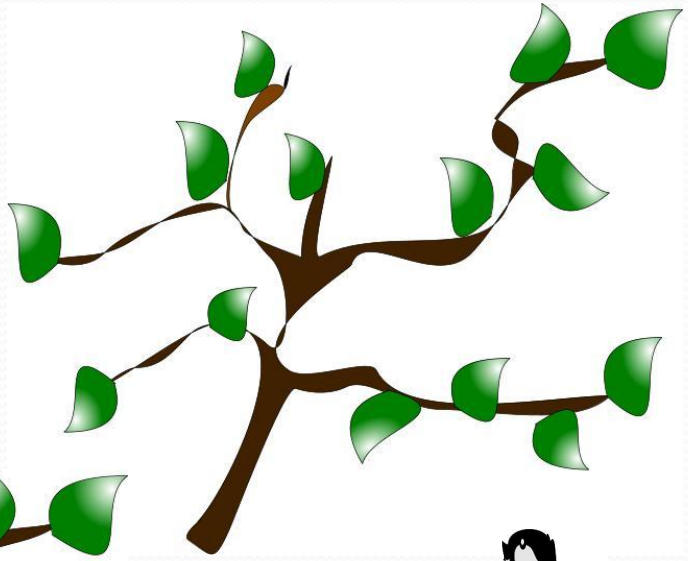

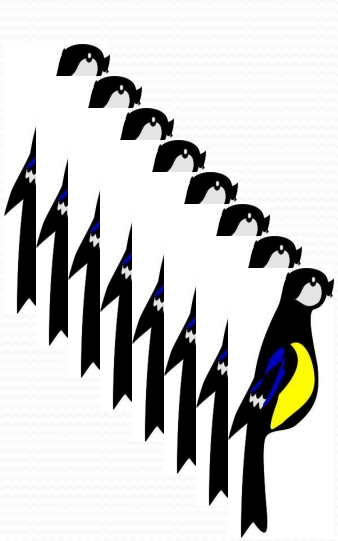

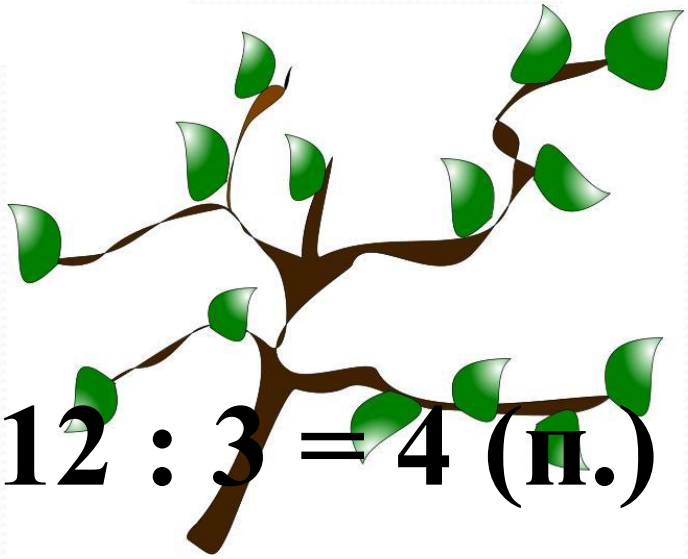

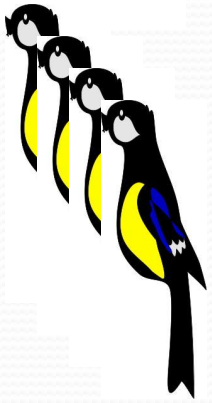

12 птичек расселись на три ветки поровну. Сколько птичек на каждой веточке?

12 : 3 = 4 (п.)

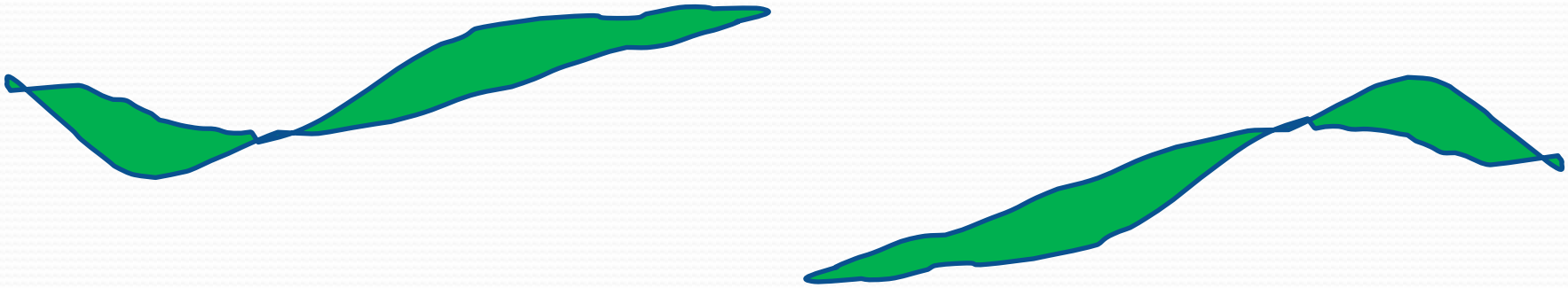

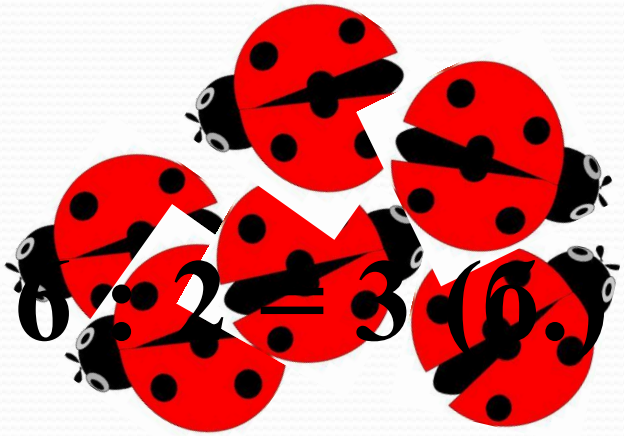

6 бабочек-коробочек расползлись на две травинки поровну.
По сколько бабочек на каждой травинке?

6 : 2 = 3 (б.)

16 вишенок разложили по 8 на тарелку. Сколько тарелок потребовалось?

Из 12 метров ткани сшили 4 одинаковых платья. Сколько метров ткани потребовалось на одно платье?

18 пирамидок расставили на три полке поровну. Сколько пирамидок на каждой полке?