Сколько хвостов у двух котов?

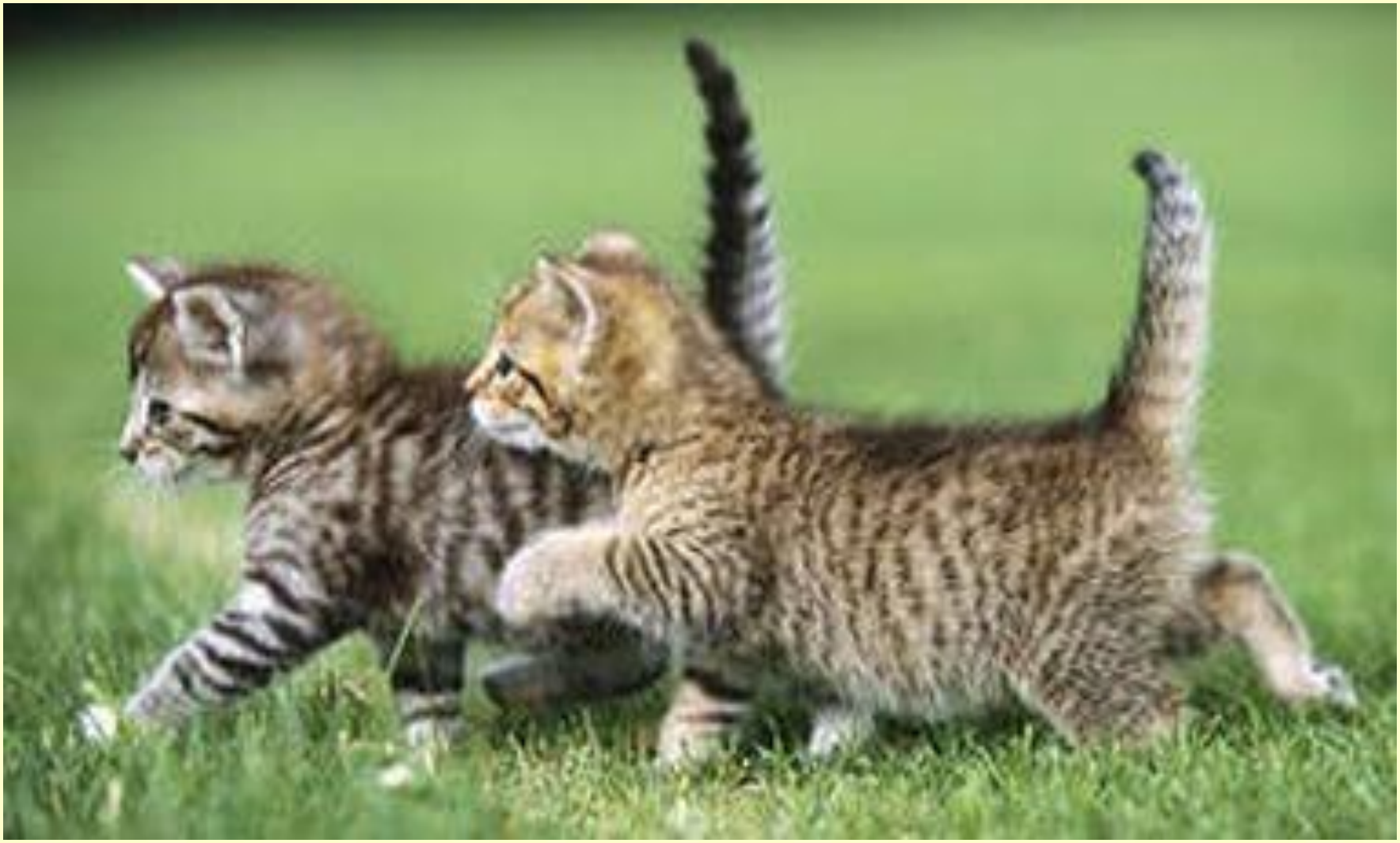

http://aida.ucoz.ru

Сколько задних лап у двух зайчат?

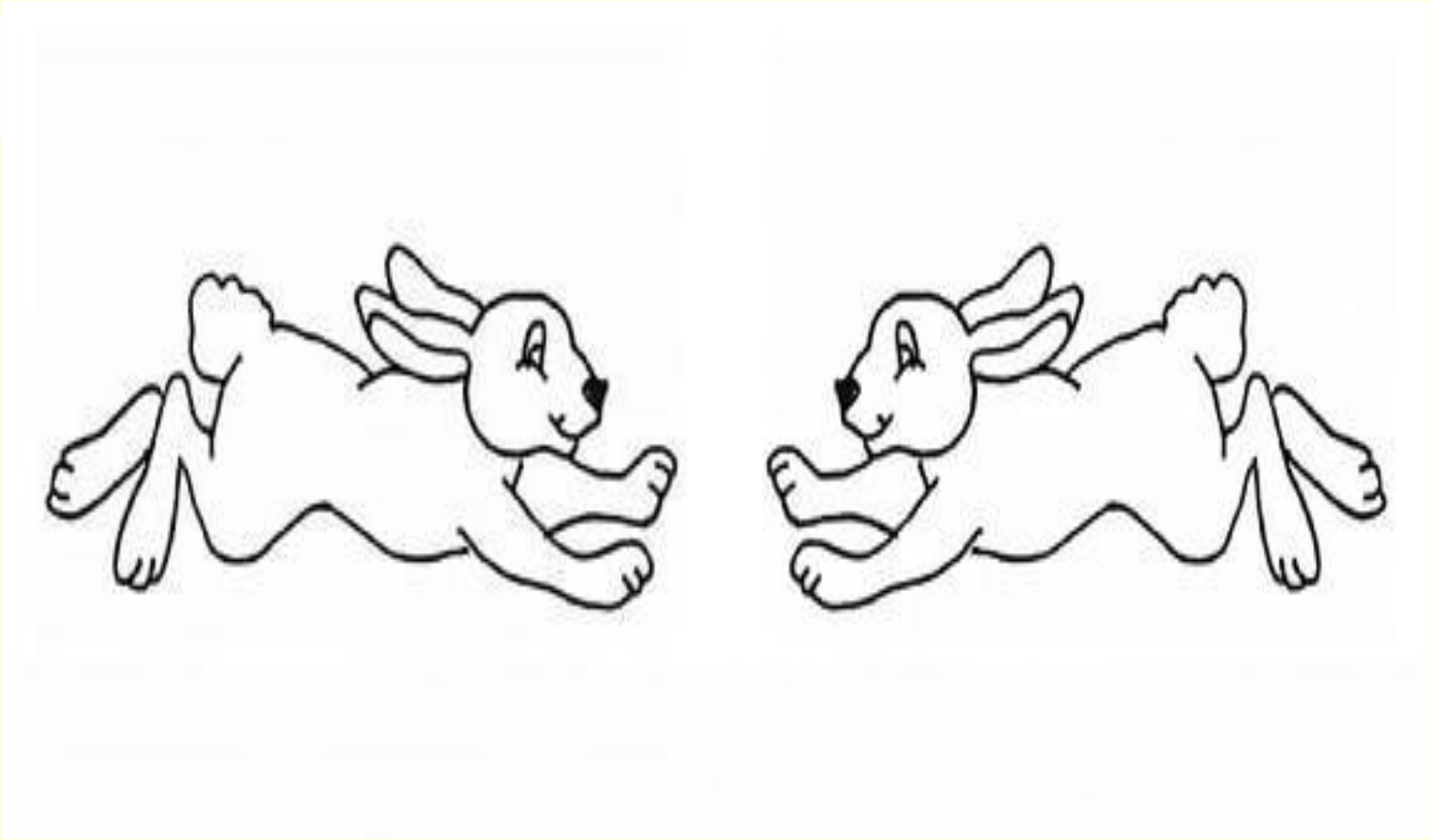

http://aida.ucoz.ru

Сколько рогов у двух быков?

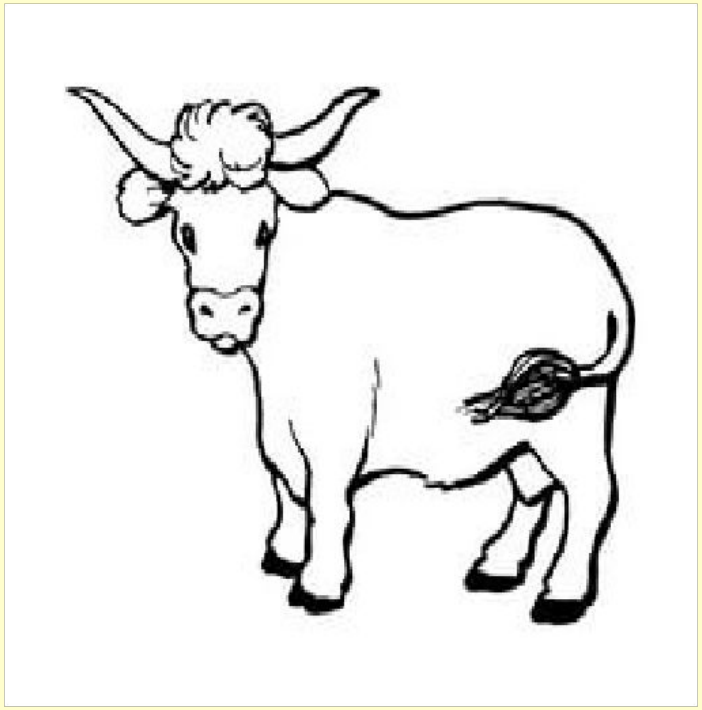

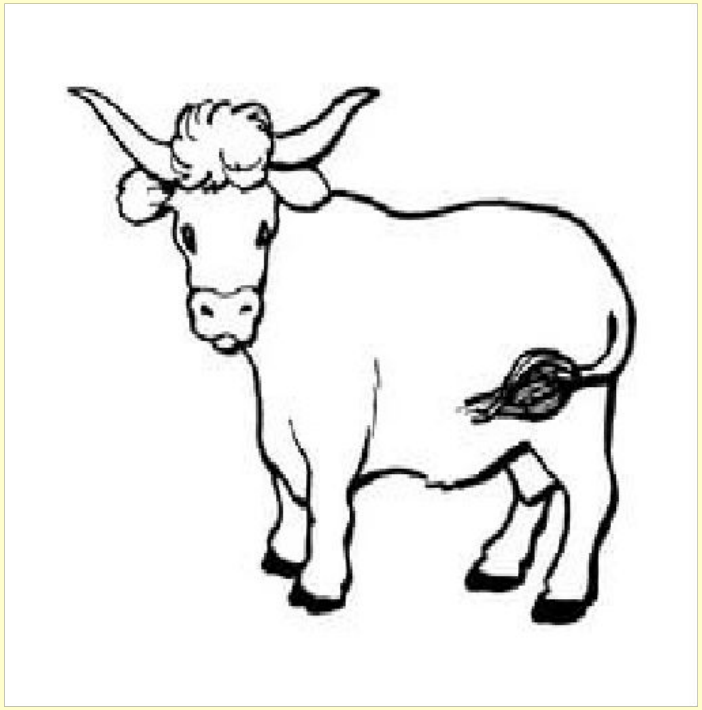

http://aida.ucoz.ru

Сколько животиков у пяти бегемотиков?

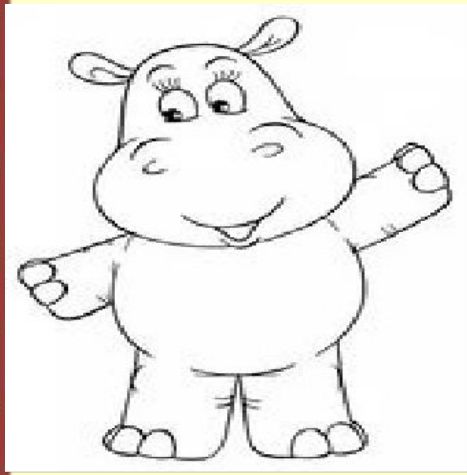
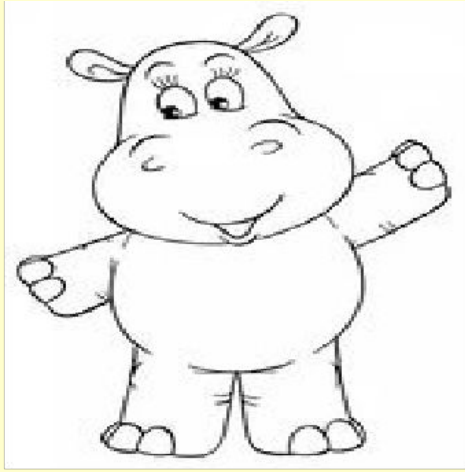
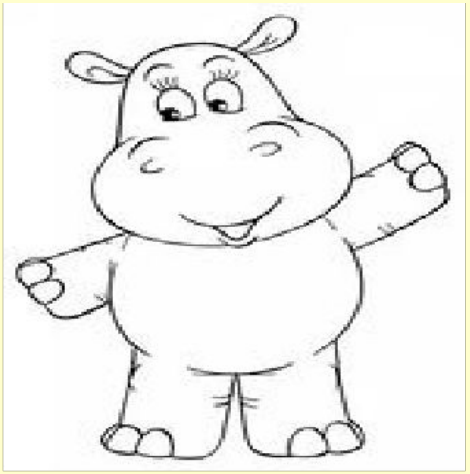
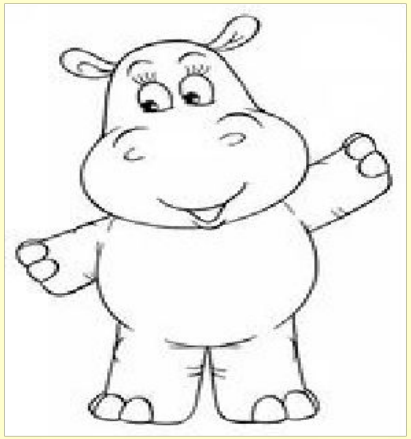
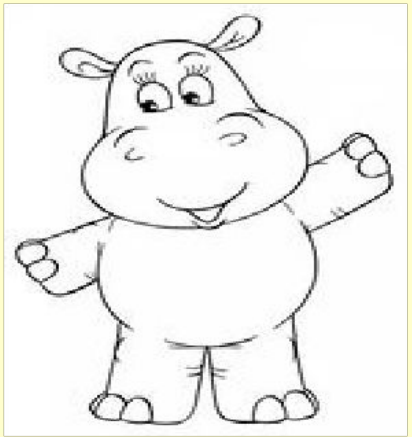

http://aida.ucoz.ru

Сколько домишек у ста муравьишек?

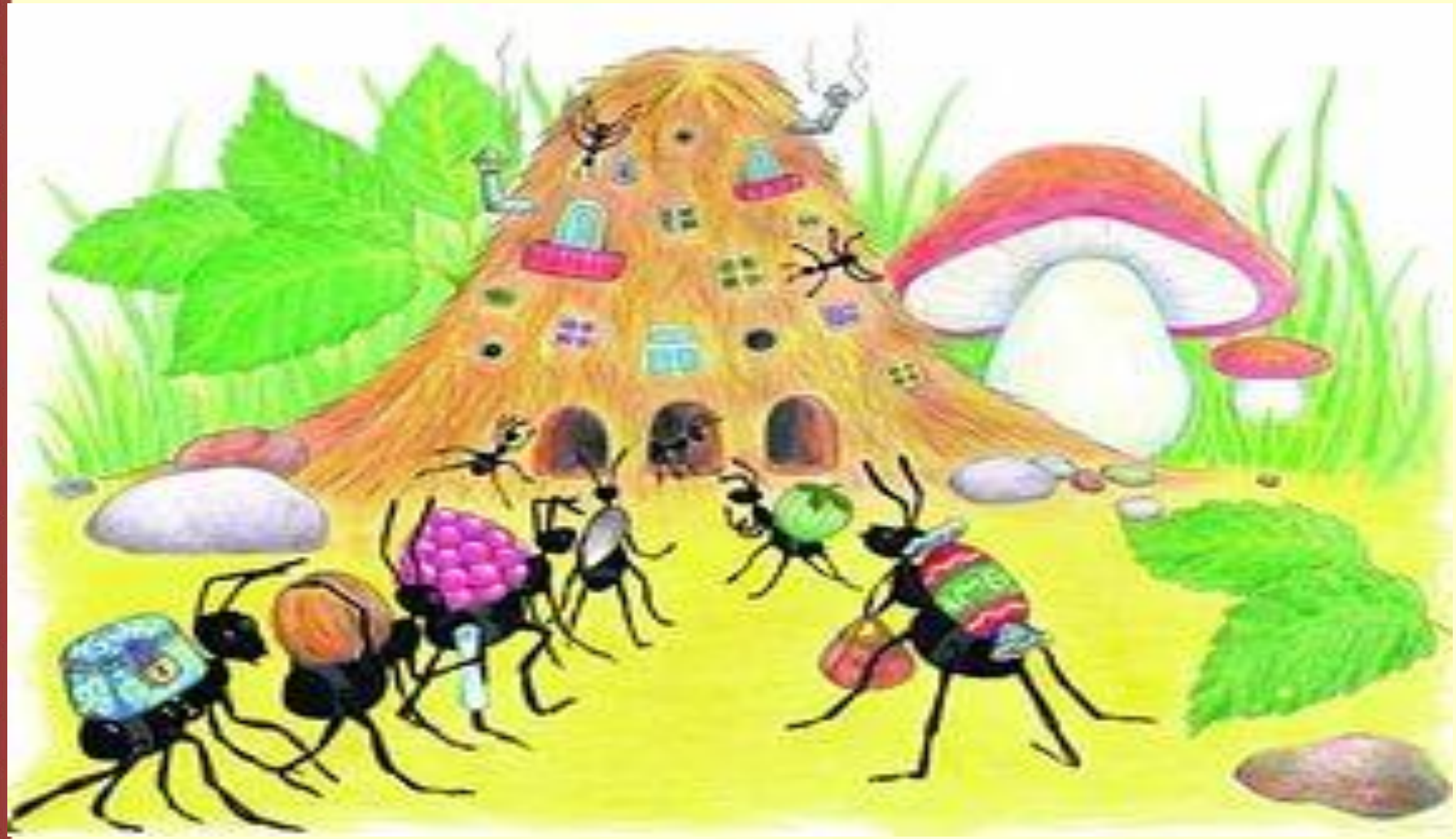

http://aida.ucoz.ru