Замкнутые линии

королева Геометрии

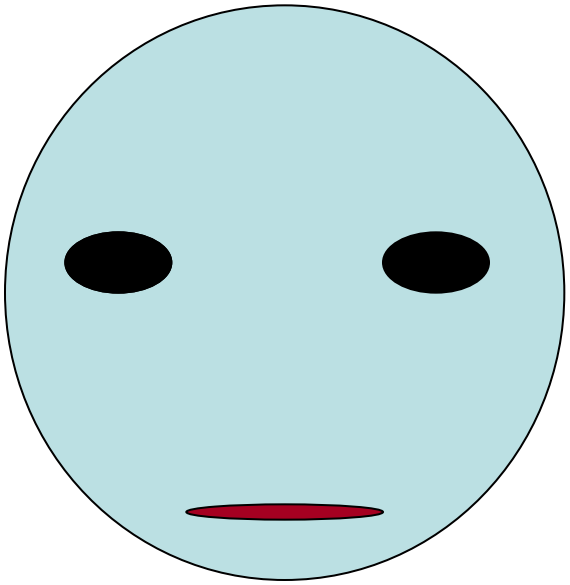

Как называются эти фигуры?

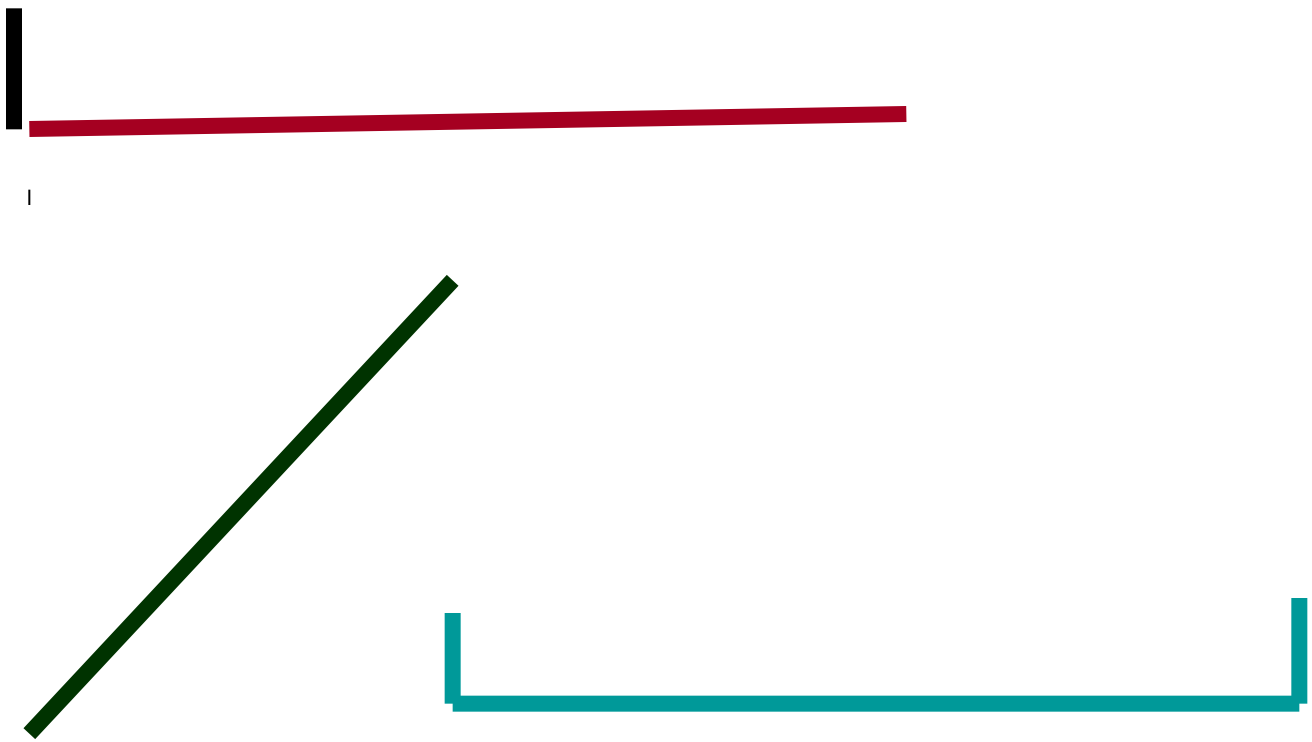

Ломаная линия

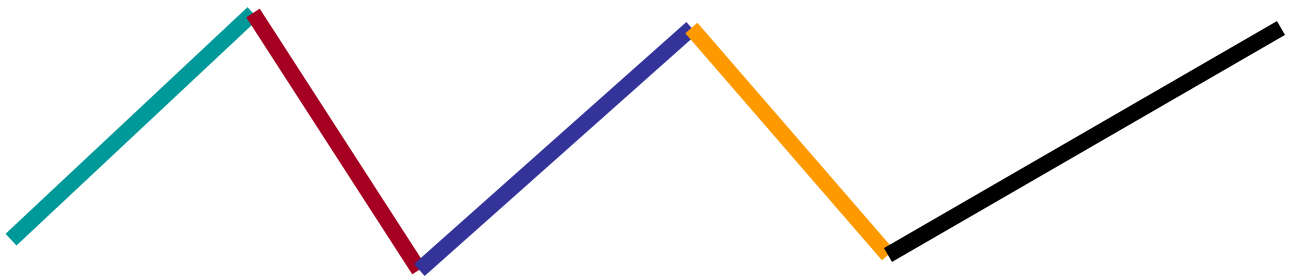

треугольник

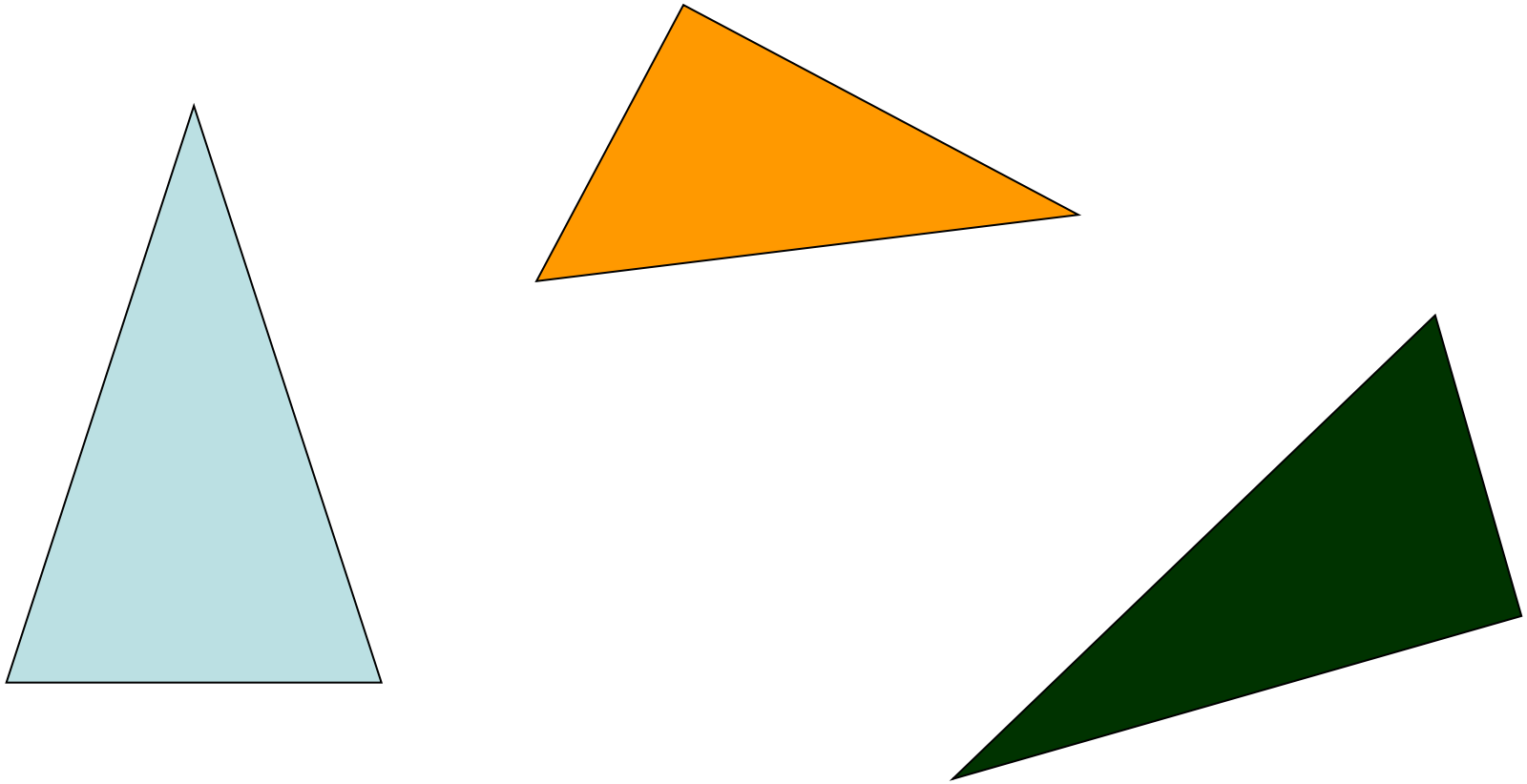

четырёхугольник

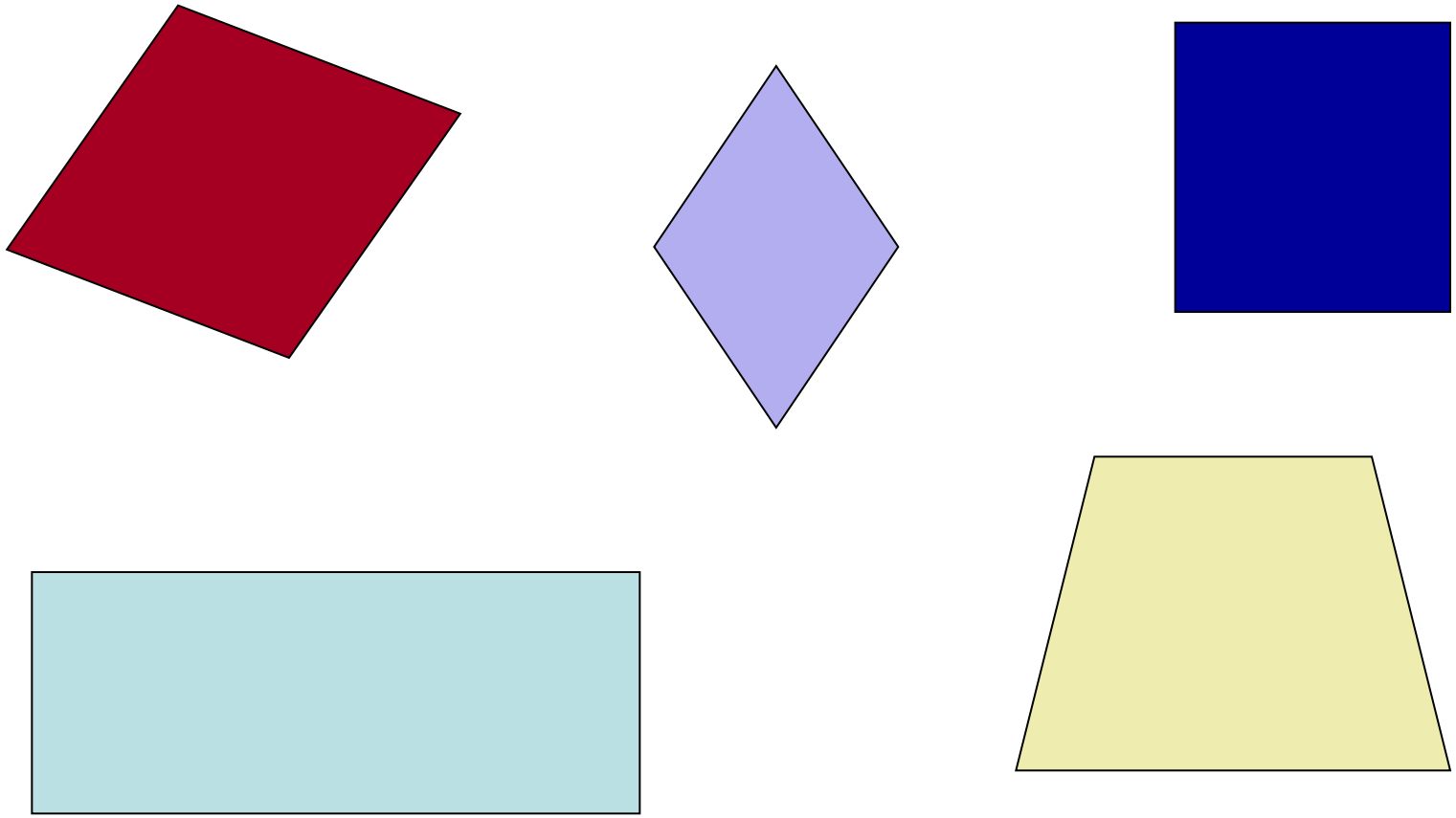

Кривая линия

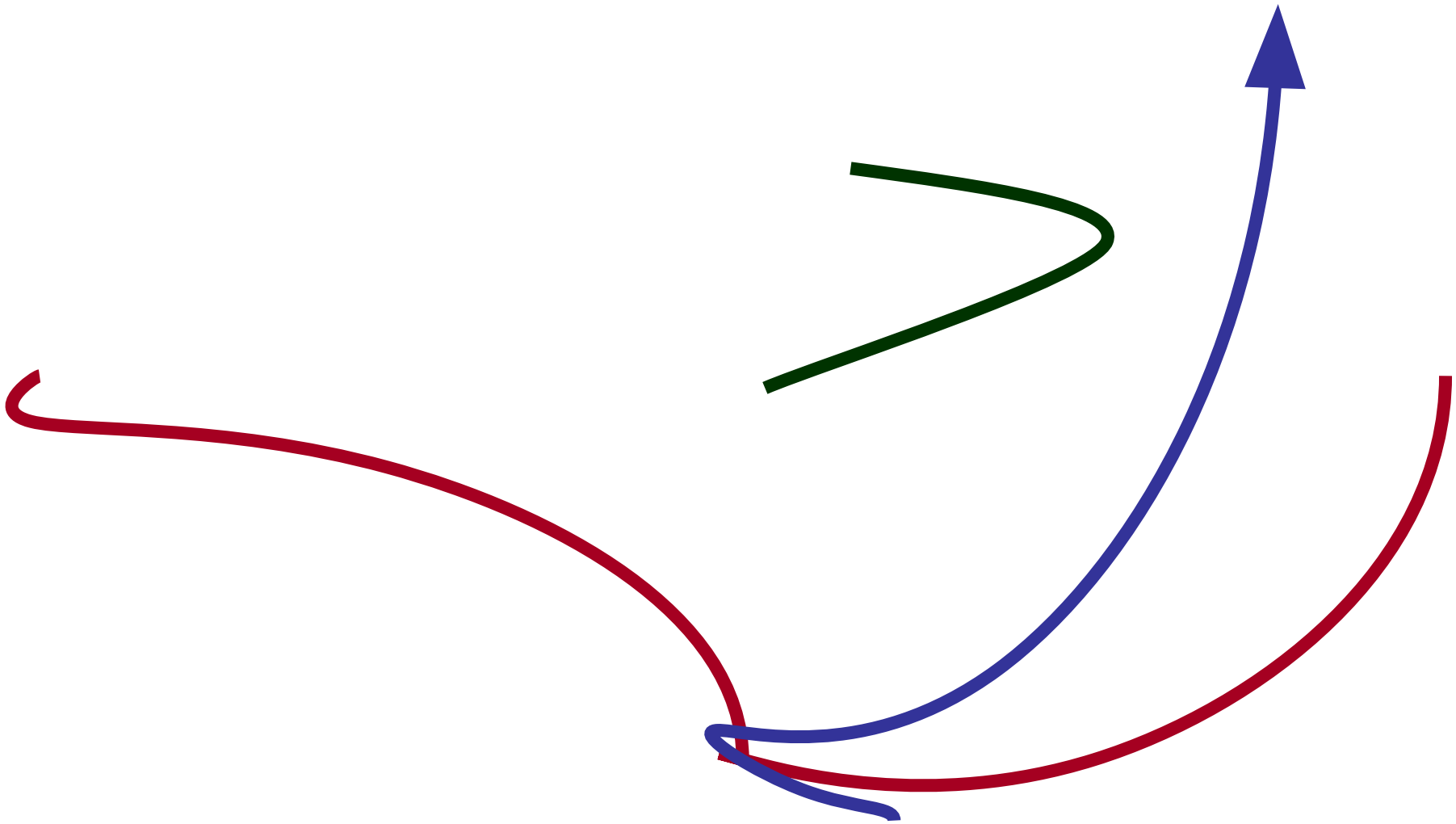

Какая линия?

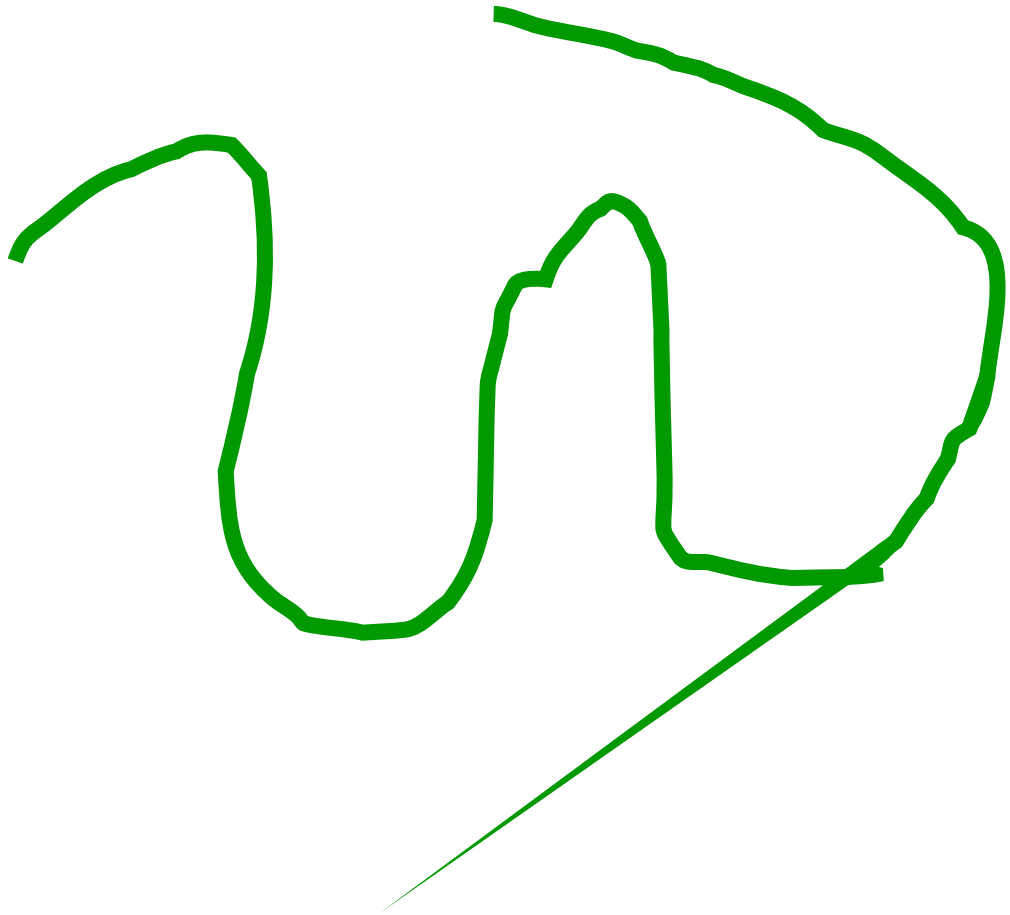

Замкнутая кривая линия

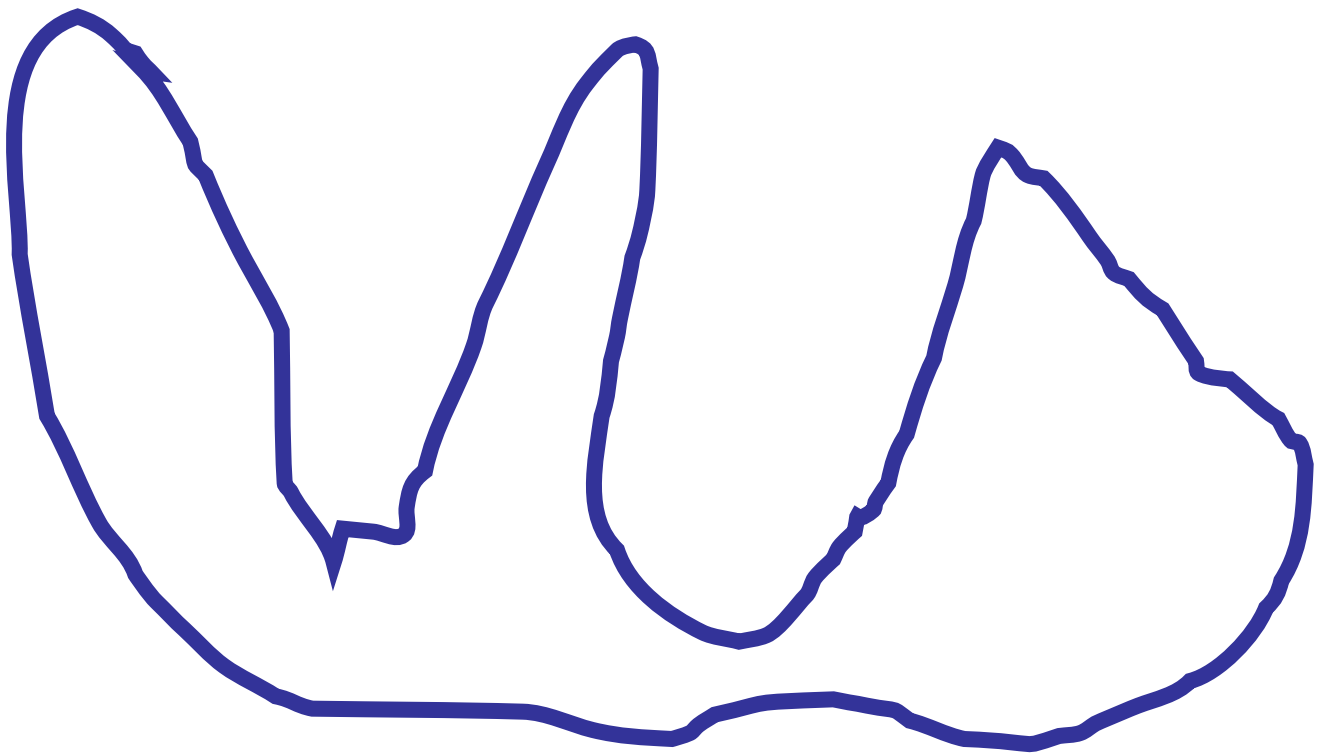

Название линий

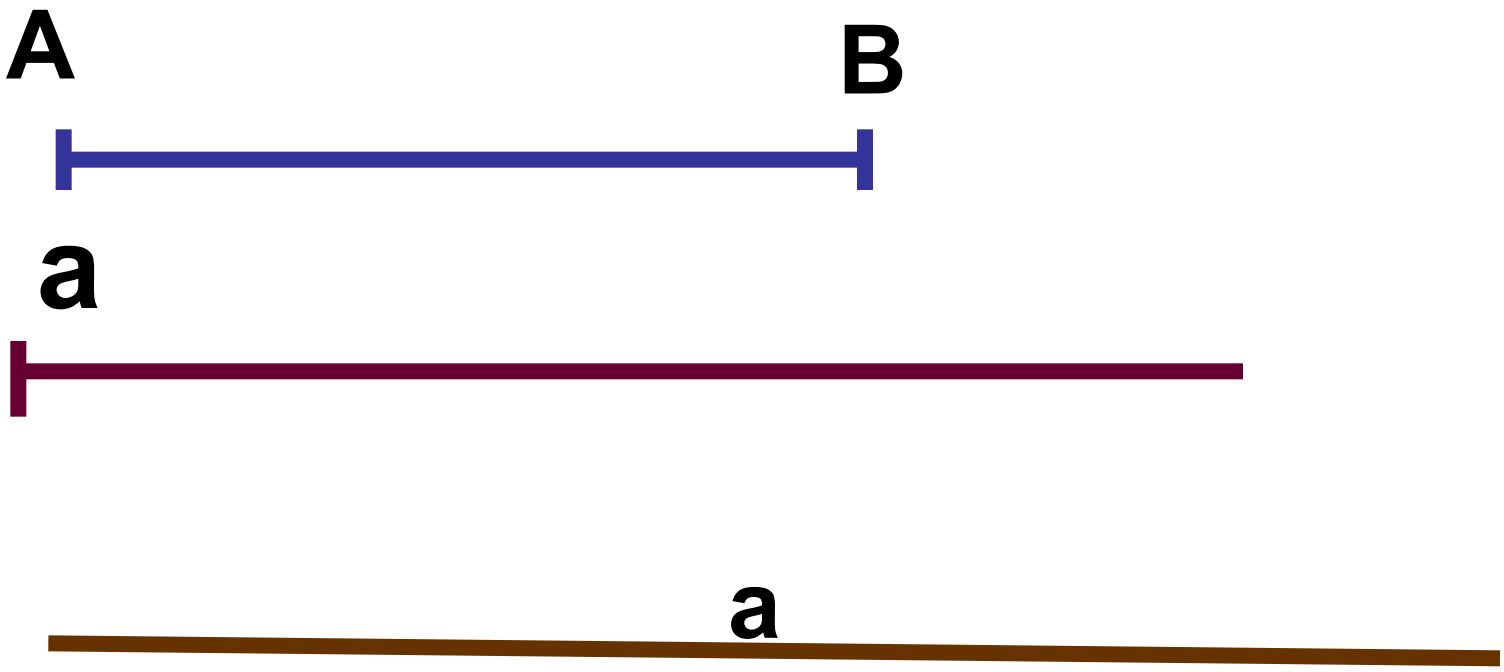

МОЛОДЦЫ!

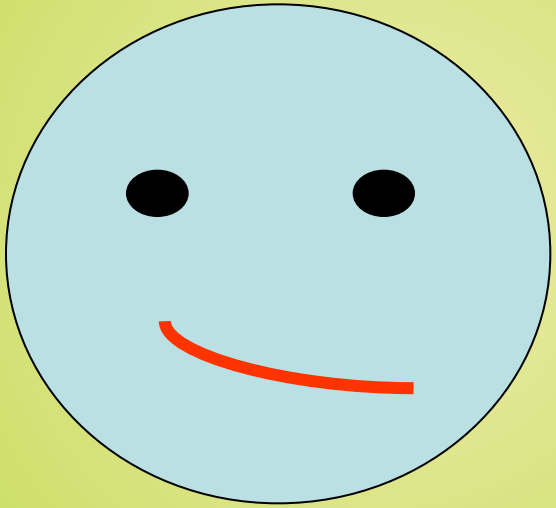