МАДОУ ЦРР д/с № 2

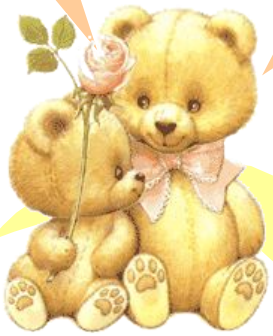

Занимательная математика и счет для дошкольников

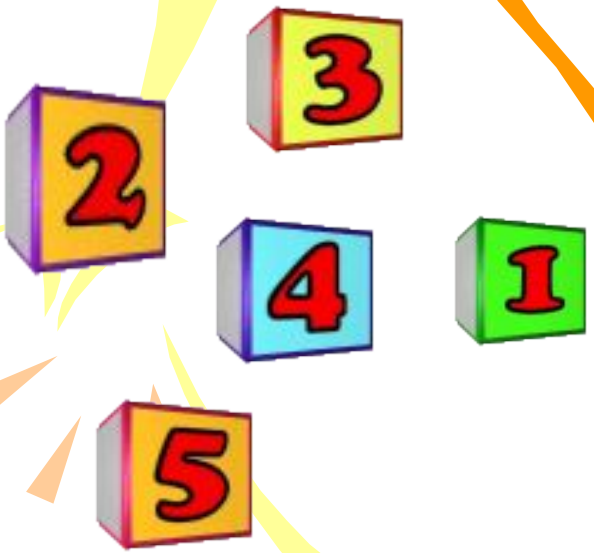

Воспитатель Форковец Т.А.

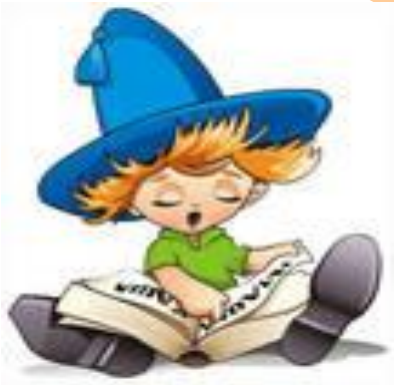

Содержание

- Мишки идут на прогулку.
- Знакомимся с цифрами.
- Догадайся в каких домиках жили звери?
- Сколько ромашек растет на лугуСколько ромашек растет на лугу?

Мишки идут на прогулку

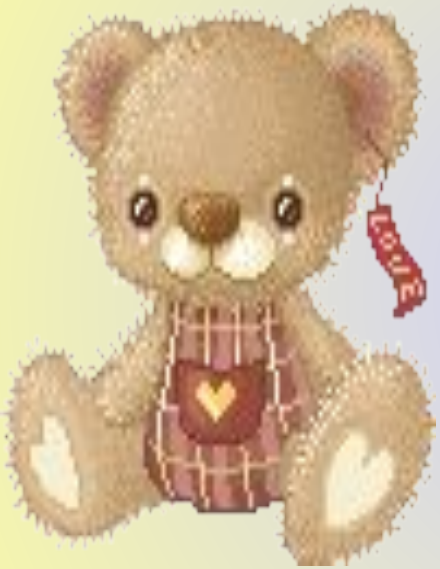

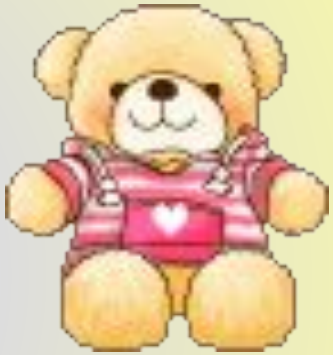

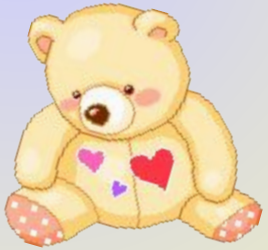

Построим мишек по росту

Мишки идут на прогулку

Построим мишек по росту

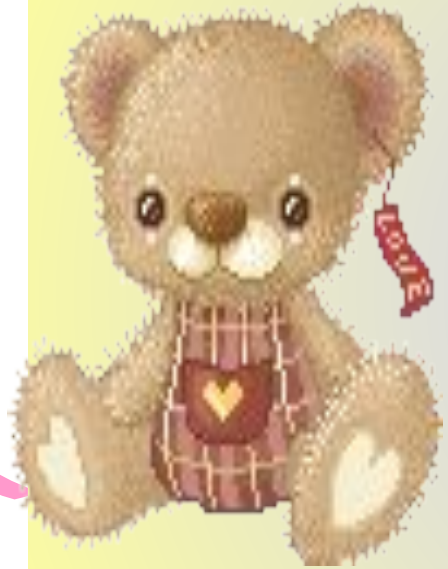

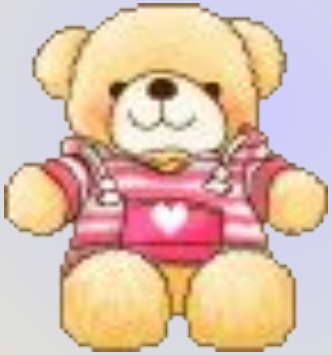

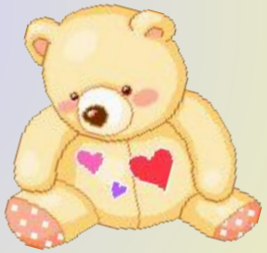

Догадайся, в каких домиках жили звери?

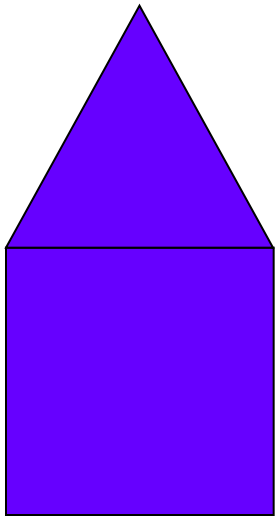

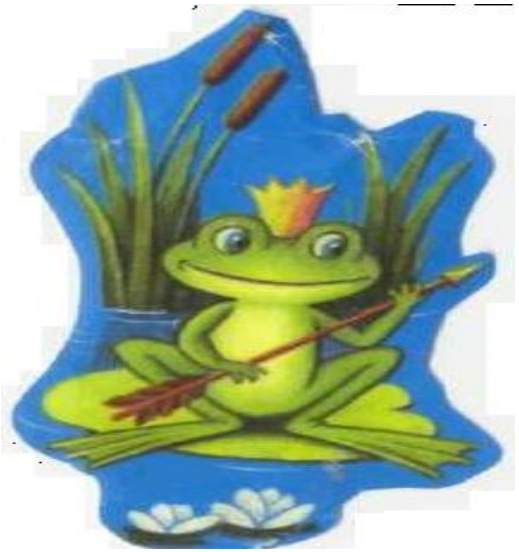

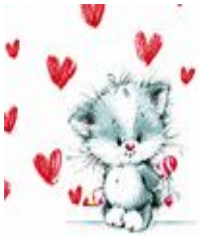

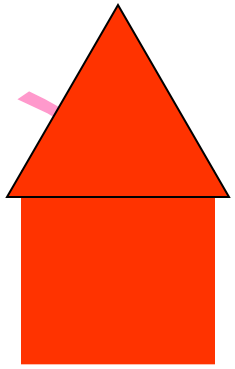

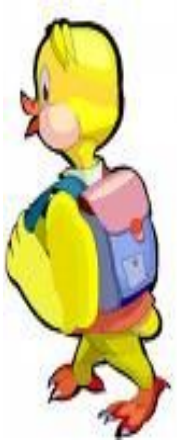

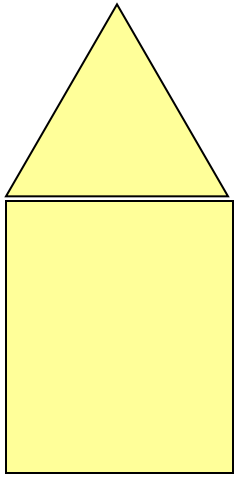

Знакомимся с цифрами

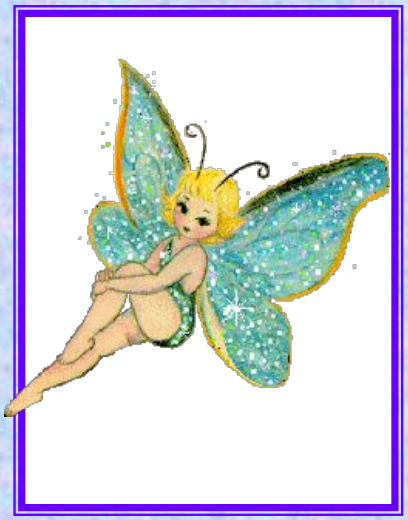

1

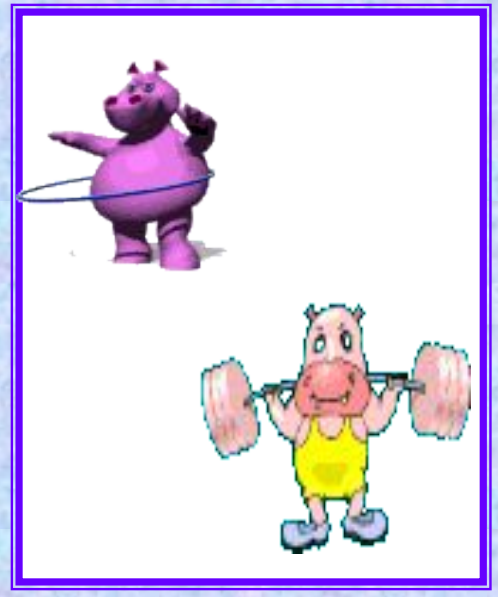

2

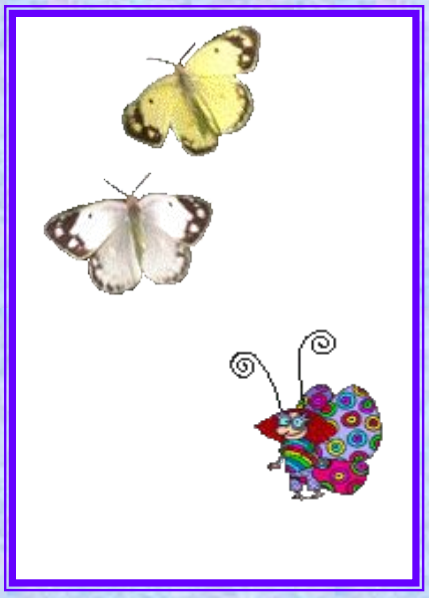

3

Сколько ромашек на лугу ?

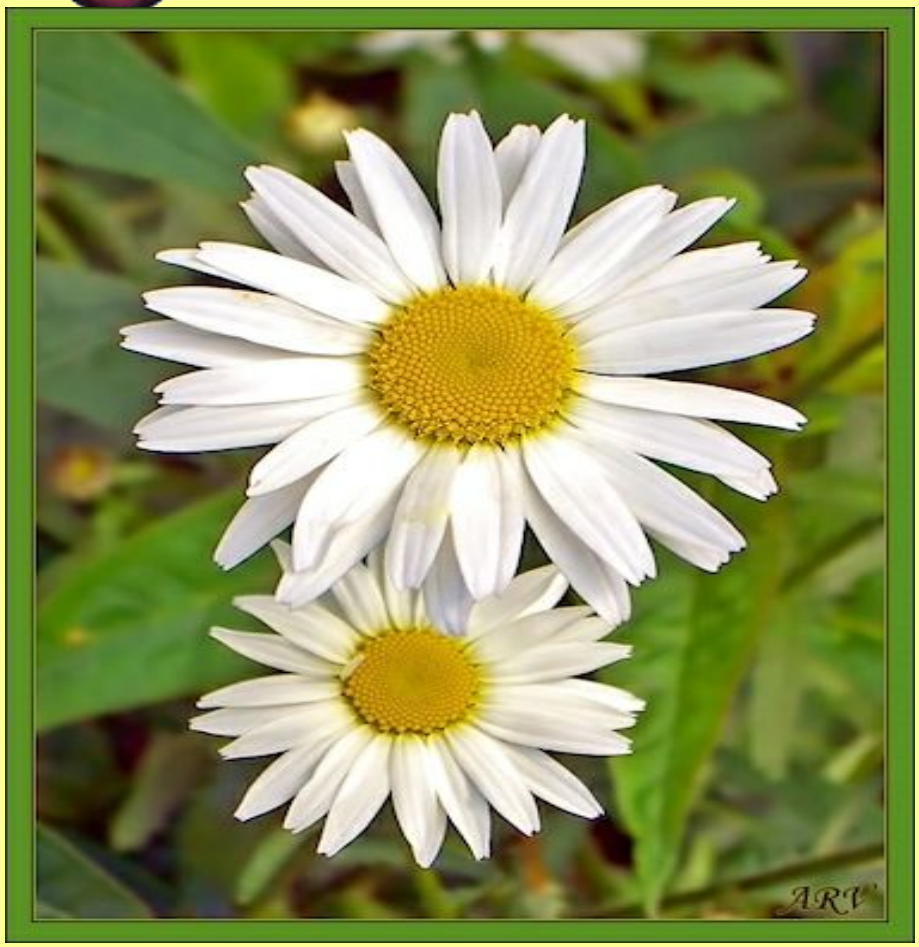

3

1

5

4

2

Сколько ромашек на лугу?

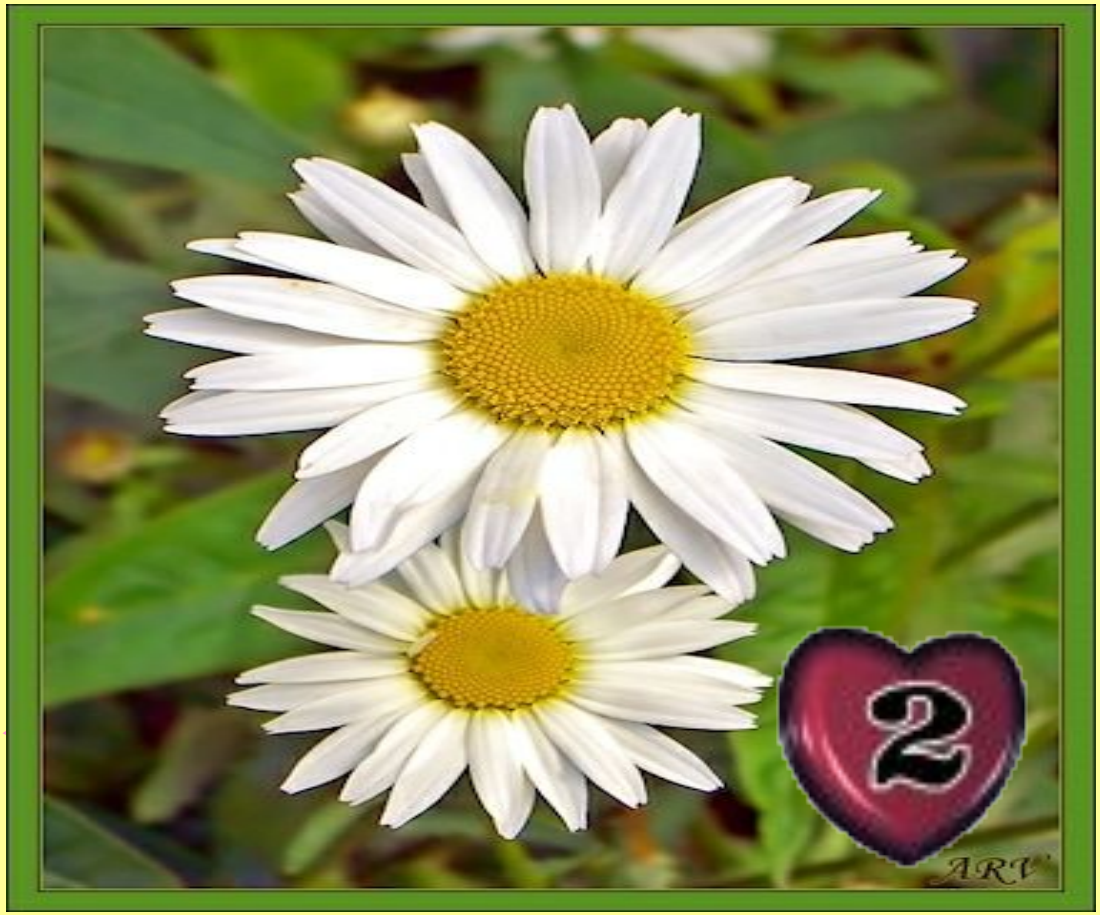

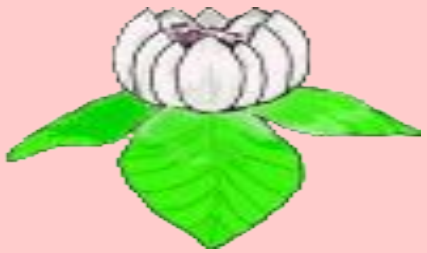

УМНИЦА!

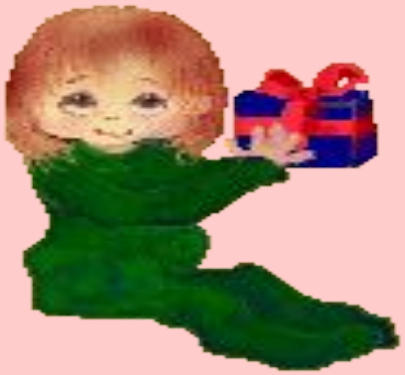