На сколько больше?

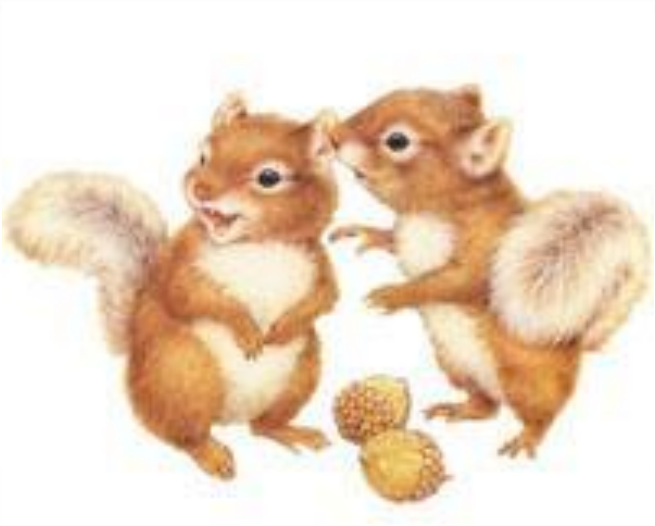

На сколько меньше?

СЧЁТ ПРЕДМЕТОВ

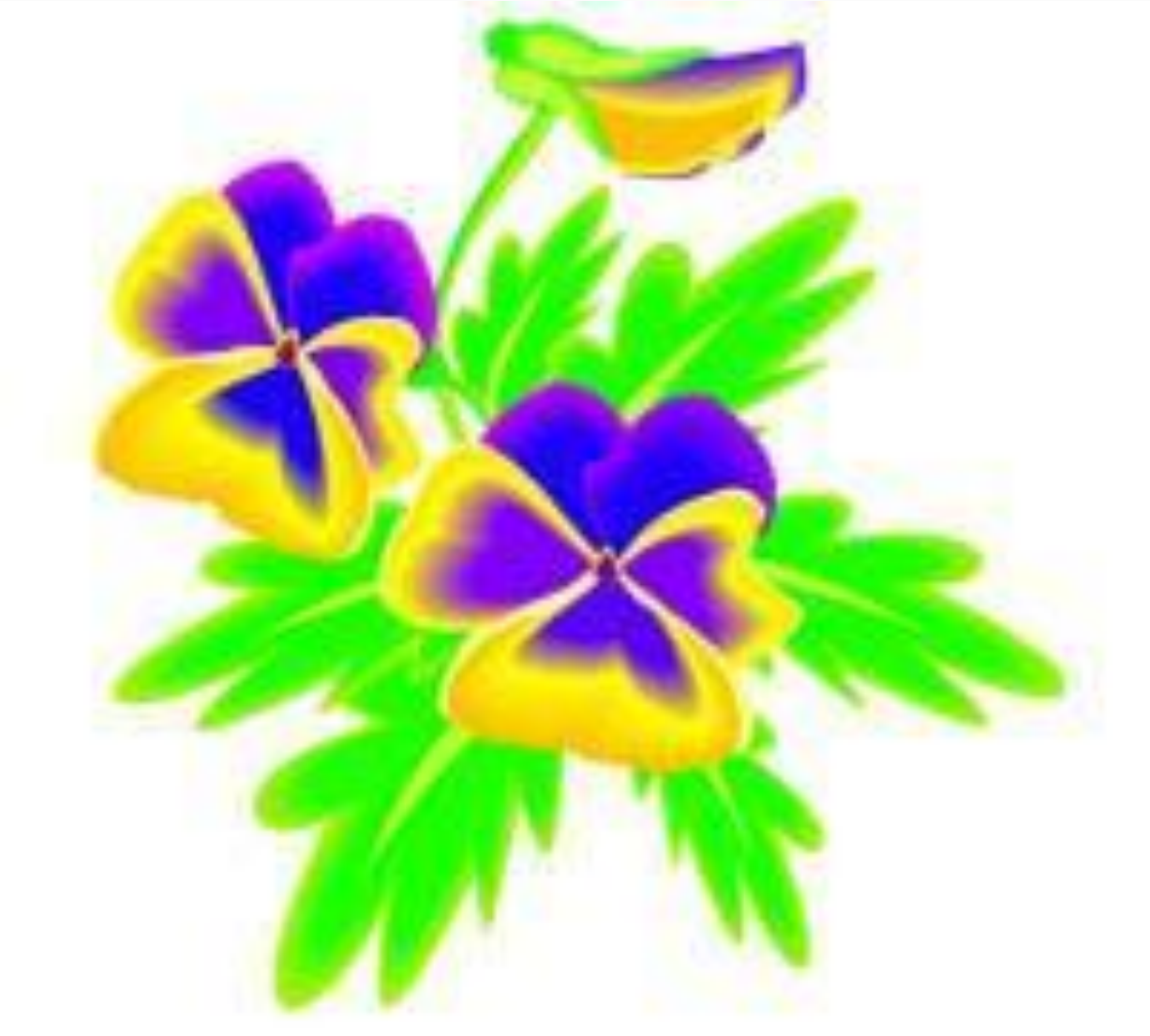

3

СЧЁТ ПРЕДМЕТОВ

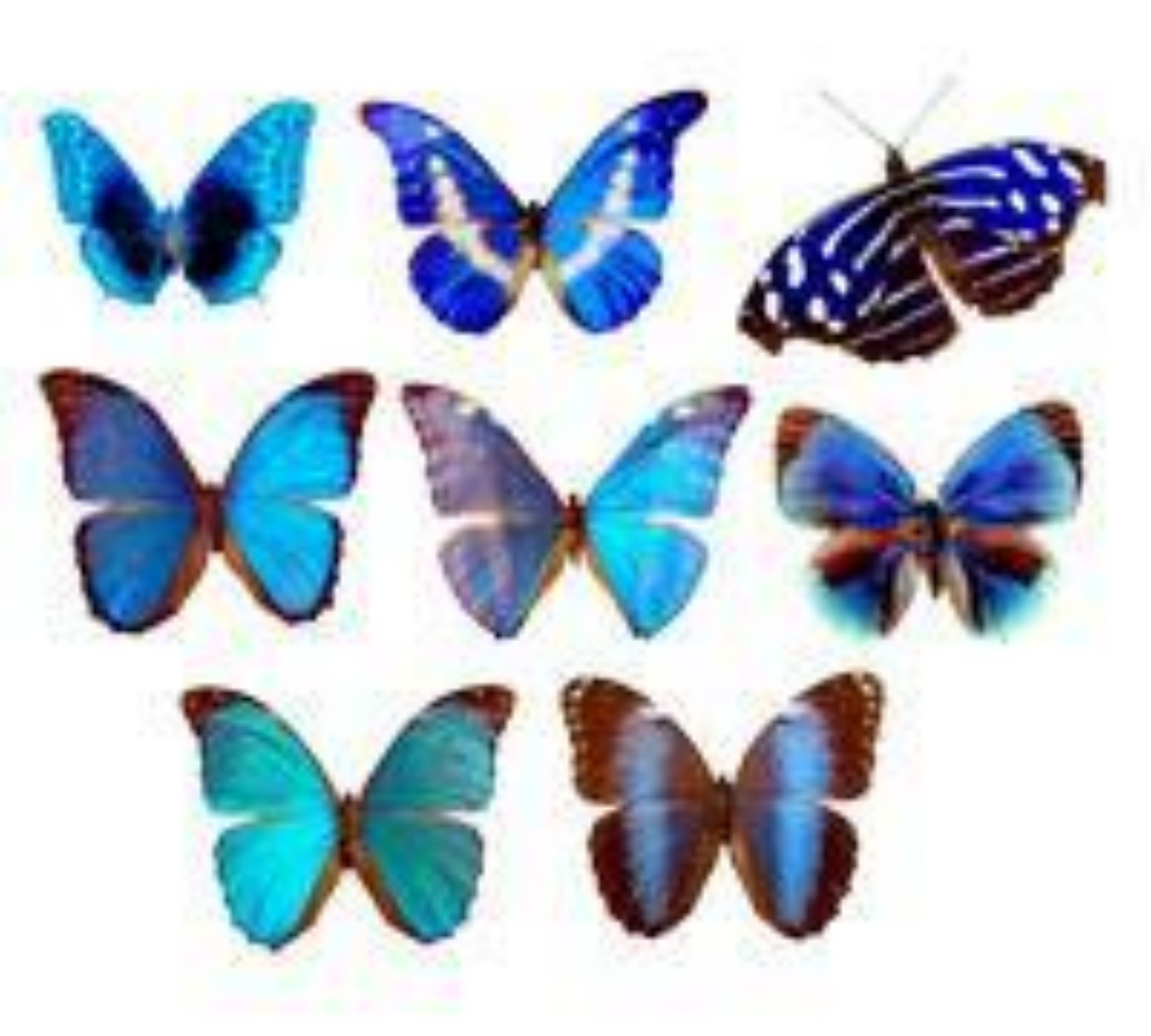

8

СЧЁТ ПРЕДМЕТОВ

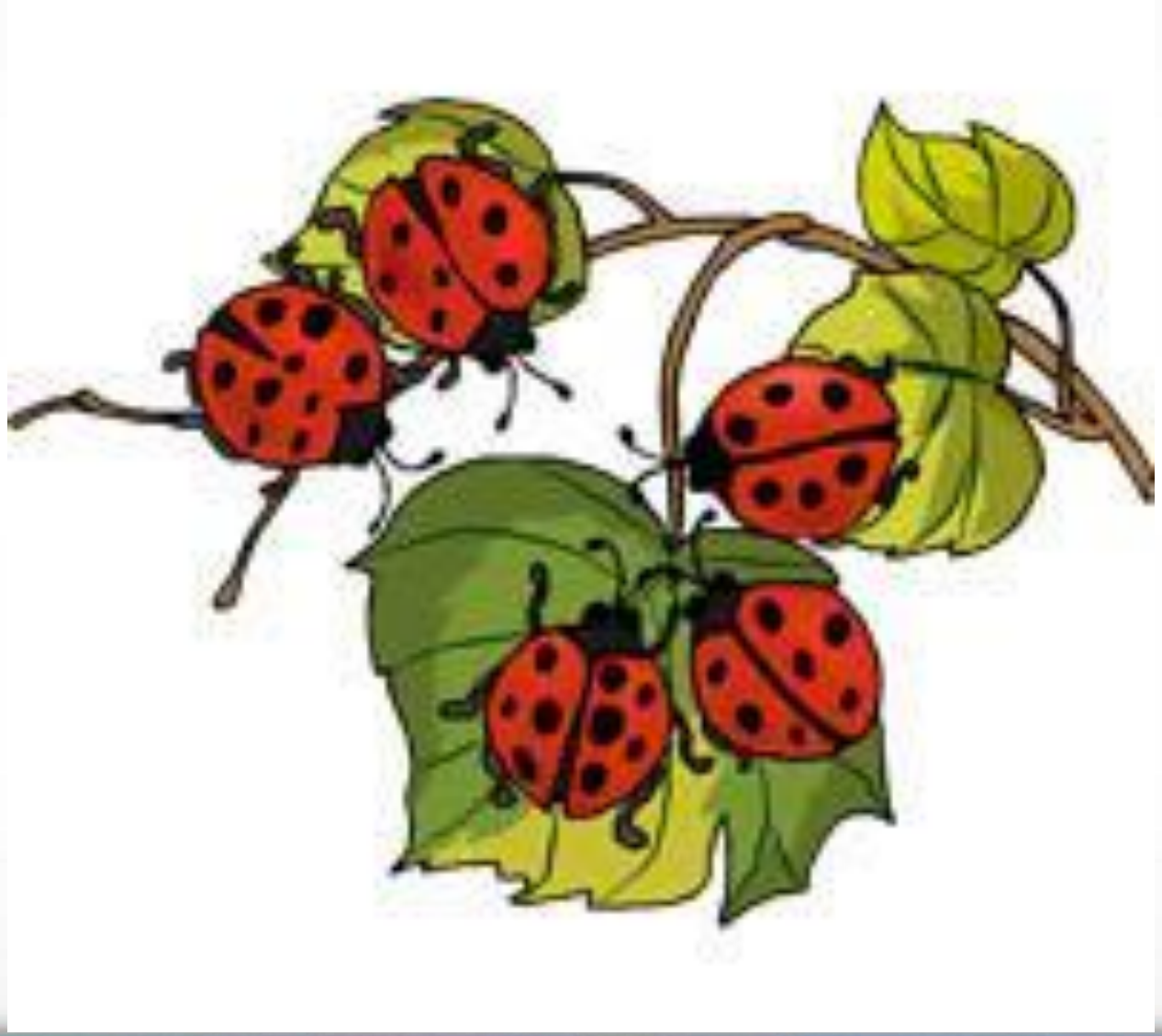

5

СЧЁТ ПРЕДМЕТОВ

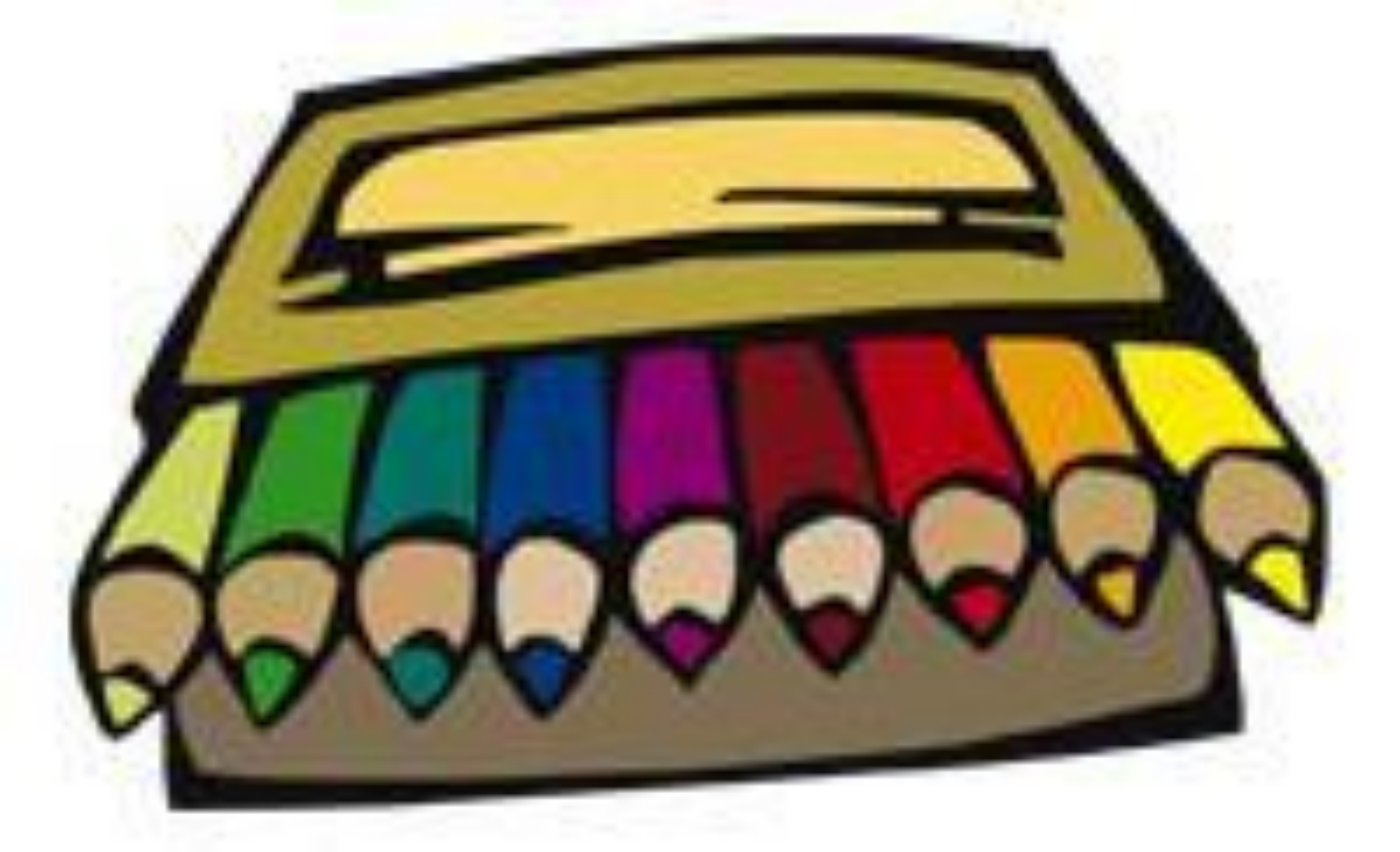

9

Слушай и считай !

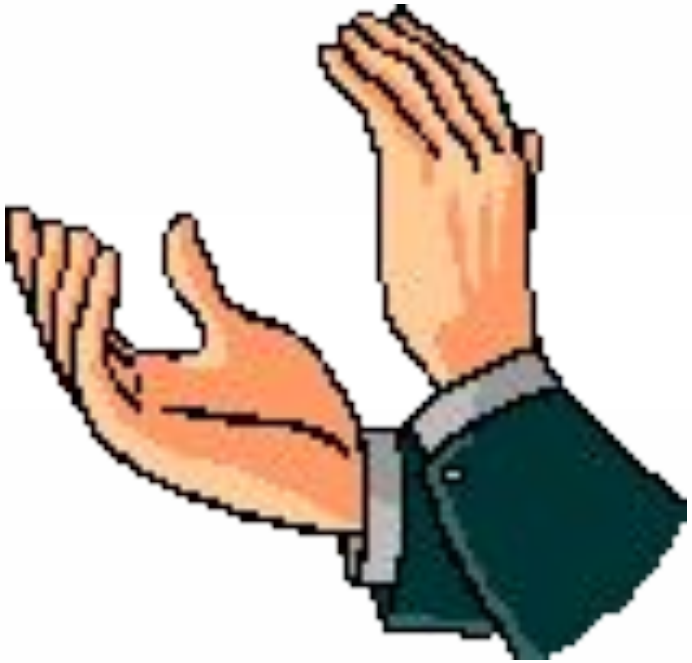

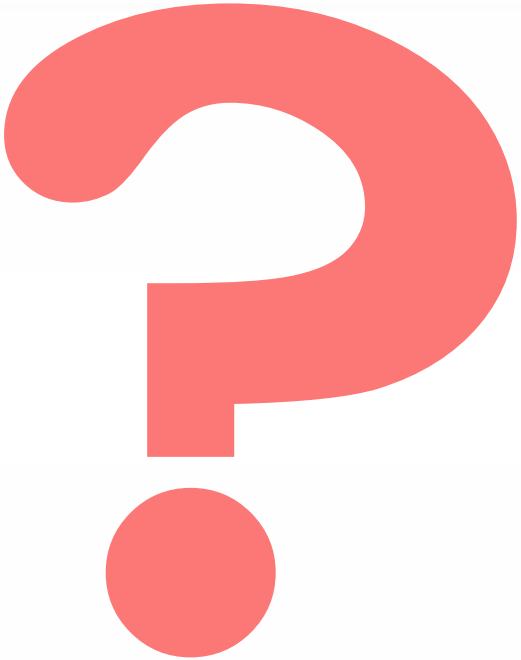

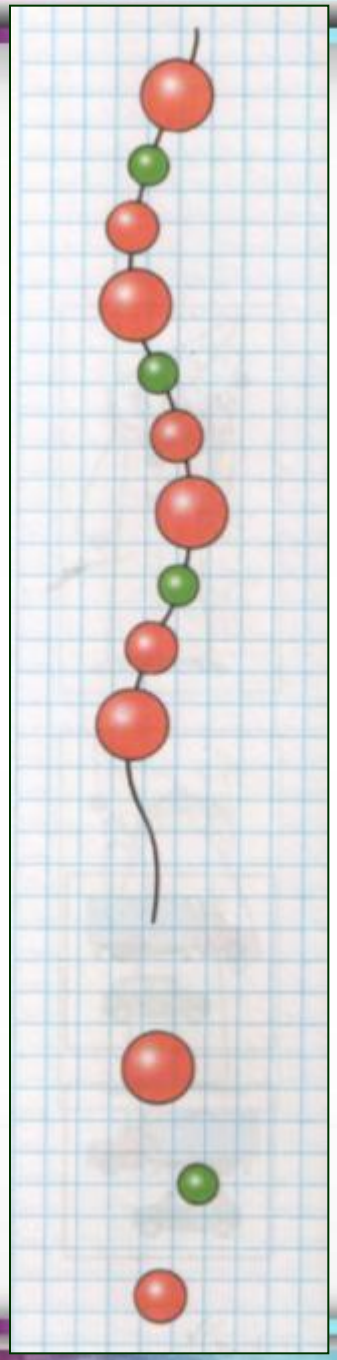

Бусинки

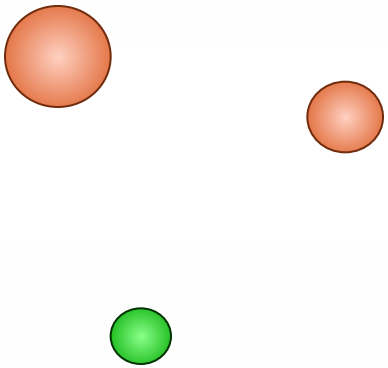

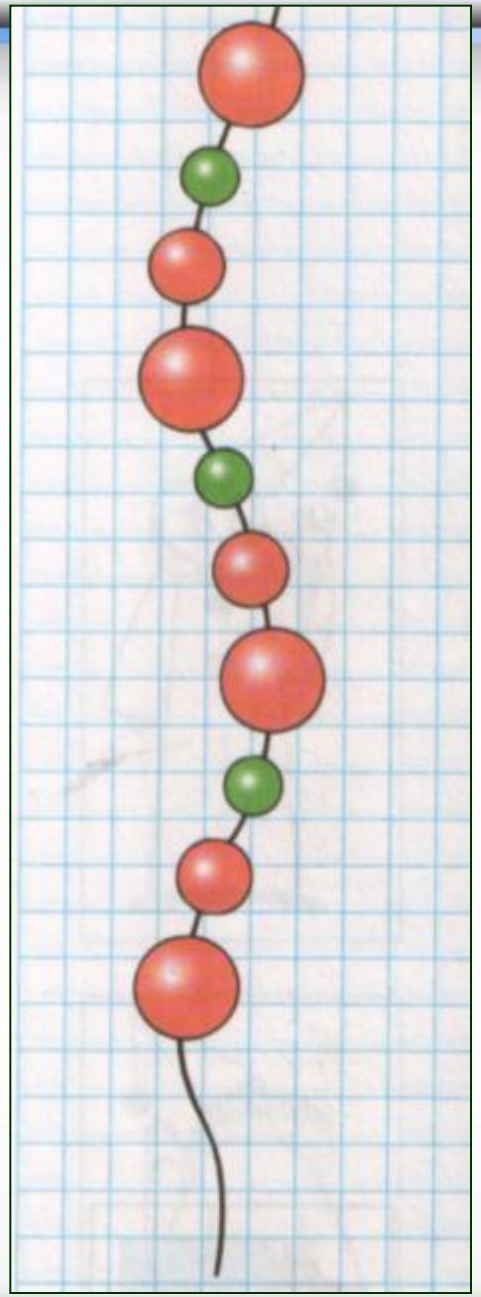

Физкультминутка

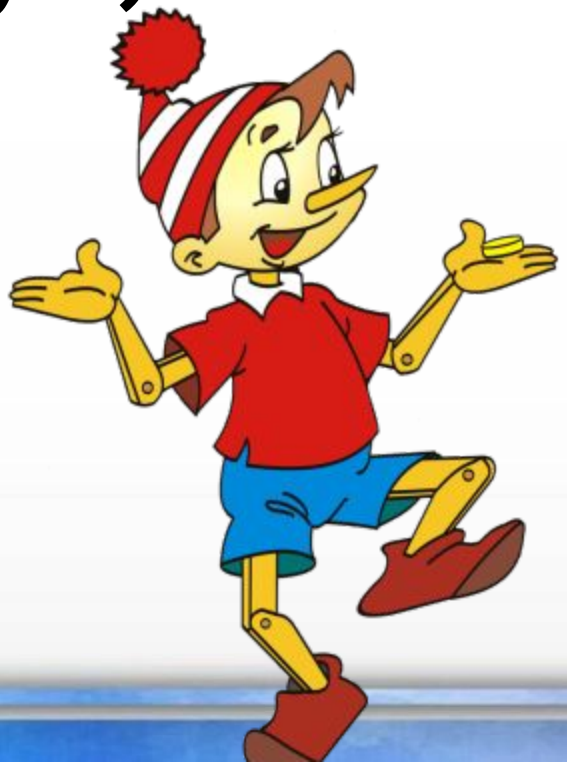

Буратино потянулся,
Раз нагнулся, два нагнулся,
Руки вытянул, согнул,
И по улице шагнул.

Каких листьев больше? Меньше? На сколько?

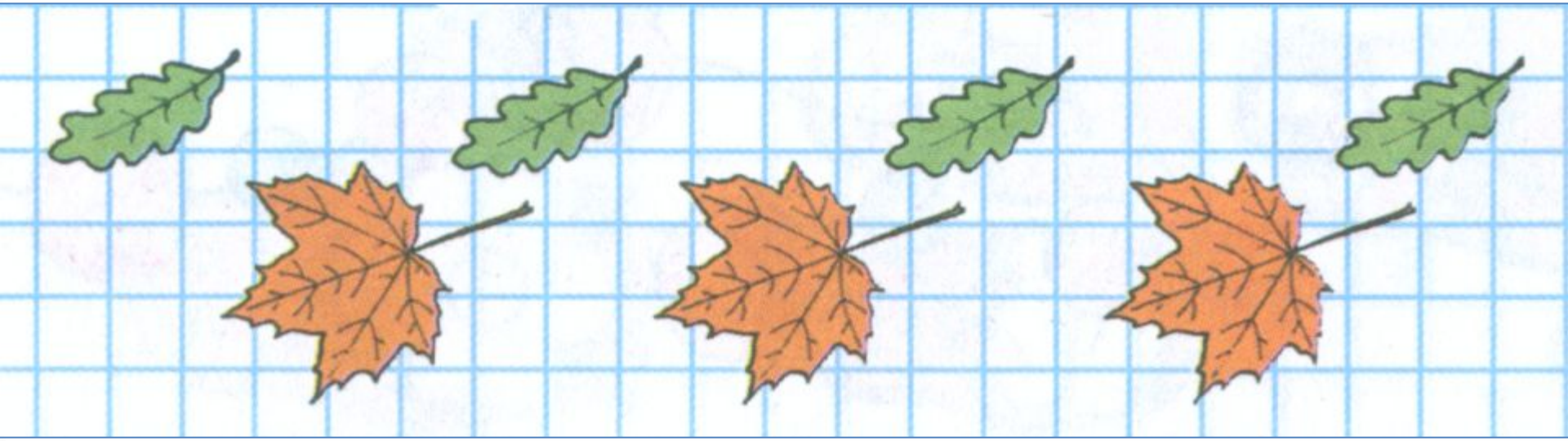

Каких кубиков больше? Меньше? На сколько?

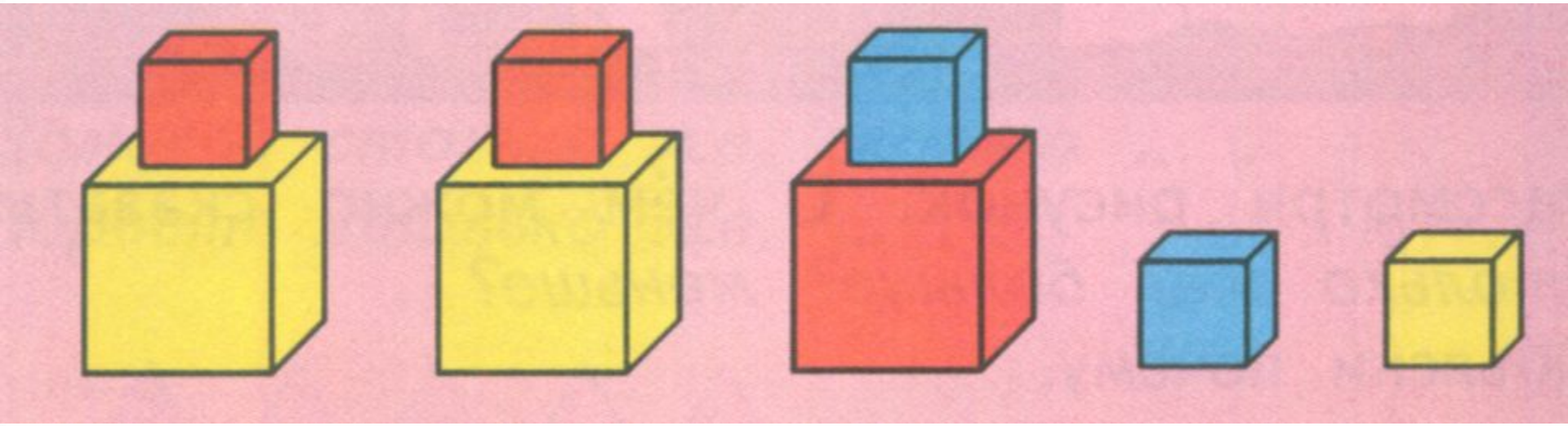

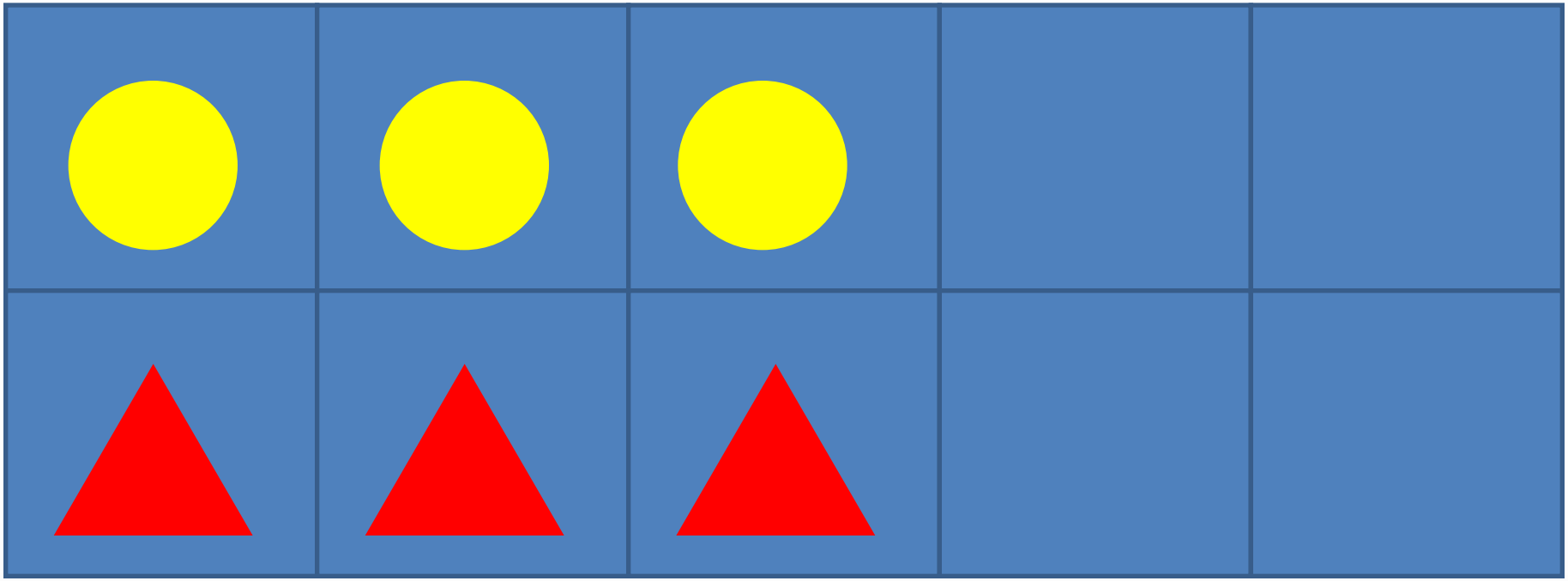

- Что нужно сделать, чтобы кругов и треугольников стало поровну?

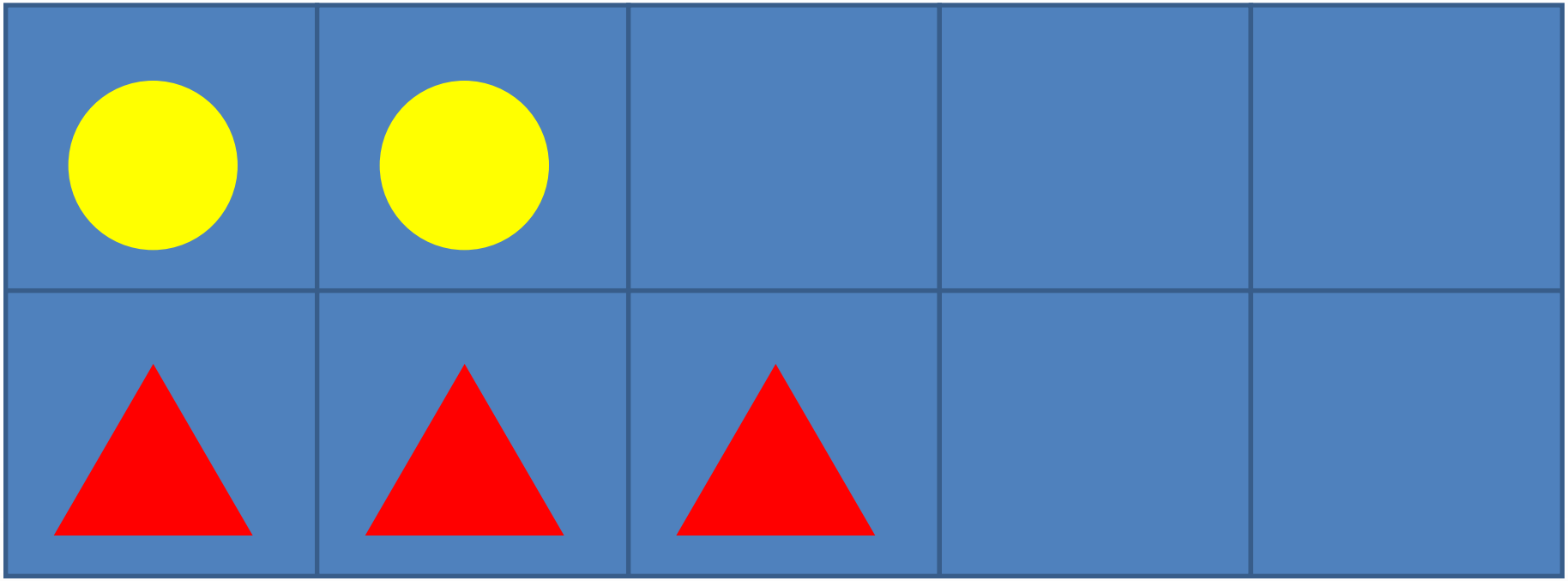

- Что нужно сделать, чтобы кругов и треугольников стало поровну?

Сравни!

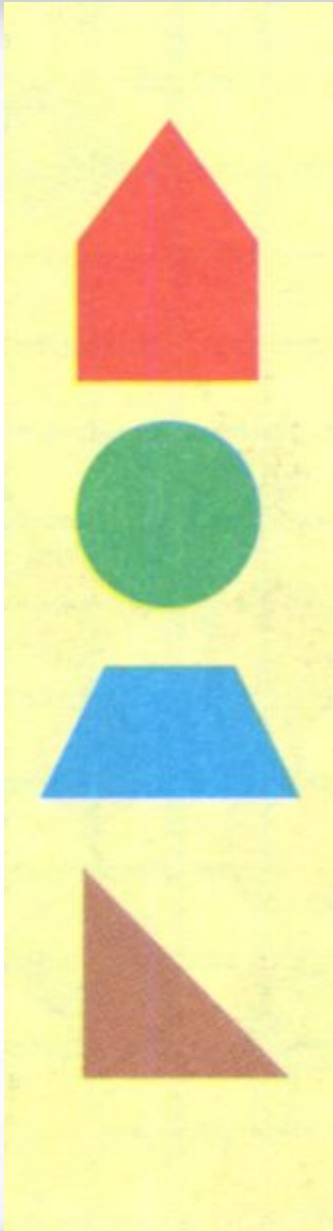

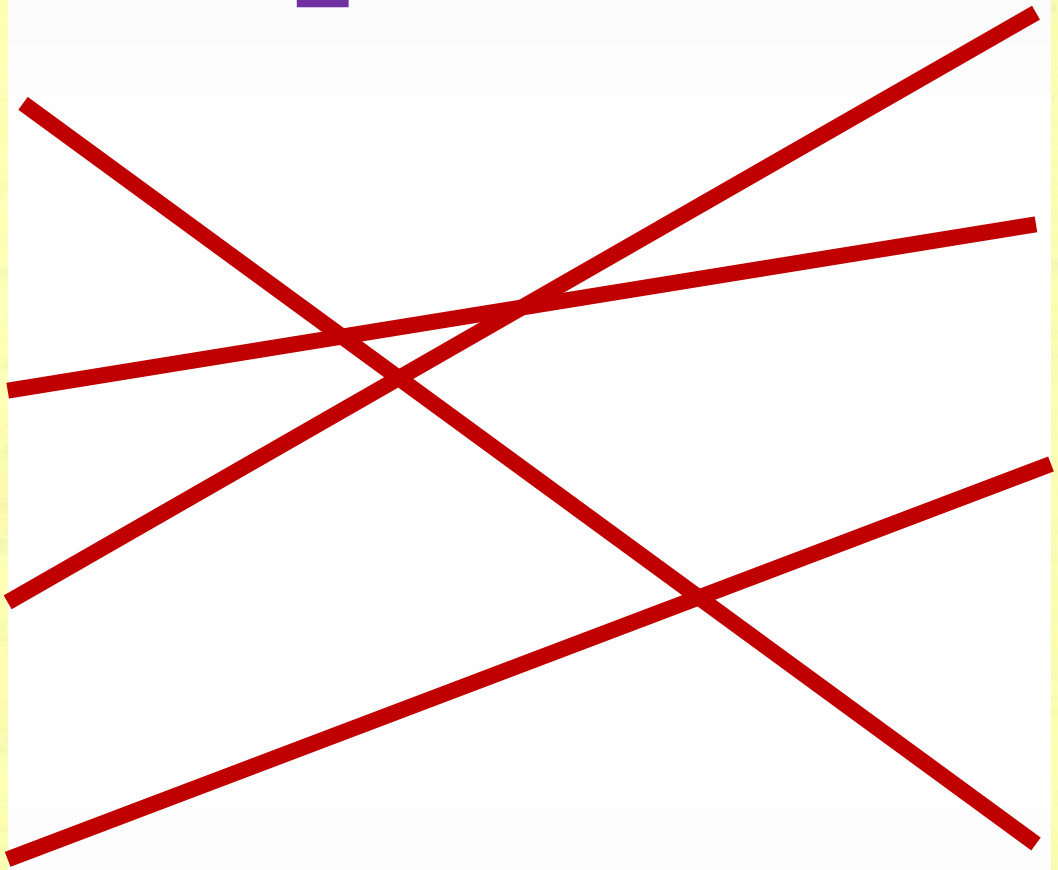

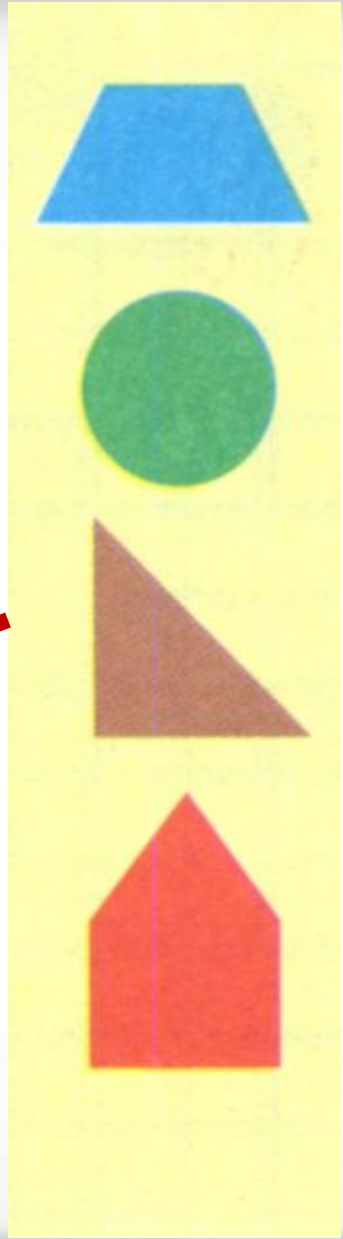

На сколько больше? На сколько меньше?

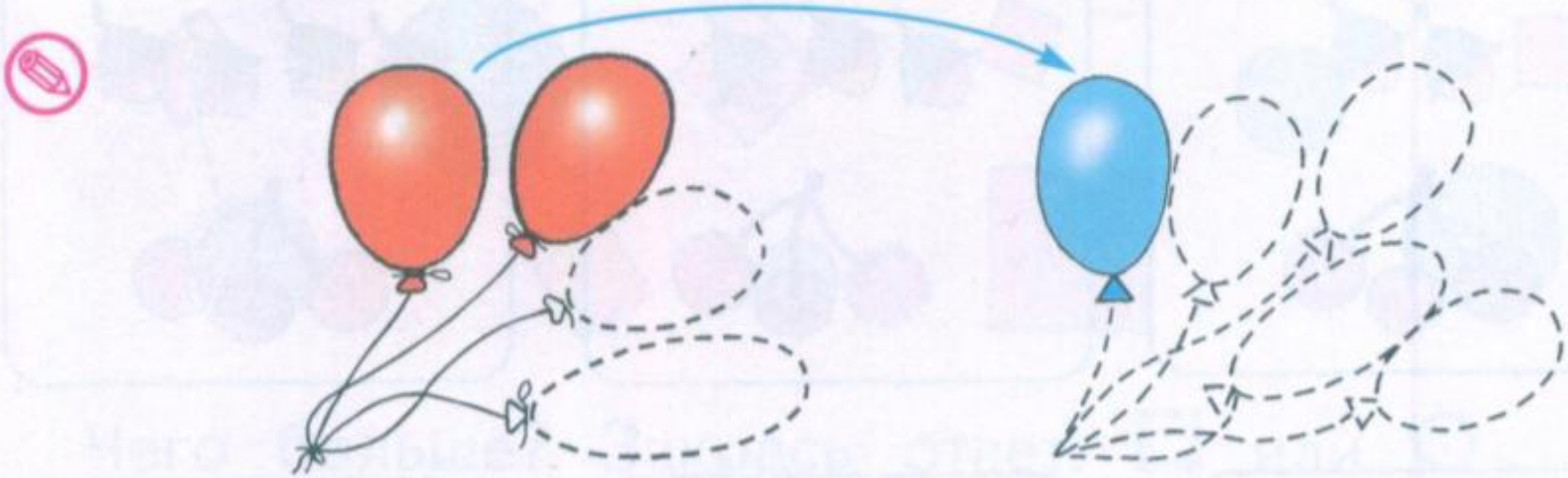

- Обведи и раскрась шарики парами: красный — синий, красный — синий.

Каких шариков больше и на сколько?

Каких квадратов больше: синих или красных?
Закрась ответ: .

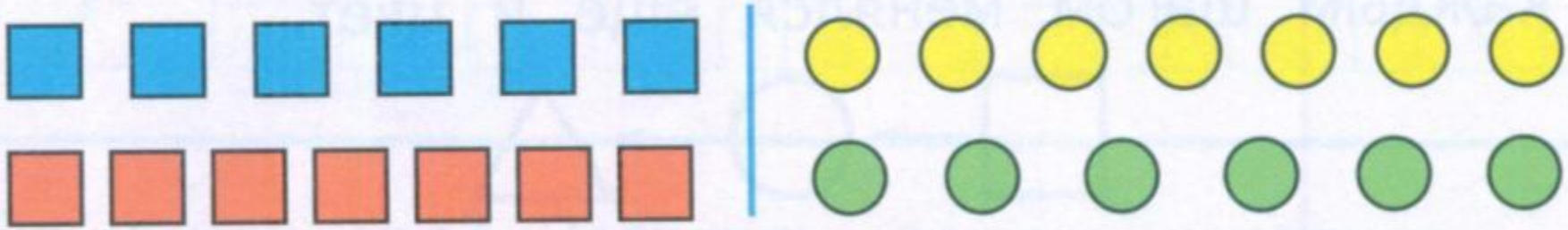

Покажи на рисунке, на сколько больше.

Каких кругов меньше: жёлтых или зелёных?
Закрась ответ: .