Урок 98.

Запись и чтение чисел второго десятка

Автор : Гилева Наталия Владимировна
учитель начальных классов
МКОУ « Перегрёбинская СОШ №1»
Октябрьского района Тюменской
области

2020

http://linda6035.ucoz.ru/

Устный счёт

- Три мальчика отправились в магазин. По дороге они нашли 3 коп. Сколько денег нашел бы один мальчик, если бы пошел в магазин без друзей?
- У животного 2 правые ноги, 2 левые, 2 спереди, 2 сзади. Сколько ног у животного?
- У бабушки Даши внучка Маша, кот Пушок, собака Дружок. Сколько у бабушки внуков?
- Шла баба в Москву и повстречала трех мужиков. Каждый из них нес по мешку, в каждом мешке по коту. Сколько существ направлялось в Москву?
- Над рекой летели птицы:

Голубь, щука, две синицы,
Два стрижа, пять карасей.
Сколько птиц? Ответь скорей!

Неизвестно. 4. Одна внучка. Одна баба. 5.

http://linda6035.ucoz.ru/

Устный счёт

Игра «День –ночь!»

$$8 - 6 + 4 - 5 + 8 - 2 + 3 - 5 + 4 - 6 + 5 - 4$$

http://linda6035.uccz.ru/

Нумерация

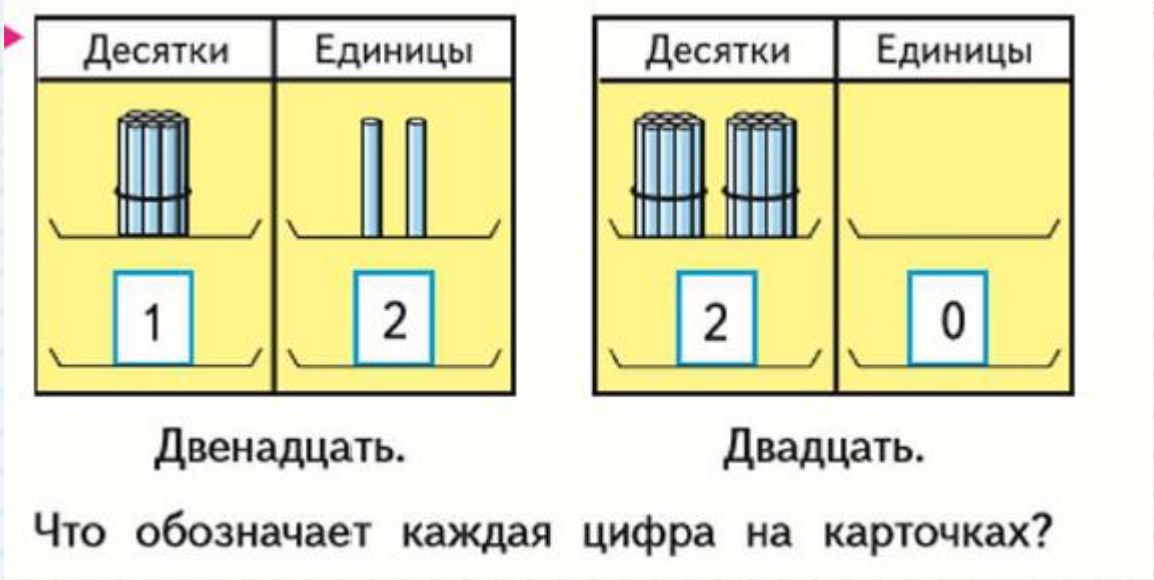

12 Два над десятком

http://linda6035.uccz.ru/

№1

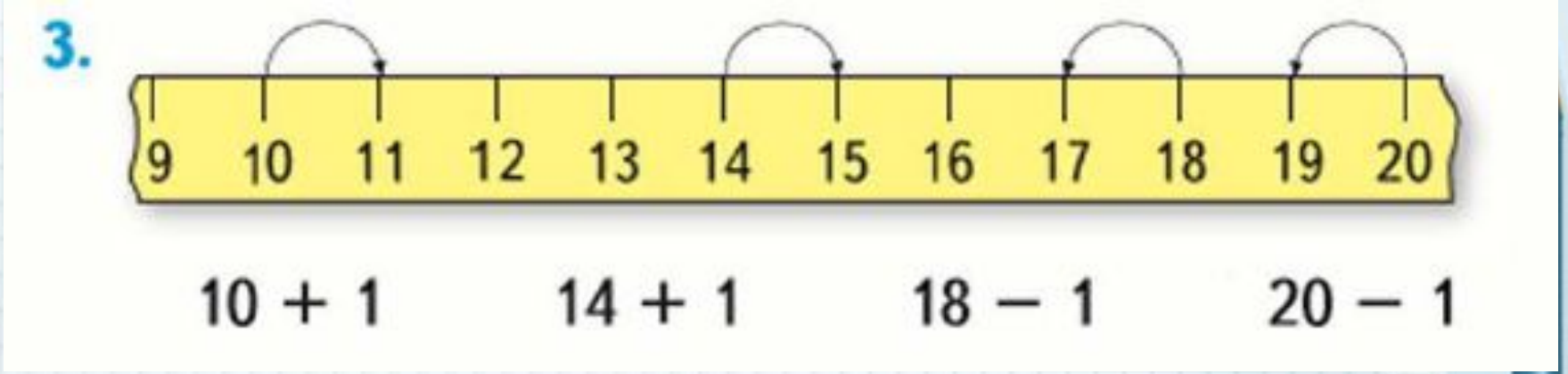

,№2,№3 устно

http://linda6035.ucoz.ru/

Реши задачу №4

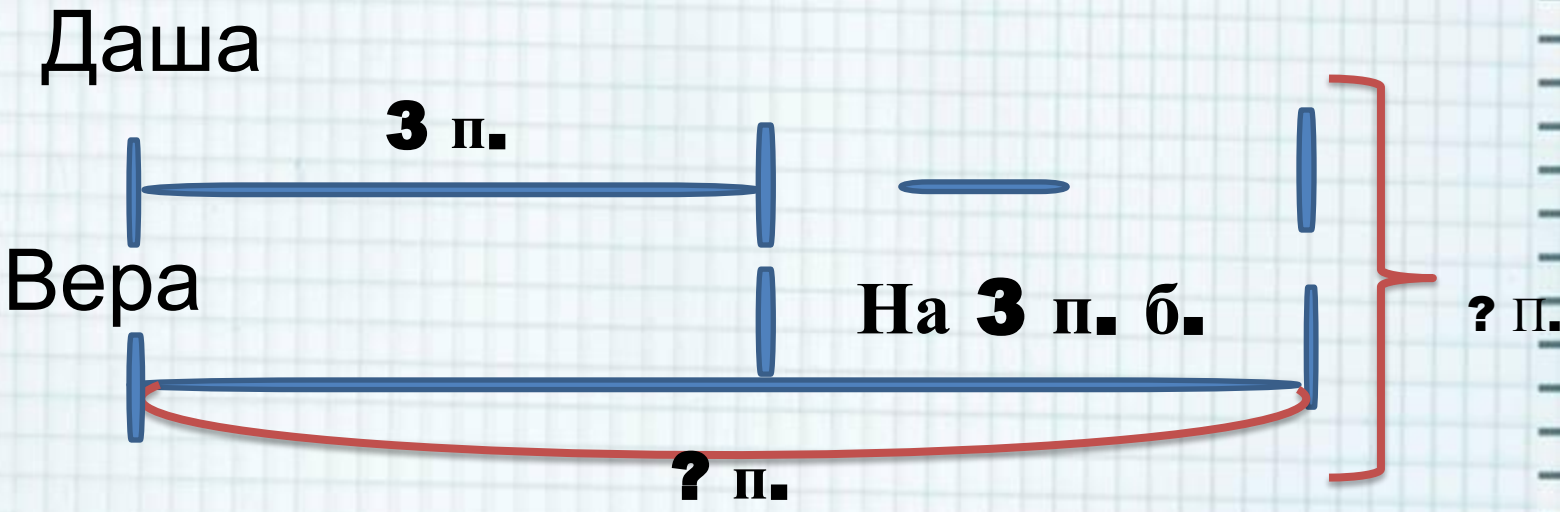

1) 3 + 3 = 6 (п.) у Веры

Ответ: 6 п. у Веры

2) 3 + 6 = 9 (п.) всего

Ответ: 9 платьев всего

http://linda6035.uccz.ru/

Самостоятельная работа

№ 4, 6 стр. 50

http://linda6035.ucoz.ru/

8

5	
	6
4	
	7

7

4	
	5
	6
1	

http://linda6035.ucoz.ru/

Оцени себя

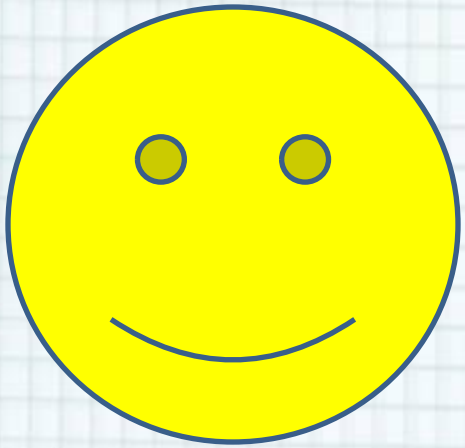

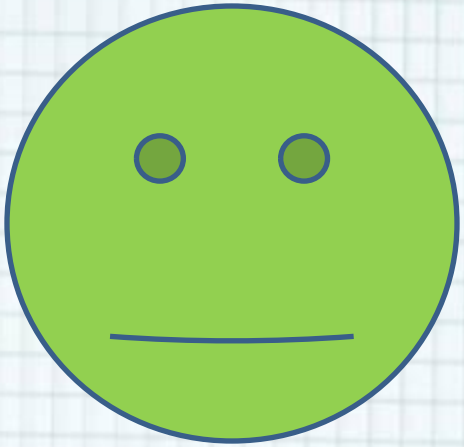

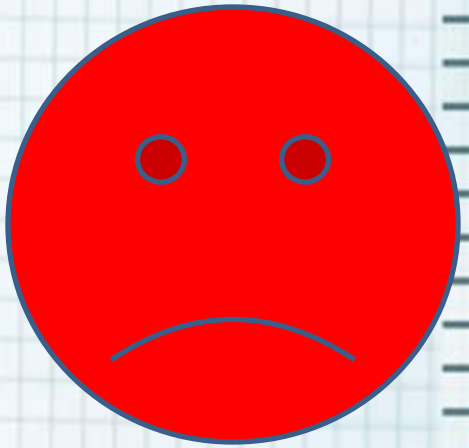

http://linda6035.ucoz.ru/

Вы можете использовать
данное оформление
для создания своих презентаций,
но в своей презентации вы должны указать
источник шаблона:

Фокина Лидия Петровна
учитель начальных классов
МКОУ «СОШ ст. Евсино»
Искитимского района
Новосибирской области

Сайт http://pedsovet.su/

СПАСИБО АВТОРАМ ФОНОВ И КАРТИНОК

http://linda6035.ucoz.ru/

Интернет-ресурсы:

Школьный клипарт http://s3.pic4you.ru/allimage/y2013/10-24/12216/3925122.png

Линейки http://s1.pic4you.ru/allimage/y2012/08-20/12216/2356205.png

Лист в клеточку http://s1.pic4you.ru/allimage/y2012/08-20/12216/2356208.png

Скрепка http://img-fotki.yandex.ru/get/6610/134091466.1c/0_8f975_cc74afe5_S

Циркуль http://img-fotki.yandex.ru/get/6521/108950446.113/0_cd1e6_7c1b8dea_S

http://linda6035.ucoz.ru/